ТЕОРЕМА ПИФАГОРА . ПОИСК СОКРОВИЩ

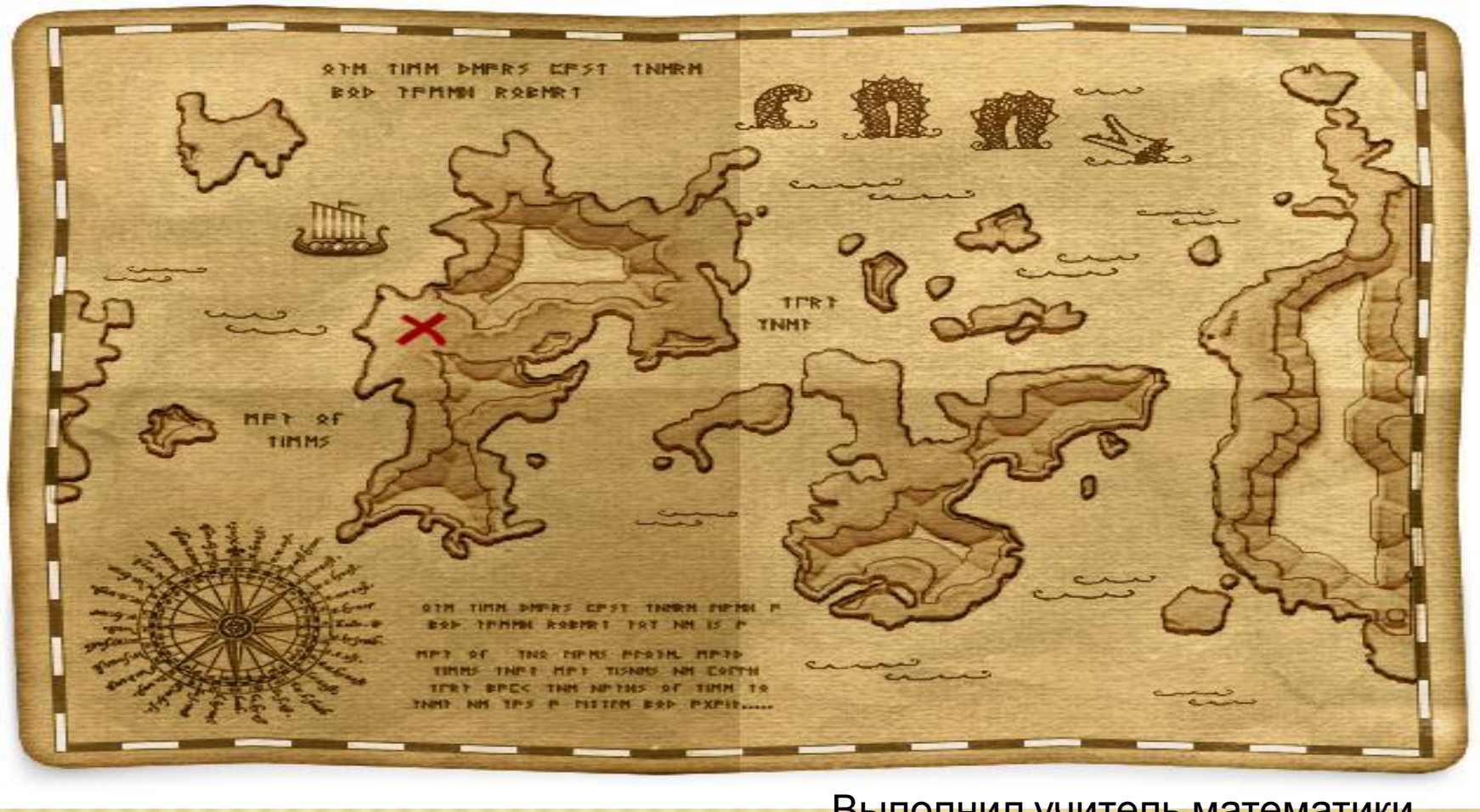

Выполнил учитель математики
Февзиев Д.Н.
МБОУ Водопойненская СШ

ЦЕЛЬ

- Обобщить и систематизировать знания учащихся по теме, показать исторические истоки теоремы, учить учащихся применять полученные знания к решению прикладных задач, учить воспринимать материал в целостной системе различных предметов, воспитывать познавательный интерес к изучению геометрии

ИСТОРИЯ

- - квадрат диагонали прямоугольника равен сумме квадратов его большей и меньшей сторон;
- - квадрат на диагонали квадрата в 2 раза больше самого квадрата.
- Пребудет вечной истина, как скоро Её познает слабый человек!

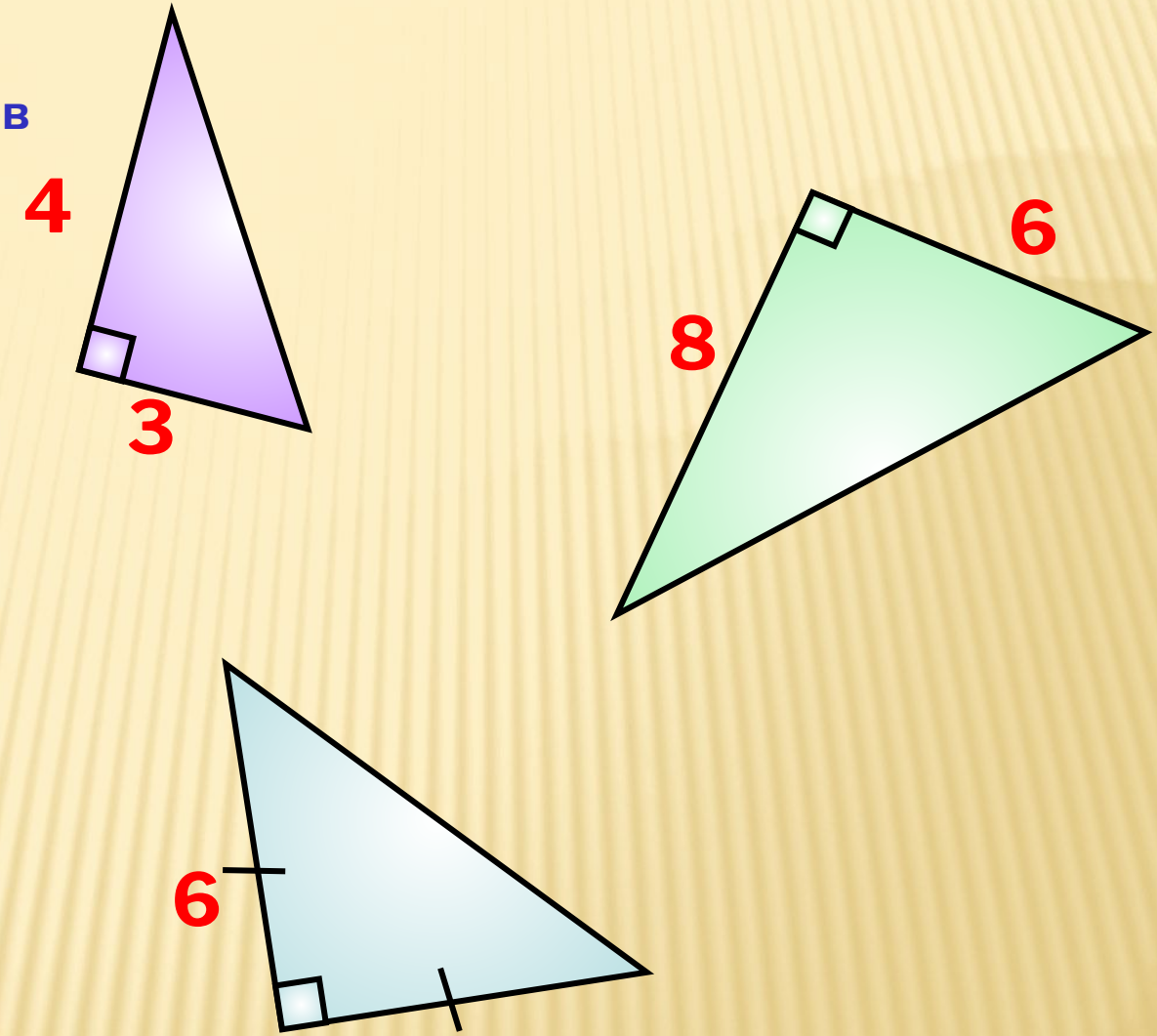

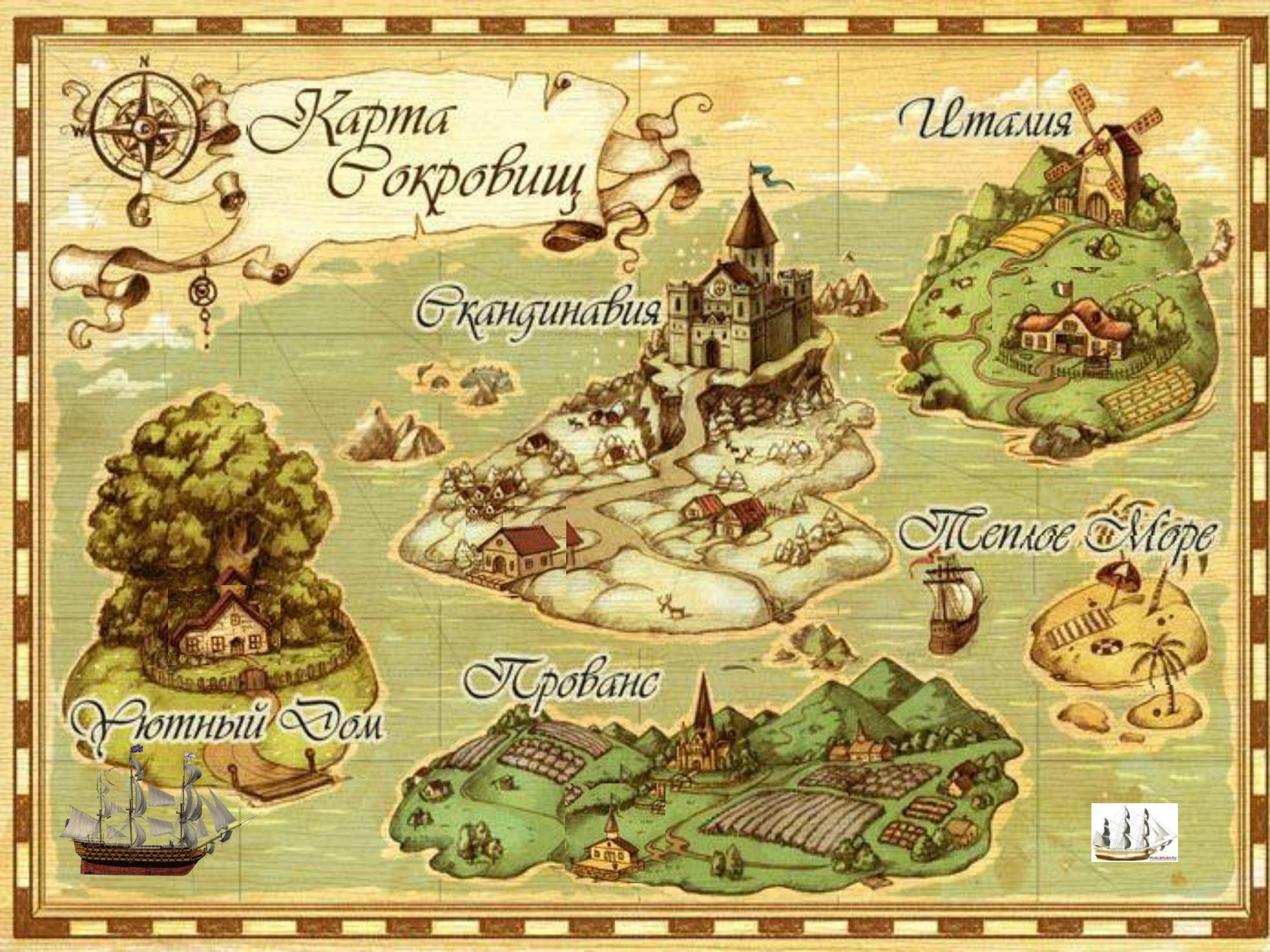

Найдите неизвестные стороны треугольников

Карта Сокровищ
Италия
Скандинавия
Теплое Море
Прованс
Уютный Дом

ДОКАЗАТЬ

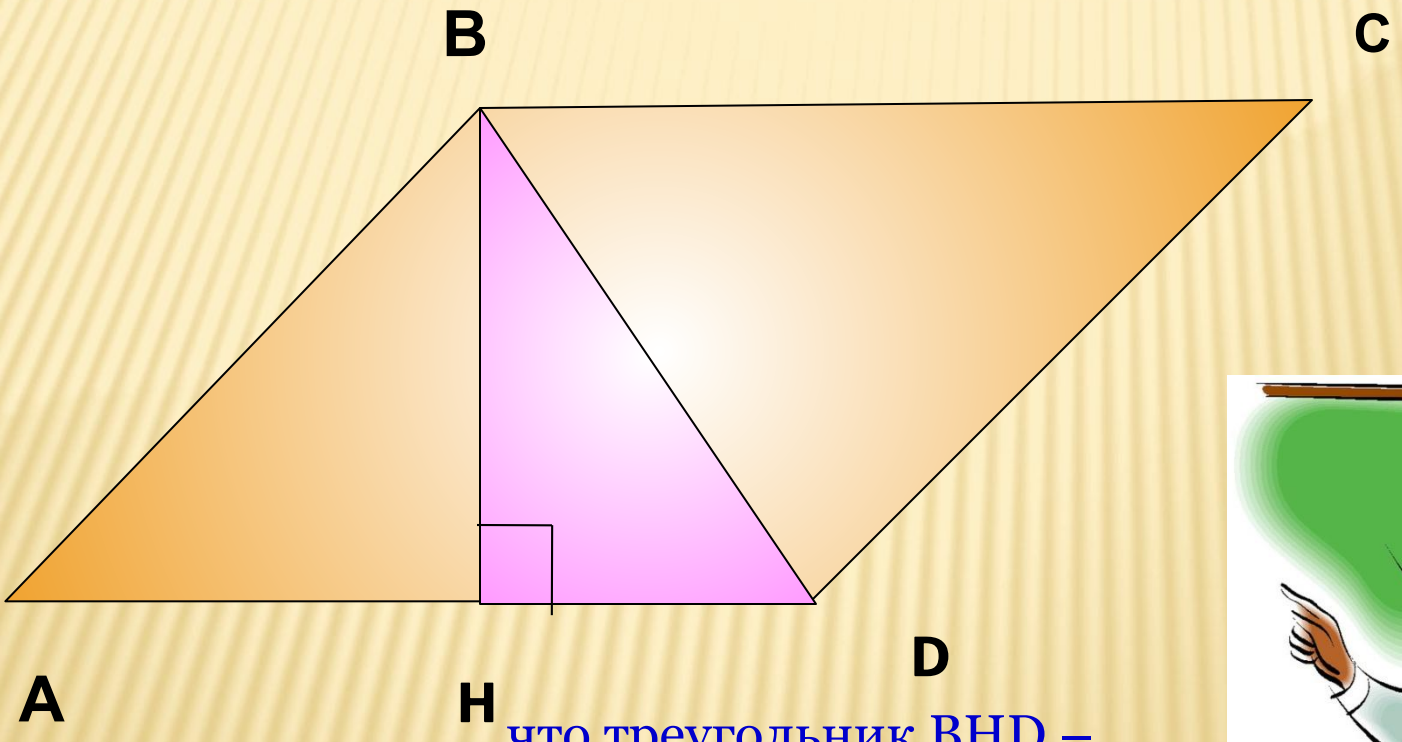

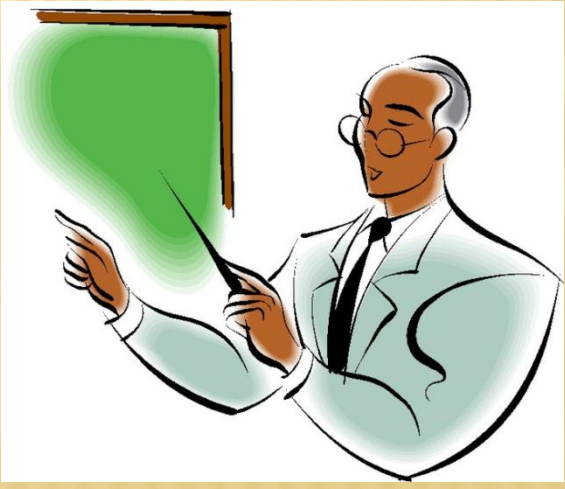

что треугольник BHD – прямоугольный.
Найдите SABCD

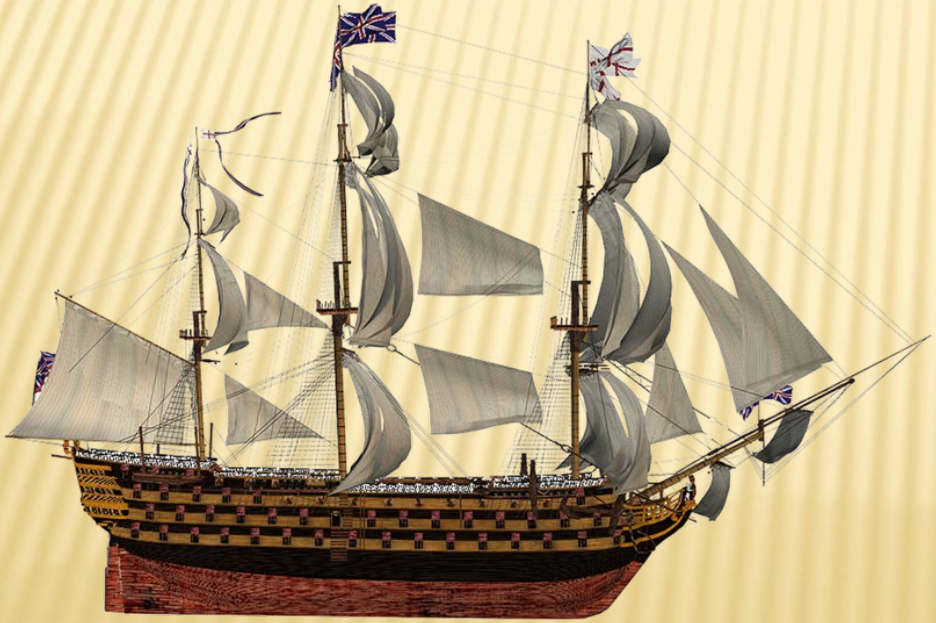

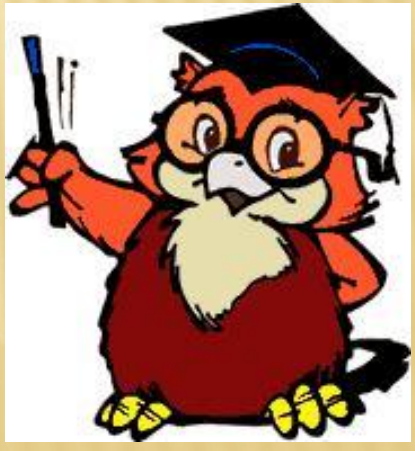

- От пристани одновременно отплыли два корабля:один на юг, со скоростью 16 морских миль в час, а другой на запад, со скоростью 12морских миль в час. Какое расстояние будет между кораблями через 2,5 часа(1 морская миля равна 1,85 км)

Задача

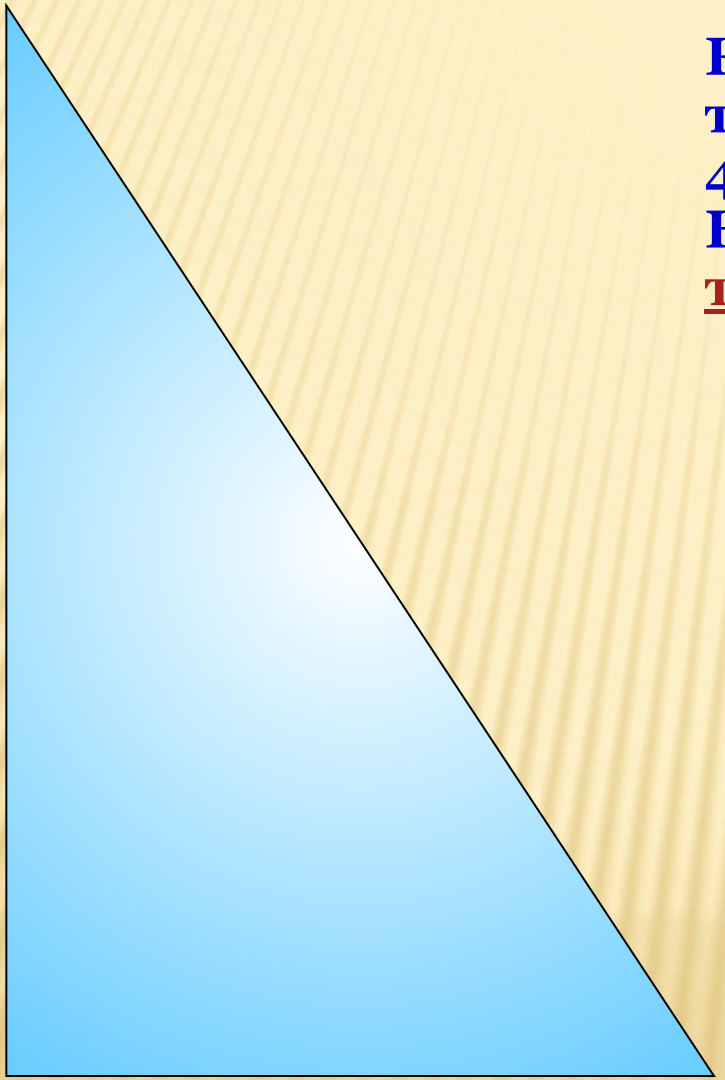

Катеты прямоугольного треугольника относятся как 3 : 4, а гипотенуза равна 15 см. Найдите периметр треугольника.

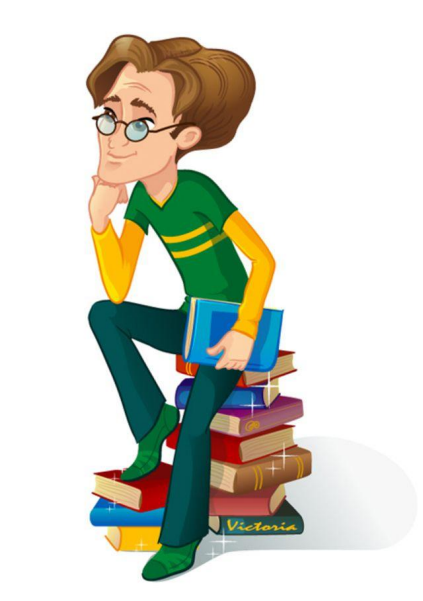

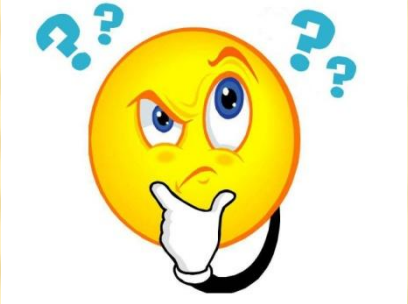

Дано: ΔABC

Найти: AC

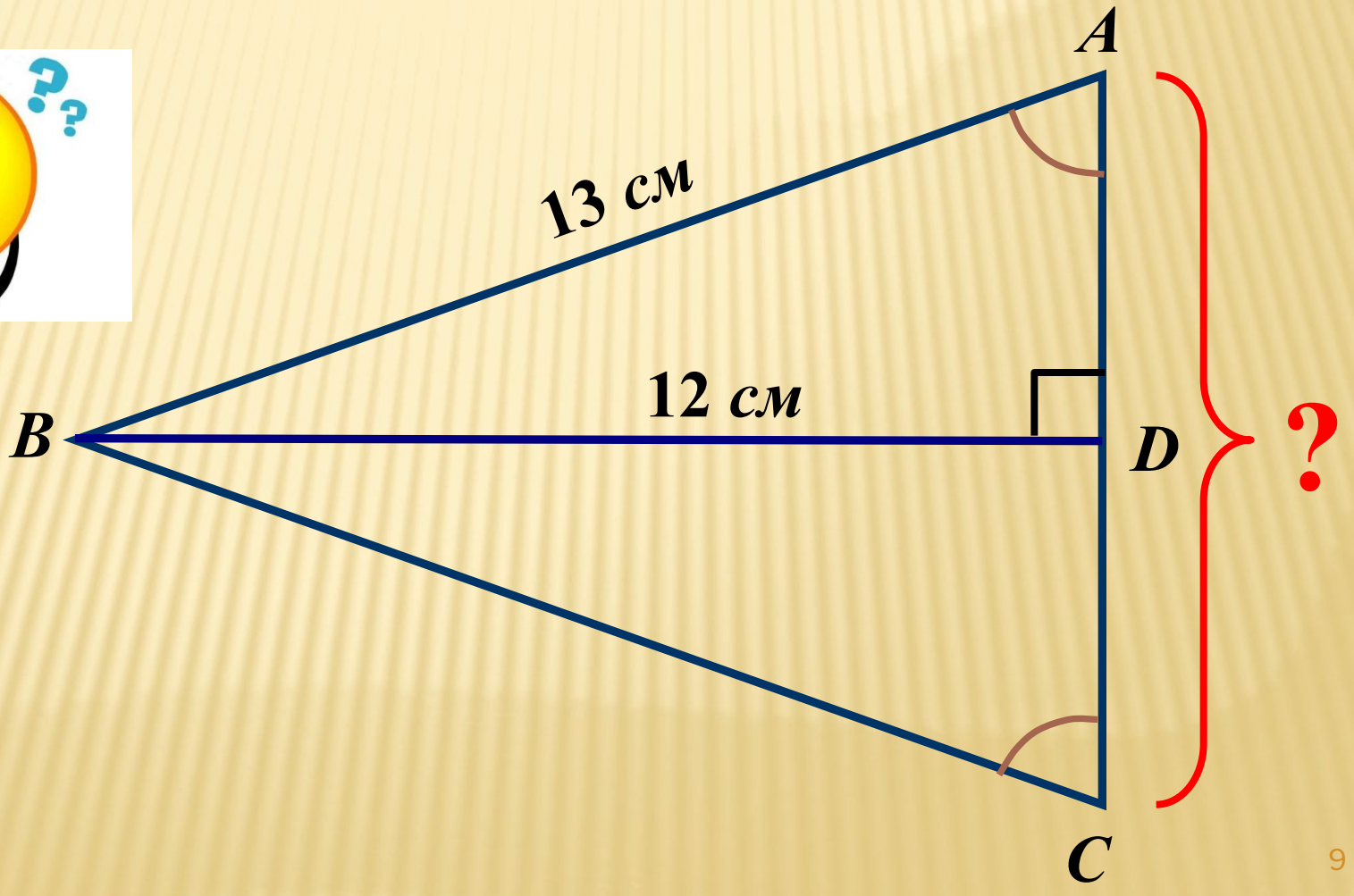

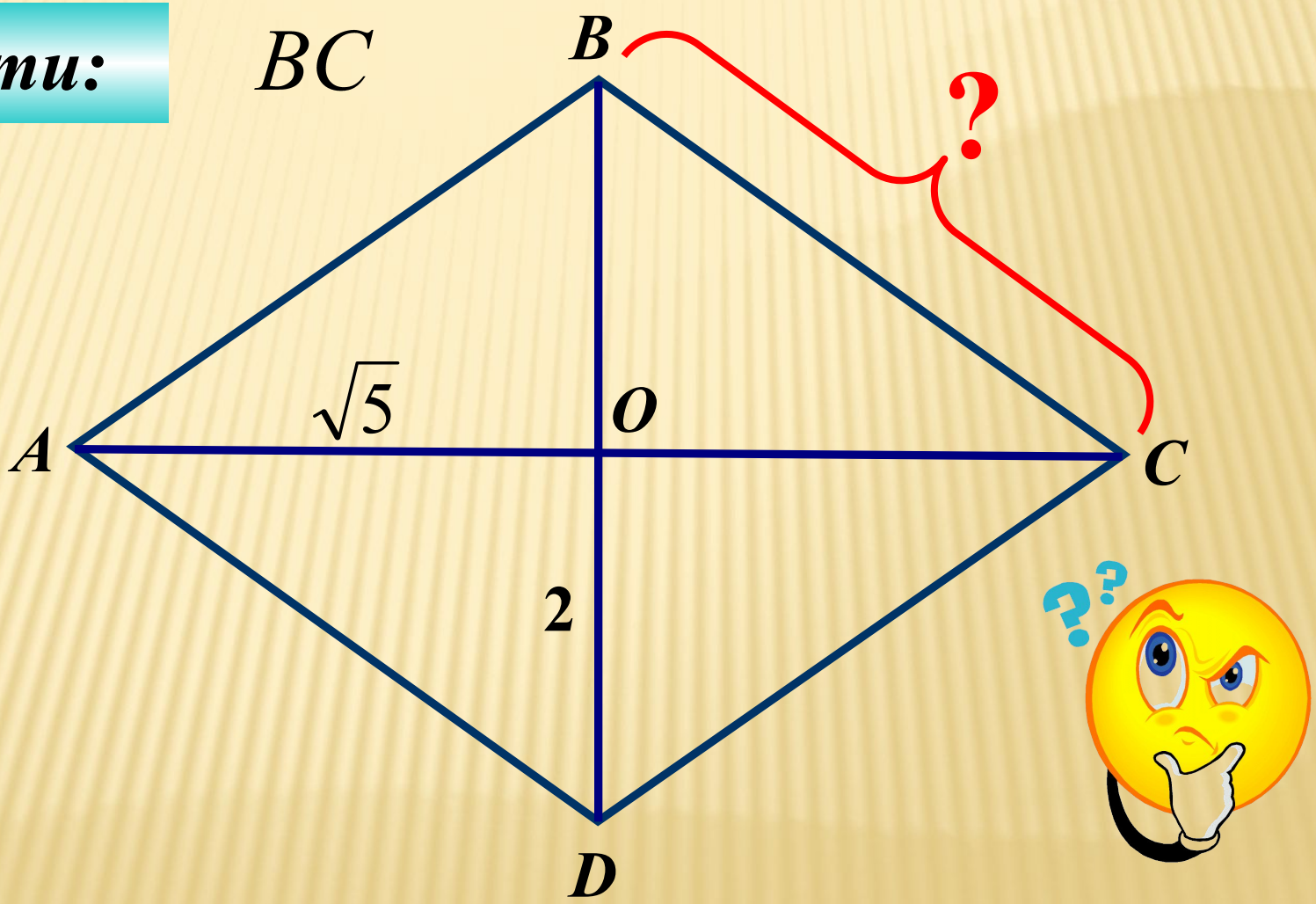

Дано: $ABCD$ – ромб

Найти: BC

ФИЗКУЛЬТМИНУТКА

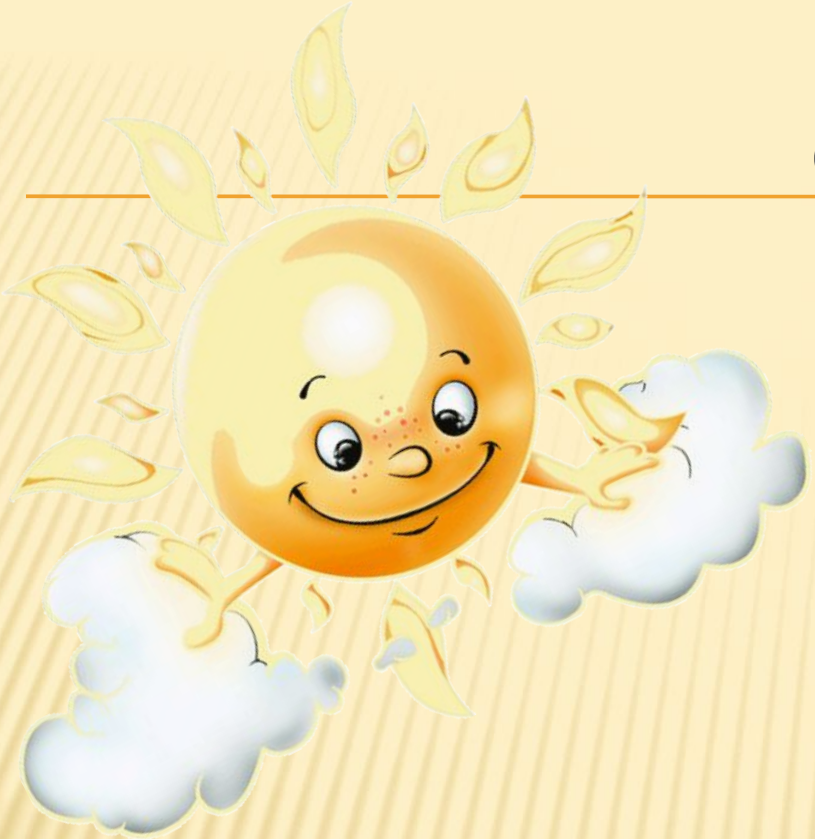

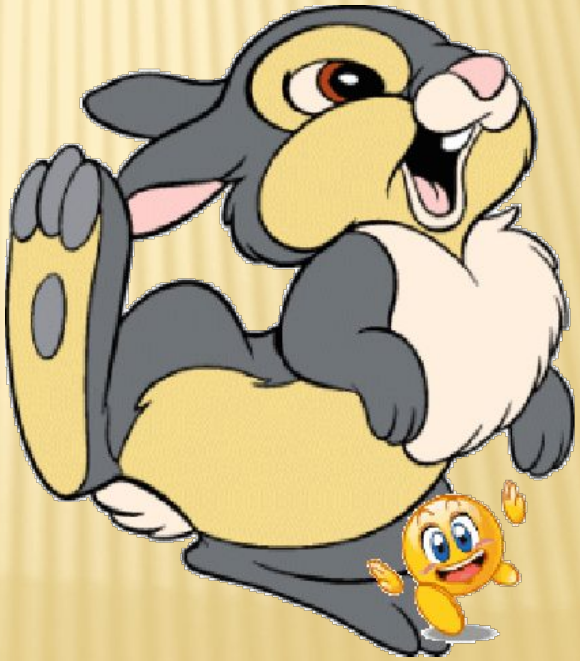

САМОСТОЯТЕЛЬНАЯ РАБОТА

ВАРИАНТ 1

1)

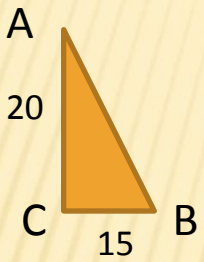

треугольник ABC -прямоугольный. Найти AB

2)

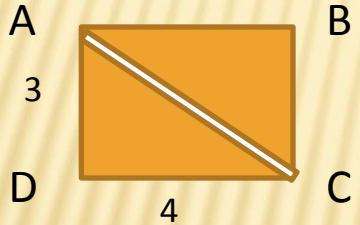

ABCD-прямоугольник. Найти AC.

3)

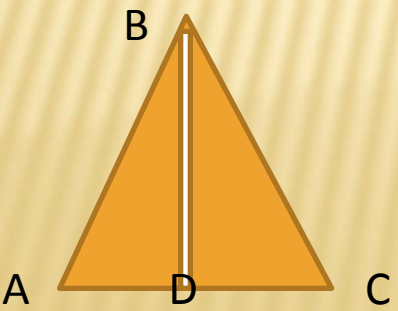

тр.ABC-равнобедренный,BD-высота,AC-основание.Найти AC,если BD =12, BA =13

.

ВАРИАНТ 2

- 1)

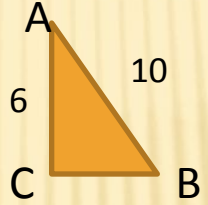

треугольник ABC –
- прямоугольный. Найти CB.

- 2)

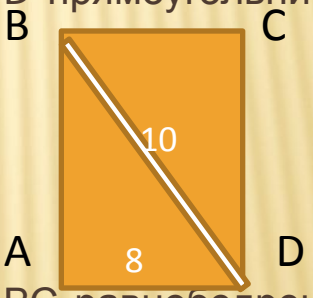

ABCD-прямоугольник. Найти BA .

- 3)

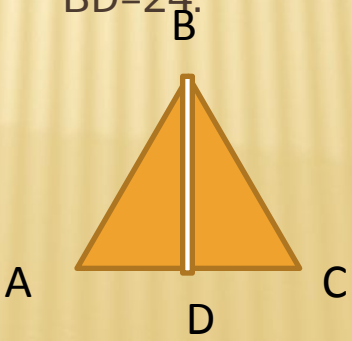

тр.ABC-равнобедренный, BD-высота, AC- основание. Найти AB, если AC=20, BD=24.

КАРТА СОКРОВИЩ

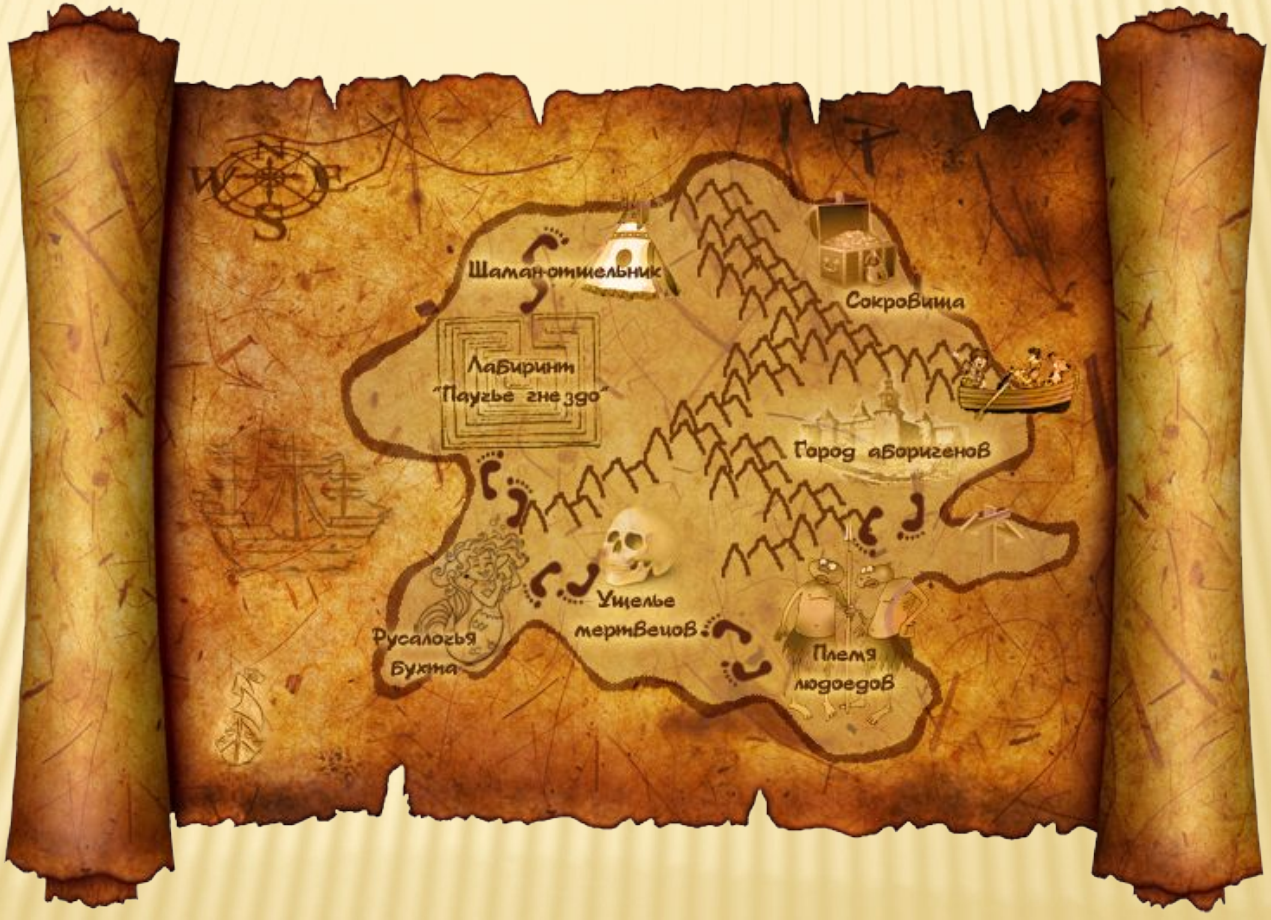

ДОМАШНЕЕ ЗАДАНИЕ

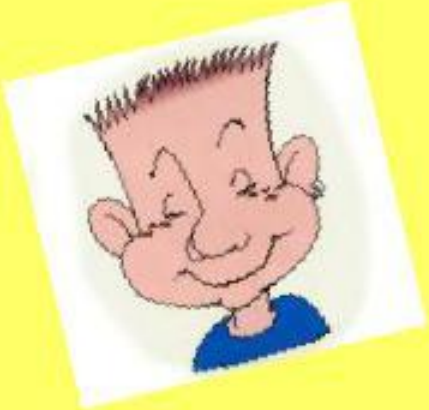

- Подготовить 2 задачи на
- теорему Пифагора

Рефлексия

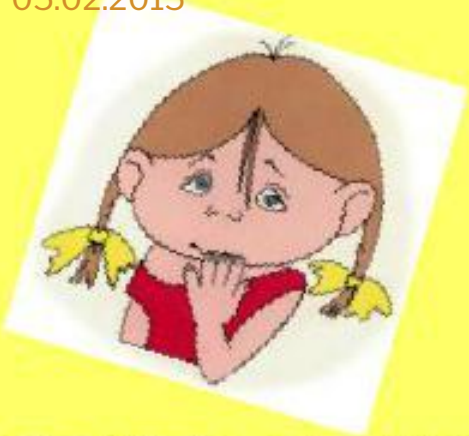

- **Что вам больше всего понравилось на уроке?**
- **Какие трудности у вас возникли на уроке?**
- **Как вы их преодолевали?**
- **С каким настроением вы заканчиваете урок?**

УРОК ОКОНЧЕН