Тесты по математике 2 класс

Числа от 1 до 100

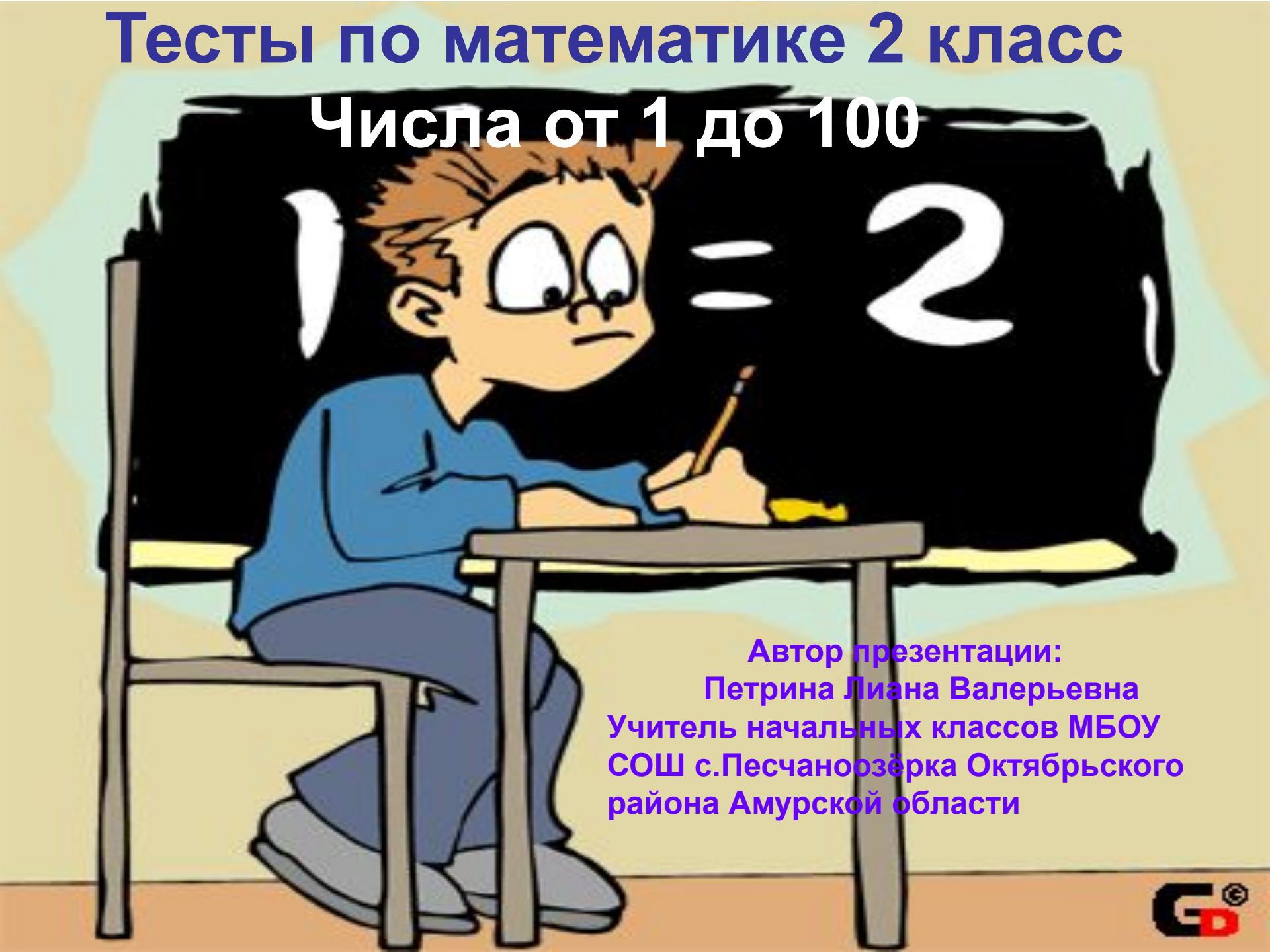

Автор презентации:
Петрина Лиана Валерьевна
Учитель начальных классов МБОУ СОШ с.Песчаноозёрка Октябрьского района Амурской области

Найди число, в котором 5 десятков и 3 единицы

63

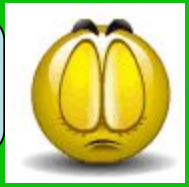

35

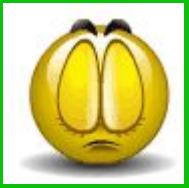

53

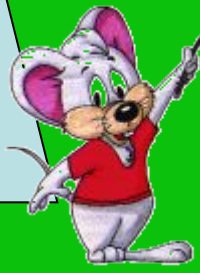

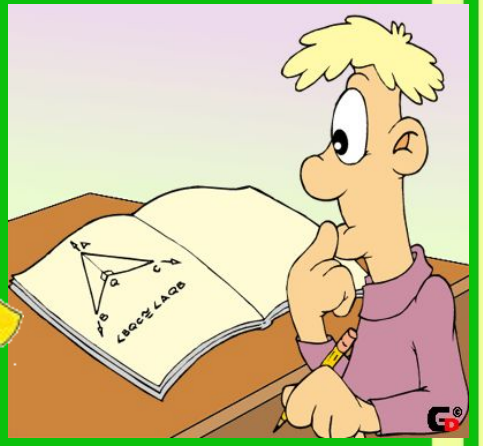

Между какими числами находится число 21?

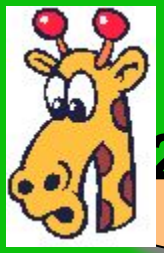

22 и 23

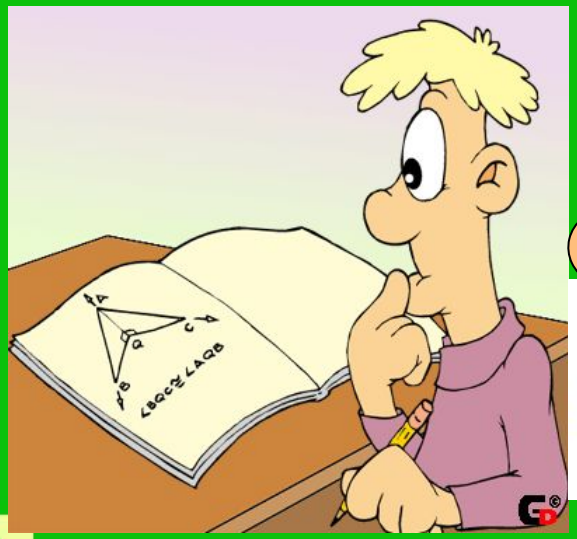

20 и 22

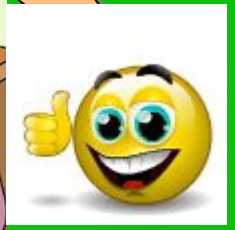

19 и 20

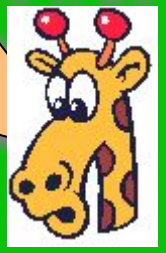

Уменьшаемое 35, вычитаемое 4. Найди разность.

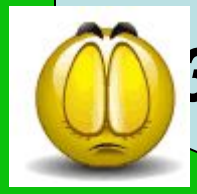

39

31

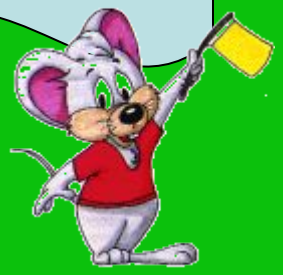

29

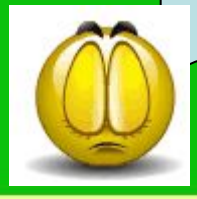

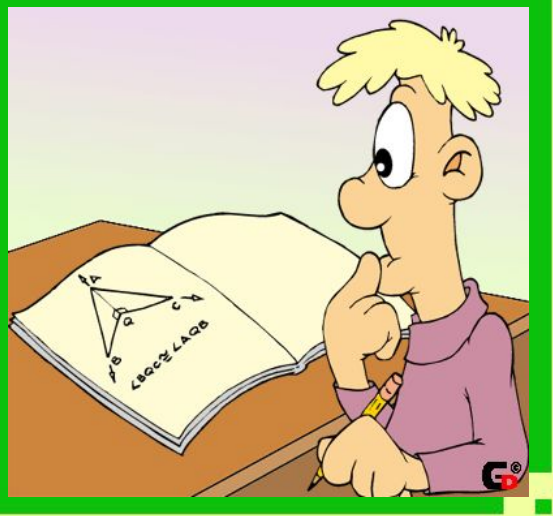

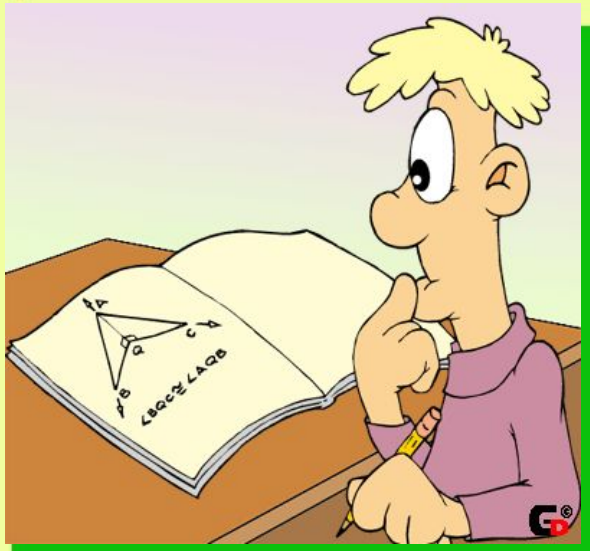

Найди самое большое двузначное число, составленное цифрами 7 и 3.

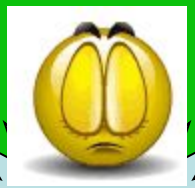

77

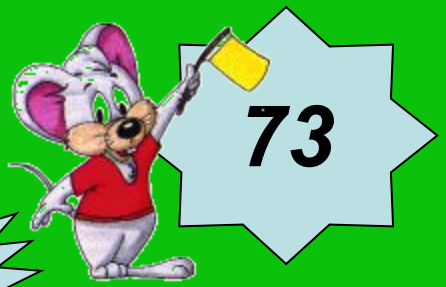

73

37

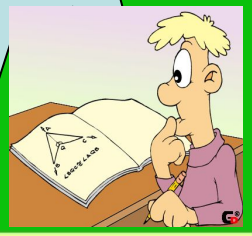

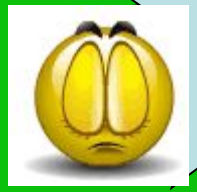

33

В каком ряду числа расположены в порядке убывания?

22,34,37,42

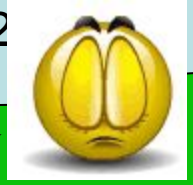

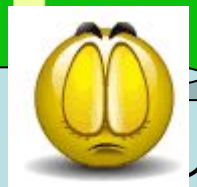

22,19,32,21,19,45

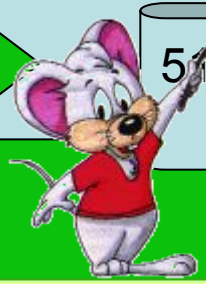

51,[illegible]7,32,21,19,14

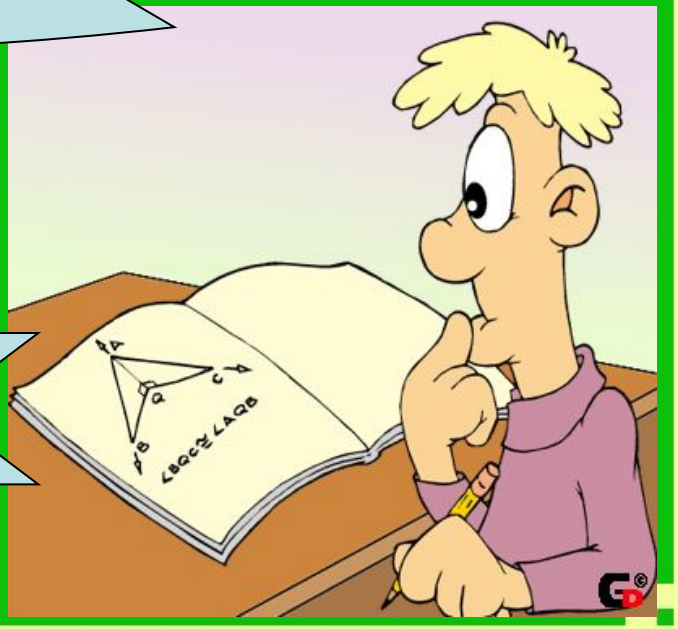

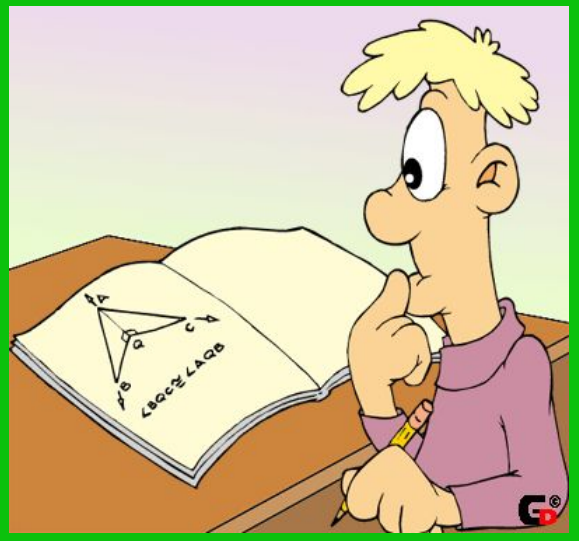

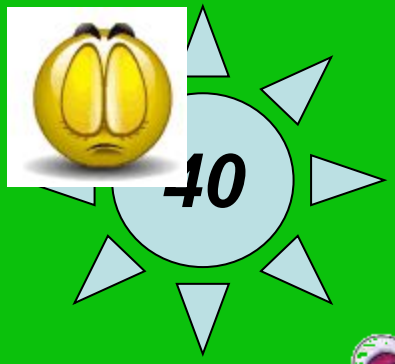

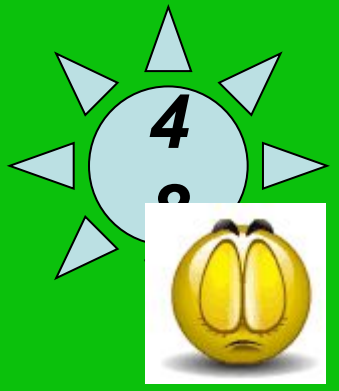

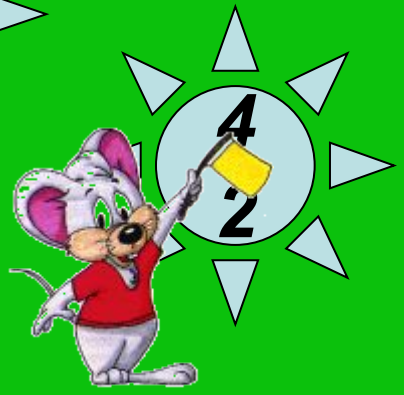

Реши задачу:
папе 45 лет, он старше мамы на 3 года. Сколько лет маме?