Введение в геометрию

Занятие 7

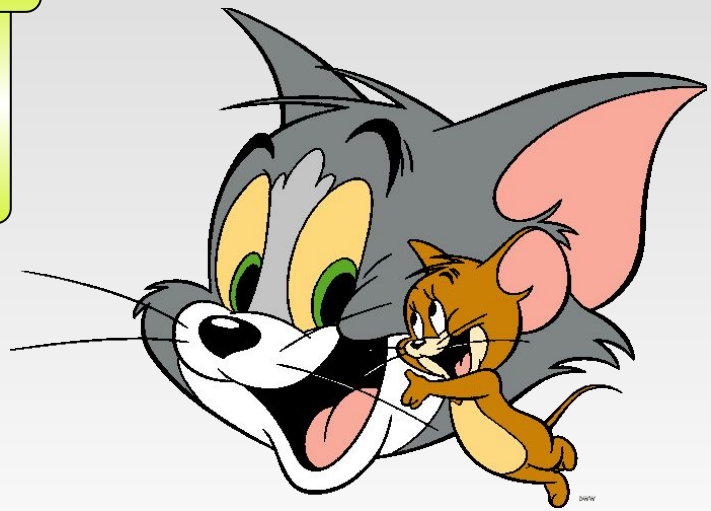

Точки и ломаные

6 класс.

Каратанова Марина Николаевна
МКОУ СОШ №256 ГО ЗАТО г.Фокино
Приморский край

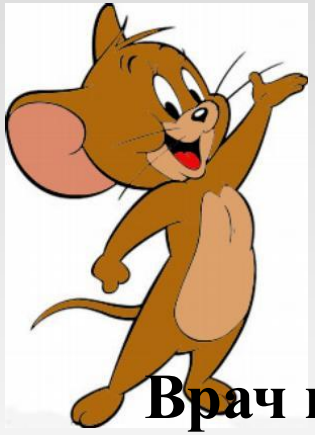

Разминка

№1

Врач прописал три укола. Через полчаса – укол.
Через сколько часов будут сделаны все уколы?

0,5 ч 0,5 ч

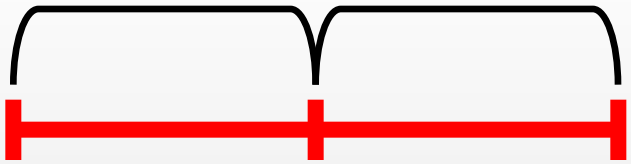

через 1 час

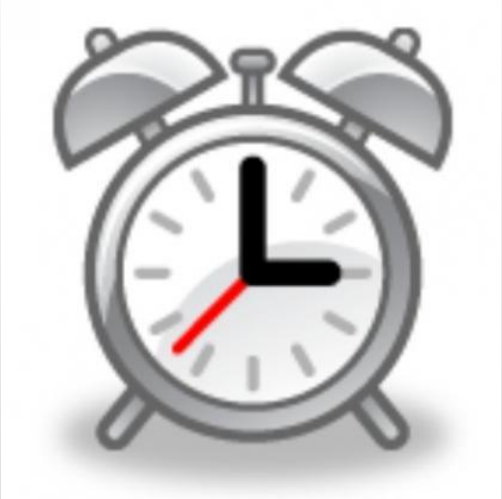

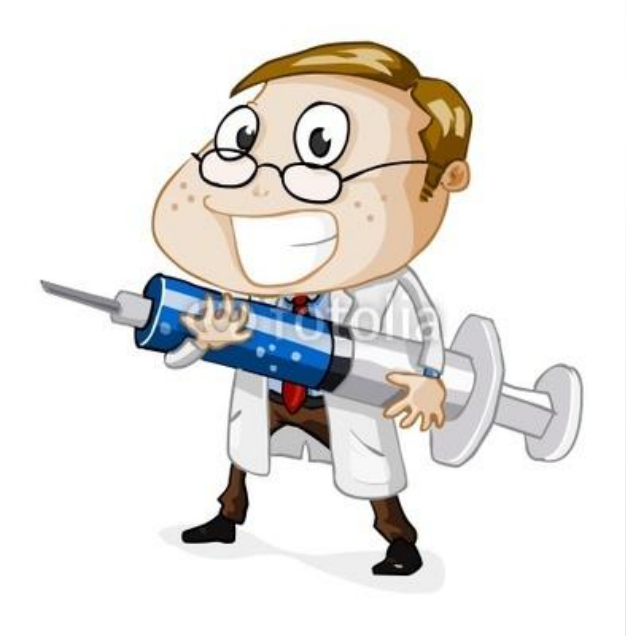

Ответ (2)

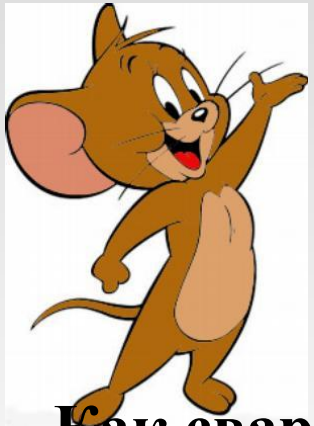

Разминка

№2

Как сварить яйцо за 2 минуты, если в вашем распоряжении всего пара песочных часов – на 5 и 3 минуты?

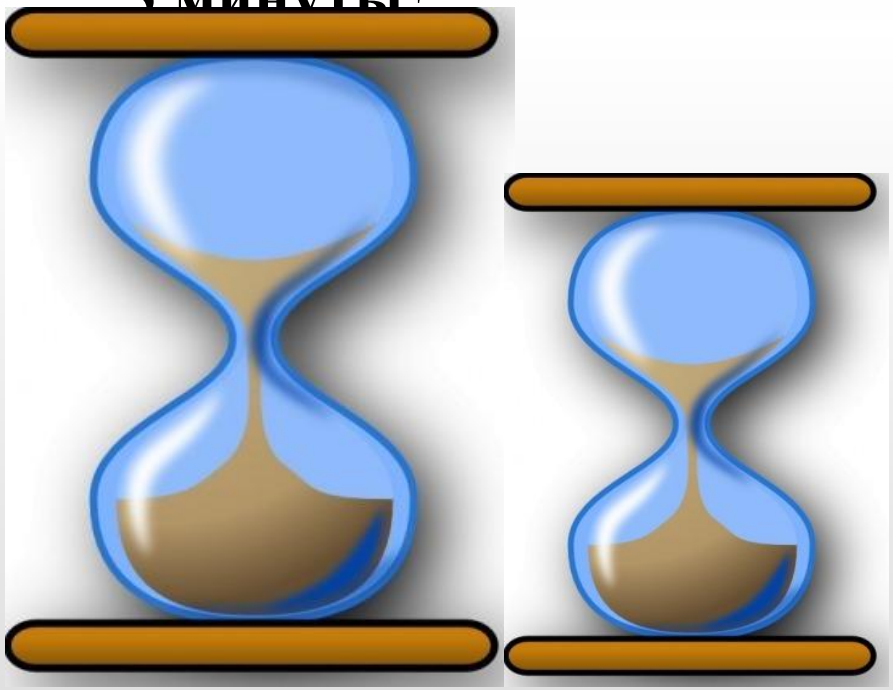

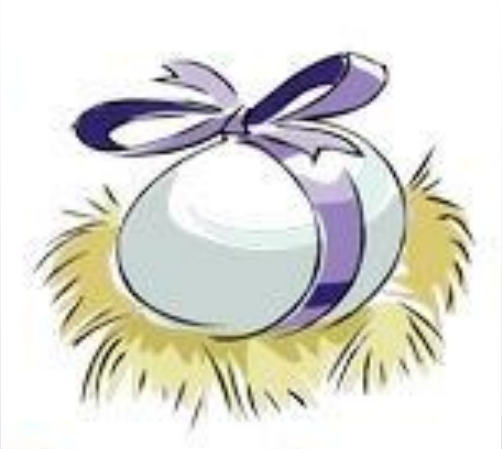

Решение

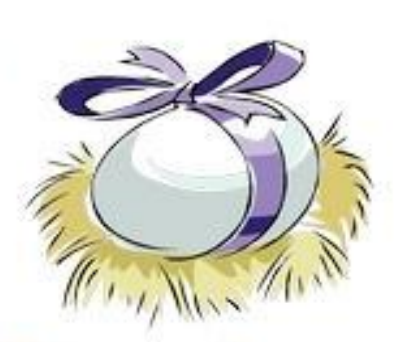

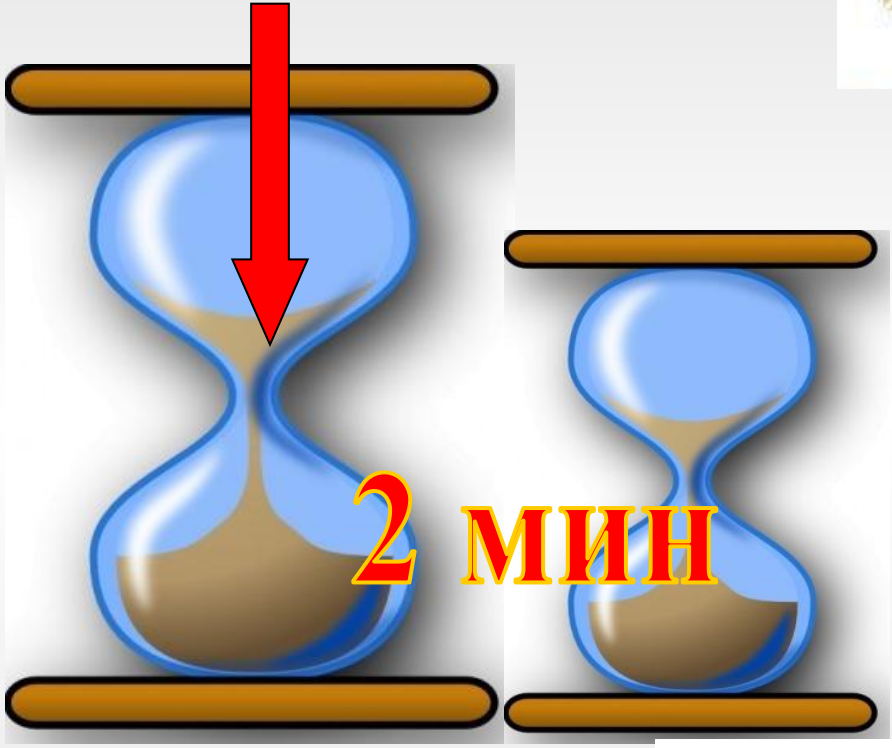
2 мин

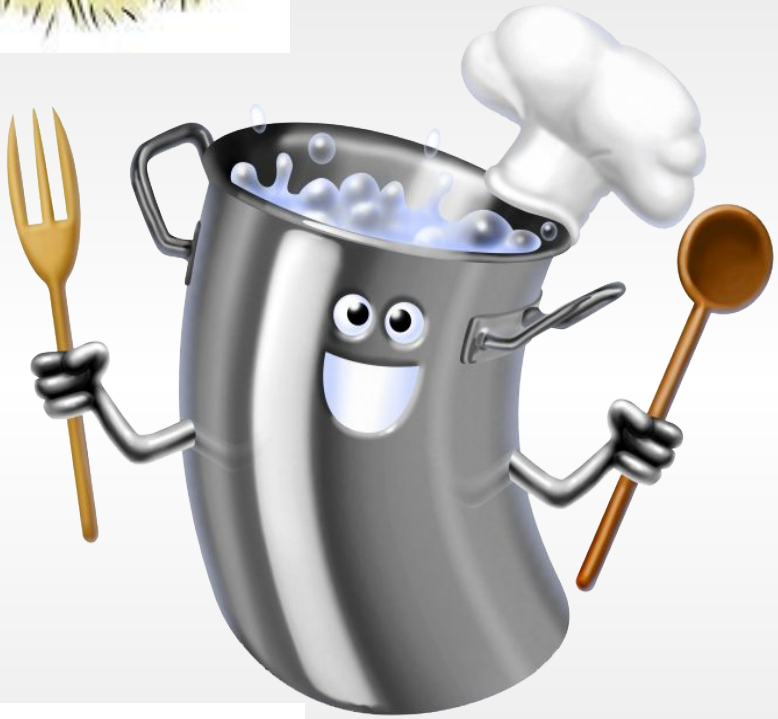

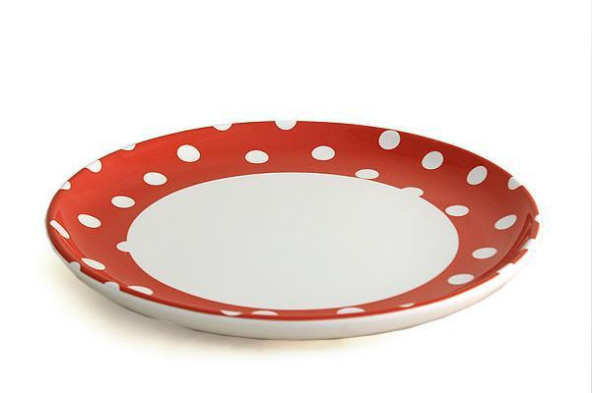

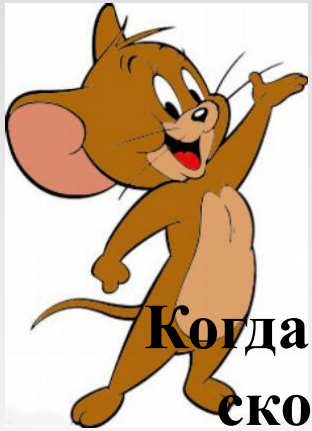

Разминка

№3

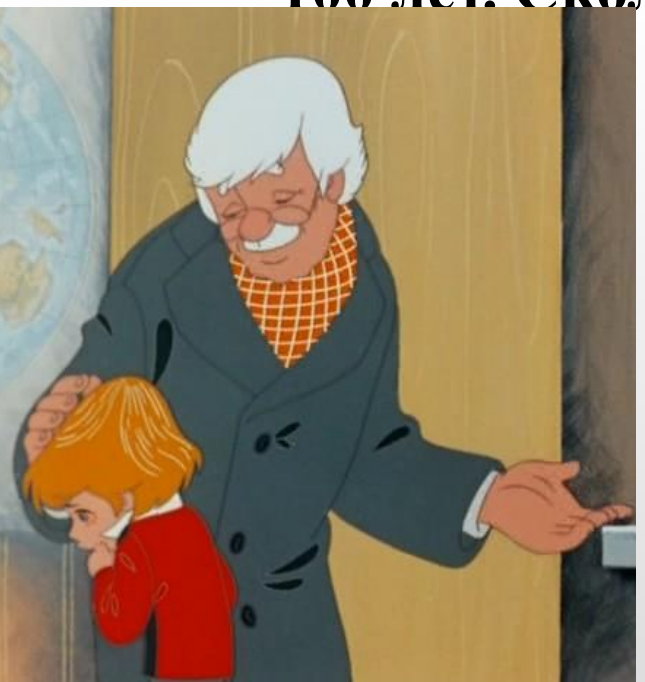

Когда внук спросил у дедушки, сколько ему лет, дед ответил: «Если я проживу ещё половину того, что я прожил, да ещё год, то мне будет 100 лет. Сколько

$$(100 - 1) : 3 \cdot 2 = 66$$

66 лет

Решение (2)

№1

Решение задач

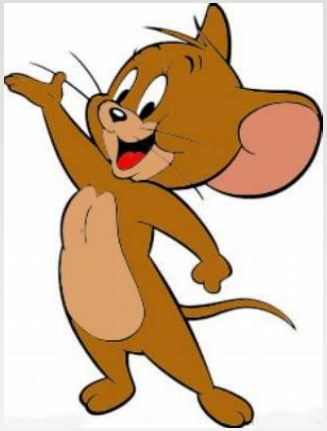

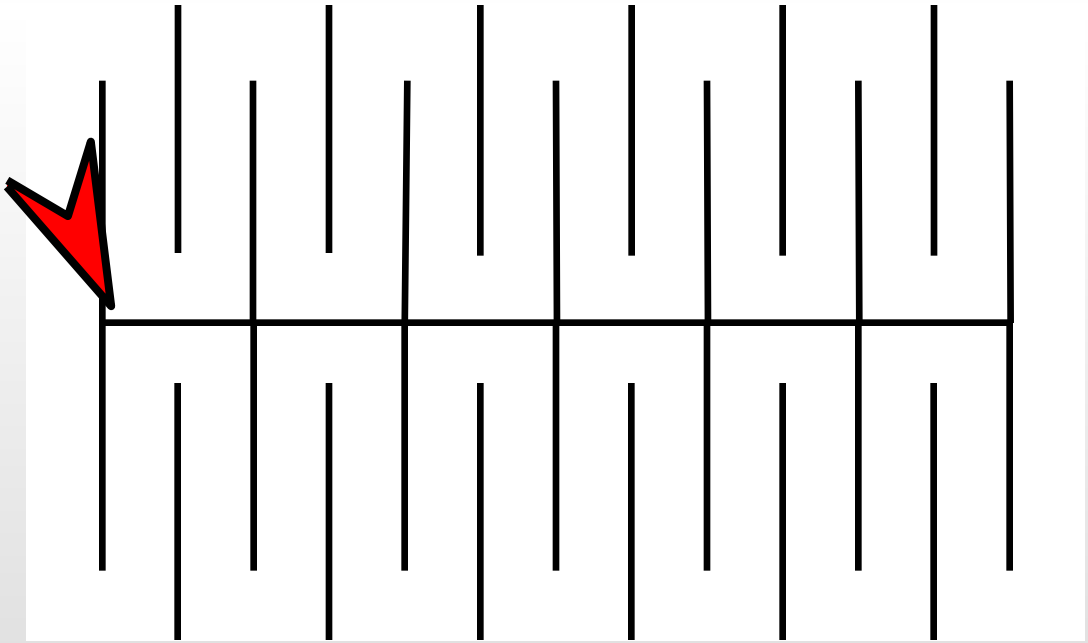

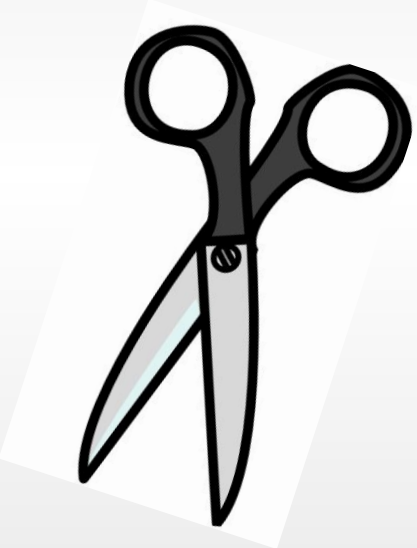

Можно ли в листе бумаги, вырванном из школьной тетради, прорезать такую дыру, в которую пролезет взрослый человек?

Решение (5)

№2

Решение задач

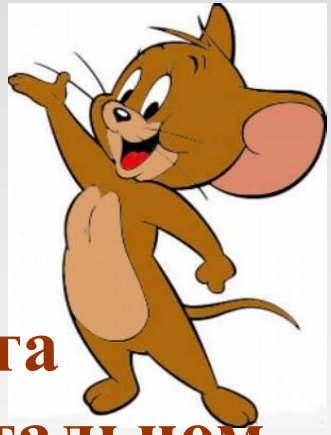

Девять точек расположены в виде квадрата по три в каждом вертикальном и горизонтальном рядах. Не отрывая от бумаги карандаша, изобразите четырёхзвенную ломаную, проходящую через все точки?

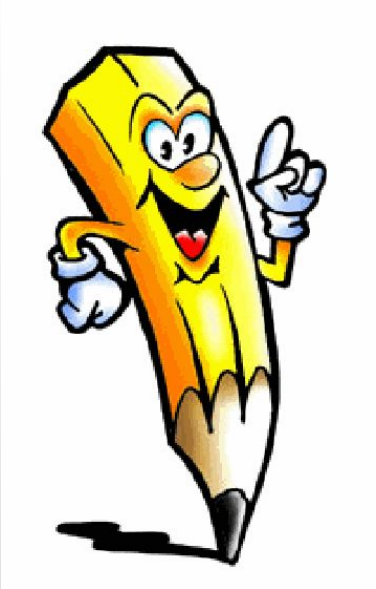

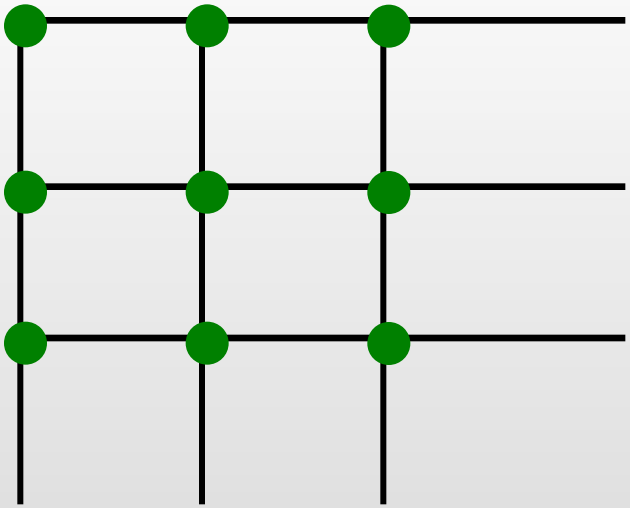

Решение

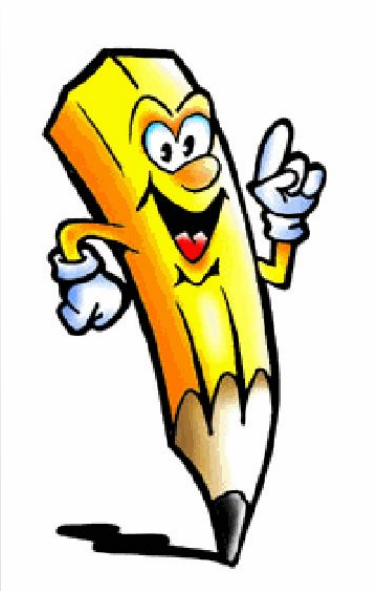

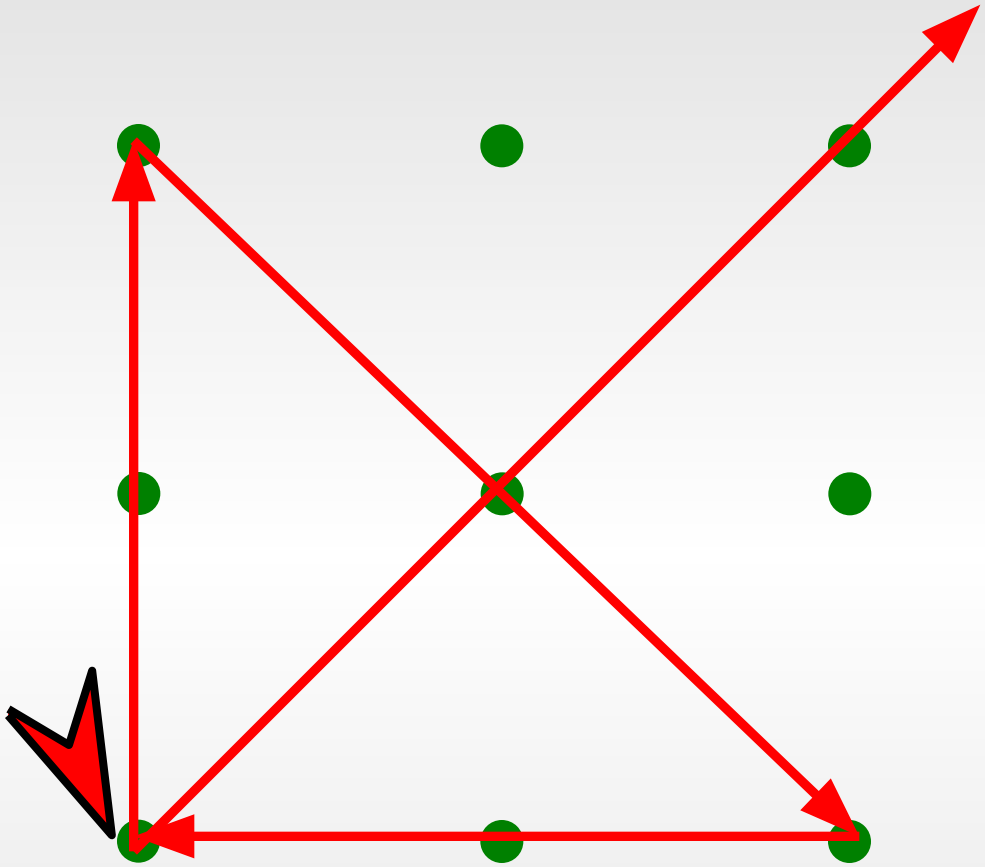

№3

Решение задач

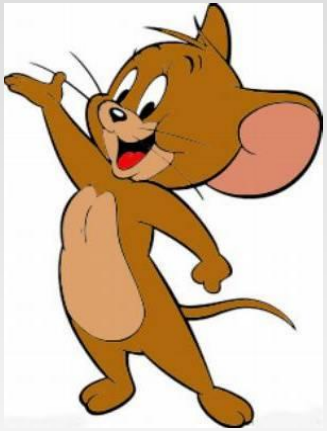

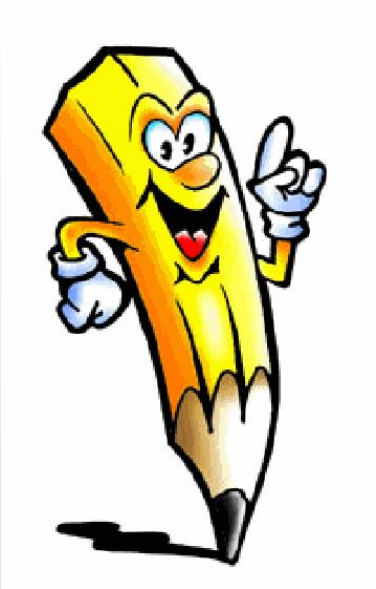

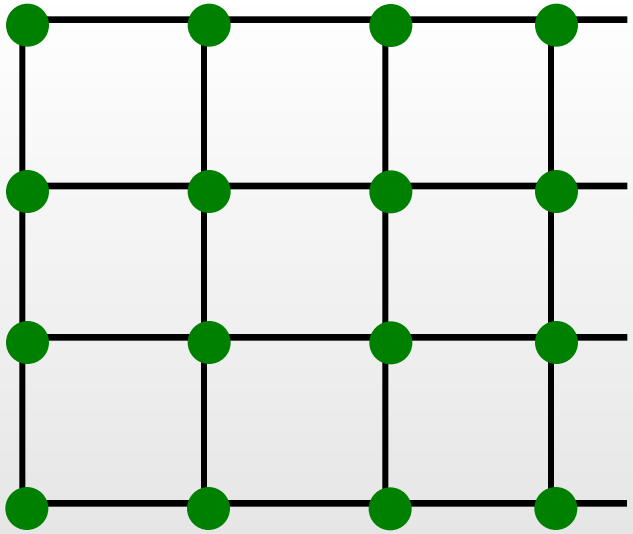

Как 16 точек пересечь шестью прямыми, не отрывая карандаша от бумаги и не проводя одной и той же линии дважды?

Решение

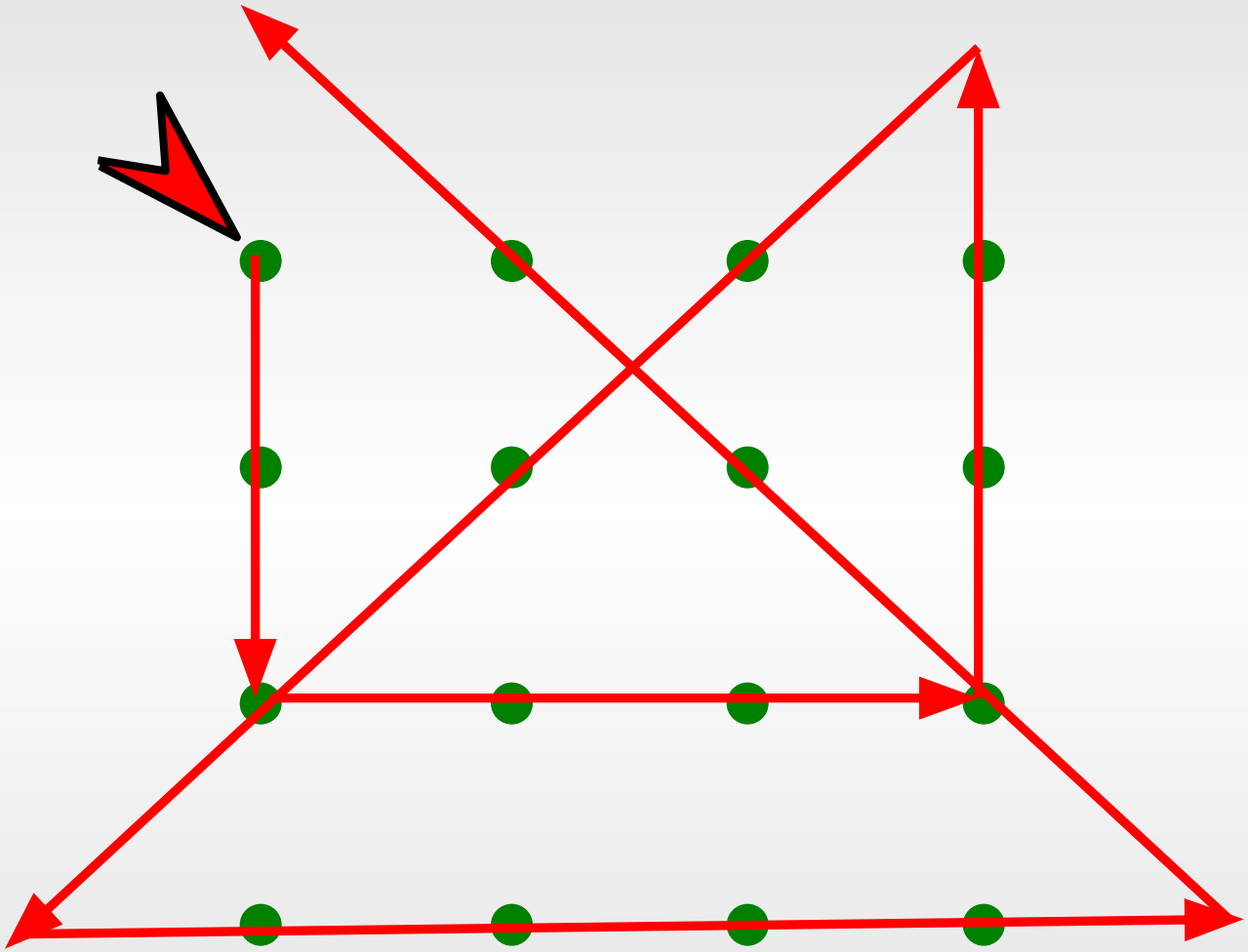

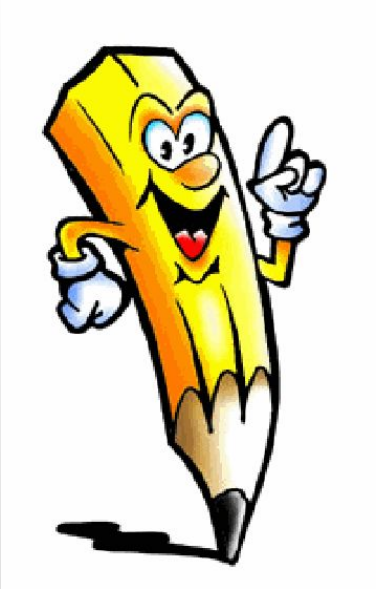

Одно из возможных решений.

№4

Решение задач

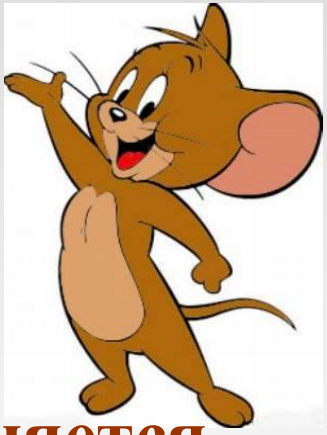

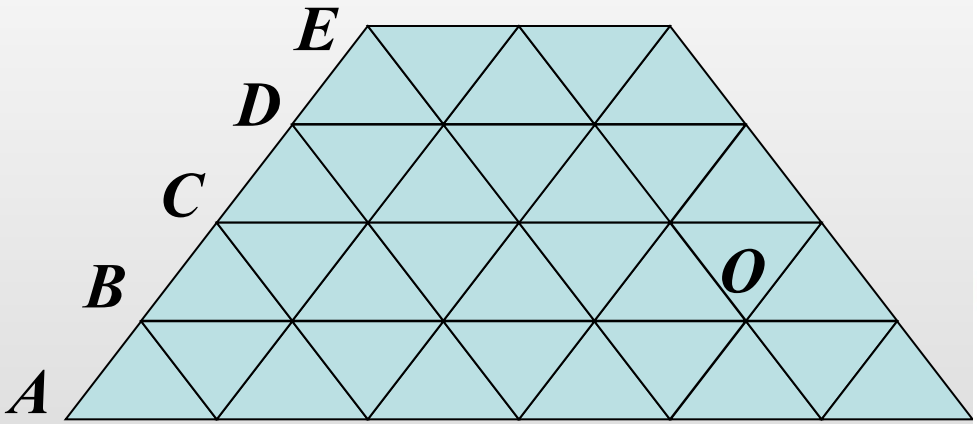

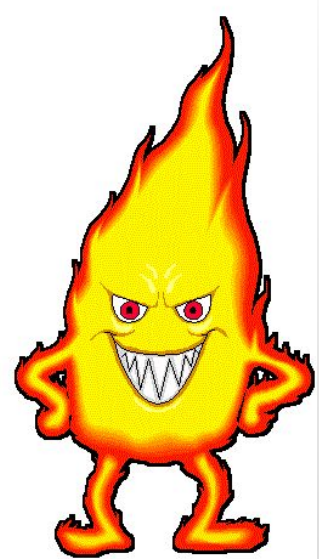

Треугольная сетка сделана из шнура, который может гореть. Огонь распространяется по шнуру с одной и той же скоростью по всем направлениям. Каждое звено сгорает ровно за 1 мин. какие из отмеченных звеньев сетки сгорят последними, если поджечь сетку в точке О? за какое время они сгорят?

Решение

A B C D E

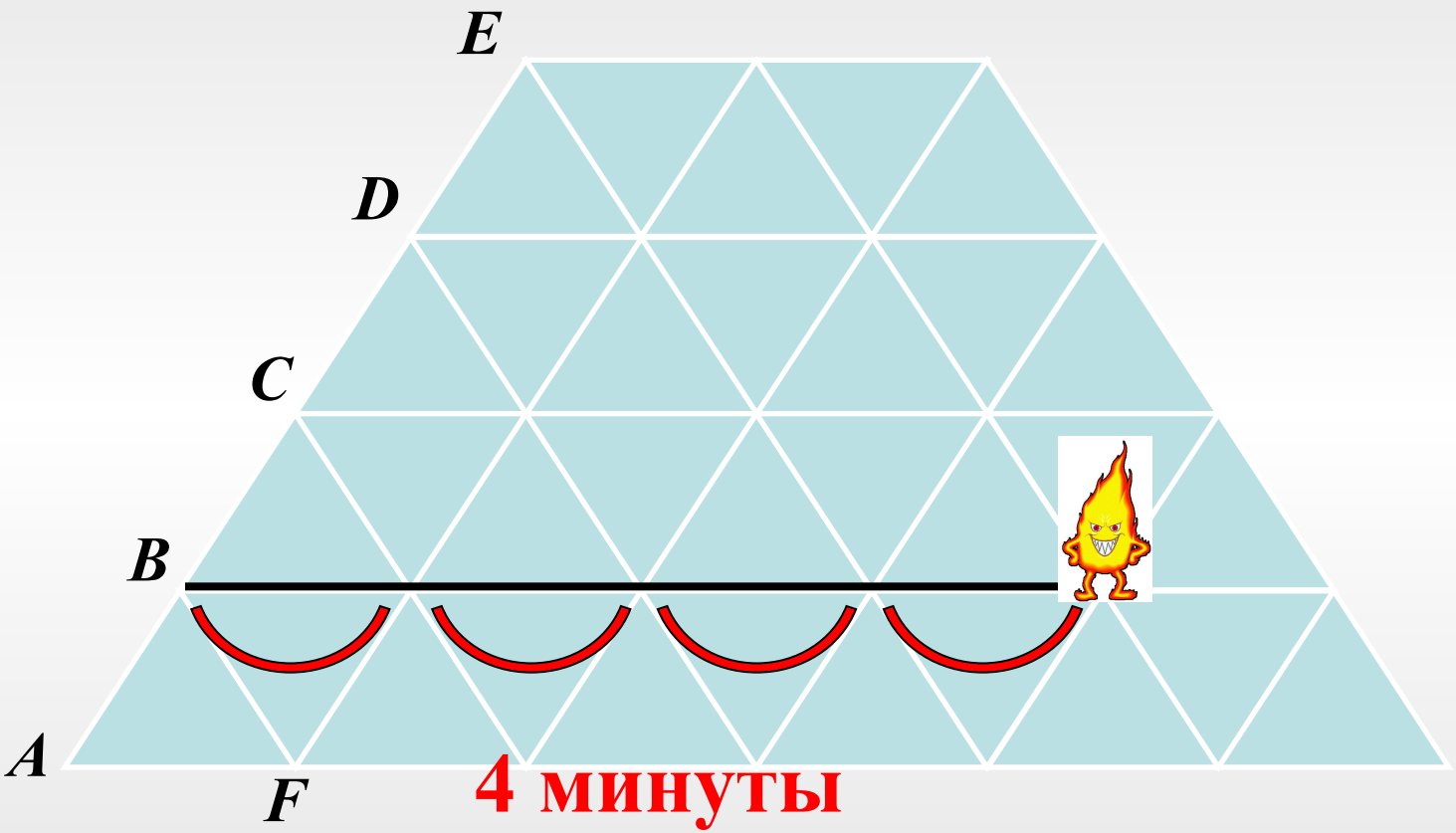

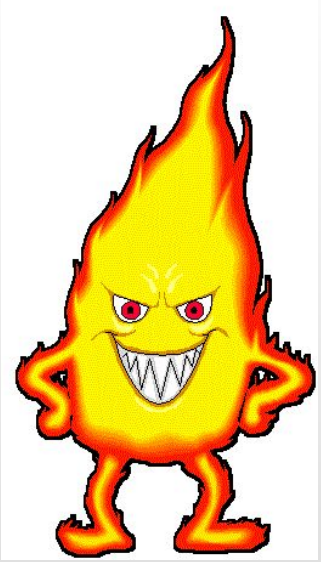

Ответ

A B C D E

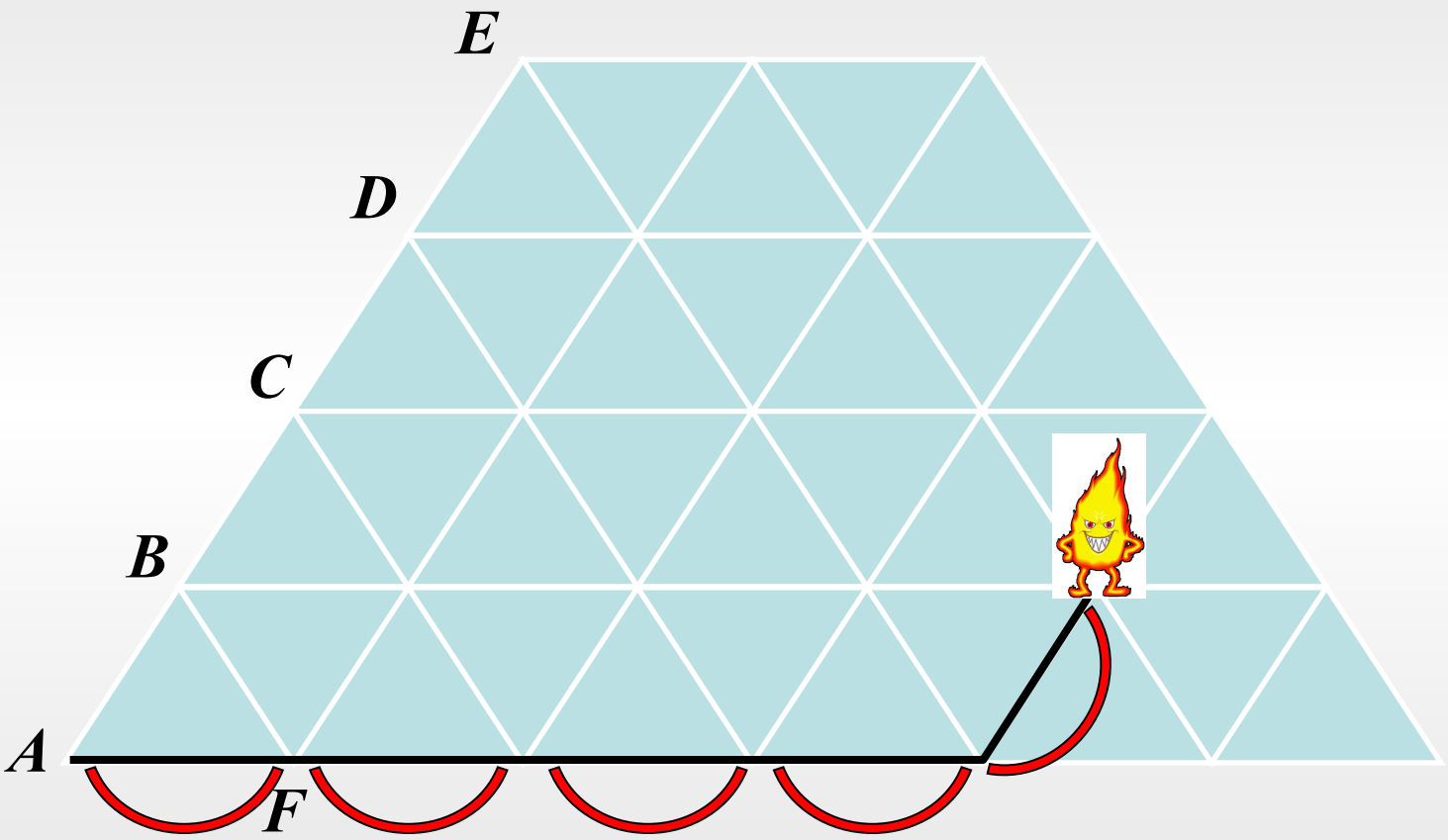

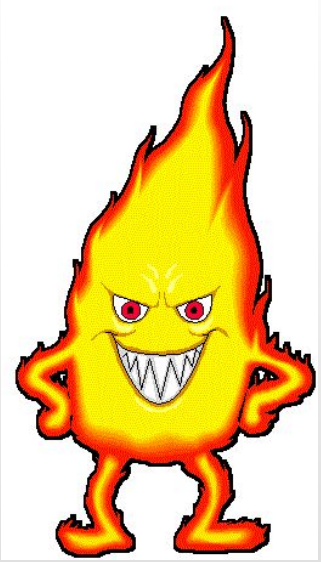

5 минут

Ответ

A B C D E

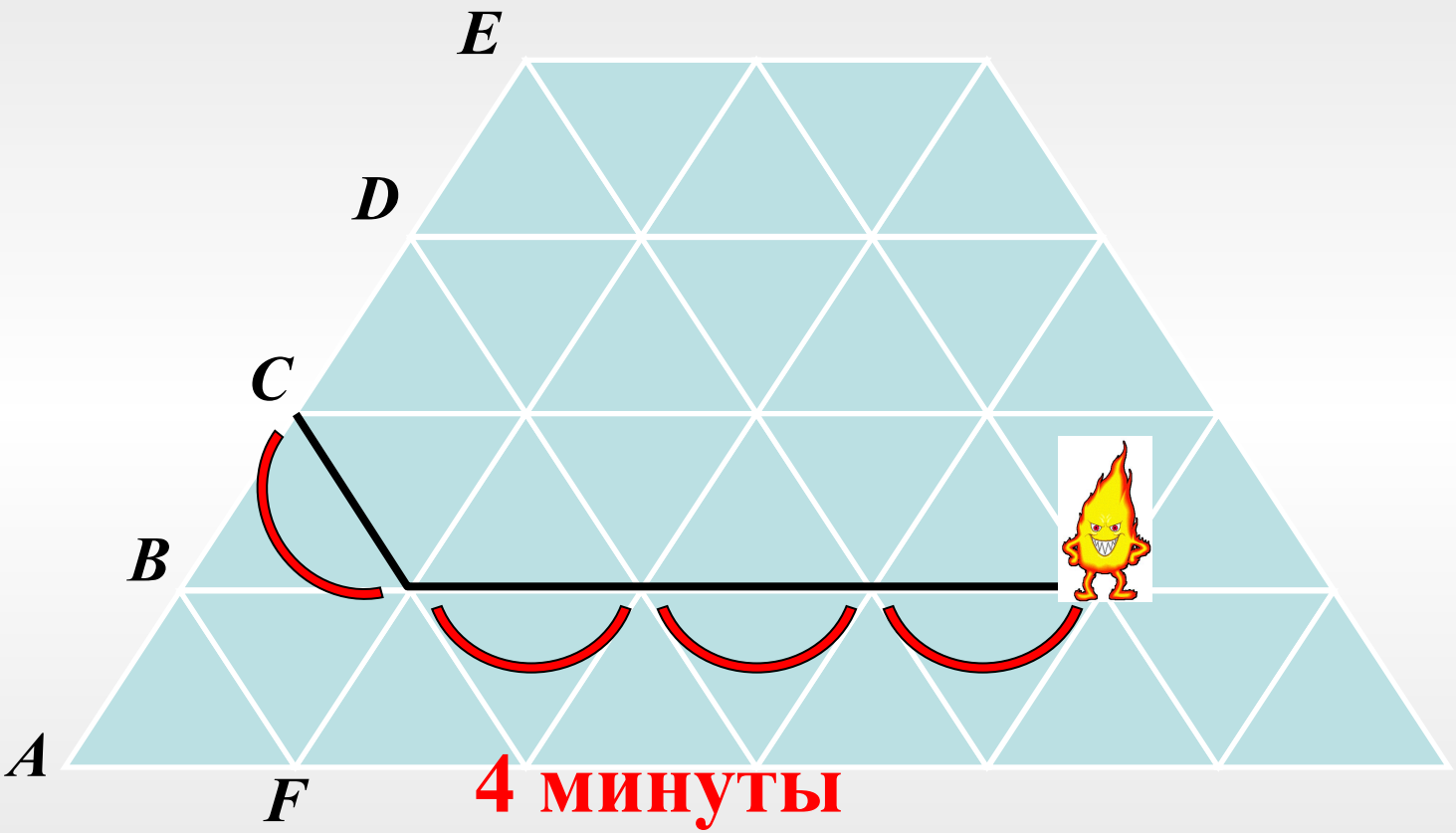

4 минуты

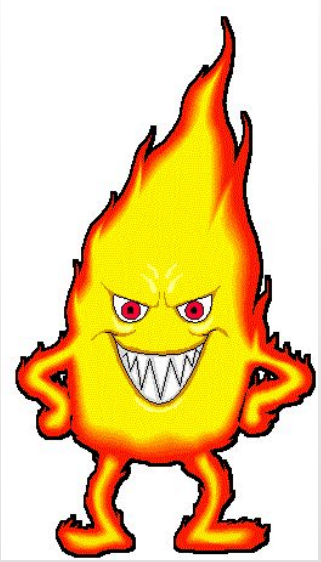

Ответ

A B C D E

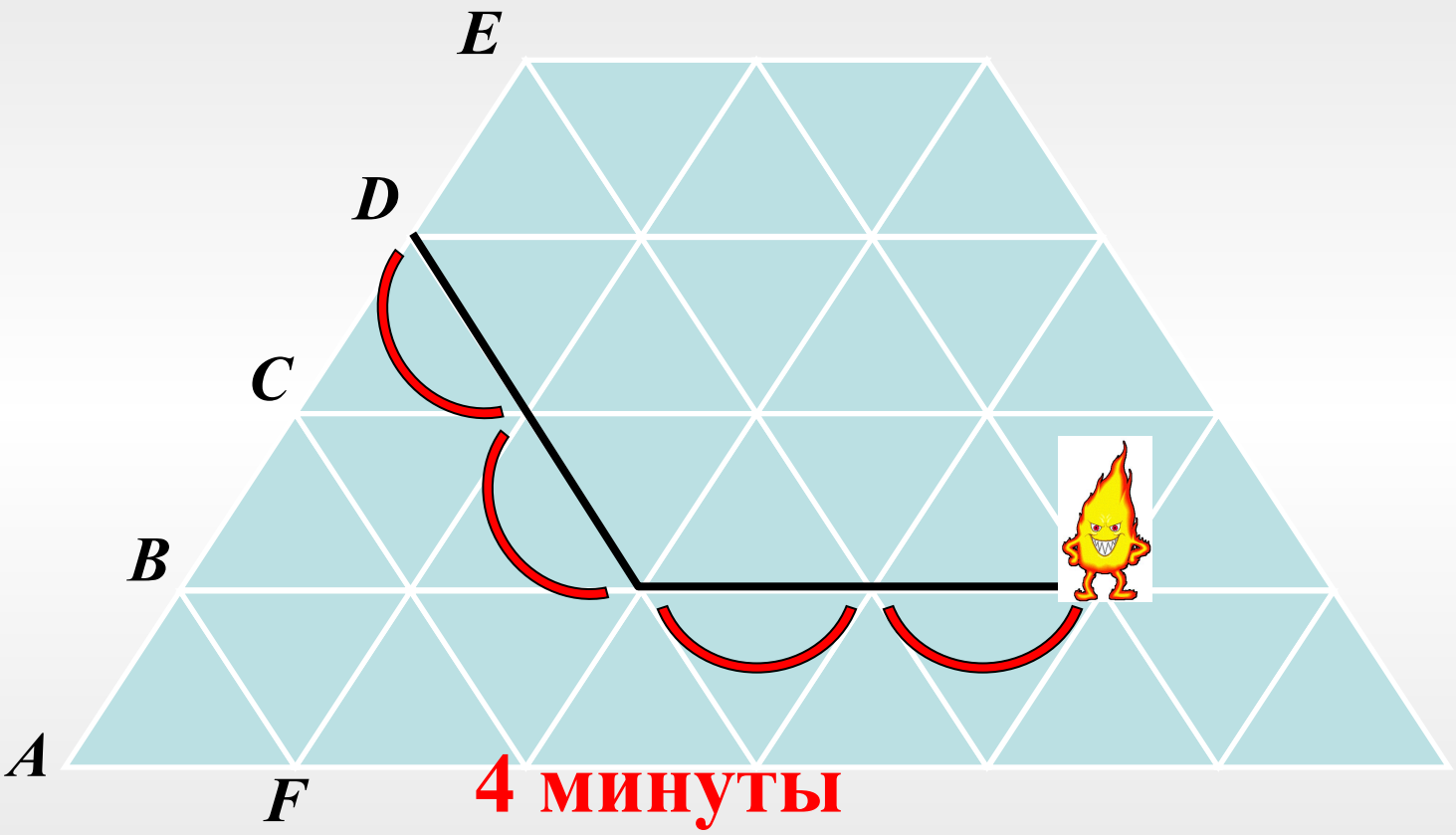

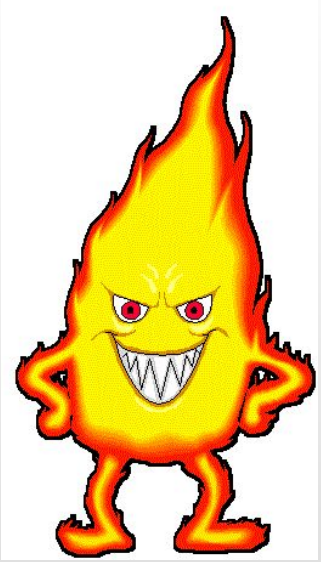

Ответ

A B C D E

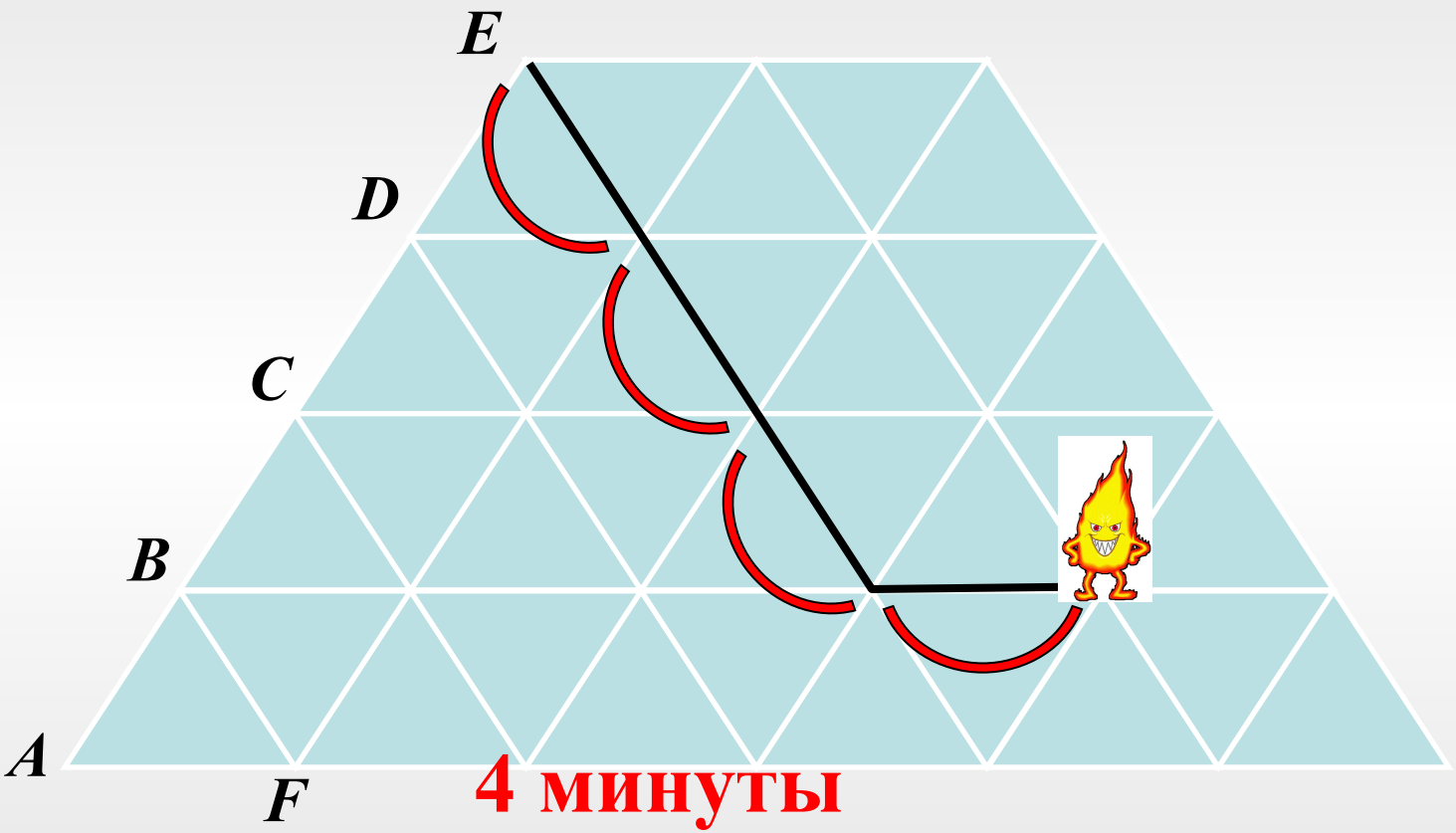

4 минуты

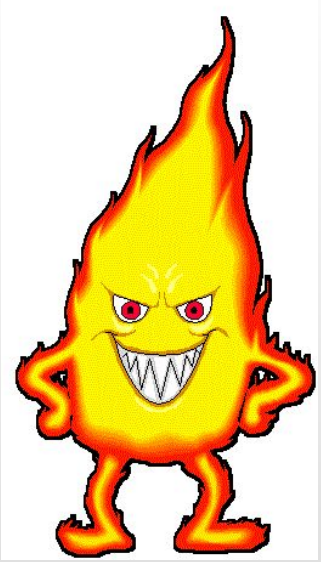

Ответ

A B C D E

AF

BA

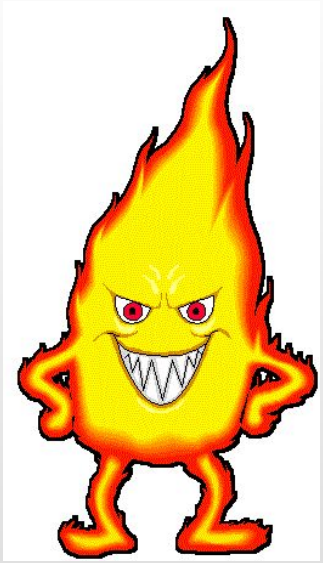

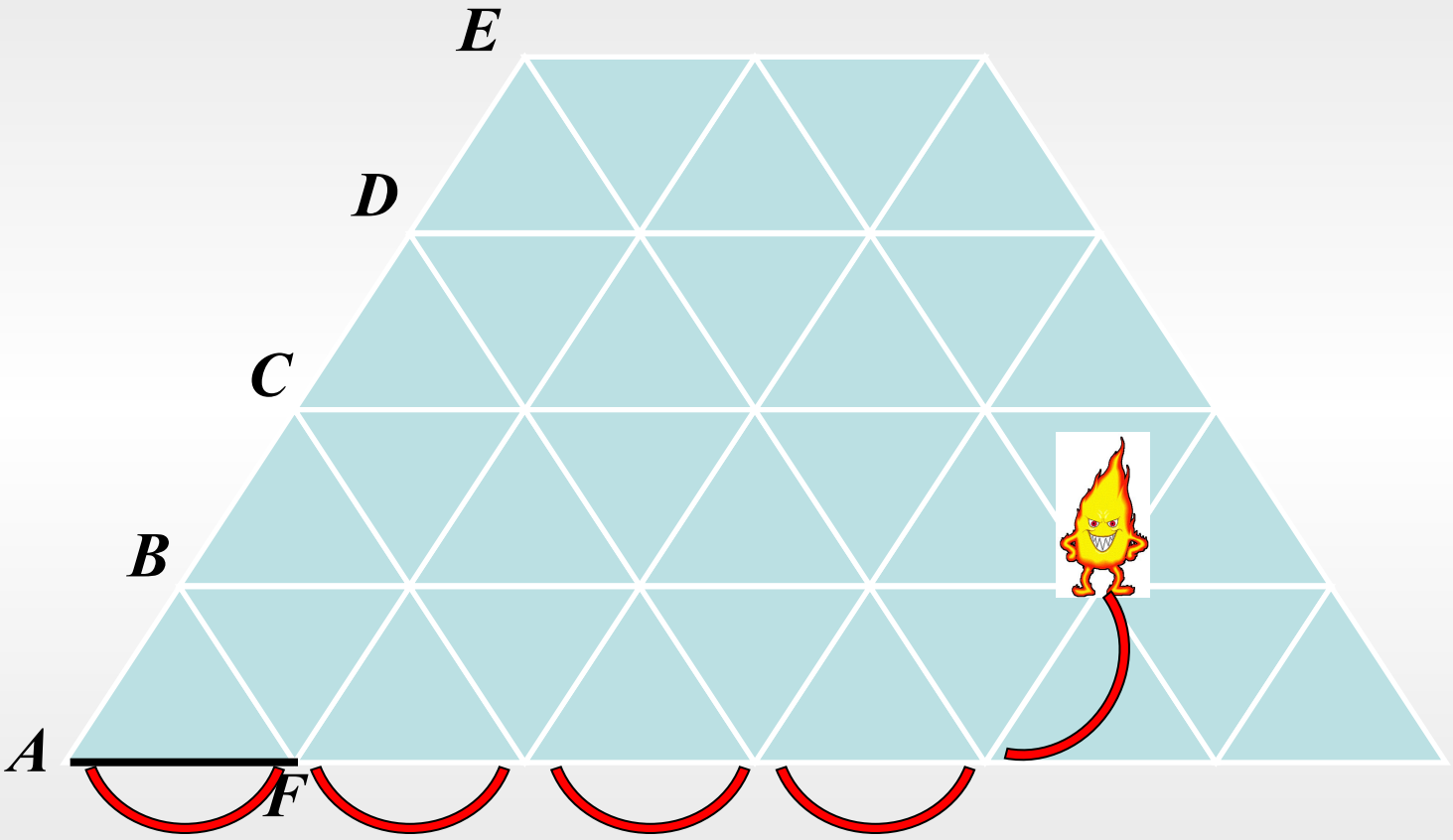

5 минут

A B C D E

AF

BA

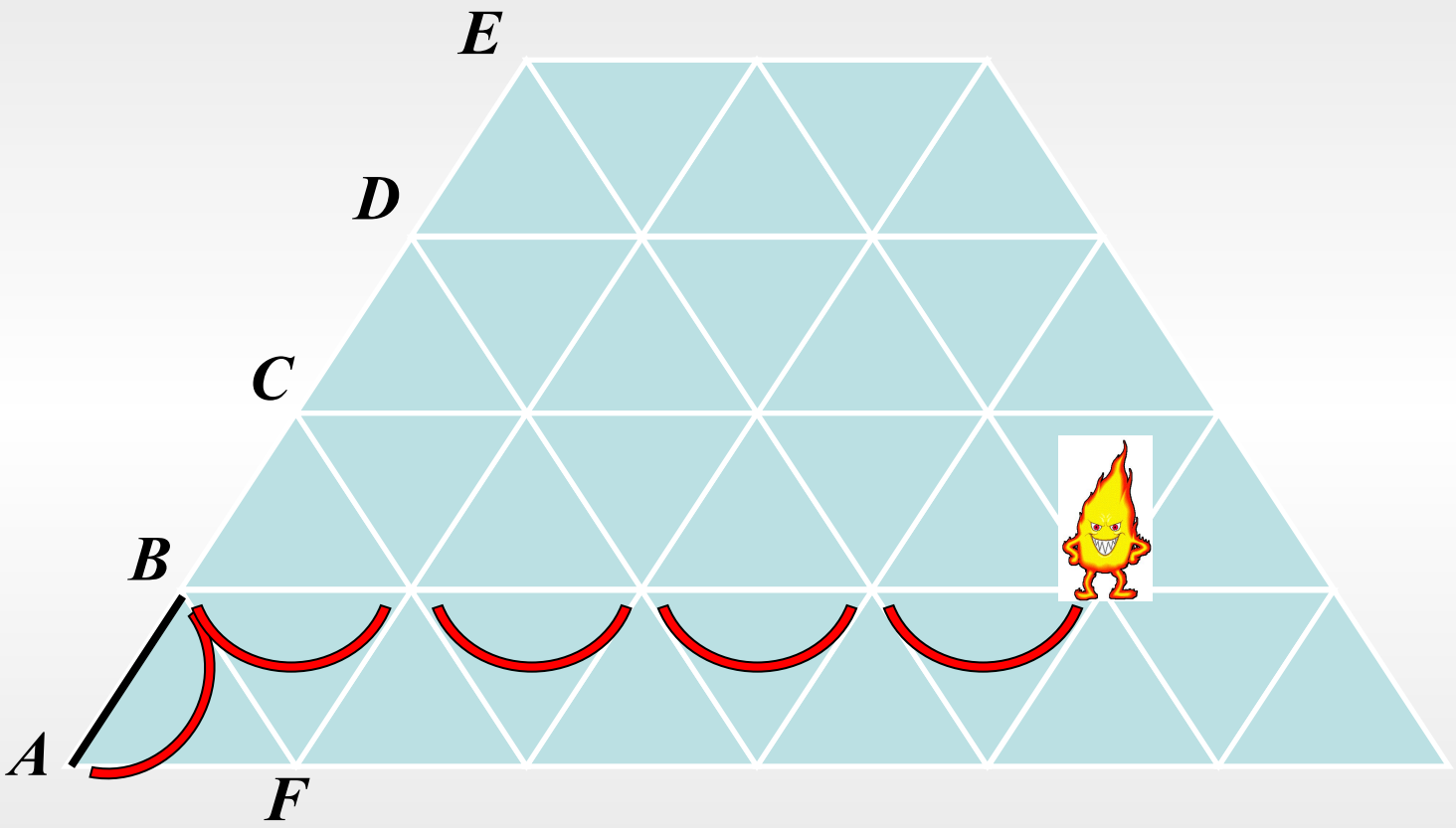

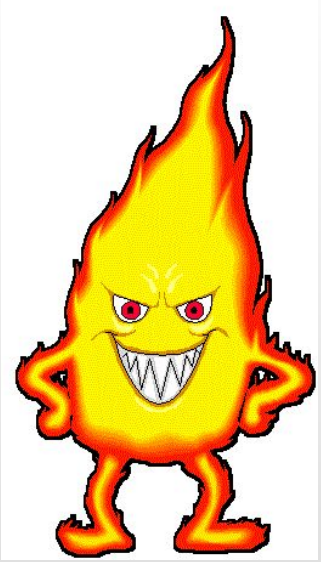

5 минут

№5

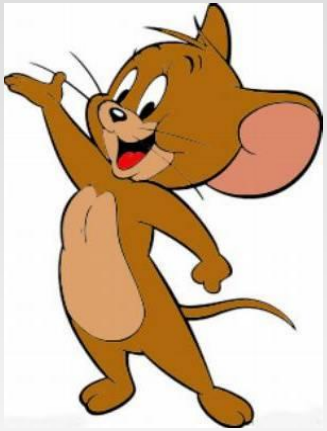

Решение задач

Улитка ползёт по столбу, высота которого 10 м. За день она проползает 4 м вверх, а ночью соскальзывает на 3 м вниз. За сколько дней доползёт улитка до конца столба?

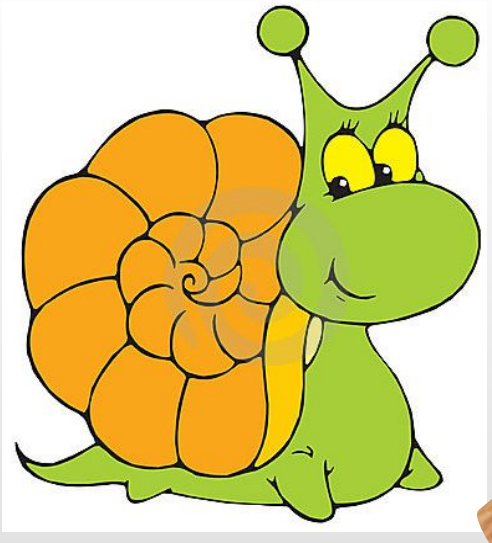

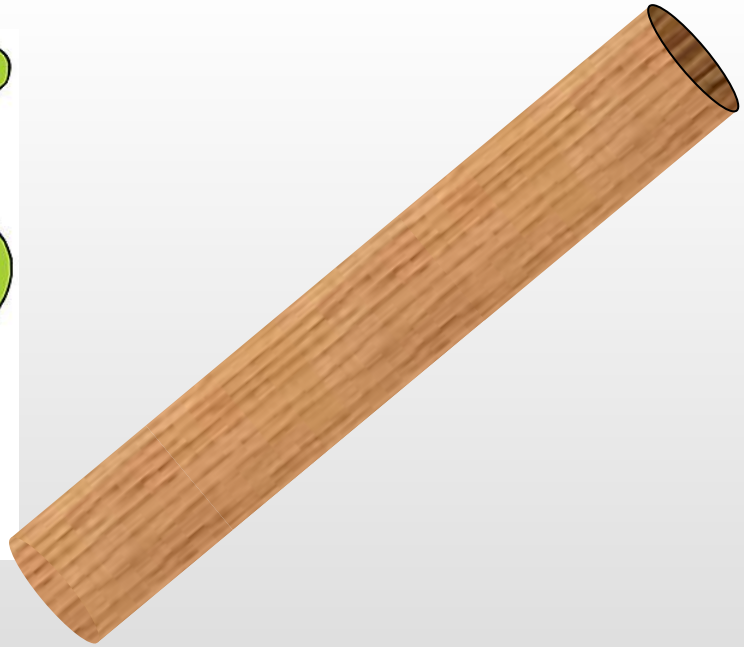

Решение

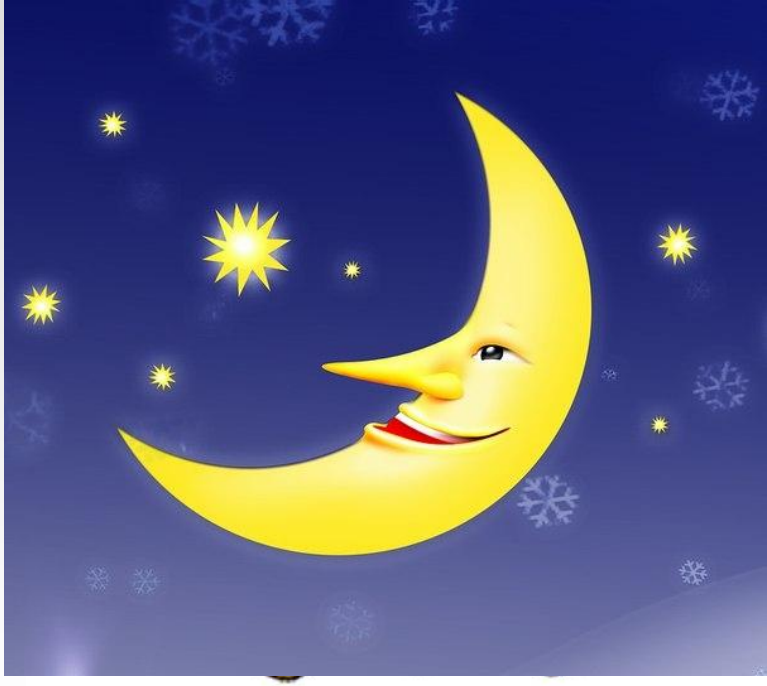

за 1 дней

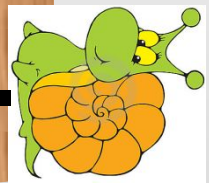

№6

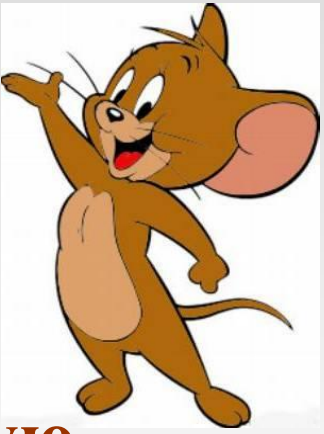

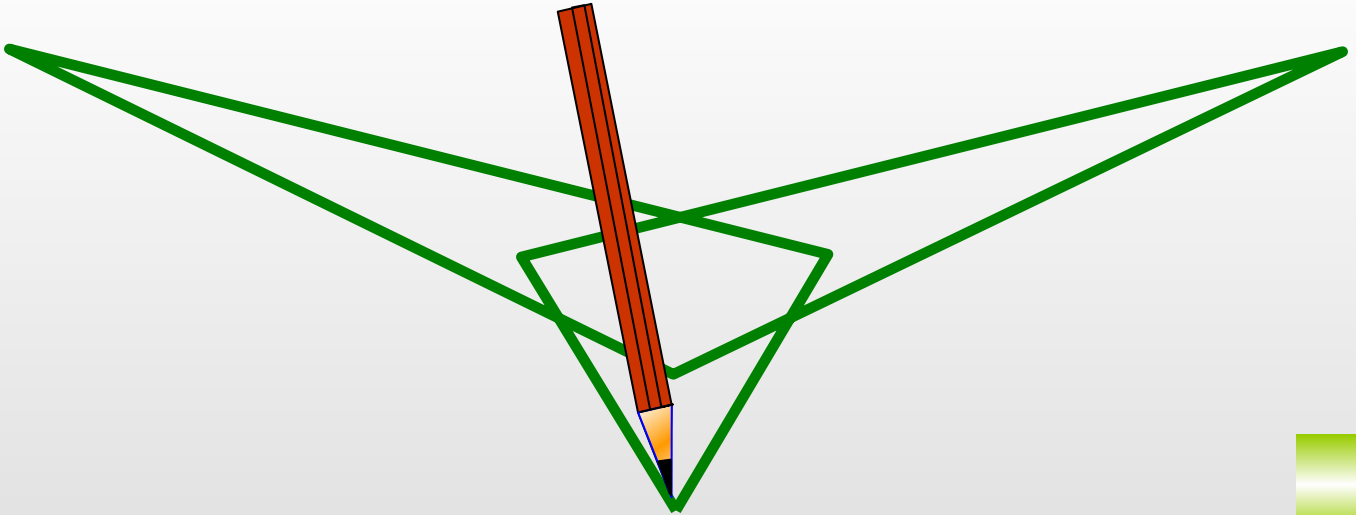

Решение задач

Попробуйте изобразить замкнутую ломаную, состоящую из 6 звеньев, каждое звено которой ровно один раз пересекается с каким-то другим звеном этой ломаной.

Ответ (3)

№7

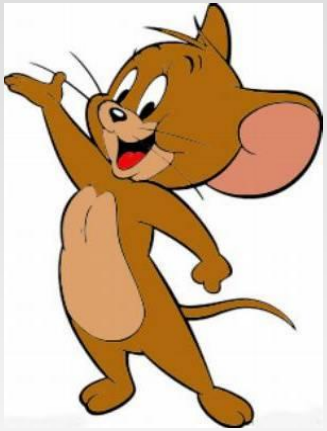

Решение задач

Кузнечик прыгает по прямой большими и малыми прыжками. Большой прыжок составляет 12 см, а малый – 7 см. Как ему попасть из точки О в точку А, находящуюся от неё на расстоянии 3 см?

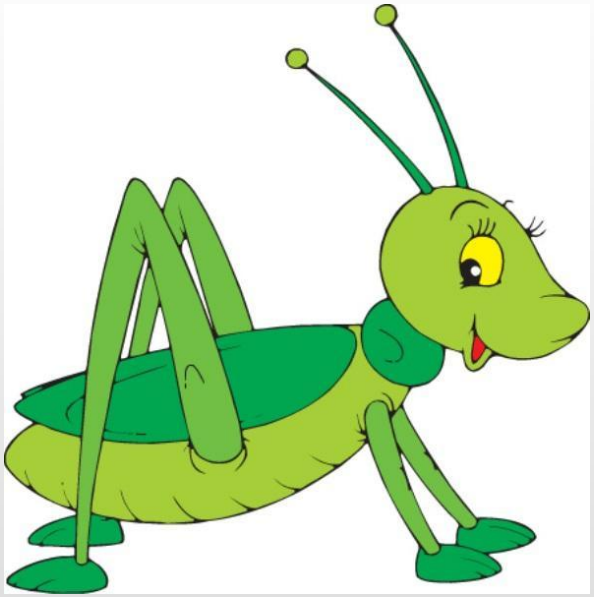

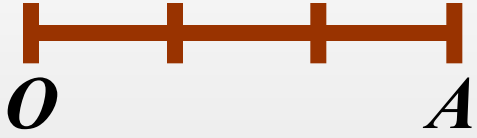

Решение

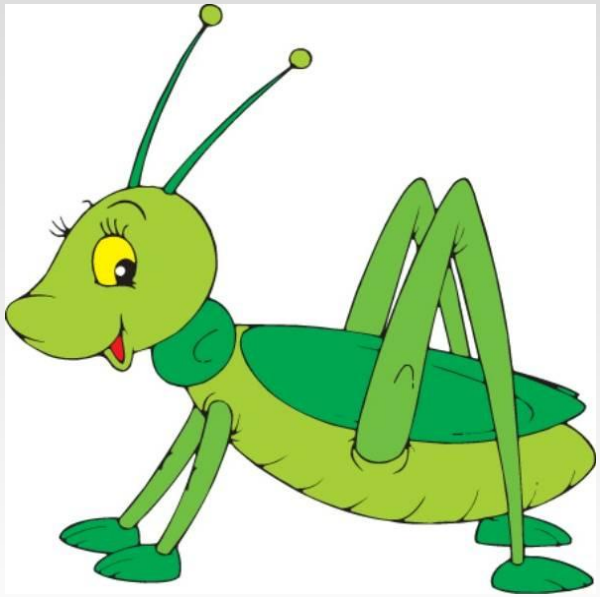

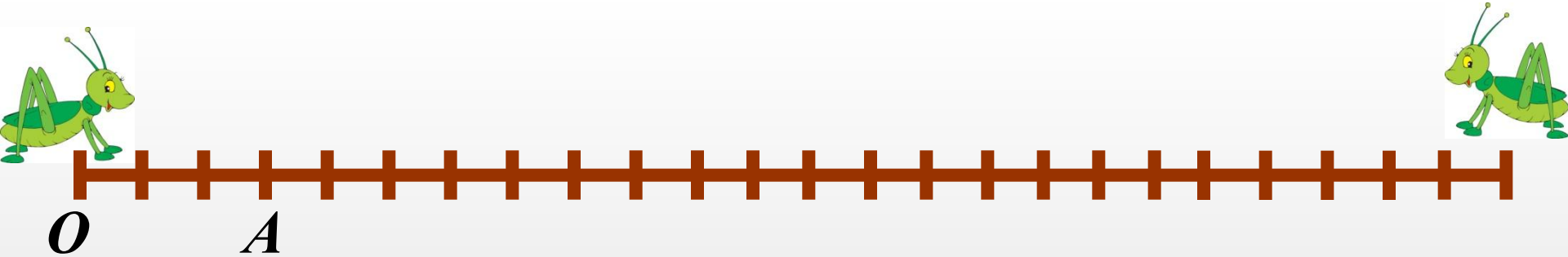

$$12 \cdot 2 - 7 \cdot 3 = 3$$

(см)

Ответ

Методическое пособие

Введение в геометрию. 6 класс: планирование, конспекты занятий / авт.-сост. И.В.Фотина. – Волгоград: Учитель, 2010.

Доктор со шприцем:
http://stat8.blog.ru/lr/0c2a12d7bae588855e3e7488968fc571

Часы:
http://www.tmbv.info/images/stories/com_form2content/p16/f4229/234.jpg

Песочные часы:
http://cdn.freebievectors.com/illustrations/7/h/hourglass-clip-art-1/preview.jpg

Клипарт. Яйцо:
http://i.allday.ru/uploads/posts/2009-03/1237323305_easter_png_008.jpg

Огонёк:
http://img-fotki.yandex.ru/get/5007/kosmetik-tiande.5/0_5a5f3_10a90310_XL

Улитка:
http://www.cvkeskus.ee/make-a-wish/uploads/882300__1323953525.jpg

Дедушка и внук:
http://sovetskiymultik.at.ua/_ph/171/937190946.jpg

Тарелка:
http://www.lafarg.ru/files/catalog/imgs/IMA0148I-DA1665AL.jpg

Карандаш:
http://orongoi.ucoz.ru/_nw/22/91569905.gif

Солнышко:
http://www.chinamobil.ru/bb/files1/22134_1358598219.jpg_197.jpg

Луна:
http://cs405028.userapi.com/v405028942/26ea/BDpCSKHvnic.jpg

Кузнечик:
http://adgustum.ru/products_pictures/04-046.jpg

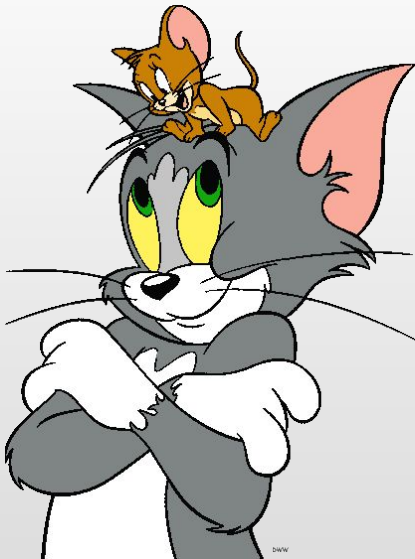