Тренажер игра с применением технологического приема «Интерактивная раскраска»

Формирование элементарных математических представлений
образовательная область «Познавательное развитие»

«Задачки от Утенка»

Старшая группа

Автор: Ежова Ирина Анатольевна
МБДОУ «Детский сад №7 «Ромашка»
город Богородск Нижегородской области

2018 год

Цель: Упражнять в устном счете в пределах 10, закрепить умение решать задачи.

Задачи:

1. Совершенствовать умения прибавлять и вычитать в пределах 10;
2. Создать условия для развития логического мышления, сообразительности, внимания;
3. Воспитывать самостоятельность, умение понимать учебную задачу и выполнять её самостоятельно;
4. Воспитывать интерес к математическим занятиям.

ДОРОГОЙ ДРУГ!

Предлагаю тебе решить несколько задач. Если ты ответишь правильно, картинка раскрасится.

УДАЧИ !

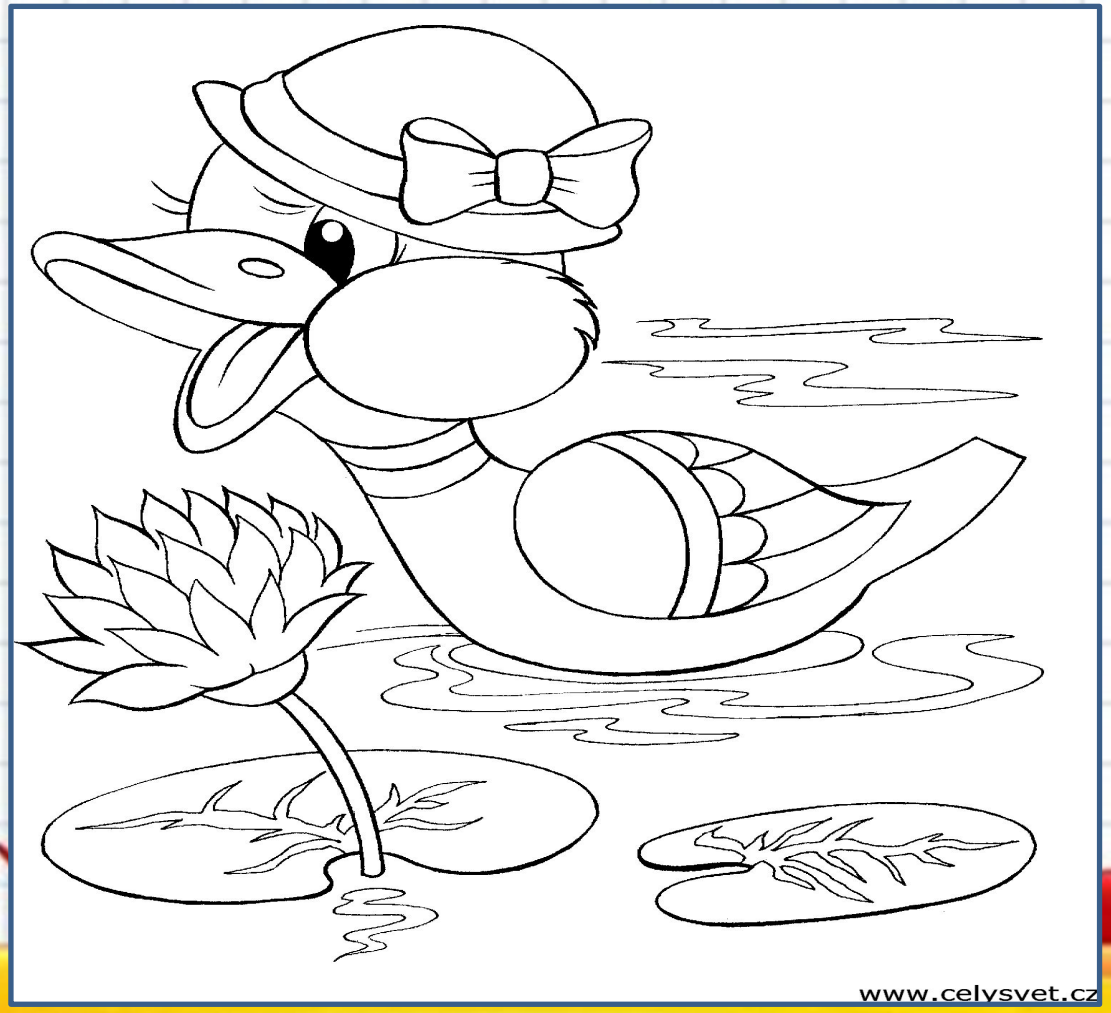

На забор взлетел петух,
Повстречал ещё там двух.
Сколько стало петухов?

4

7

3

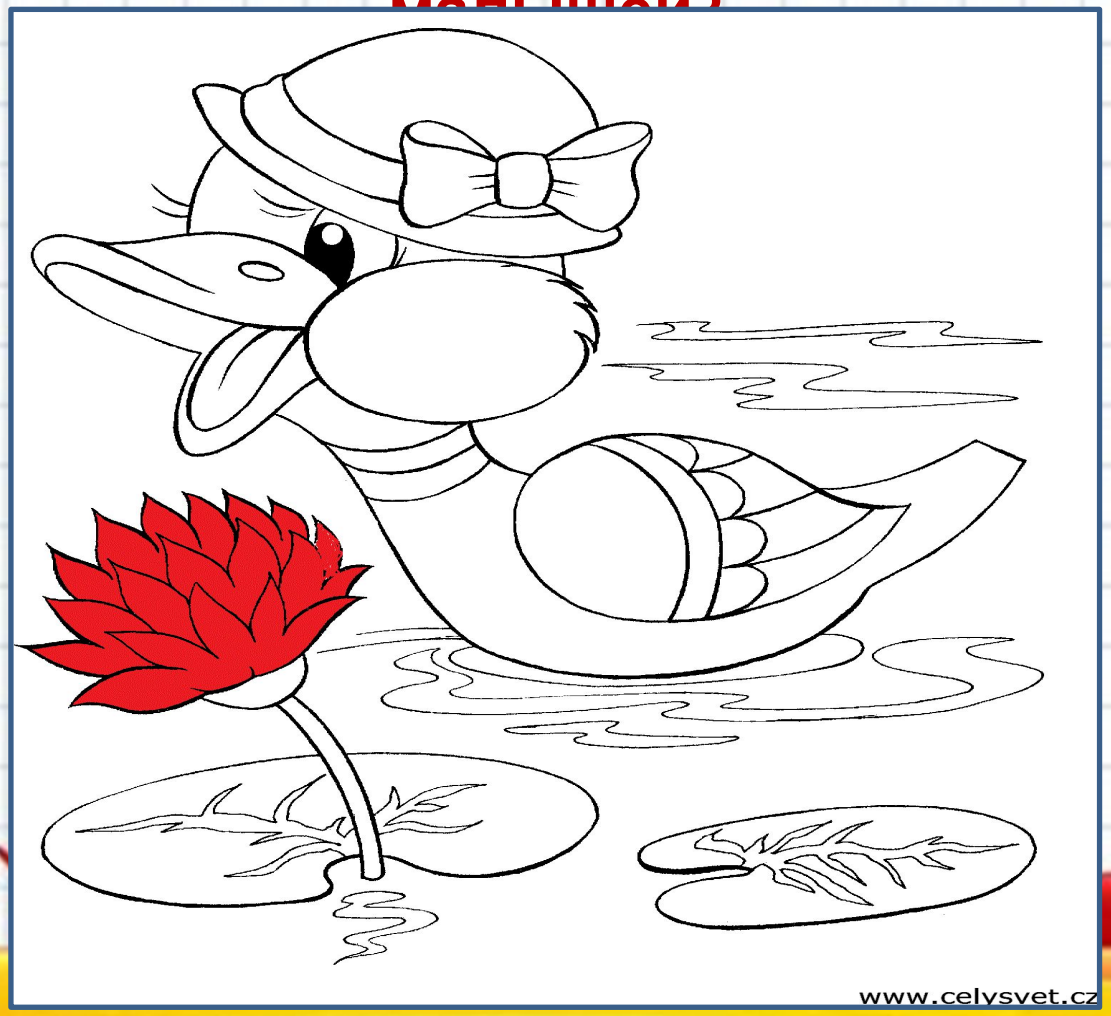

четыре гусенка и двое утят

В озере плавают, громко кричат.
А ну, посчитай поскорей -
Сколько всего в воде мальчишей?

8

6

2

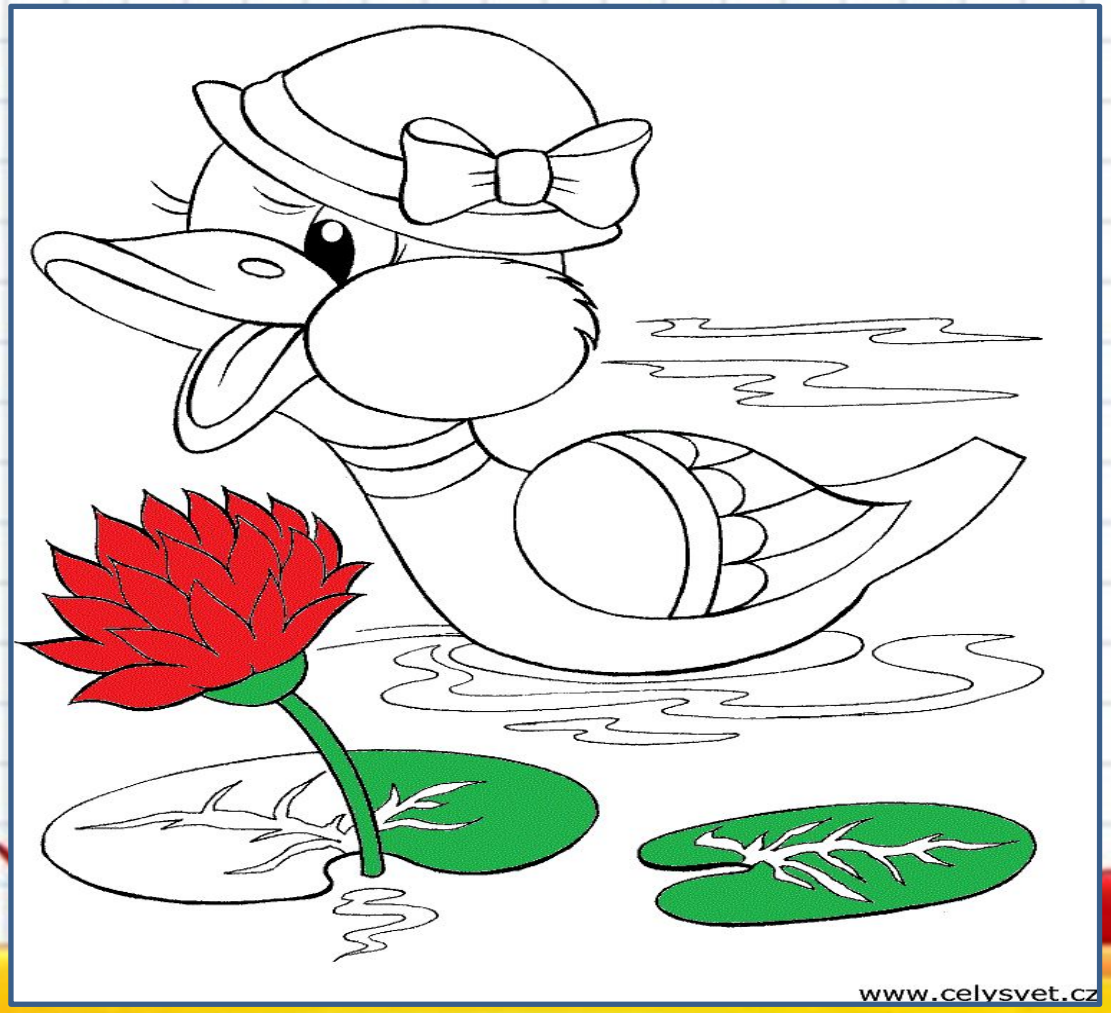

Пять цветочков у Наташи,
И ещё два дал ей Саша.
Кто тут сможет посчитать,
Сколько будет два и пять?

4

7

9

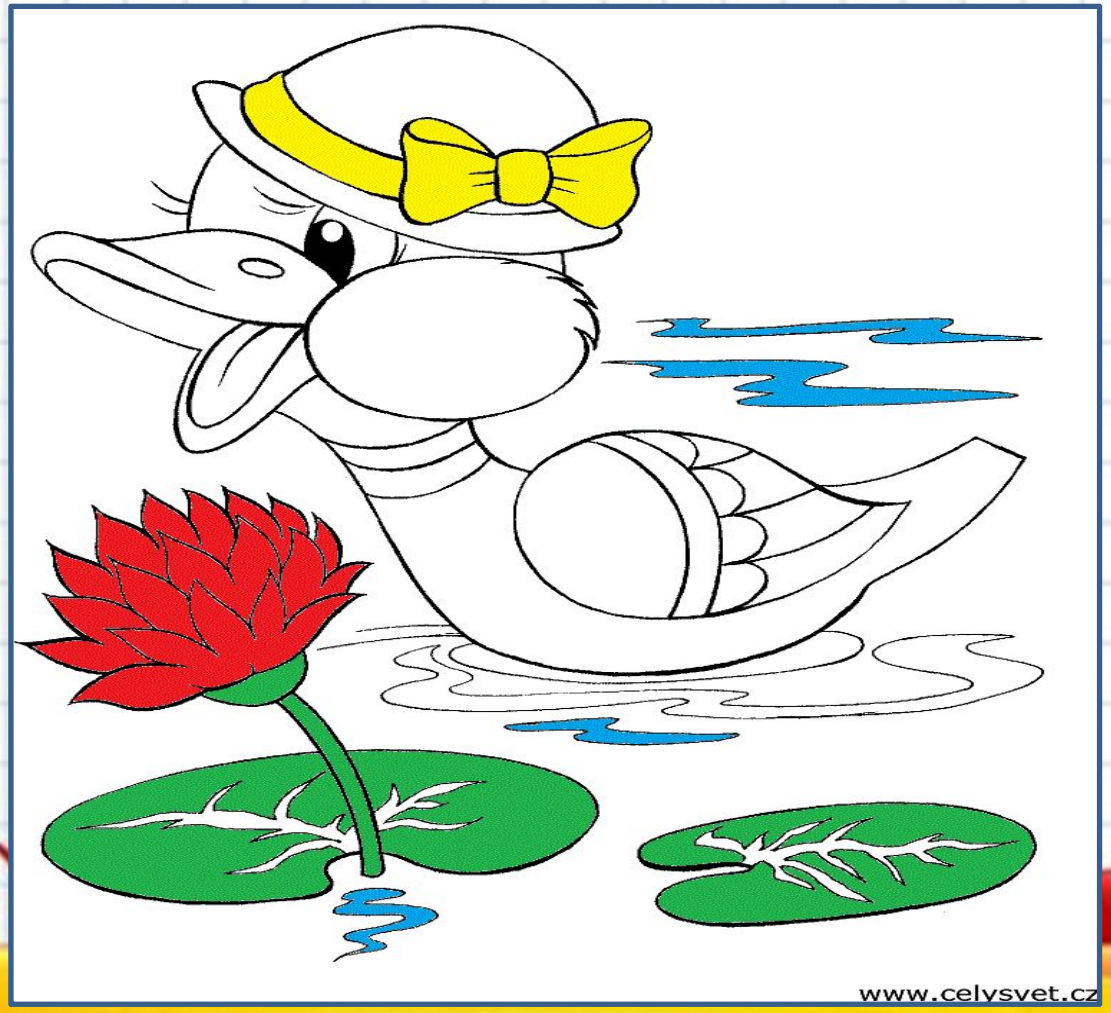

Привела гусыня – мать
Шесть детей на луг гулять.
Все гусята, как клубочки,
Три сынка, а сколько дочек?

1

5

3

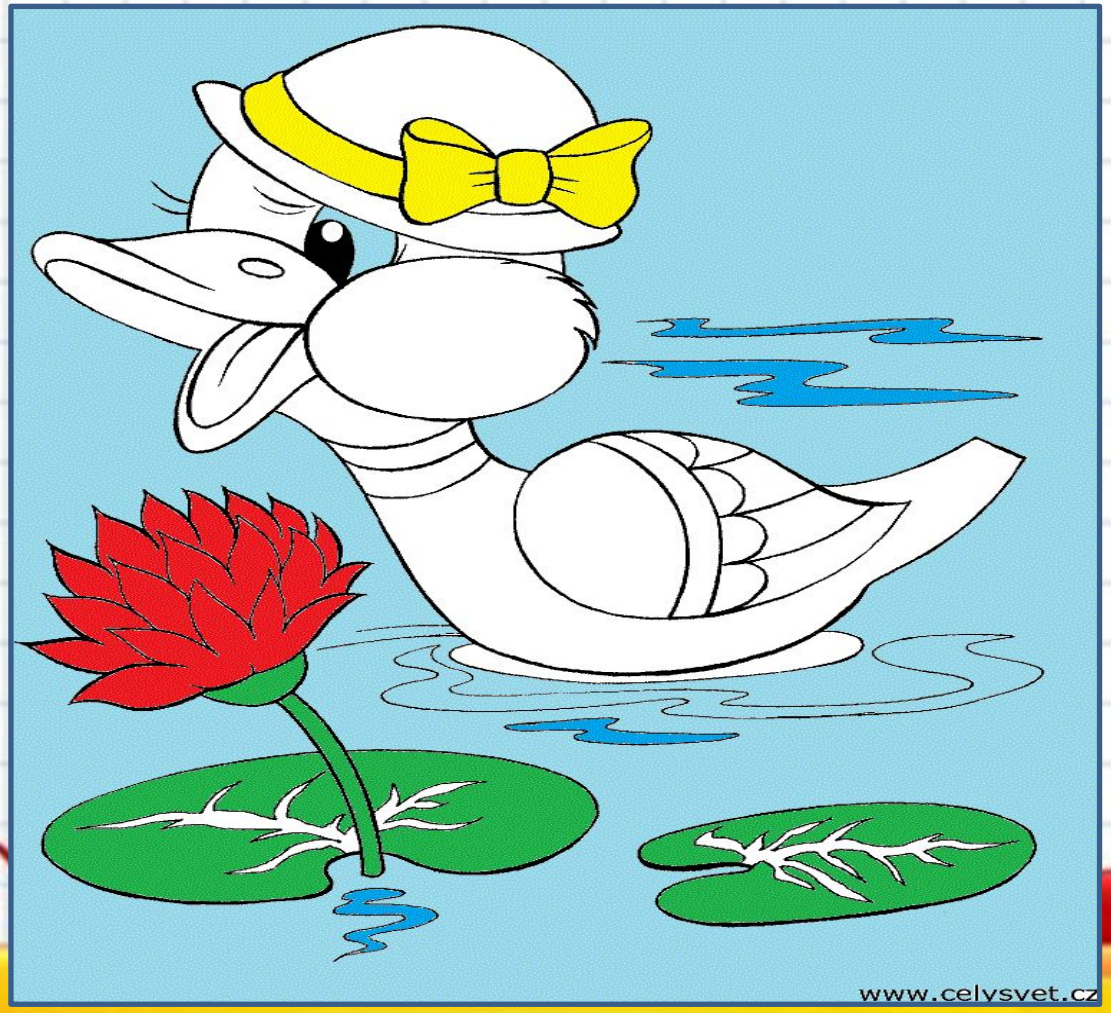

Четыре спелых груши
На веточке качалось
Две груши снял Павлуша,
А сколько груш осталось?

2

8

3

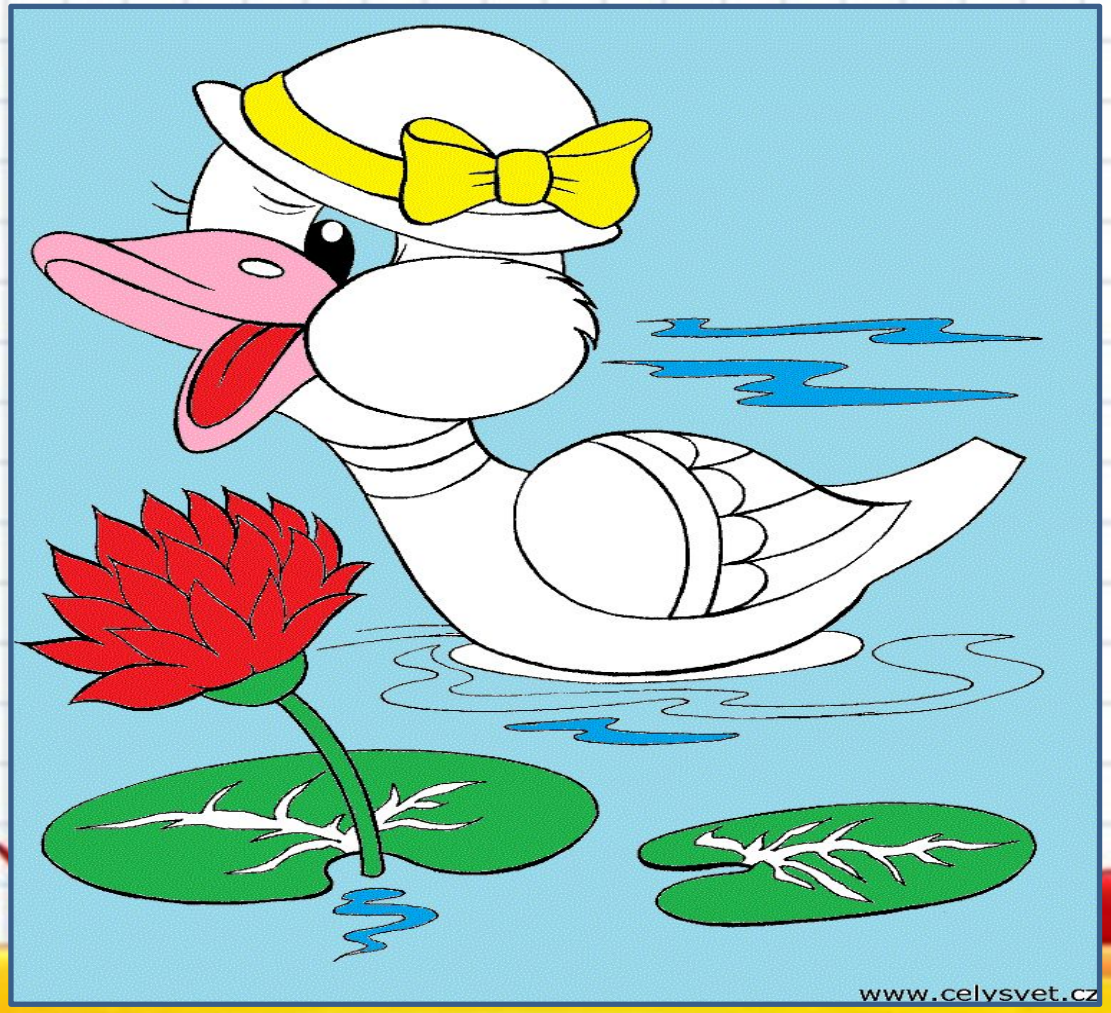

Семь весёлых поросят
У корытца в ряд стоят.
Два ушли в кровать ложиться,
Сколько свинок у корытца?

1

9

5

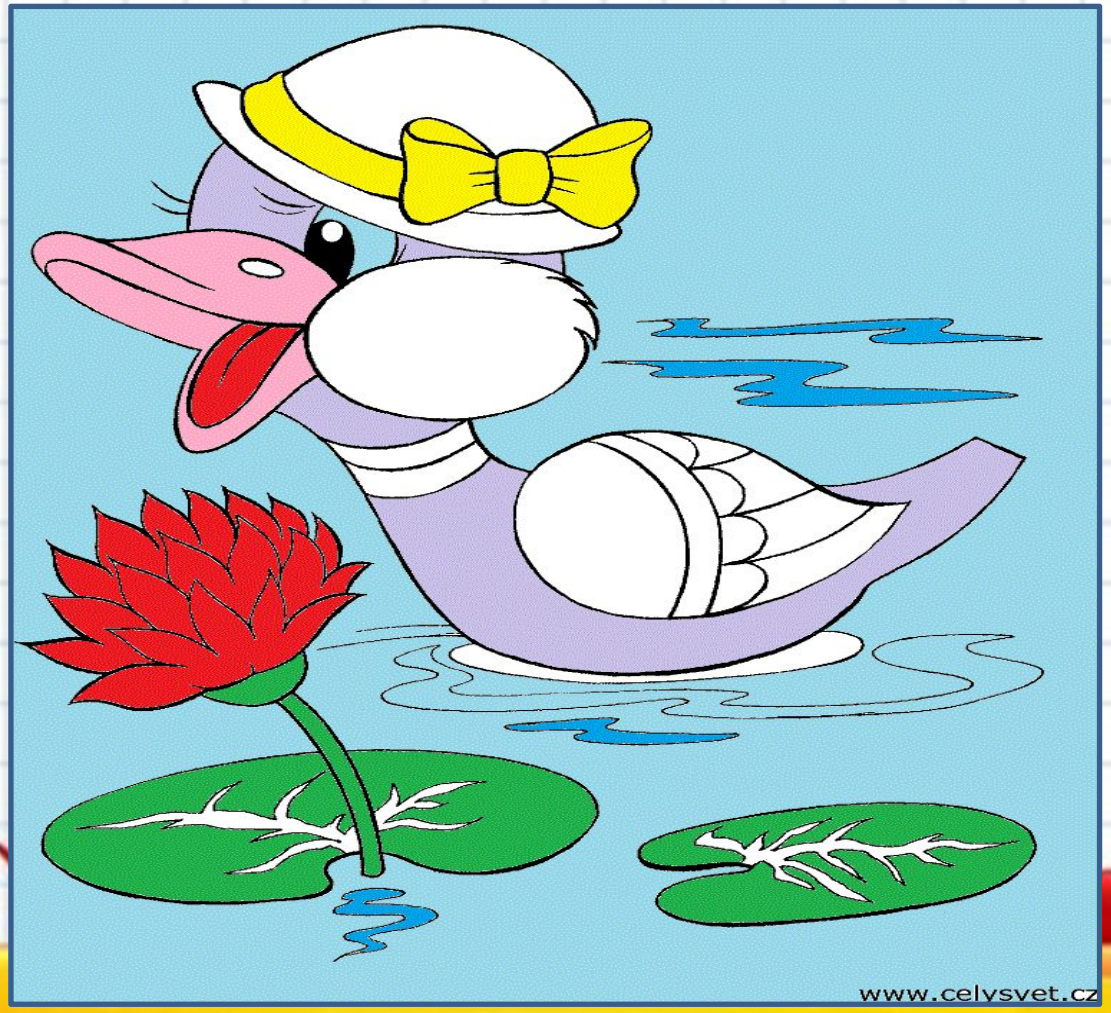

У этого цветка
Четыре лепестка.
А сколько лепестков
У двух таких цветков?

10

2

8

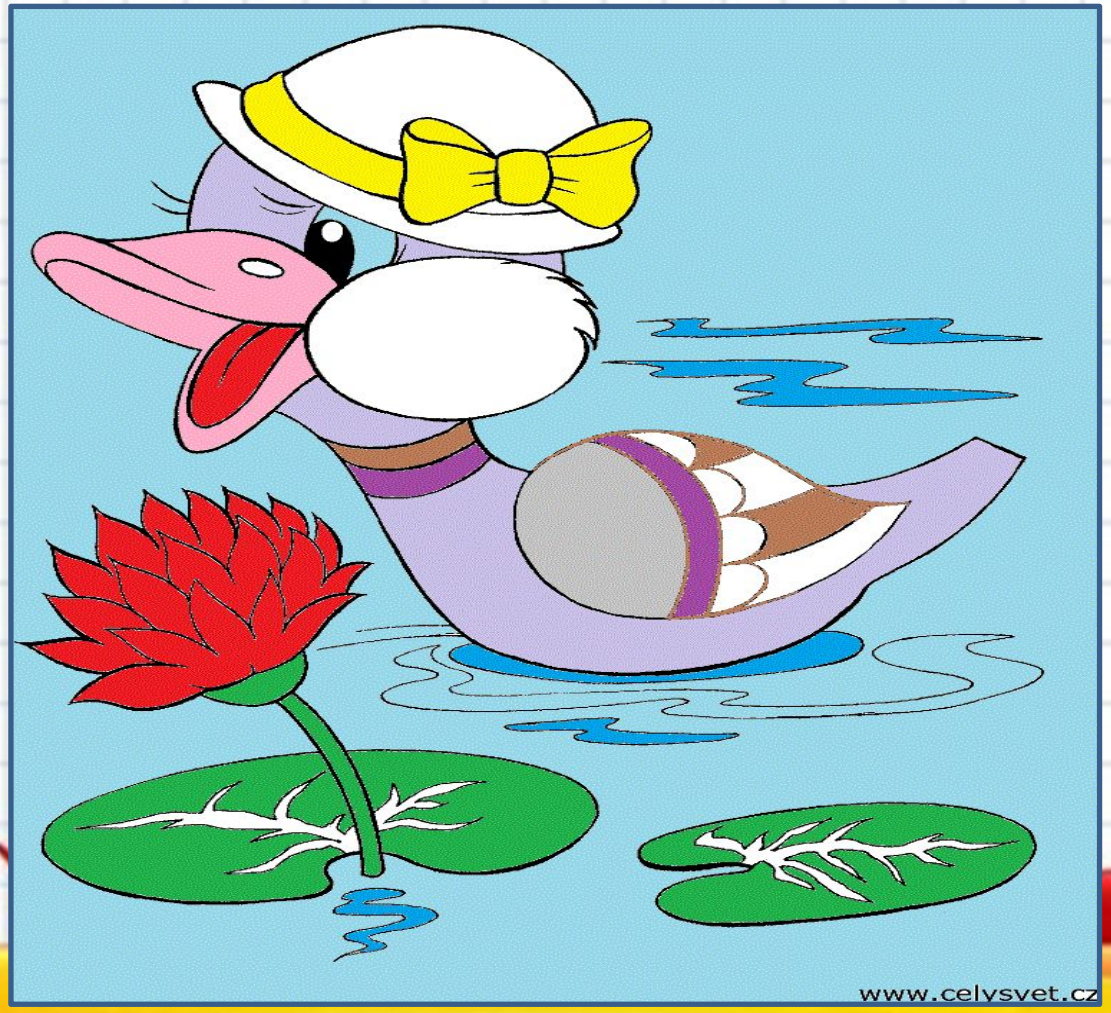

У меня есть три подружки,
У каждой по кружке.
Сколько кружек
У моих подружек?

4

3

7

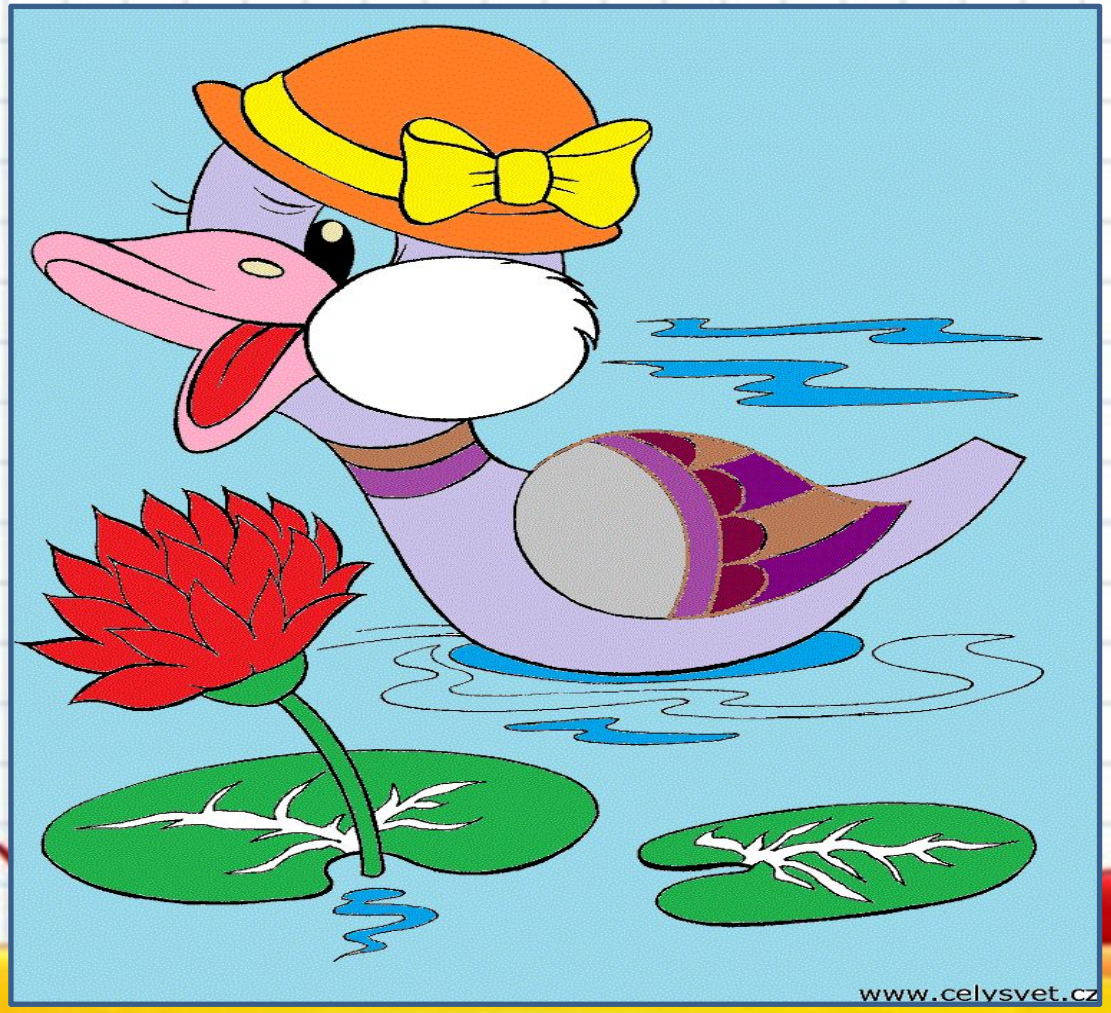

Подарил утятам ёжик
Восемь кожаных сапожек.
Кто ответит из ребят,
Сколько было всех утят?

4

7

3

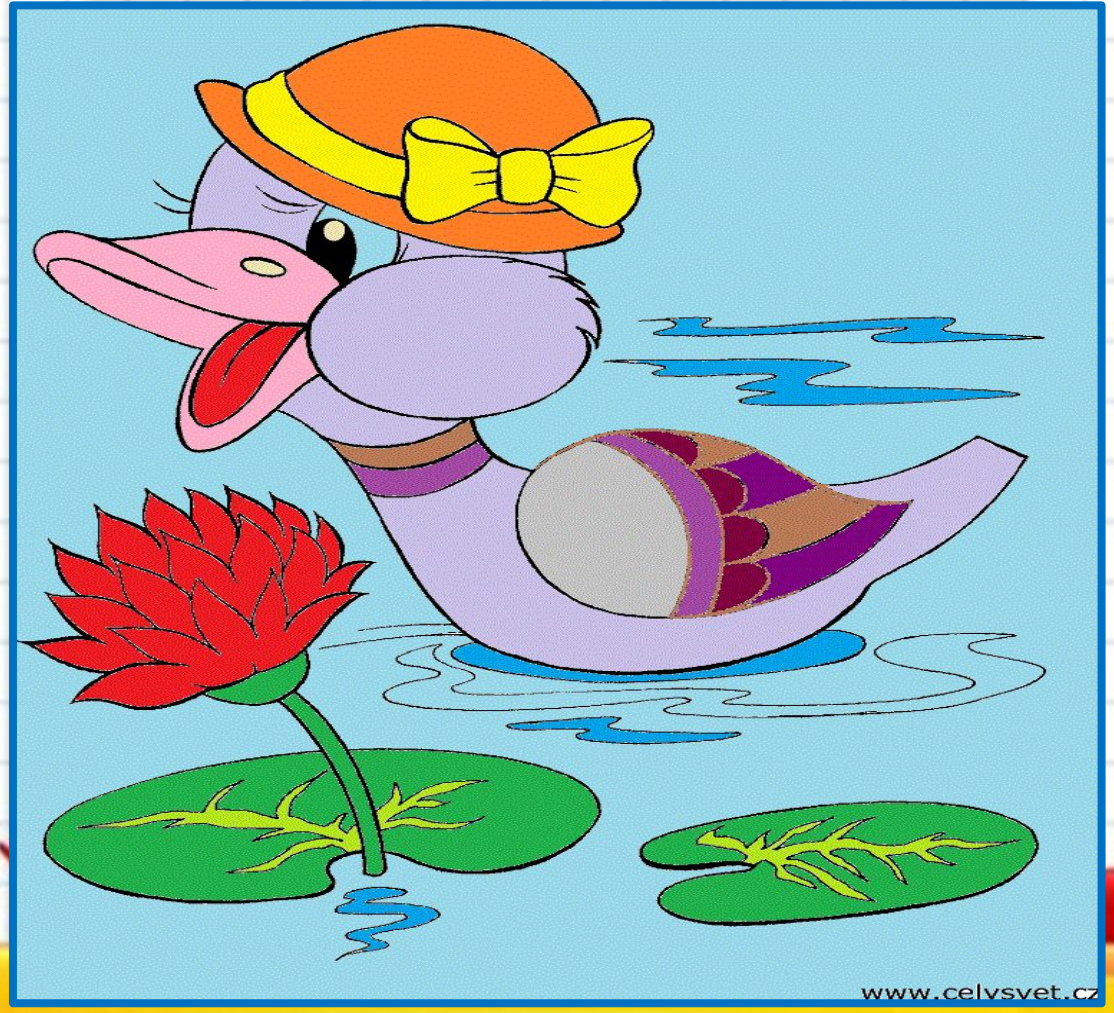

Подарил сосновый бор
Девять маслят и один
мухомор

7

6

10

Отличные ,результаты !!!

Молодцы !!!

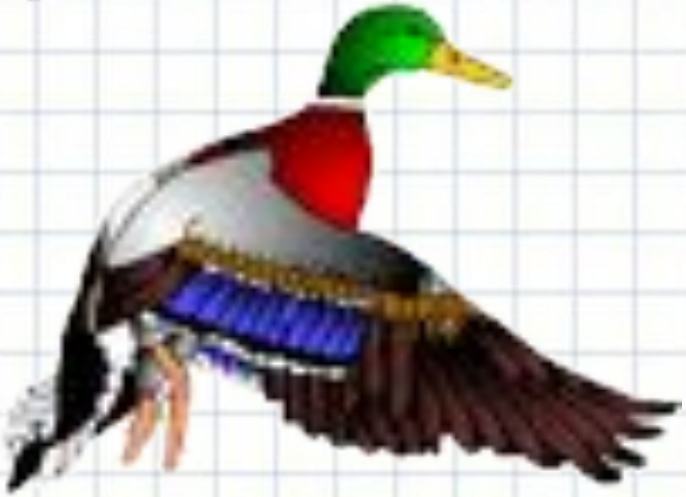

Источники

https://yandex.ru/images/search - фон

https://www.liveinternet.ru/users/valentinaw/post264921510 - задачки

https://yandex.ru/search/ - раскраска

https://yandex.ru/images/search - утки

https://yandex.ru/images/search -молодцы

https://cdn2.scratch.mit.edu/get_image/gallery/529999_200x130.png - краски