Тренажёр

«Числа, которые больше 1000»

Математика

4 класс

Автор Масайкина Татьяна Анатольевна
учитель начальных классов
МБОУ «Кулгашинская СОШ»
Атюрьевского района Республики Мордовия
2016г.

© Фокина Лидия Петровна

Дорогой друг!

Прочитай внимательно вопрос и при помощи калькулятора запиши ответ. При правильном ответе картинка постепенно раскрасится. При появлении карточки «Дальше» переходи к следующему заданию.

Желаю удачи!

© Фокина Лидия Петровна

Запиши число, в котором 40 единиц II класса и 407 единиц I класса

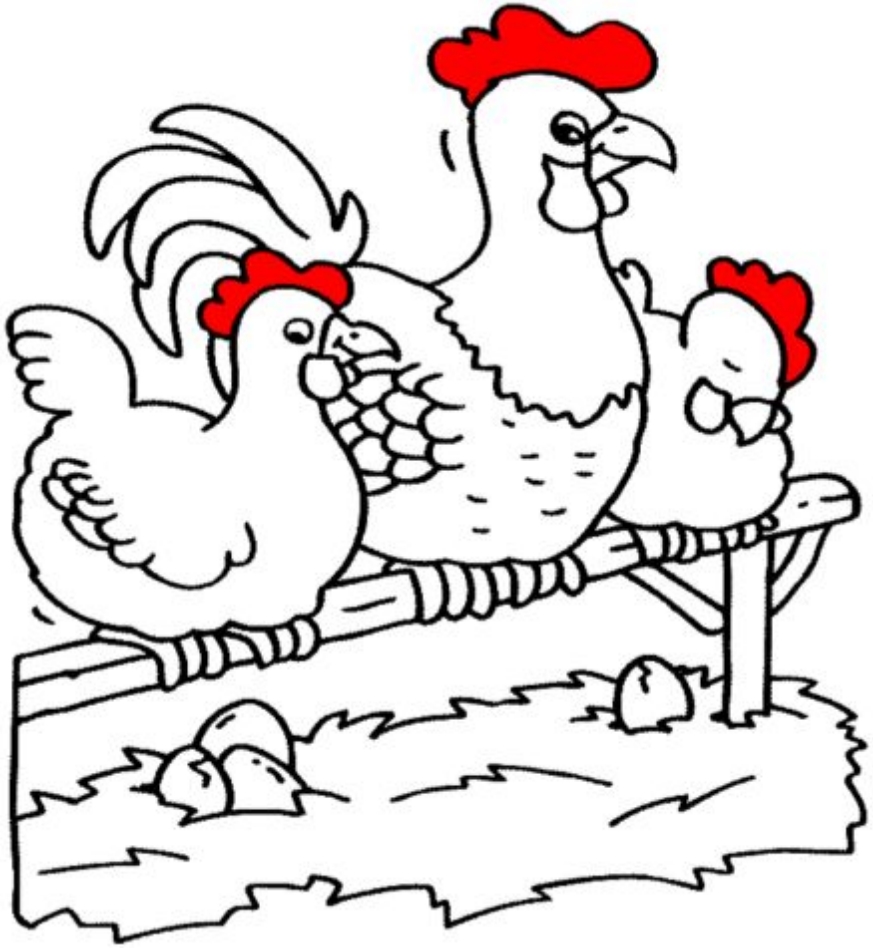

© Фокина Лидия Петровна

4 0 4 0 7

0	1	2
3	4	5
6	7	8
*	9	#

Дальше

Какое число следует при счёте за числом 99 010?

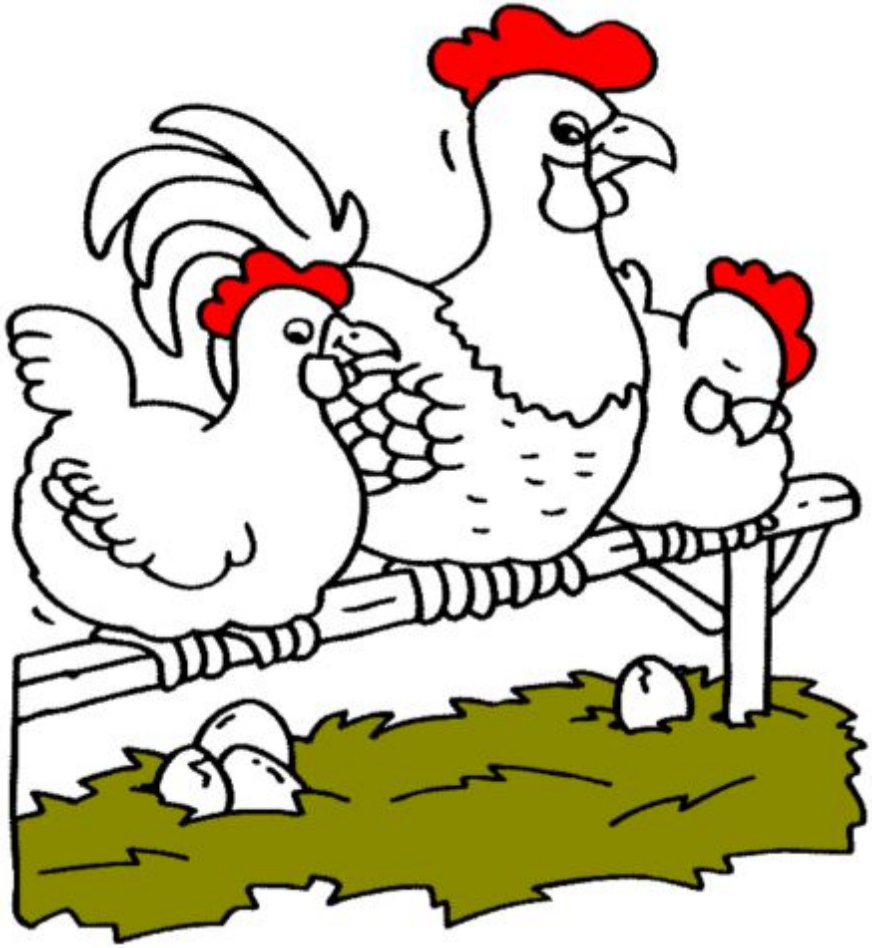

© Фокина Лидия Петровна

99011

0	1	2
3	4	5
6	7	8
*	9	#

Дальше

Какое число при счёте предшествует числу 41 300

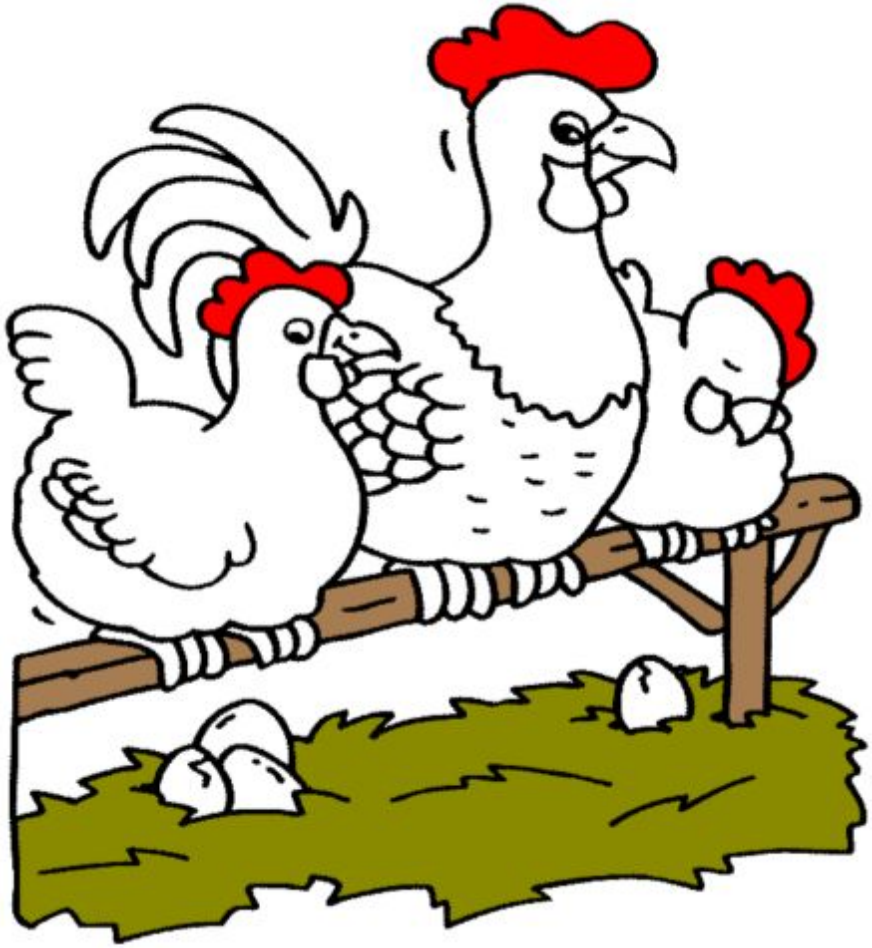

© Фокина Лидия Петровна

4 1 2 9 9

0	1	2
3	4	5
6	7	8
*	9	#

Дальше

Какое число больше: 19 800 или 19 799?

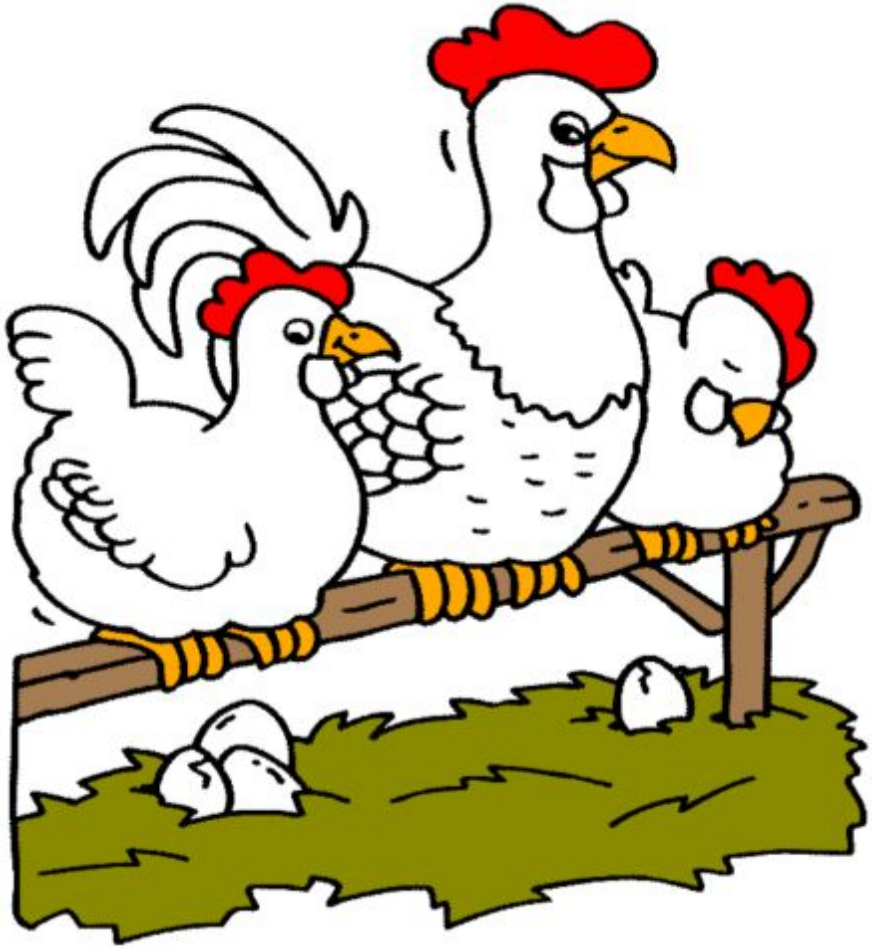

© Фокина Лидия Петровна

1 9 8 0 0

0	1	2
3	4	5
6	7	8
*	9	#

Дальше

Какое число меньше: 43 408 или 42 409?

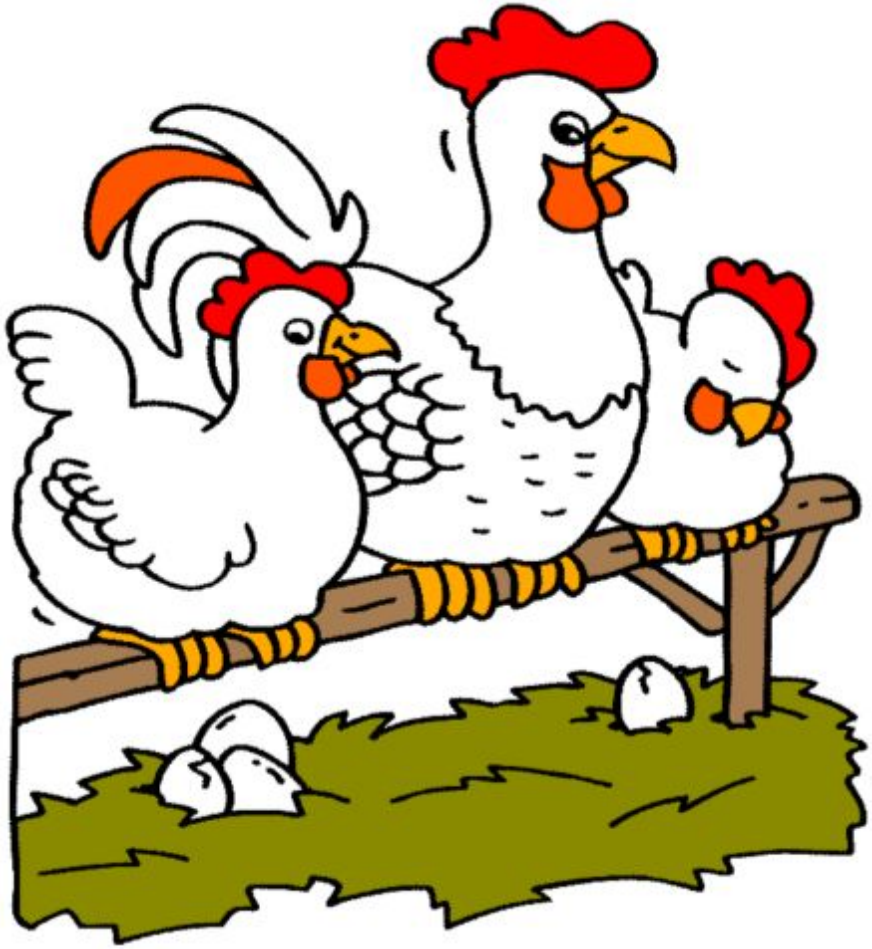

© Фокина Лидия Петровна

4 2 4 0 9

0	1	2
3	4	5
6	7	8
*	9	#

Дальше

Запиши наибольшее пятизначное число

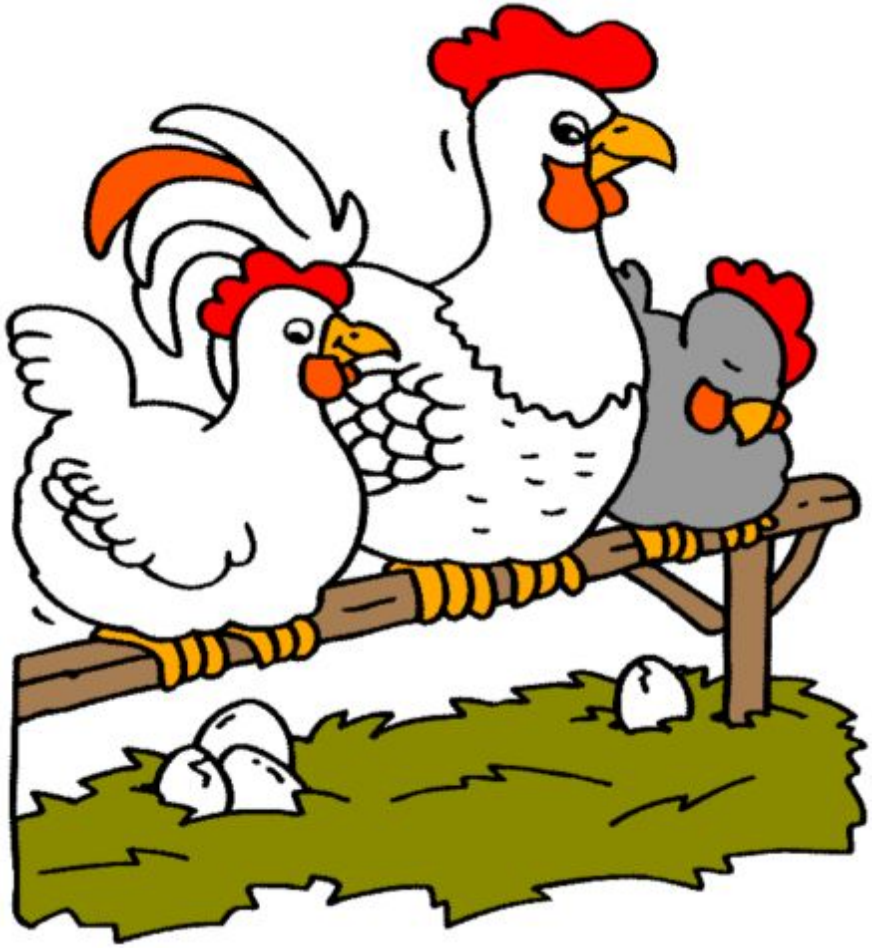

© Фокина Лидия Петровна

99999

0	1	2
3	4	5
6	7	8
*	9	#

Дальше

Число 84 увеличь в 1 000 раз

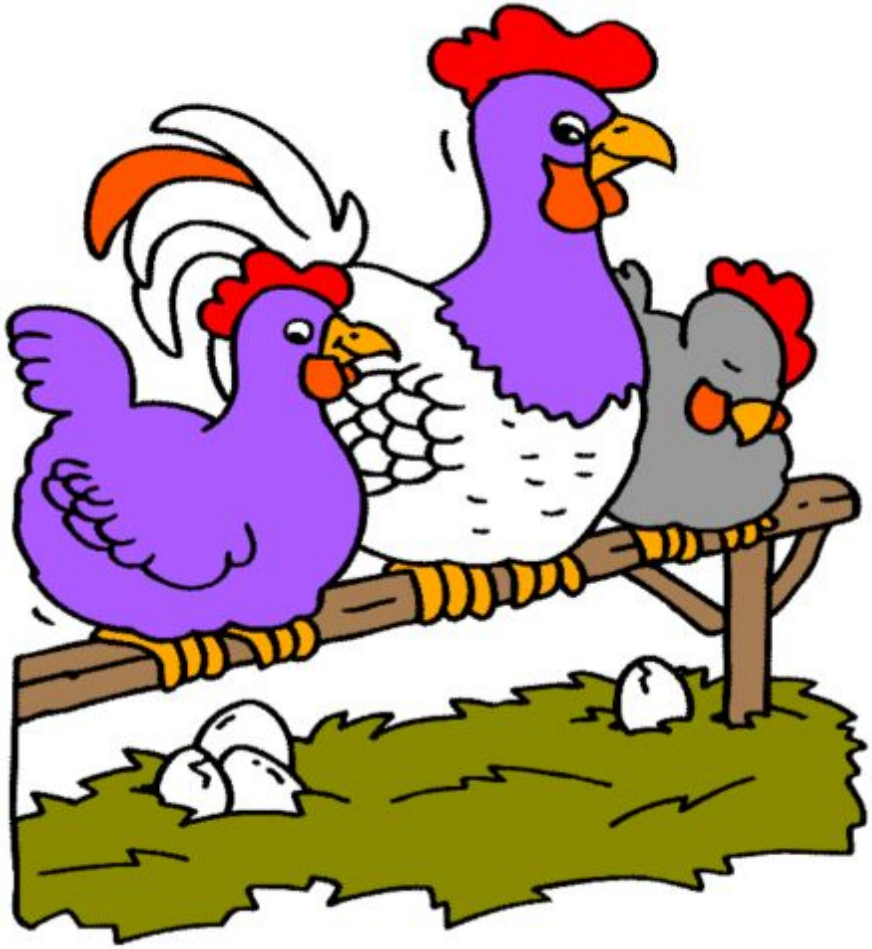

© Фокина Лидия Петровна

8 4 0 0 0

0	1	2
3	4	5
6	7	8
*	9	#

Дальше

Число 100 000 уменьши на 1

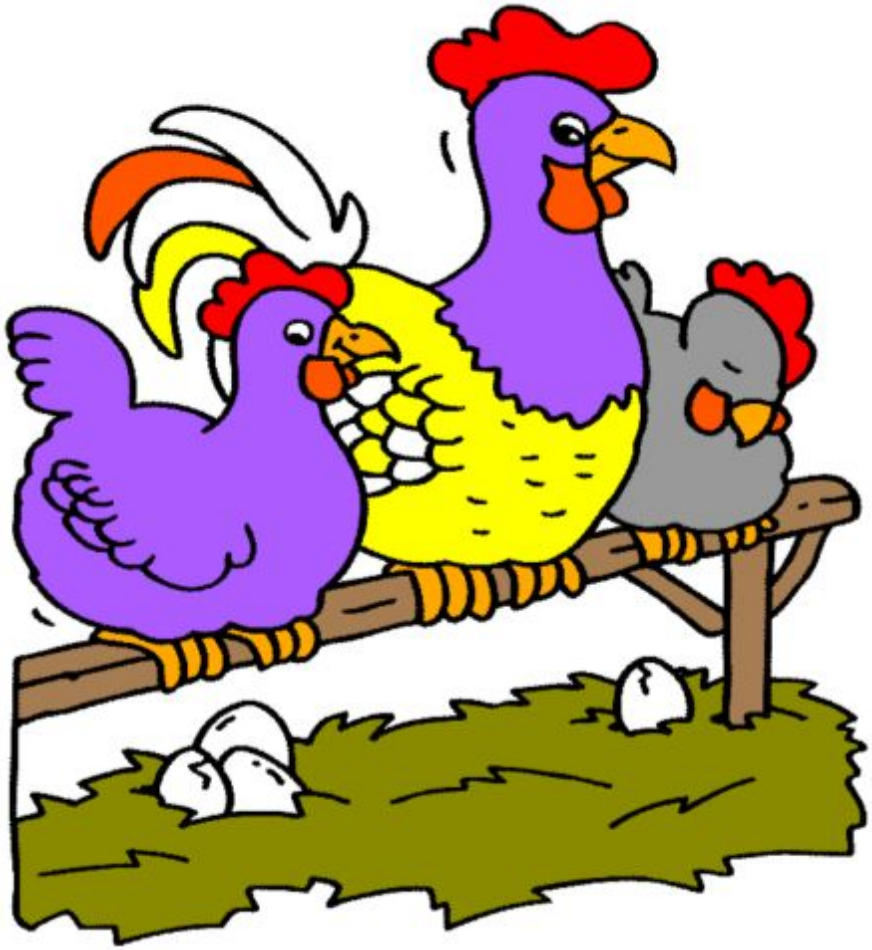

© Фокина Лидия Петровна

9 9 9 9 9		
0	1	2
3	4	5
6	7	8
*	9	#

Дальше

Число 35 909 увеличь на 1

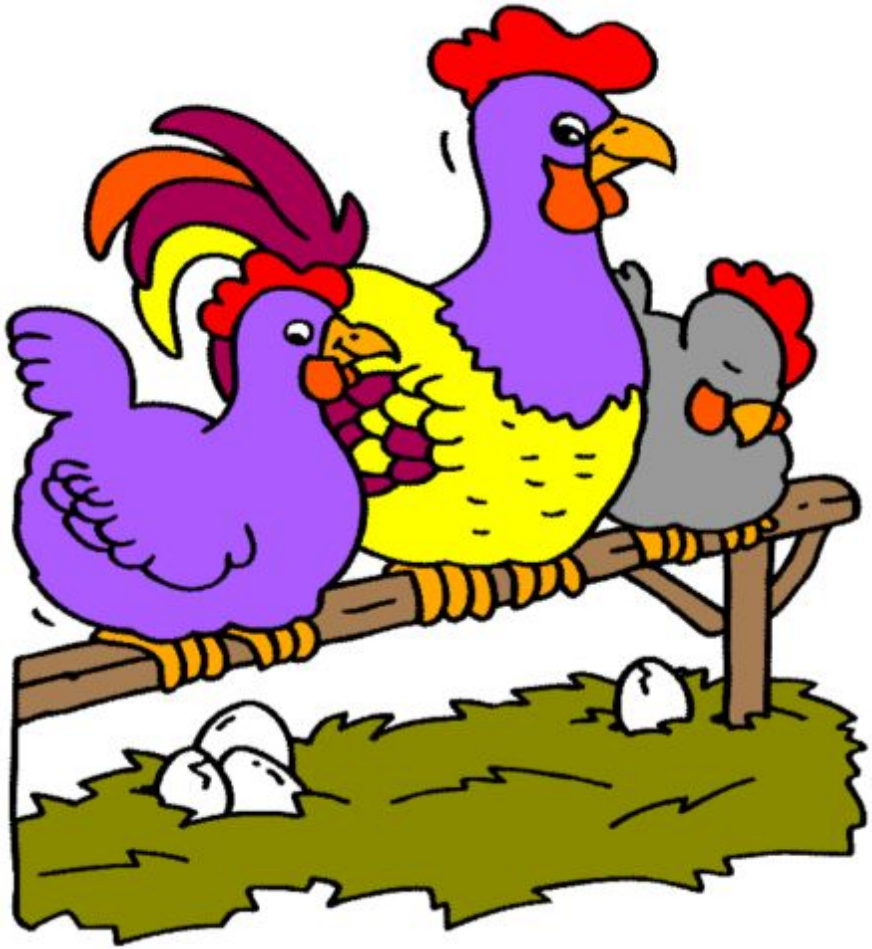

© Фокина Лидия Петровна

3 5 9 1 0

0	1	2
3	4	5
6	7	8
*	9	#

Дальше

Разность чисел 620 и 20 умножь на 100

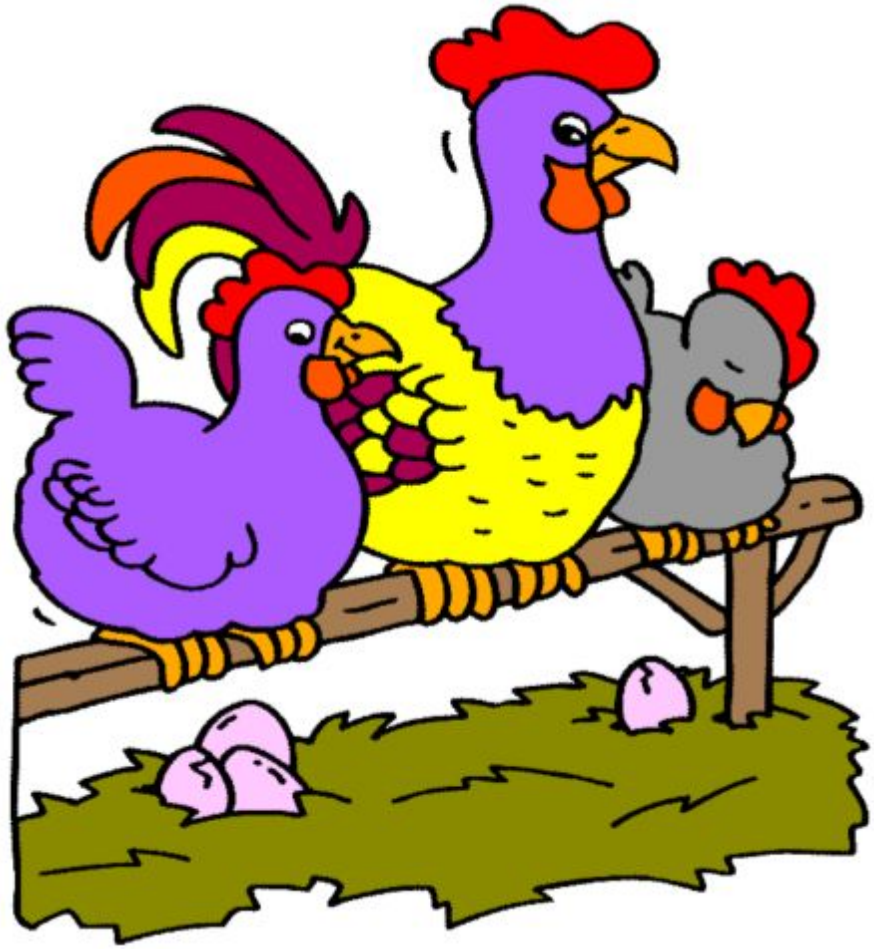

© Фокина Лидия Петровна

6 0 0 0 0

0	1	2
3	4	5
6	7	8
*	9	#

Дальше

Ты отлично справился с заданием!

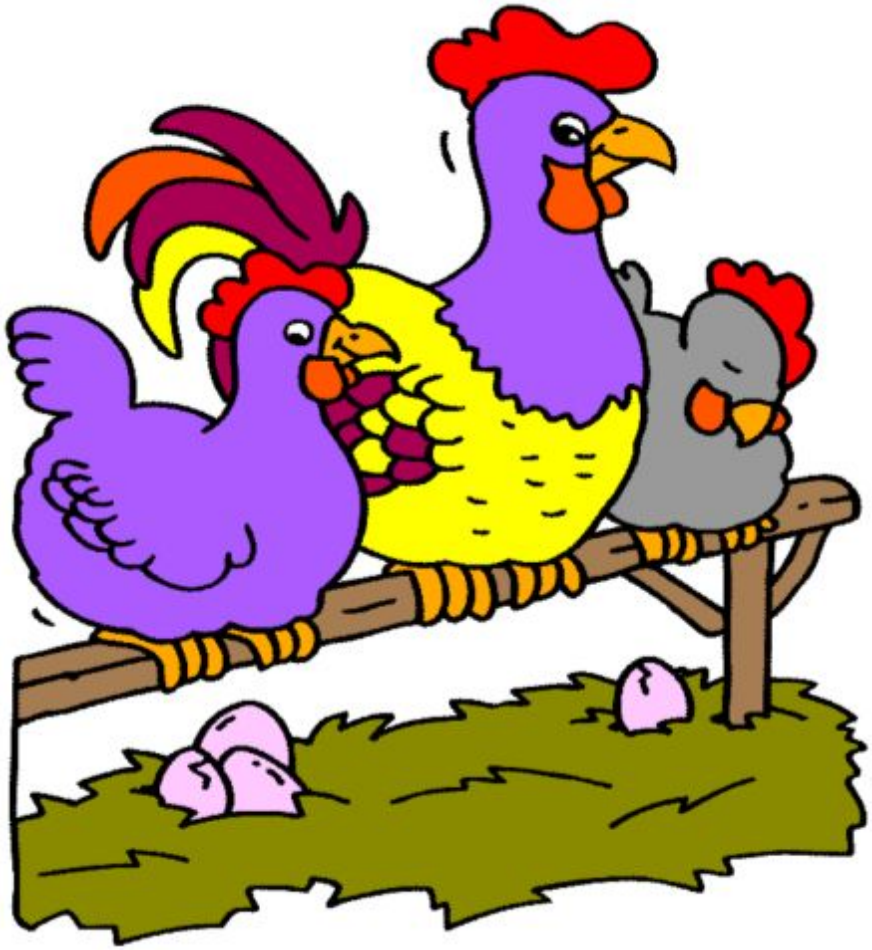

© Фокина Лидия Петровна

Информационные источники

Дмитриева О. И. Математические диктанты. 4 класс. М.: ВАКО, 2014

Автор фона Ольга Бор http://www.olgabor.com/

Раскраска

Работа выполнена в рамках ТМ

"Технологические приемы создания дидактических игр"

© Фокина Лидия Петровна