2
класс

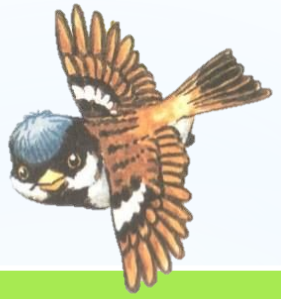

Тренажёр по математике

Козленко Ирина Анатольевна,
учитель начальных классов
МАОУ «Средняя школа №1»
Петропавловск – Камчатского
городского округа

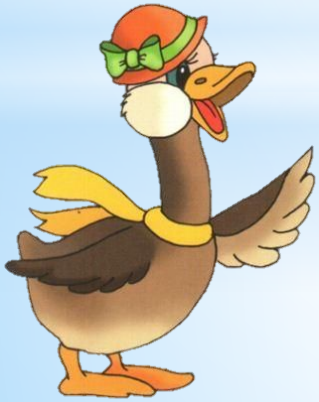

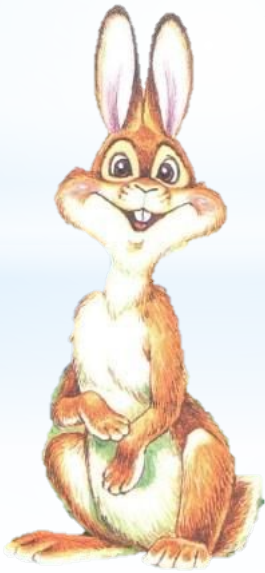

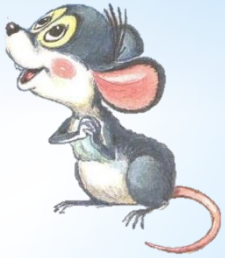

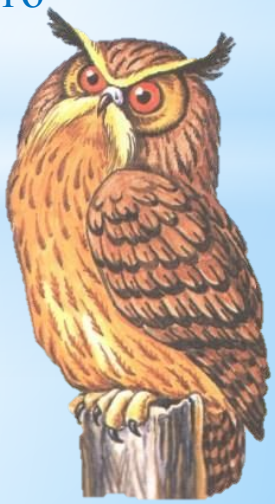

Друзья!

Позвольте представиться. Меня все зовут Уточка Пеппа. А это мои самые верные, отзывчивые, умные и добрые друзья. Мы тоже, как и вы, изучаем математику. Только в нашей лесной школе. Предлагаем вам увлекательные задания. Мы их пройдём вместе с вами. Следуйте по стрелкам - указателям.

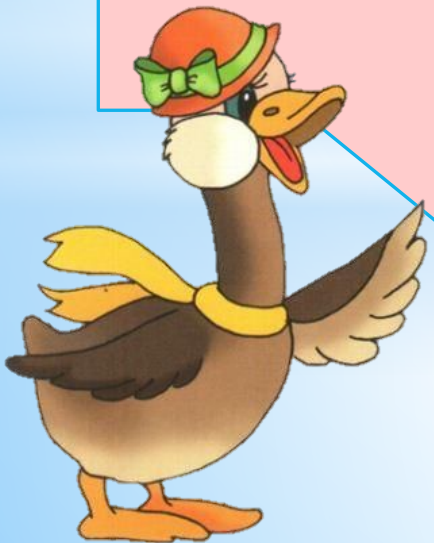

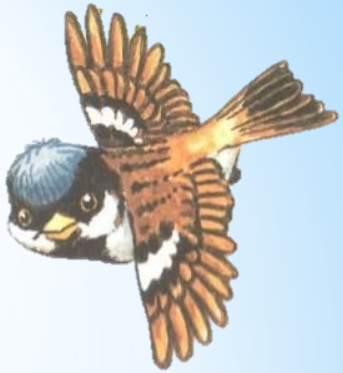

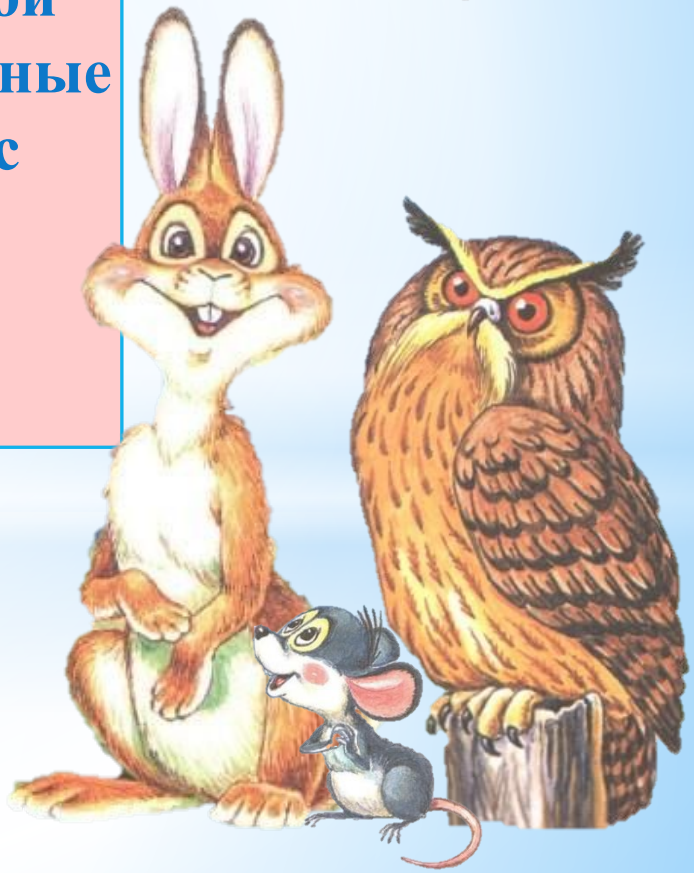

ПУСК

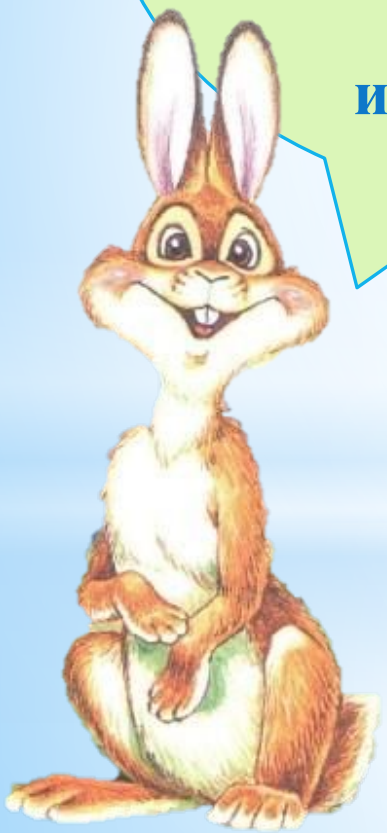

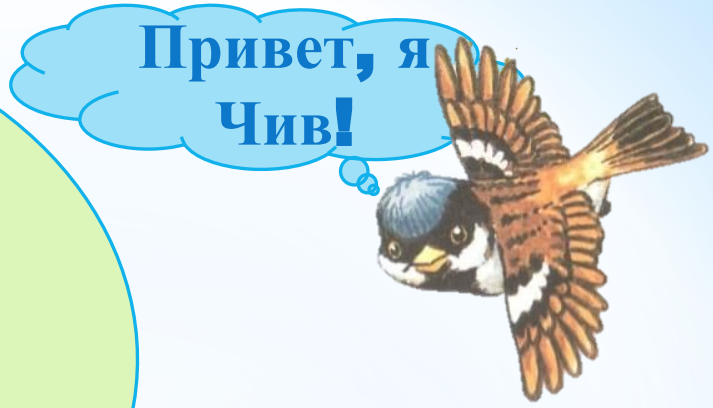

А меня друзья зовут Кролик Ум. Если вам будет трудно, щёлкните на мое или моих друзей изображение

Привет, я Чив!

Будем знакомы. Филин.

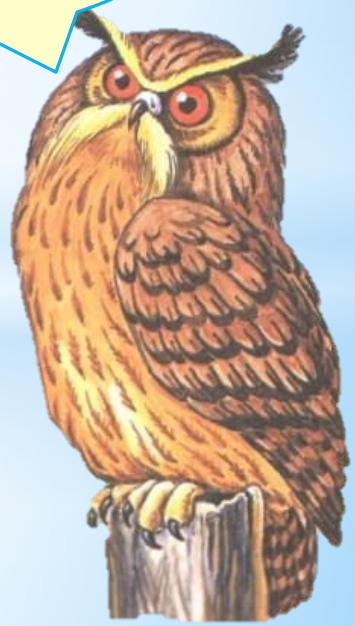

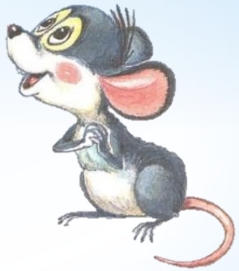

Мышонок Шустрик! Готов помочь!

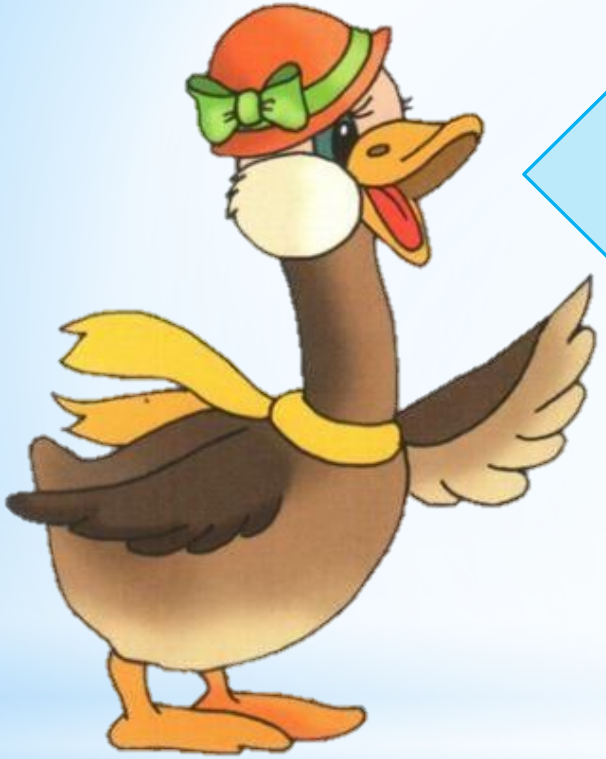

Ребята, после каждого задания вы сможете оценить свою работу.

Для этого найдите на страничке смайлик и щёлкните по нему мышкой.

Желаю удачи!

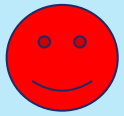

СМЕЛЕЕ ВЫБЕРИТЕ ЗАДАНИЕ

УСТНЫЙ СЧЁТ

МАТЕМАТИЧЕСКИЕ ДИКТАНТЫ

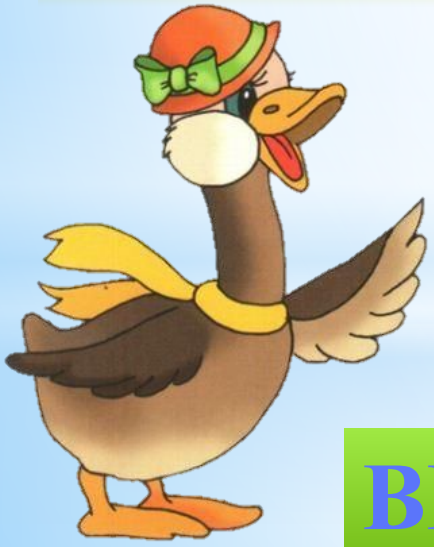

ЗАДАЧИ

ВЕСЁЛЫЕ ЗАДАЧИ

Устный счёт

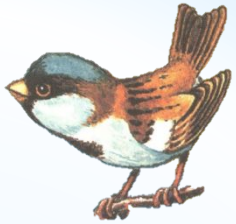

Задание №1

В ведре **12** л молока**,** а в бидоне на **3** л меньше**.** Сколько молока в бидоне**?**

Ответ

9 л

Задание №2

Все задачи можно решить вычитанием

Брат и сестра нашли вместе **15** грибов**.** Брат нашёл **7** грибов**.** Сколько грибов нашла сестра**?**

Ответ

8 грибов

Задание №3

В магазине было **20** кг яблок**.** Один покупатель купил **4** кг**,** а другой **–** **5** кг**.** Сколько килограммов яблок осталось в магазине**?**

Ответ

11 кг

Устный счёт

Задание №4

Альбом стоит **11** руб., а тетрадь – на **6** руб. дешевле. Сколько стоит тетрадь?

Ответ

5 рублей

Задание №5

В гараже стояло **18** машин. Утром уехало **4** машины, а днём – **9** машин. Сколько машин осталось в гараже?

Ответ

5 машин

Задание №6

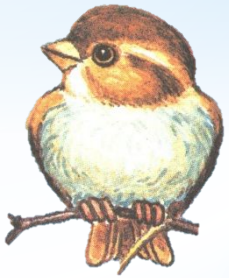

Лене **17** лет, а Ире **13** лет. На сколько лет Ира младше Лены?

Ответ

На **4** года

дешевле

младше

меньше

Устный счёт

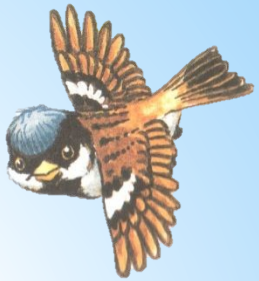

Во всех заданиях выполняется вычитание

Задание №7

У бабушки **19** цыплят и **7** утят. На сколько утят меньше, чем цыплят?

Ответ

На **12** меньше

Задание №8

На стройку привезли **15** машин с песком и **11** машин с цементом. На сколько машин с песком больше, чем с цементом?

Ответ

На **4** машины

Задание №9

Книга стоит **18** рублей, а тетрадь – **5** рублей. На сколько рублей тетрадь дешевле книги?

Ответ

На **13** рублей

Математический диктант № 1

1	Запиши число, в котором 1 дес. и 5 ед.
2	Запиши число, в котором 3 дес. и 6 ед.
3	Найди разность чисел 17 и 9
4	Число 9 увеличь на 10
5	Число 17 уменьши на 2
6	Найди сумму чисел 7 и 8
7	Вырази в сантиметрах 4 дм 6 см

Ответы знает Кролик Ум

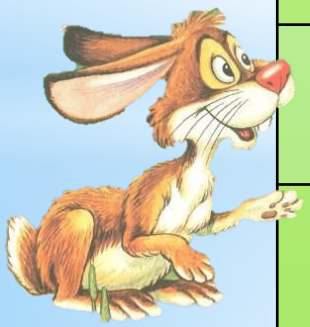

Работайте на отдельном листе бумаги

Математический диктант № 2

1	Вычисли: **30 + 7 + 20 + 3**
2	Число **37** уменьши на **4**
3	Первое слагаемое – **30,** второе слагаемое – **5.** Чему равна сумма**?**
4	Число **47** уменьши на **30**
5	Найди сумму чисел **32** и **40**
6	Число **84** уменьши на **50**
7	Длина одной комнаты **8** м**,** а другой – на **3** м больше**.** Узнай длину второй комнаты**.**

Работайте на отдельном листе бумаги

Ответы знает Кролик Ум

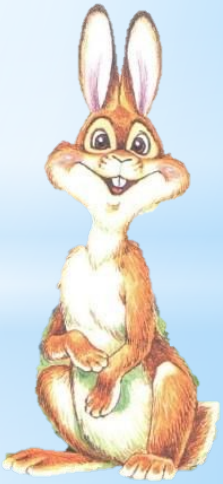

Математический диктант № 3

1	Сумму чисел **45** и **25** уменьши на **27**
2	Разность чисел **39** и **19** увеличь на **50**
3	Какое число надо вычесть из числа **64,** чтобы получилось **14?**
4	Найди разность чисел **26** и **9**
5	Вычти удобным способом**:** **36 + 12 + 4 + 8**
6	Вставь знак **>** или **<** так**,** чтобы получилось верное неравенство**:** **67 – 20 – 8 ... 40**
7	Вырази в миллиметрах **4** см **2** мм

Ответы знает Кролик Ум

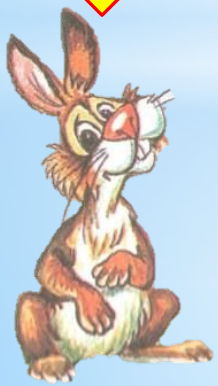

Работайте на отдельном листе бумаги

Задачи

№ 1

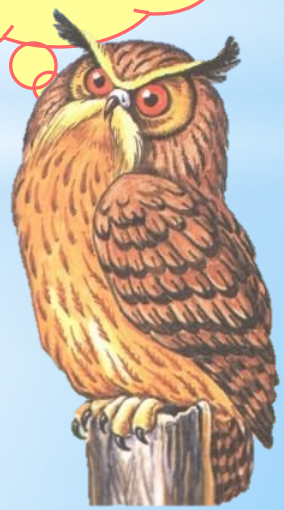

Прочитай задачу и выбери выражение для ее решения.

К кормушке прилетели **9** синичек и **5** снегирей. Все снегири быстро улетели, и столько же улетело синичек.

Сколько птиц осталось у кормушки?

9 - 5

НЕВЕРНО

9 + 5 - 5

НЕВЕРНО

(9 + 5) – (5 + 5)

ВЕРНО!

Задача на 3 действия

Задачи

№ 2

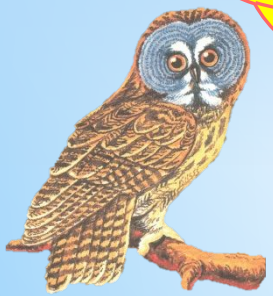

Прочитай задачу. Выбери верное решение.

Орёл вьёт гнездо на высоте **20** м. Это на **18** м выше, чем вьёт грач.

На какой высоте вьёт гнездо грач?

20 + 18 = 38 (м)

НЕВЕРНО

20 – 18 = 2 (м)

ВЕРНО!

Необходимо выполнить вычитание

Задачи

№ 3

К какой задаче это решение?

4 + 3 – 2 = 5 (ст.)

Маша собрала 4 стакана земляники и 3 стакана малины. После обеда осталось 2 стакана ягод. Сколько стаканов ягод съели за обедом?

Маша собрала 4 стакана земляники и 3 стакана малины. После обеда осталось 5 стаканов ягод. Сколько стаканов ягод съели за обедом?

Мудрый Филин знает ответ

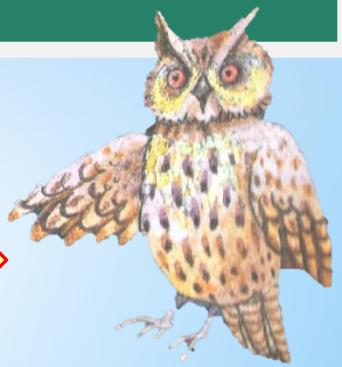

Весёлые задачи

Реши задачу

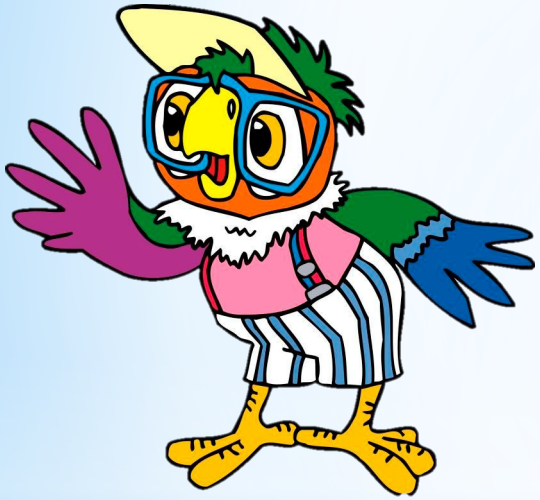

Попугай Кеша рассказывал каждый день слушателям по **3** истории о своих приключениях. Сколько историй рассказал Кеша за неделю**?**

Ответ**:**

21 историю рассказал Кеша за неделю

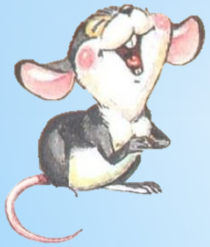

1 неделя **=** **7** дней

Весёлые задачи

Реши задачу

В комнате веселились **17** мух. Дядя Гоша открыл форточку и, размахивая полотенцем, выгнал из комнаты **12** мух. Прежде чем он успел закрыть форточку, **7** мух вернулись обратно. Сколько мух теперь веселится в комнате?

1) -
2) +

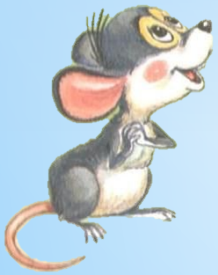

Ответ: **12** мух веселится в комнате

Весёлые задачи

Реши задачу

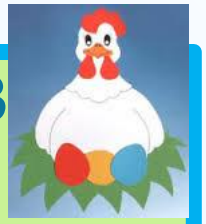

Курица бабушки Стефы высидела **3** яиц, из которых вылупились **4** крокодильчика,
8 индюшат, **3** черепашки, **6** кобр,
2 цыплёнка, **3** динозаврика и
4 страусёнка.

Сколько куриных яиц было в общей куче?

Ответ: **2**

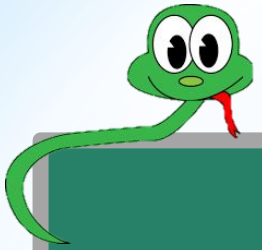

Молодцы, ребята!

Удачи вам!

До новых встреч!

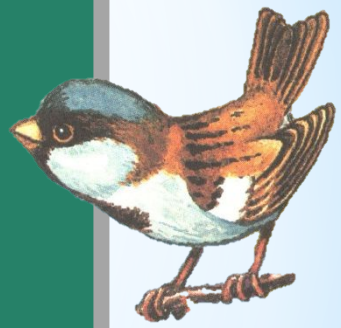

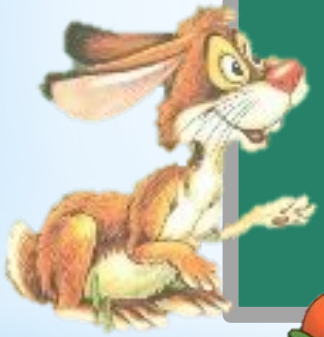

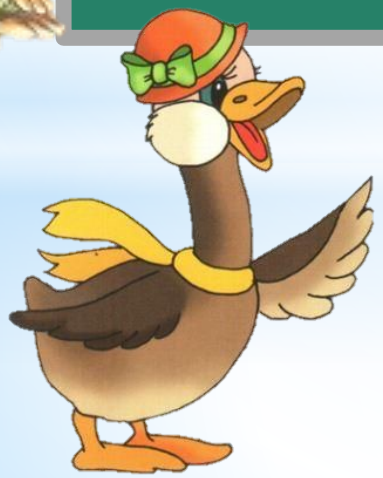

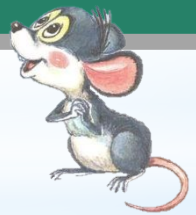

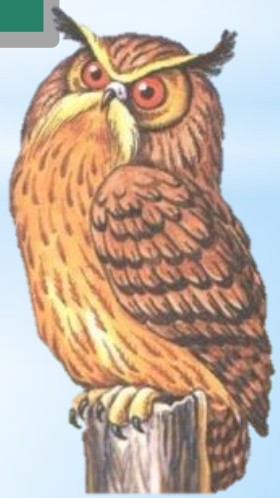

Использованные источники:

1. Давыдкина Л.М., Мокрушина О.А. Математический тренажёр: текстовые задачи. 2 класс. – 2-е изд., перераб. – М.: ВАКО, 2015, - 80 с.
2. Математические диктанты. 2 класс / Сост. М.Н. Алимпиева, Т.В. Векшина. – М.: МАКО, 2014, - 48 с.
3. Сборник текстовых задач по математике. 2 класс / Сост. Т.Н. Максимова, О.А. Мокрушина. – 3-е изд., перераб. – М.: МАКО, 2014. – 96 с.
4. Картинки:
Кролик, филин, мышонок, воробей - Хрестоматия для дошкольников / Сост. В. Лунин, художники М. Соловьев, Н. Бурмисова, В. Бастрыкин, А. Остроменский, Т. Галанова, З. Буттаев, В. Суриков, Е. Подколзин, Е. Запесочная. – М.: АСТ – ПРЕСС, 2005. – 144 с.
Уточка - Давыдкина Л.М., Мокрушина О.А. Математический тренажёр: текстовые задачи. 2 класс. – 2-е изд., перераб. – М.: ВАКО, 2015, - 80 с.
Попугай Кеша – https://img-fotki.yandex.ru/get/15509/16969765.266/0_9ad42_56e91fc2_orig.png
Муха – http://ic.pics.livejournal.com/ve_selo/51932881/39038/39038_600.jpg
Муха 1 – http://razvitie-krohi.ru/wp-content/uploads/2015/07/muha.jpg
Муха 2 – http://allforchildren.ru/pictures/fly_s/fly005.gif
Кобра – http://pictures.ucoz.ru/_ph/3/2/306054946.png

Использованные источники (продолжение):

Страус – http://cdn.bolshoyvopros.ru/files/users/images/59/a5/59a5e3ad905df586863bdd809ea2c52c.gif

Дракончик – https://pp.vk.me/c627116/v627116235/170d2/q46E-lWM44Y.jpg

Крокодил – http://pictures.ucoz.ru/_ph/3/2/420279727.png

Цыпленок – http://i99.beon.ru/s05.radikal.ru/i178/1009/f6/53a9fd8737c9.jpg

Черепашка – http://cs305608.vk.me/v305608136/2f3e/CzcEA7zk41A.jpg

Индюк – http://azbuka-bukvar.com/wp-content/uploads/2012/03/azbuka-zabava-bukva-i.jpg

Курица – http://www.devichnik.ru/pasha/images/kura.jpg

Курица 1 – http://www.abc-color.com/image/coloring/chickens/001/broody/broody-picture-color.png

Курица 2 – http://previews.123rf.com/images/kalomirael/kalomirael1110/kalomirael111000006/10827062-Broody-hen-with-chickens-Stock-Photo.jpg

5. Программа MS Power Point 2010

Как ты выполнил задание?
Выбери один вариант ответа

ЗАДАНИЕ ВЫПОЛНЕНО ВЕРНО
БЕЗ ПОДСКАЗКИ

ЗАДАНИЕ ВЫПОЛНЕНО ВЕРНО
С ПОДСКАЗКОЙ

ЗАДАНИЕ ВЫПОЛНЕНО НЕВЕРНО
БЕЗ ПОДСКАЗКИ

ЗАДАНИЕ ВЫПОЛНЕНО НЕВЕРНО
С ПОДСКАЗКОЙ

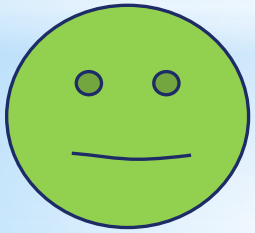

ХОРОШО!

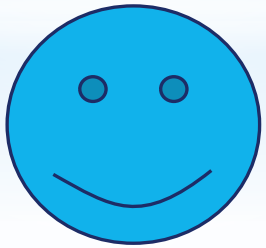

отлично!

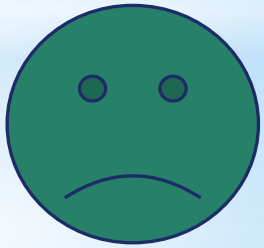

СТАРАЙСЯ