ТРЕНАЖЁР

по математике

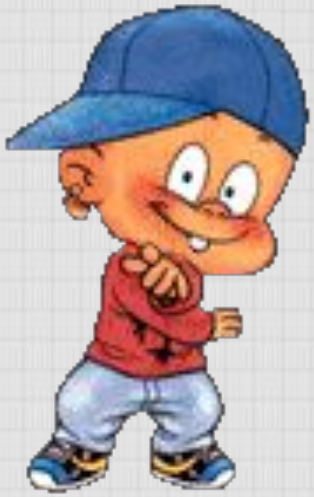

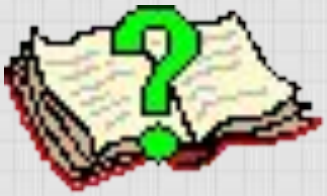

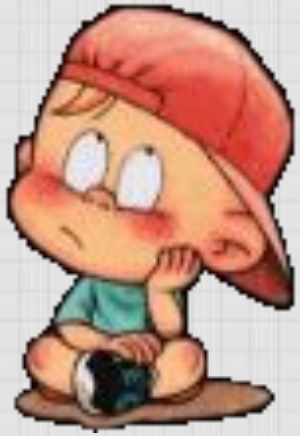

3 класс

ГБОУ СОШ № 538
Кировского района
Учитель начальных классов
Жукова Ольга
Александровна

Правила игры:

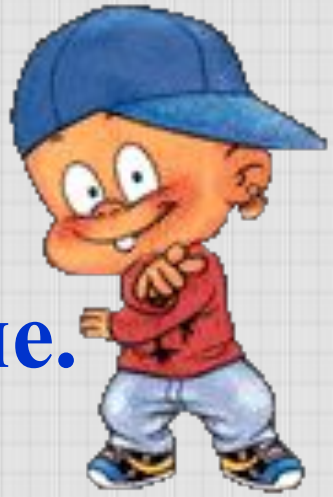

1. Внимательно прочитай задание.
2. Выполни его.
3. Прочитай предлагаемые ответы.
4. Выбери правильный ответ, нажми на кнопку возле него.
5. Если задание выполнено правильно- звучат аплодисменты.
6. По щелчку переход к следующему заданию.

Какое из следующих выражений соответствует условию задачи?

К частному чисел 126 и 3 прибавить произведение чисел 17 и 4.

$(126 - 3) + 17 \bullet 4$

$126 : 3 + (17 - 4)$

$126 \bullet 3 + 17 : 4$

$126 : 3 + 17 \bullet 4$

Выбери правильное название фигуры:

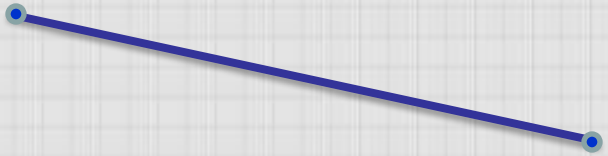

прямая

луч

отрезок

ломаная

В магазине канцтоваров купили блокнот и фотоальбом. Блокнот стоил 18 рублей, а фотоальбом в 3 раза дороже. Сколько стоила вся покупка?

57 рублей

21 рубль

72 рубля

54 рубля

Укажи самое большое число.

734

374

473

743

Вычисли и выбери ответ:

500 – 180 : 2 + 170

330

410

580

760

Сравни и выбери ответ:

1ч 10 мин * 80 мин

1 ч 10 мин > 80 мин

1 ч 10 мин < 80 мин

1 ч 10 мин = 80 мин

Выбери на каком рисунке стрелки часов образуют острый угол?

А

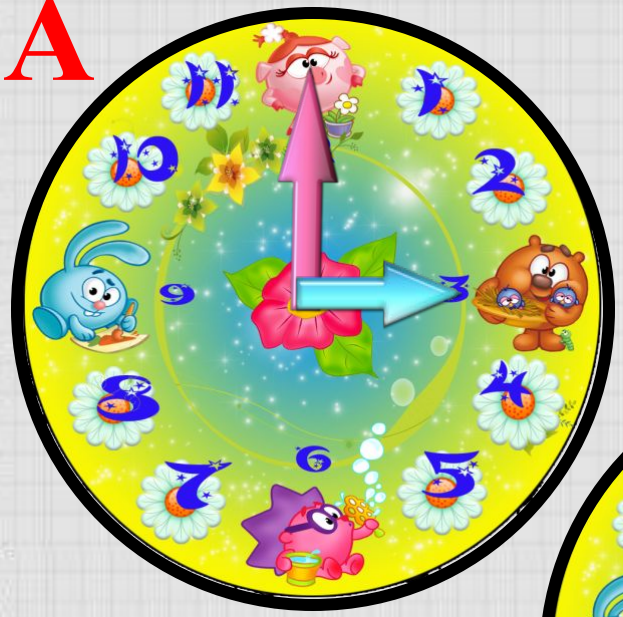

Б

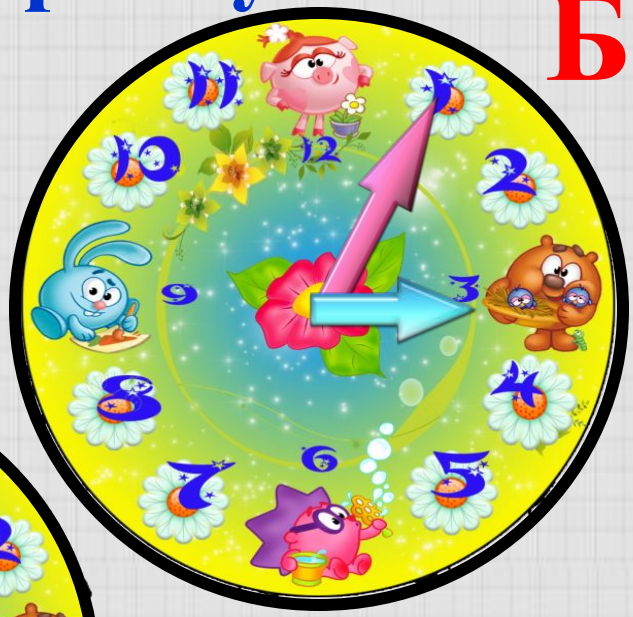

В

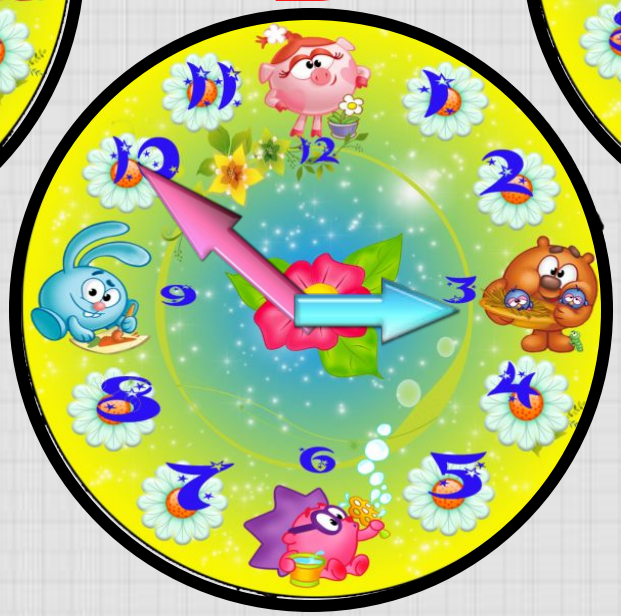

После того, как было израсходовано *10 литров* бензина, в баке автомобиля осталось *30 литров* бензина. Сколько литров бензина было в баке машины первоначально?

Выбери действие, которое отвечает на вопрос задачи.

30-10

30•10

30+10

30:10

Выбери какая фигура имеет большую площадь?

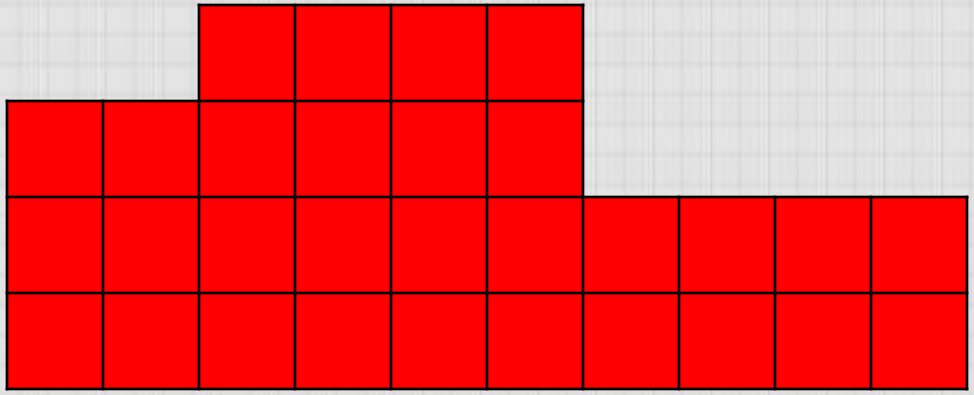

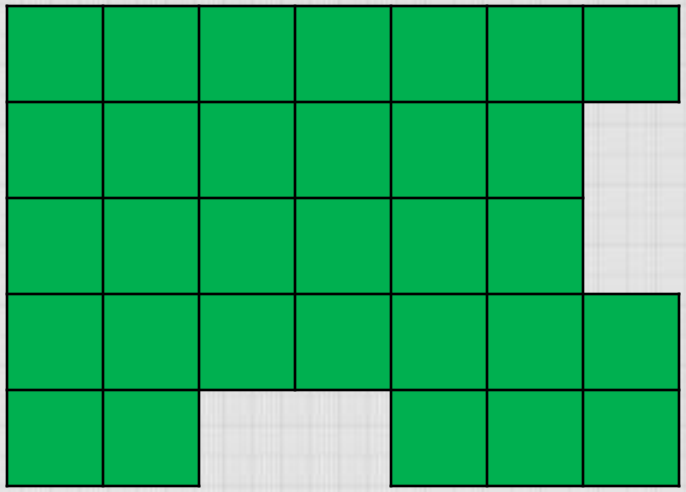

Алёша живёт на 5-ом этаже. Чтобы подняться на один этаж, он тратит полминуты.
Сколько времени тратит Алёша, поднимаясь по лестнице до своей квартиры?

5 минут

10минут

2 минуты

4 минуты

Какое количество кубиков можно поместить в эту коробку?

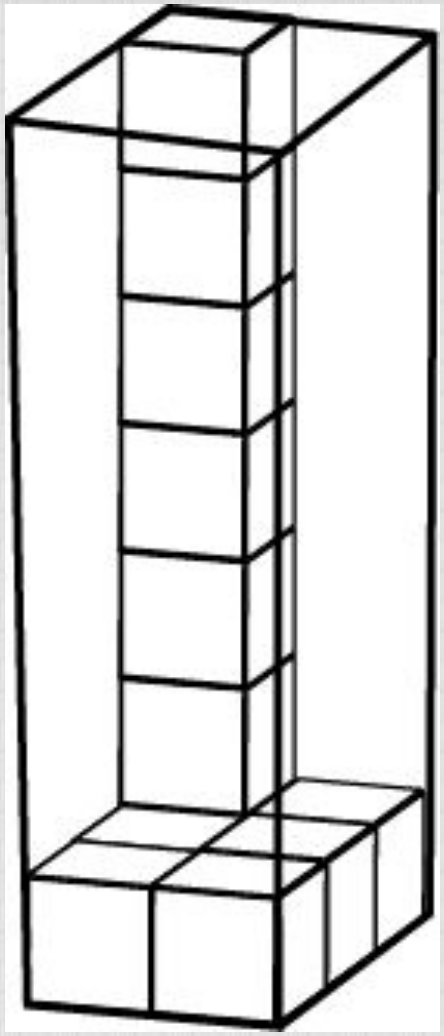

36

28

42

48

Даша записала сумму разрядных слагаемых некоторого числа так:

2000 +400 +7

Какое это число?

2047

2470

247

2407

Тройка лошадей бежала со скоростью 12км/час. С какой скоростью бежала каждая лошадь?

24 км/ч

12 км/ч

24 км/ч

36 км/ч

Спасибо

за

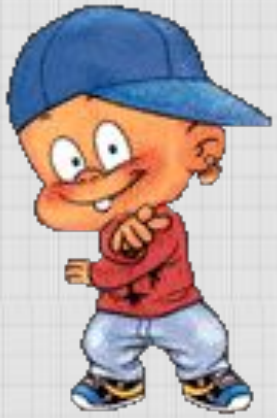

работу!