Учимся играя
«Состав числа 5»

Автор воспитатель
МБДОУ «ДСОВ №20» г.Усинска:
Такун Наталья Степановна

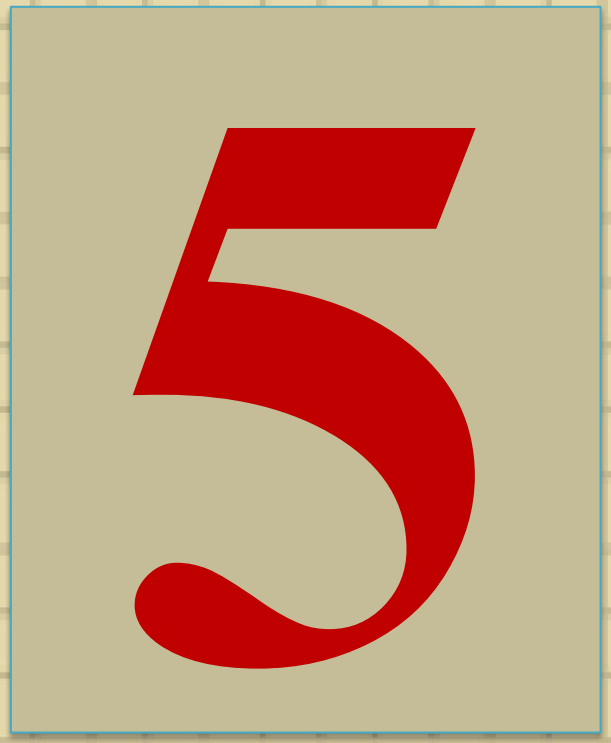

Сколько пальцев на руке
И копеек в пяточке,
У морской звезды лучей,
Клювов у пяти грачей,
Лопастей у листьев клена
И углов у бастиона,
Про все это рассказать
Нам поможет цифра…

СКОЛЬКО?

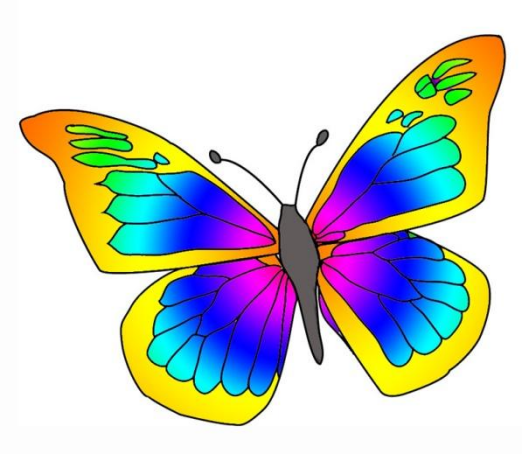

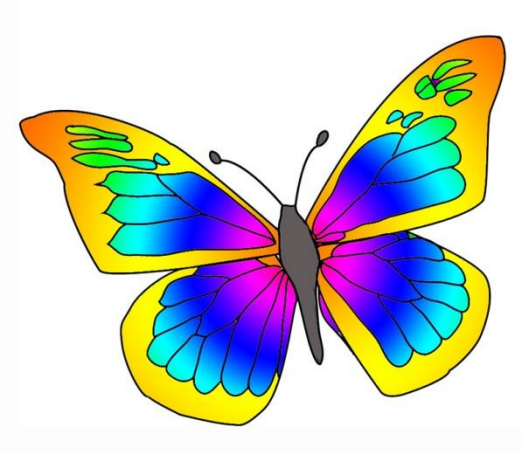

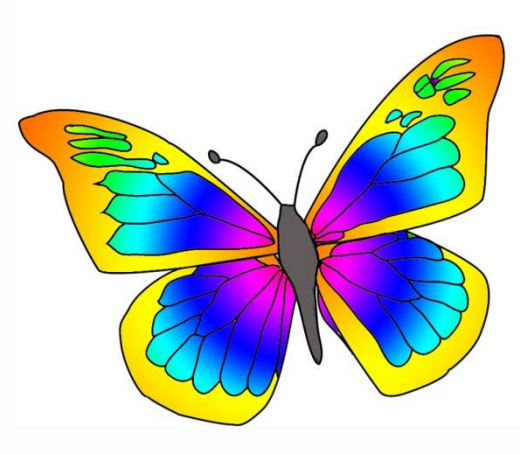

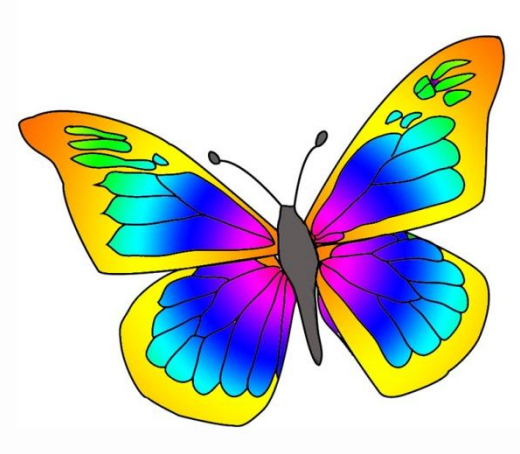

5

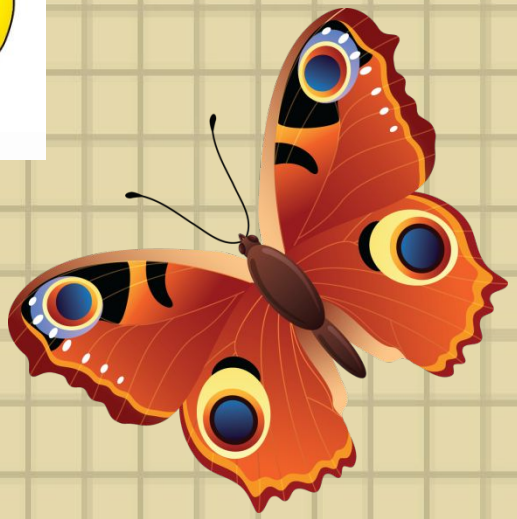

СКОЛЬКО?

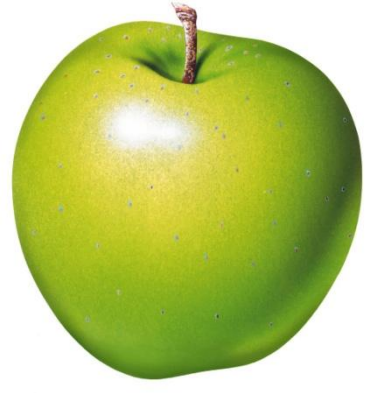

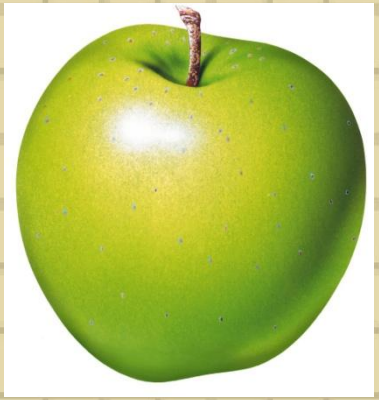

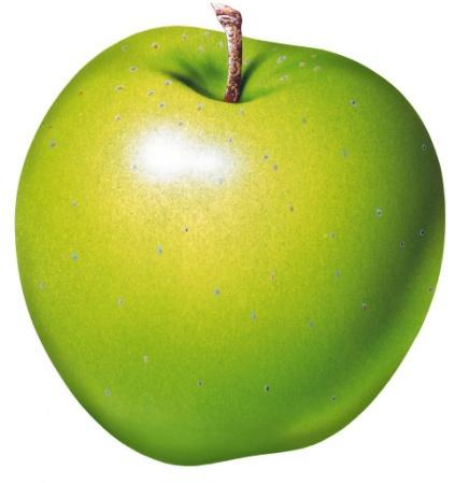

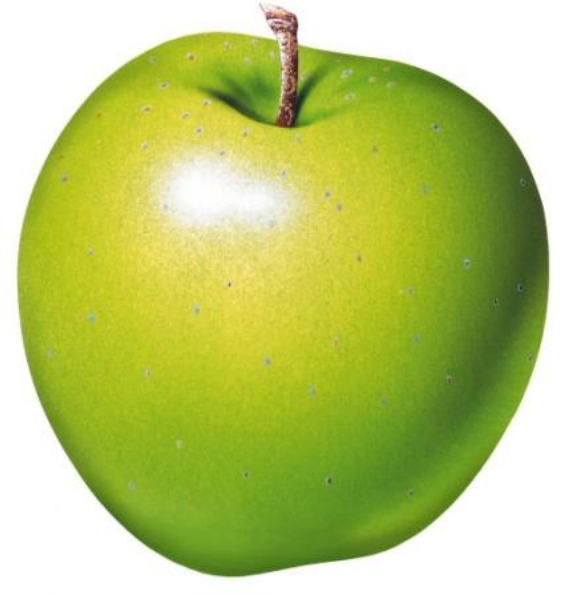

5

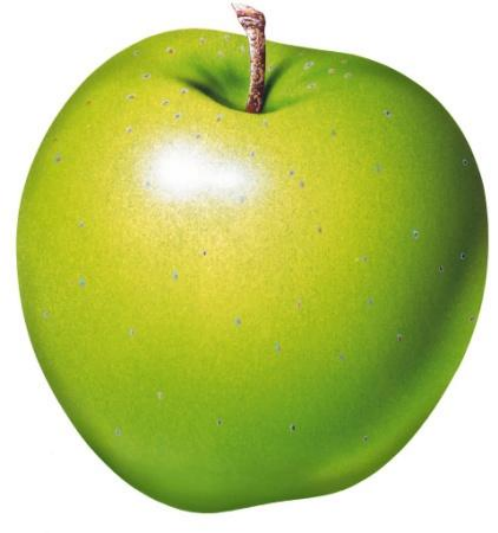

СКОЛЬКО?

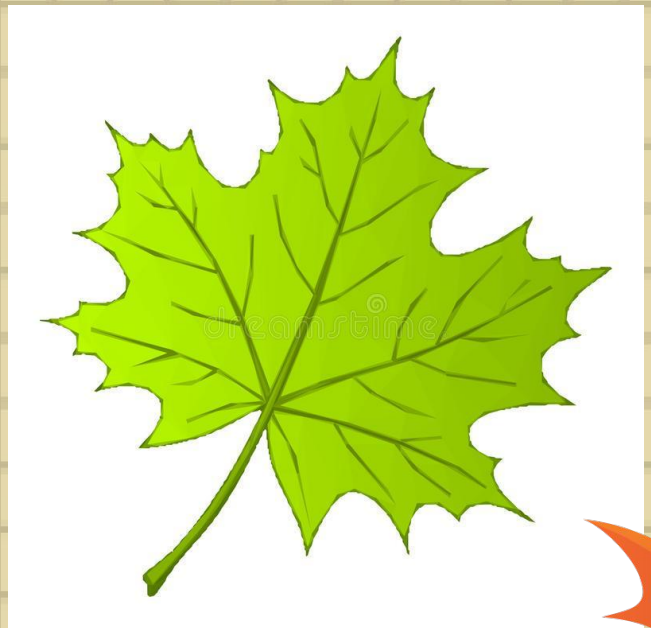

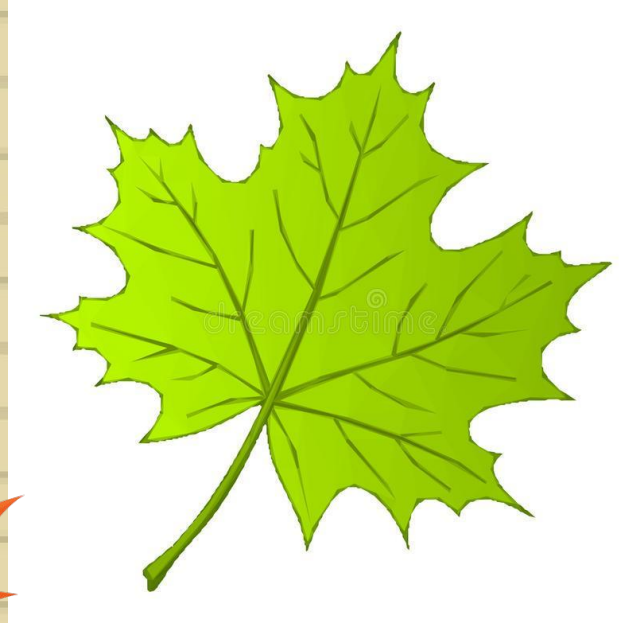

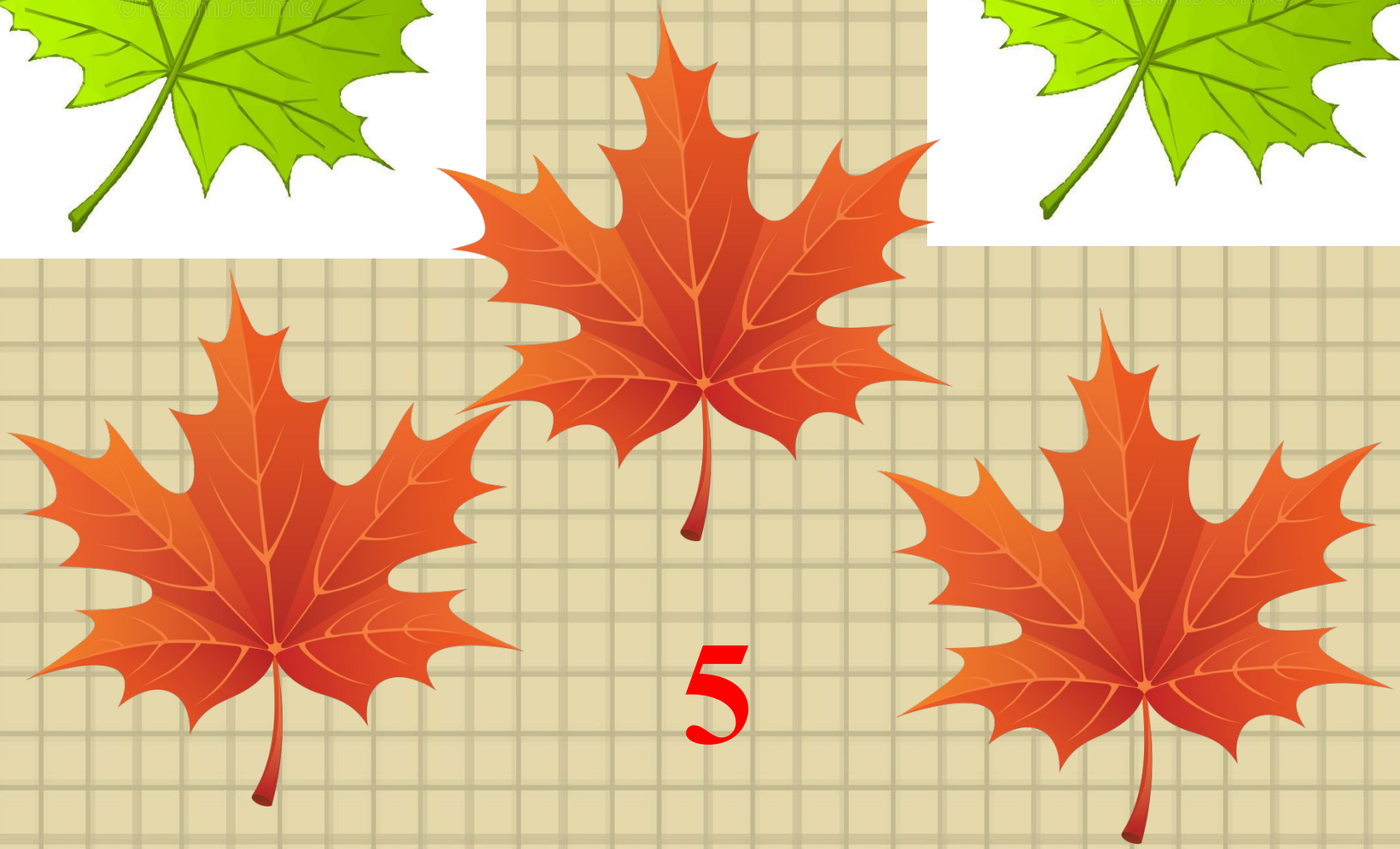

5

СОСТАВ ЧИСЛА 5

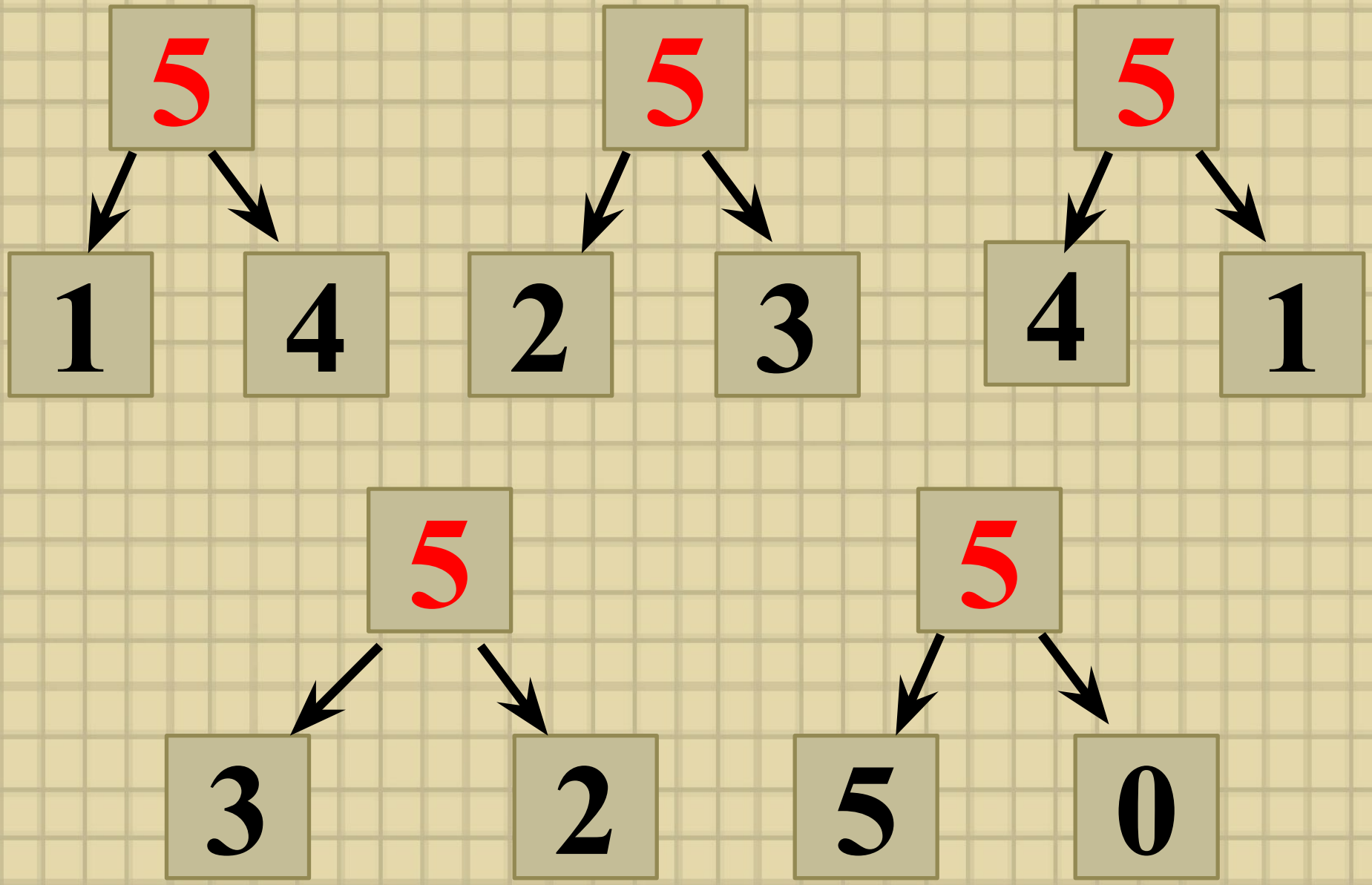

ОБРАЗОВАНИЕ ЧИСЛА 5
КАК ПОЛУЧИТЬ ПЯТЬ КАРАНДАШЕЙ?

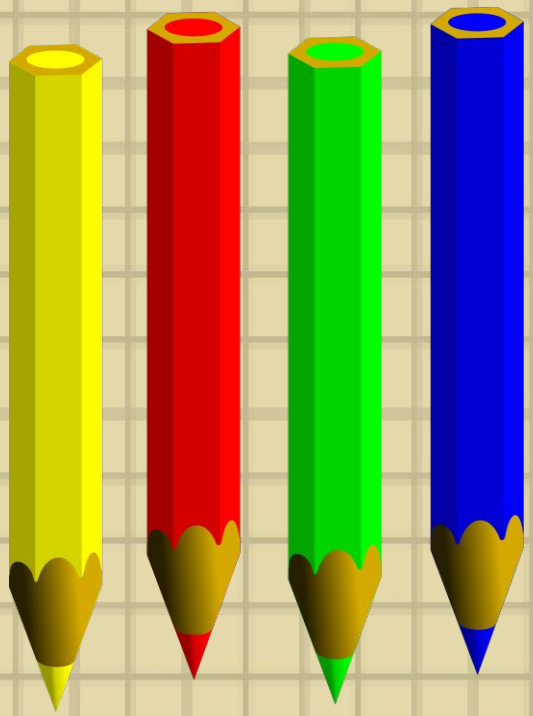

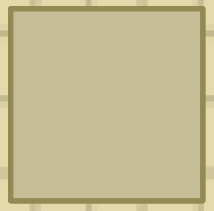

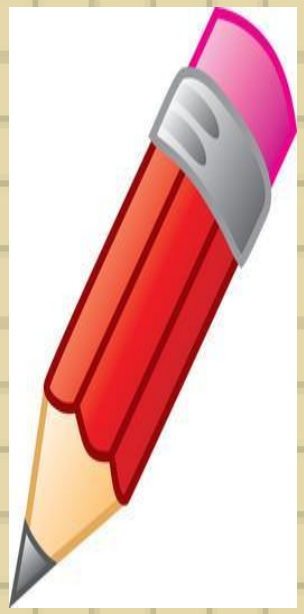

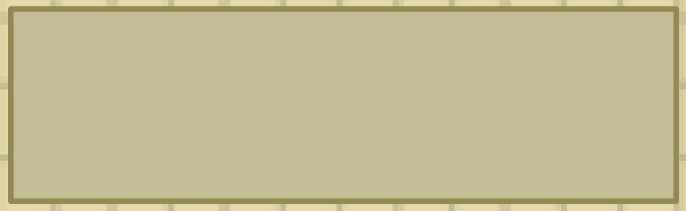

ОБРАЗОВАНИЕ ЧИСЛА 5
КАК ПОЛУЧИТЬ ПЯТЬ МЯЧЕЙ?

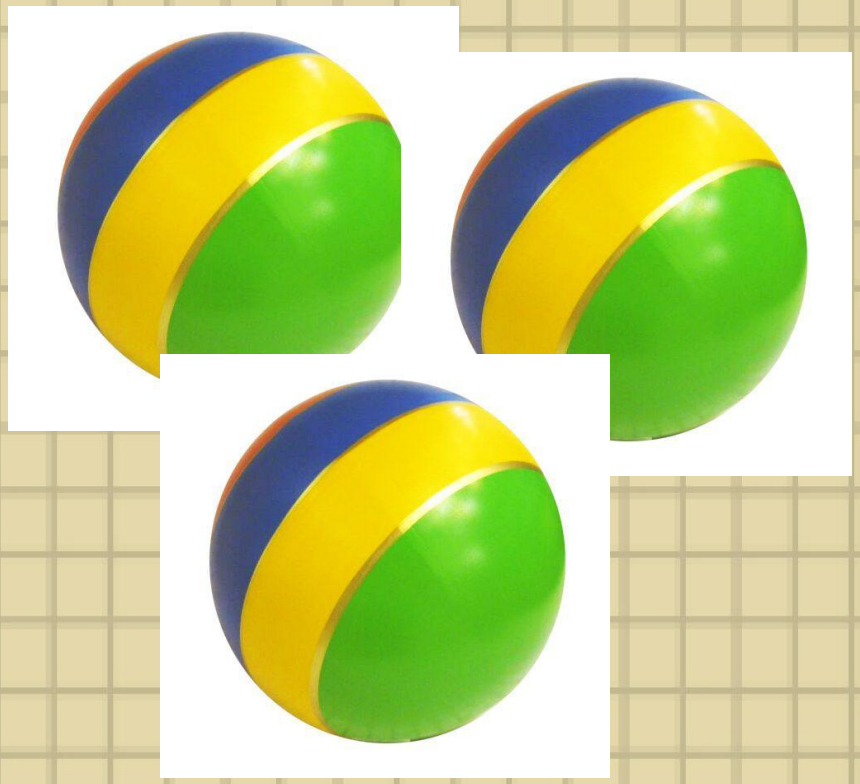

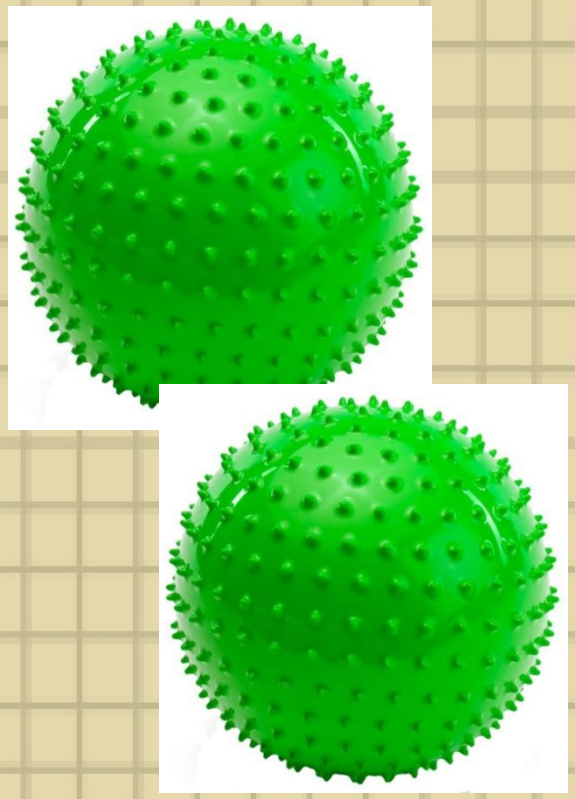

ОБРАЗОВАНИЕ ЧИСЛА 5
КАК ПОЛУЧИТЬ ПЯТЬ ЗВЕЗДОЧЕК?

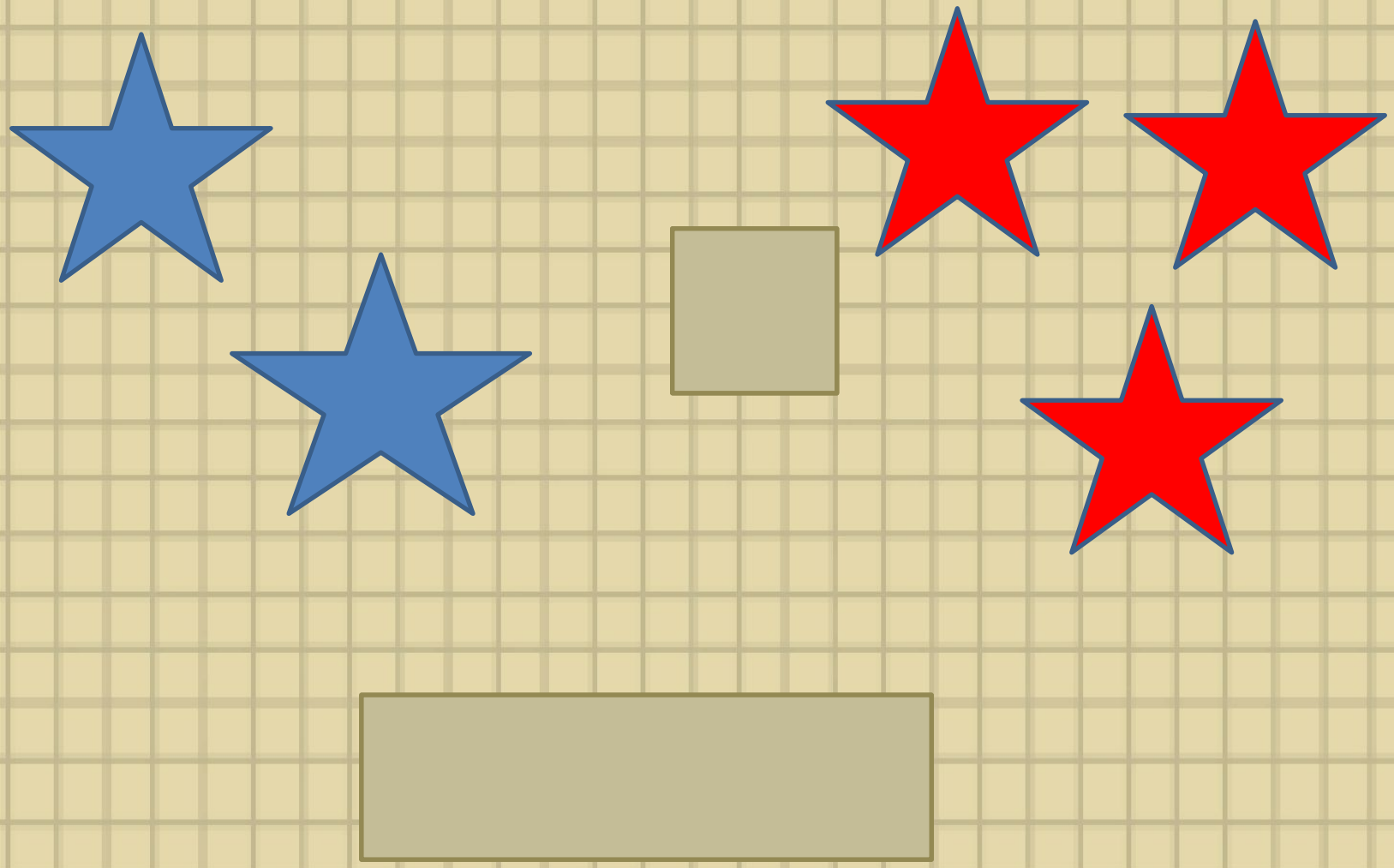

ВСТАВЬ ПРОПУЩЕНОЕ ЧИСЛО

1	+		=	5
2	+	3	=	
3	+		=	5
4	+		=	5

РЕШИ ЗАДАЧУ

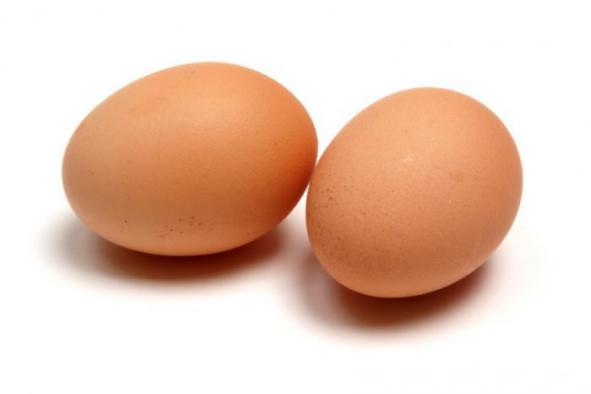

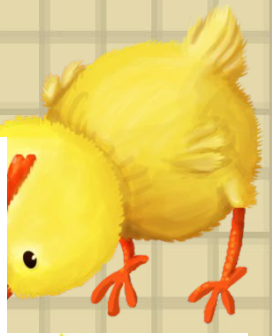

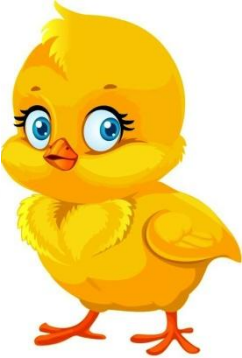

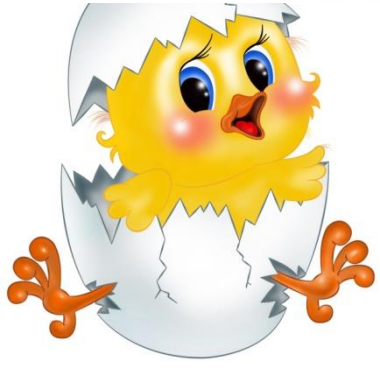

Три цыпленка стоят
На скорлупки глядят
Два яичка в гнезде
У наседки лежат.
Сосчитай поверней,
Отвечай поскорей:
Сколько будет цыплят
У наседки моей?

РЕШЕНИЕ

ОТВЕТ

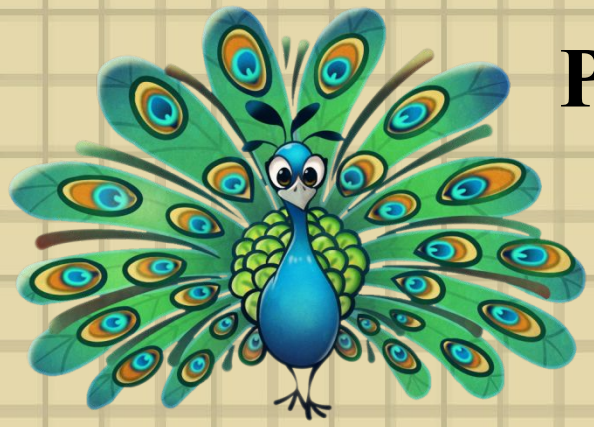

РЕШИ ЗАДАЧУ

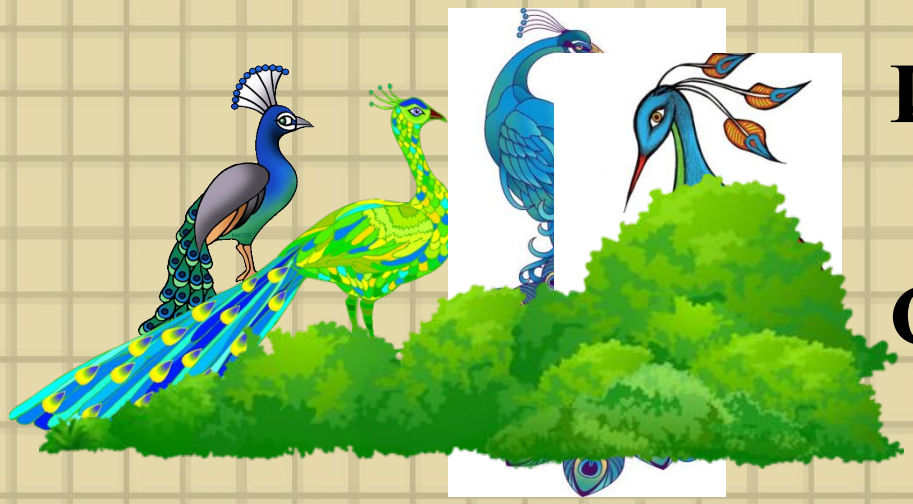

В садике гулял павлин
Словно важный господин.
И четыре павлина за кустами
Сколько их? Считайте сами.

РЕШЕНИЕ

ОТВЕТ

МОЛОДЦЫ!

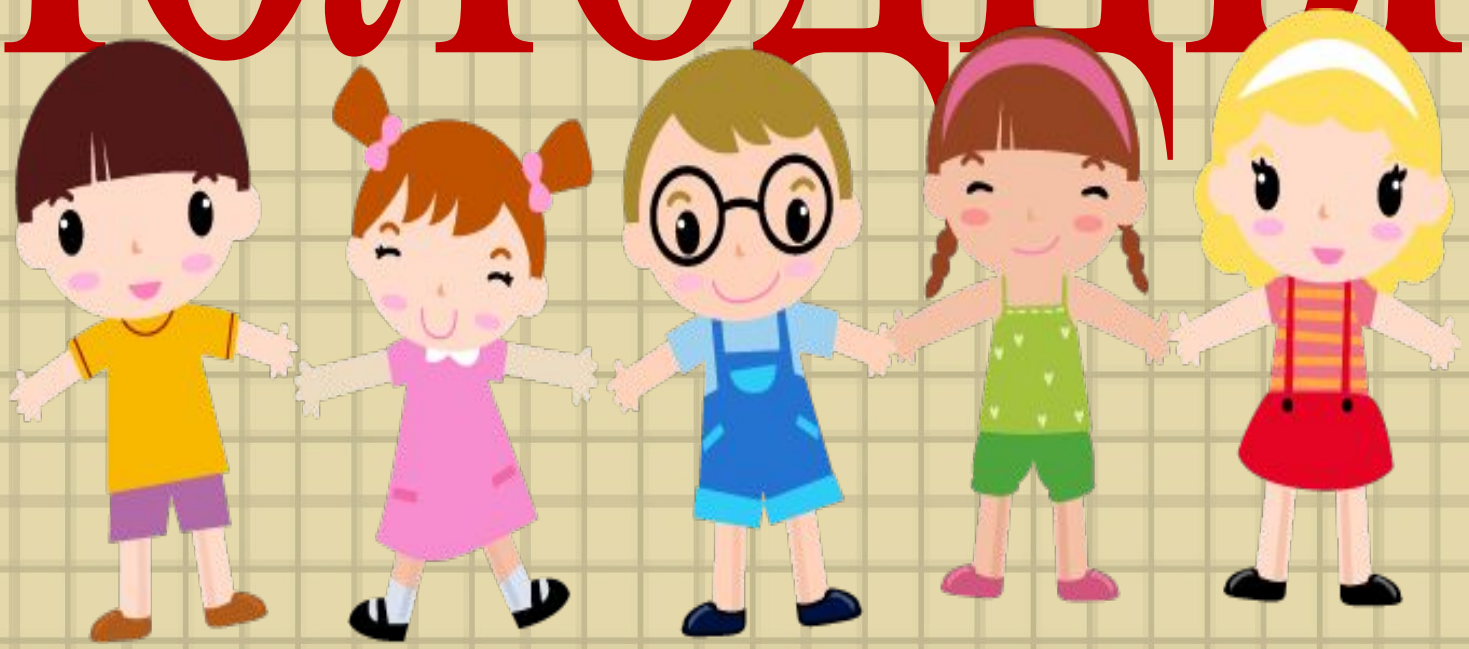