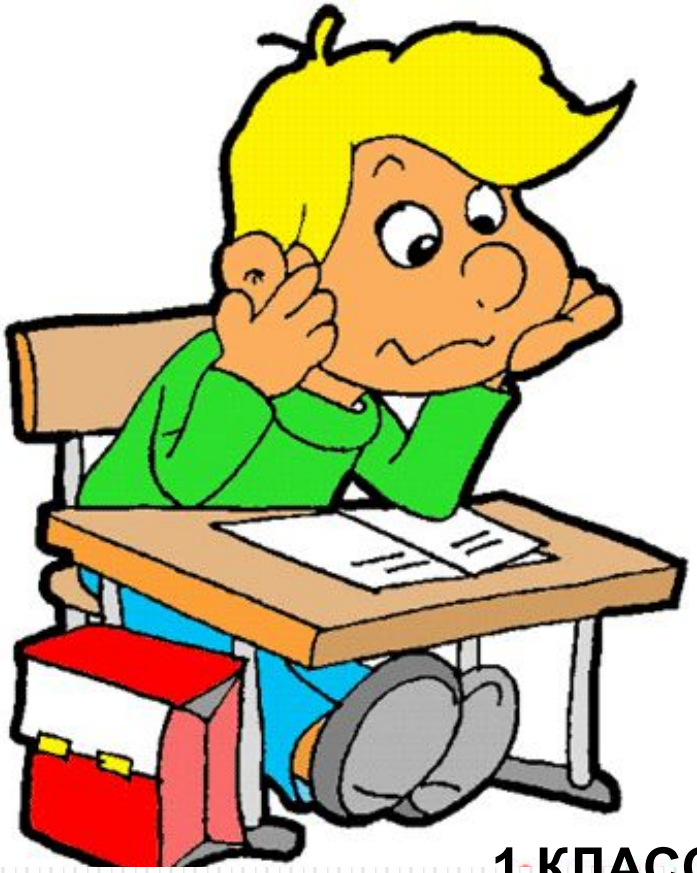

УМК «Начальная школа XXI века»

Урок 37

Учимся выполнять умножение

1 КЛАСС

Учитель начальных классов ГБОУ Школа №1222 им. Баграмяна г. Москвы
Луковкина Татьяна Сергеевна

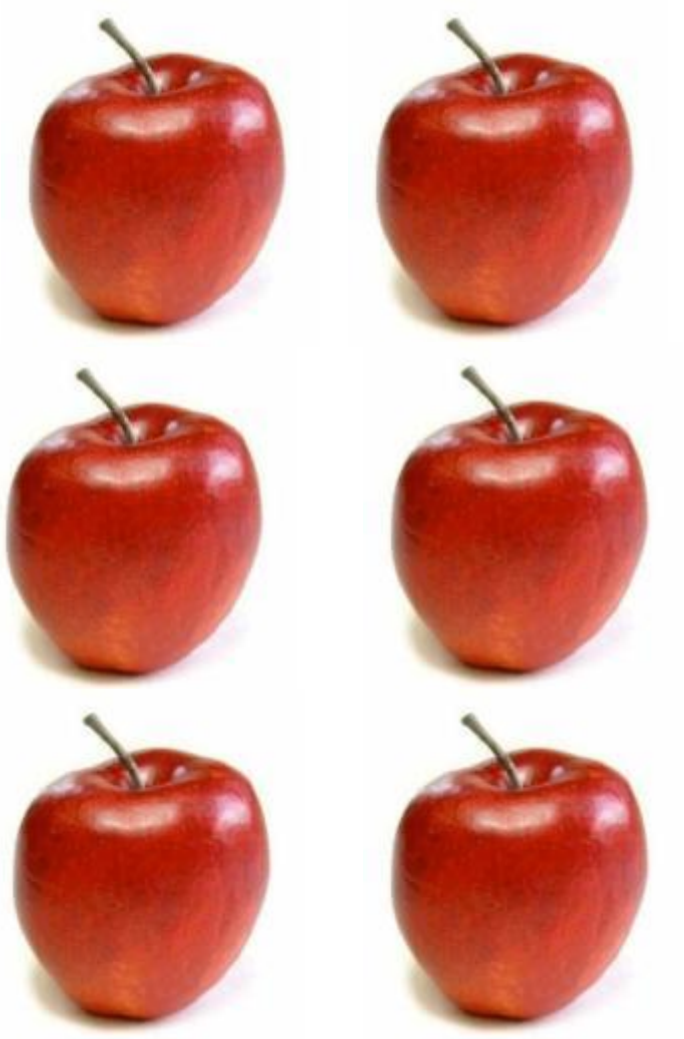

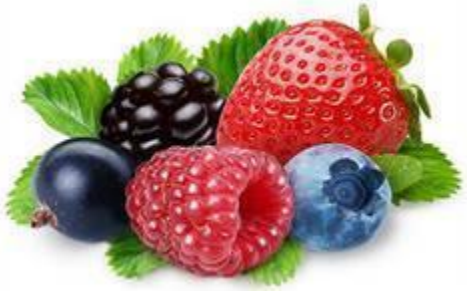

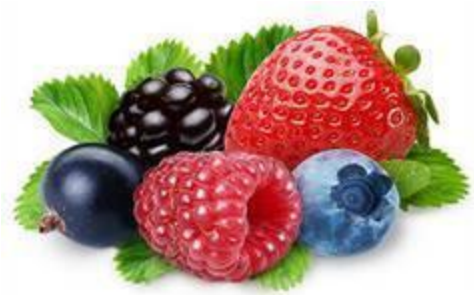

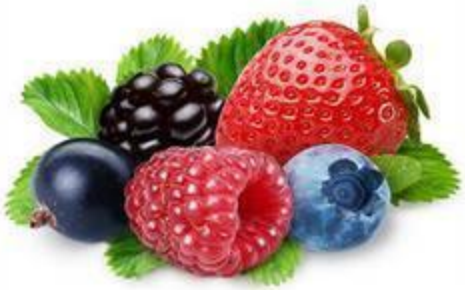

2+2+2=6

по 2 взять 3 раза – это 6

5+5+5=15

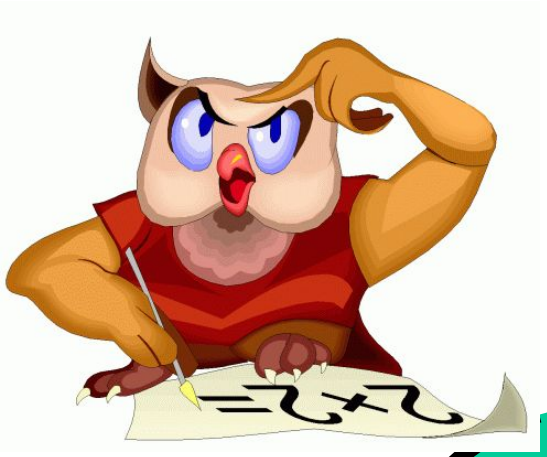

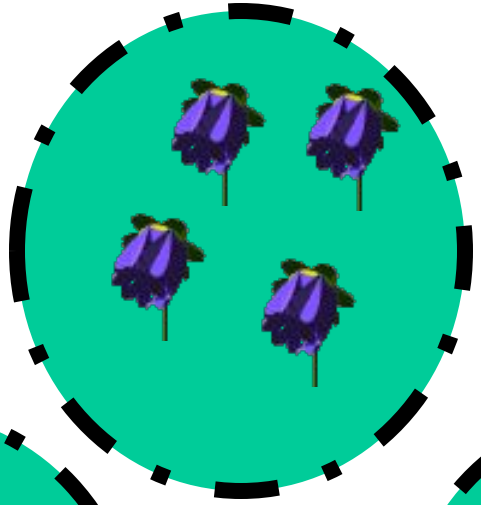

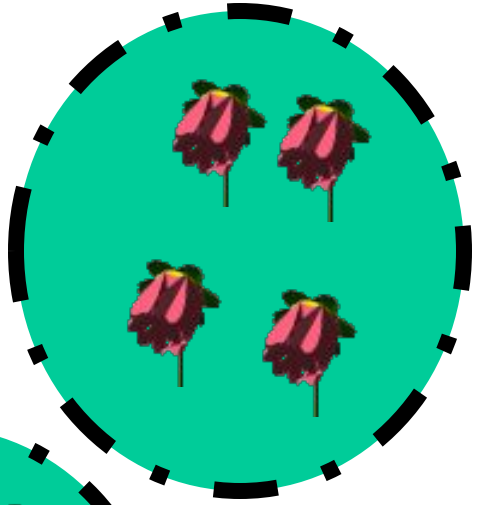

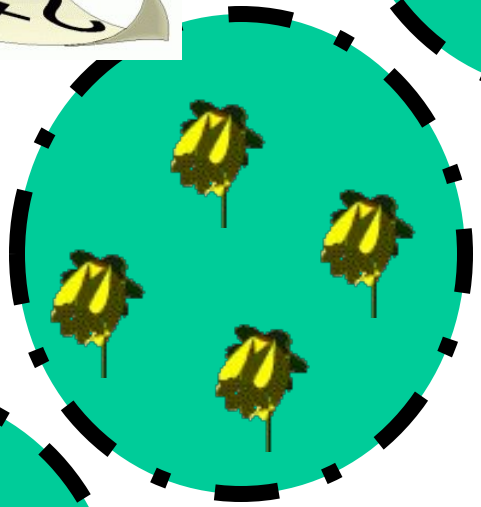

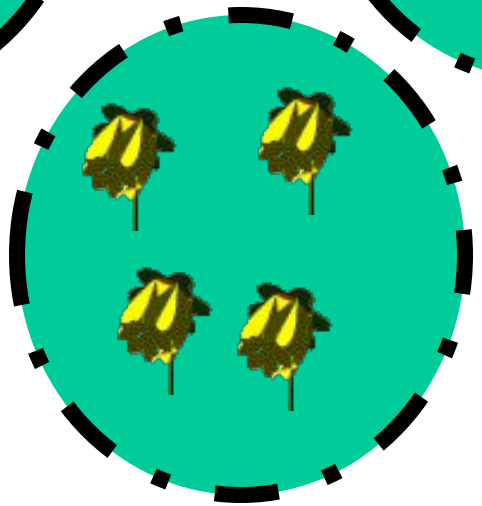

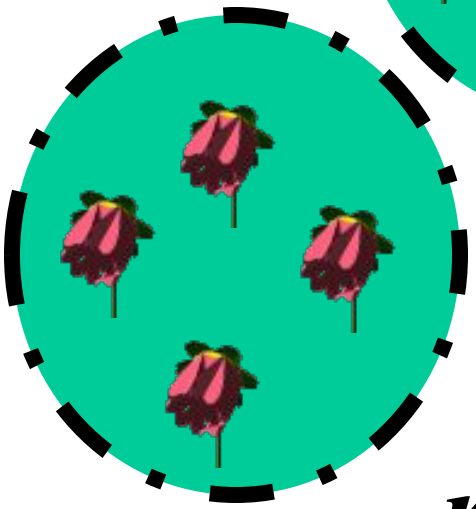

по 5 взять 3 раза – это 15

Сколько всего цветов?

4+4+4+4+4= 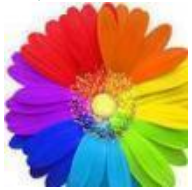

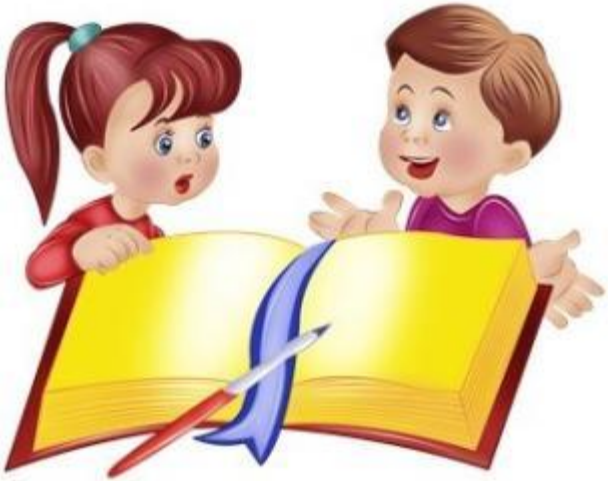

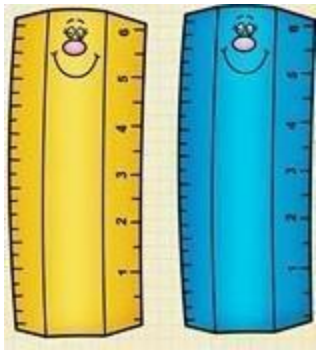

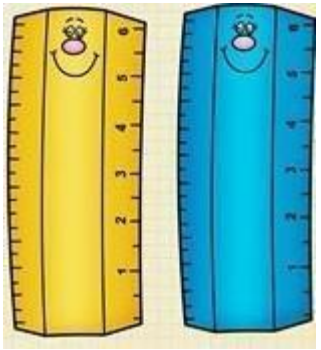

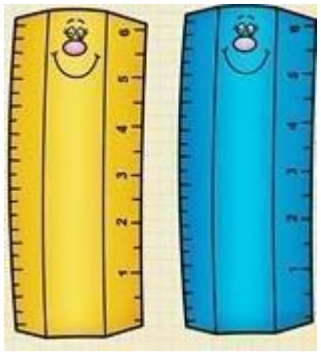

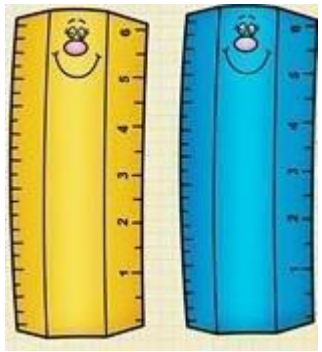

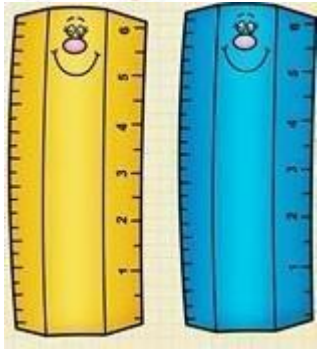

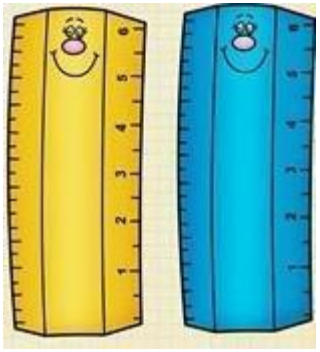

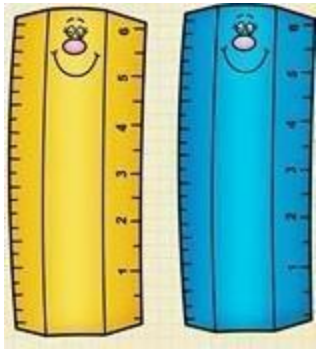

по 4 взять 5 раз – это 20

Сколько всего линеек?

2+2+2+2+2+2+ 2=

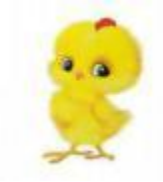

по 2 взять 7 раз - это 14

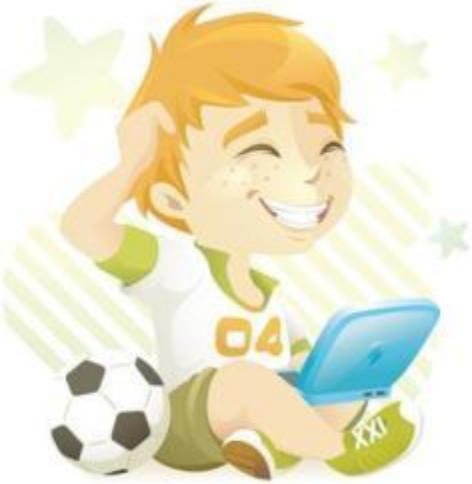

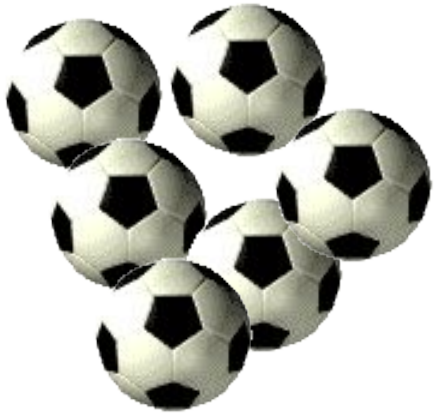

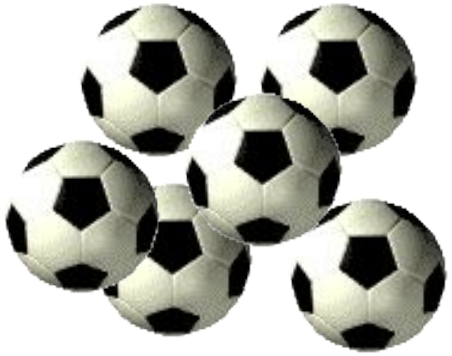

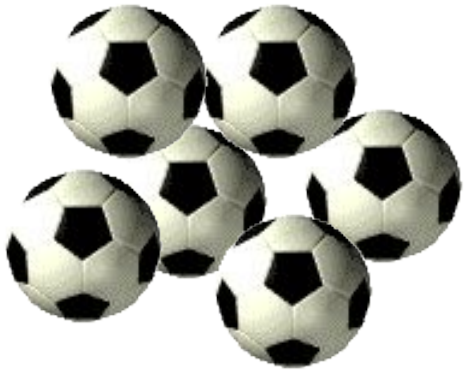

Сколько всего мячей?

6+6+6=

по 6 взять 3 раза –это 18

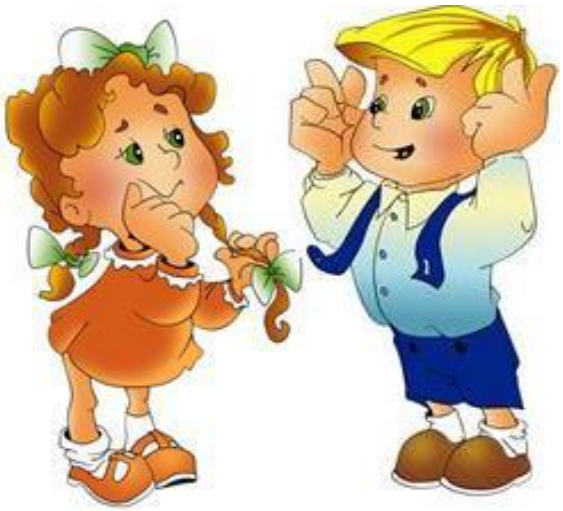

Сложение одинаковых чисел можно заменить умножением

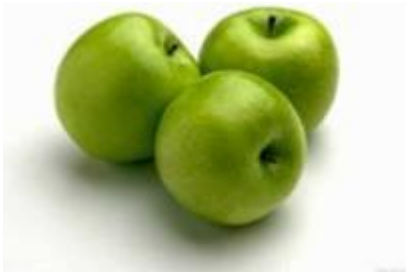
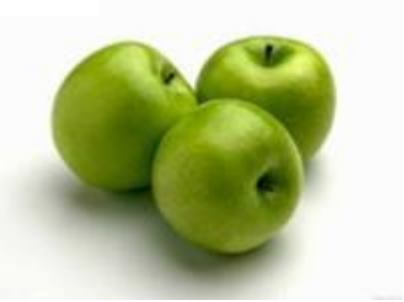
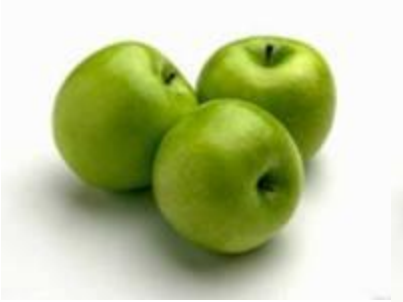
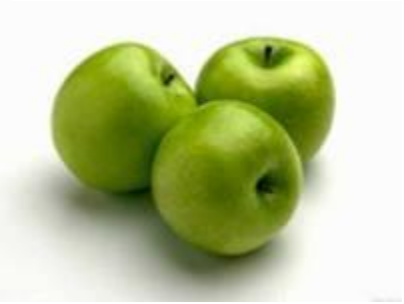

$3 + 3 + 3 + 3 =$ 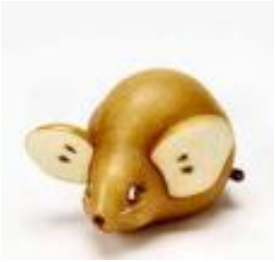

$3 \cdot 4 = 12$

Замените запись, используя знак умножения

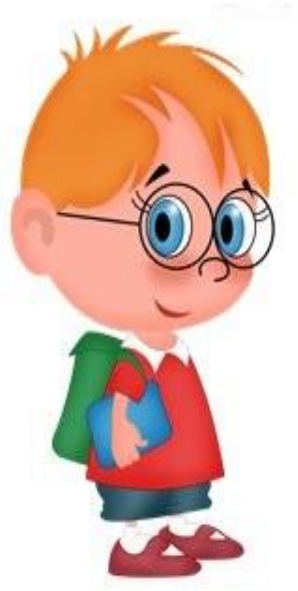

5+5+5+5+5	**5· 5**
7+7+7+7	**7 · 4**
4+4+4+4+4+4	**4· 6**
6+6+6+6	**6 · 4**
8+8	**8 · 2**

Работа по учебнику стр.86

1.

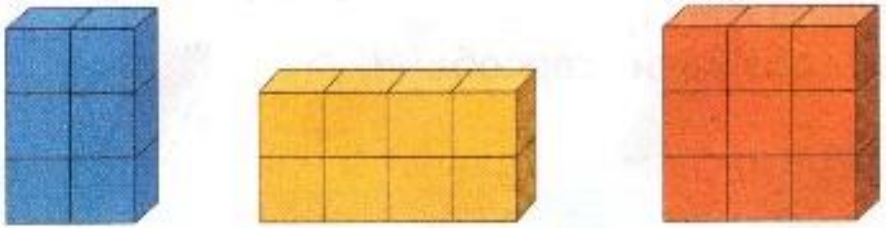

Сколько кубиков каждого цвета? Как сосчитать?

По ■ кубика ■ раза — это ■.

2.

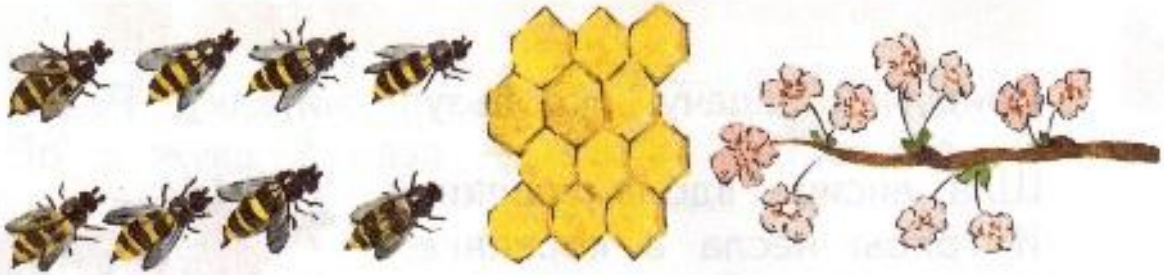

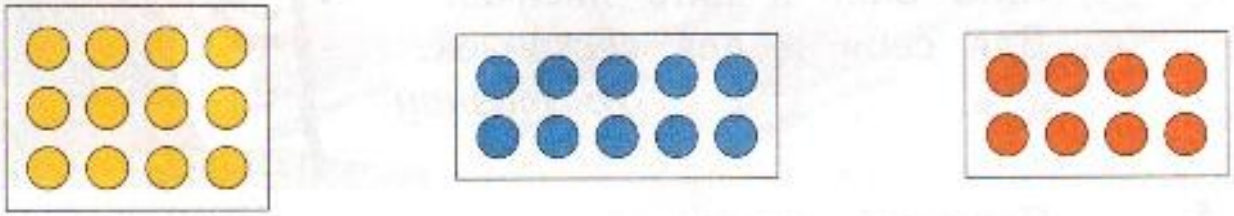

Подберите карточку с фишками к каждому рисунку.

По ■ фишки ■ раза — это ■.

Работа в тетради стр. 29

чистописание

7

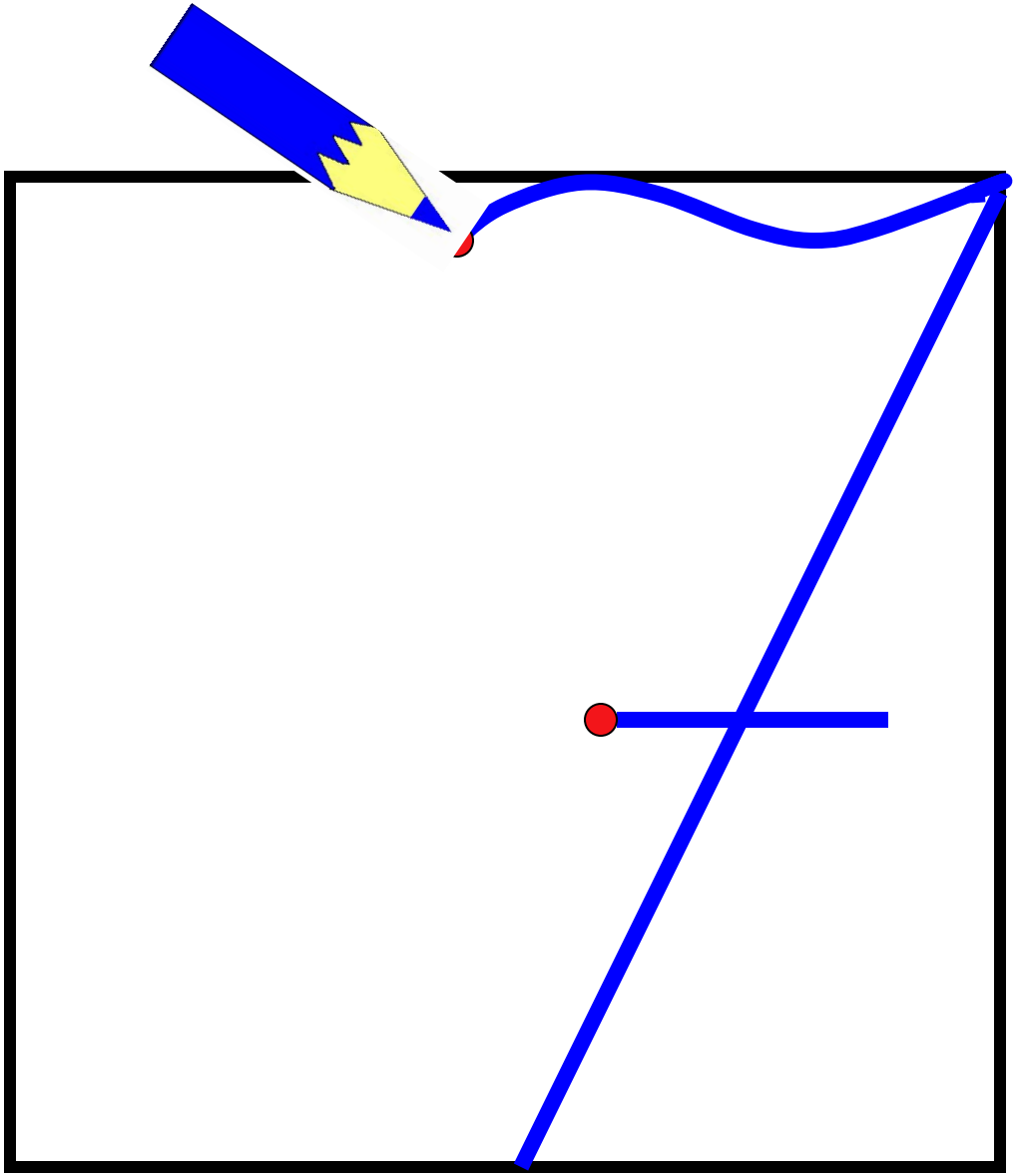

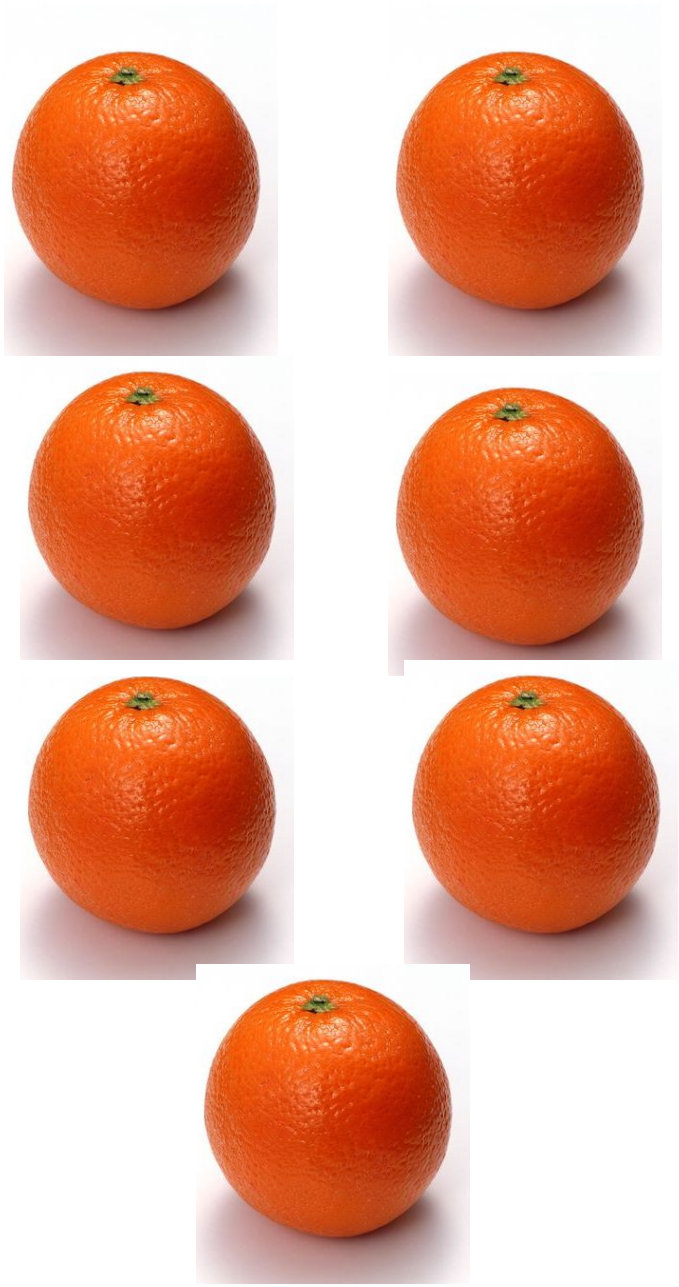

Работа в тетради стр. 29

1.

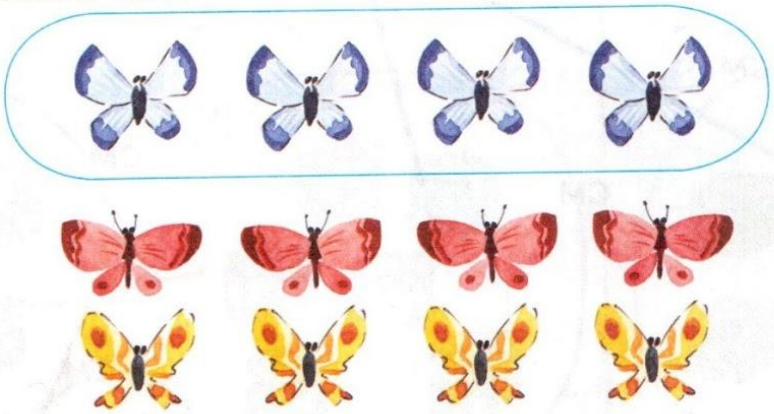

Сколько бабочек?

По 4 бабочки 3 раза это ☐☐ бабочек.

По 3 бабочки ☐ раза это ☐☐ бабочек.

2.

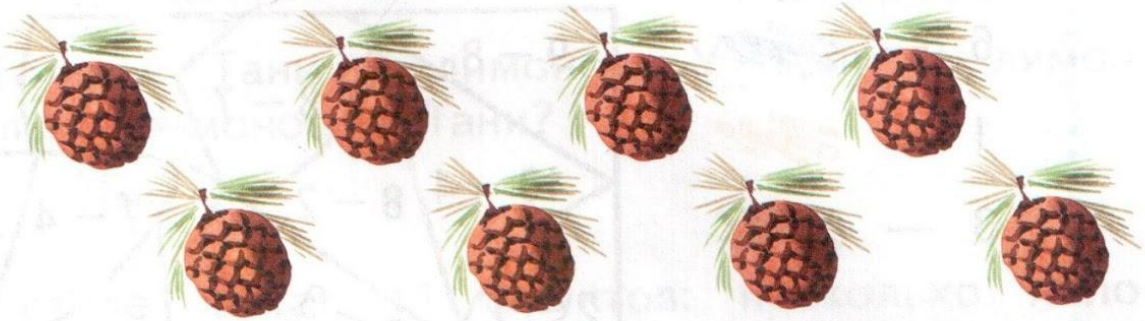

Сколько шишек?

По 2 шишки ☐ раза это ☐ шишек.

По 4 шишки ☐ раза это ☐ шишек.

Повторение изученного по теме «Числа от 11 до 20»

Работа по учебнику стр.86 № 3

3. Объясни, как получено число.

10 + 3 = 13	Десять и три — это тринадцать.

10 + 5 = 15 10 + 7 = 17 10 + 2 = 12

стр. 87 № 4

4. Какие числа пропущены?

10 + 2 = 12 10 + 5 = 15

10 + 3 = 13 10 + 9 = 19

Работа в тетради стр. 29 № 3

3. Вычисли.

10 + 1 = 11	11 – 1 = 10	9 + 1 = 10
10 + 2 = 12	12 – 2 = 10	12 – 2 = 10
10 + 3 = 13	13 – 3 = 10	13 – 3 = 10

5.

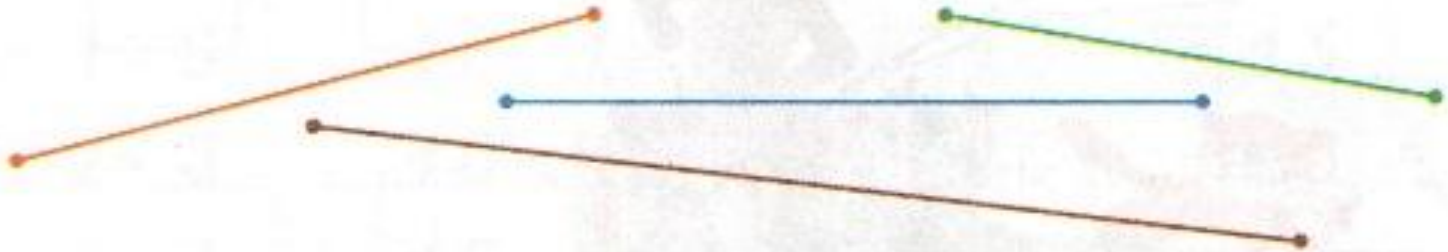

Какой отрезок имеет длину 5 см?

Какие отрезки имеют длину больше 6 см?

4.

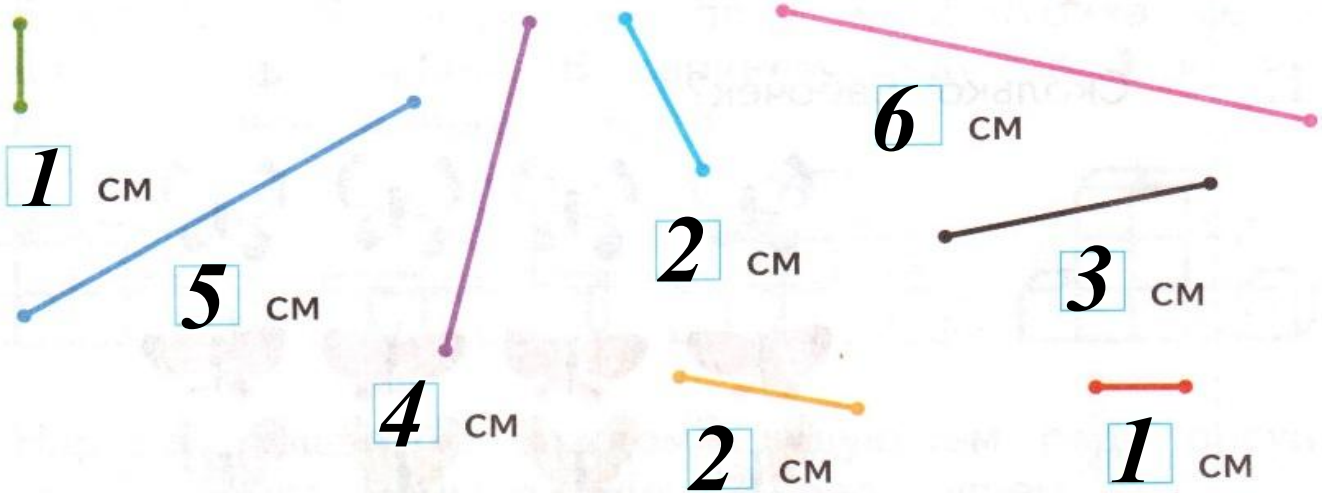

Измерь и запиши длины отрезков.

Синий отрезок на 3 см длиннее жёлтого.

Жёлтый отрезок на 3 см короче синего.

Работа в парах в тетради № 5

5. Раскрась.

6 —

1 —

3 —

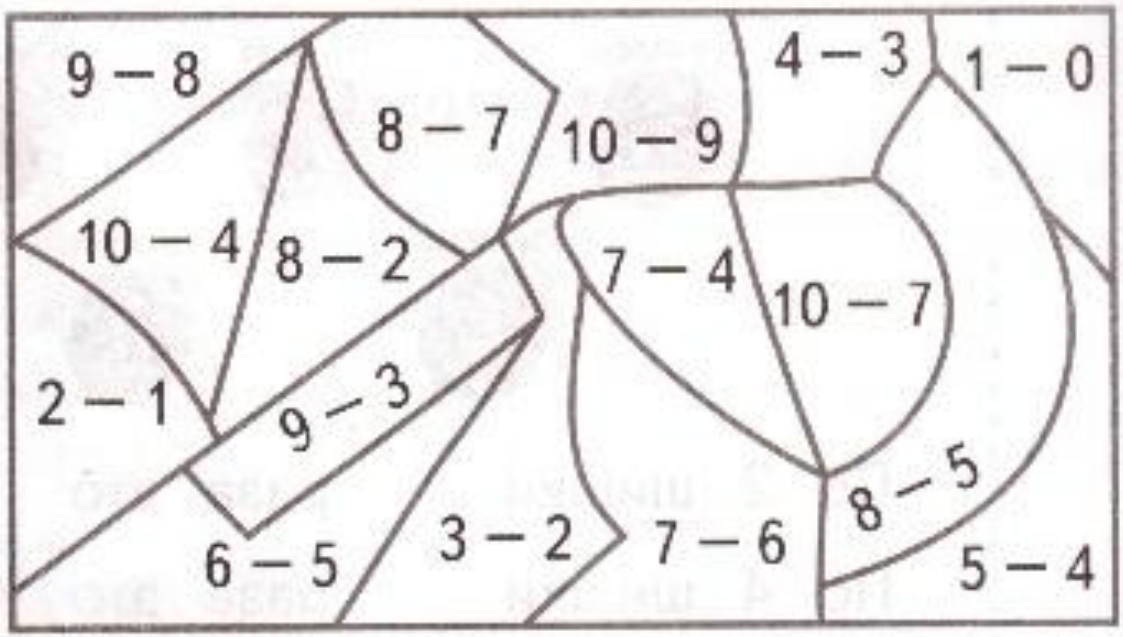

Рефлексия

ЗНАЮ

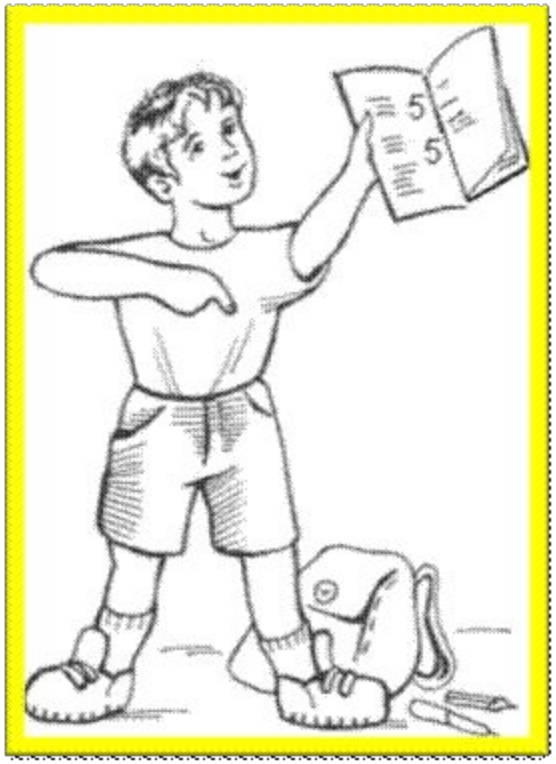

СМОГ

ЗАПОМНИЛ

На уроке используется материал учебных пособий УМК «Начальная школа XXI века»

Е.Э. Кочурова, В.Н. Рудницкая, О.А. Радзе Математика, 1 класс, учебник для учащихся общеобразовательных учреждений в 2 ч. Москва Издательский Центр «Вентана – Граф», 2015 г. Стр. 86

Печатная тетрадь Е.Э. Кочуровой «Математика.1 класс. № 2»,

Издание: 2-е изд., перераб. - М.: Вентана - Граф, 2015; с. 29.

В презентации для устного счёта использован материал учителя начальных классов Писаревской Татьяны Петровны
Баган БСОШ№1: http://tapisarevskaya.rusedu.net/

Анимированное написание цифры 7 - Шевцова Светлана Анатольевна: http://pptcloud.ru/nachalnaya-shkola/matematika/2011/02/13/uchimsya-pisat-tsifry

Спасибо коллегам!