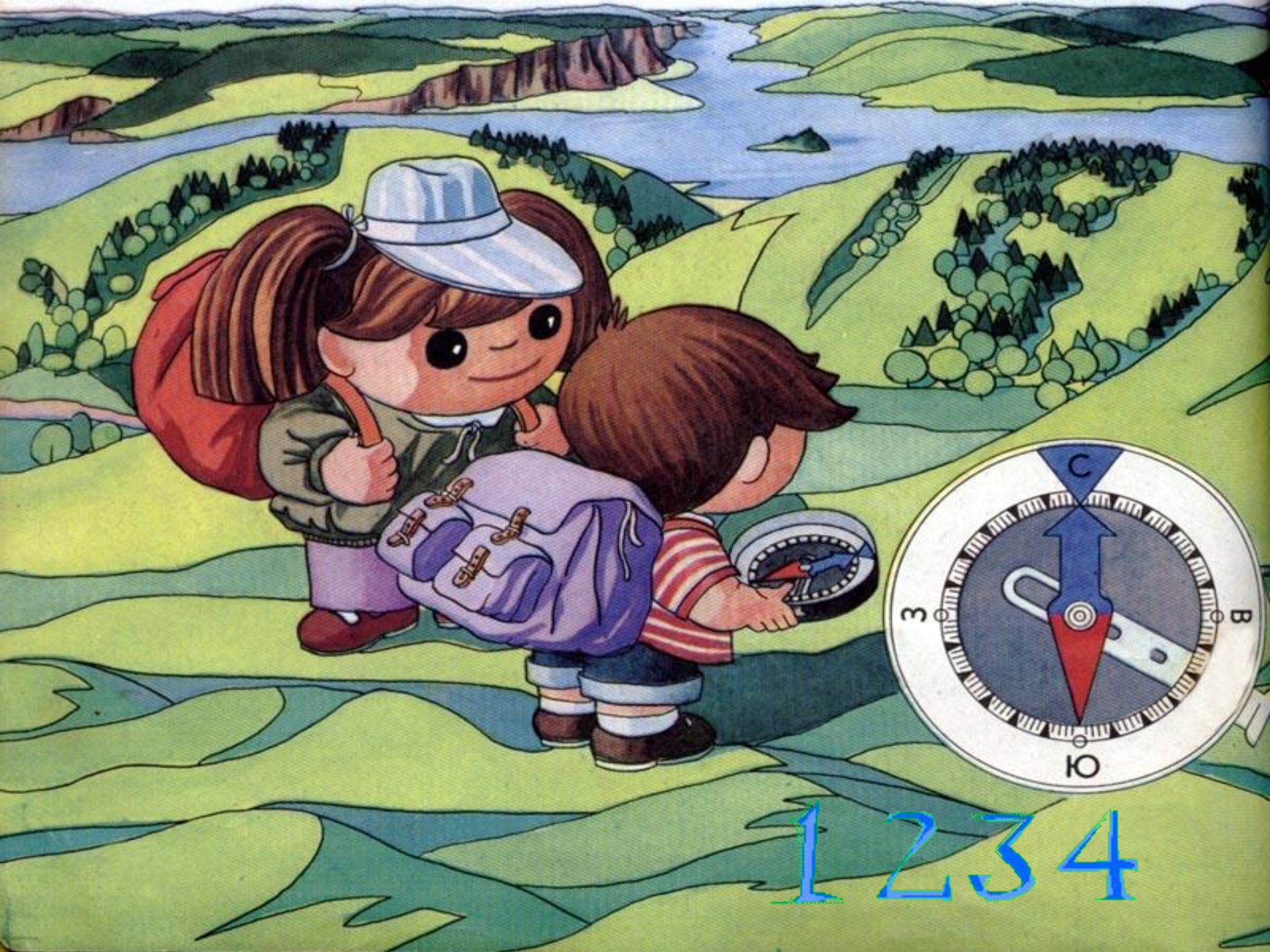
С
З
В
Ю

C
B
3
10

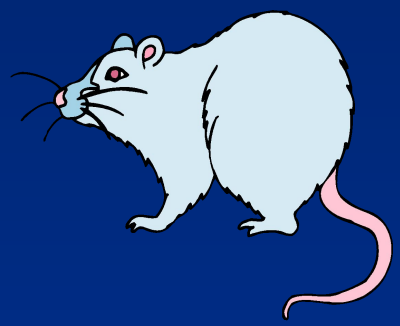

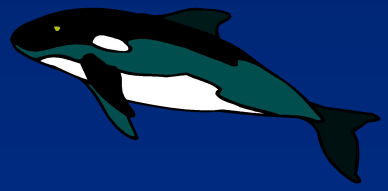

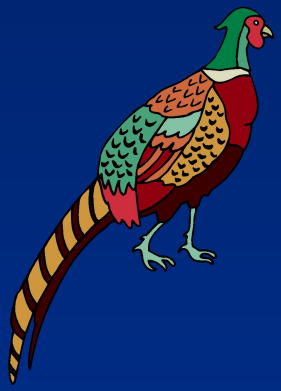

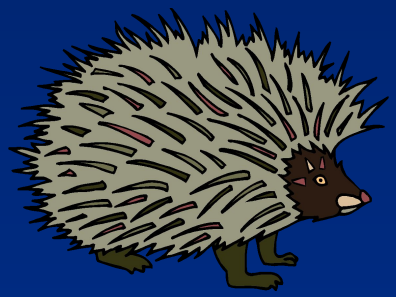

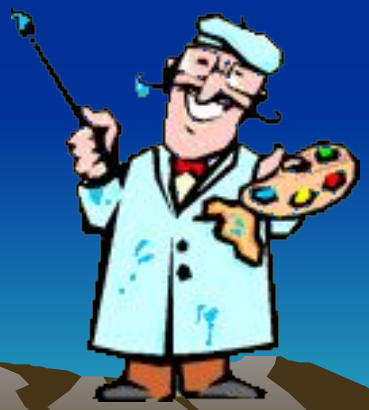

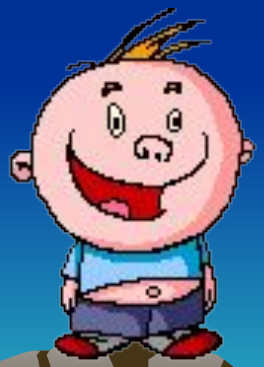

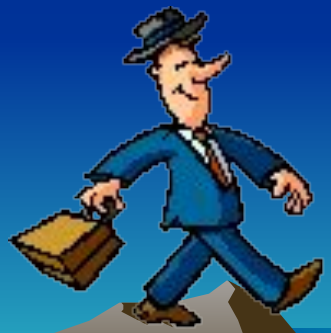

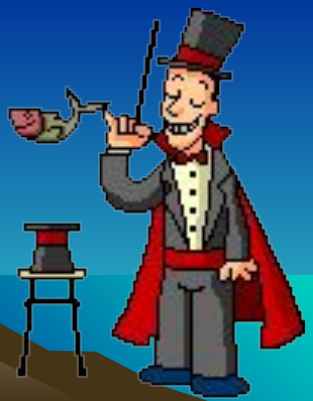

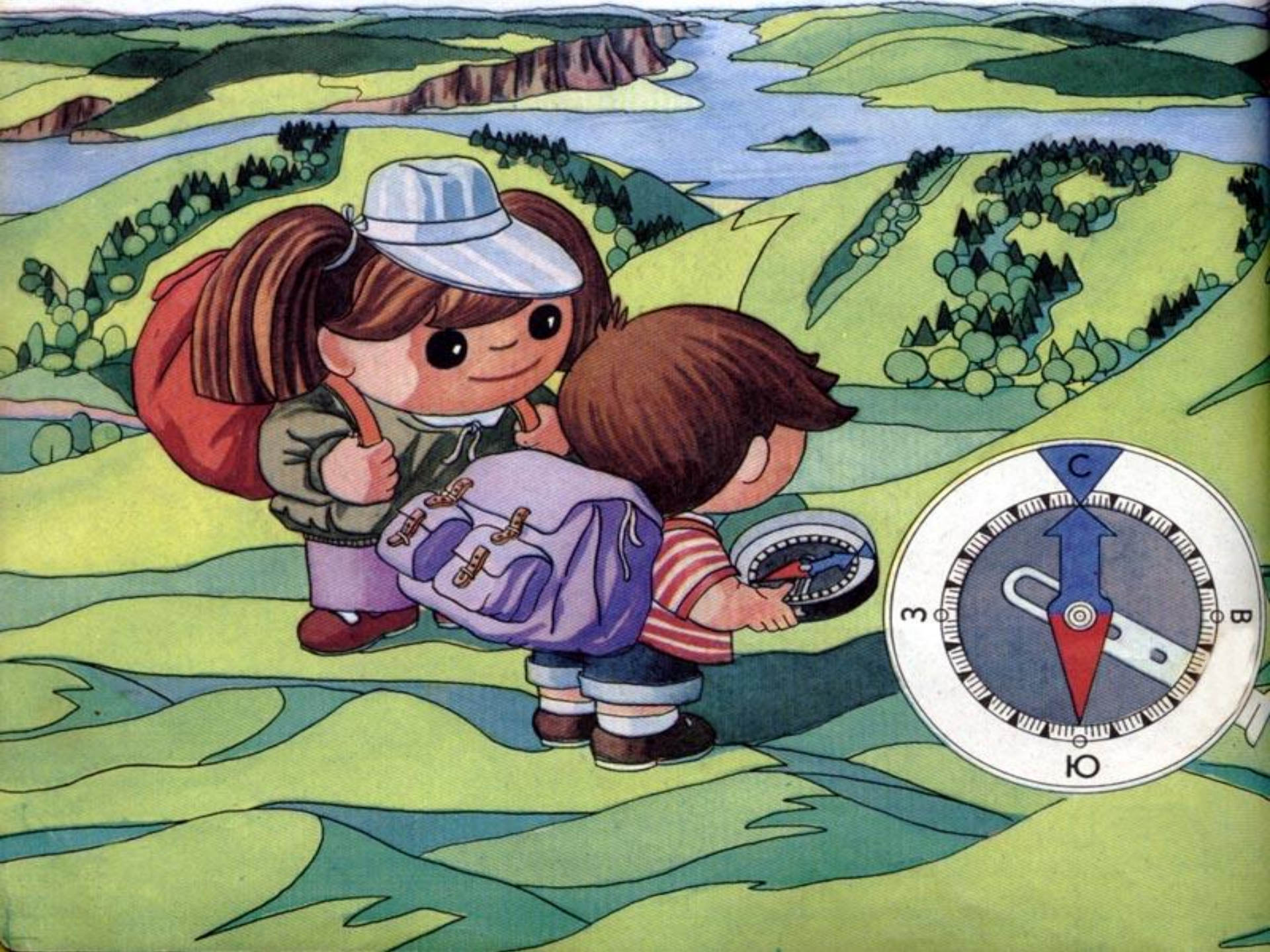

Посчитай животных и людей. Людей столько же сколько и животных?

C
B
3
10

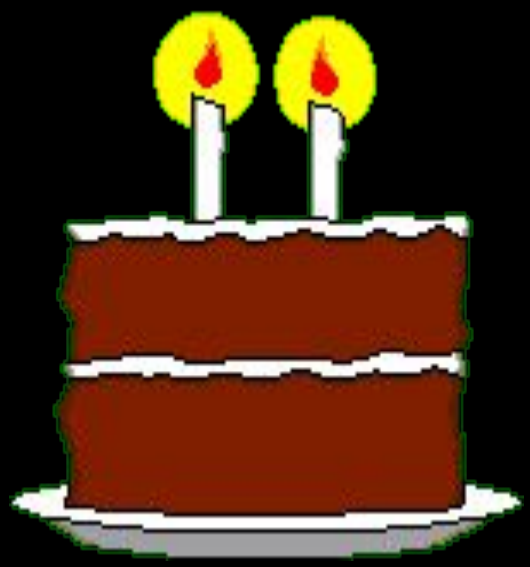

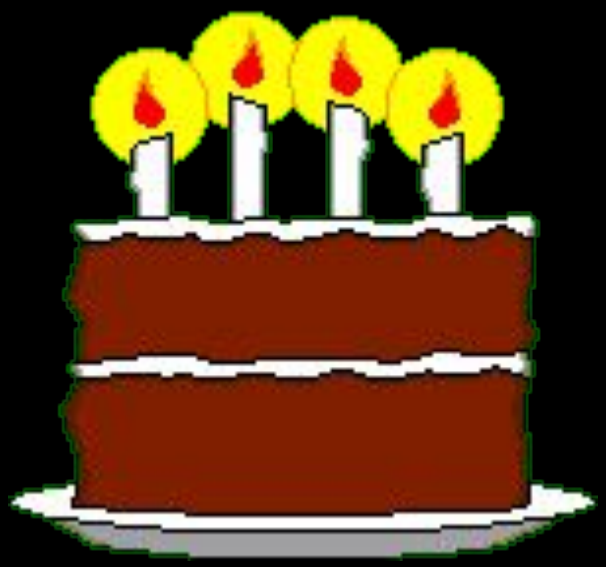

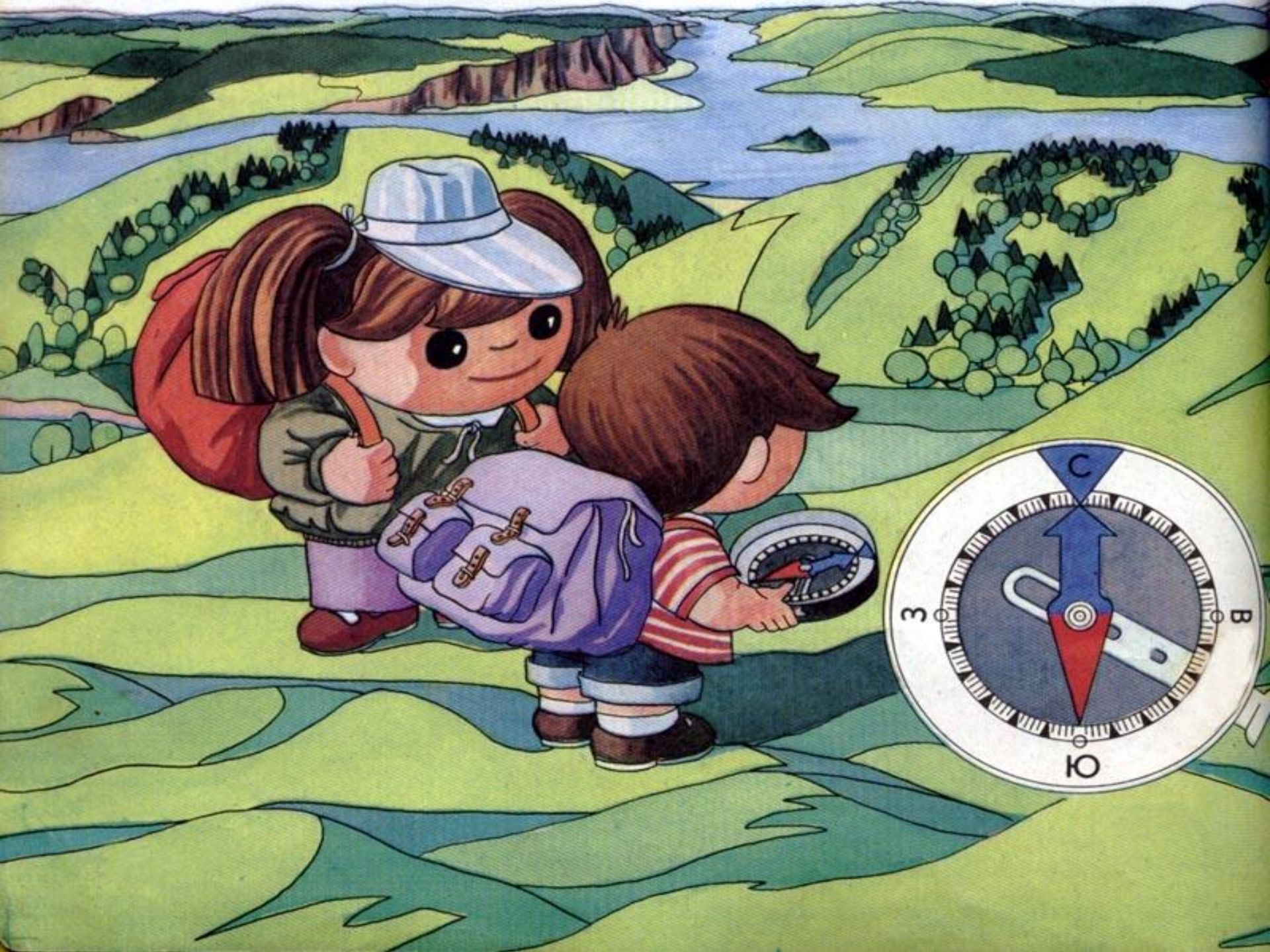

Посмотри на эти торты. Скажи на тортах одинаковое количество свечек. Если нет, то сколько их на каждом и сколько всего?

C
B
3
10

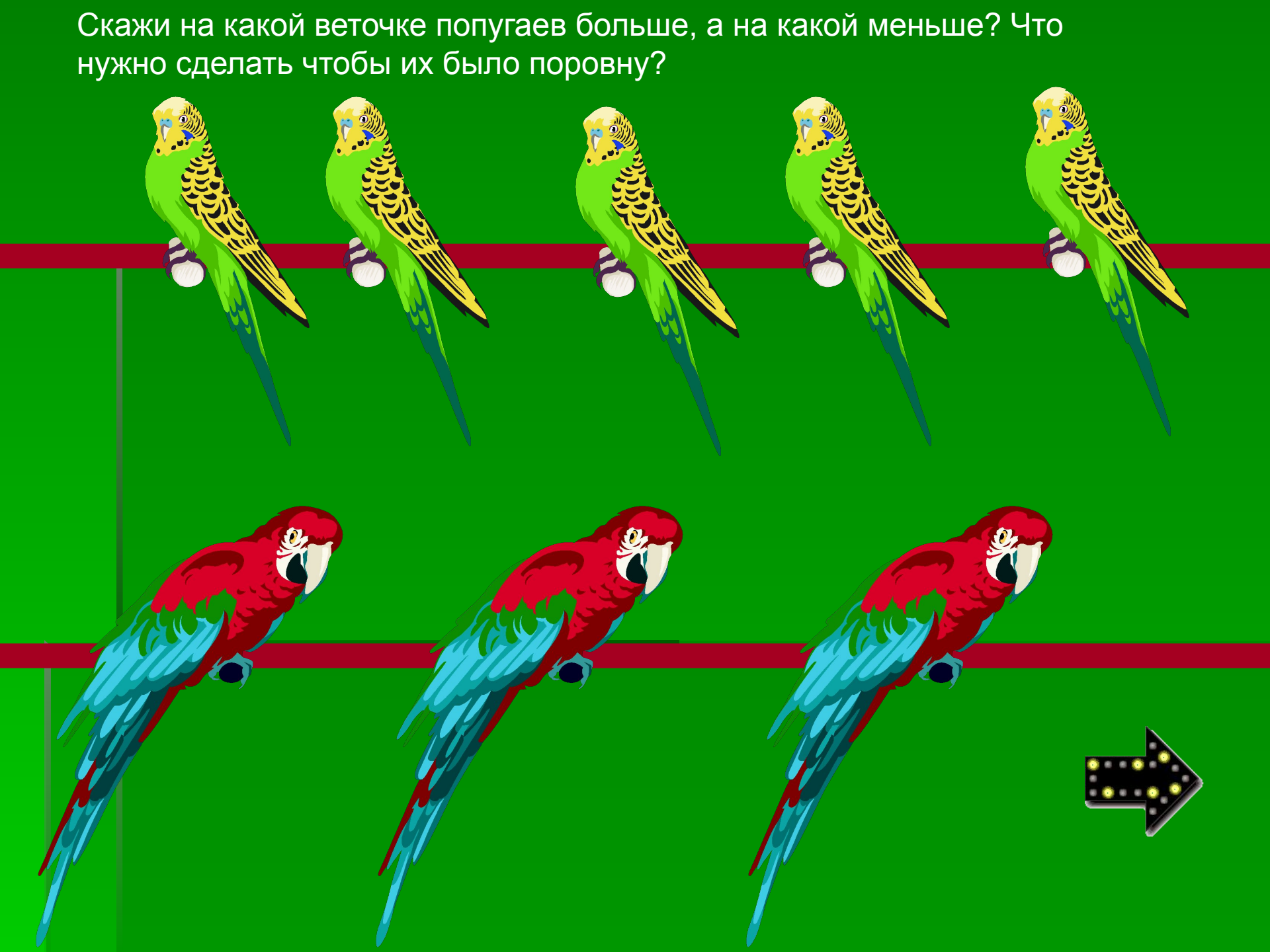

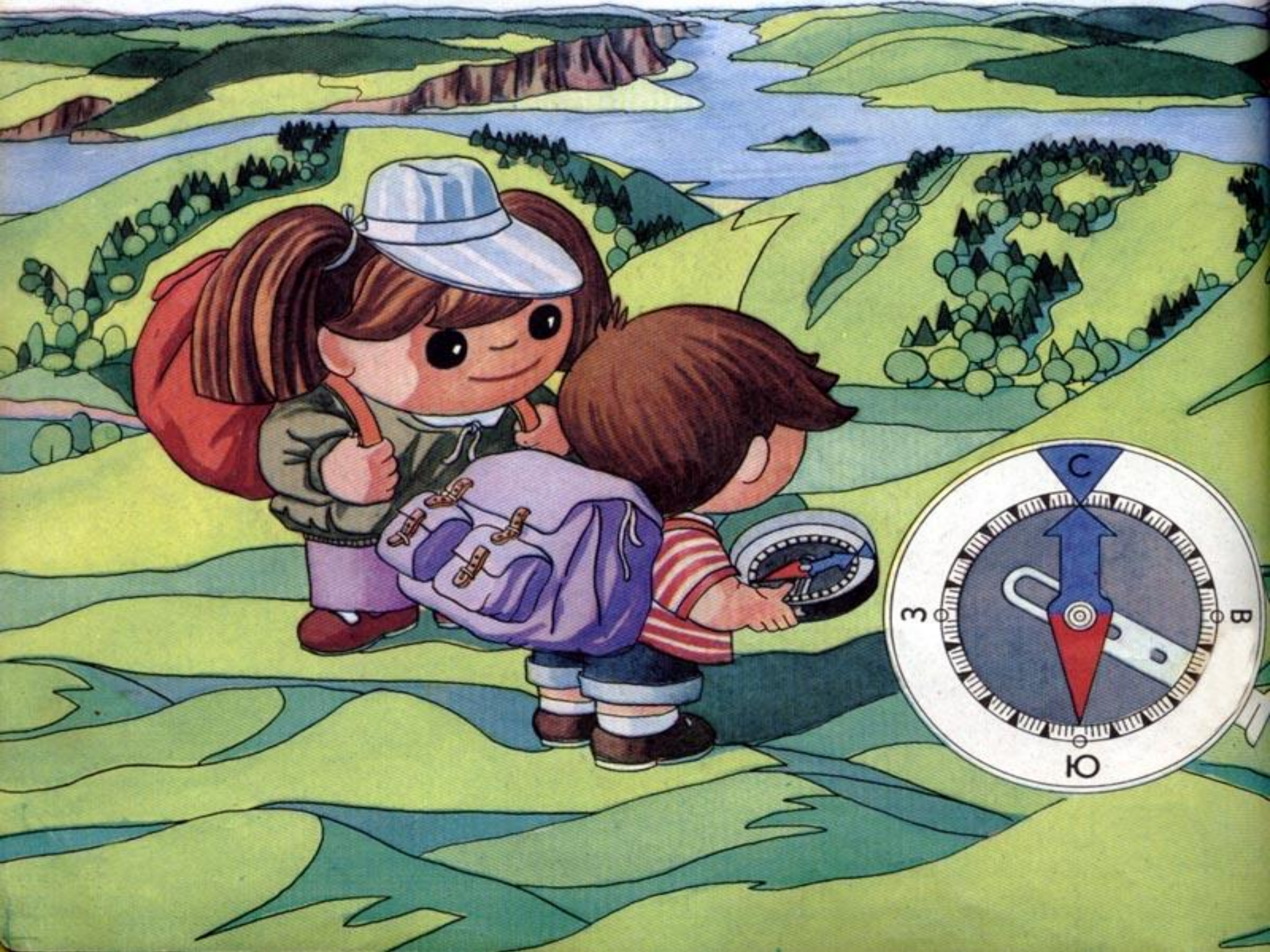

Скажи на какой веточке попугаев больше, а на какой меньше? Что нужно сделать чтобы их было поровну?

C
B
3
10

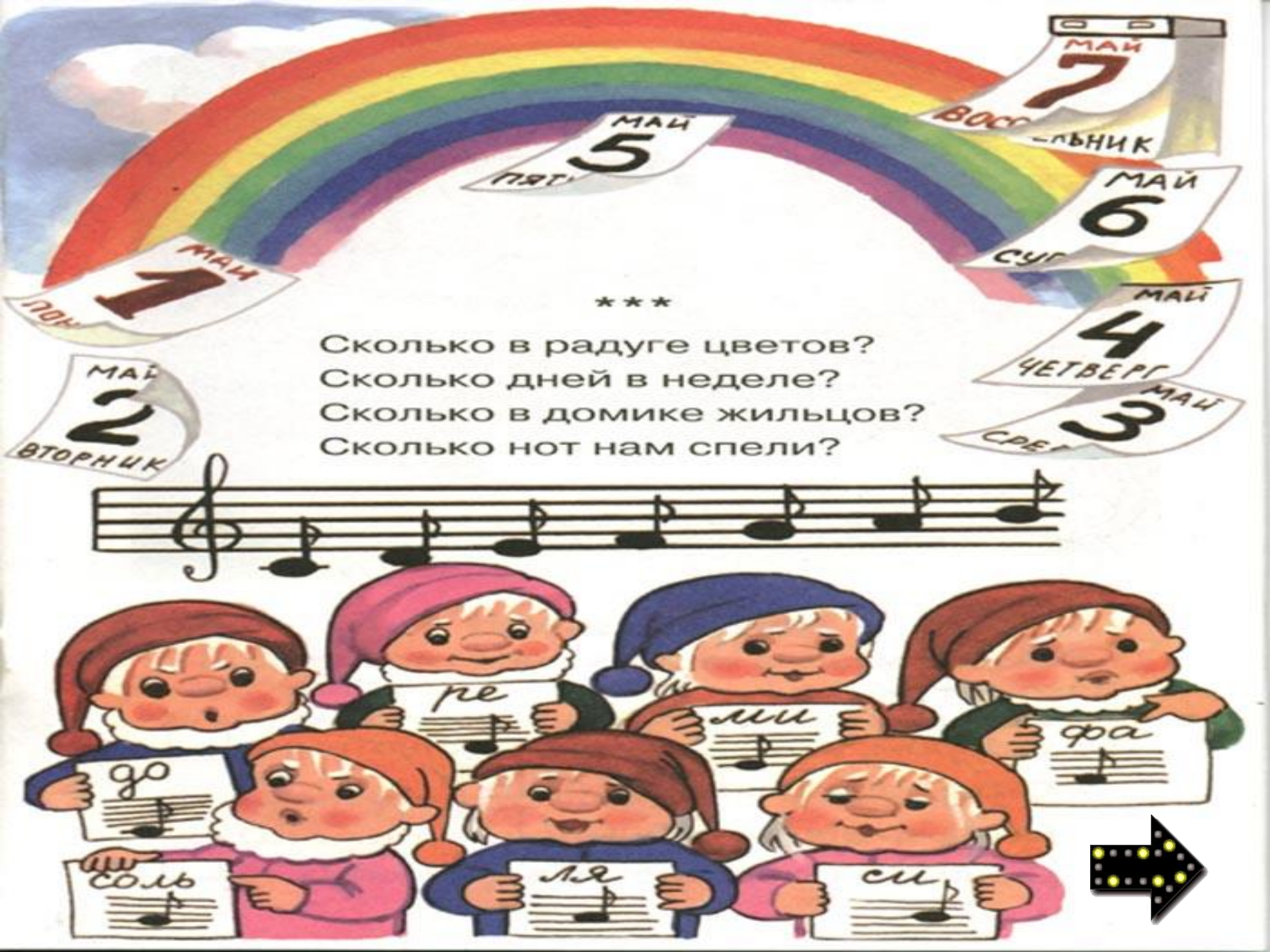
МАЙ 7 ВОСКРЕСЕНЬЕ
МАЙ 5 ПЯТНИЦА
МАЙ 6 СУББОТА
МАЙ 1 ПОНЕДЕЛЬНИК
МАЙ 4 ЧЕТВЕРГ
МАЙ 2 ВТОРНИК
МАЙ 3 СРЕДА
***
Сколько в радуге цветов?
Сколько дней в неделе?
Сколько в домике жильцов?
Сколько нот нам спели?
ре
ми
фа
до
соль
ля
си