«Углы. Многоугольники»

Обобщение по теме

(1класс, система Л.В Занкова)

Подготовила Порошина Жанна Владимировна
учитель начальных классов, «Лицей»
Дальнереченского городского округа

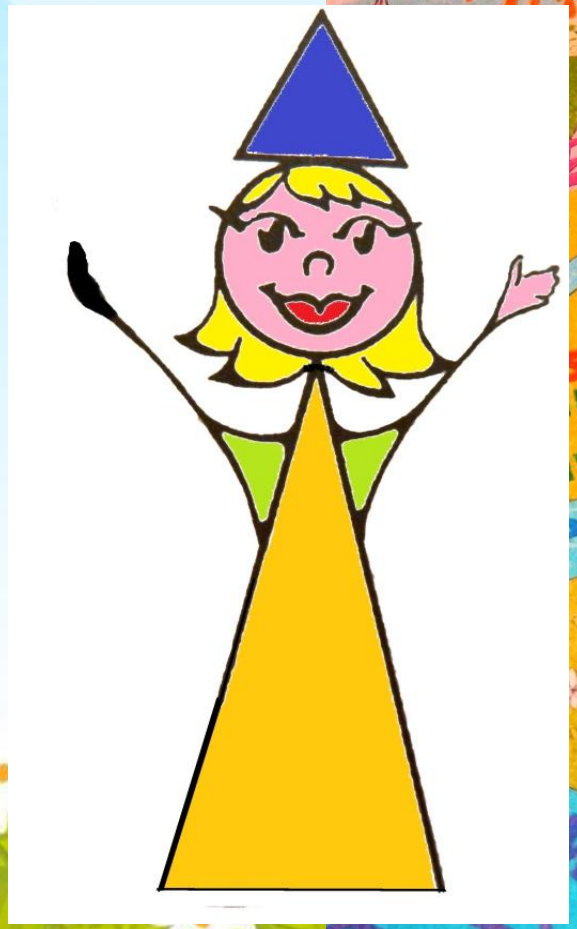

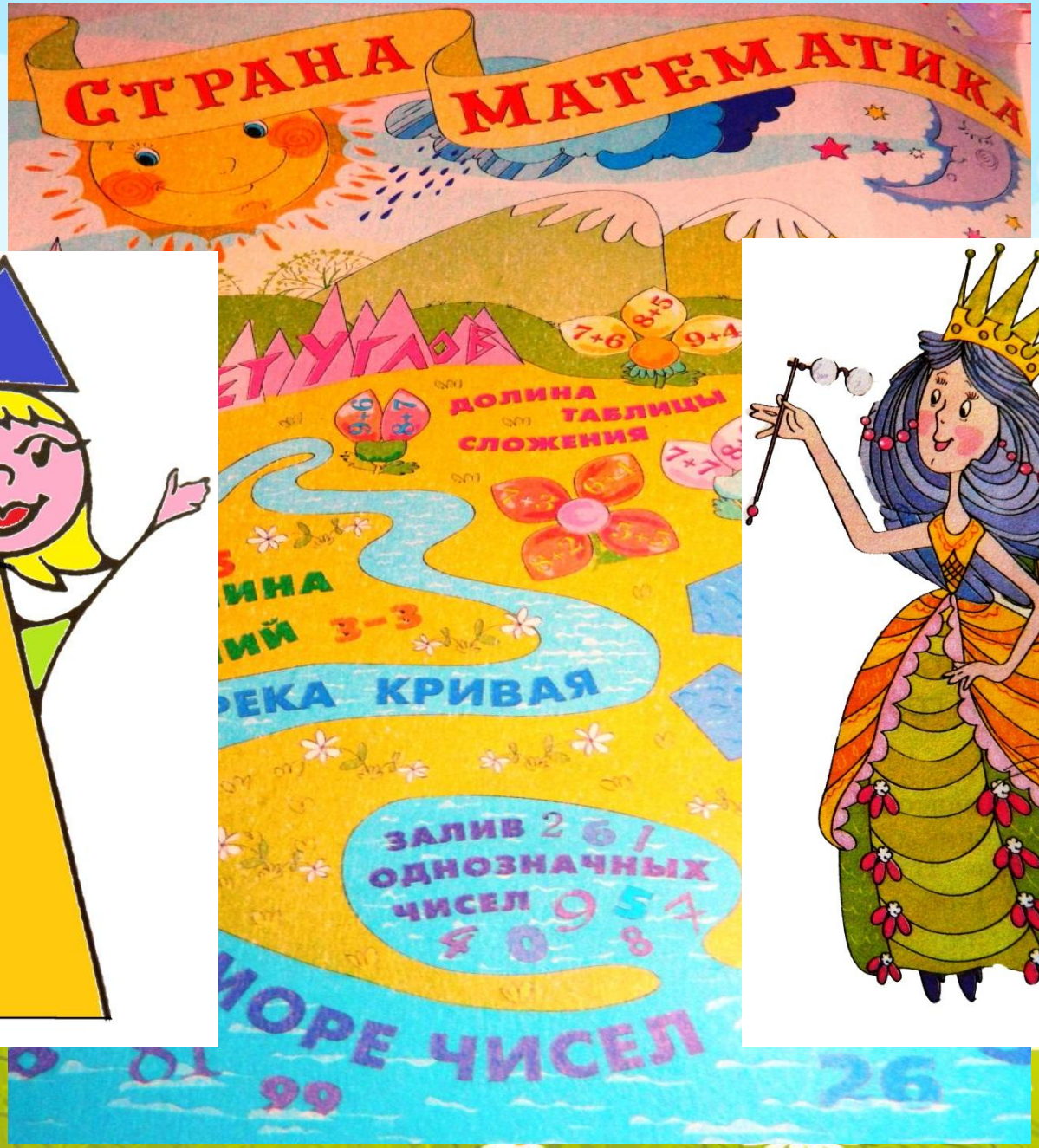

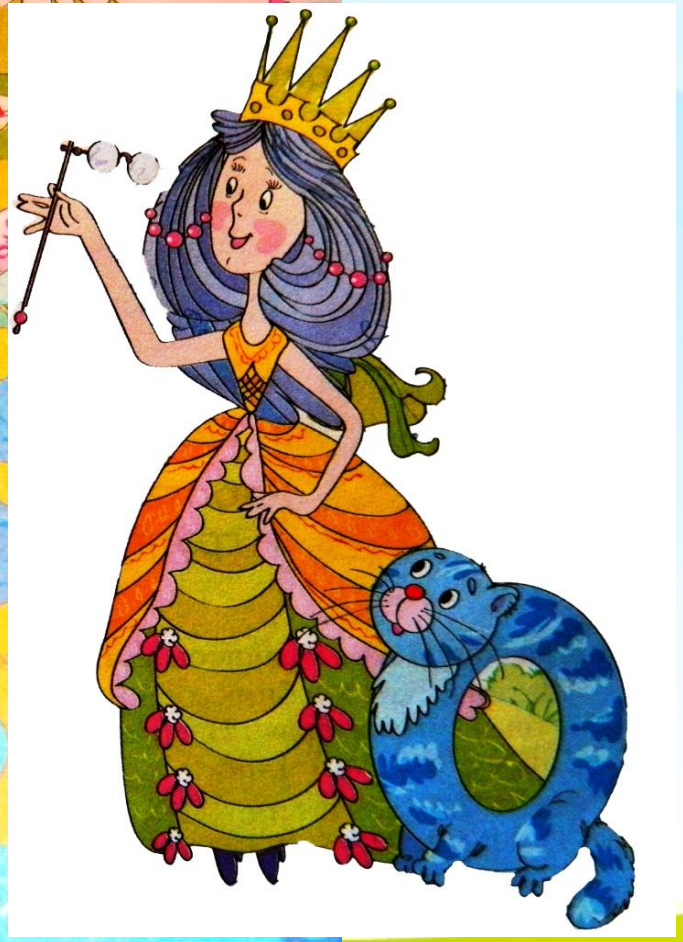

СТРАНА МАТЕМАТИКА
ДОЛИНА ТАБЛИЦЫ СЛОЖЕНИЯ
РЕКА КРИВАЯ
ЗАЛИВ ОДНОЗНАЧНЫХ ЧИСЕЛ
МОРЕ ЧИСЕЛ

Расшифруй-ка

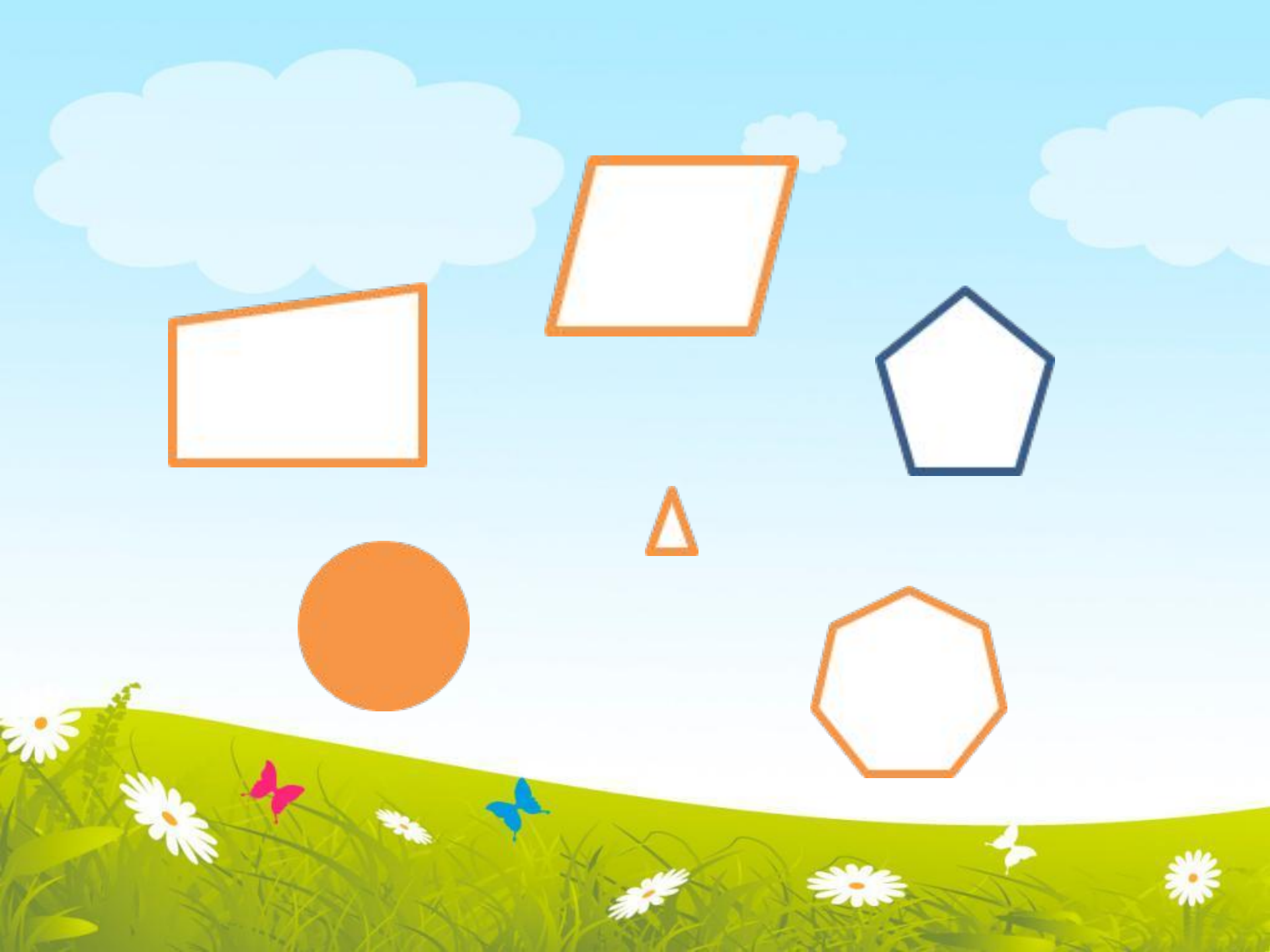

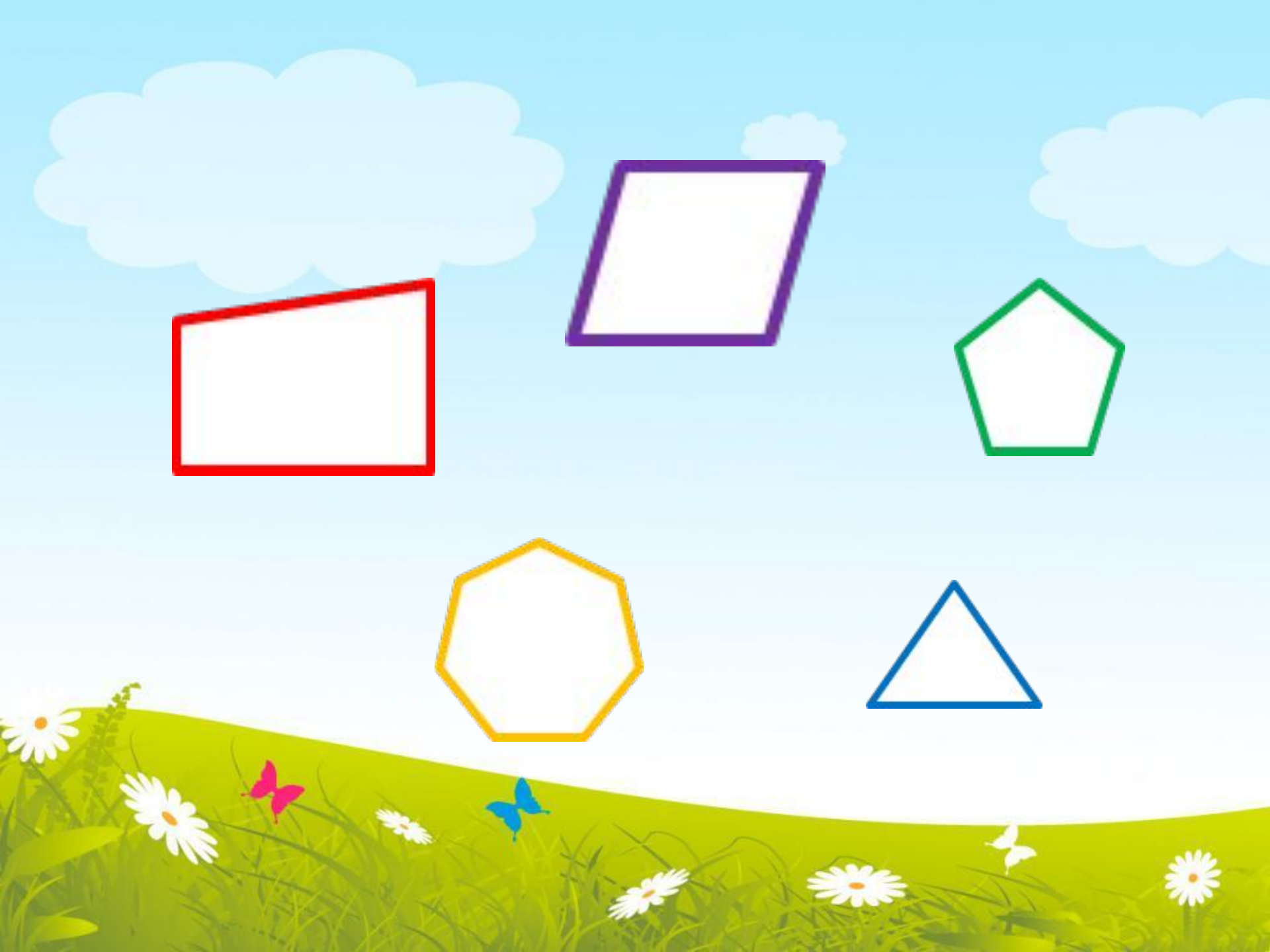

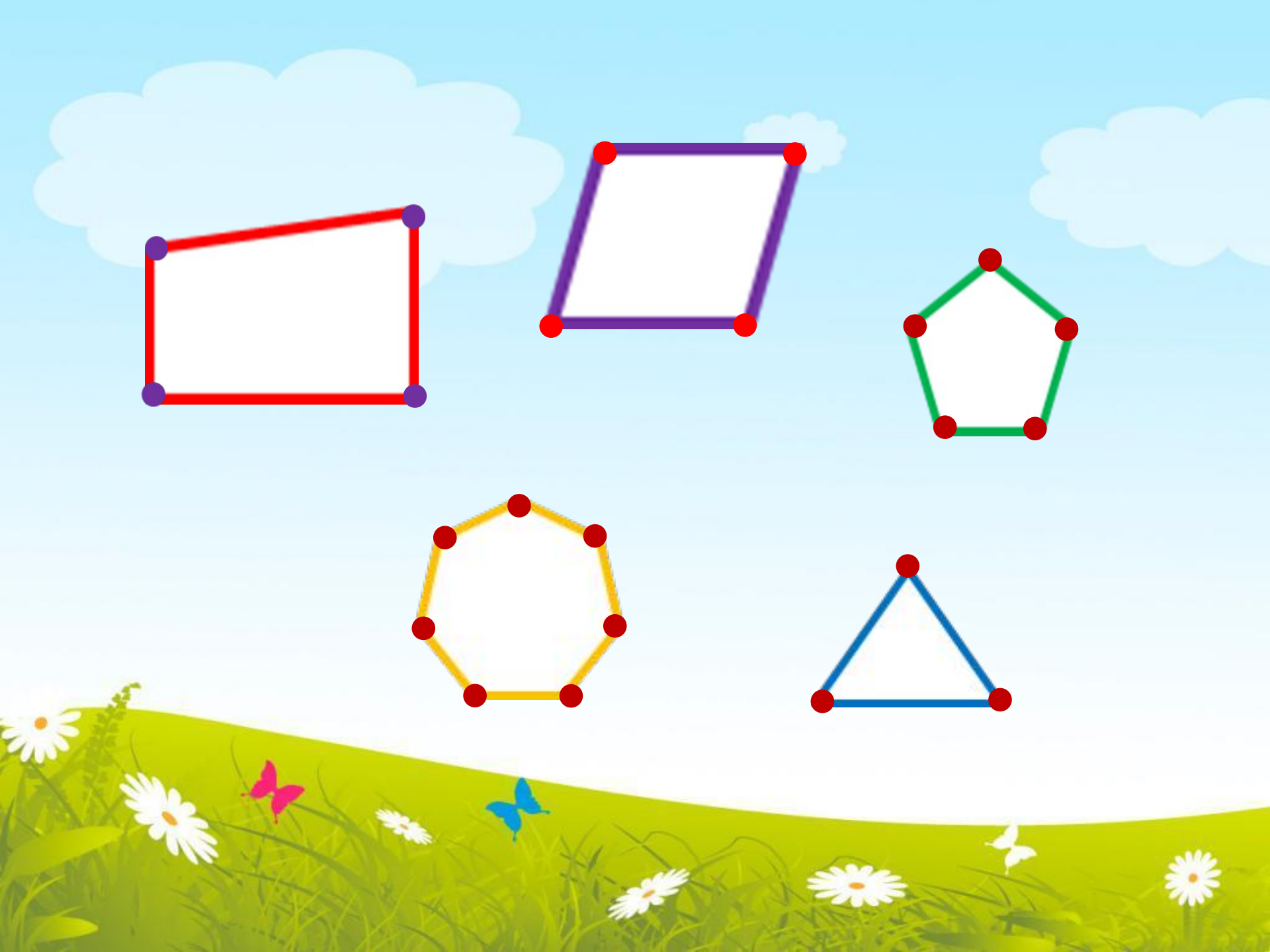

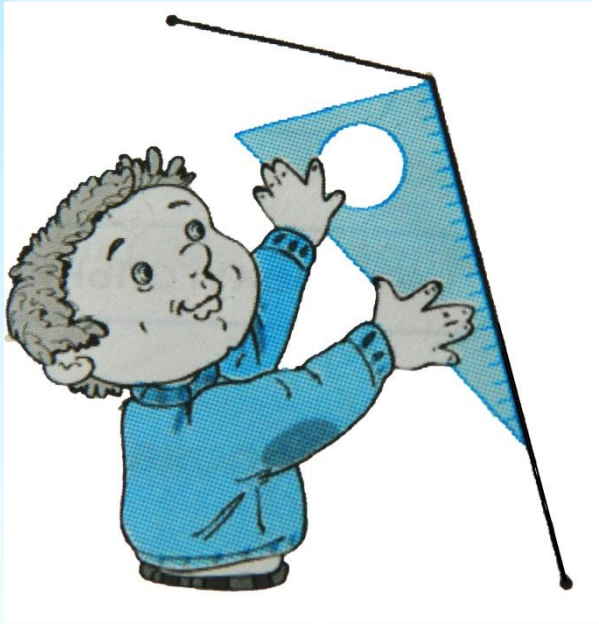

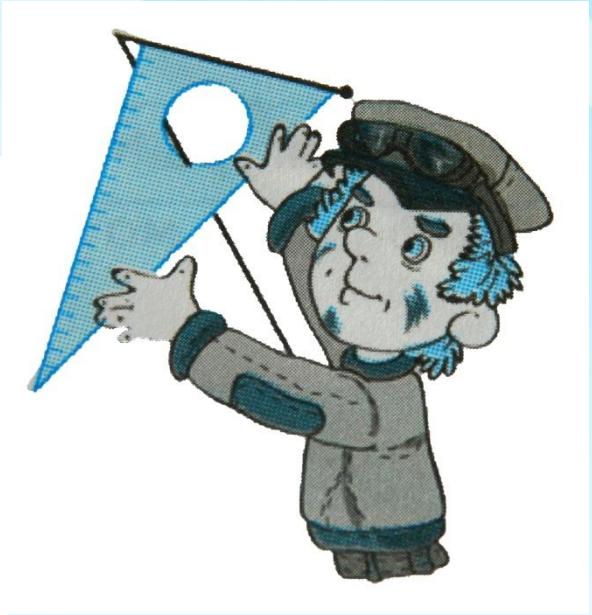

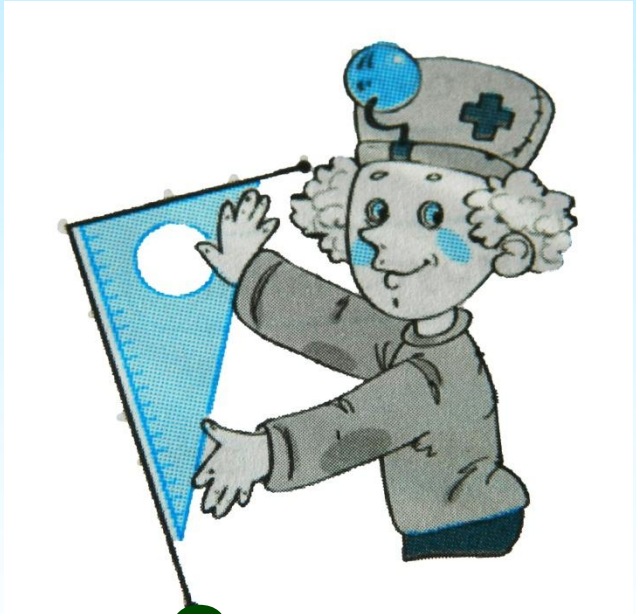

14	15	16	4	16	21	4	16	13	30	15	10	12	10
м	н	о	г	о	у	г	о	л	ь	н	и	к	и

У кого прямой угол?

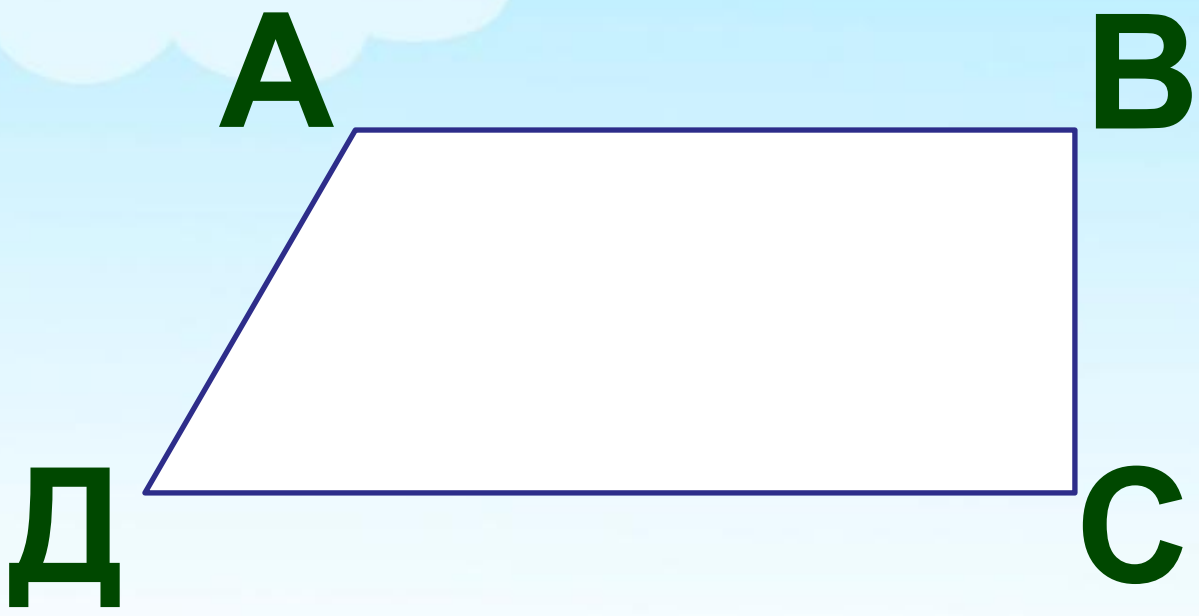
А
В
Д
С

Ищи ошибку!

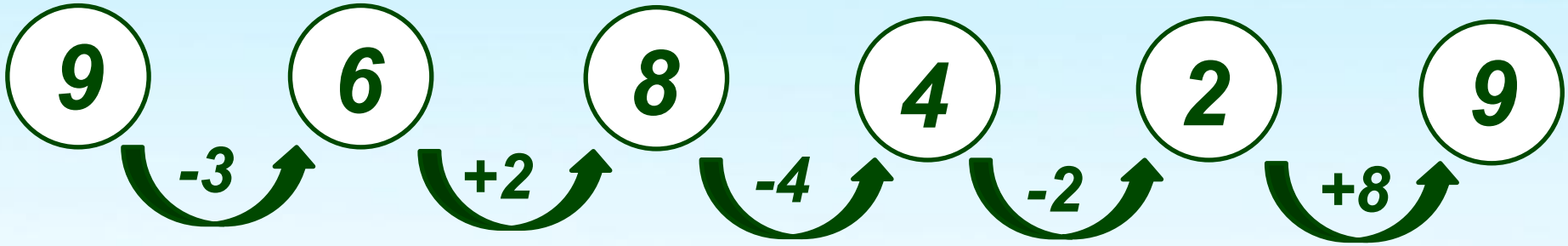

Посчитай-ка!

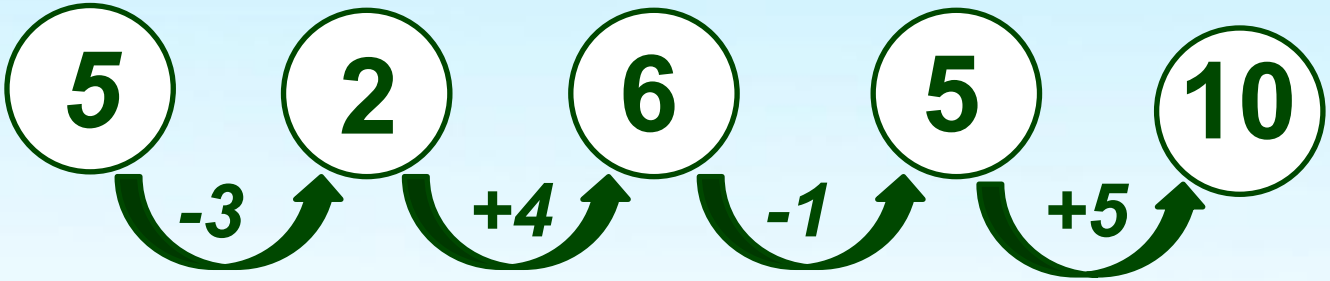

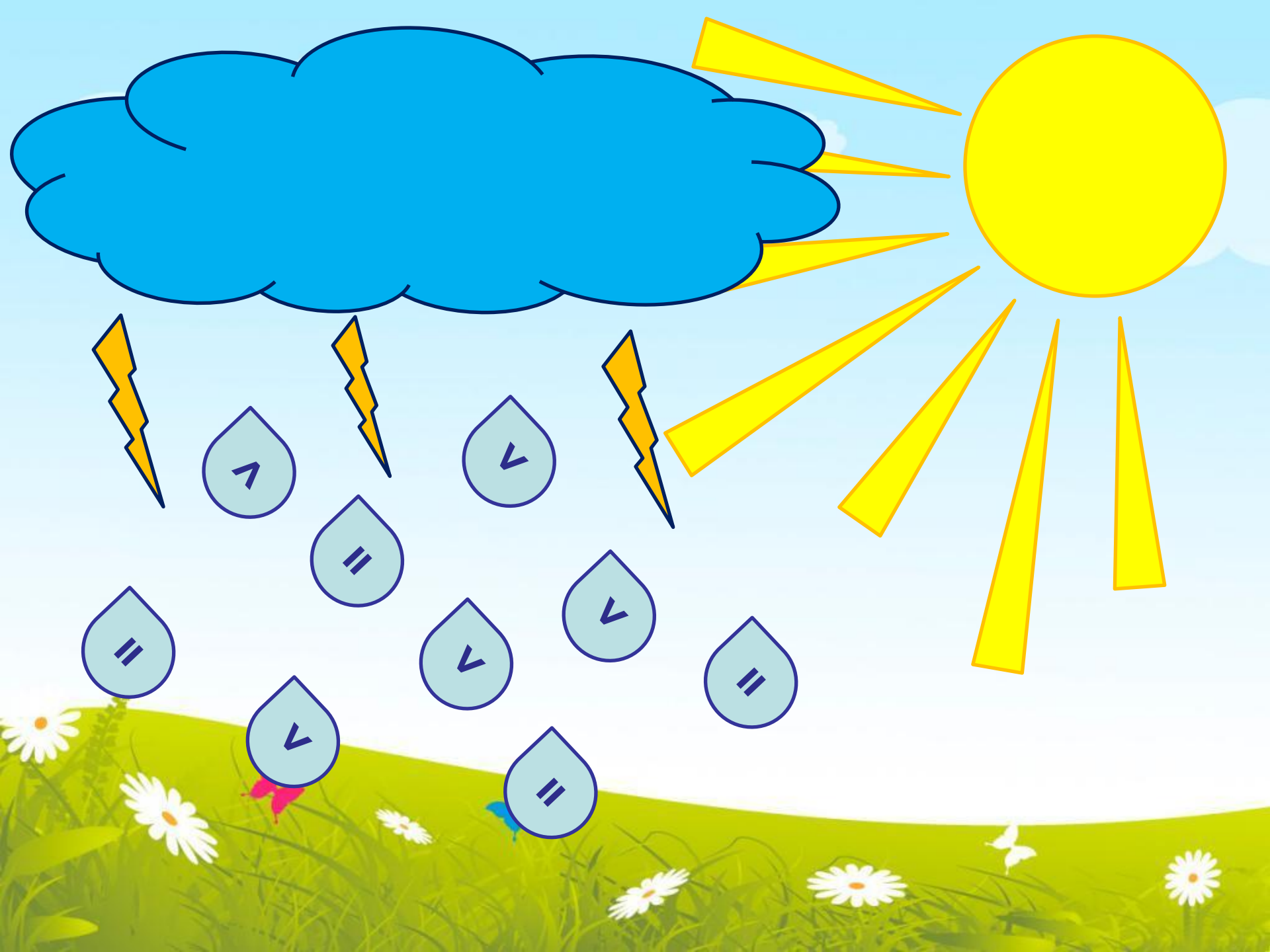

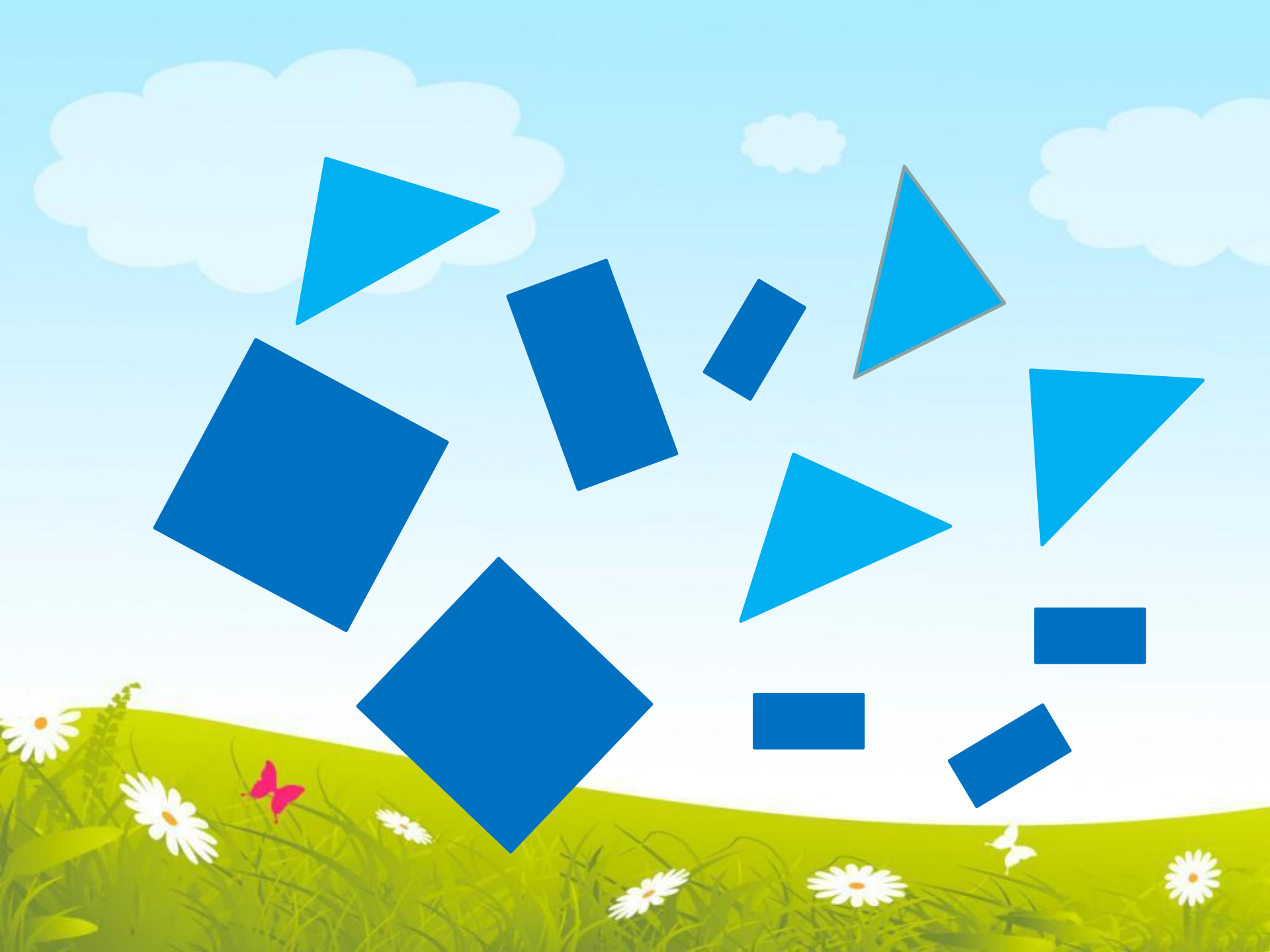

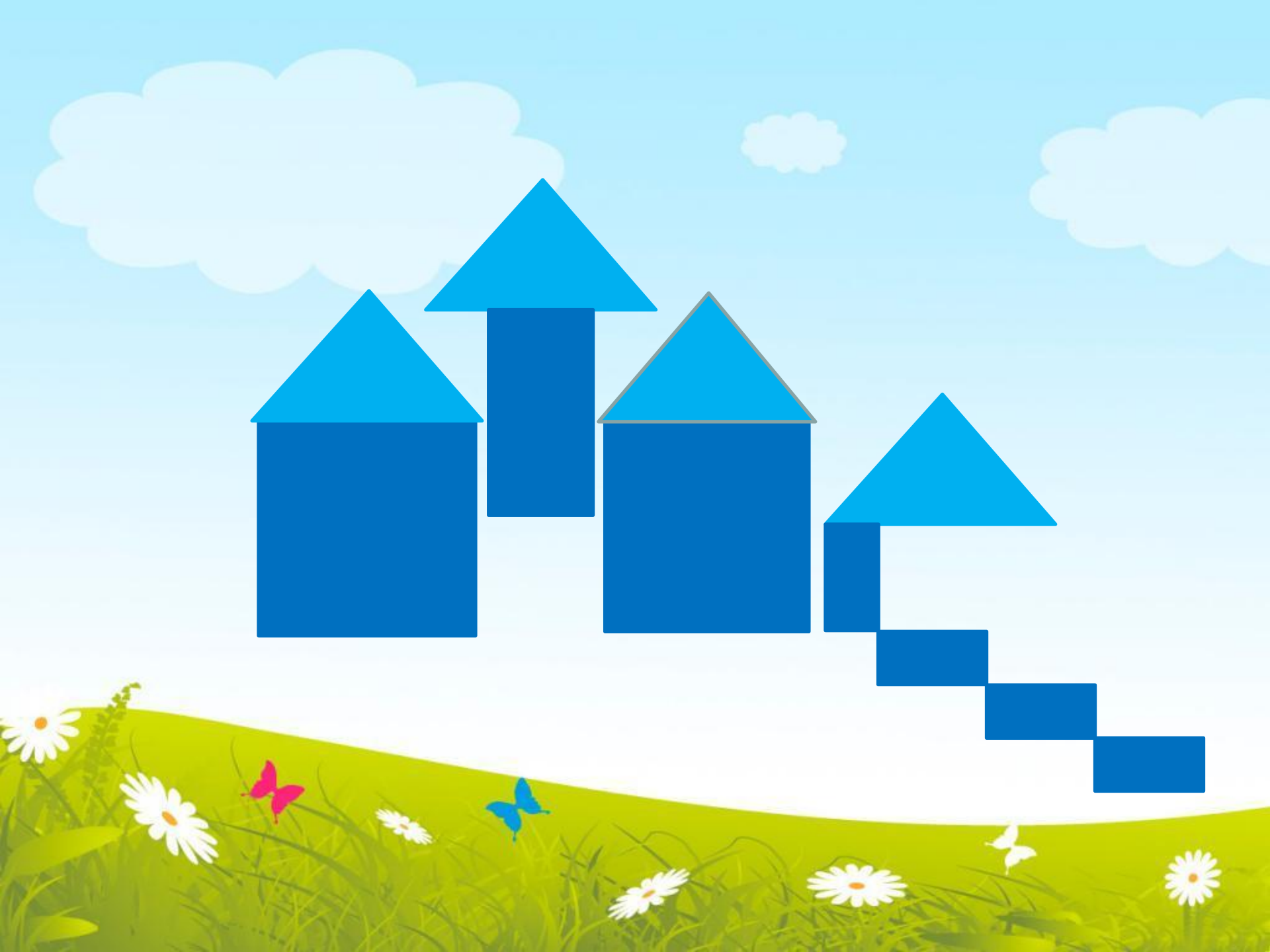

3 < 10

10 > 4

10 > 6

7 < 10

8 < 10

10 > 2

5+5 = 10

9+1 = 10

Задача: с. 69 № 173

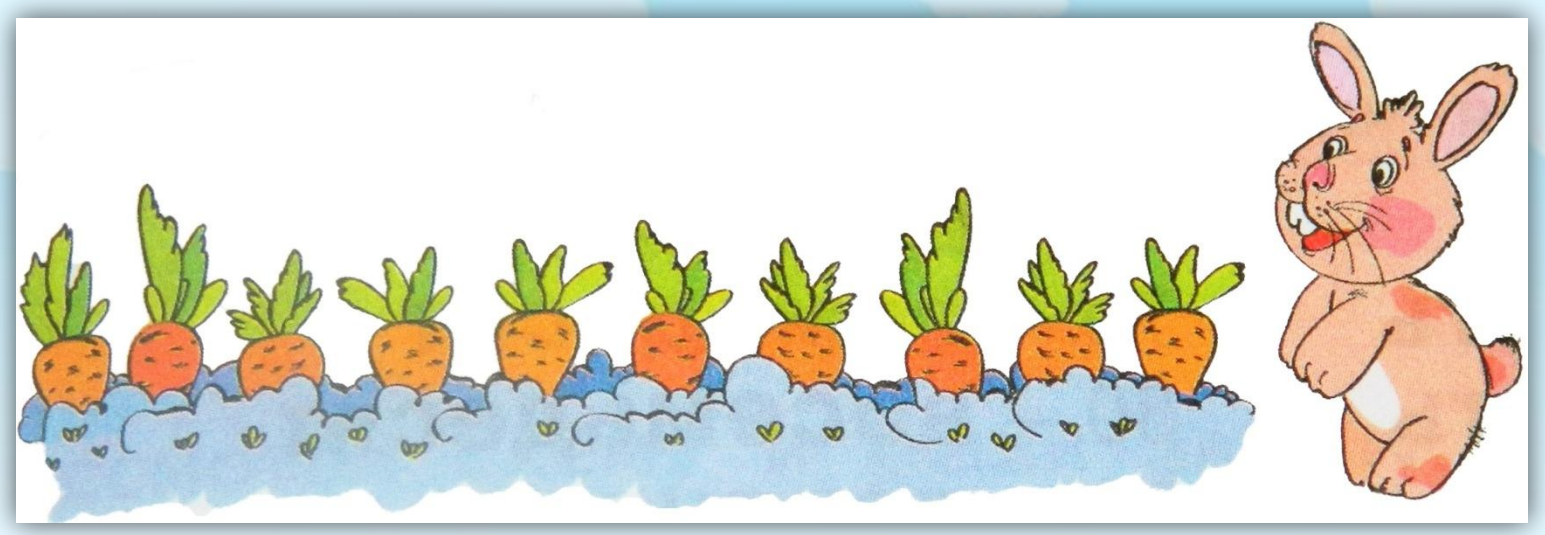

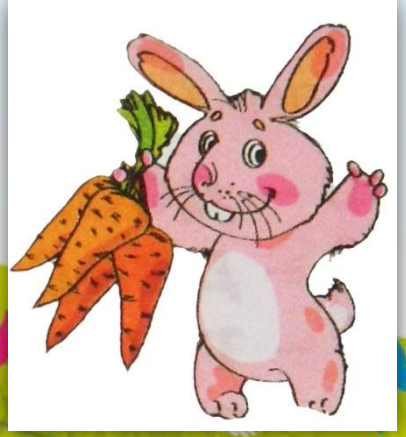

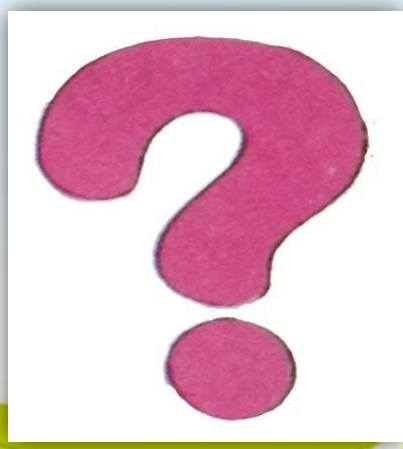

Задача: с. 69 № 173

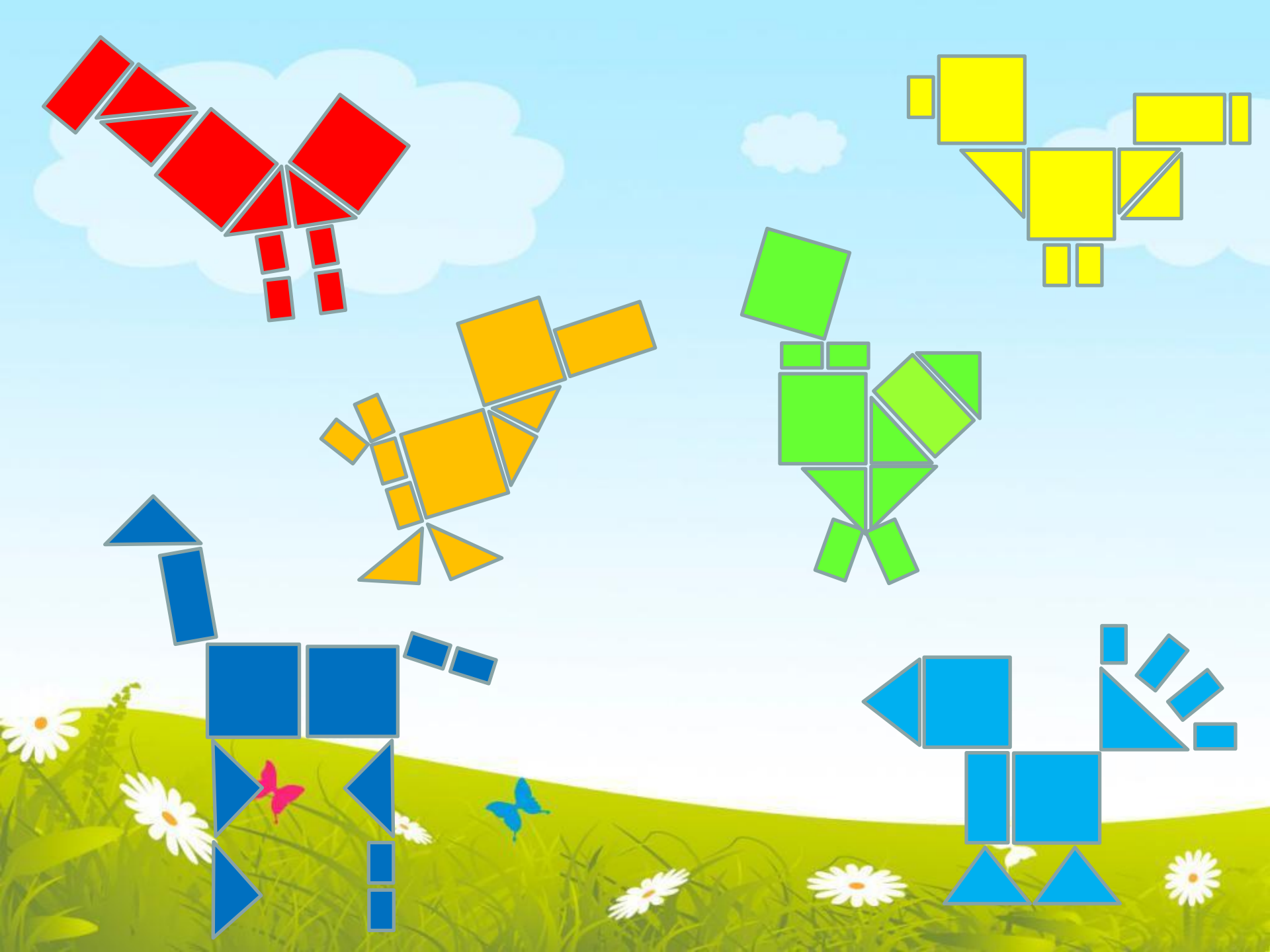

10 + 4 = 14 (м.)

Ответ: 14 морковок.

10 – 4 = 6 (м.)

Ответ: 6 морковок.

Усатый – полосатый …

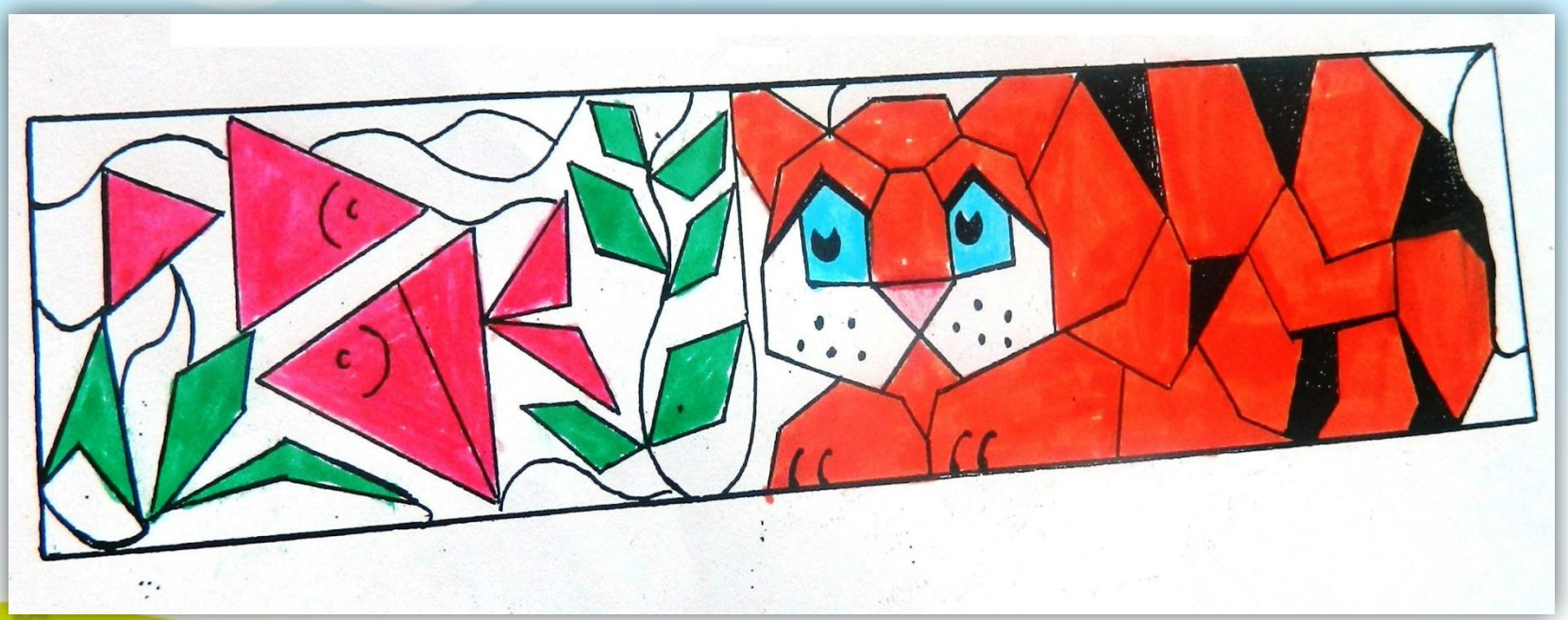

Молодцы!

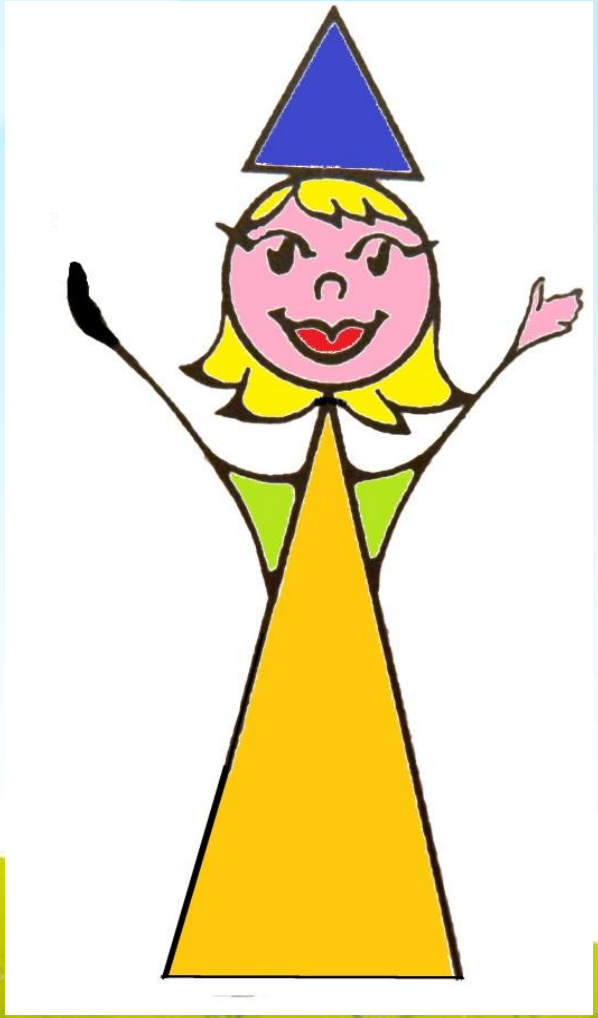

Источники

Аргинская И.И., Бененсон Е.П., Итина Л.С., Кормишина С.Н. Математика : Учебник для 1 класса : В 2 ч. – 2-е изд., стер. – Самара : Издательство «Учебная литература» : Издательский дом «Фёдоров», 2012. – **карта Страны Математики, Королева Математики**

Аргинская И.И., Бененсон Е.П., Итина Л.С., Математика : Учебник для 1 класса : В 5 ч. – 2-е изд., исправл. и дополн. – Самара : Корпорация «Фёдоров», Издательский дом «Фёдоров», Издательство «Учебная литература», 2002. Часть 4. - **тигр**

Бененсон Е.П., Итина Л.С. Математика. Геометрия: Многогранники и многоугольники. – Самара: Издательство «Учебная литература», Издательский дом «Фёдоров», 2006 – **Пончик, Пилюлькин и Шпунтик**

Синицына Е.И. Умные занятия. Серия «Через игру – к совершенству» . М.: «Лист», 1999 г. – **Принцесса Геометрия, фигурки животных**

Туча, молнии, дождь, солнце, фигурки животных, геометрические фигуры **- автофигуры**