УРОК МАТЕМАТИКИ

УМК «ШКОЛА РОССИИ»

УГОЛ

ВИДЫ УГЛОВ

Автор Молчанова М.А.,
учитель начальных классов
МОУ СОШ № 21
с. Пушкинское
Гулькевичский район
Краснодаркий край
2007

йте загадку

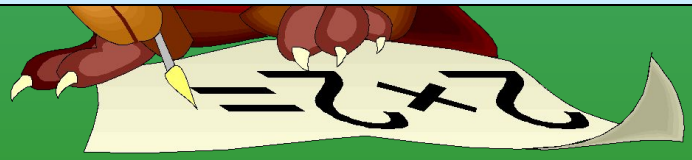

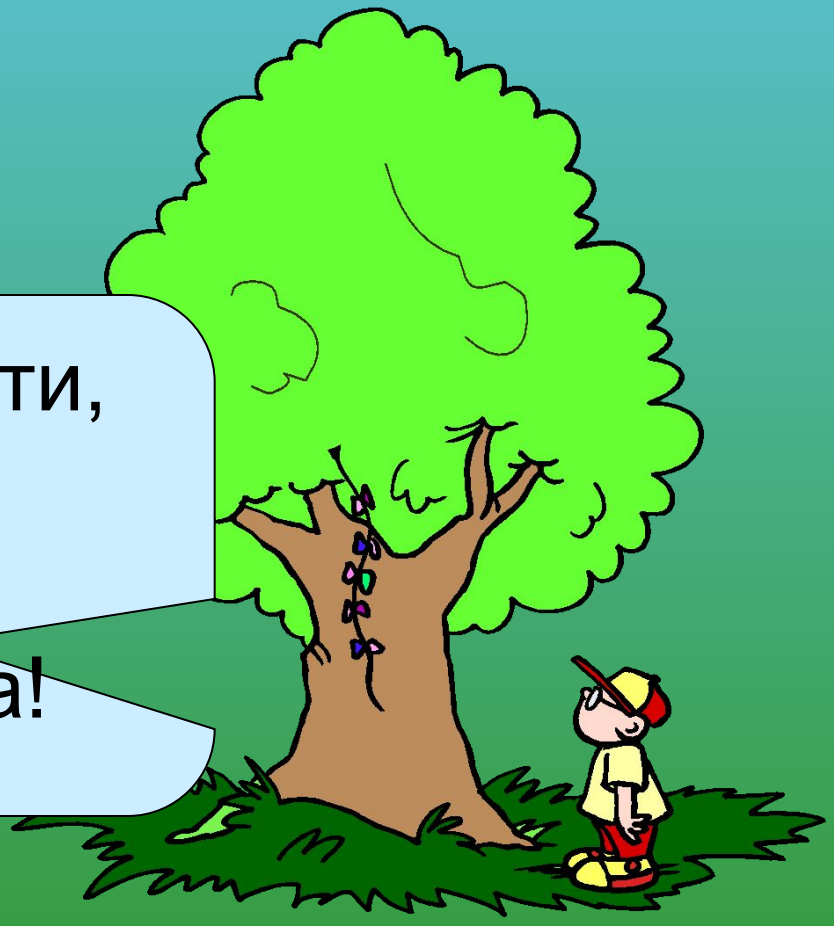

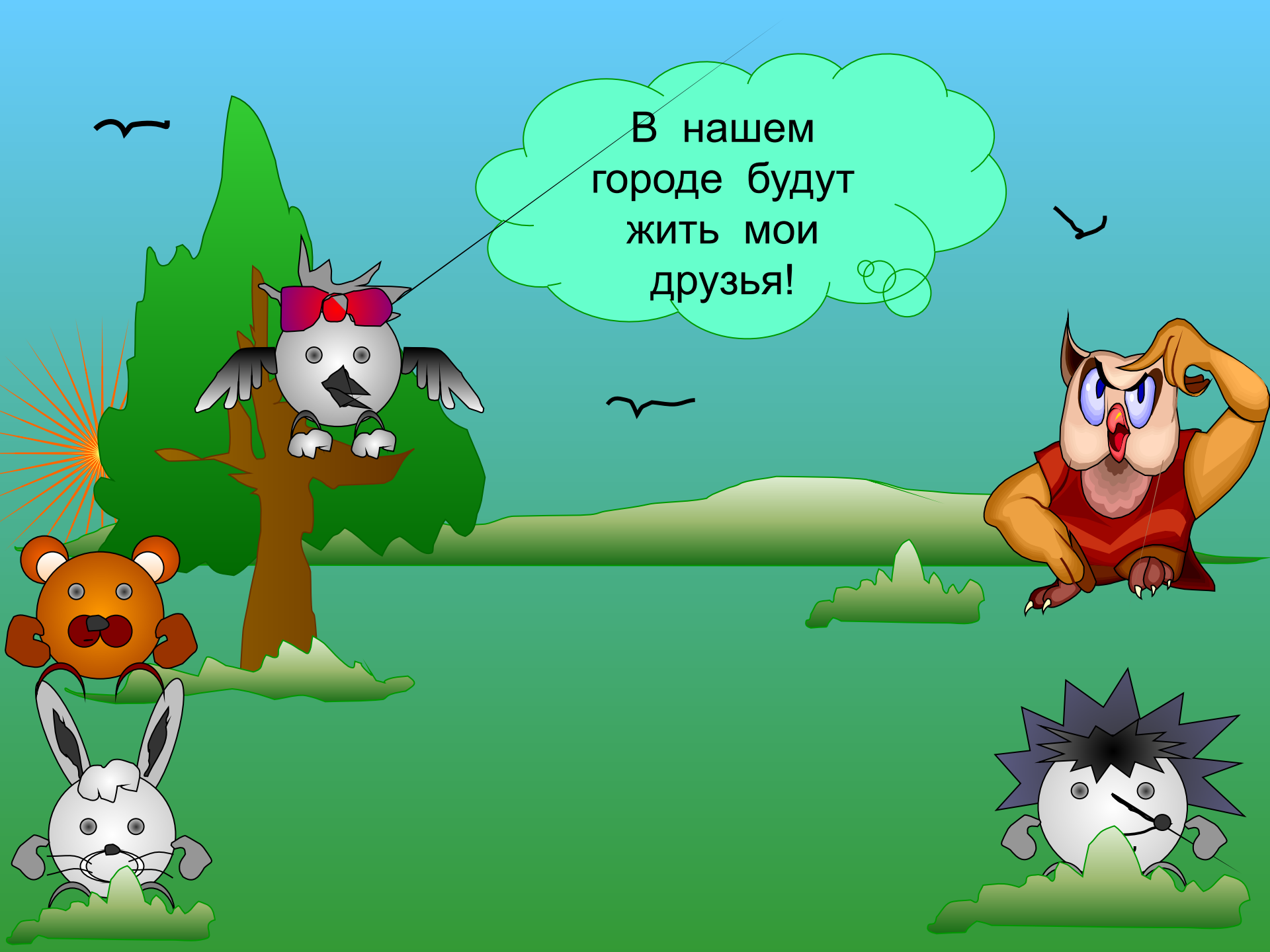

Что ж пора в путь!

замечательный город
– Геометринск!

И в лесу, заметьте, дети,
Есть ночные сторожа.
Сторожей боятся этих
Мыши, прячутся, дрожа!

В нашем городе будут жить мои друзья!

А помогать нам будут волшебные горошины

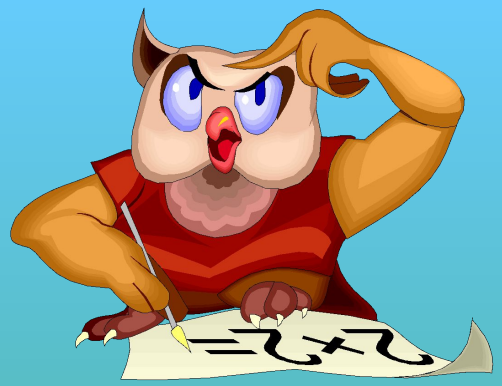

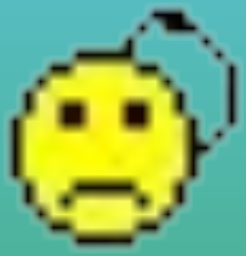

Подумай!

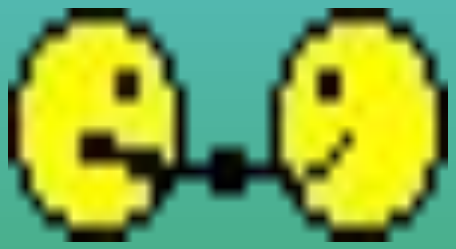

Работаем вместе

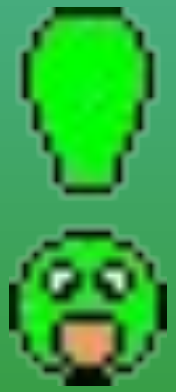

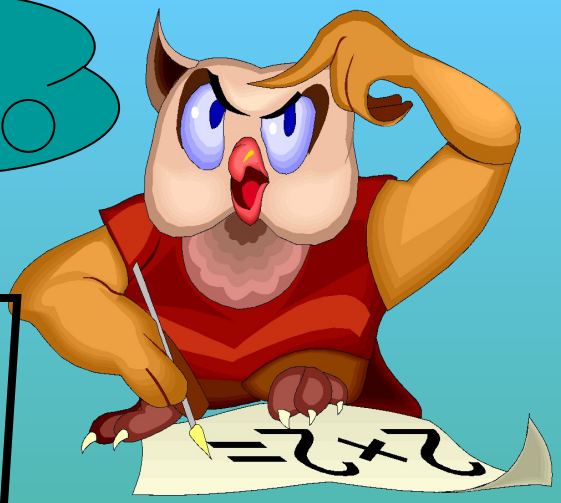

Внимание!

На какие группы можно разделить все эти числа?

4 8 2

7 6 1

9 3 5

835

500

240

300

970

604

702

46

52 81

90 72

25

12 17

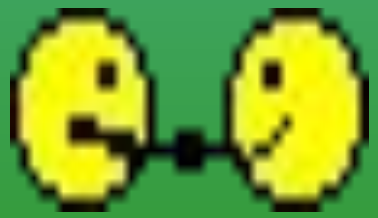

Начерти в тетради

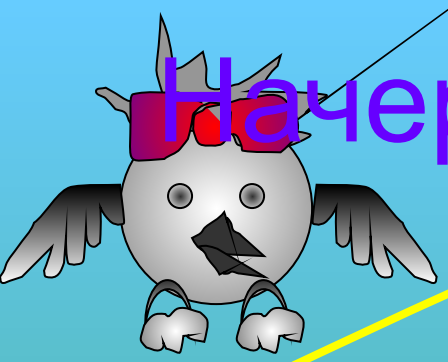

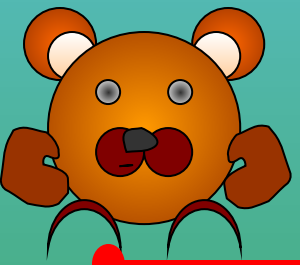

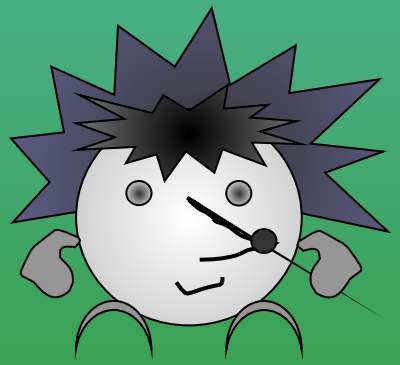

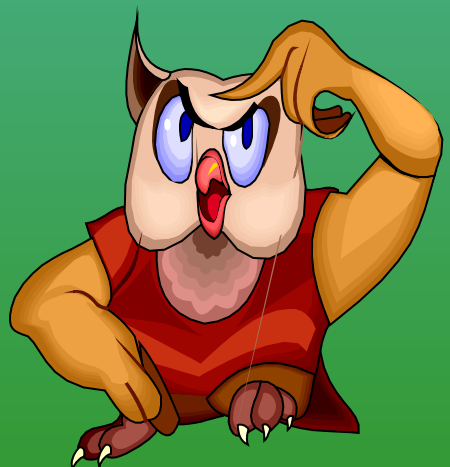

Какие бывают линии?

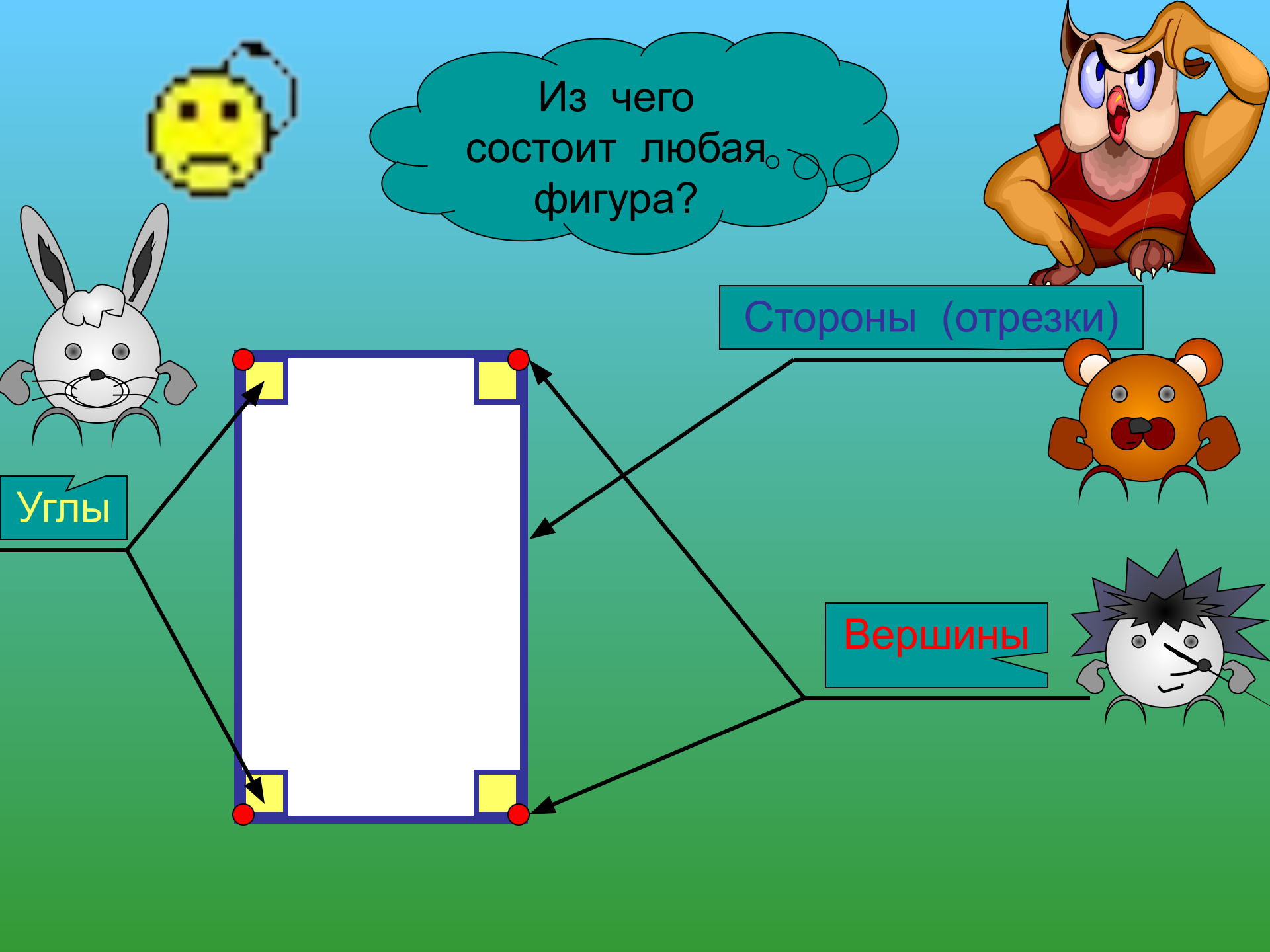
Из чего состоит любая фигура?
Стороны (отрезки)
Углы
Вершины

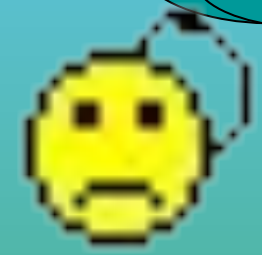

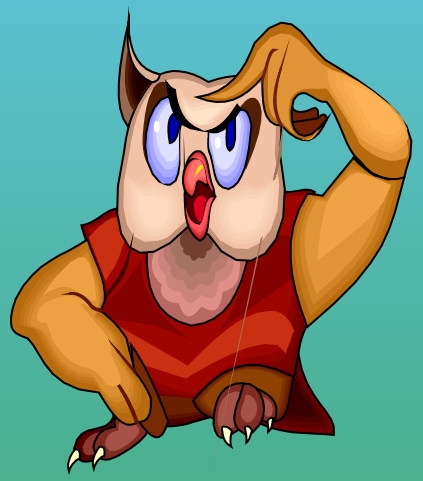

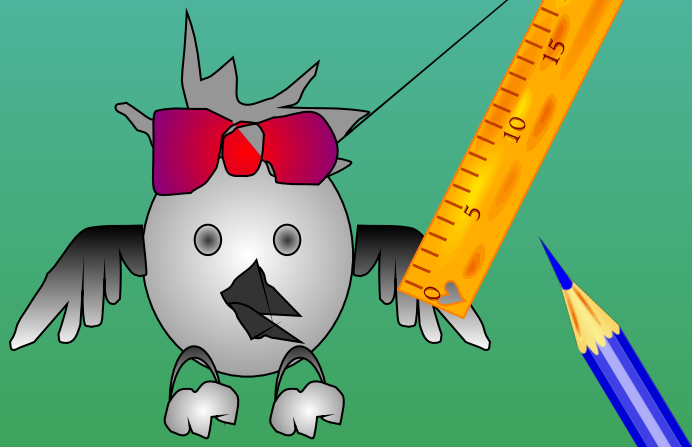

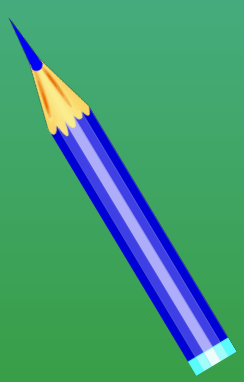

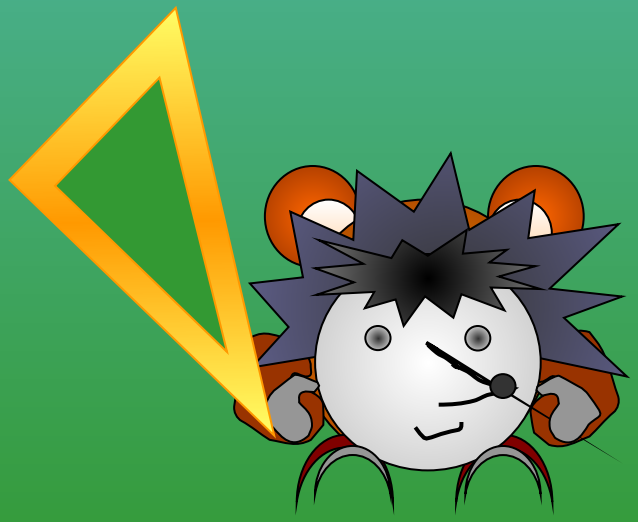

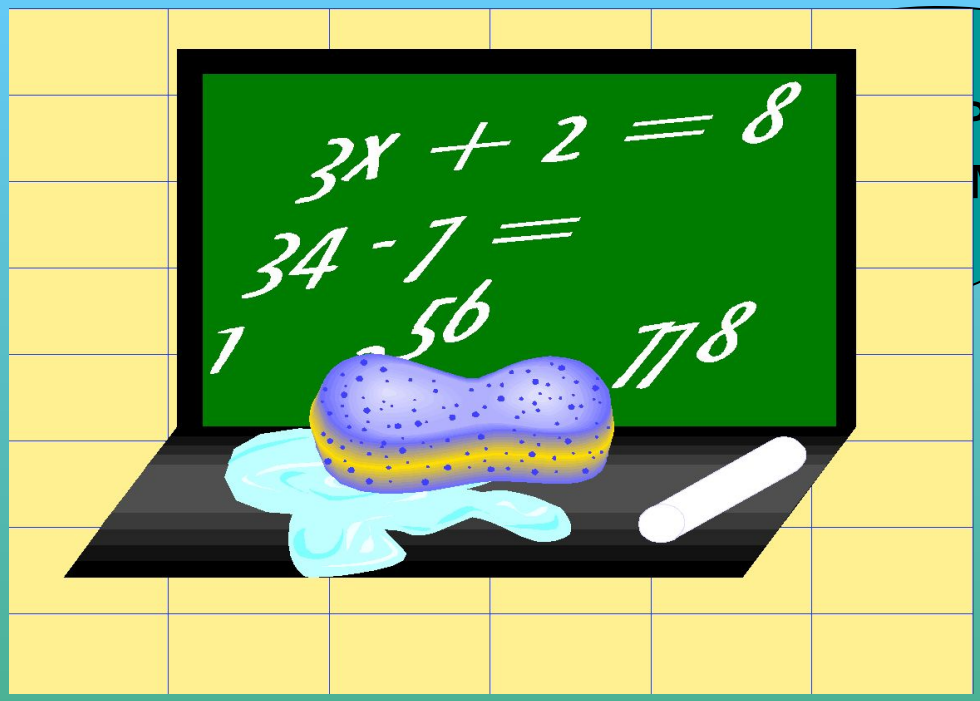

Подумайте, какие инструменты нам понадобятся на уроке?

ь углы
мире?

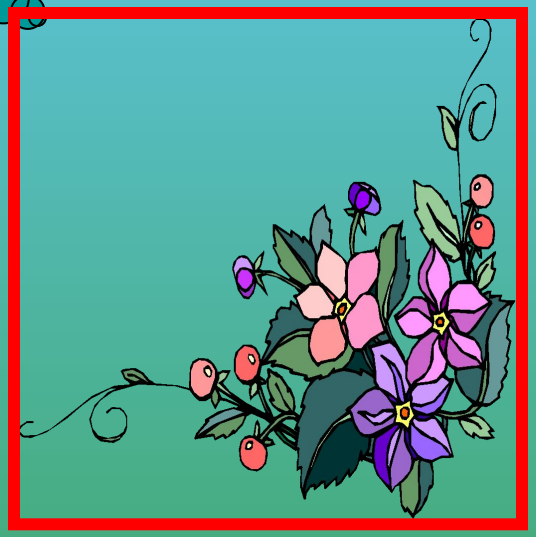

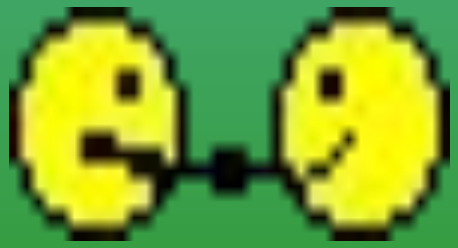

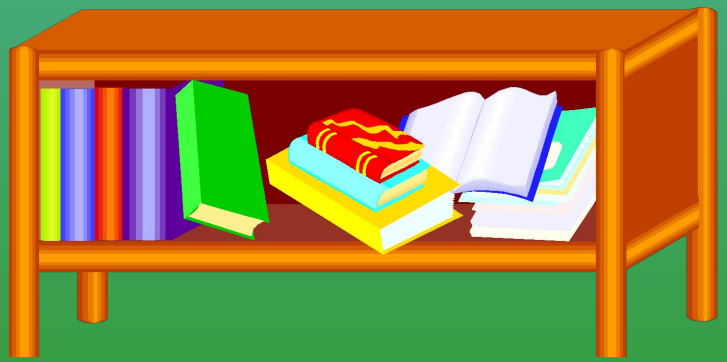

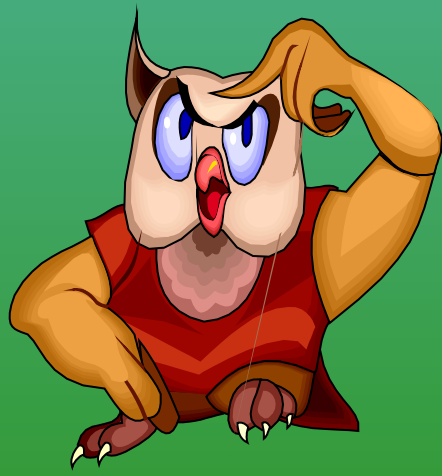

Кто из моих помощников начертил угол? Почему?

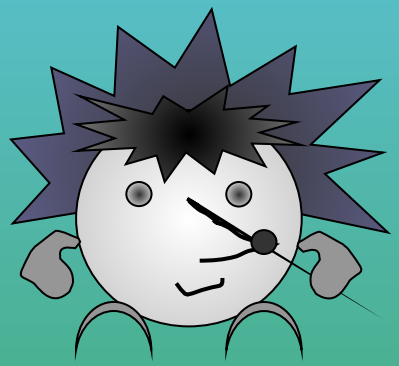

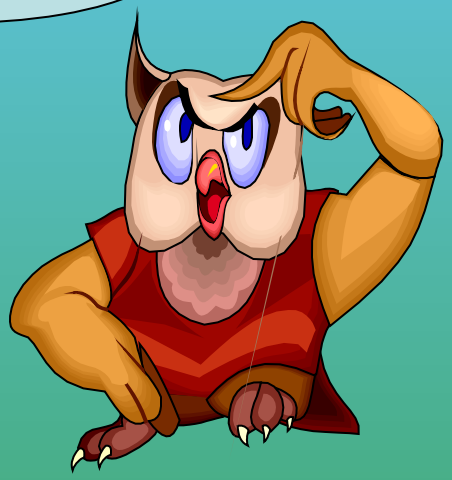

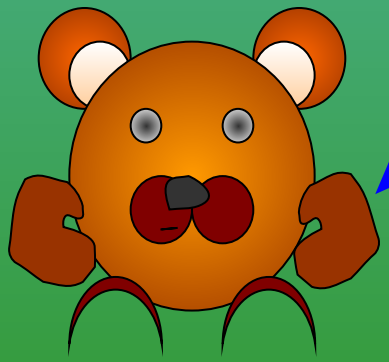

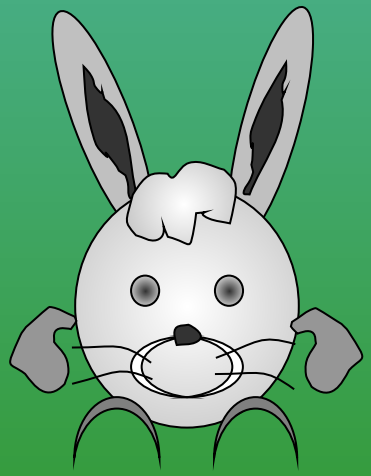

Практическая работа

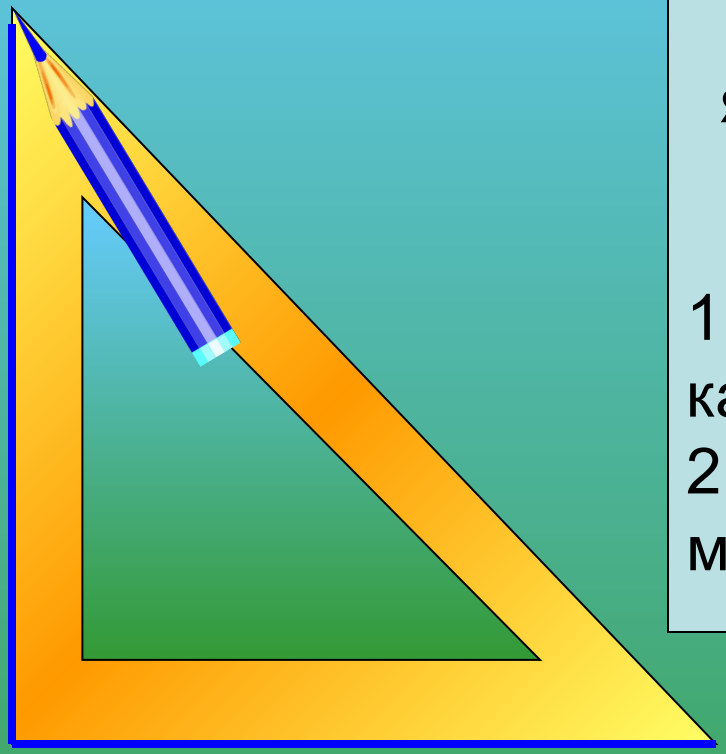

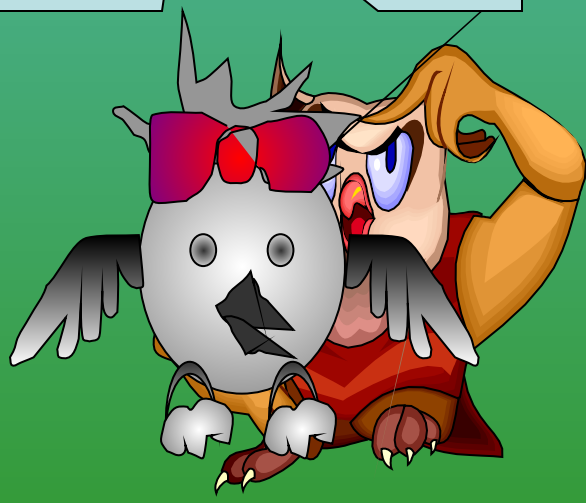

Ребята,
я помогу вам построить
прямой угол

1. Возьмите треугольник и карандаш.
2. Обведите угол, как у меня на рисунке.

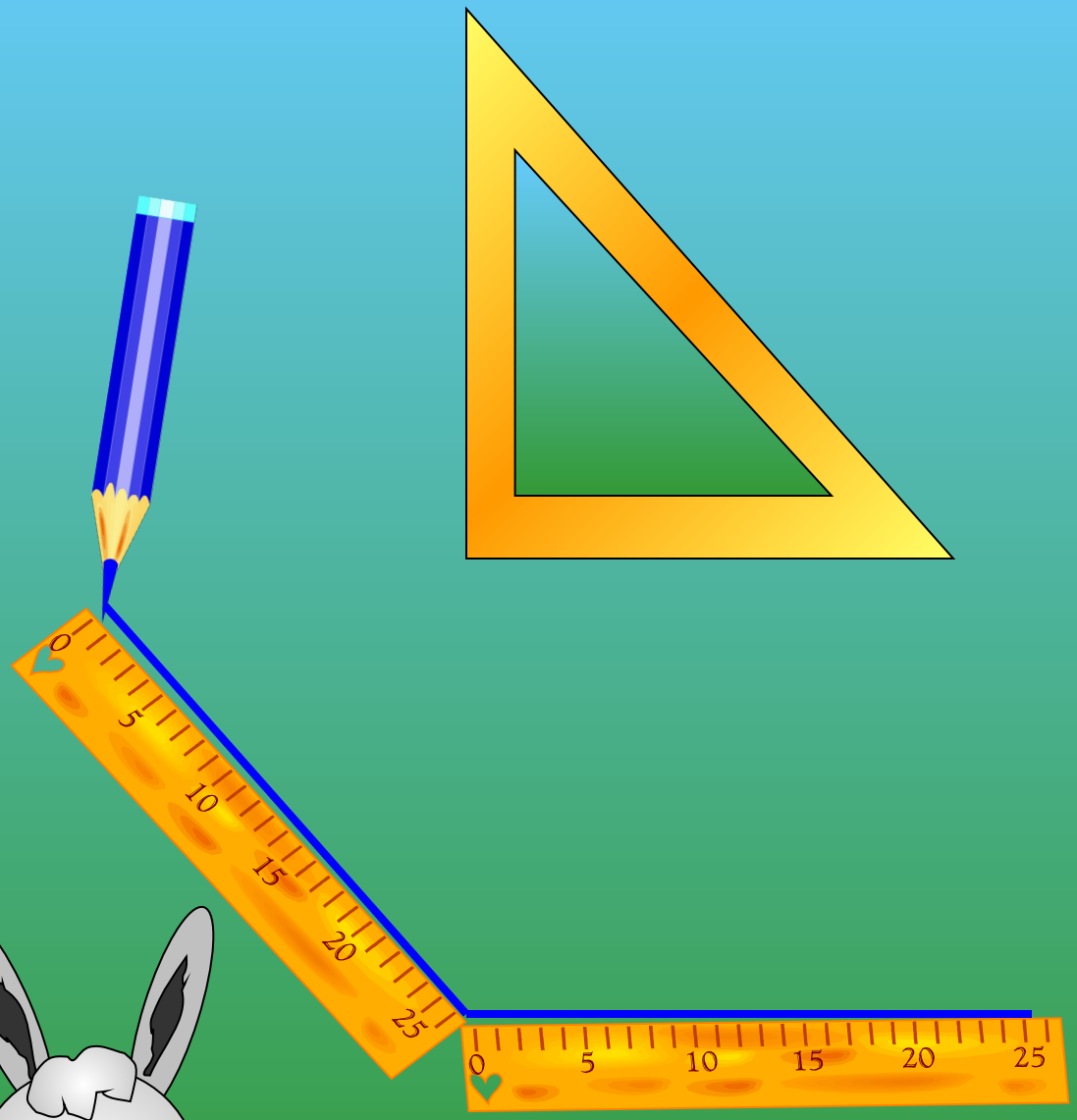

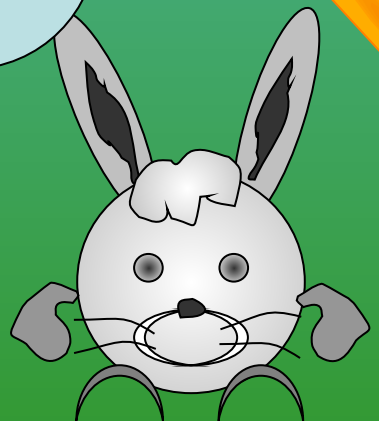

А я помогу построить

тупой угол

1. Возьмите линейку и карандаш.
2. Проведите прямую линию
3. А затем ещё одну, как у меня
4. Приложите треугольник. Что скажете?

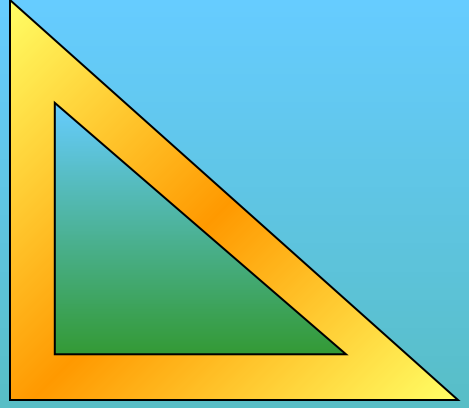

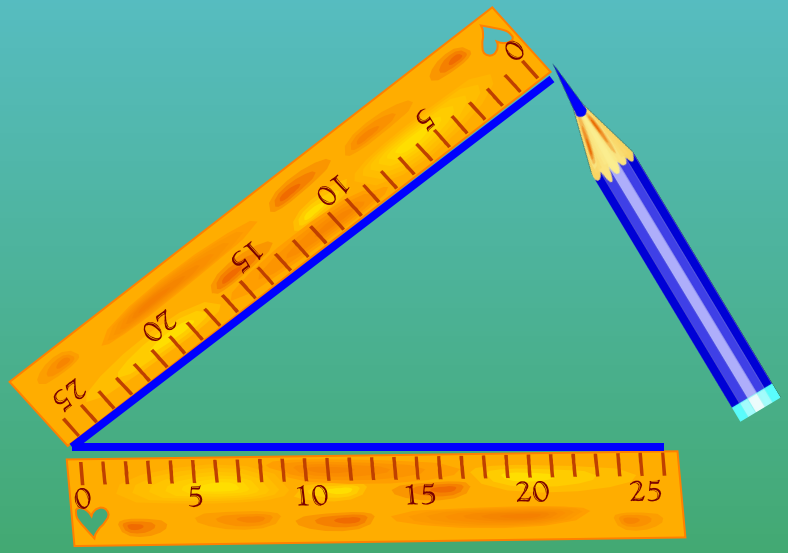

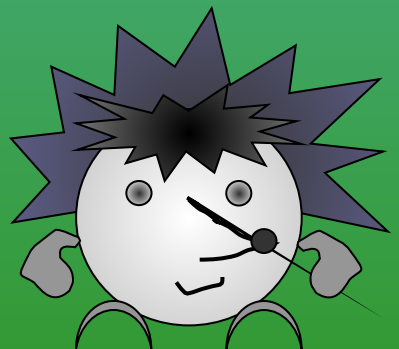

И я, ребята, вам помогу! Строим

острый угол

1. Возьмите линейку и карандаш.
2. Проведите прямую линию
3. А затем ещё одну, как у меня
4. Приложите треугольник. Что скажете?

Виды углов

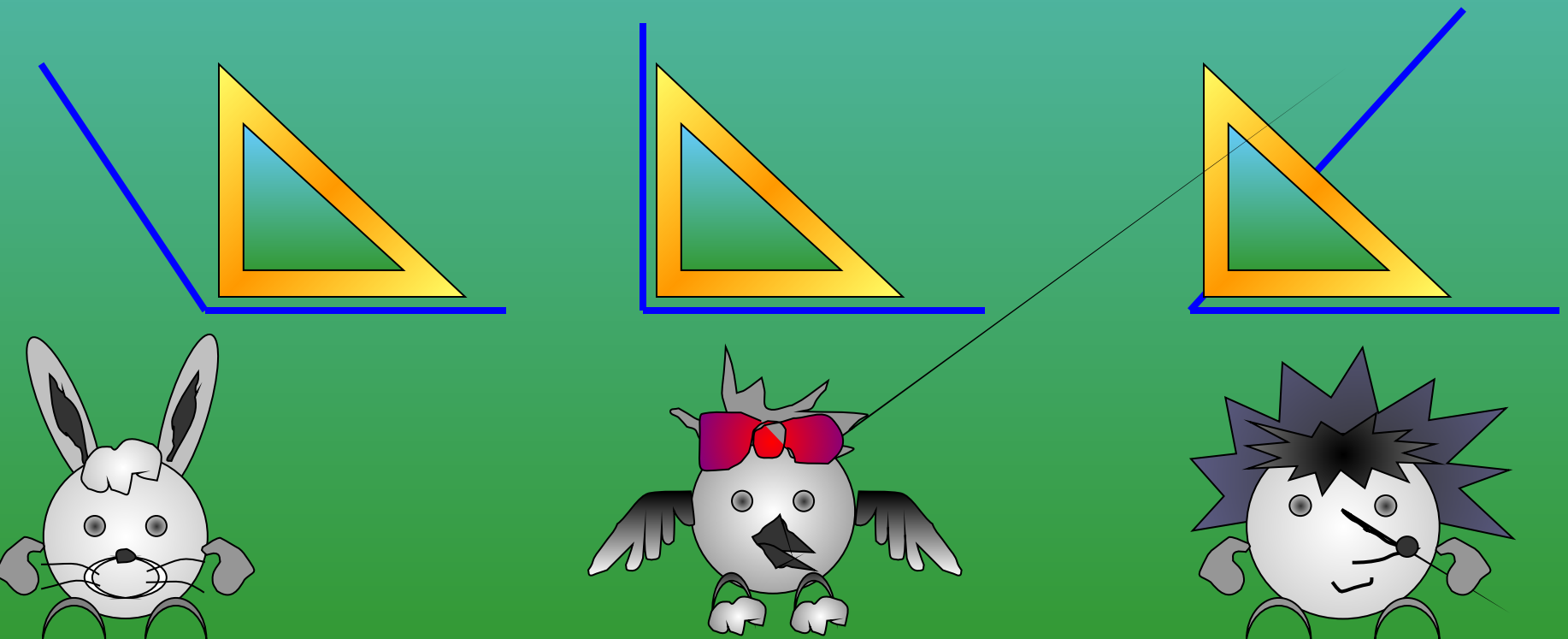

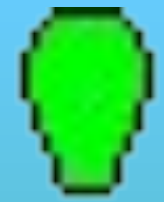

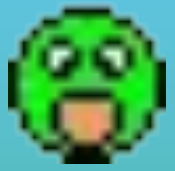

тупой

прямой

острый

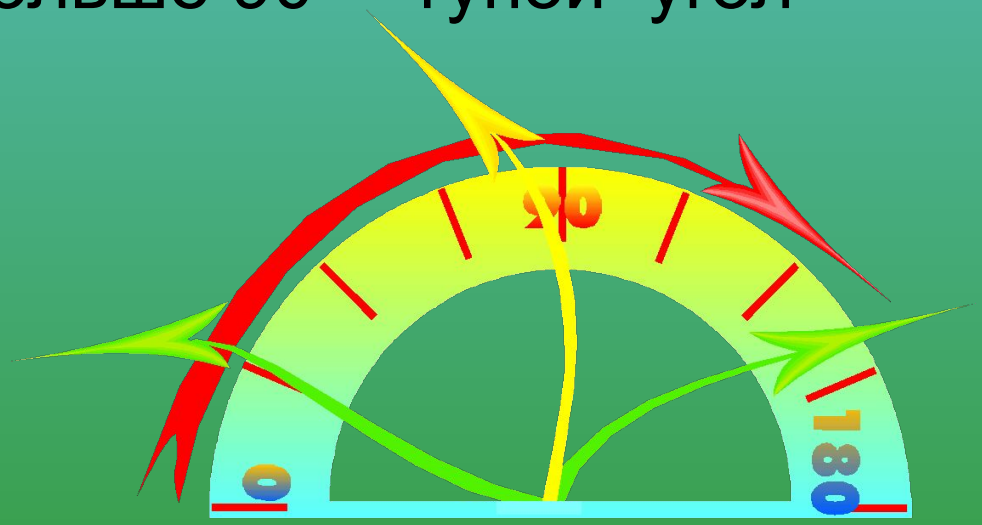

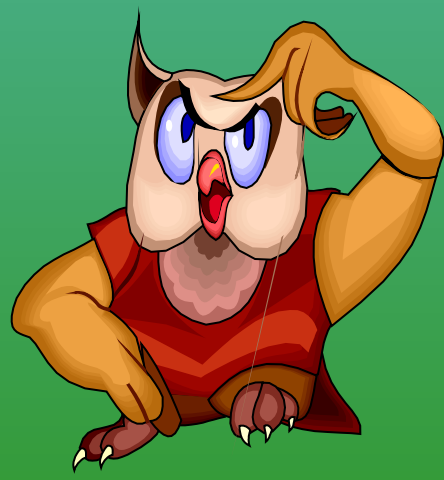

Кроме треугольника и линейки для построения углов применяется более точный инструмент – транспортир, линейка с делениями на градусы,

где 90° - прямой угол

от 0° до 90° - острый угол

больше 90° - тупой угол

Задания

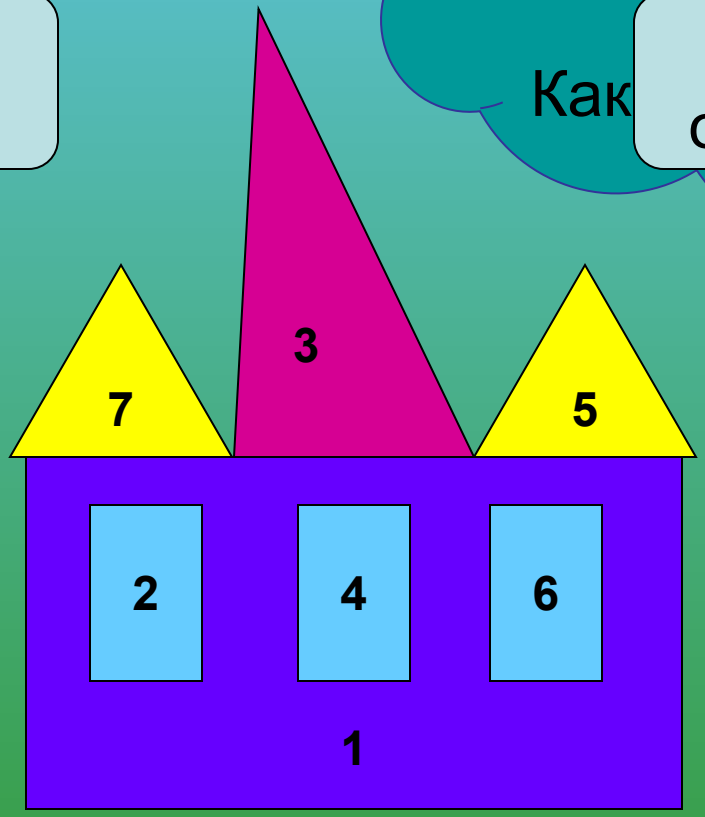

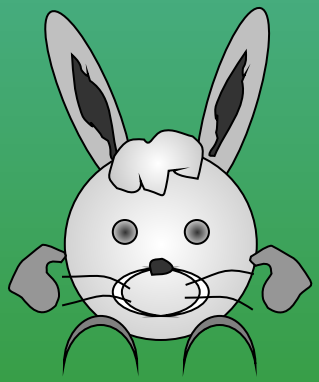

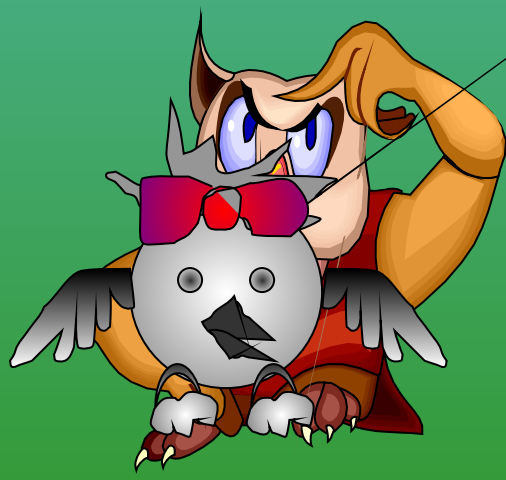

Назовите все фигуры с острыми углами, с прямыми

Как

1, 2, 4, 6 – прямые углы

3, 5, 7 – острые углы

Работаем с линейкой – трафаретом

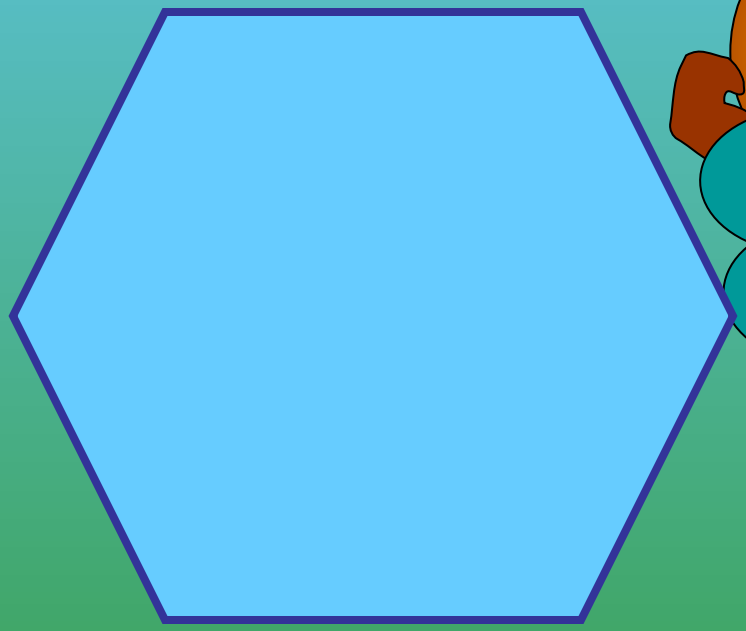

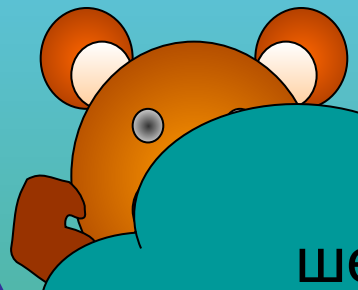

О
шест
Как у
Проверь
Какие

Начертите ещё фигуры с тупыми углами? Как они называются?

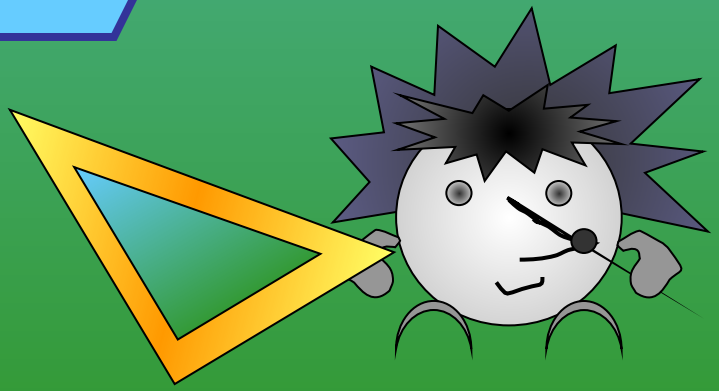

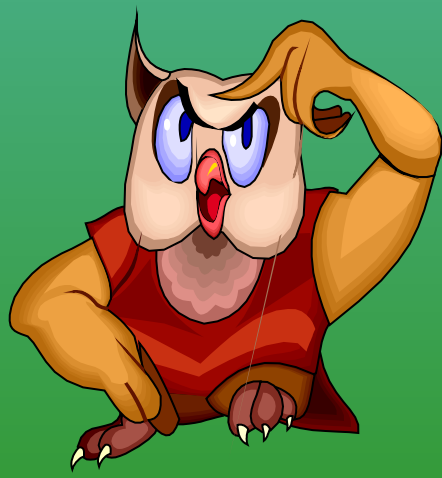

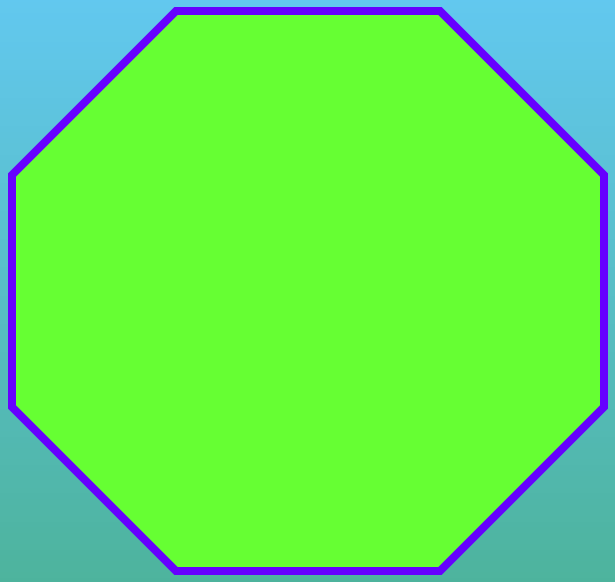

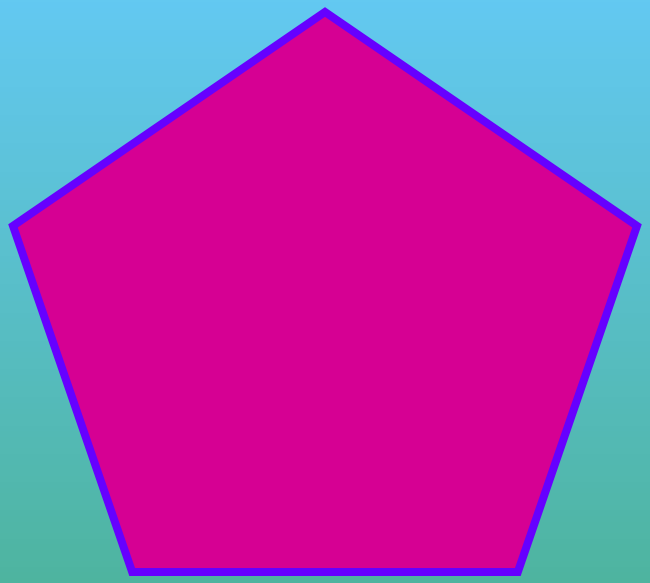

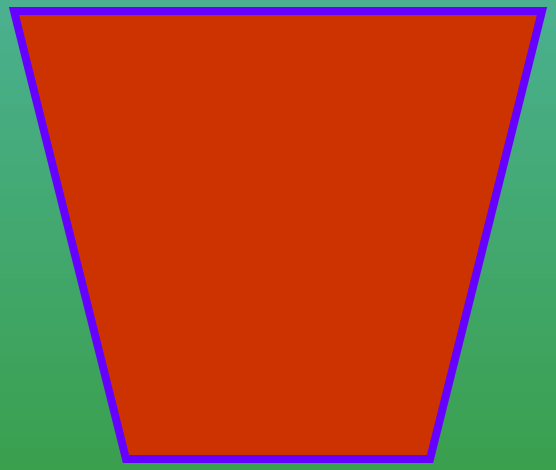

Трапеция

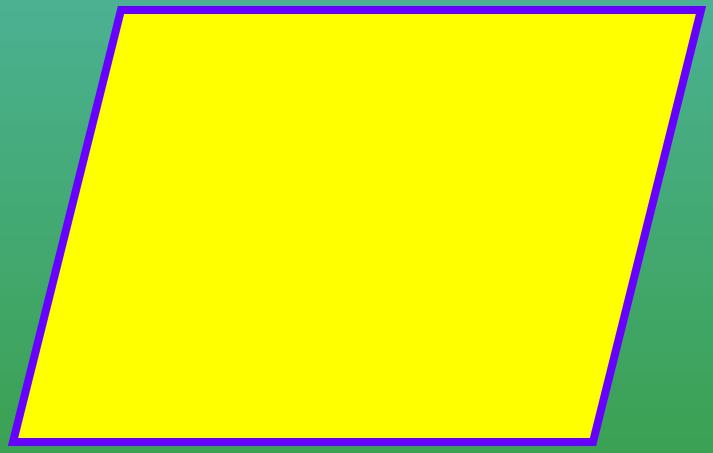

Параллелограмм

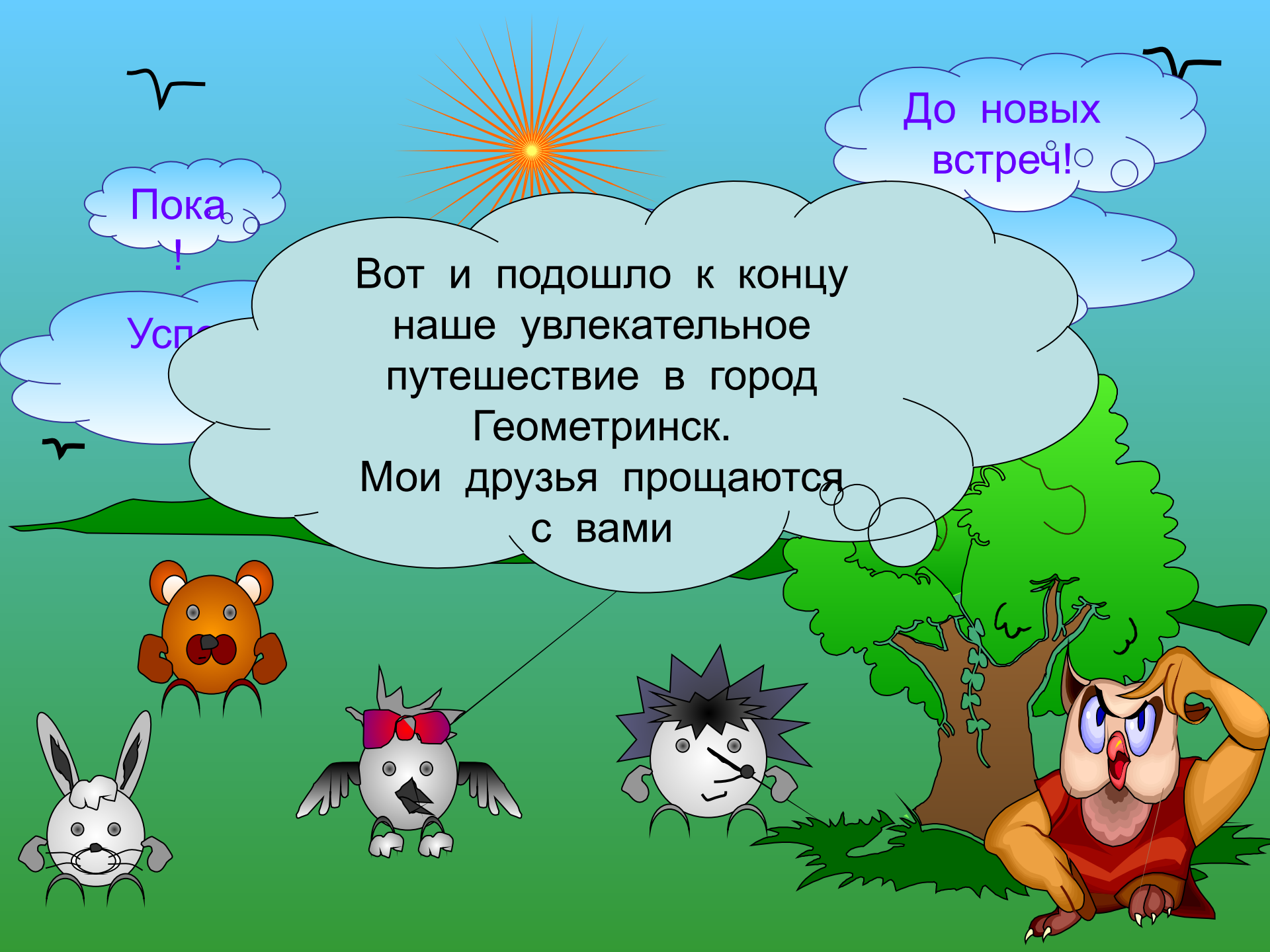
До новых встреч!
Пока !
Вот и подошло к концу наше увлекательное путешествие в город Геометринск.
Мои друзья прощаются с вами

Виды линий

кривые

прямые

замкнутые

незамкнутые

назад

Угол

Два луча, исходящие из одной точки, называются углом

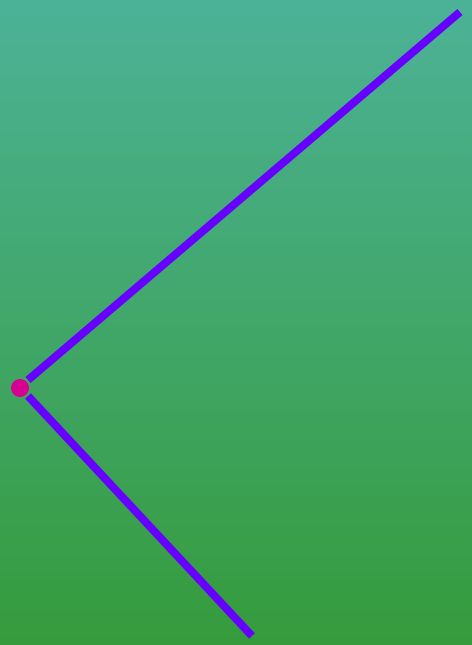

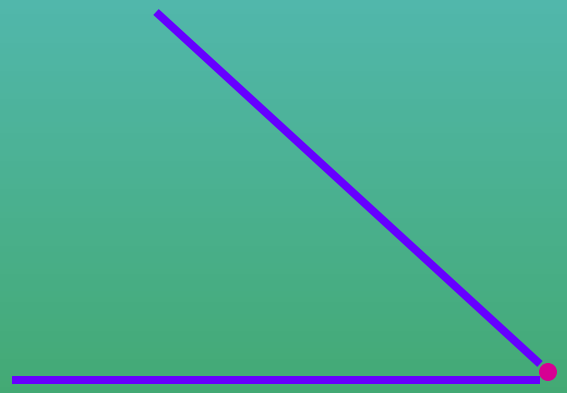

назад

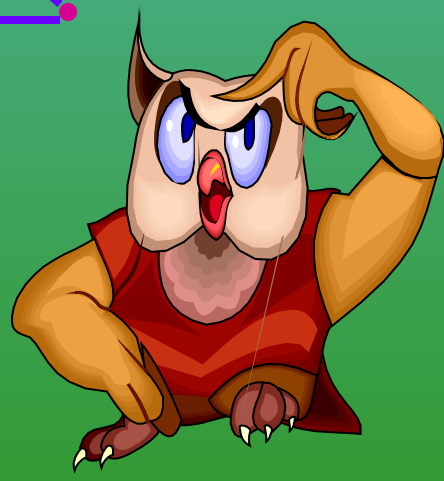

Ссылки

- 5000 забавных изображений. www.CD.BOOM.COM
- Н.В.Елкина, Т.И.Тарабарина. 1000 загадок. Ярославль, «Академия развития», 1997