Умножаем числа
урок 41

Учитель начальных классов
МБОУ «ООШ с. Ивановки»
МО «Енотаевский район»
Боброва И.В.

Соединайте

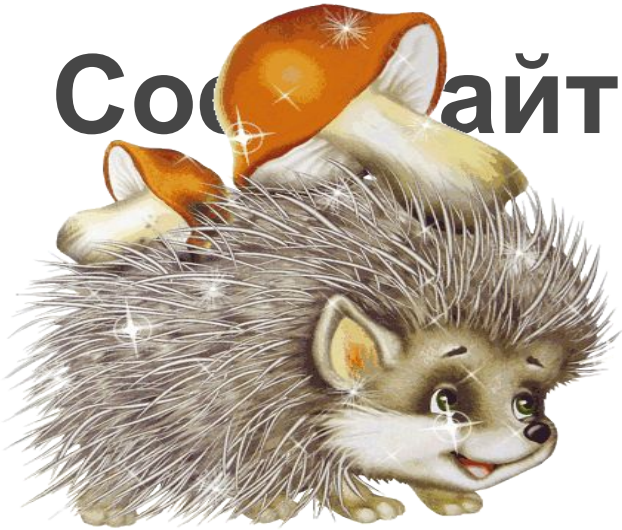

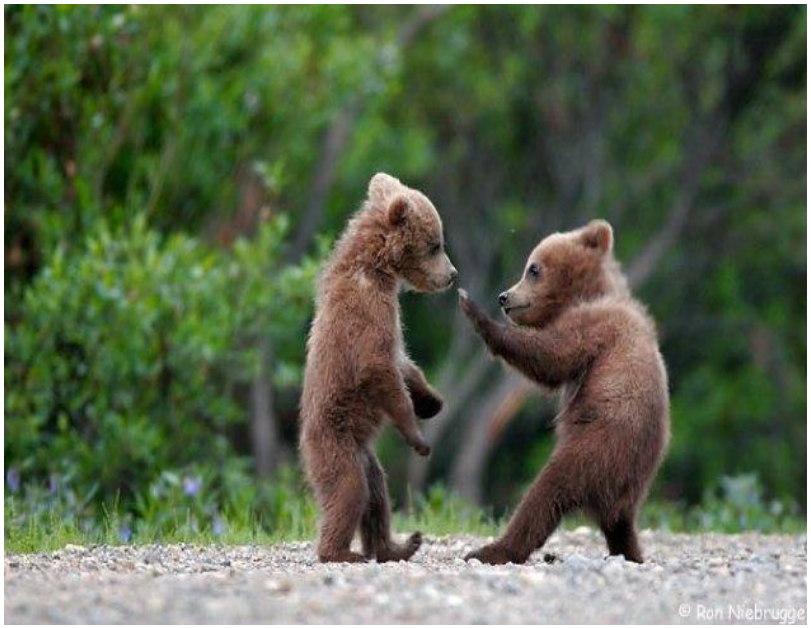

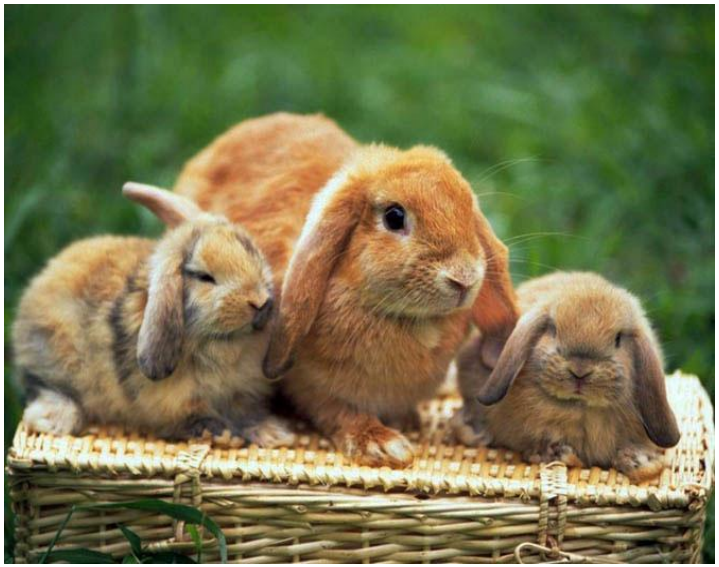

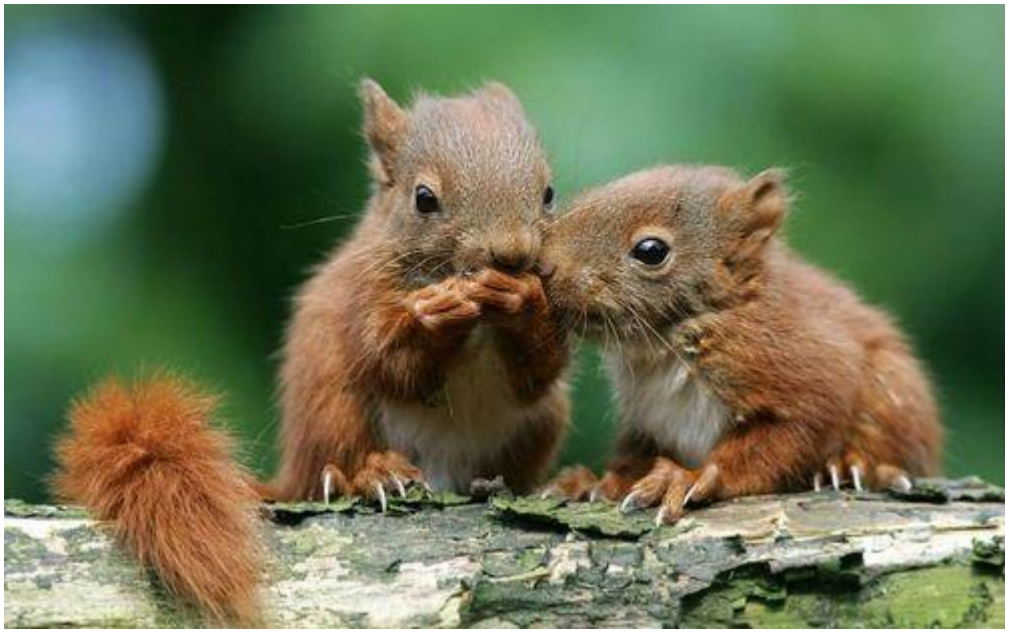

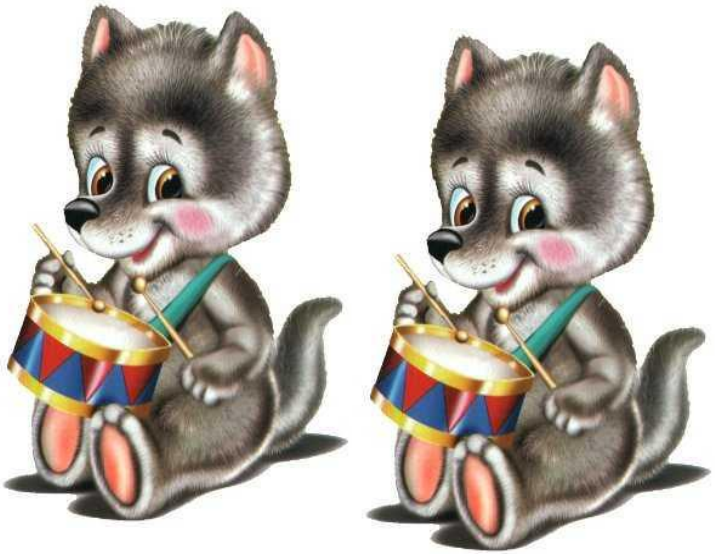

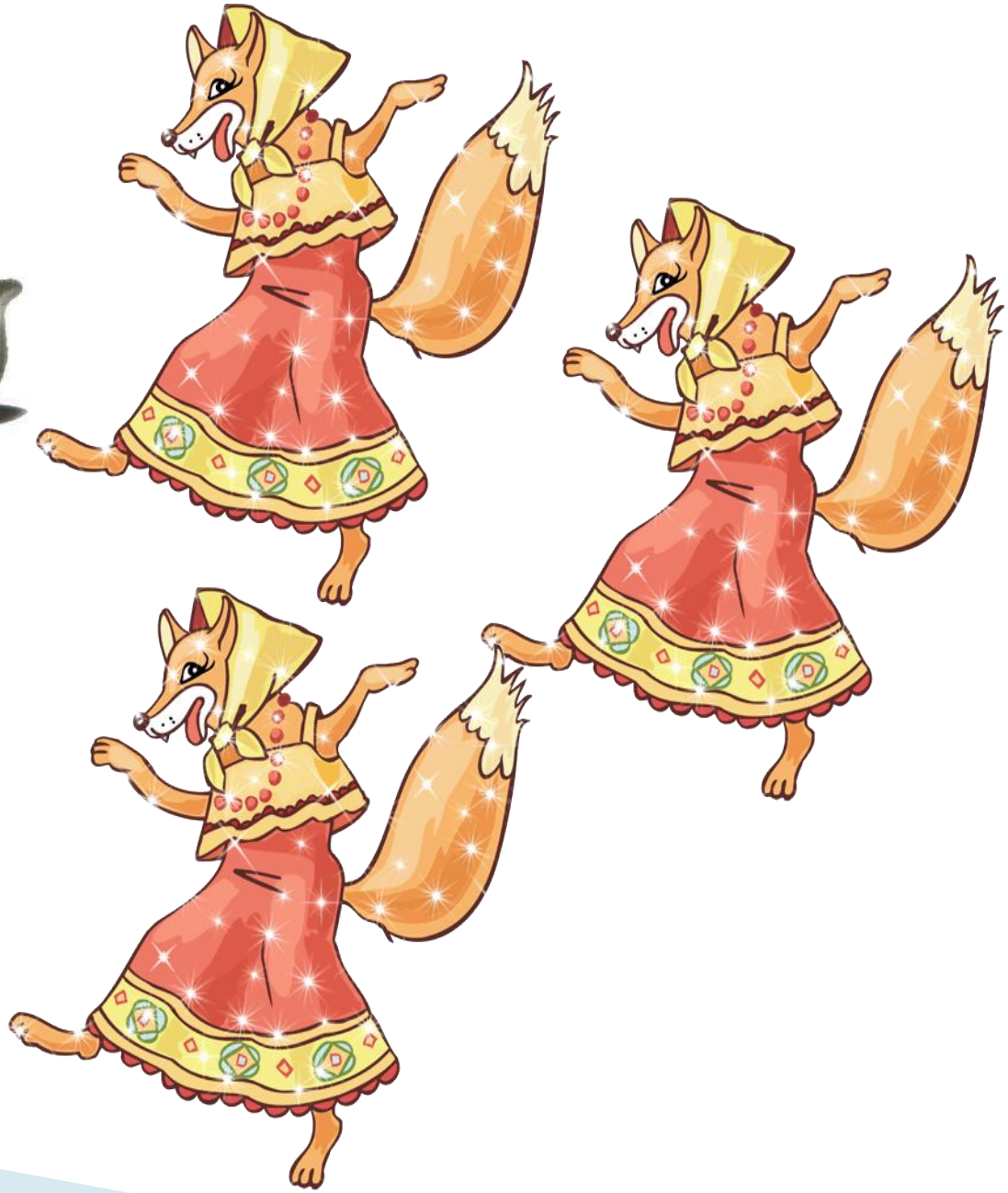

1.

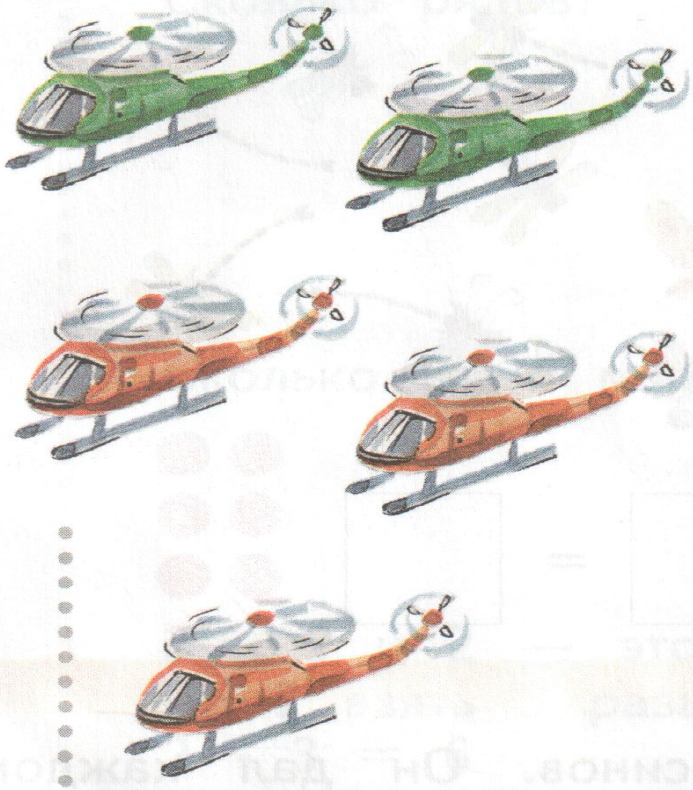

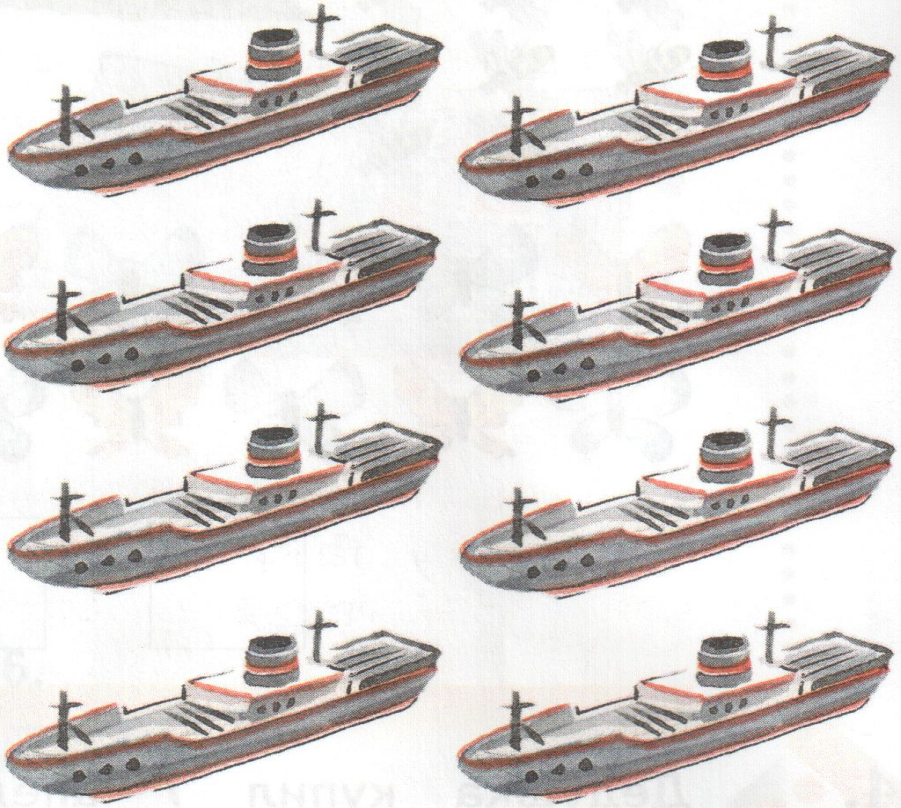

Сколько? Выберите карточку с записью.

2 + 3	2 · 3	2 + 4	2 · 4

2.

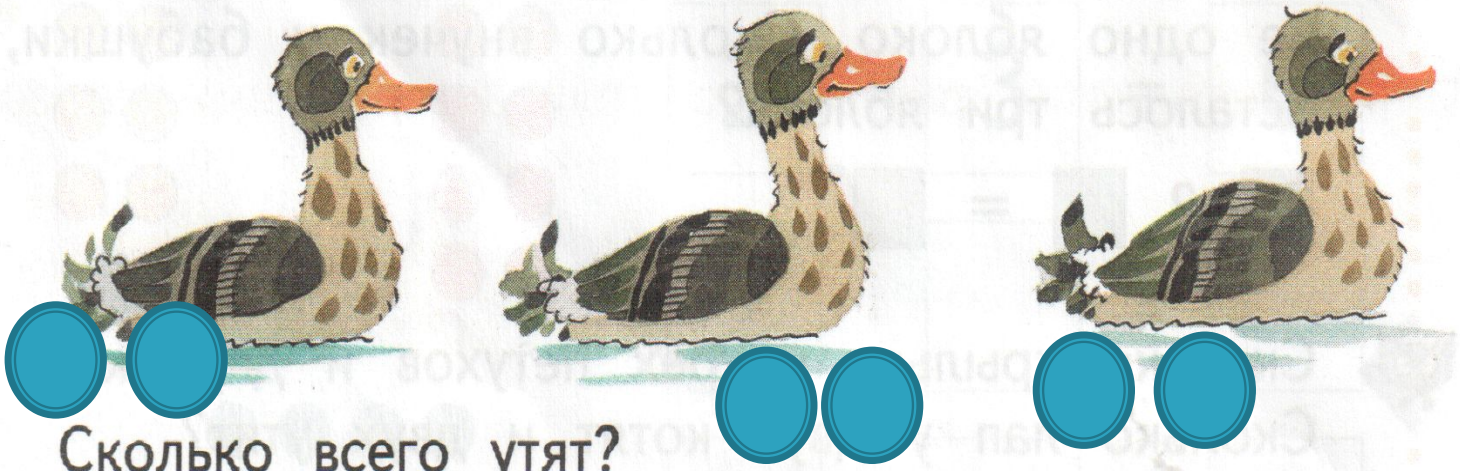

Сколько утят нужно нарисовать, чтобы около каж-

2. Сколько утят нужно нарисовать, чтобы около каждой утки было по 2 утёнка?

Сколько всего утят?

По 2 утёнка 3 раза — это 6 утят.

2*3=6