Математику уже затем учить надо, что она ум в порядок приводит.

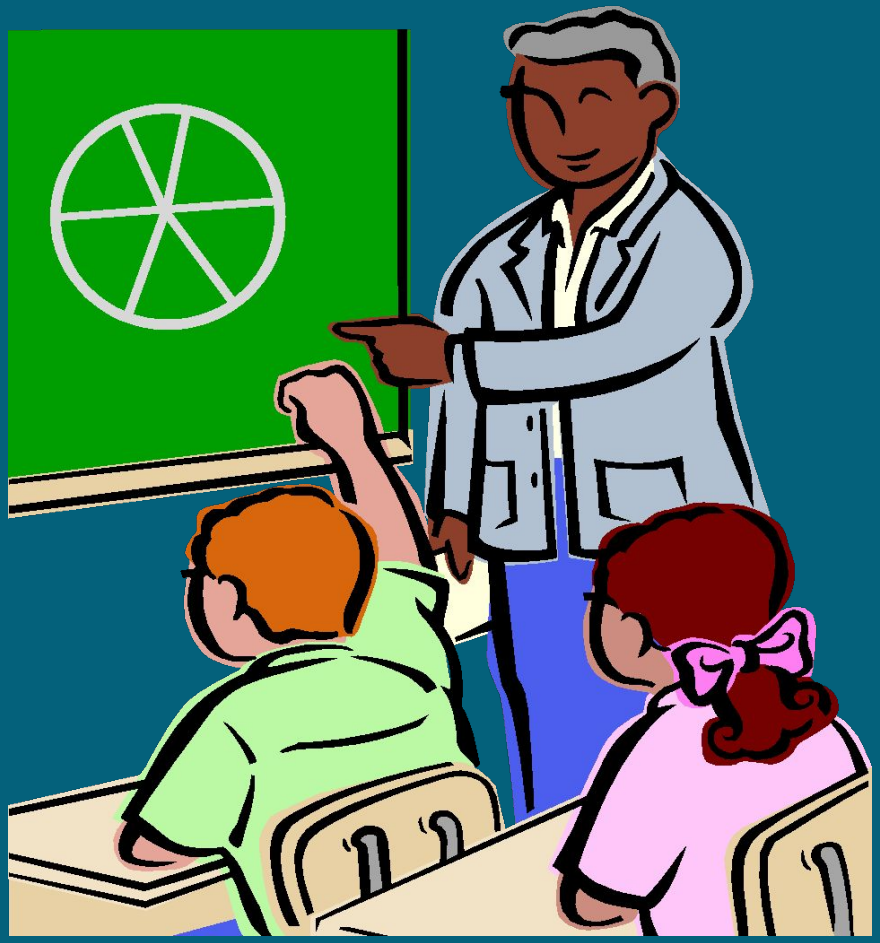

М.В.Ломоносов.

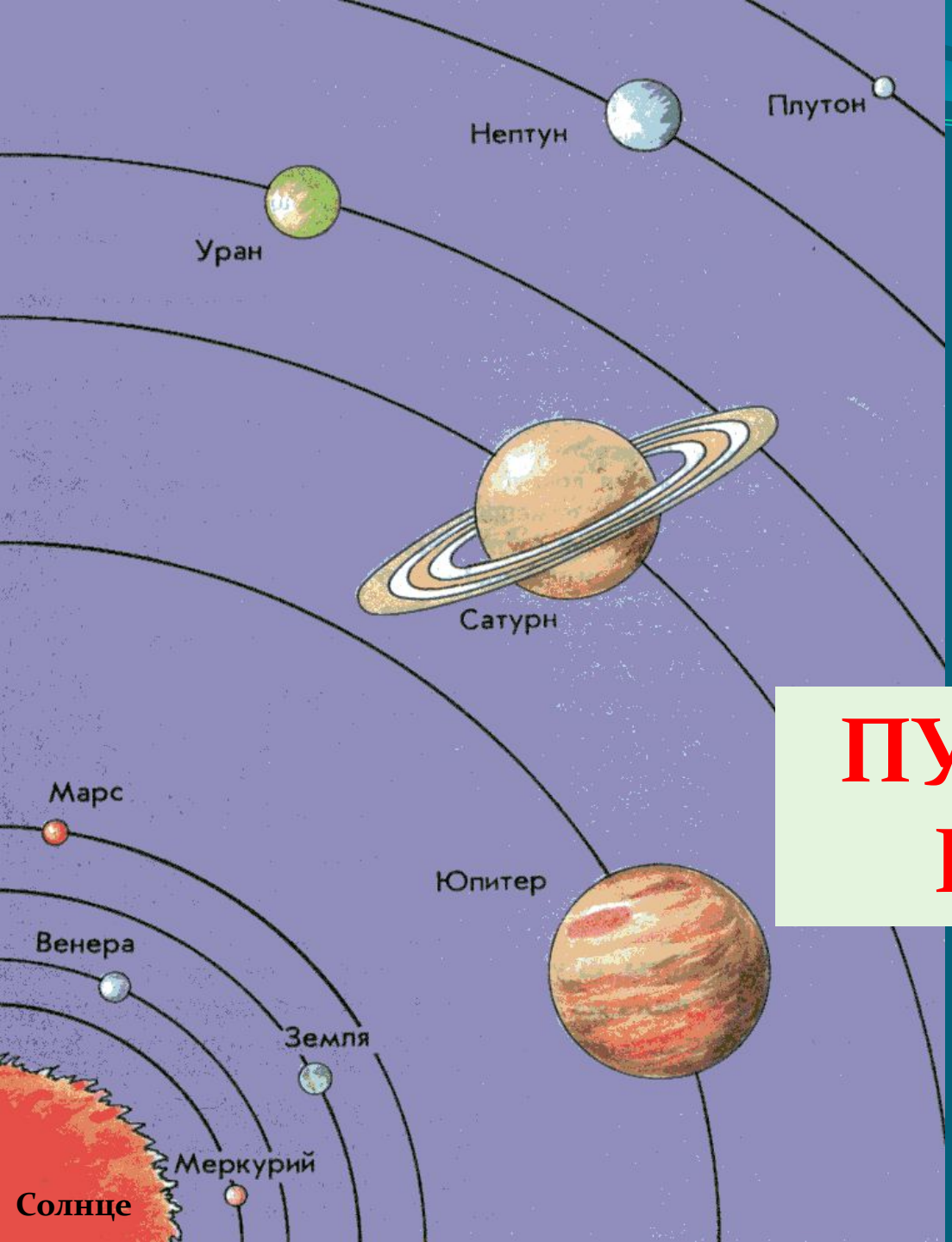

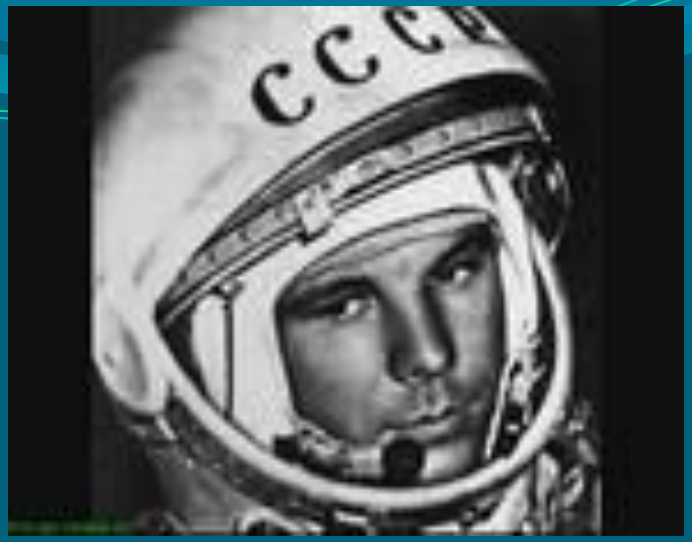

Ю. А. ГАГАРИН.

ПУТЕШЕСТВИЕ В КОСМОС

ЗЕМЛЯ

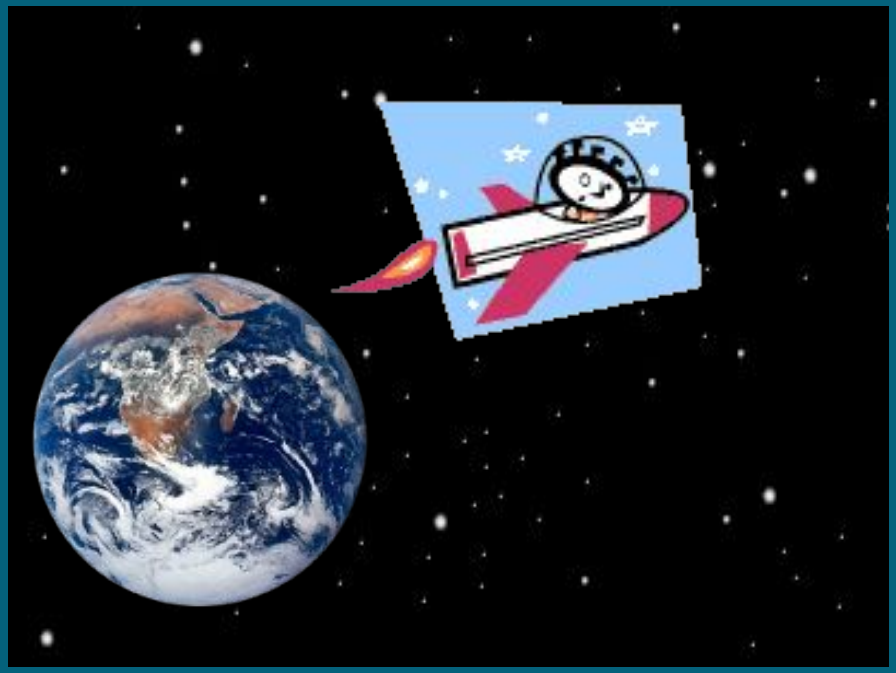

МАРС

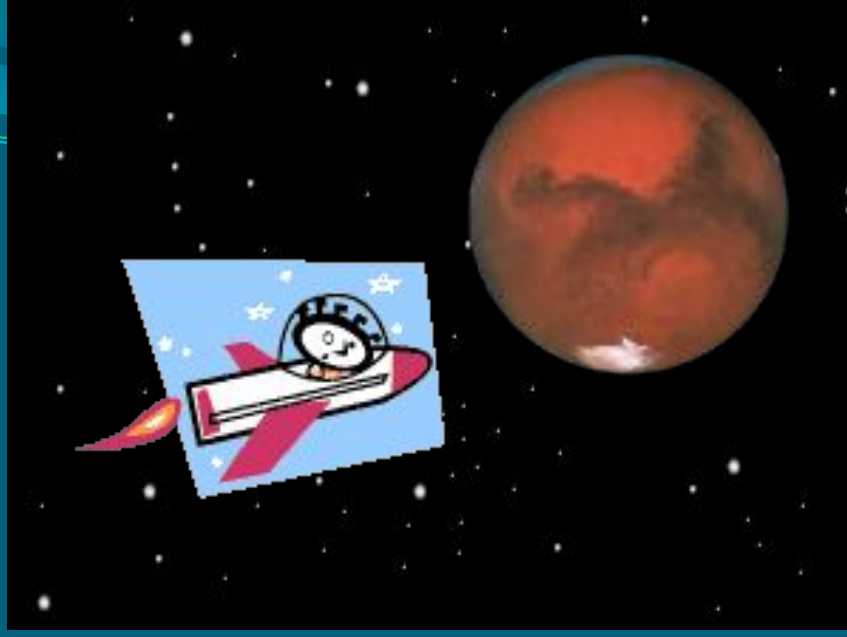

Станция “Вычисляй-ка”

1.Прочитайте числа в таблице:

0,6	20,2	0,4	24,8
2,16	0,74	5,06	1,002

2.Сравните: а) 7,186 и 7,2;
б) 0,35 и 0,329; в)24,26 и 25,98.

3.

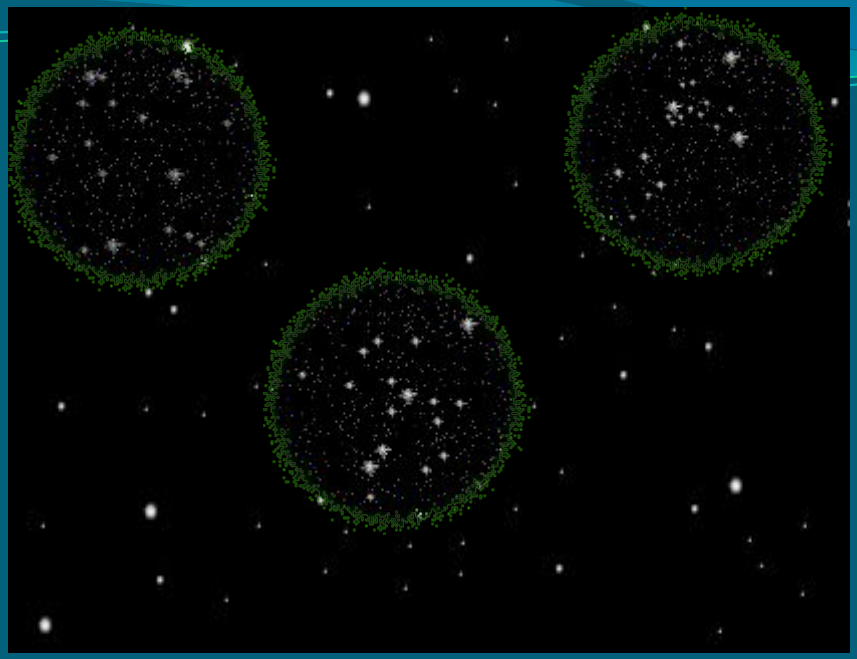

Округлите до: а) 2,06 до десятых;
б) 7,358 до сотых; в) 19,89 до единиц.

4. Вычислите: а)3,7 + 0,24; б)2,04 х 8;
в)1,6 х 3; г)2,7 – 0,6;
д)0,69 +0; е)7,1 – 0.

5. Выразите: 5 см в дм; 27 дм^2 в м^2.

ЮПИТЕР

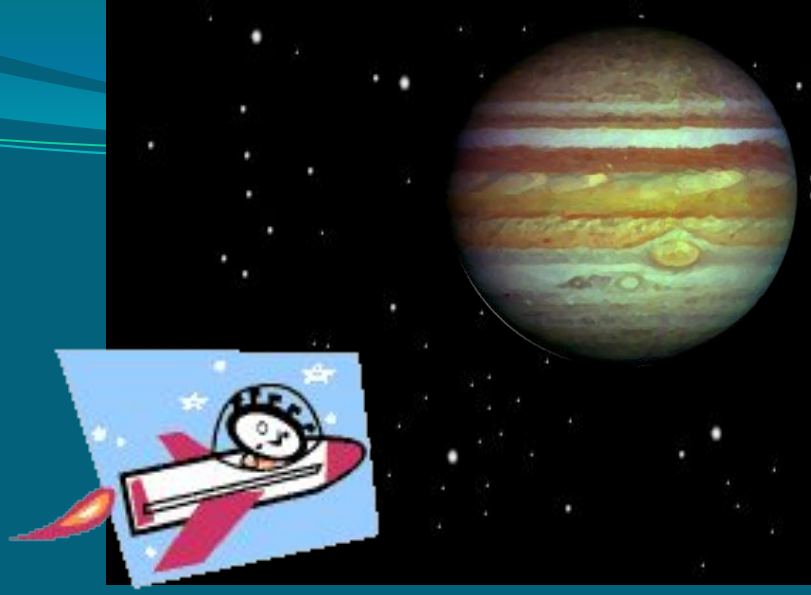

Станция – «Изучай-ка»

ТЕМА УРОКА:

«УМНОЖЕНИЕ ДЕСЯТИЧНЫХ ДРОБЕЙ»

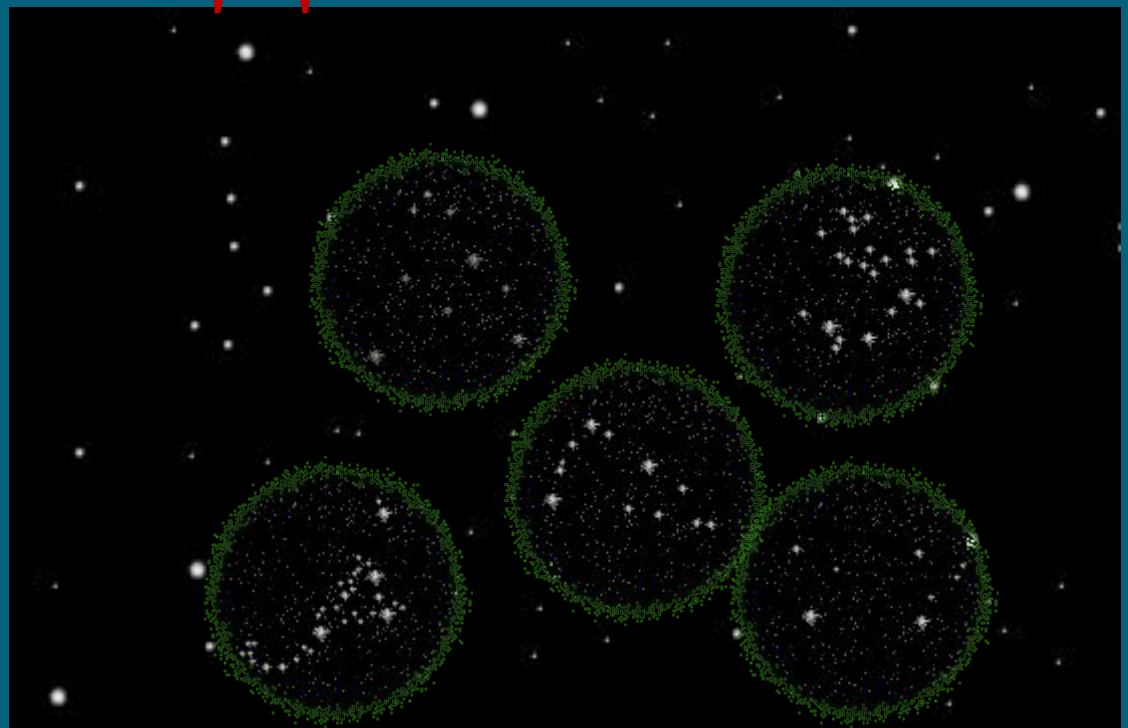

Умножение десятичной дроби на натуральное число

$$\begin{array}{r} \times\ 1{,}83 \\ 22 \\ \hline 366 \\ +\ 366 \\ \hline 40{,}26 \end{array}$$

Умножение десятичной дроби на десятичную дробь

$$\begin{array}{r} \times\ 1{,}213 \\ 1{,}4 \\ \hline 4852 \\ +\ 1213 \\ \hline 1{,}6982 \end{array}$$

САТУРН

Станция – «Решай-ка»

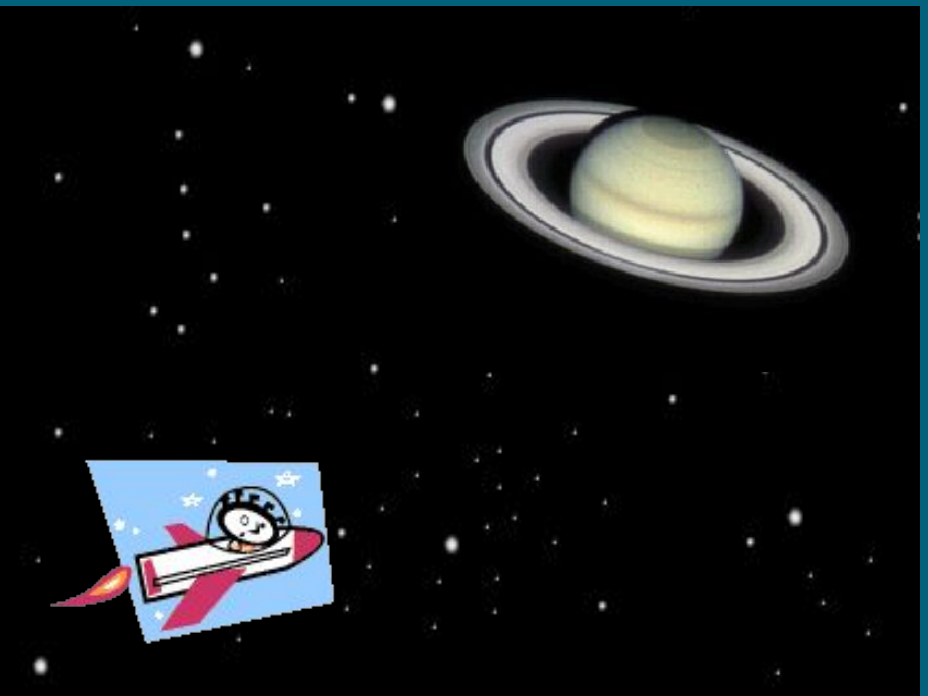

Сколько цифр после запятой должно стоять в произведении чисел?

8,6 и 0,95

24,5793 и 6,401

0,81 и 2,309

0,37 и 102

Вычислите.

4,3 х 3,7;

0,255 х 0,06;

0,89 х 3,9;

2,9 х 0,32;

2,35 х 0,28;

2,7 х 53;

4,6 х 0,009;

6,7 х 8,4

Станция – «Отдыхай-ка»

УРАН

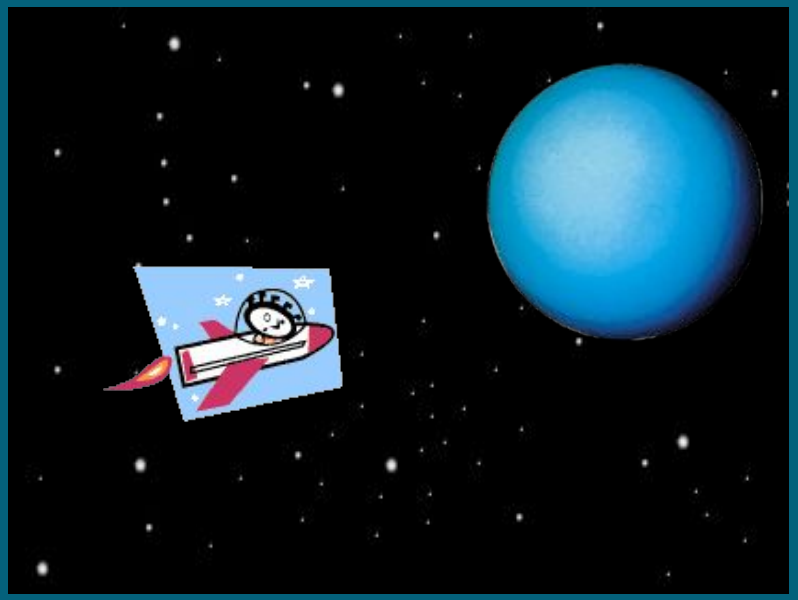

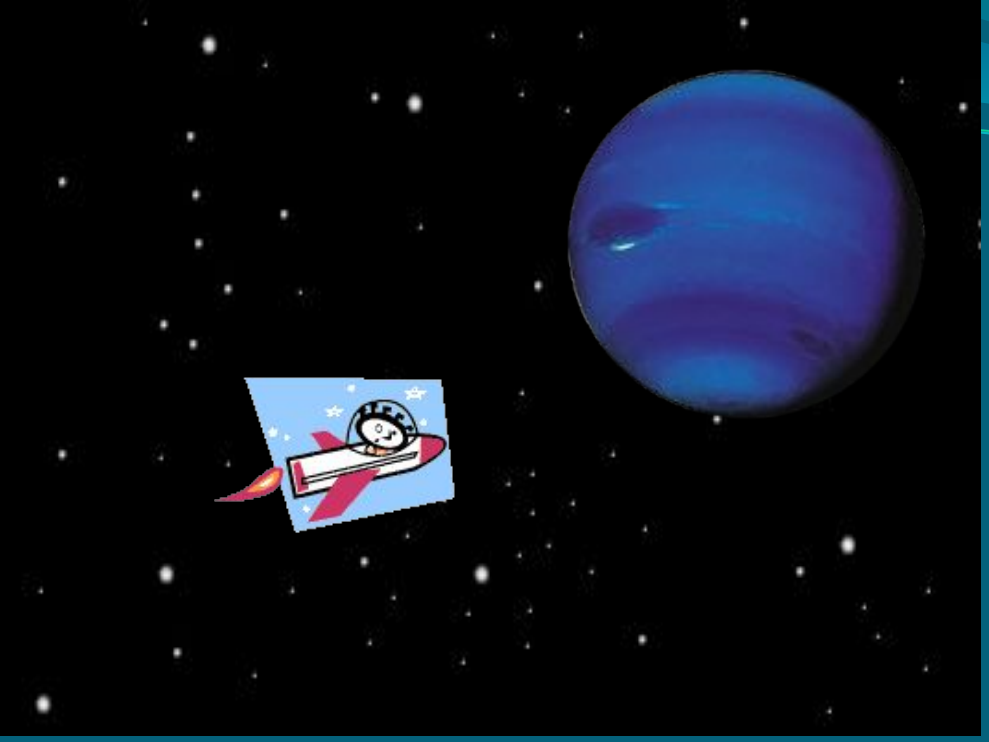

НЕПТУН

Станция – «Закрепляй - ка»

РЕШИТЬ ЗАДАЧУ:

Стороны одного прямоугольника 2,4 см и 4,6 см. Площадь второго прямоугольника в 1,5 раза больше площади первого. Найдите ширину второго прямоугольника, если его длина 6 см.

Найти значение выражения:

1) $4(1{,}3a + 0{,}6) + 30a + 2$
при $a = 0{,}05$;
2) $0{,}3752x + 0{,}6248x – 0{,}1$
при $x = 5{,}7$.

ПЛУТОН

Станция – «Соображай-ка»

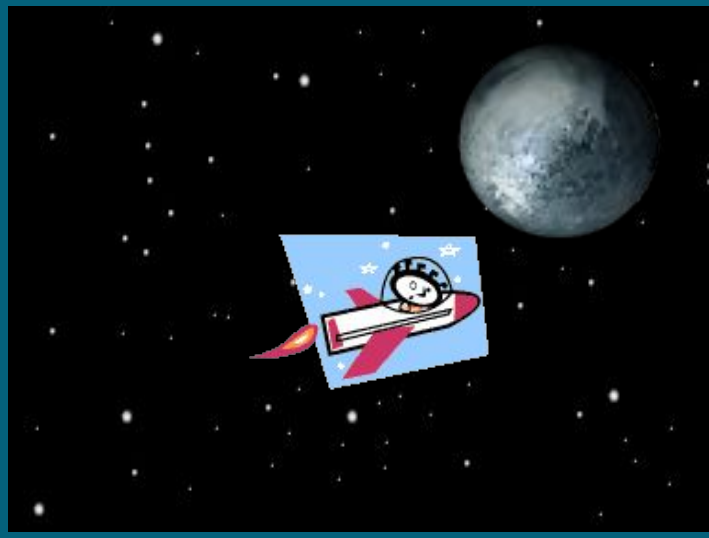

Критерии:

«5» - все верно;
«4» - 1 ошибка;
«3» - 2 ошибки;
«2» - 3-4 ошибки.

Итог урока

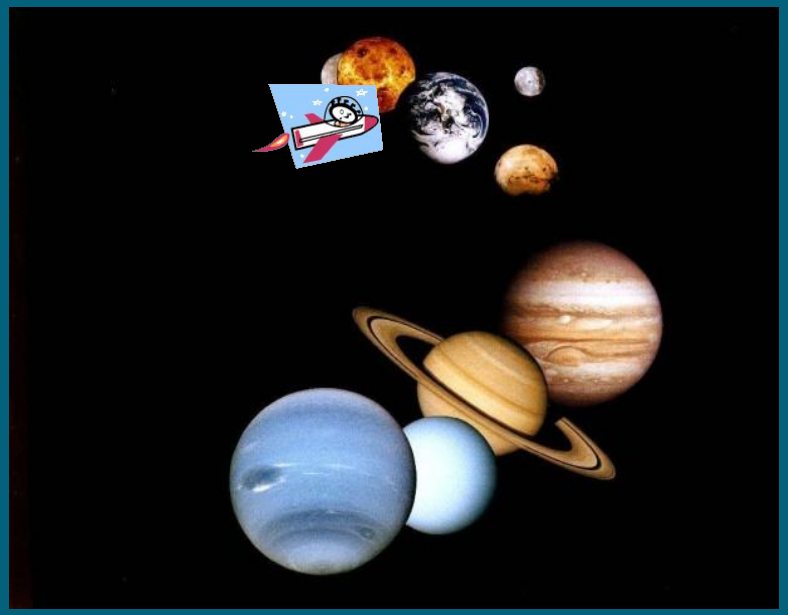

ДОМАШНЕЕ ЗАДАНИЕ:

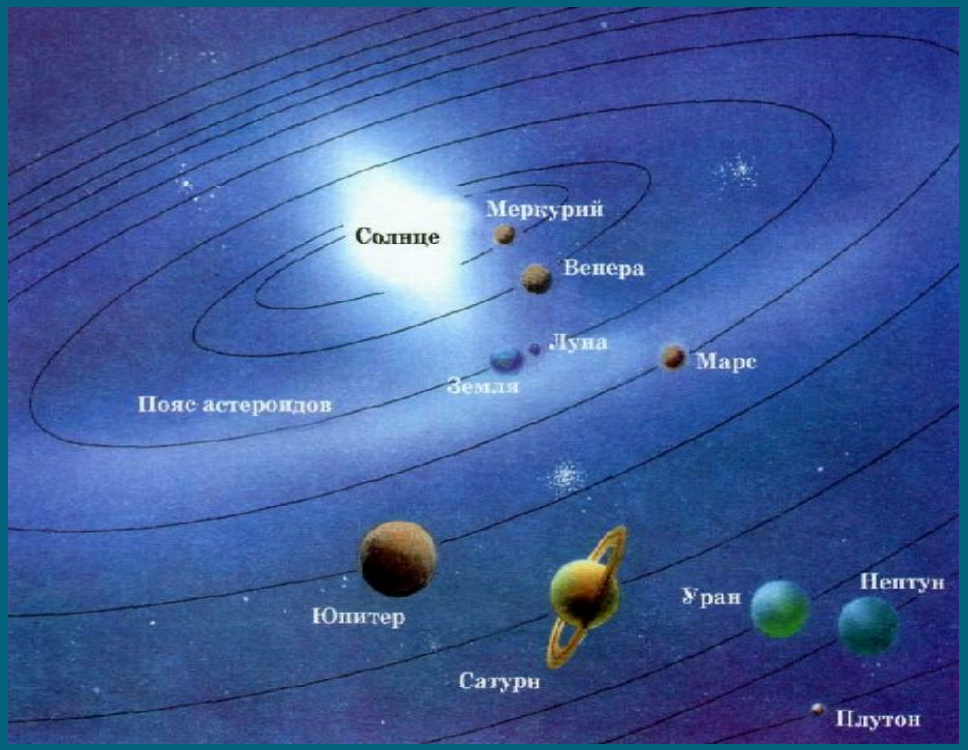

п. 36 №1405; №1412

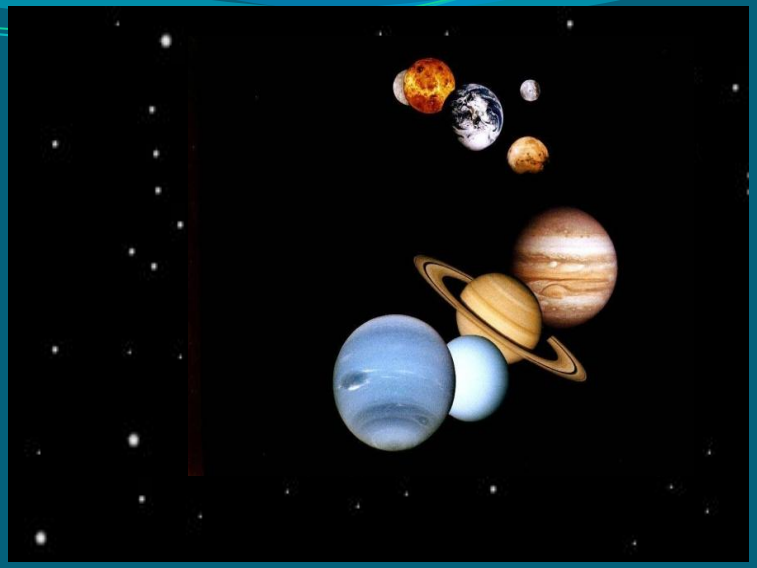

2 – неуверенность;

5 – радость;

7 – удовлетворение;

9 – безразличие.