Умножение и деление на 4.
Четвёртая часть числа. Закрепление.

Урок-путешествие
2 класс

Автор: Асмала Светлана Михайловна
учитель начальных классов
МОУ «Бехтеевская СОШ»

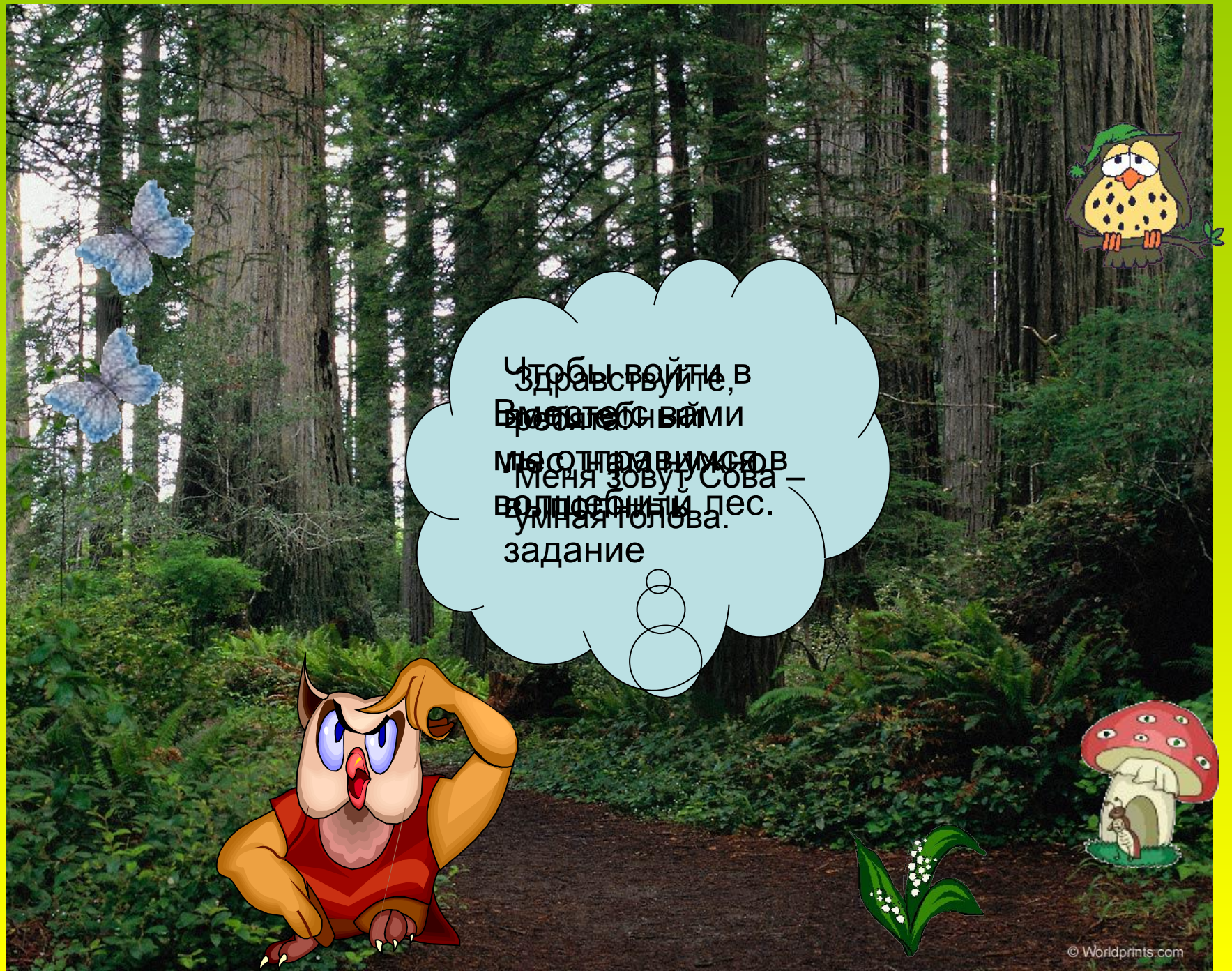
Здравствуйте, ребята! Меня зовут Сова – умная голова.
Чтобы войти в волшебный лес, мы отправимся в путешествие вместе с вами
Выполните задание

В каком числе сумма цифр равна 12 ?

48

68

5

24

97

10

33

46

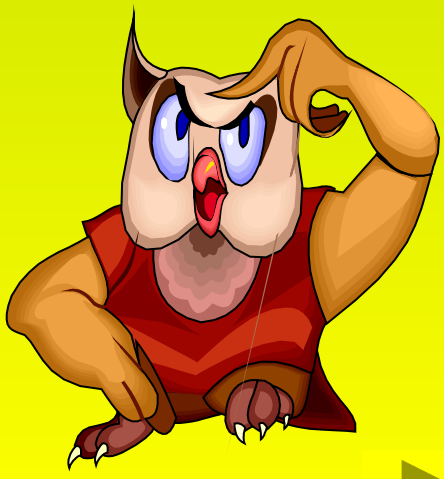

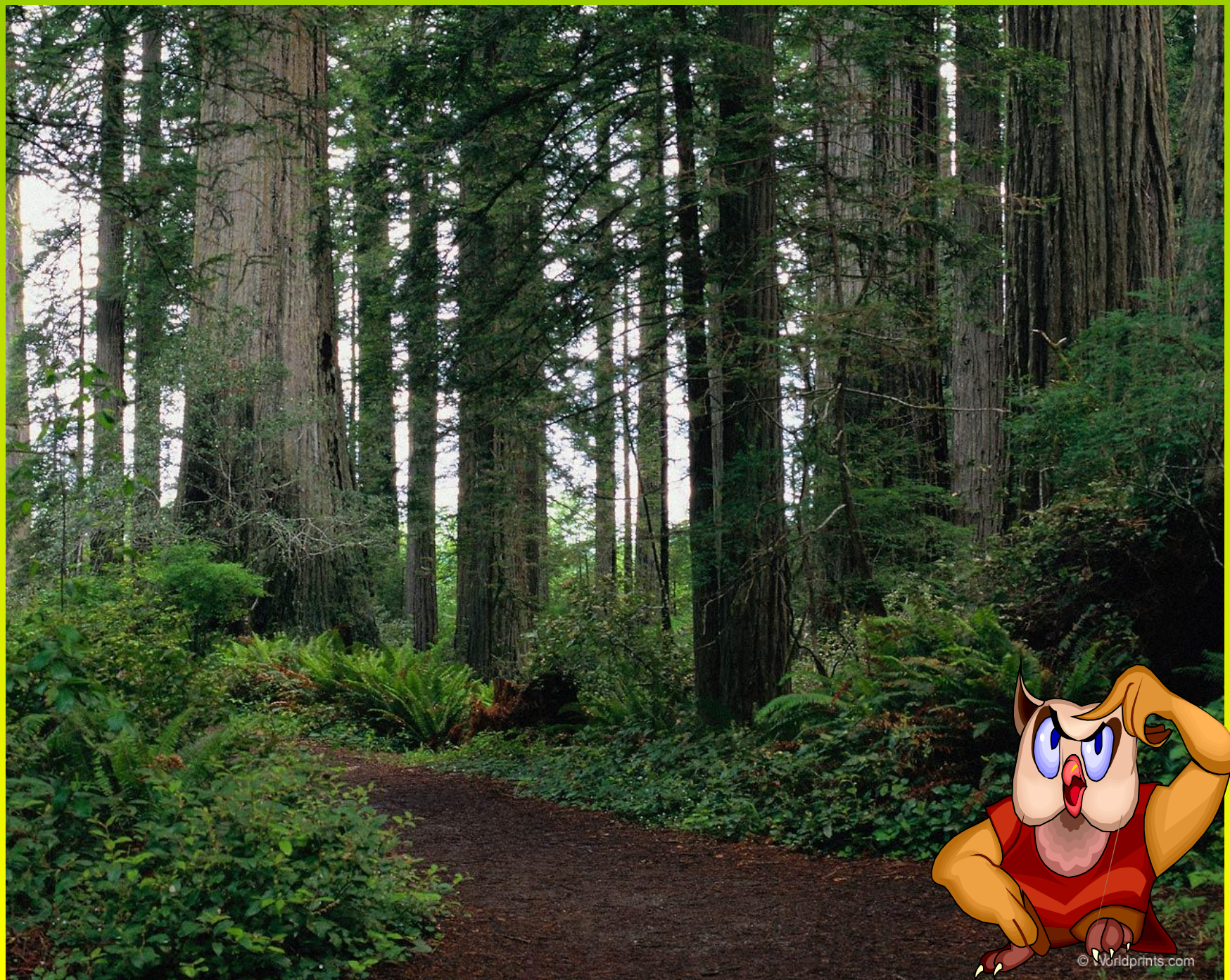
© Worldprints.com

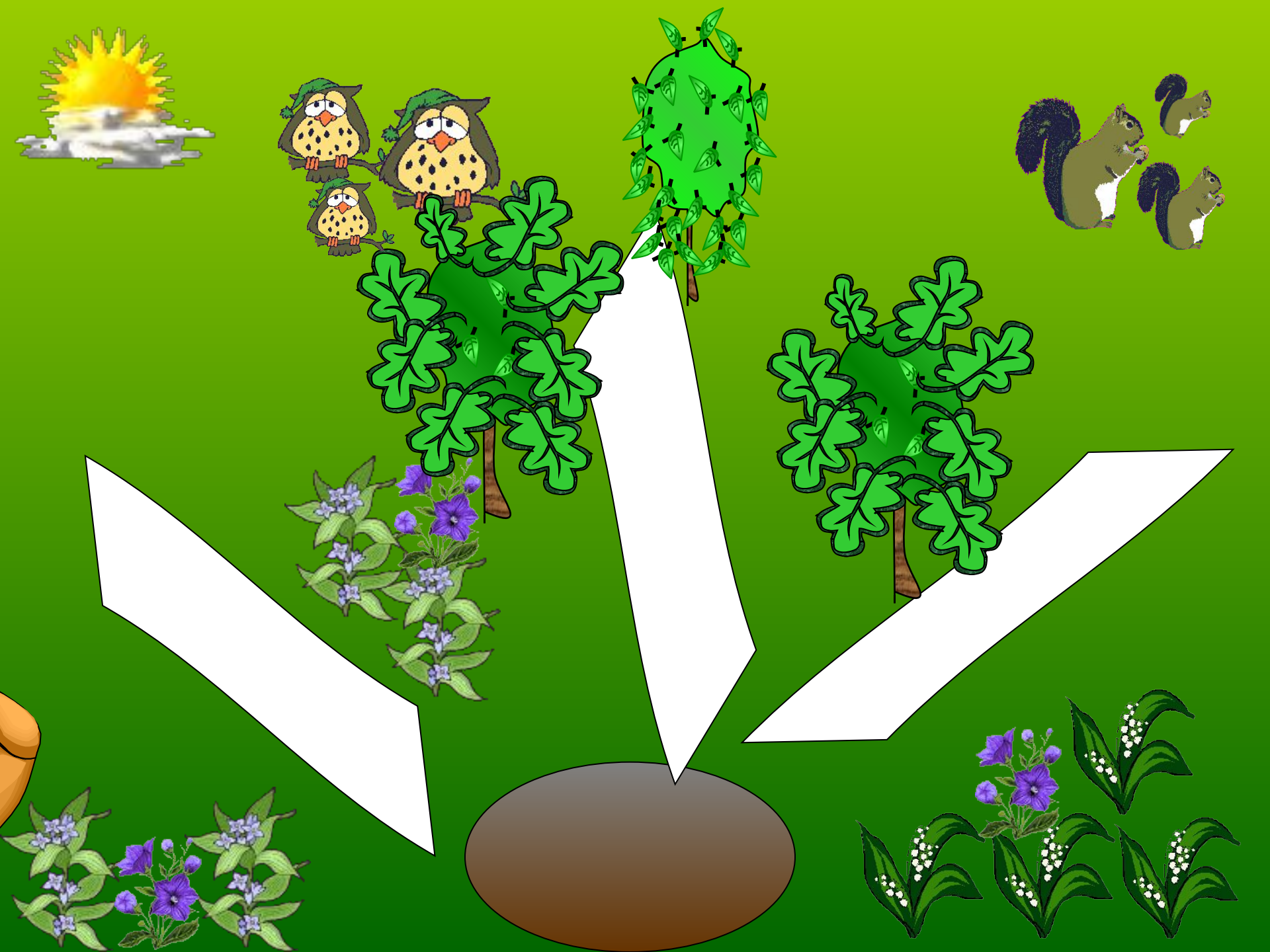

Вычислите и узнаете, когда бельчата начинают впервые грызть орехи и шишки

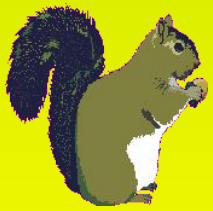

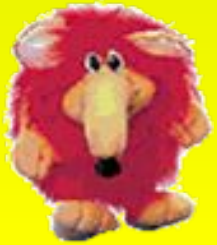

34 + 40 - 30 + 32 + 41 - 40 + 60 + 12 → 72

60 - Через неделю

72- На 40-й день

62 - Через 3 месяца

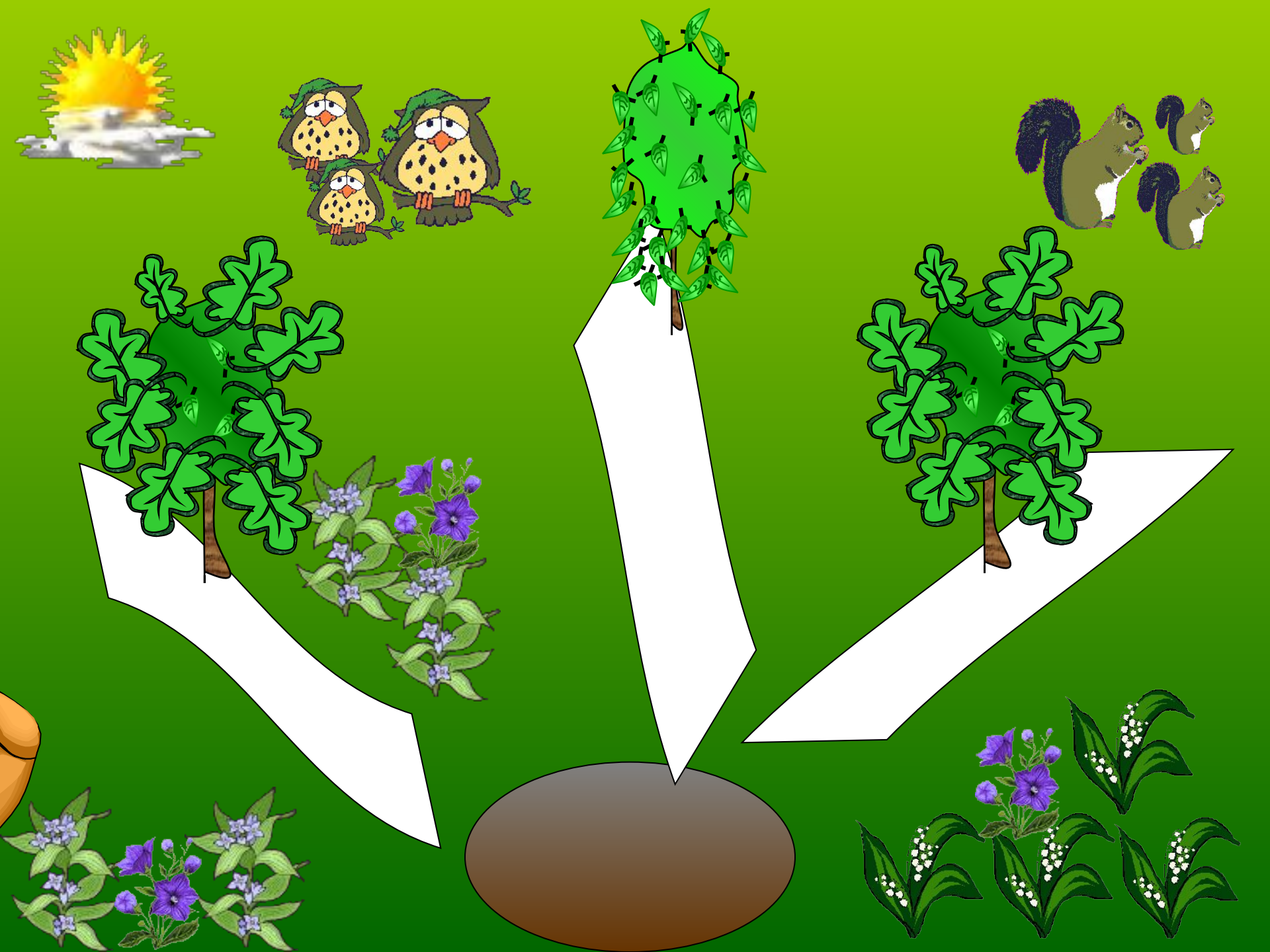

Продолжи ряд чисел и ты узнаешь, когда у совы появляются совята.

+ 3 - 1 + 3 - 1

2, 5, 4, 7, 6, ..9.., 8..

Летом, в июне.

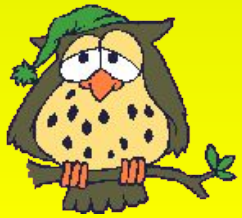

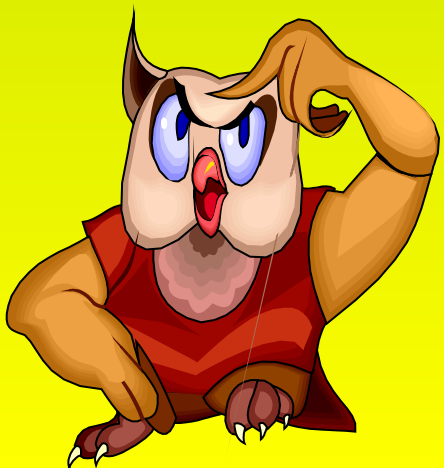

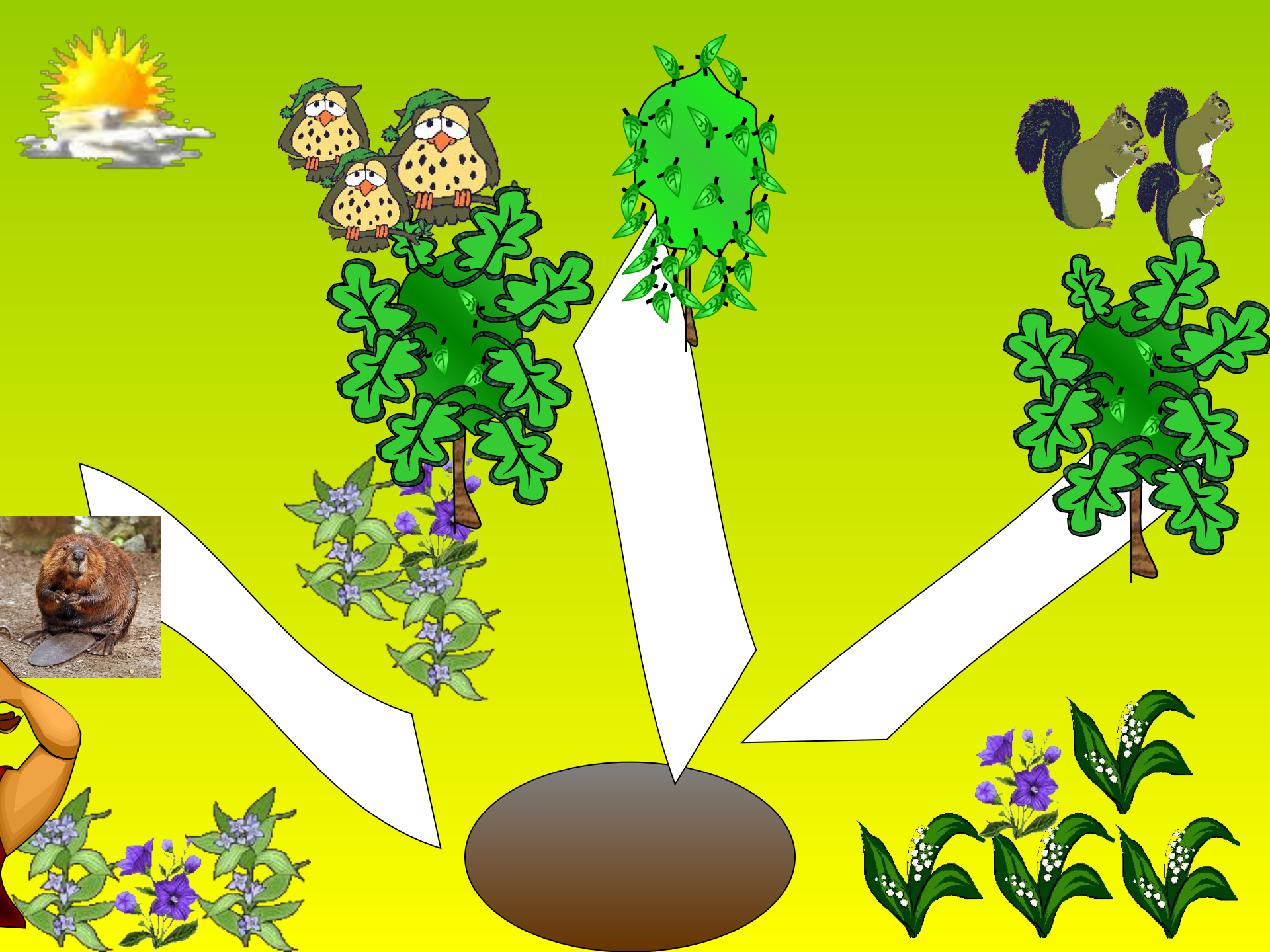

Решите задачи и узнаете, в какое время суток бобры строят свои жилища.

80 Н	6 О	8 Ч	4 Ь	24 Ю

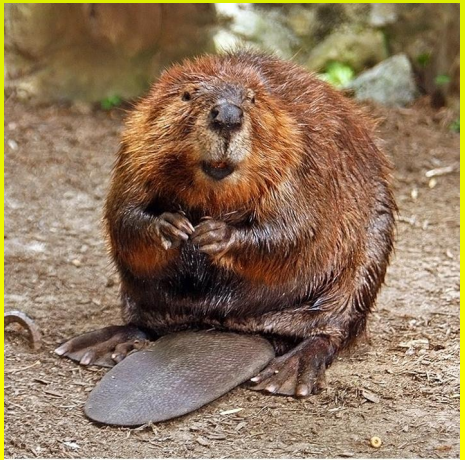

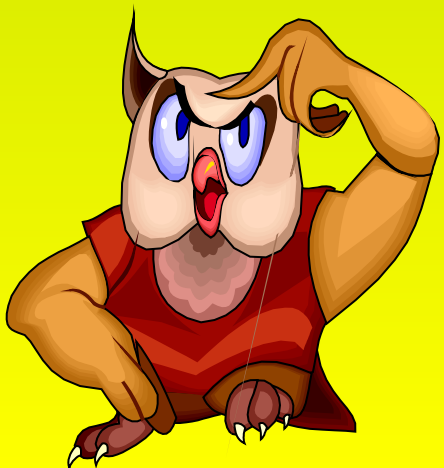

Игра «Считалка»

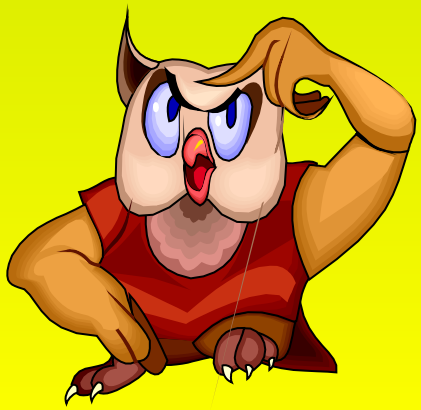

28
6
32
5
8
8
16
9
24
7

5
8
1
36
20
4
10
28
0
12

Придумай по рисунку задачу, которая решается делением

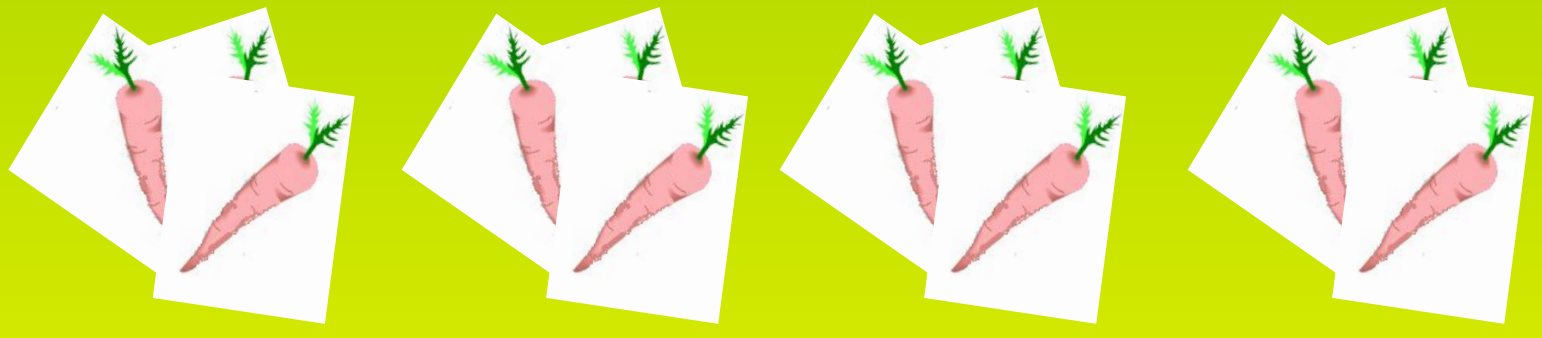

12 : 3 = 4 (к.)

12 : 4 =3 (шт)

Ответ: 4 кучки, 3 морковки.

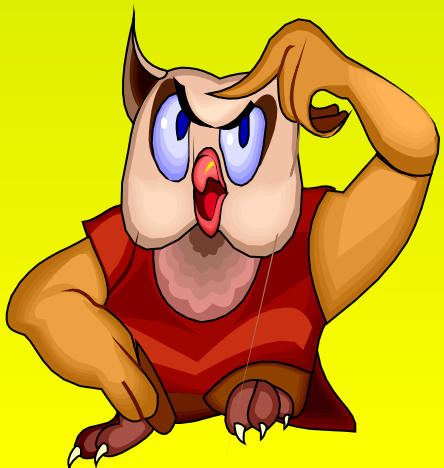

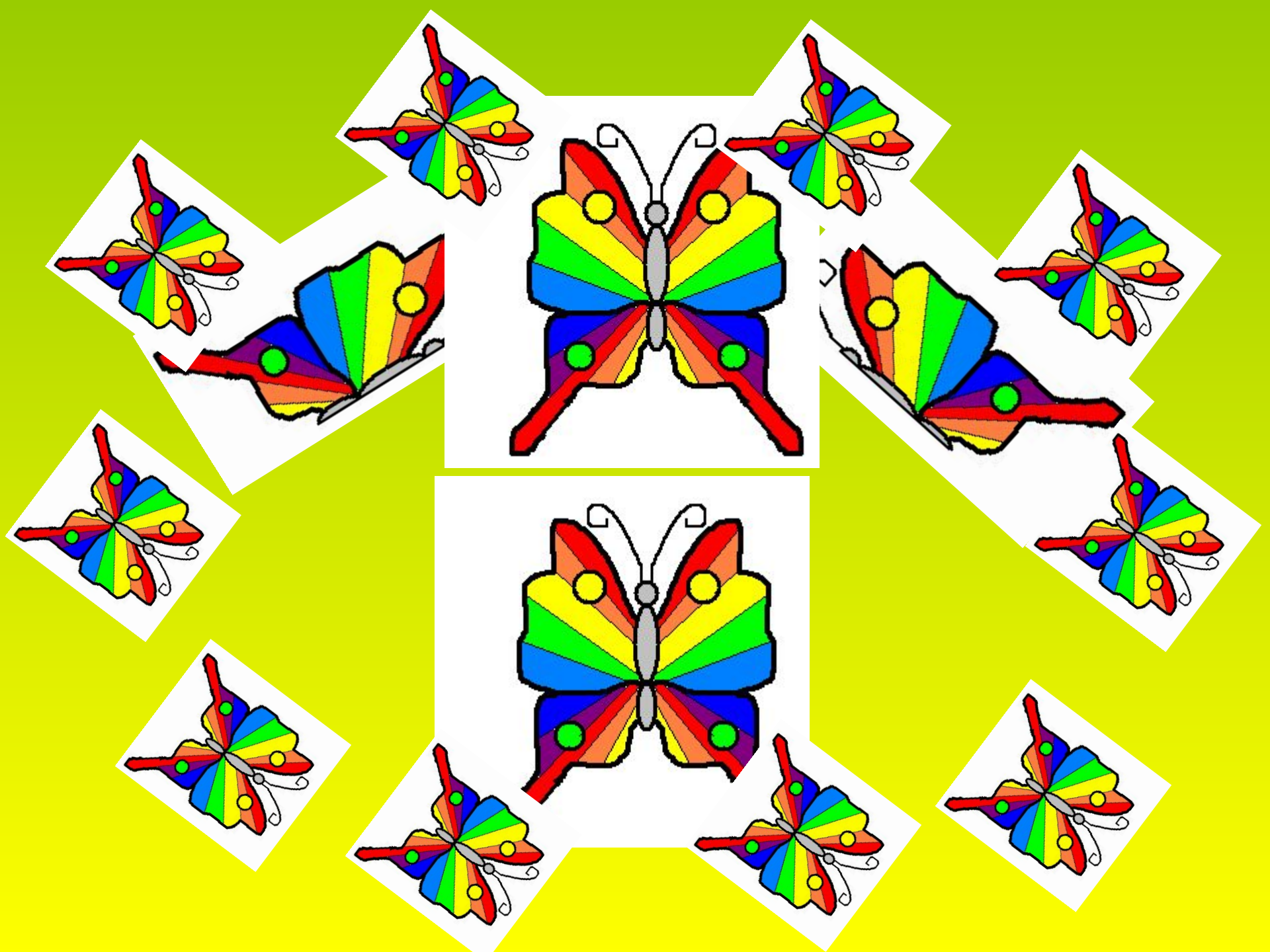

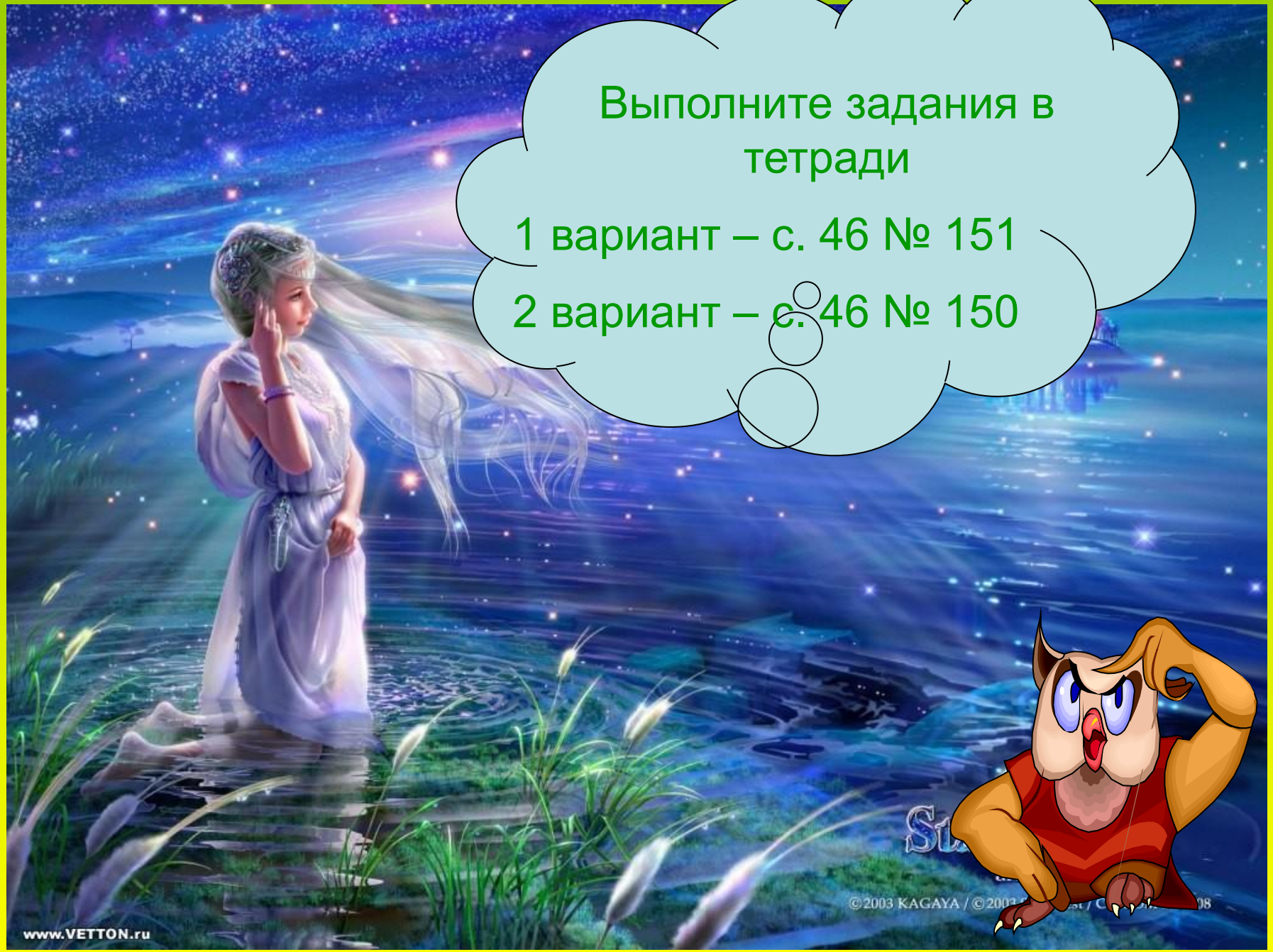

$(18 - 6) : 4 = 3$	$(2 + 5) \cdot 3 = 21$	$(18 : 2) \cdot 4 = 36$
$(15 + 3) : 2 = 9$	$(3 \cdot 3) \cdot 3 = 27$	$(2 \cdot 9) : 3 = 6$

Выполните задания в тетради
1 вариант – с. 46 № 151
2 вариант – с. 46 № 150
www.VETTON.ru
©2003 KAGAYA

Итог урока

Самым интересным на уроке было ...

Мне было трудно ...

Теперь я знаю ....

Мне понравилось ...

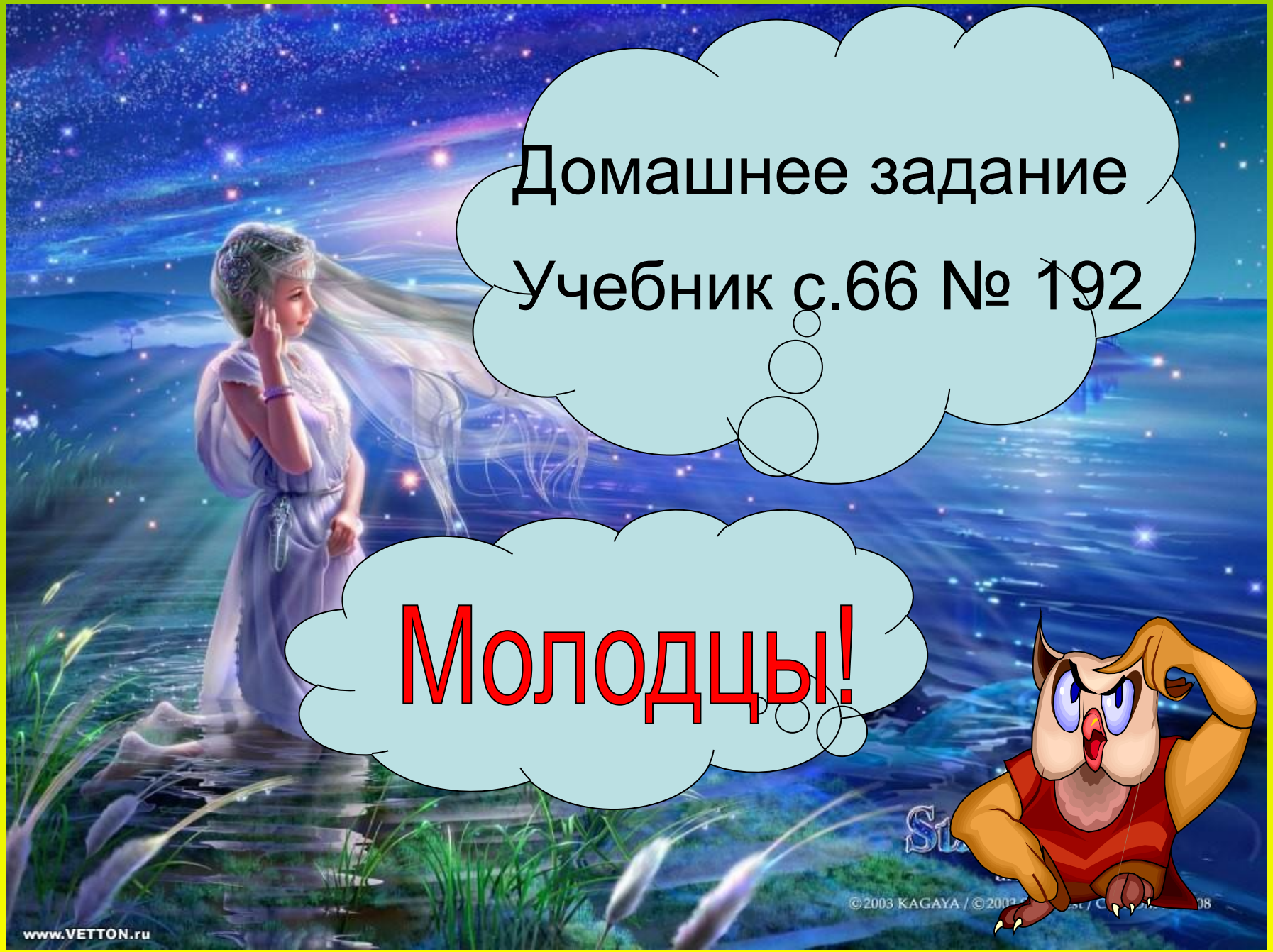
Домашнее задание
Учебник с.66 № 192
Молодцы!
www.VETTON.ru