Умножение и деление с числом 2

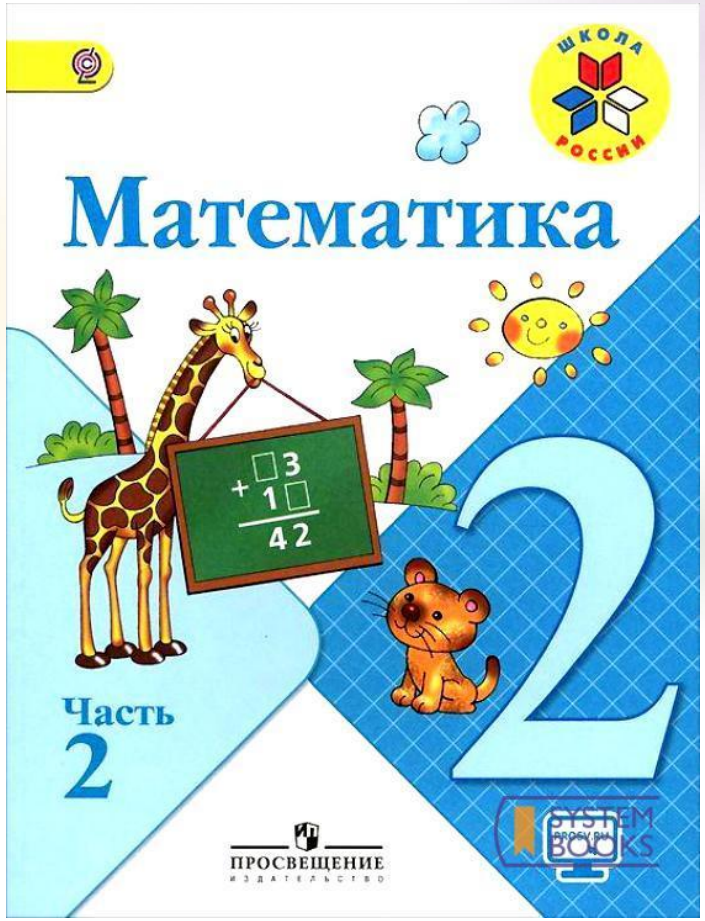

а) Книга стоит ***a*** руб. Сколько надо заплатить за 5 книг?

б) В классе 26 учеников. Для каждого ученика купили ***b*** тетрадей. Сколько всего тетрадей купили?

в) Для полива цветника Саша принёс ***d*** вёдер воды по 9 л в каждом. Сколько всего литров воды принёс Саша?

г) В зале 3 люстры, в каждой из них по ***c*** ламп. Сколько ламп во всех этих люстрах?

a * 5

b * 26

9 * d

5 * c

10 мая
Классная работа

Минутка чистописания

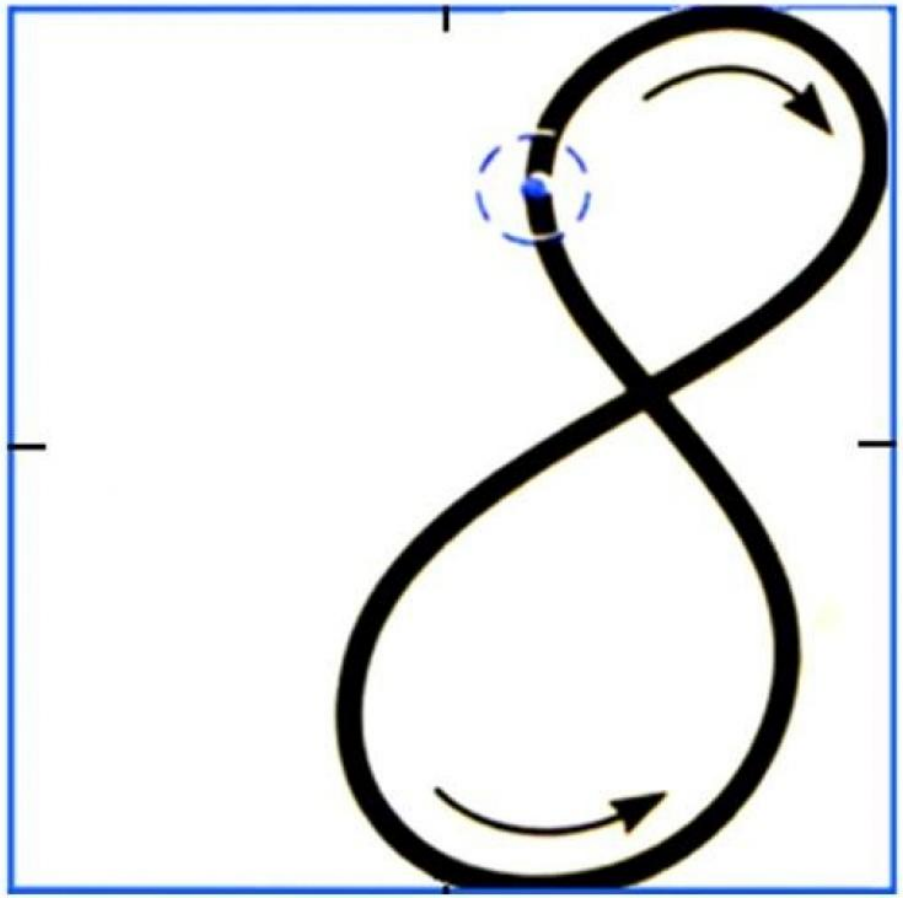

У Кати в альбоме 2 страницы по 9 наклеек на каждой. Сколько наклеек у Кати?

Одна наклейка стоит 2 руб. Сколько нужно заплатить за 7 таких наклеек?

В автобусе 6 пар пассажиров. Сколько билетов надо продать кондуктору?

9*2=18

2*7=14

2*6=12

● ●	2*1	2
● ●	2*2	4
● ●	2*3	6
● ●	2*4	8
● ●	2*5	10
● ●	2*6	12
● ●	2*7	14
● ●	2*8	16
● ●	2*9	18
● ●	2*10	20

Стр. 80

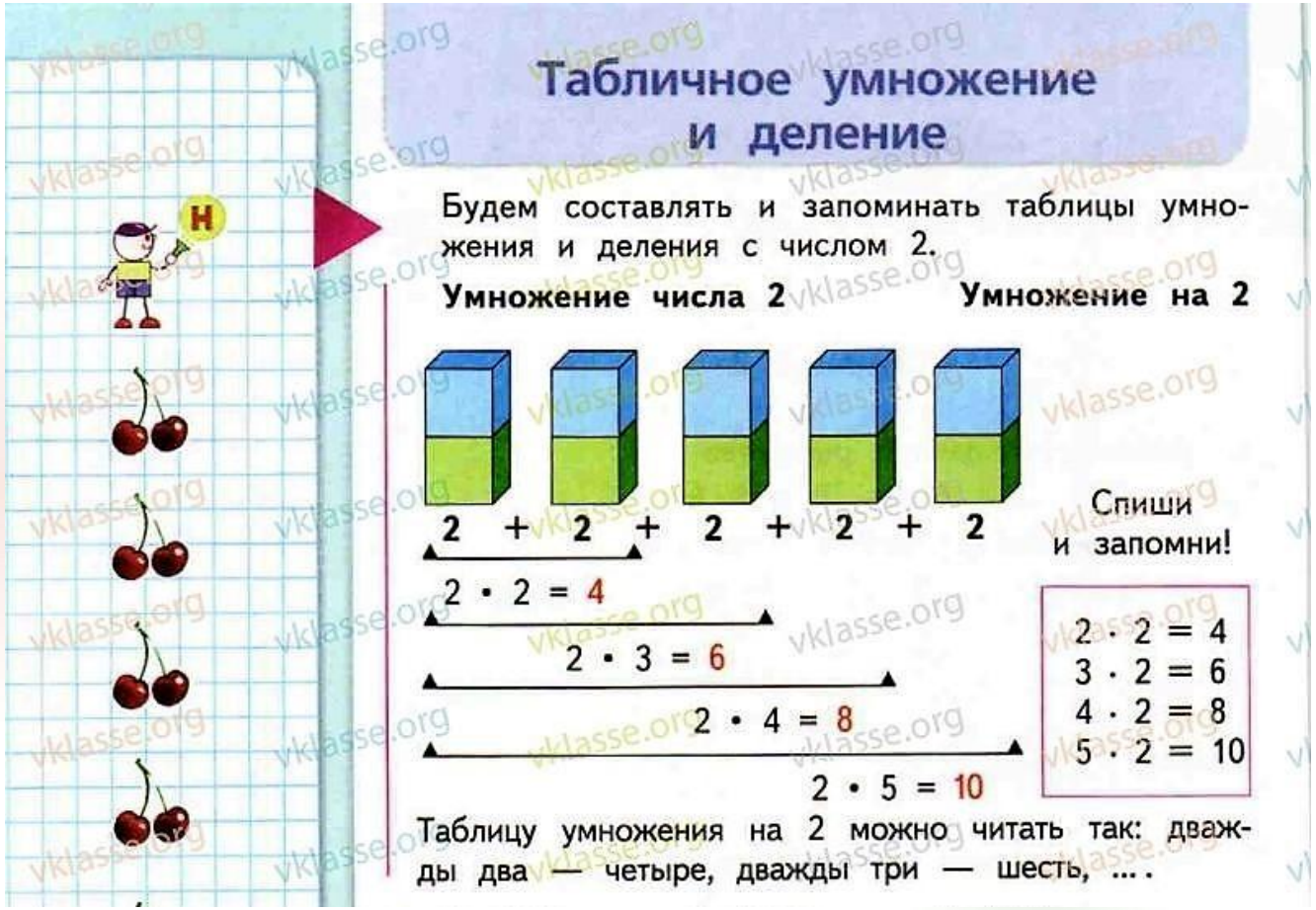

Табличное умножение и деление

Будем составлять и запоминать таблицы умножения и деления с числом 2.

Умножение числа 2 **Умножение на 2**

2 + 2 + 2 + 2 + 2

2 • 2 = 4

2 • 3 = 6

2 • 4 = 8

2 • 5 = 10

Спиши и запомни!

2 · 2 = 4
3 · 2 = 6
4 · 2 = 8
5 · 2 = 10

Таблицу умножения на 2 можно читать так: дважды два — четыре, дважды три — шесть, ...

1. $2 \cdot 4 + 2$ $\quad$ $2 \cdot 3 + 2$ $\quad$ $2 \cdot 2 + 2$
   $2 \cdot 4 - 2$ $\quad$ $2 \cdot 3 - 2$ $\quad$ $2 \cdot 2 - 2$

2. В одном пакете 2 кг муки. Что узнаешь, вычислив: $2 \cdot 3$? $2 \cdot 5$? $10 : 2$?

3. В первый день продали 12 стульев, во второй — 18. Сколько стульев продали в третий день, если всего в эти дни продано 54 стула?

vklasse.org

Домашнее задание
стр. **80** № **1, 3**