МАТЕМАТИКА

Громко прозвенел звонок,
Начинается урок

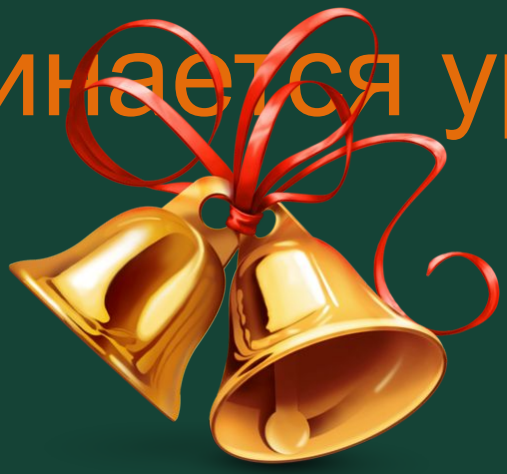

Мы приветствуем гостей,
Дорогих учителей,
Всех знакомых, незнакомых,
И серьезных, и веселых.
И сегодня второй класс
На урок позвал всех Вас.

План работы на уроке:

- НАСТРОИМСЯ
- ЧТО МЫ ЗНАЕМ
- СЮРПРИЗ
- ЗАКРЕПЛЯЕМ
- ВСПОМИНАЕМ

1 этап.
НАСТРОИМСЯ

4 36 81 18 45 42

27 72 60 54 63 53

ТАБЛИЦА УМНОЖЕНИЯ

ЧИСЛА 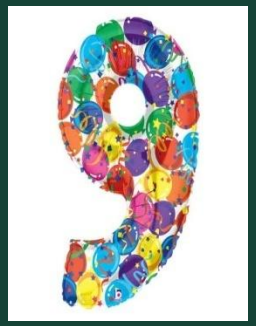 .

Повторение.

13 марта.
Классная работа.

2 этап.
ЧТО МЫ ЗНАЕМ

9 x 2 =18

9 x 3 =21

9 x 4=36

9 x 5 =45

9 x 6 =54

9 x 7 =63

9 x 8 =72

9 x 9 =81

3 этап.
СЮРПРИЗ

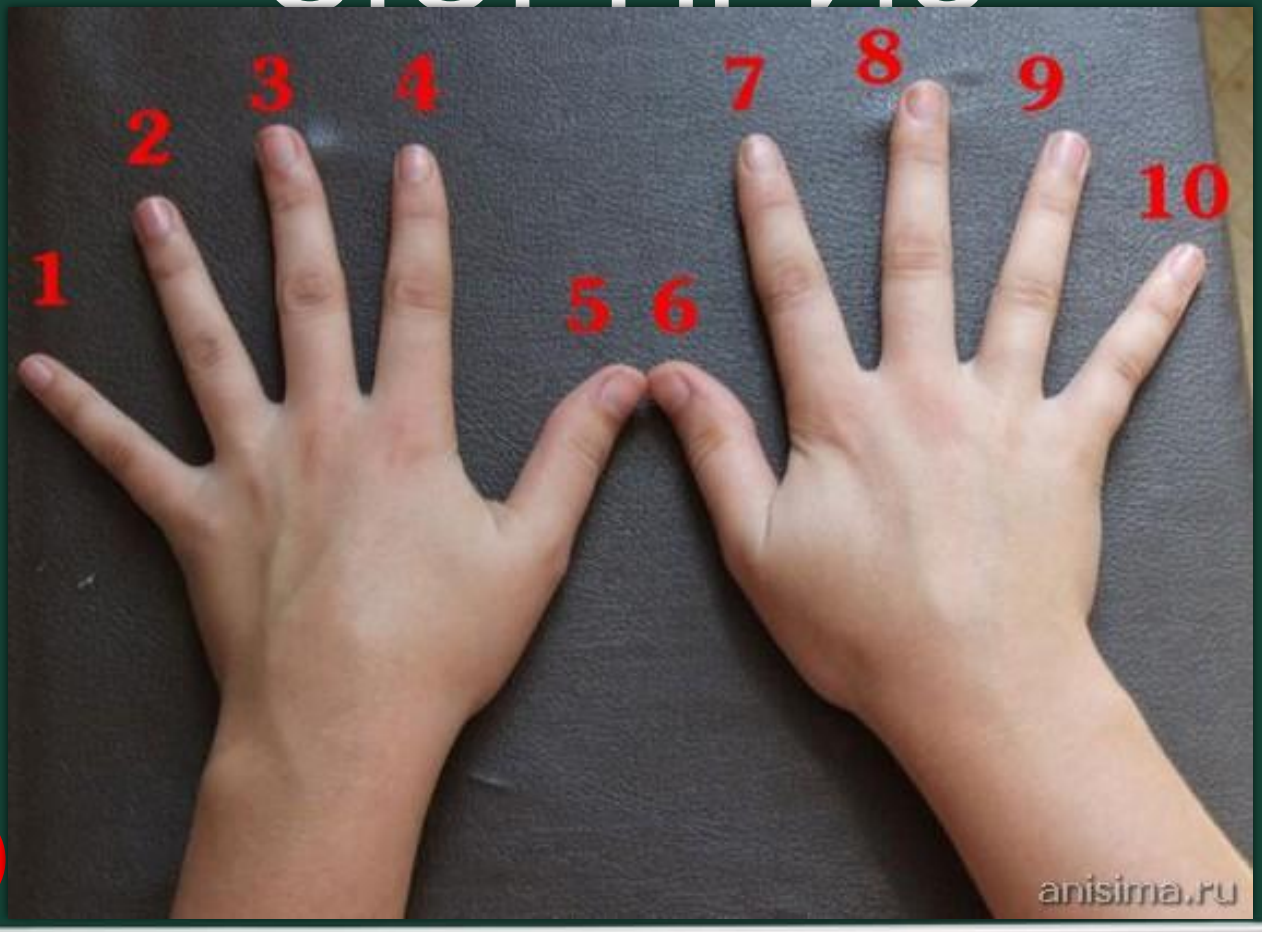

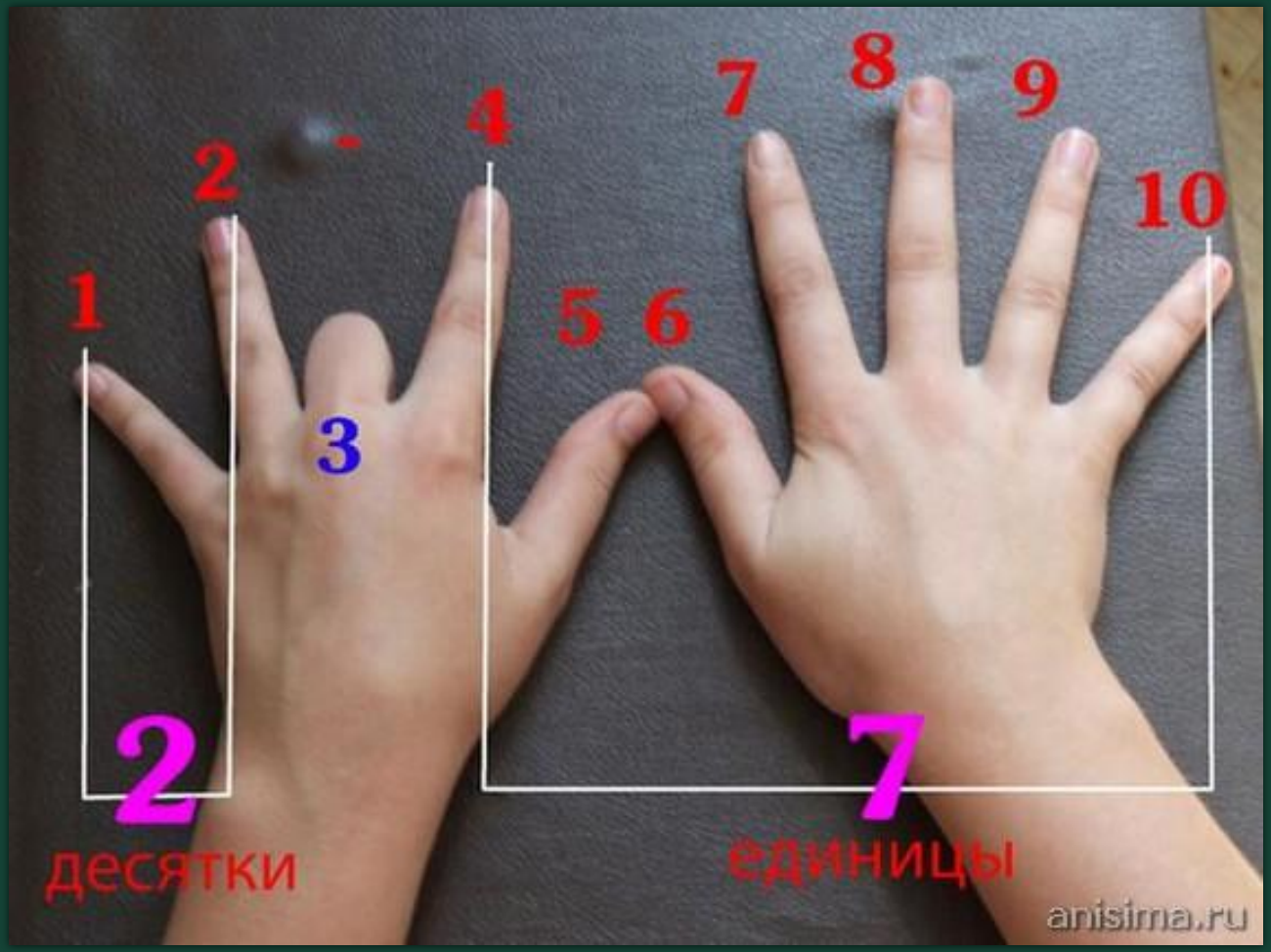

9 x 3

ФИЗМИНУТКА

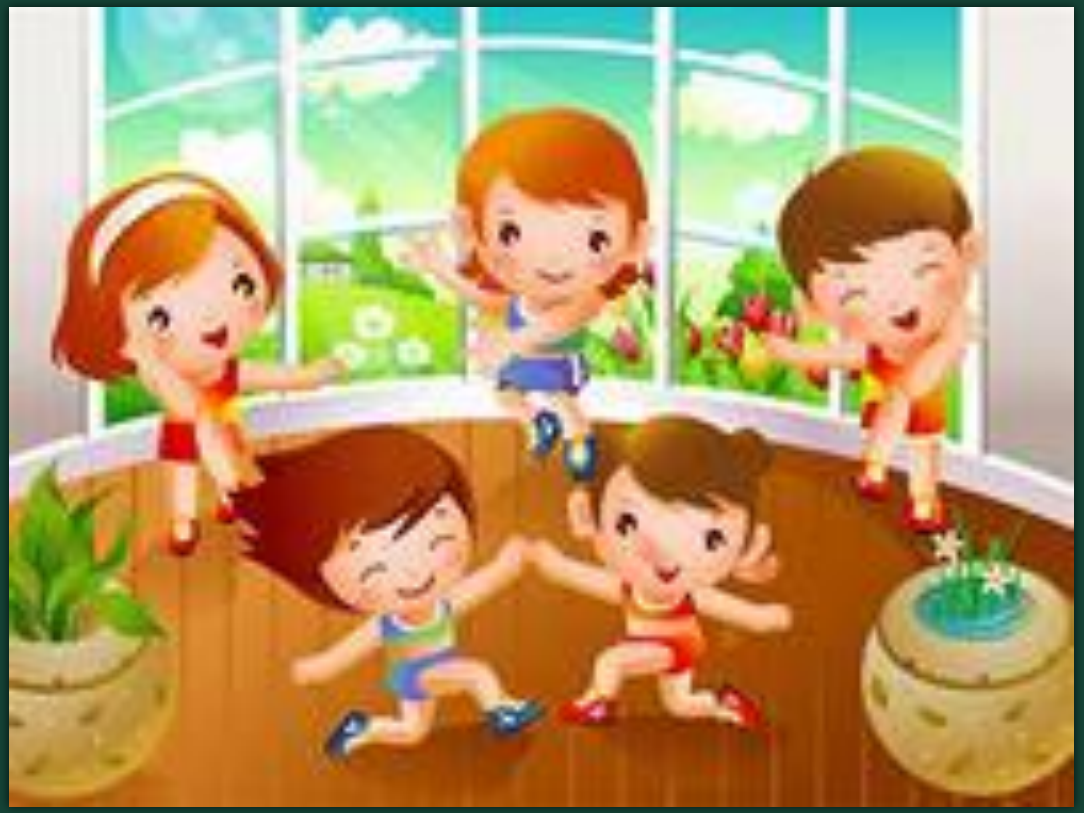

4 этап.
ЗАКРЕПЛЯЕМ

С. 58 № 189

1 ряд – 1 столбик
2 ряд – 2 столбик

Оформи запись так:

9+9+9+9 = 36

9 x 4 = 36

Проверка:

1 ряд:

9+9+9+9+9 = 45

9 x 5=45

17+17+17+17+17 = 85

17 x 5 = 85

8+8+8+8+8 = 40

8 x 5 = 40

2 ряд:

18+18+18+18 = 72

18 x 4 = 72

16+16+16+16 = 64

16 x 4 = 64

24+24+24 = 72

24 x 3 = 72

ЗАДАЧА

Начертите ломаную линию состоящую из **4** звеньев. Длина каждого звена **9 см**. Вычислите длину ломаной линии.

5 этап.
ВСПОМИНАЕМ

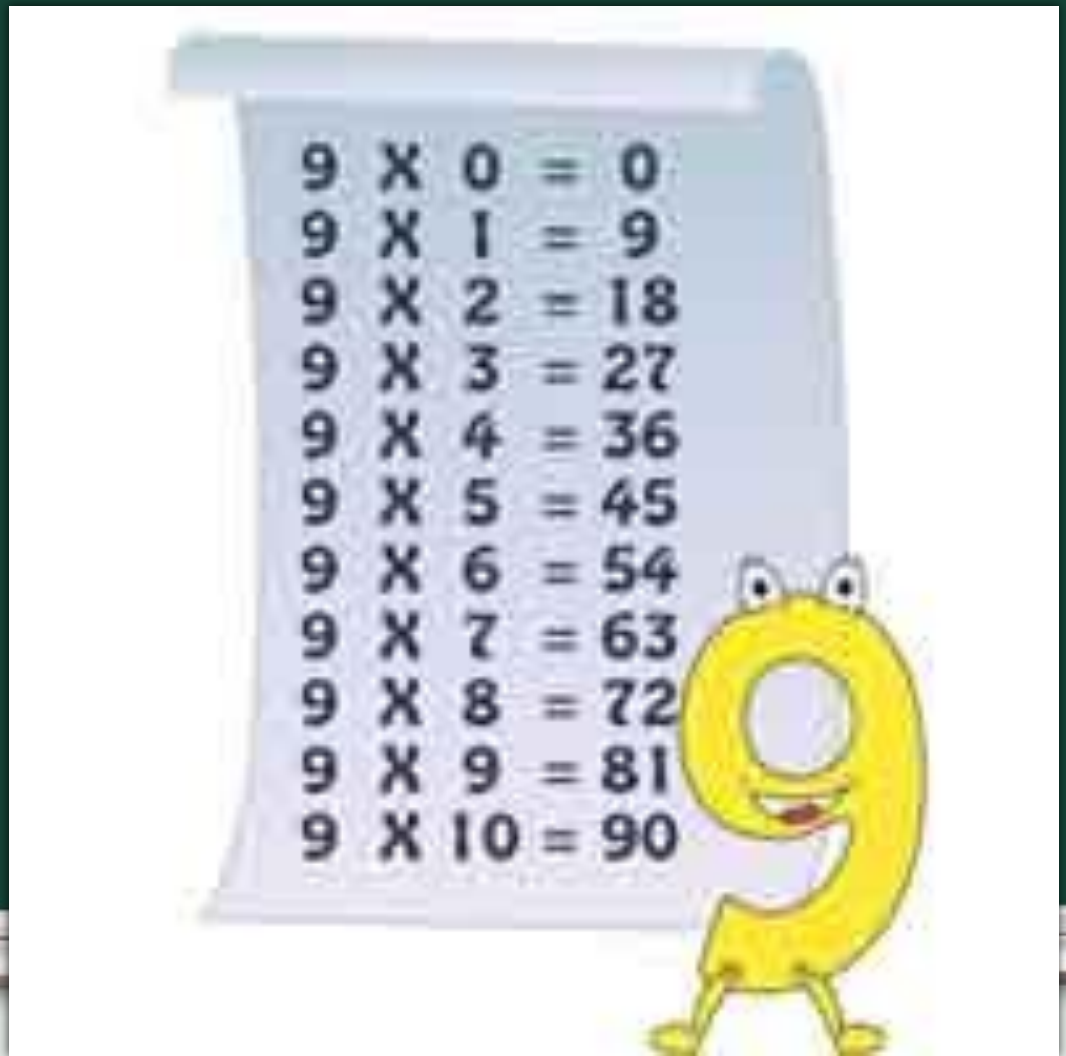

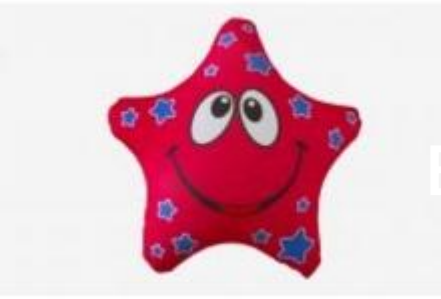

всё понял на уроке

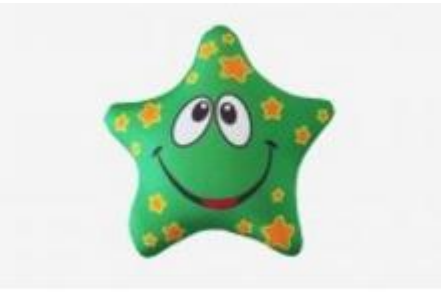

затрудняюсь, есть ещё вопросы

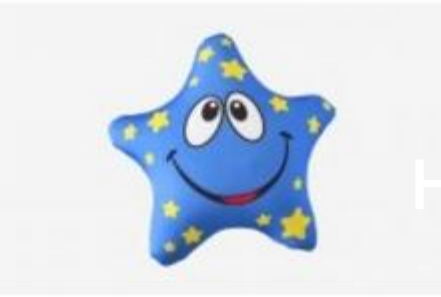

ничего не понял

Д / З

с. 58 № 191

МОЛОДЦЫ

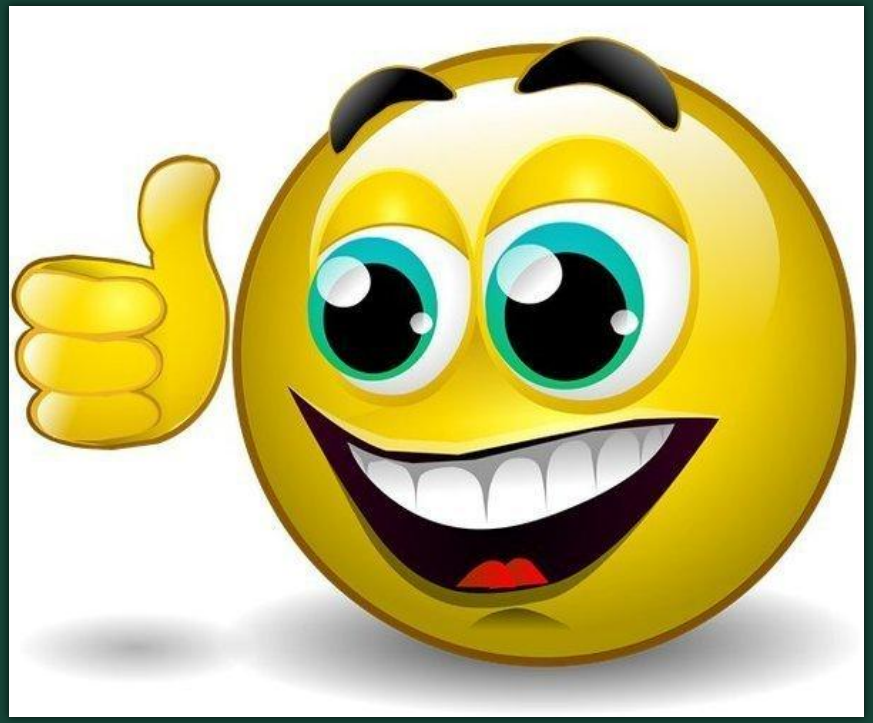