# Умножение натуральных чисел

5 класс

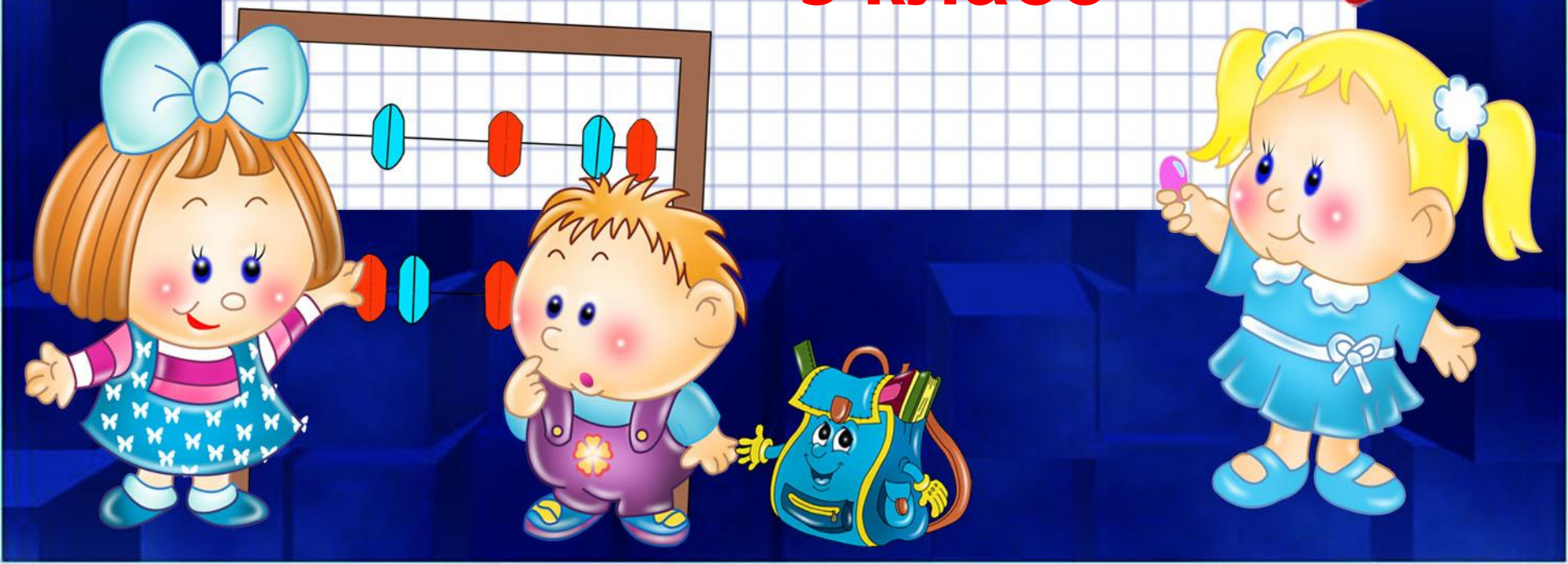

6

18

9

4

8

24

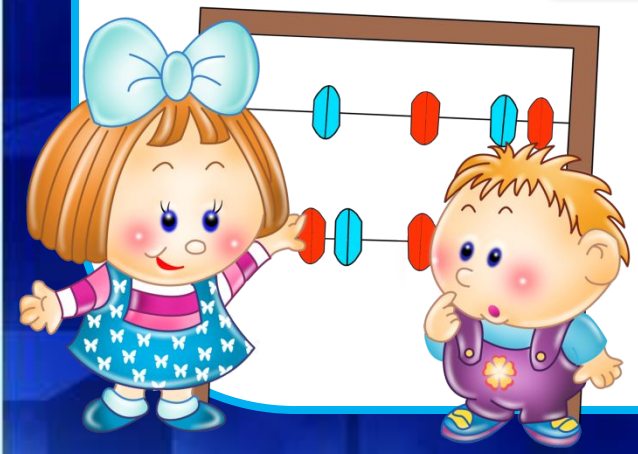

27

20

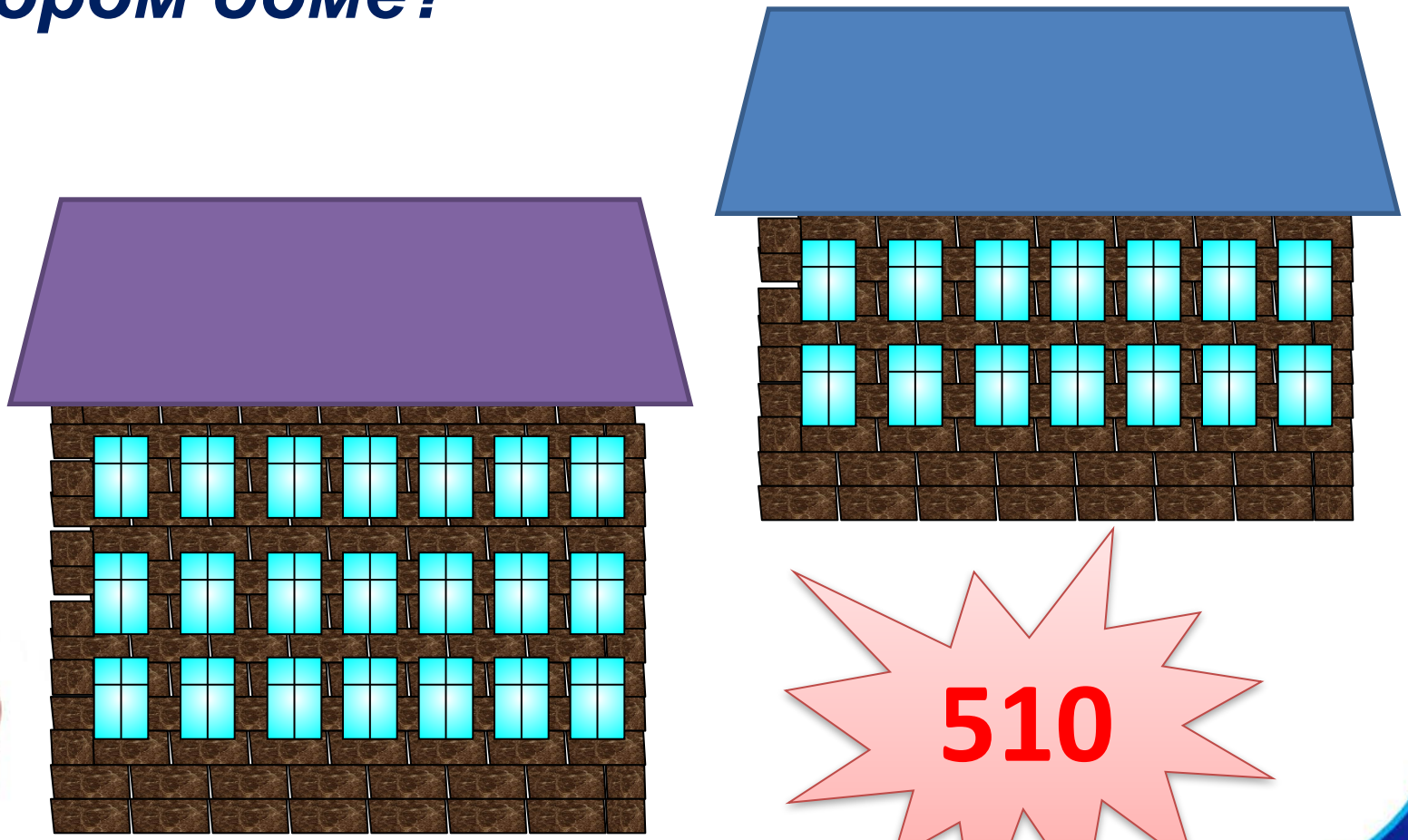

**В одном доме 170 квартир, в другом в 3 раза больше. Сколько квартир во втором доме?**

510

**Кате 6 лет, она в 2 раза младше своего брата. Сколько лет брату?**

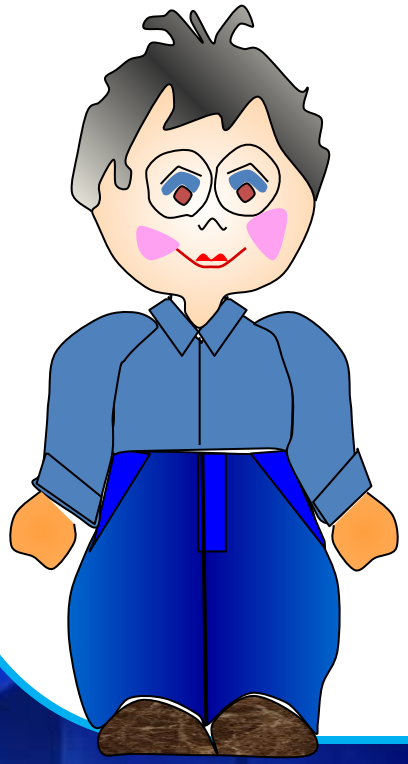

**12**

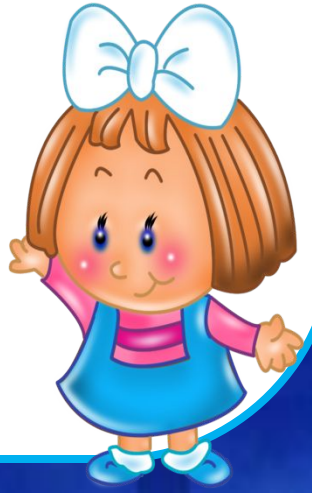

**В магазин привезли 14 ящиков с яблоками по 8 кг в каждом ящике. Сколько яблок привезли в магазин?**

**112**

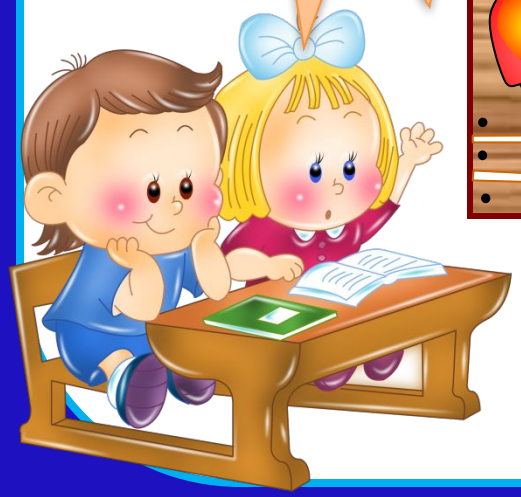

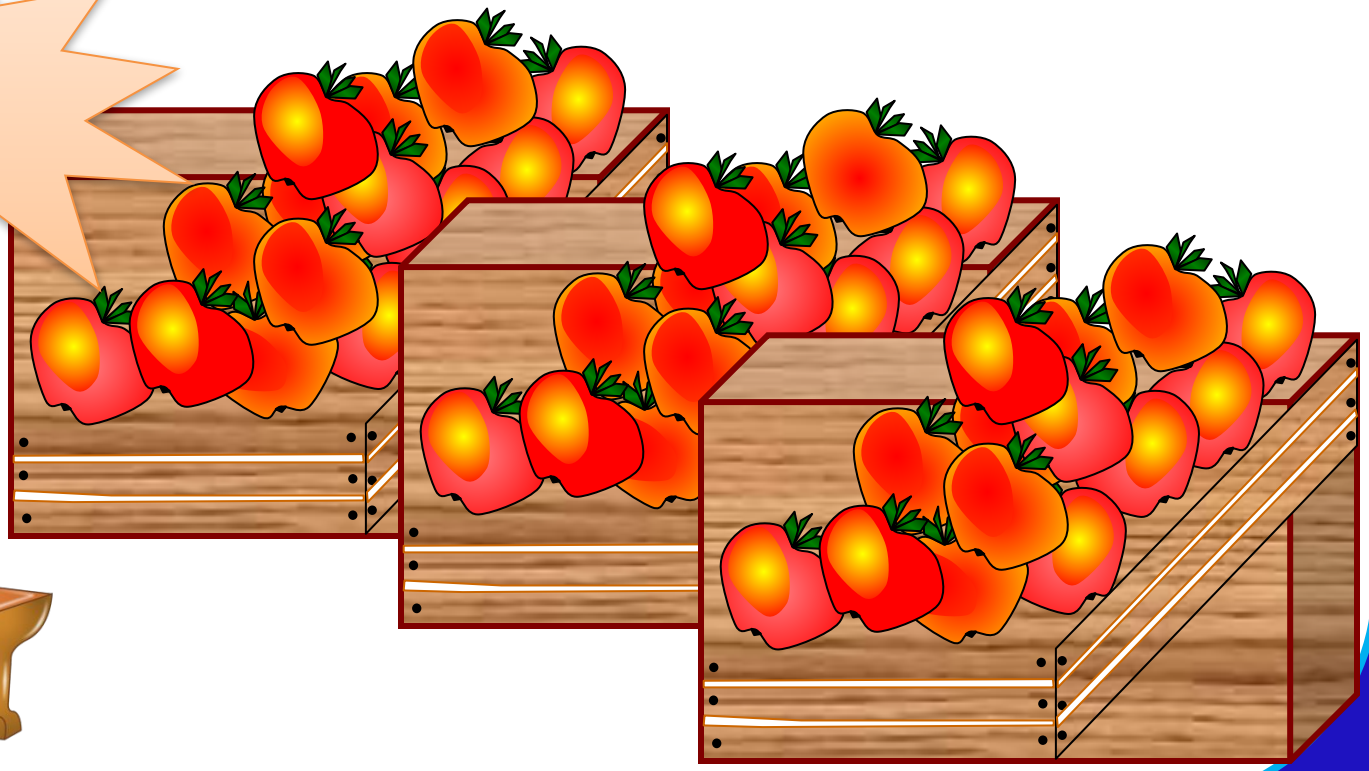

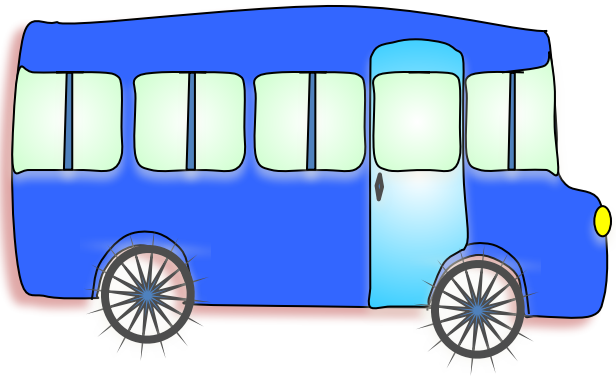

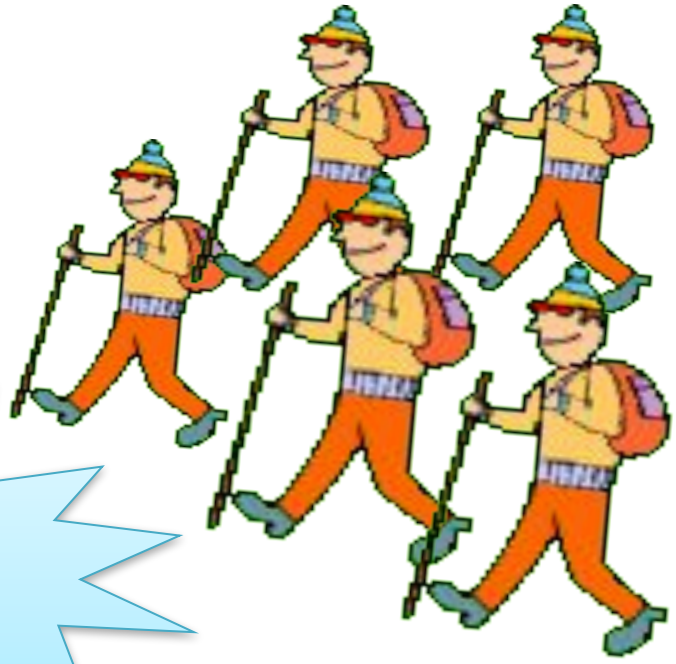

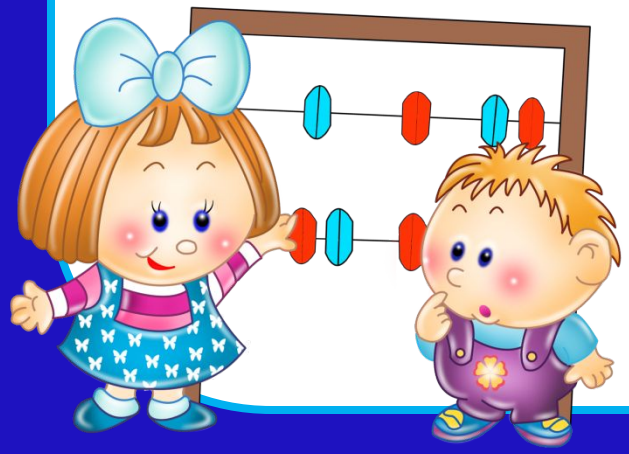

**Туристы прошли 27 км, что на 9 км меньше, чем проехали на автобусе. Сколько километров туристы проехали на автобусе?**

**36**

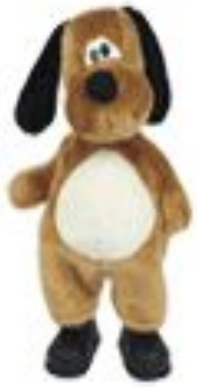

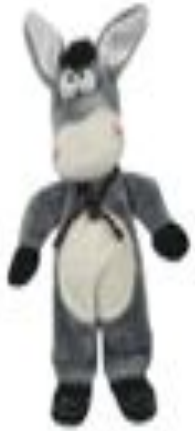

- Быстро встали, улыбнулись,

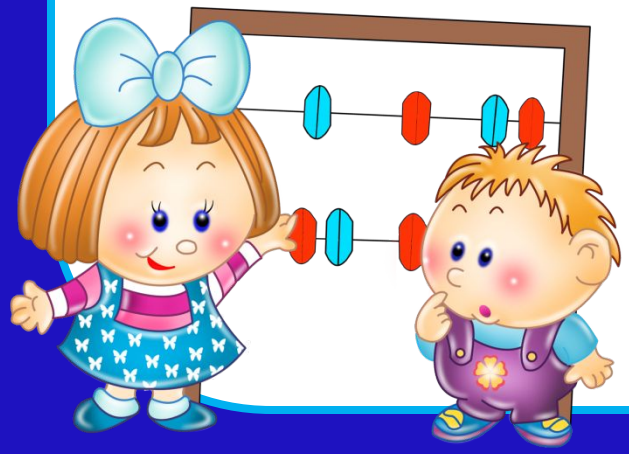

- Выше- выше подтянули
- Ну-ка плечи распрямите

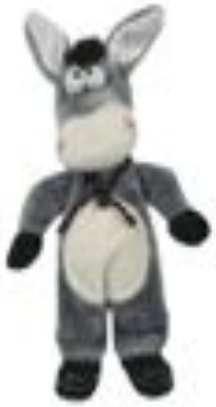

- Поднимите, опустите.

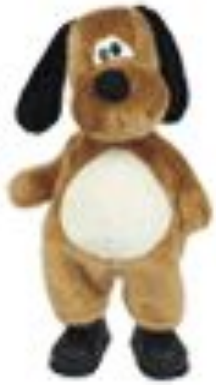

- Вправо, влево повернитесь,
- А теперь, друзья, садитесь.