14 + 14 + 14 = □□

□□ x □ = □□

5 + 13 + 18 = □□

□□ x □ = □□

6 + 6 + 6 + 6 = □□

□ x □ = □□

28 + 28 = □□

□□ x □ = □□

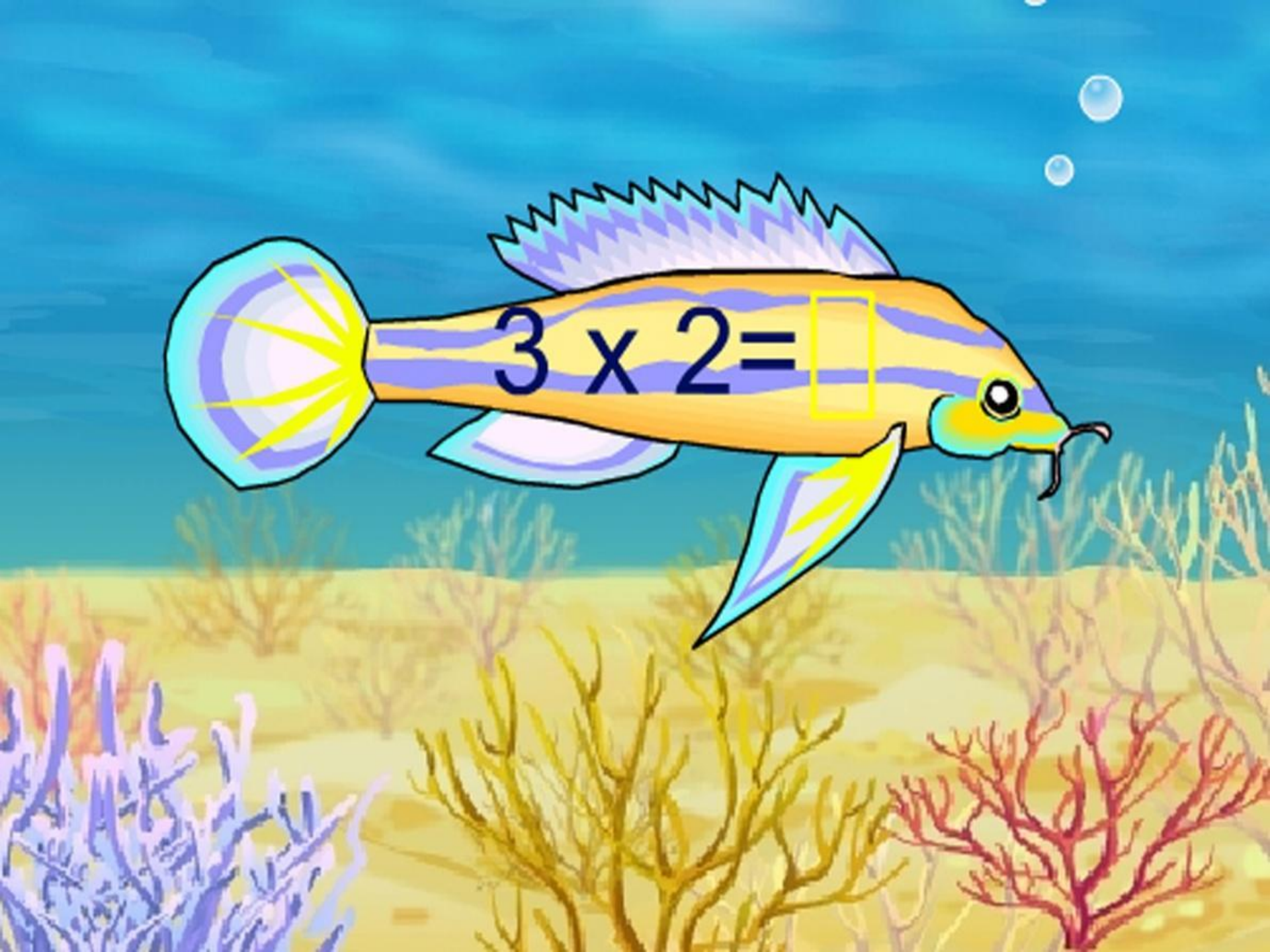
3 x 2=

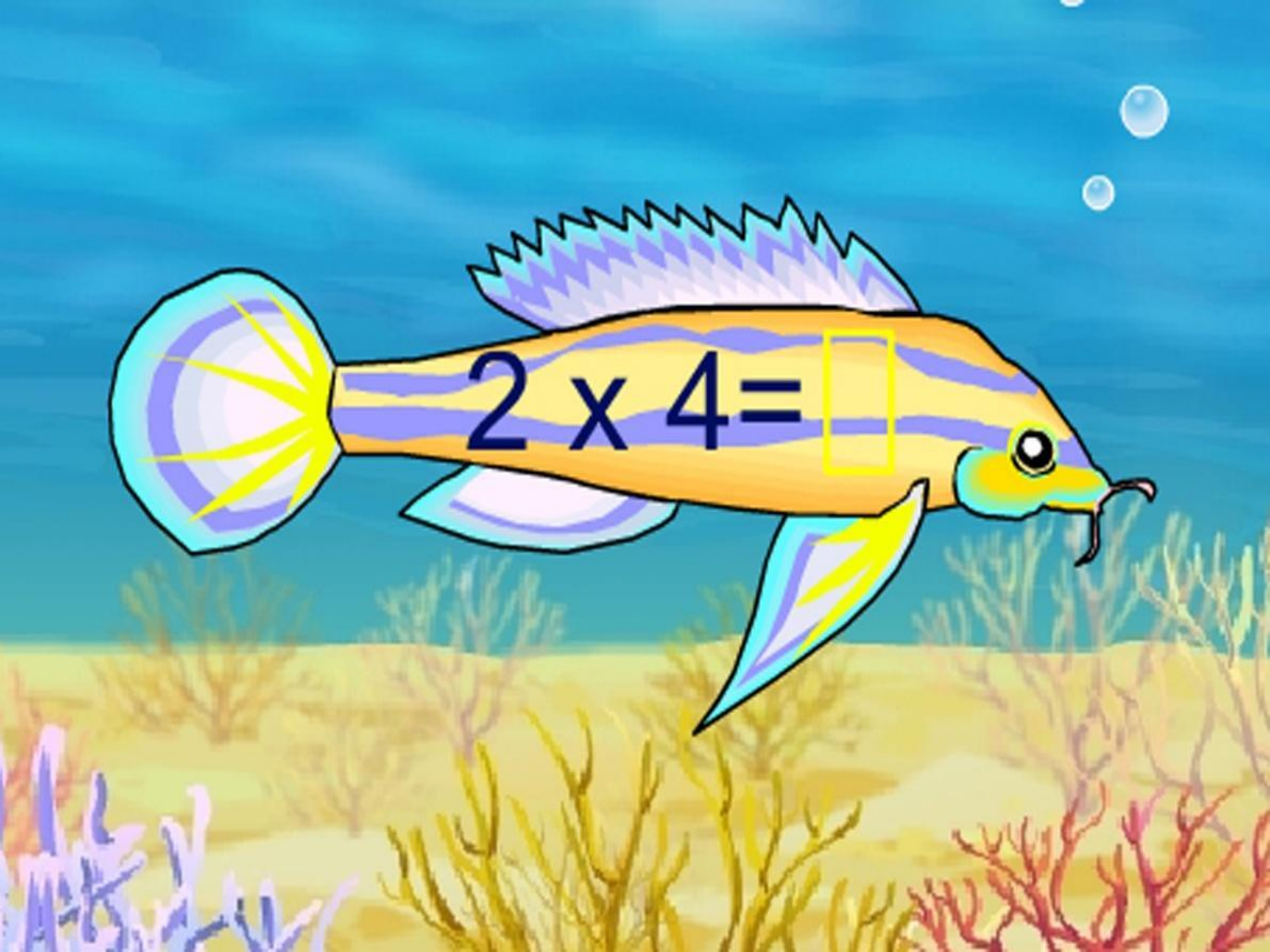
2 x 4=

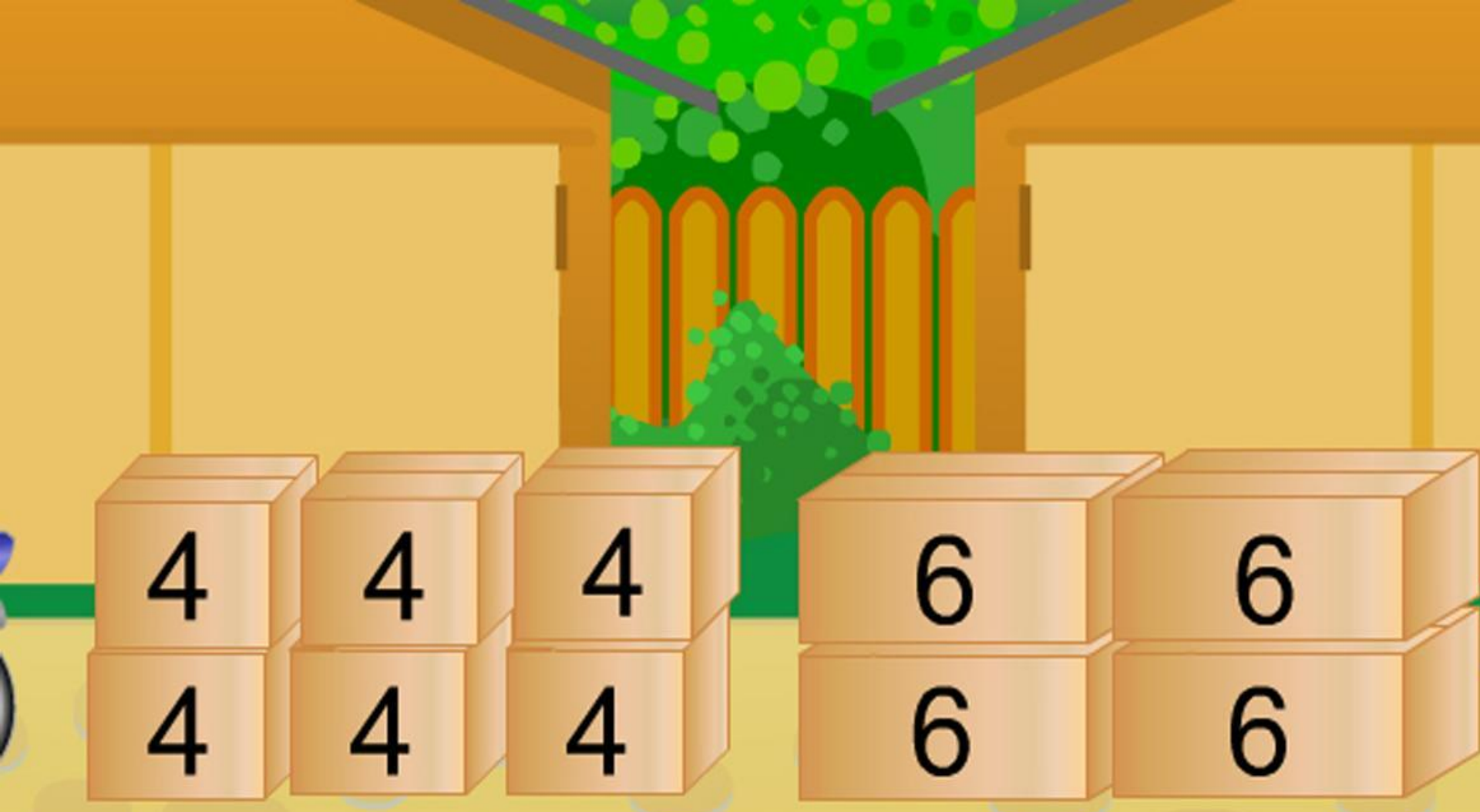

□ x □ = 24 □ x □ = □□

ТЕМА УРОКА: УМНОЖЕНИЕ С 0 И 1

ЦЕЛЬ :

Научиться умножать числа с 0 и 1.

Повторить признаки умножения.

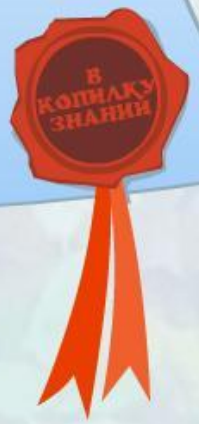

Запомни, при умножении любого числа на единицу, получается то число, которое умножали.

$$a \cdot 1 = a$$

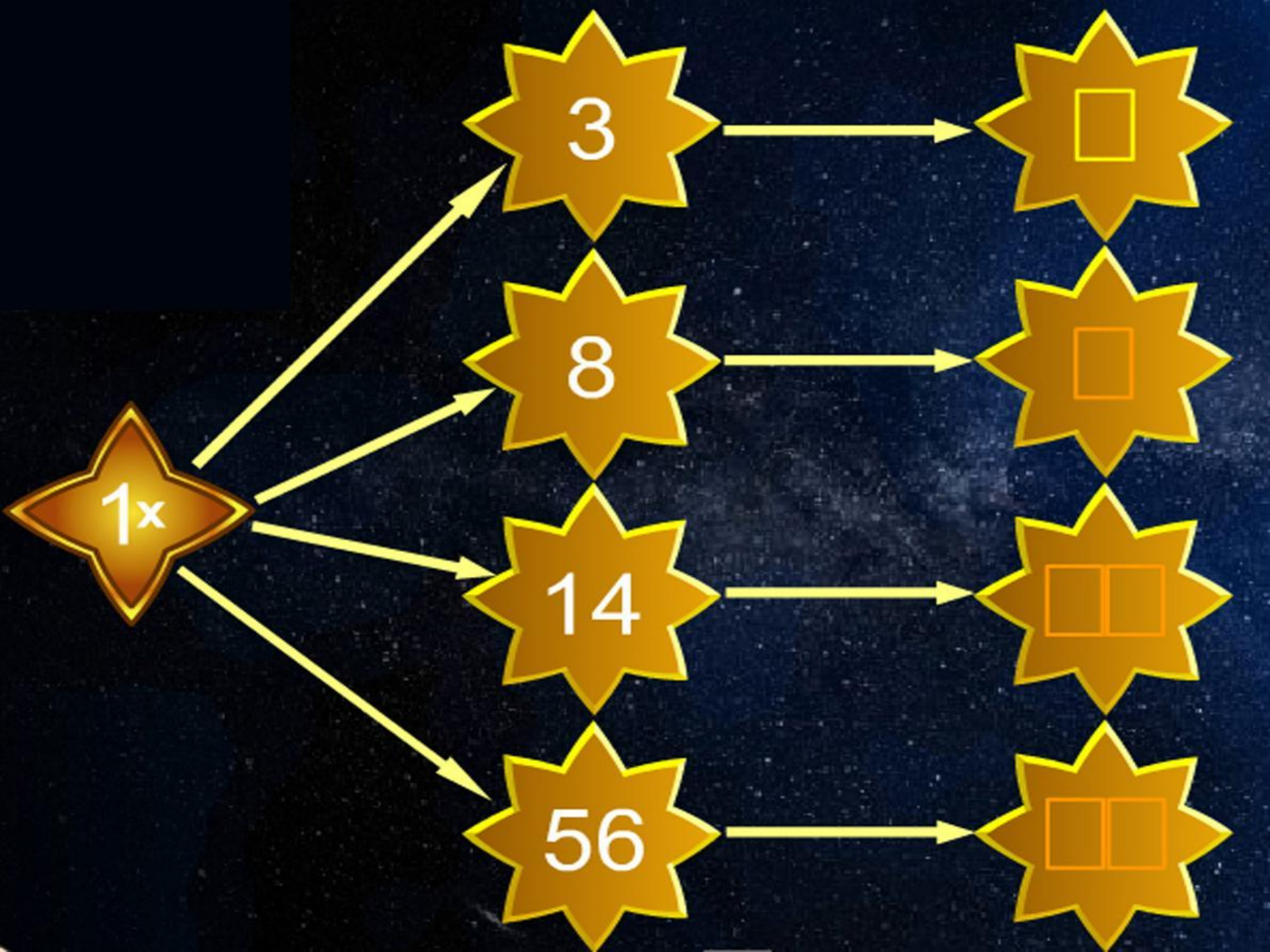

При умножении любого числа на нуль получается нуль.

$$a \cdot 0 = 0$$

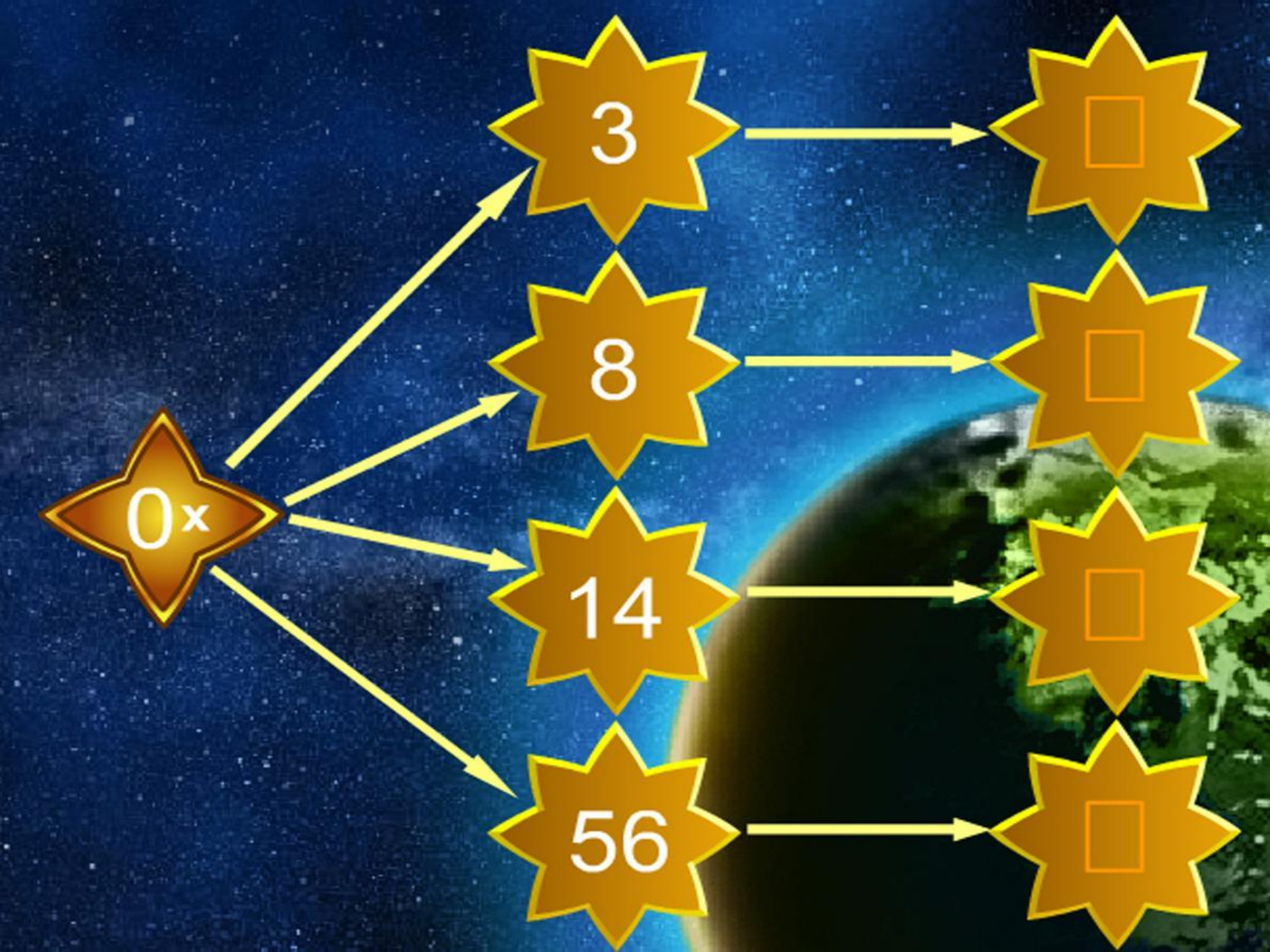

1x
3
8
14
56

0x
3
8
14
56

$1 \times 5 = \square$

$5 \times 1 = \square$

$1 \times 47 = \square\square$

$47 \times 1 = \square\square$

$0 \times 56 = \square$

$56 \times 0 = \square$

$0 \times 7 = \square$

$7 \times 0 = \square$

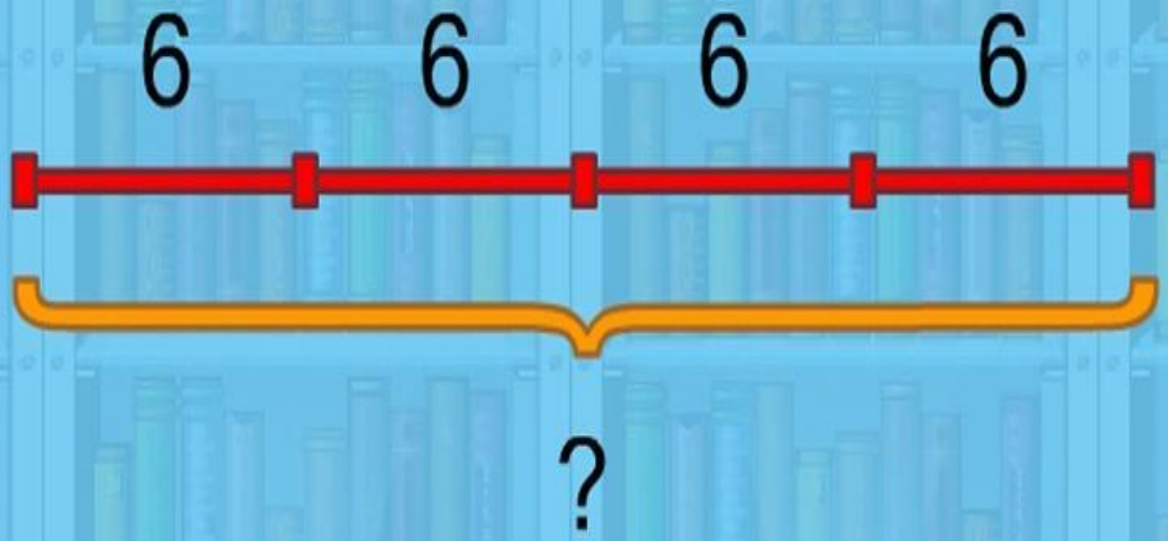

В библиотеку привезли 4 коробки с книгами, в каждой по 6 книг. Сколько всего привезли книг?

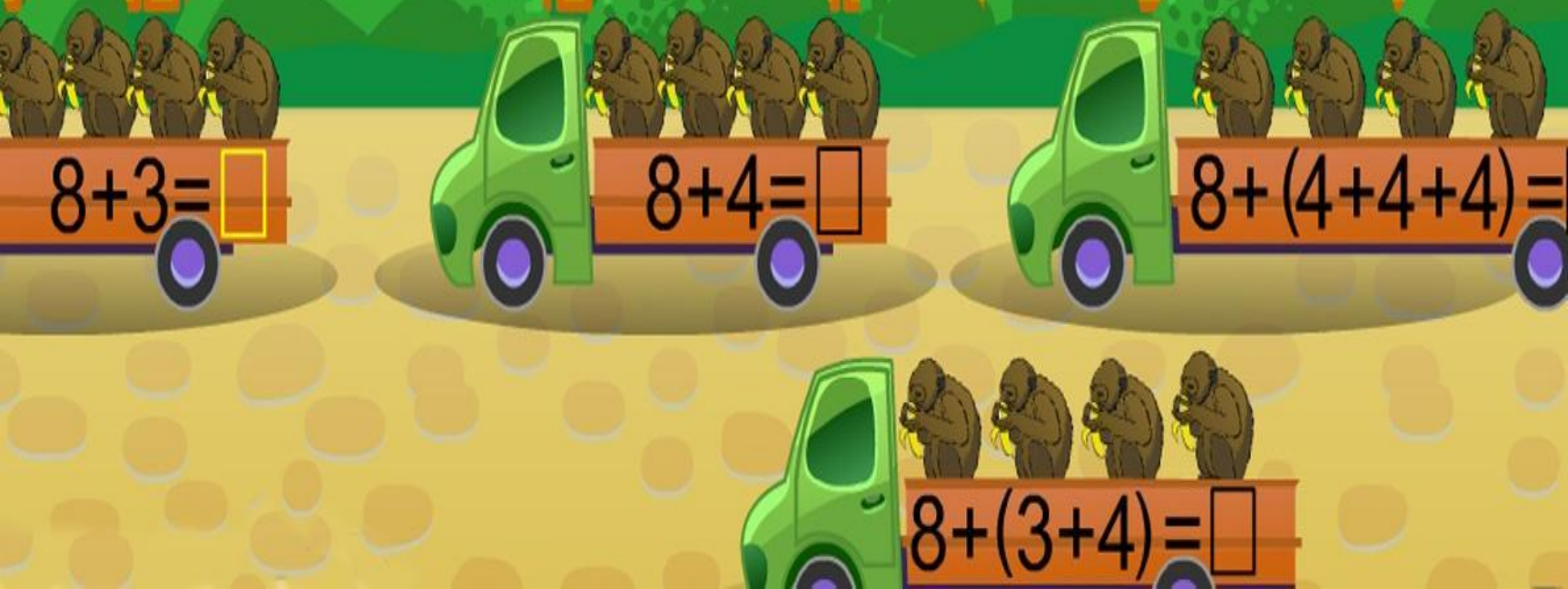

В зоопарке было 8 обезьян.
Затем 3 грузовика привезли ещё
по 4 обезьяны каждый.
Сколько обезьян стало в зоопарке?

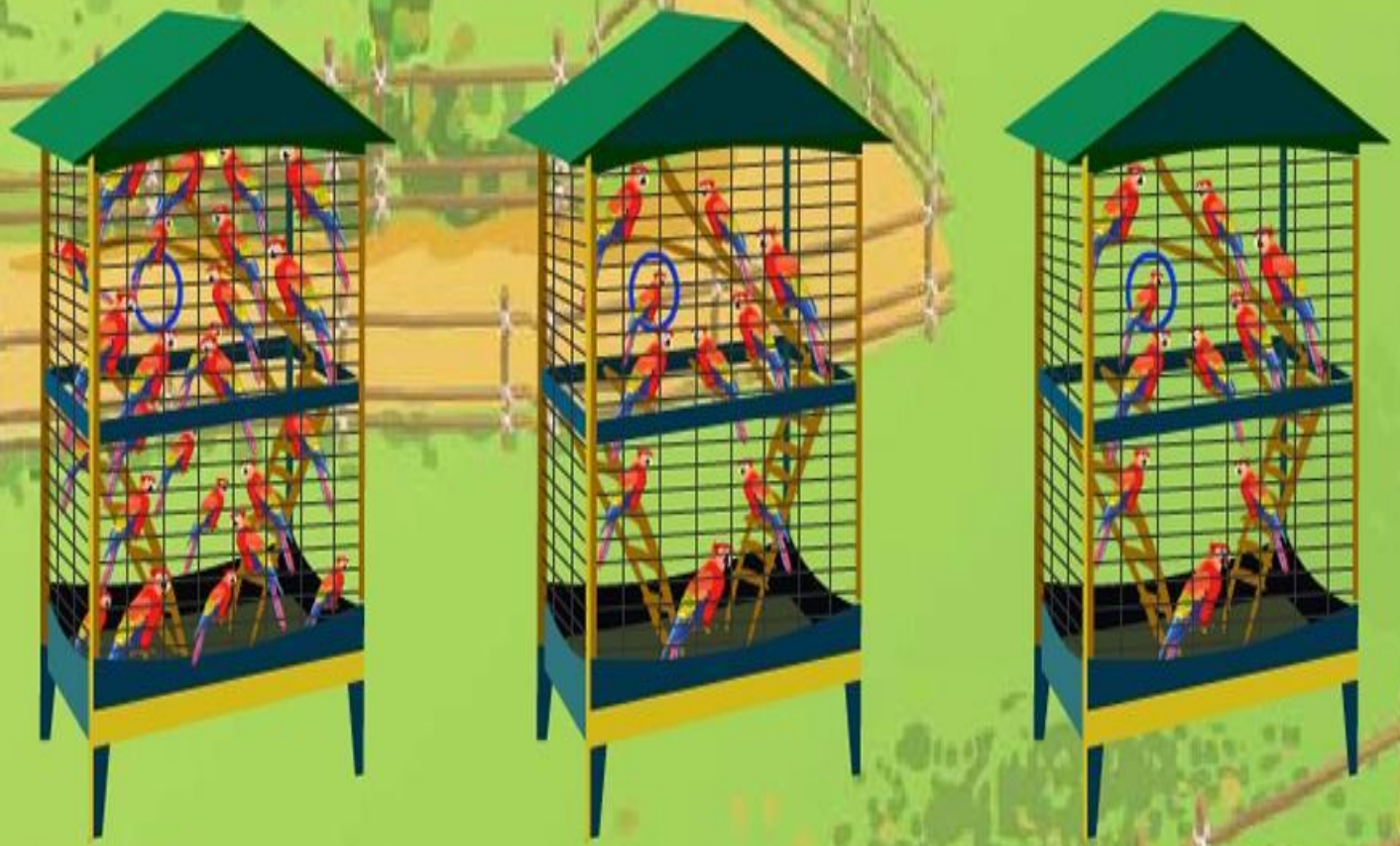

В зоопарке было 35 птиц. Туда привезли ещё 2 клетки по 10 птиц в каждой. Сколько птиц стало в зоопарке?

35+2= □

35+10 = □

35+(10+10)= □□

Разгадайте ребусы:

- 1ОЧКА, 1БОР, Ш1А, Ф1А,
- Р~~Н~~ 0, КА0ЧКА