Уравнение и его корни

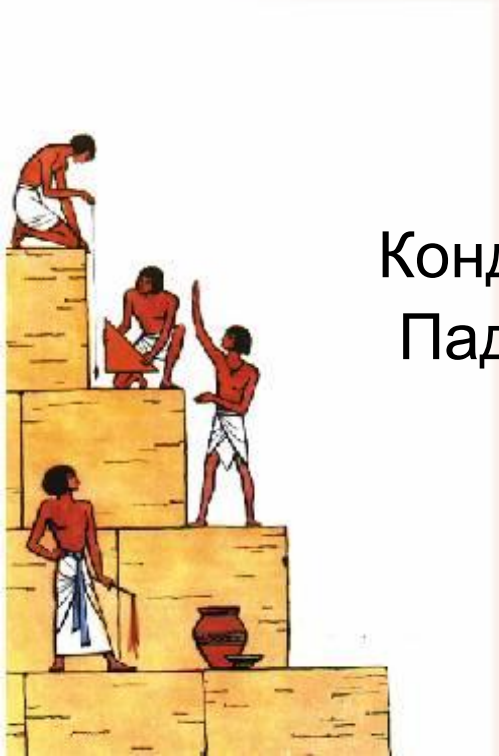

Работу выполнила
Кондратьева Н. В.-учитель математики
Паданской СОШ Республики Карелия

План урока:

- 1. Устная работа
- 2. Закрепление понятия «уравнение»
- 3. Закрепление понятия «корни уравнения»
- 4. Практикум по решению уравнений
- 5. Самостоятельная работа
- 6. Решение творческих заданий
- 7. Подведение итогов урока.

Устная работа

- **1. Вычислите значения выражений:**

  3x +0,5 при x=0,5

  ответ: 2

  -0,3y+0,9y при y=0,1

  ответ: 0,06

  -5m – 2,5n при m=0,1 и n=0,4

  ответ: -1,5

Устная работа

- **2.**

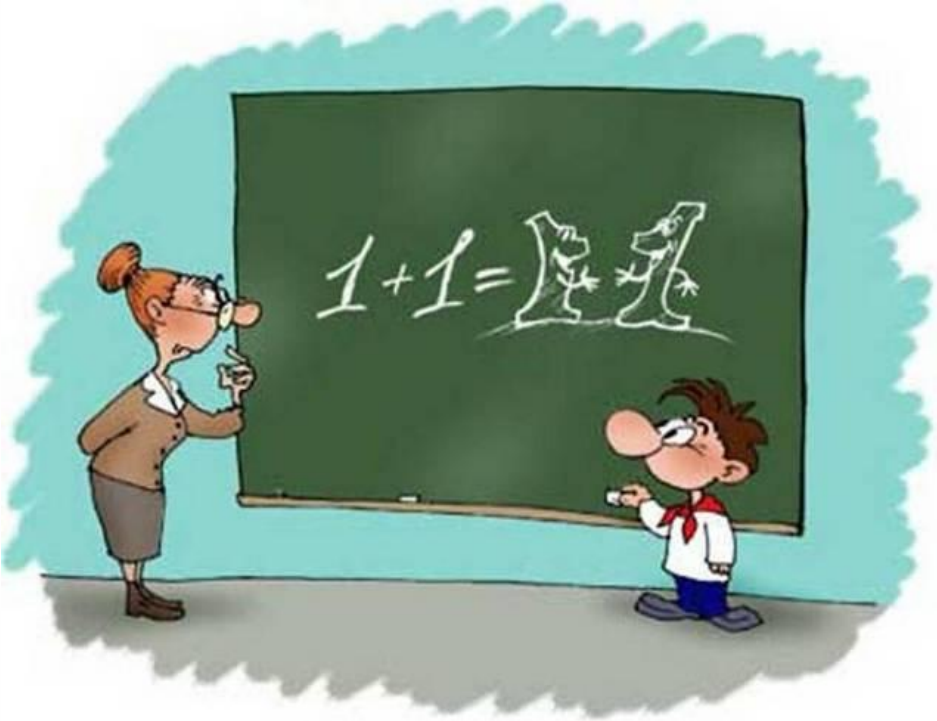

Прочитайте неравенства:

$2,4 \le x < 10,6$

$0,6 < y \le 12,3$

$7,6 \le m \le 20,9$

3. Вычислите наиболее рациональным способом:

1. $2{,}5 \cdot 3{,}9 + 2{,}5 \cdot 6{,}1 =$

$\boldsymbol{2{,}5} \cdot (3{,}9 + 6{,}1) =$

25

2. $4{,}9 \cdot 18{,}9 - 13{,}9 \cdot 4{,}9 =$

$\boldsymbol{4{,}9} \cdot (18{,}9 - 13{,}9) =$

$24{,}5$

3. $1{,}25 \cdot 9{,}1 \cdot 2 - 2{,}5 \cdot 4{,}1 =$

$1{,}25 \cdot 2 \cdot 9{,}1 - 2{,}5 \cdot 4{,}1 =$

$2{,}5 \cdot 9{,}1 - 2{,}5 \cdot 4{,}1 =$

$\boldsymbol{2{,}5} \cdot (9{,}1 - 4{,}1) =$

$12{,}5$

Устная работа

- **4. Решите уравнения:**

1. x + 3,4 = 7,8

   x=7,8-3,4

   x=4,4

2. p – 0,12 = 1,23

   p = 1,23+ 0,12

   p= 1,35

3. 16,3 – a = 2,9

   a = 16,3- 2,9

   a = 13,4

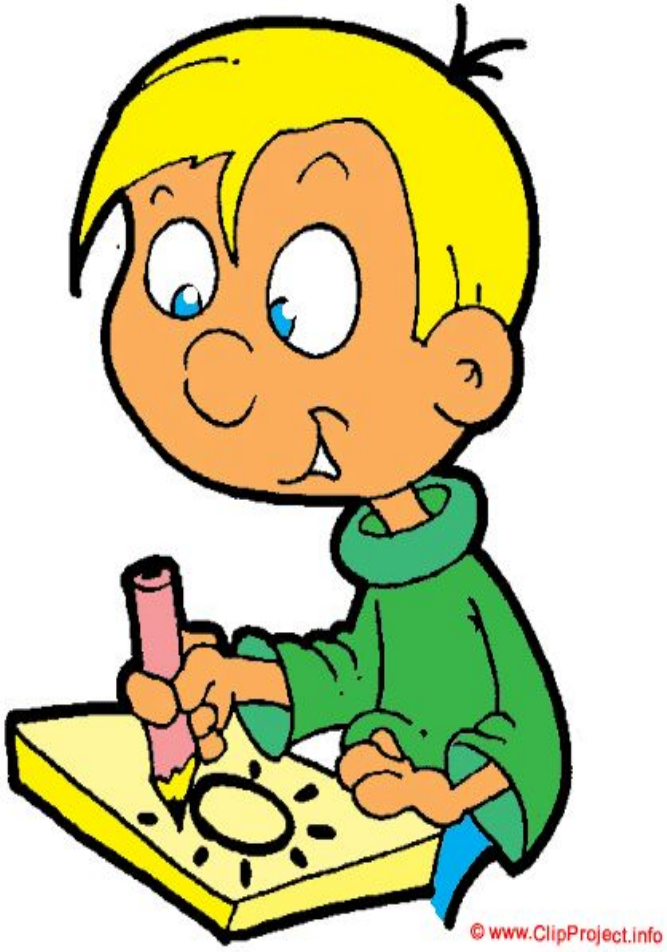

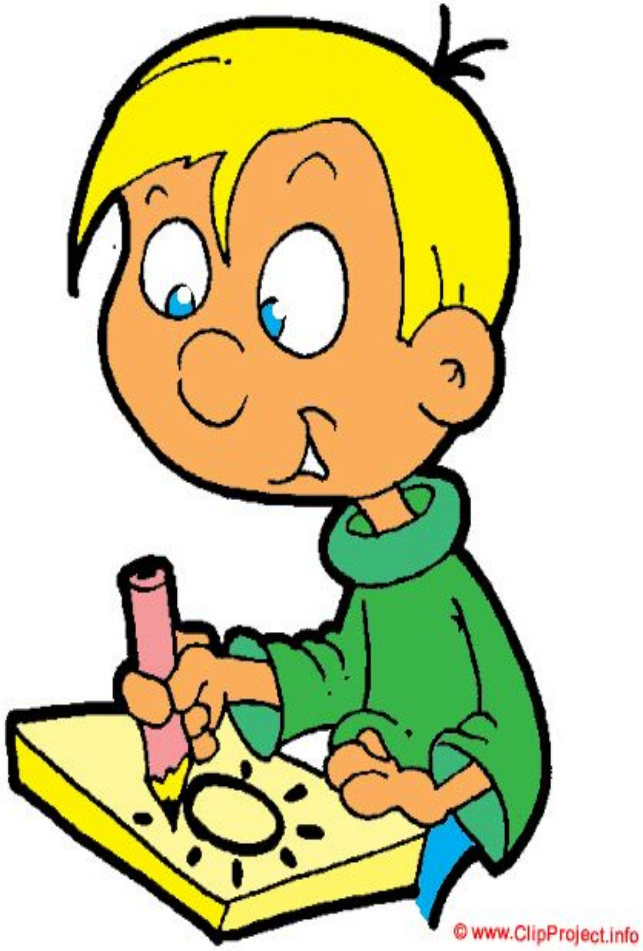

4. $18{,}5x = 185$

$x = 185 : 18{,}5$

$x = 10$

5. $12{,}5 : c = 5$

$c = 12{,}5 : 5$

$c = 2{,}5$

6. $n : 0{,}2 = 20$

$n = 0{,}2 \cdot 20$

$n = 4$

Закрепление понятия «уравнение»

Укажите номера выражений ,которые 1) являются уравнениями, 2)являются линейными уравнениями

1. $2x + 4 = 16$
2. $5x < 20$
3. $x^2 - 1 = 3$
4. $y+1= 0$
5. $3,4 -5y$
6. $5x – 3 = 0$
7. $3x^2 - 10x=5$

ОТВЕТ : 1) 1,3,4,6,7 2) 1,4,6

Повторим определения!

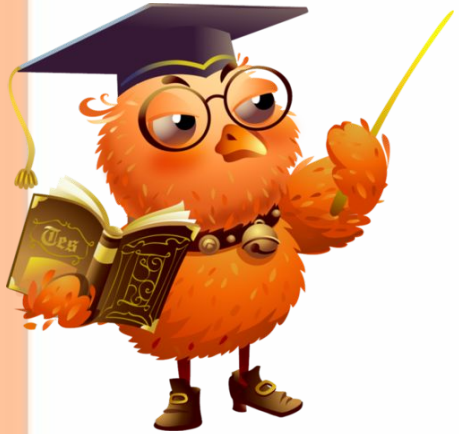

Уравнением называется равенство, содержащее переменную!

Линейным уравнением называется уравнение вида $a \cdot x = b$, где x – переменная, a и b – некоторые числа

Закрепление понятия «корни уравнения»

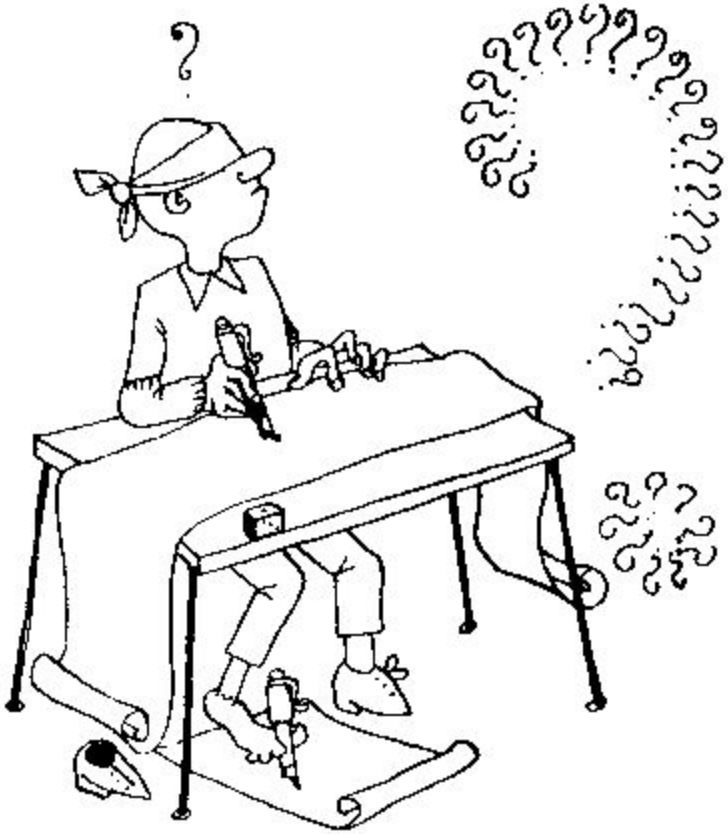

- **Назовите корни данных уравнений**:

1. $x^2 = 1,44$
2. $5y = 125$
3. $-4p = 16$
4. $5 = 2,5x$
5. $-1 + 13y = 12$

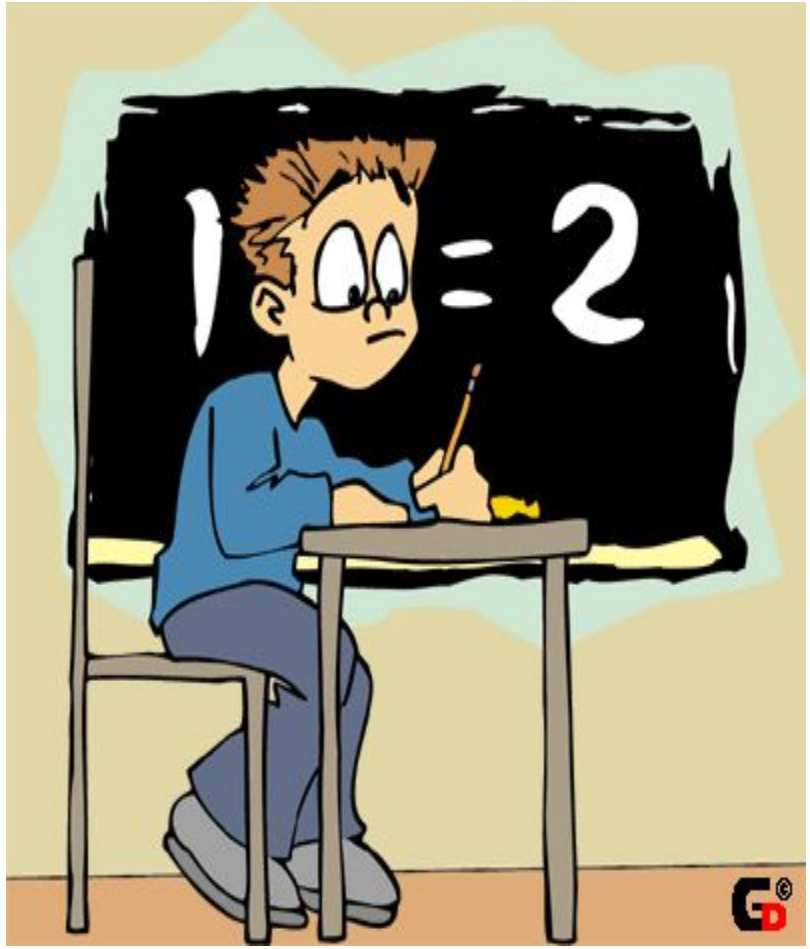

Проверьте, является ли число 3 корнем следующих уравнений:

1. $-5 + 3x=-4$

нет

2. $45x – 15 =90$

нет

3. $9 - p^2=0$

да

ПОВТОРИМ ОПРЕДЕЛЕНИЕ

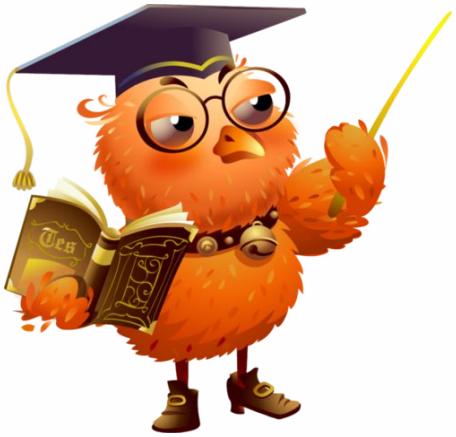

- **Корнем уравнения называется значение переменной, при котором уравнение обращается в верное равенство.**

Вспомним свойства, которые будем использовать при решении уравнений :

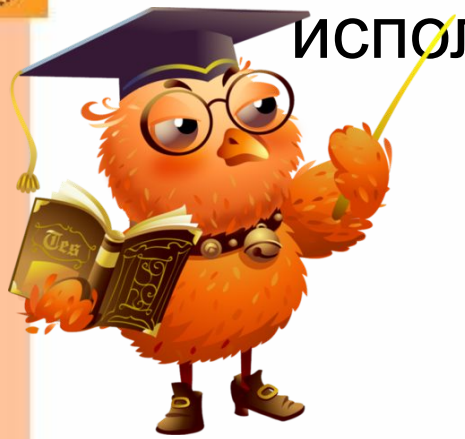

- **Если в уравнении перенести слагаемое из одной части в другую, изменив его знак, то получится уравнение, равносильное данному**
- **Если обе части уравнения умножить или разделить на одно и то же отличное от нуля число, то получится уравнение, равносильно данному.**

Практикум по решению уравнений

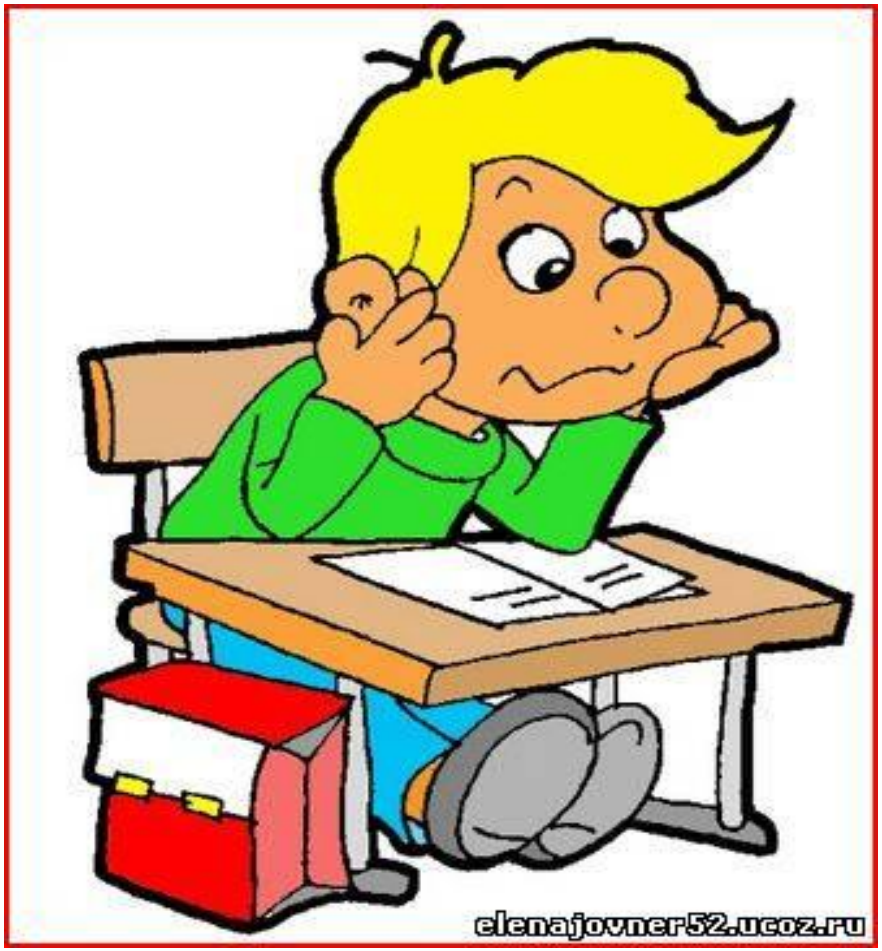

- №138,139(б, г, ж, з, л, м),141(в, г),149(а ,г)

Самостоятельная работа (со взаимопроверкой)

РЕШИТЕ УРАВНЕНИЯ:

1 вариант

1. $56 - 7x = 0$
2. $3{,}6n + 7{,}2 = 0$
3. $6x - 3 = 4x + 1$
4. $y - 1 + (2y - 1) = 7$
5. $2(4x + 2) = 3(2x + 1) + 4x$

2 вариант

1. $24y + 240 = 0$
2. $84 - 21x = 0$
3. $7x - 5 = 3x + 7$
4. $2m + 5 - (6 - 2m) = 3$
5. $3(3y + 4) = 2(4y + 5) + 3y$

ОТВЕТЫ

- **1 вариант**

1. x = 8
2. n = -2
3. x = 2
4. y = 3
5. x = 0,5

- **2 вариант**

1. y = - 10
2. x = 4
3. x = 3
4. m = 1
5. y = 1

Критерии оценивания

- *3 задания – оценка «3»*
- *4 задания – оценка «4»*
- *5 задаций – оценка «5»*

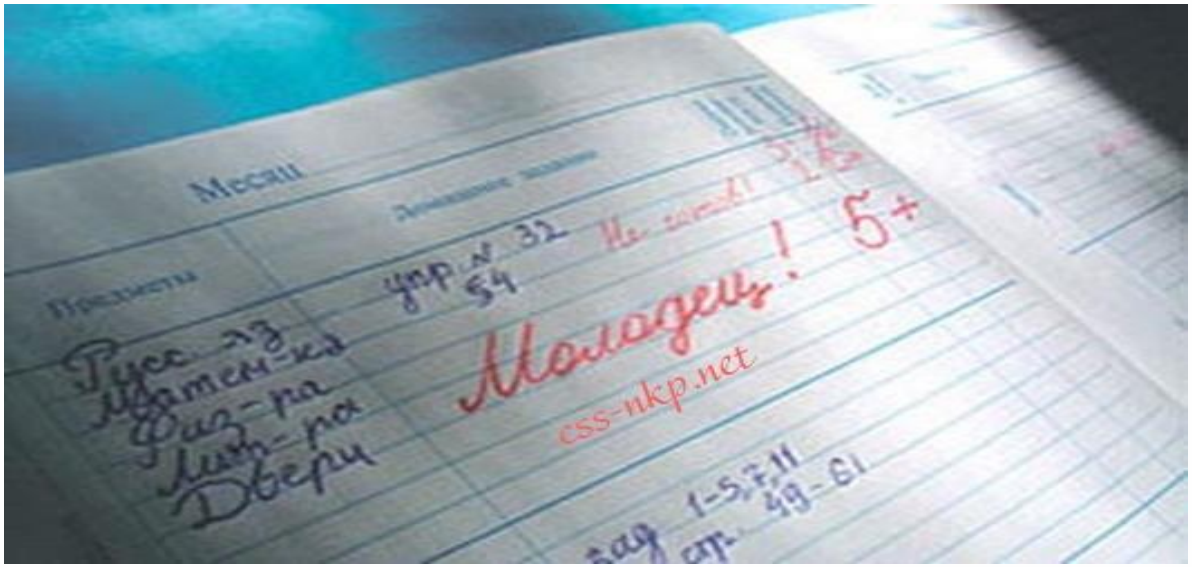

Решение творческих заданий

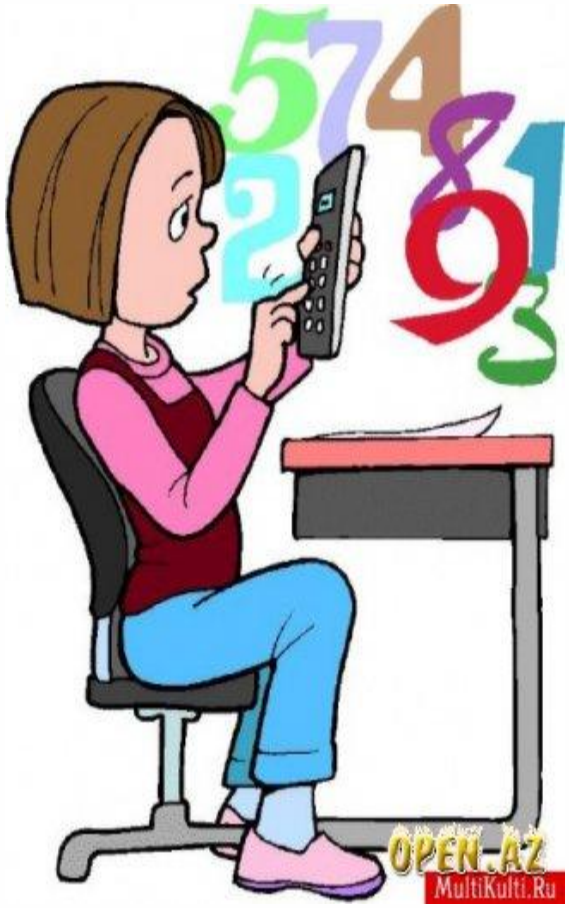

- **Раскройте скобки в выражениях и упростите выражение:**

1. $a - (a - (a + (a - 1)))$;
2. $c + 2(c - 3(c - 1))$.

Ответы 1) $2a - 1$ 2) $-3c + 6$

Подведение итогов урока.

- 1. Что называется уравнением?
- 2. Что называется корнем уравнения?
- 3. Что называется линейным уравнение?

<u>Задания для домашней работы:</u>

<u>№ 140, 143, 148(в,г),156(а)</u>

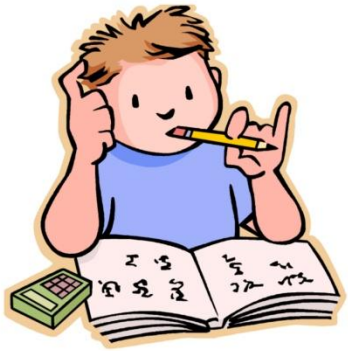