ПУТЕШЕСТВИЕ ПО ГОРОДУ МАТЕМАТИКЕ. ТАБЛИЦА СЛОЖЕНИЯ ОДНОЗНАЧНЫХ ЧИСЕЛ

2 класс. Урок 1.

Карта города Математики.

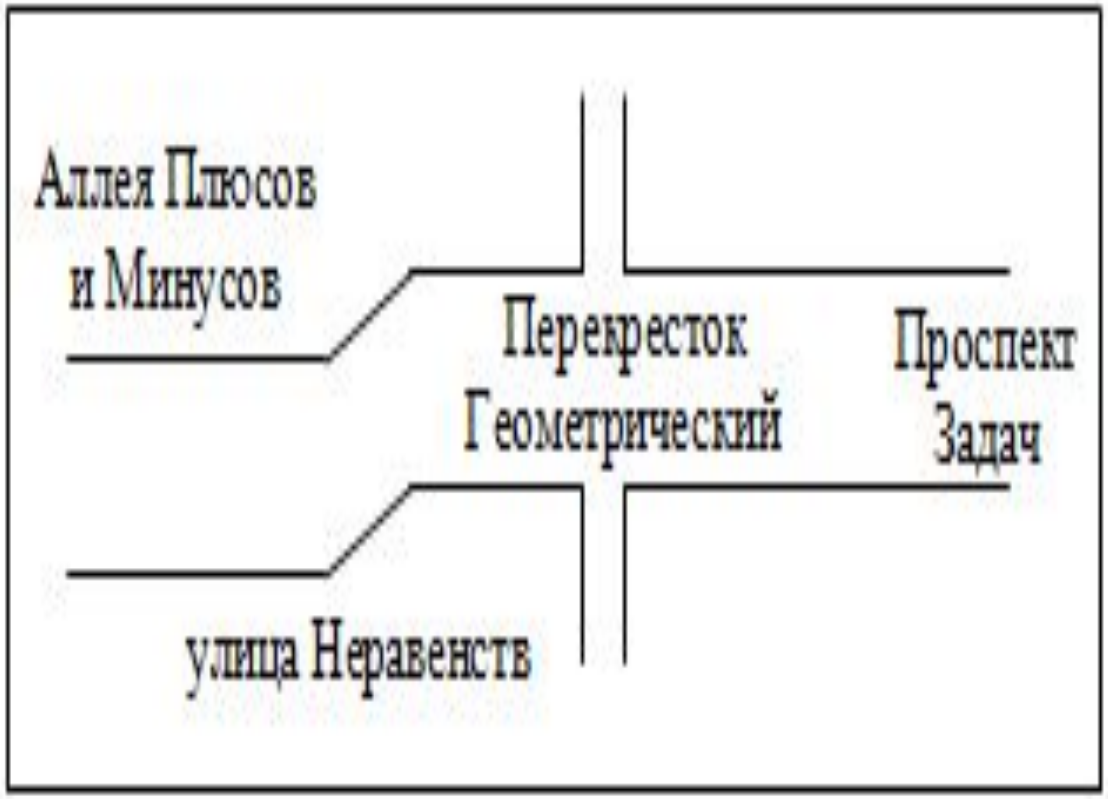

Определите закономерность и заполните пропуски.

крас-ный		желтый
крас-ный		
	синий	жел-тый

Расставь знаки действия

1 … 6 = 7

7 … 1 = 8

6 … 2 = 4

5 … 5 = 10

5 … 2 = 3

9 … 2 = 7

5 … 2 = 7

7 … 4 = 3

3 … 6 = 9

7 … 4 = 3

Больше, меньше или равно?

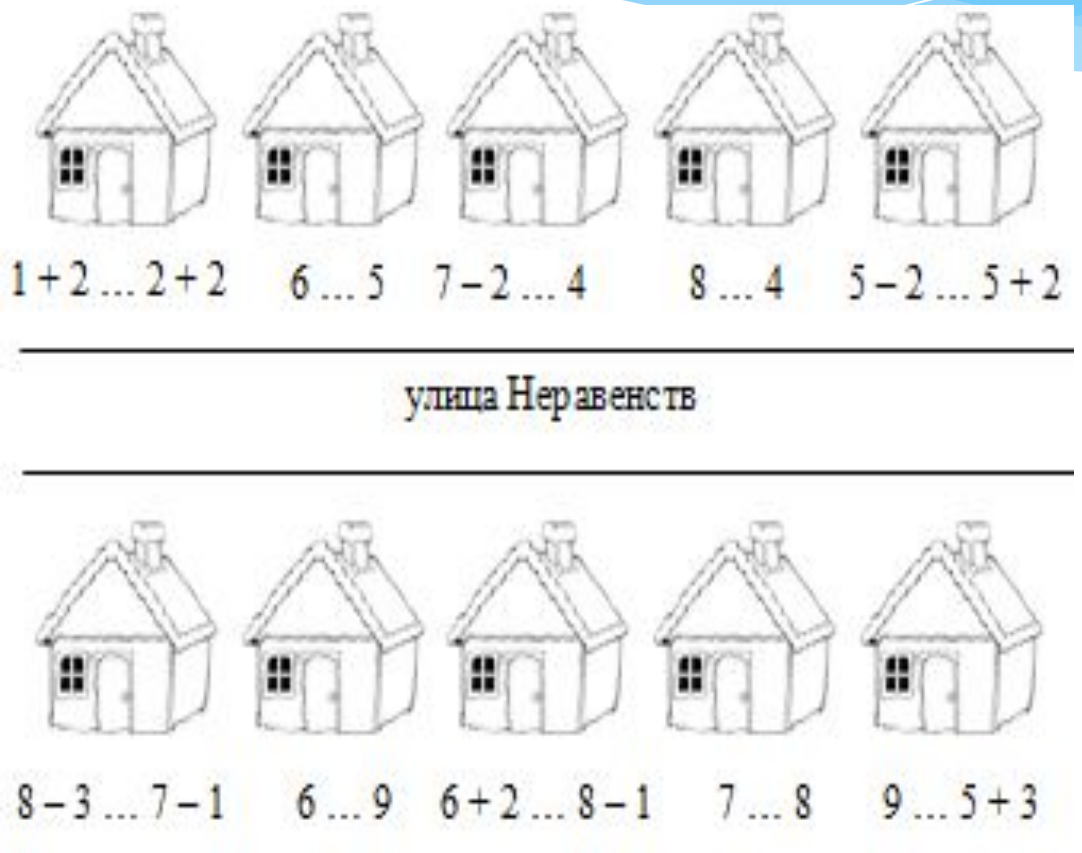

Составь из ответов слово

Вот один самолет поднялся уж в полет.
А рядышком два догоняют облака.
Посчитайте, друзья, сколько самолетов у меня.

а) 3 – ум
б) 4 – хо
в) 5 – пло

Составь из ответов слово

Пять ворон на крышу сели,
Две еще к ним прилетели.
Отвечайте быстро, смело,
Сколько всех их прилетело?

а) 9 – хо
б) 7 – ни
в) 9 – ро

Составь из ответов слово

Пять щенят плюс мама-лайка.

Сколько будет? Сосчитай-ка!

а) 6 – ки

б) 4 – шо

в) 5 – ны

Проверим задание 5

1) 11 + (11 – 2)= 11 + 9 = 20 (п.).

Ответ: 20 писем

Домашнее задание

Составьте задачу по выражению

$9 + (4 - 2)$