Траектория движения

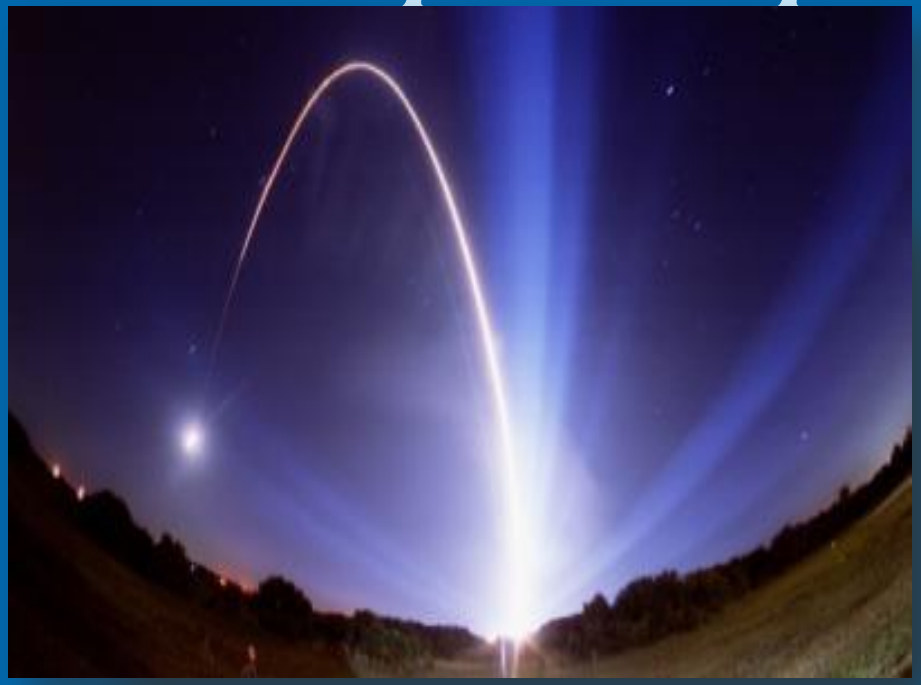

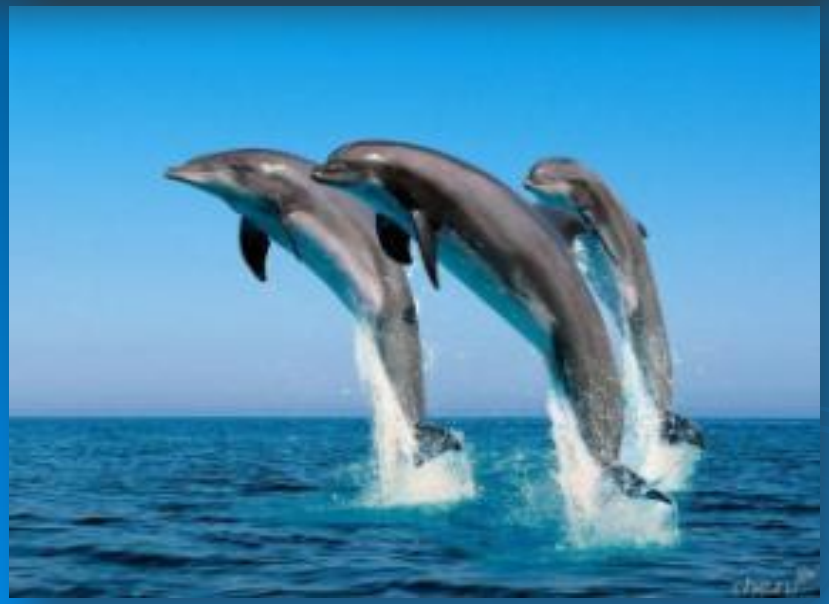

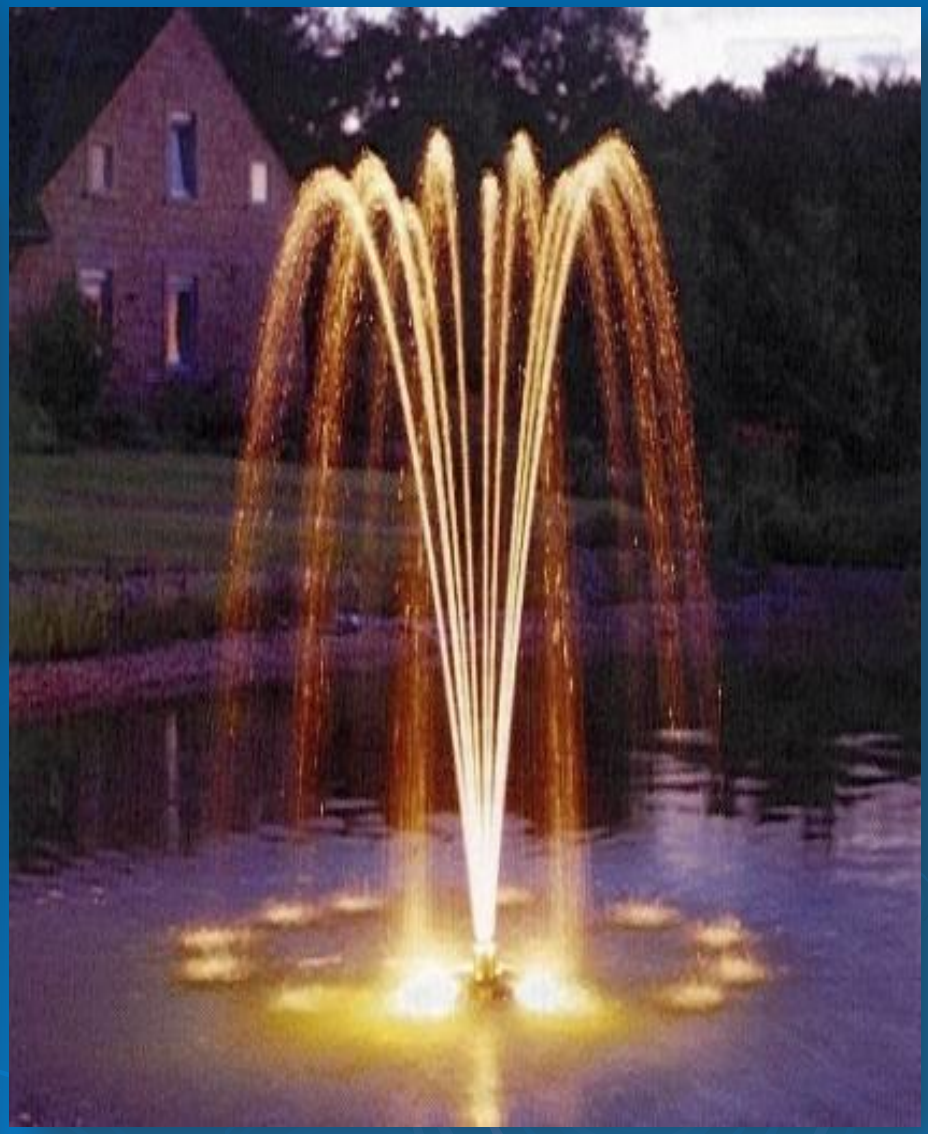

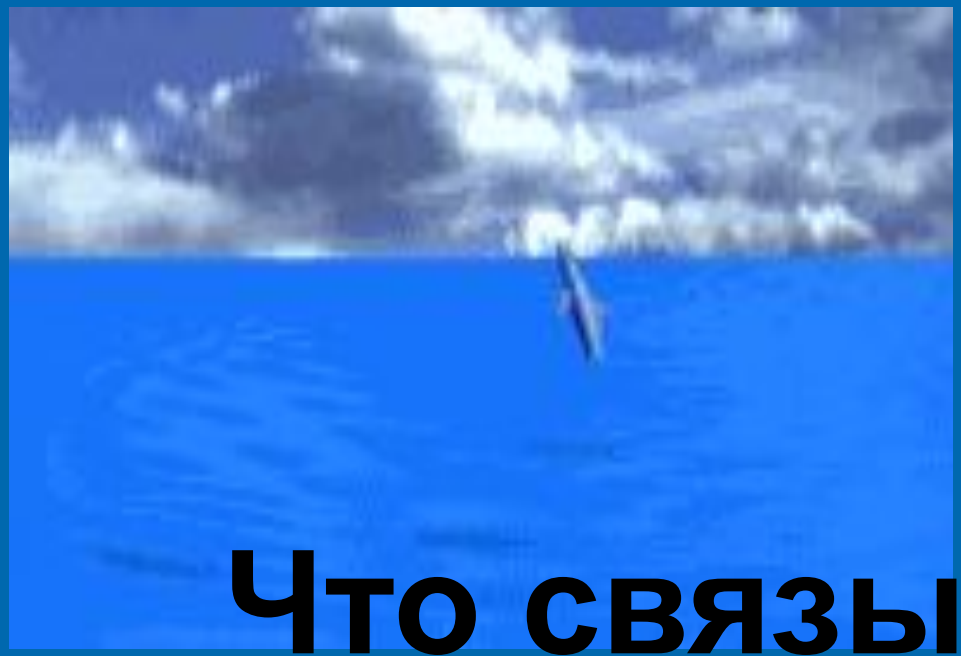

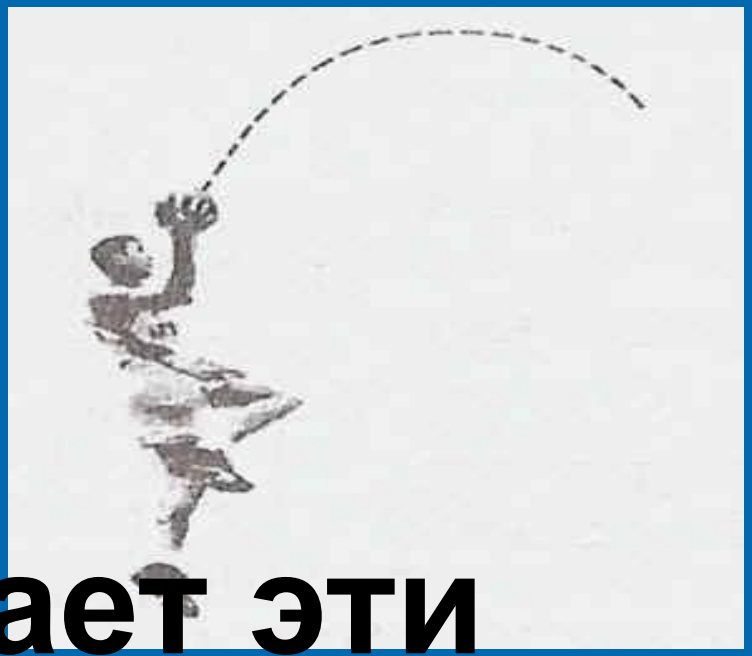

Что связывает эти объекты?

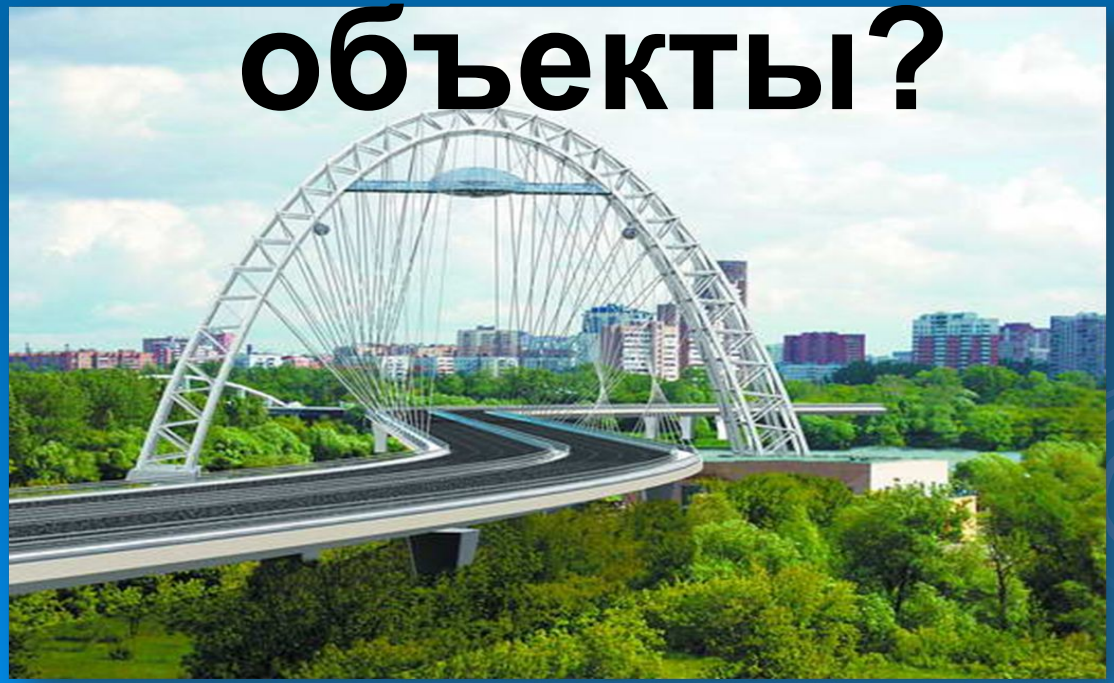

С каким графиком мы будем сегодня работать?

ПАРАБОЛА

Выберите, графиком какой функции является парабола?

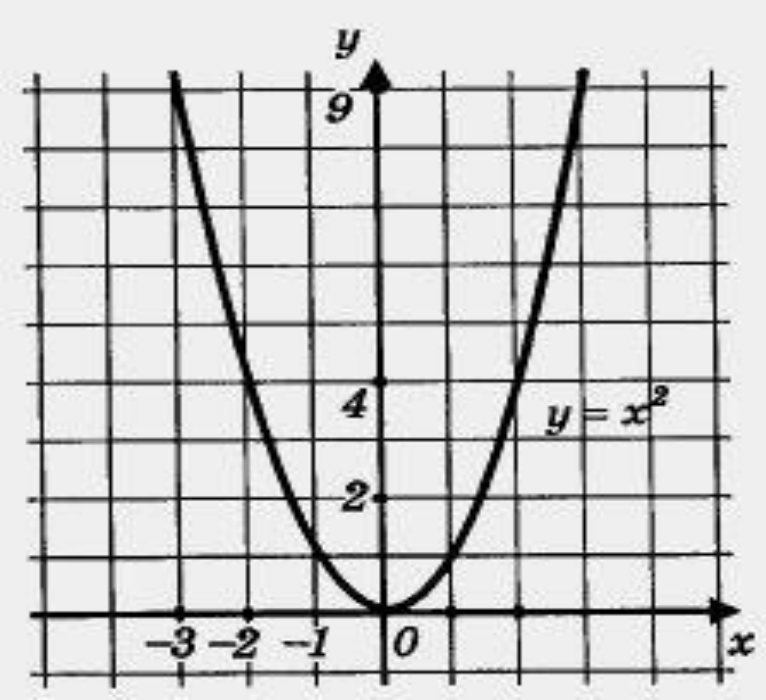

$y= x+2$

$y=2/x$

$y=x^2$

- Назовите числовой коэффициент функции $y = x^2$.
- В каких координатных четвертях расположен график функции $y = x^2$, какова область определения функции?

Функция $y = kx^2$, ее свойства и график

Задание 1 (№ 270, 271).

Найдите значение коэффициента k для заданной функции $y=kx^2$

№270

а) $y=2\cdot x^2$

б) $y=-8\cdot x^2$

в) $y=7\cdot x^2$

г) $y=-x^2$

№271

а) $y=0{,}2\cdot x^2$

б) $y=-1{,}85\cdot x^2$

в) $y=-\frac{x^2}{8}$

г) $y=-\frac{x^2}{37}$

Алгоритм построения графика функции

1. Заполнить таблицу значений.

2. Построить точки на координатной плоскости.

3. Соединить построенные точки плавной линией.

4. Подписать название функции.

Задание 2.

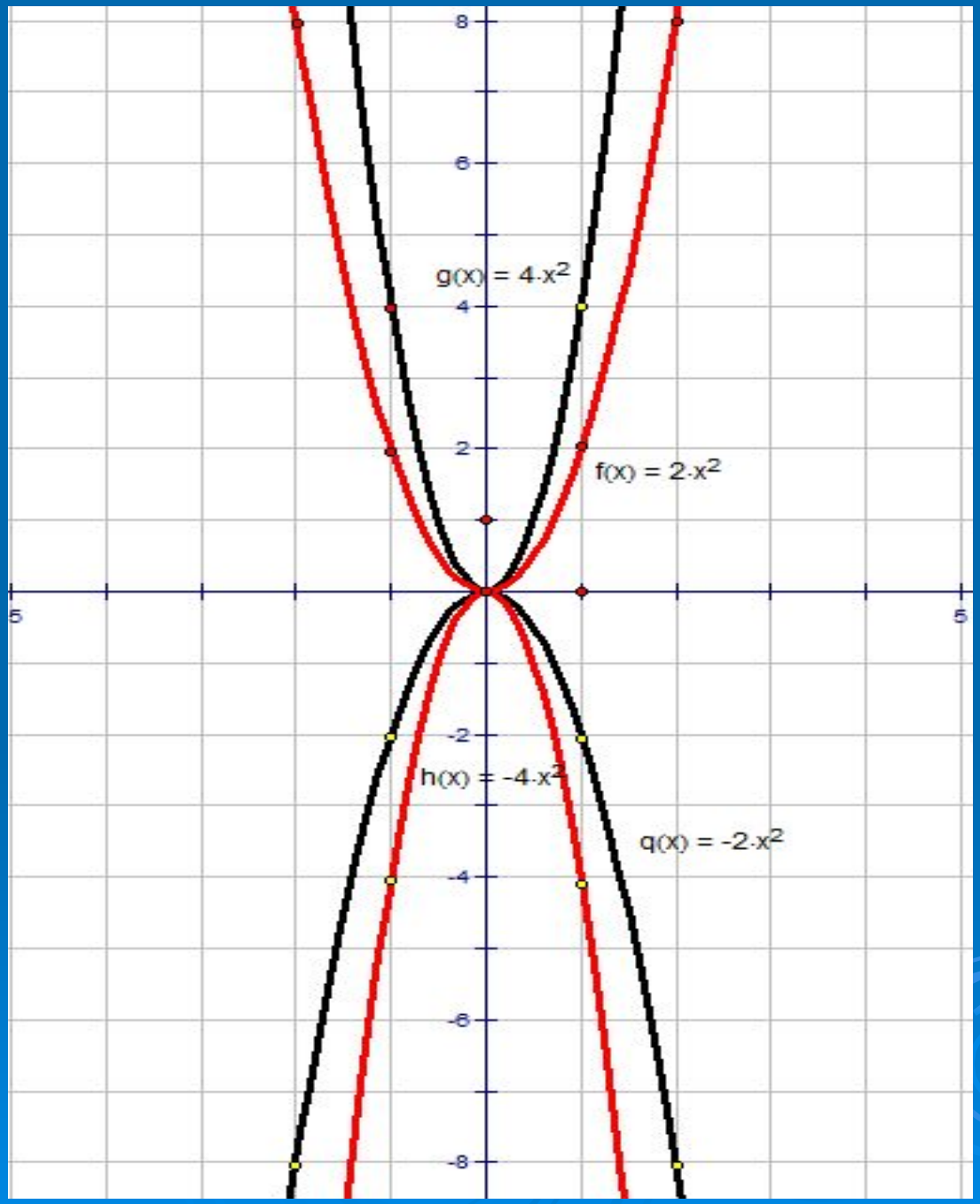

1, 2, 3 группа:

Постройте графики функций $y = 2x^2$, $y = -4x^2$ и определите, в каких координатных четвертях расположены графики данных функций. Сделайте вывод относительно коэффициента **к**.

4, 5, 6 группа:

Постройте графики функций $y = – 2x^2$, $y = 4x^2$ и определите, в каких координатных четвертях расположены графики данных функций. Сделайте вывод относительно коэффициента **к**.

8
6
4
2
-2
-4
-6
-8
5
5
g(x) = 4·x²
f(x) = 2·x²
h(x) = -4·x²
q(x) = -2·x²

Вывод:

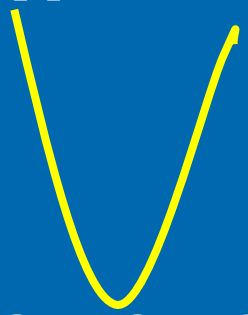

Если к > 0, то парабола расположена в 1 и 2 координатных четвертях или в верхней полуплоскости (ветви направлены вверх).

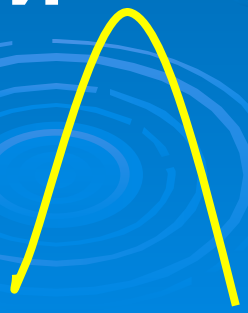

Если к < 0, то парабола расположена в 3 и 4 координатных четвертях или в нижней полуплоскости (ветви направлены вниз).

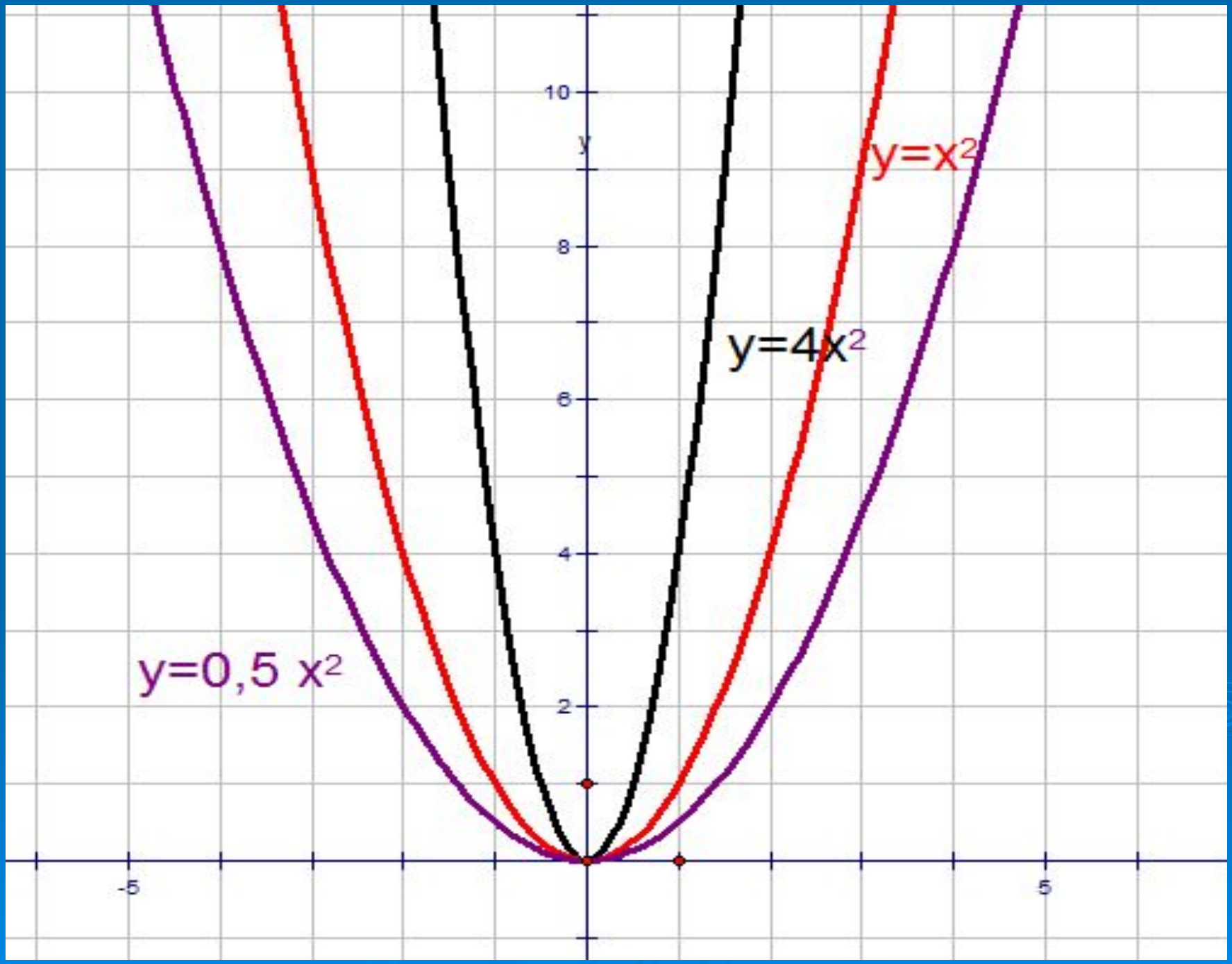
10
y
8
6
4
2
-5
5
y=x²
y=4x²
y=0,5 x²

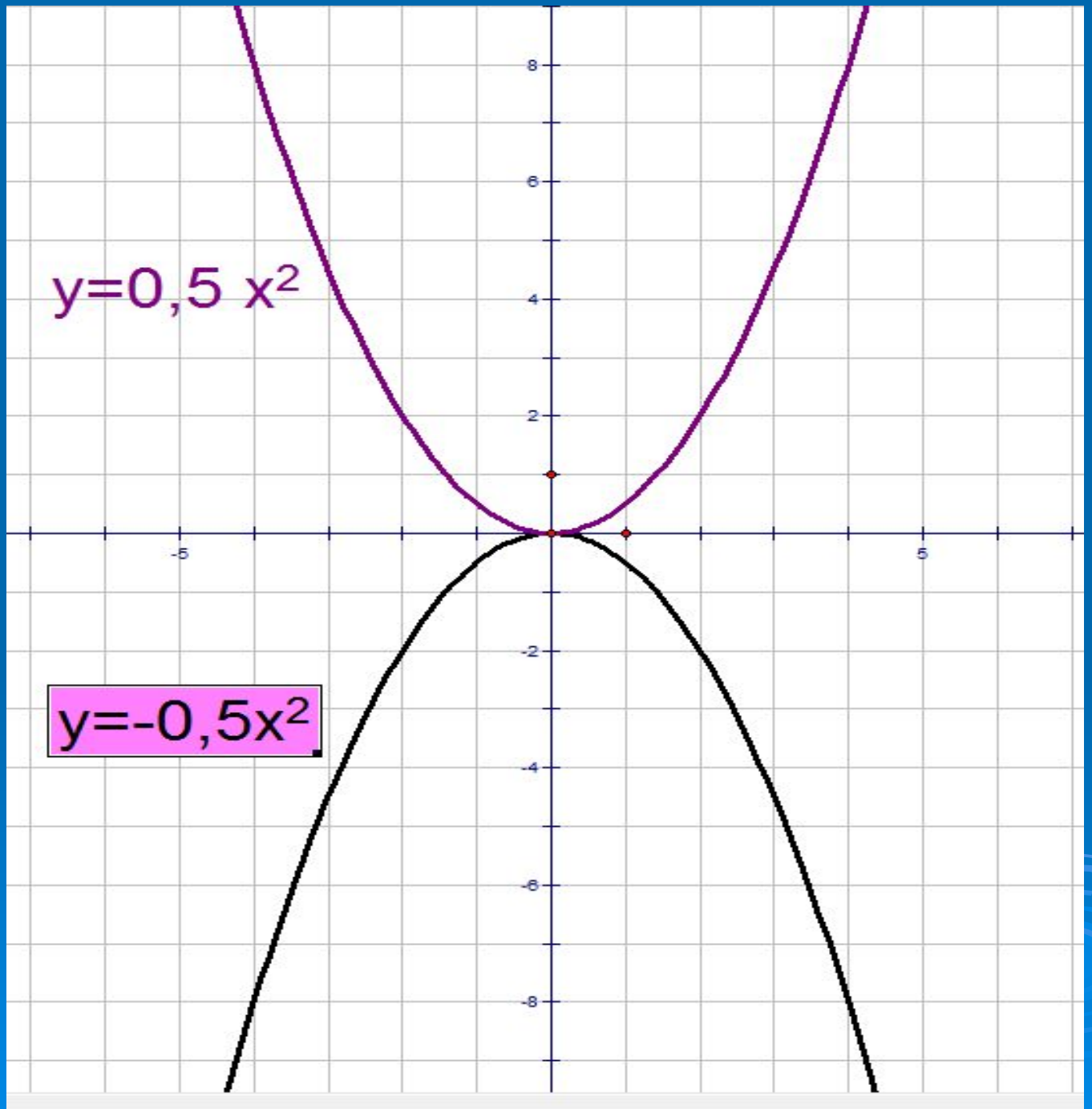
y=0,5 x²
y=-0,5x²
8
6
4
2
-2
-4
-6
-8
-5
5

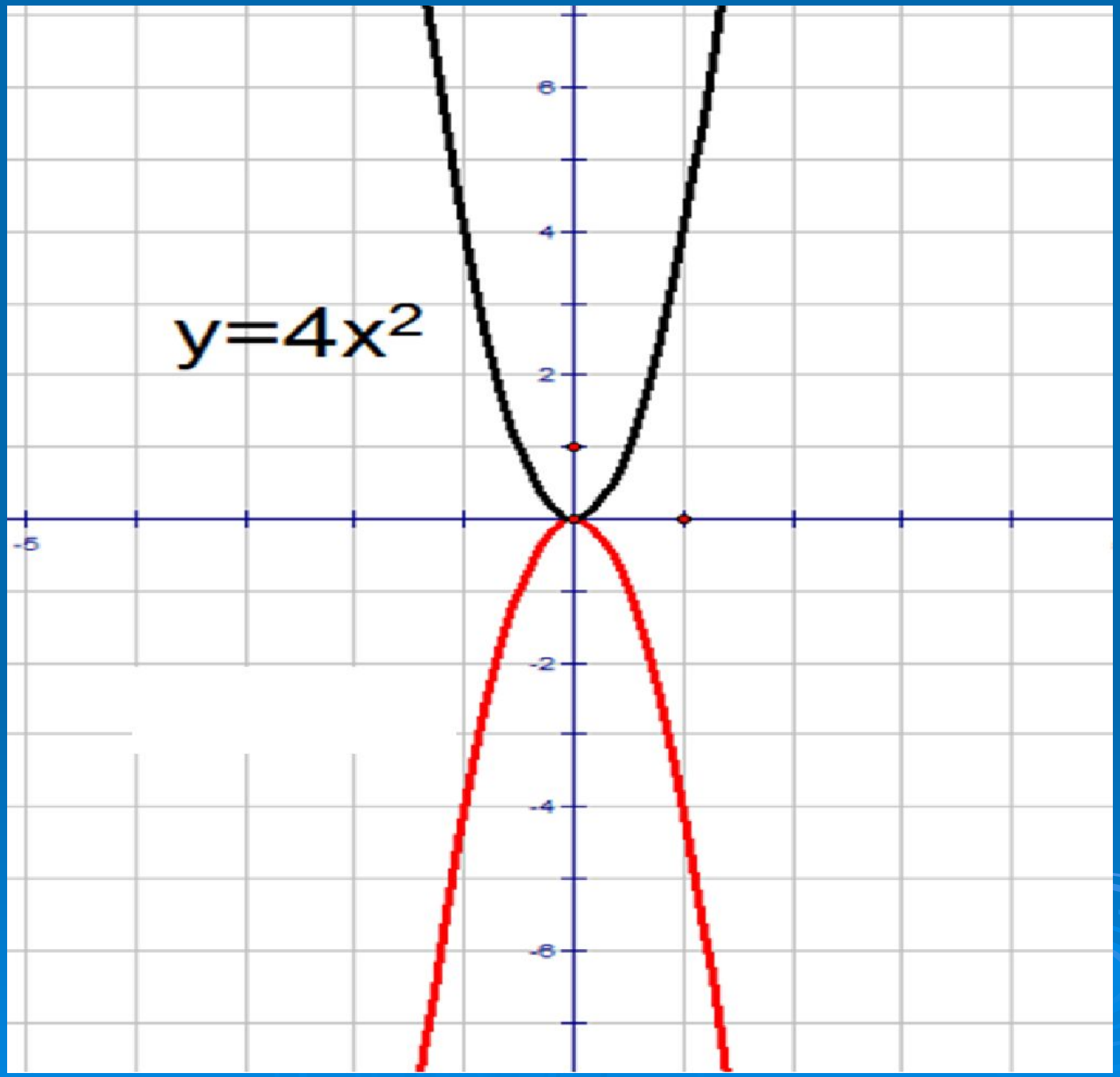
y=4x²
6
4
2
-5
-2
-4
-6

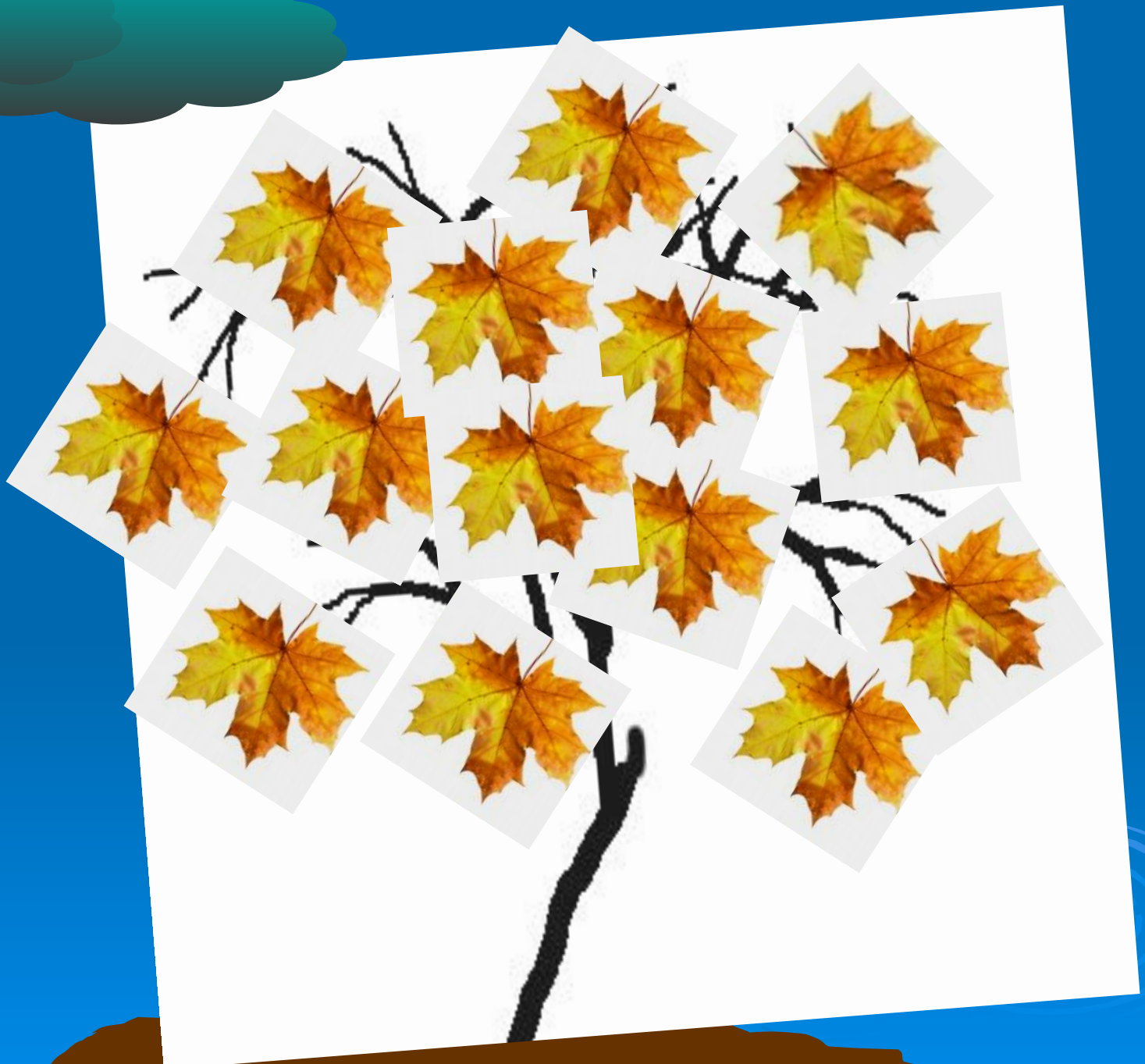

Задание 3.

В каких координатных четвертях расположены графики функций

$$1)\ y=\frac{1}{5}x^2$$

$$2)\ y=-5x^2$$

$$3)\ y=-\frac{x^2}{2}$$

$$4)\ y=3x^2$$

Задание 4.

График функции $y = kx^2$ проходит через точку А(2;8). Определите значение коэффициента. Запишите функцию.

Задание 5.

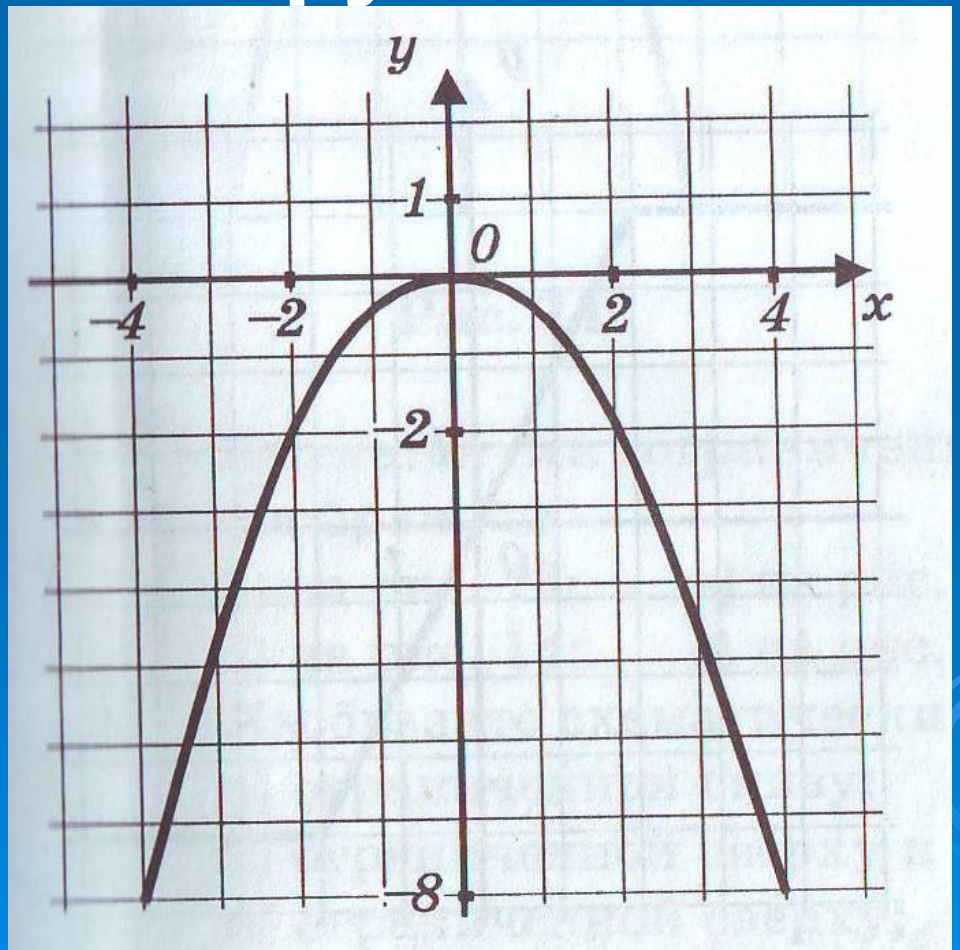

а) Определите значение коэффициента k функции $y = kx^2$ по графику функции.

Задание 5.

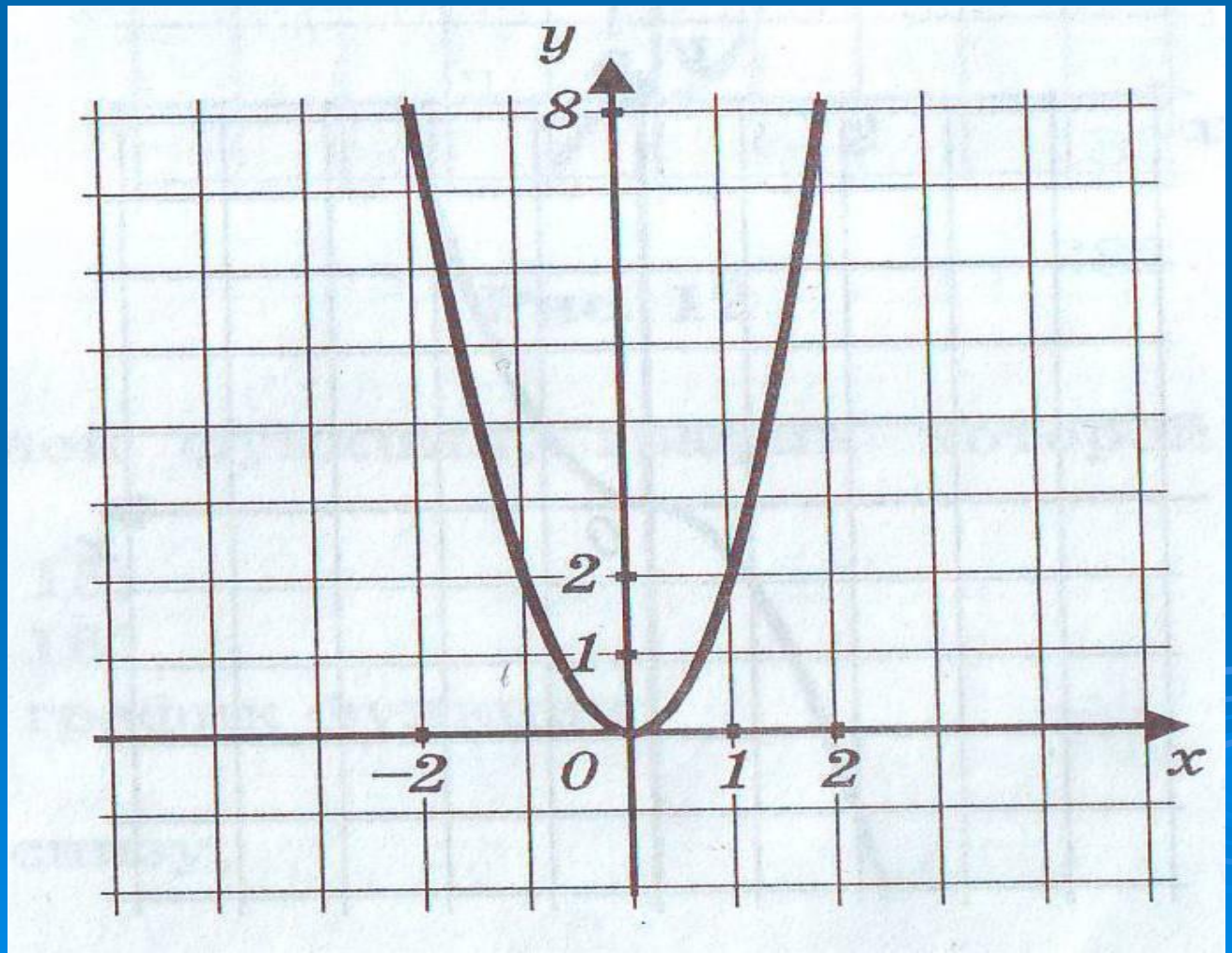

б) **Определите значение коэффициента k функции $y = kx^2$ по графику функции.**

Самостоятельная работа.

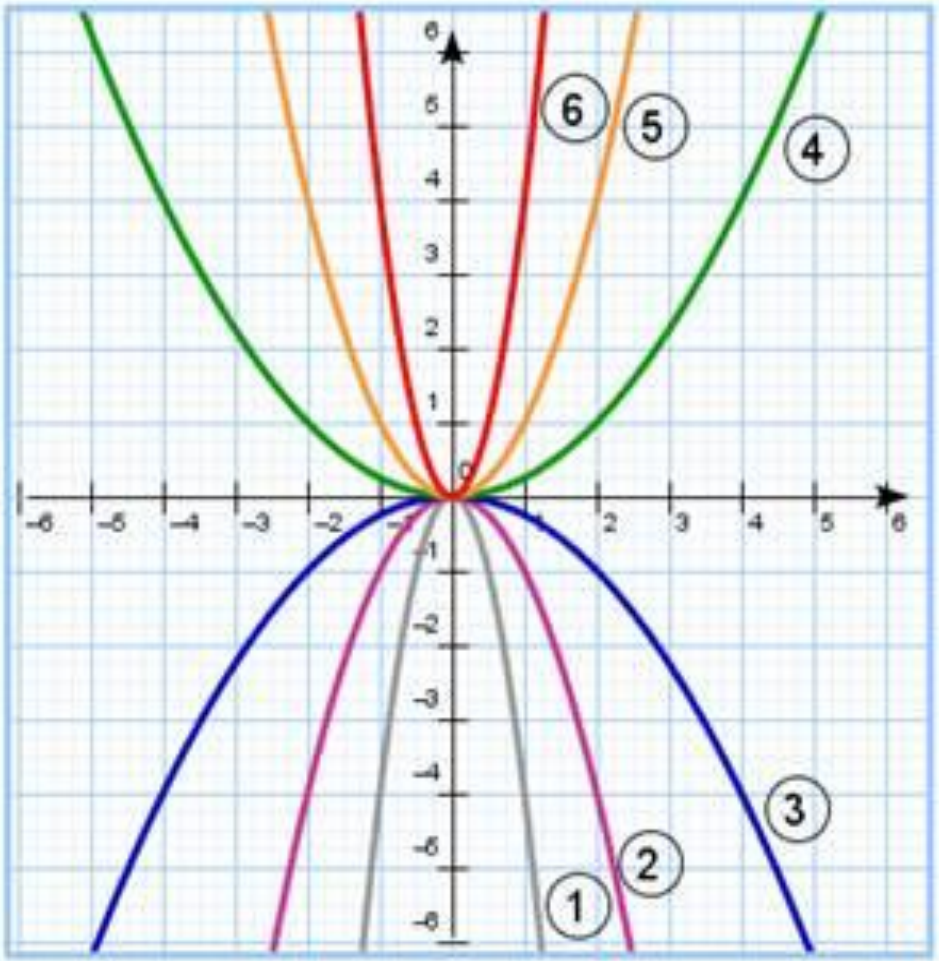

Для каждого графика укажите соответствующее ему значение коэффициента к.

№ параболы	*a*
1	?
2	?
3	?
4	?
5	?
6	?

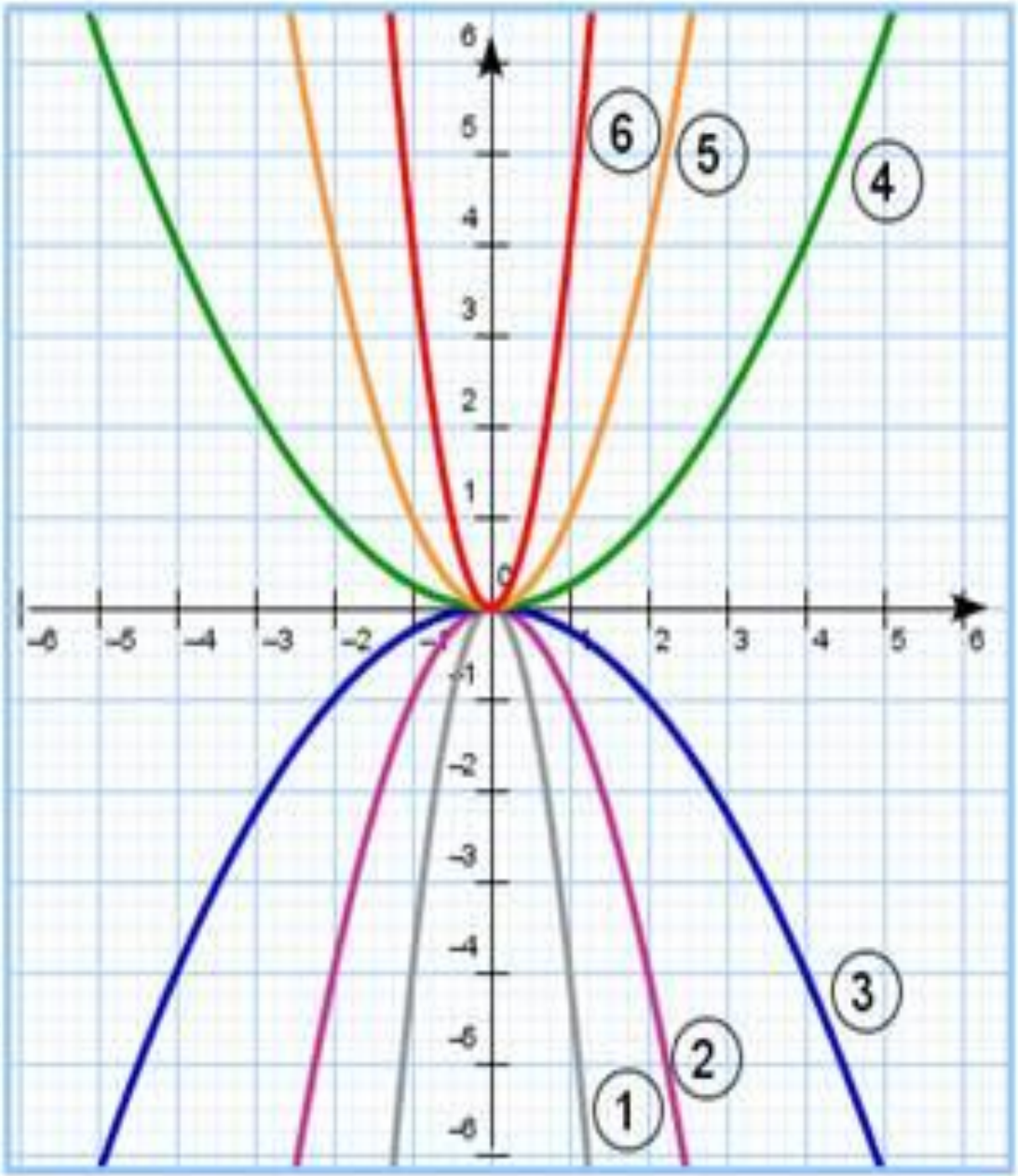

№ параболы	a
1	-4
2	-1
3	$-\frac{1}{4}$
4	$\frac{1}{4}$
5	1
6	4

- ✔ Сегодня я узнал…
- ✔ Я научился…….
- ✔ Мне интересно….

Спасибо за урок!

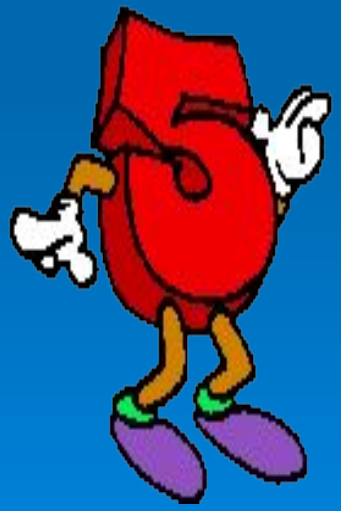

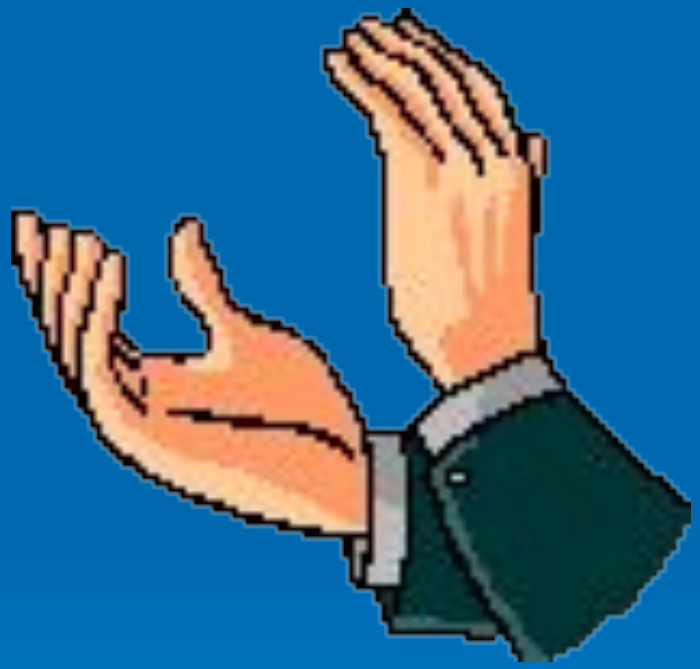