Замкнутые и незамкнутые кривые линии

Урок математики
в 1 « А» классе
МОУ «СОШ №23» Заводского района г. Саратова

Учитель: Матвеева Т.А.

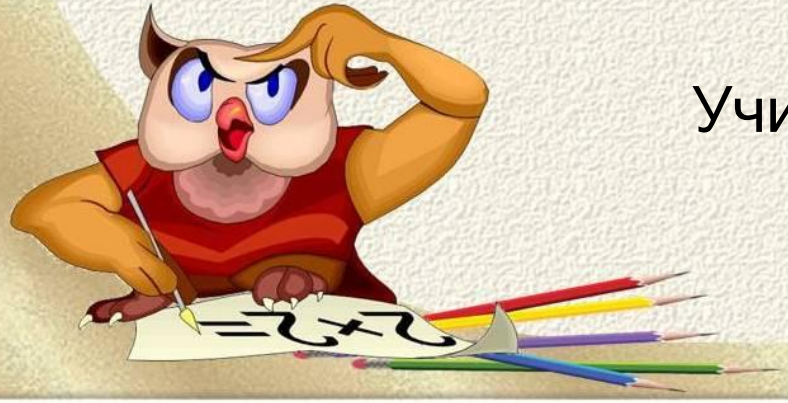

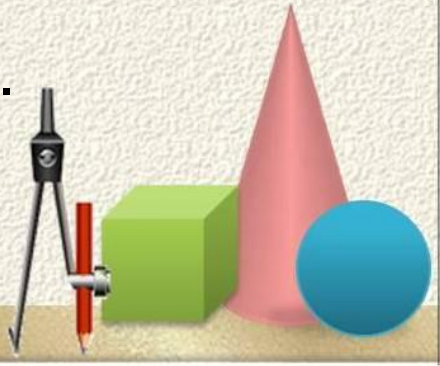

С добрым утром !

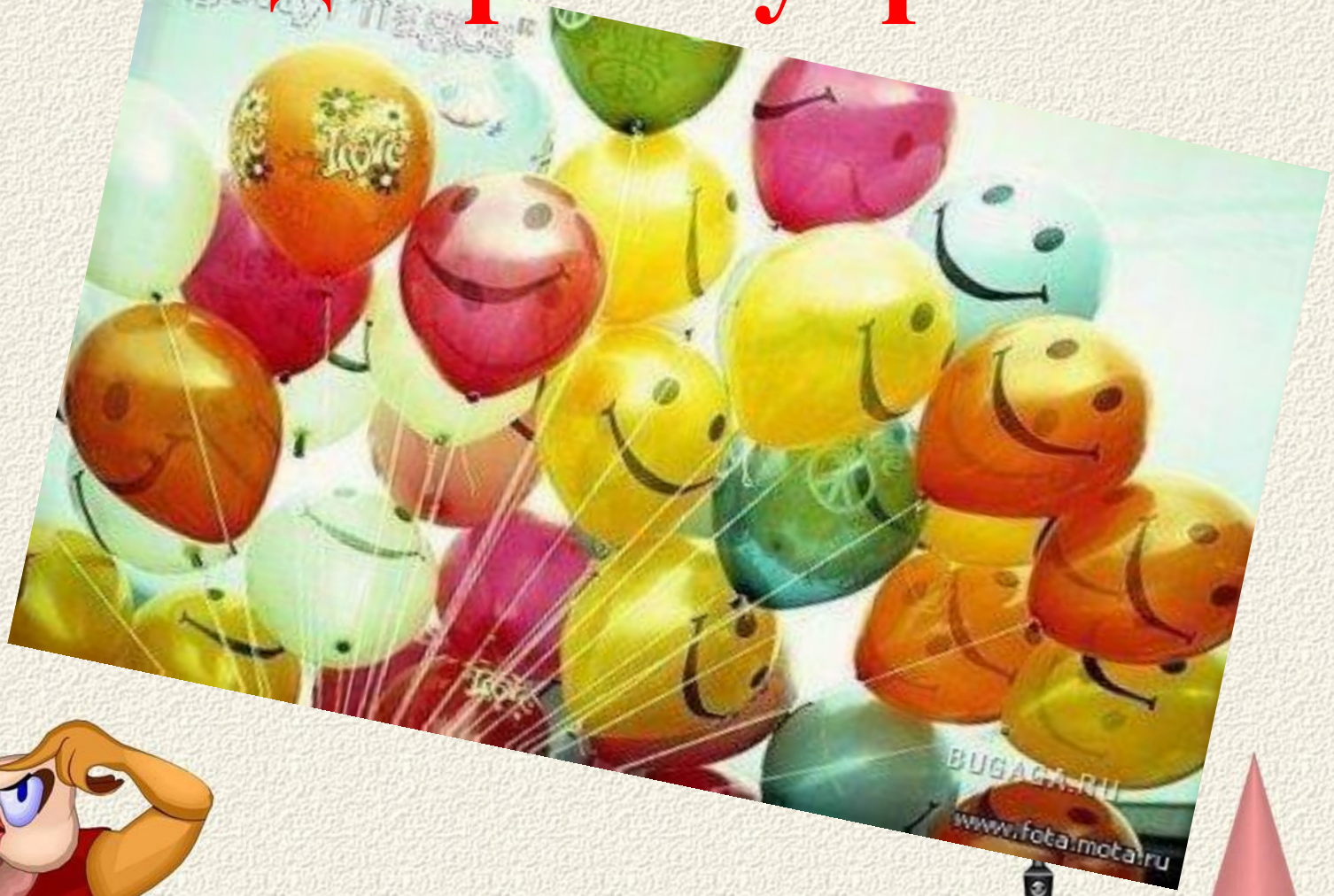

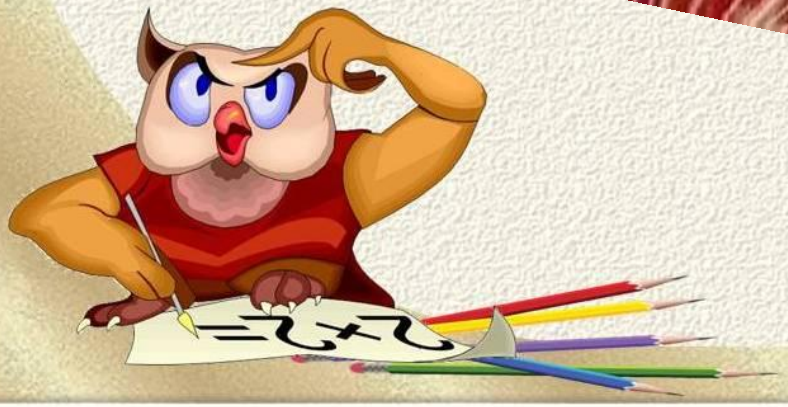

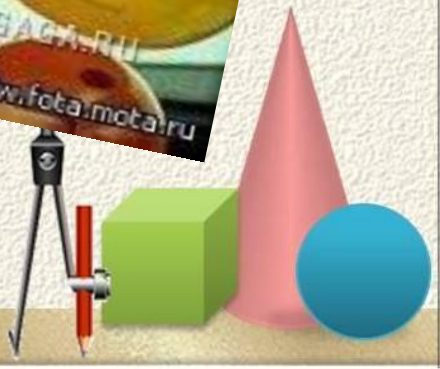

Найдите запись натурального ряда чисел

- 1 2 3 4 5 7 8 9 …
- 0 1 2 3 4 5 6 7 8 …
- 1 2 3 4 5 6 7 8 9 …

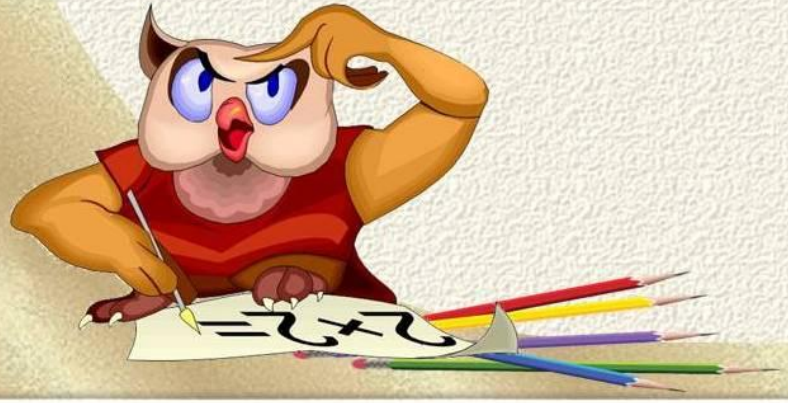

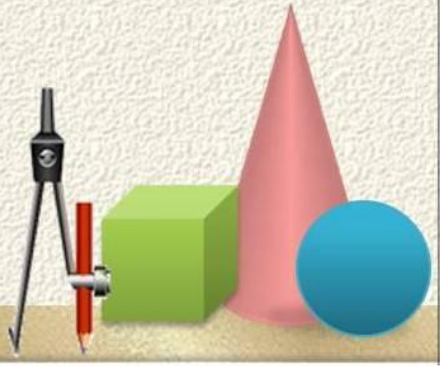

На какие группы можно разбить фигуры?

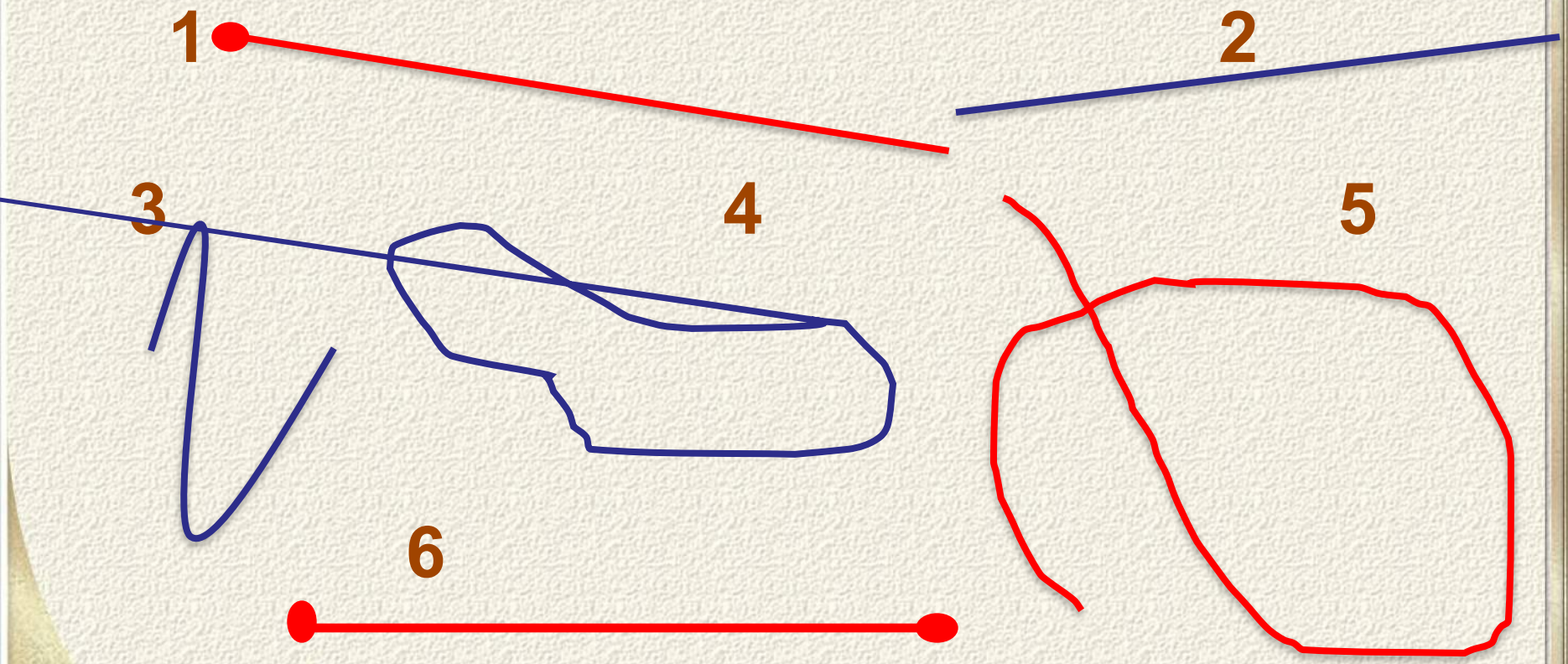

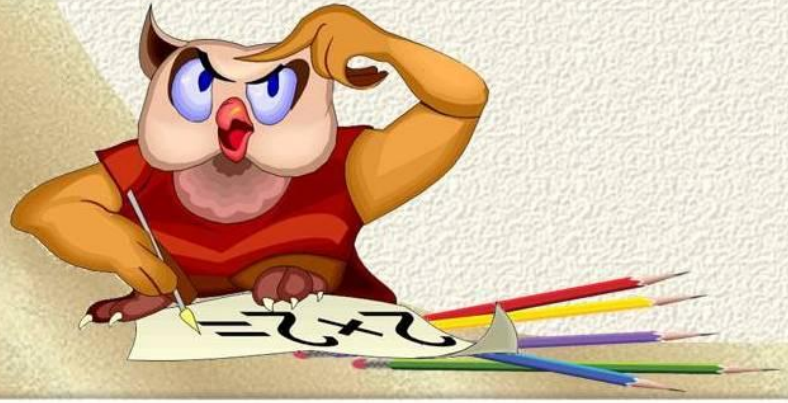

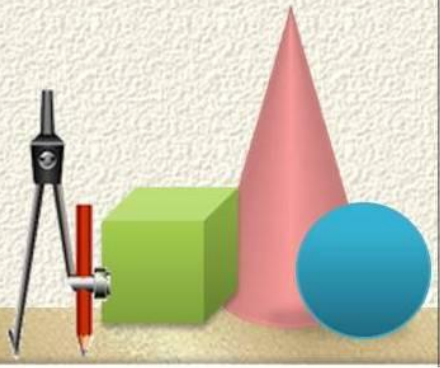

На какие группы можно разбить кривые линии?

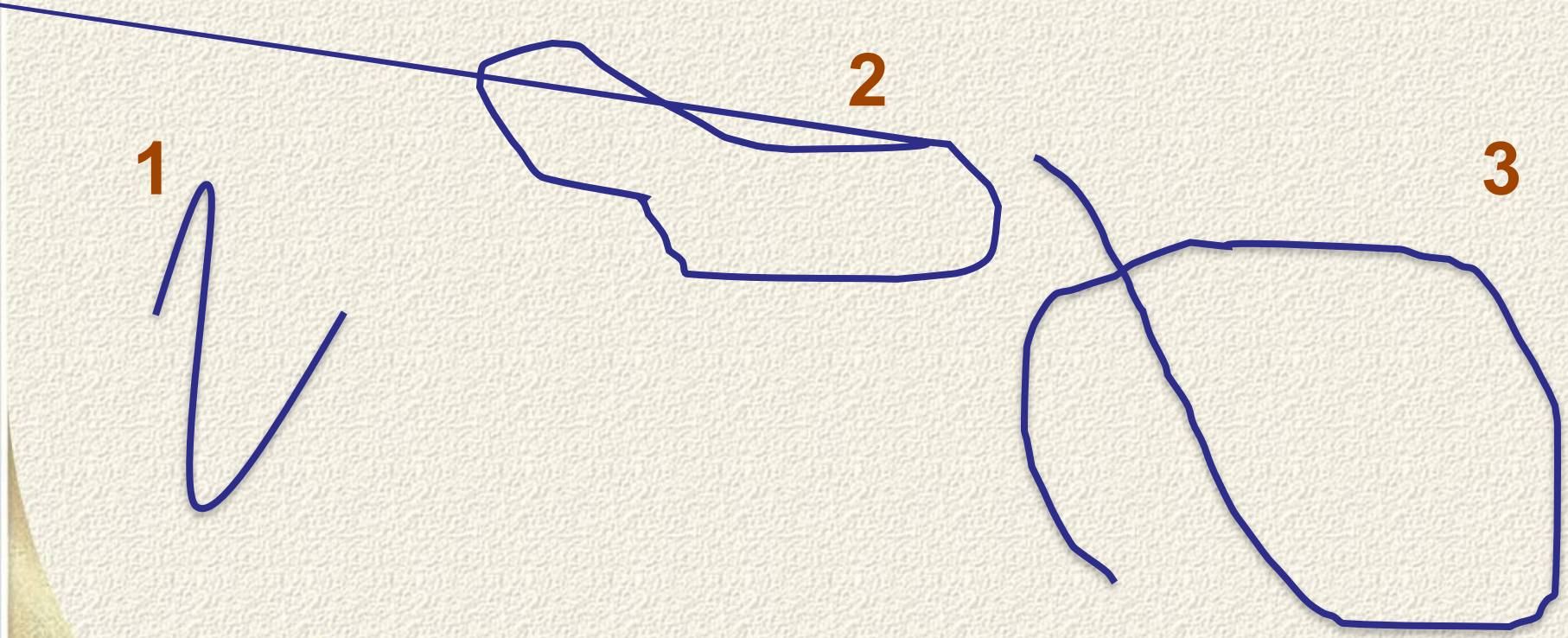

Катя хочет погулять по лугу. Помоги ей выбрать дорожку, которая обязательно вернёт её домой.

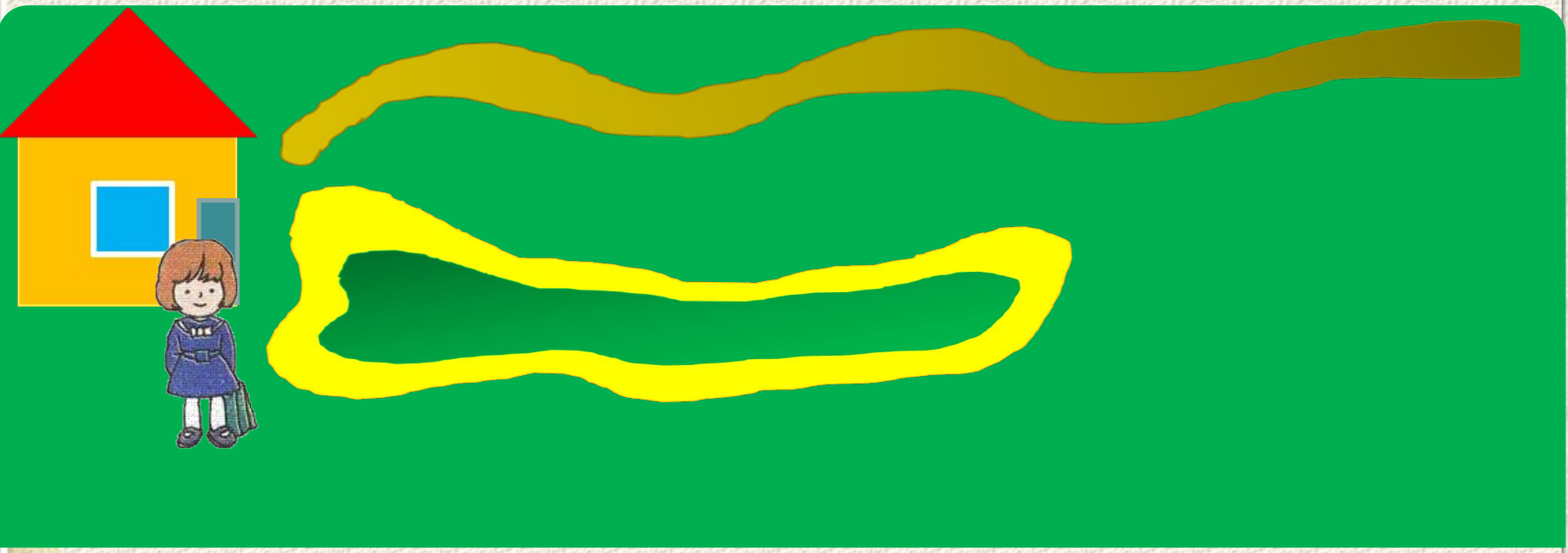

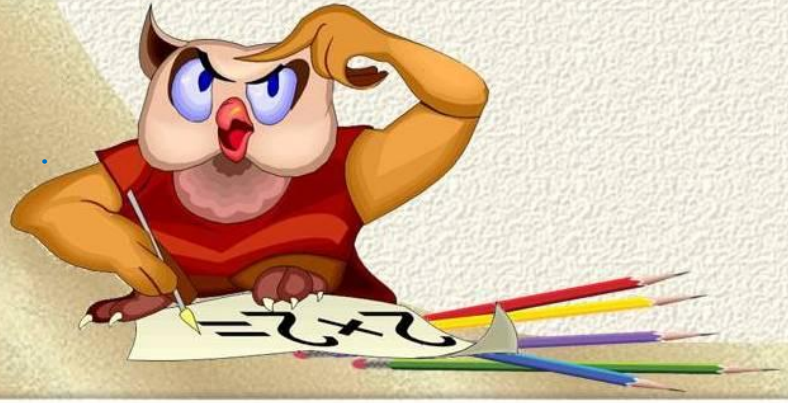

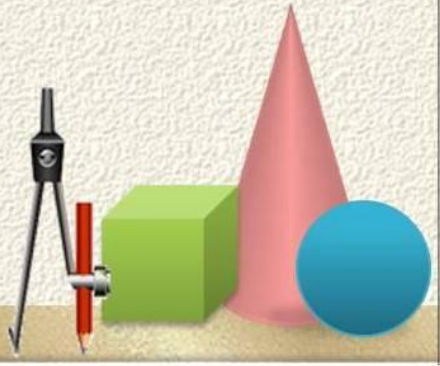

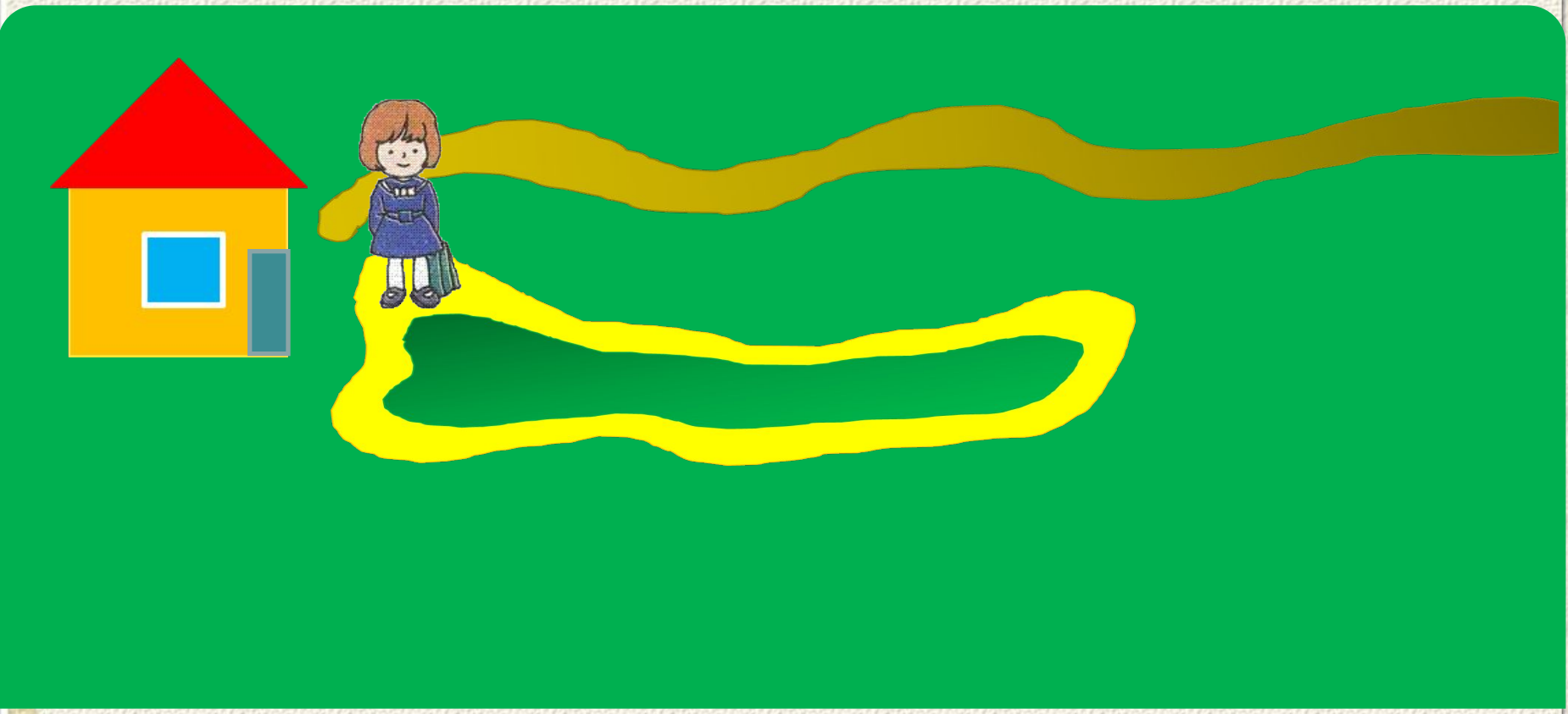

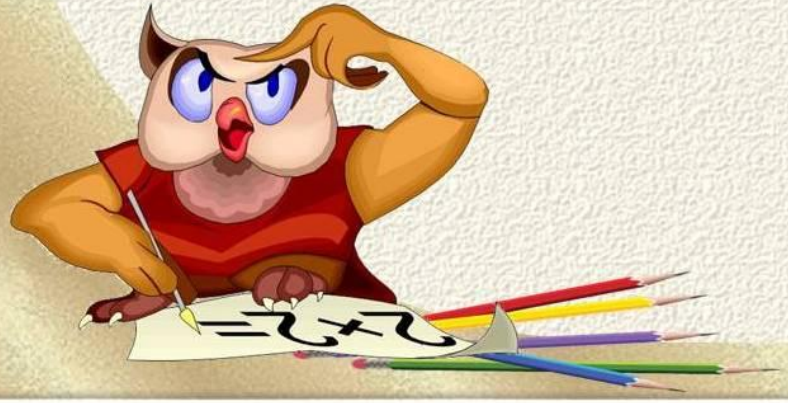
2+2=

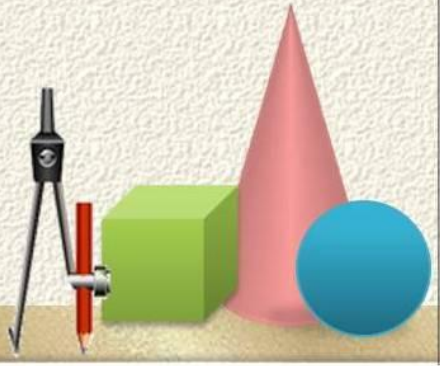

План исследования

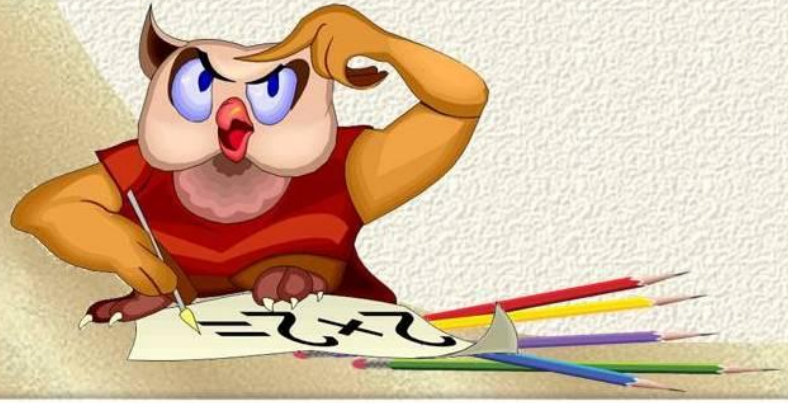

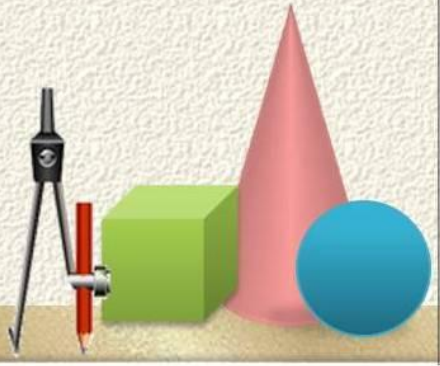

1. Начертите замкнутую линию.
2. Попробуйте обрисовать замкнутую, начиная двигаться с разных точек.
3. Сравните результаты.
4. Сделайте выводы.

Выводы исследования

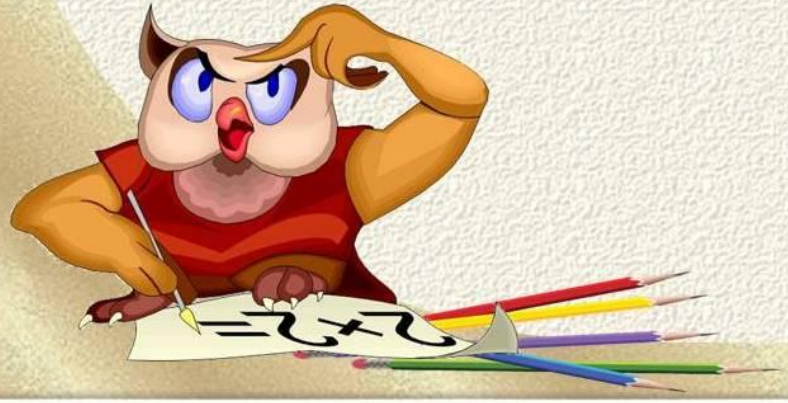

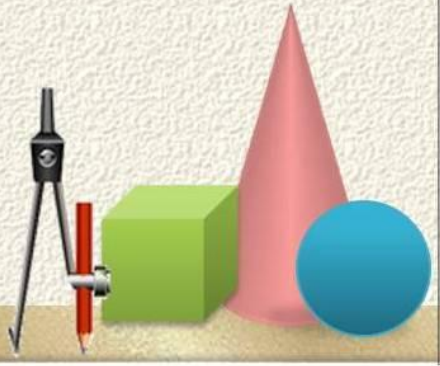

1. У нас получилась ……
2. Мы заметили, что ….
3. Наш вывод …..

На какие группы можно разбить кривые линии?

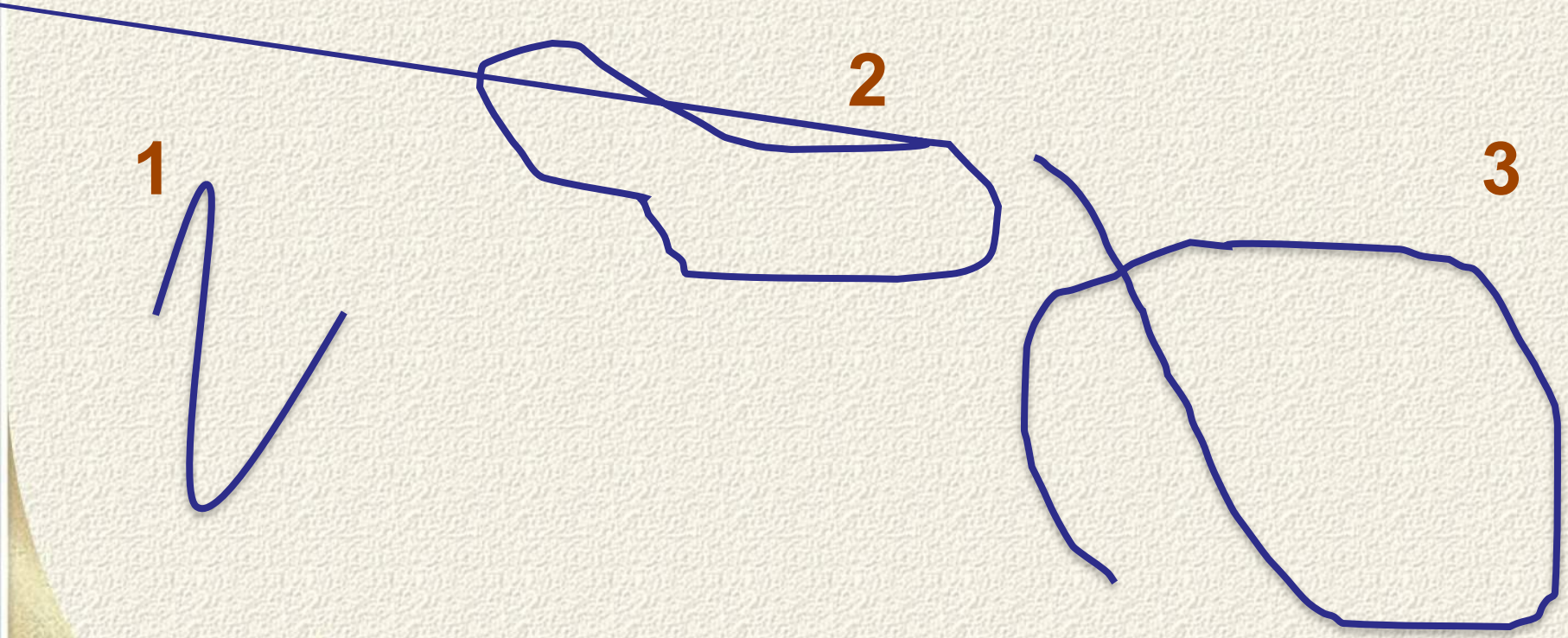

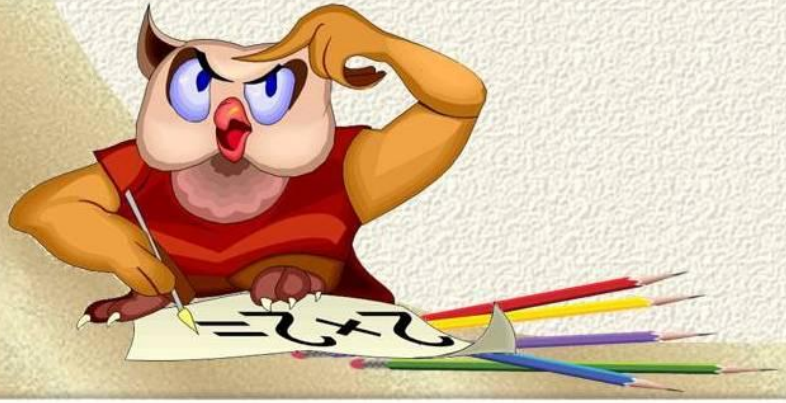

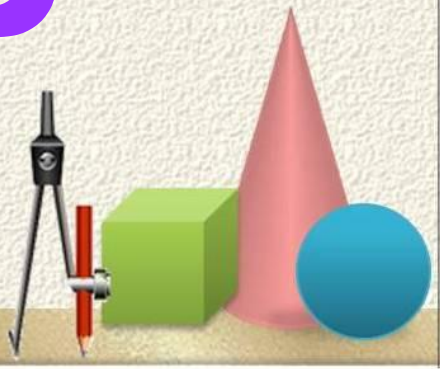

Замкнутые линии

Незамкнутые линии

О В И Т Р

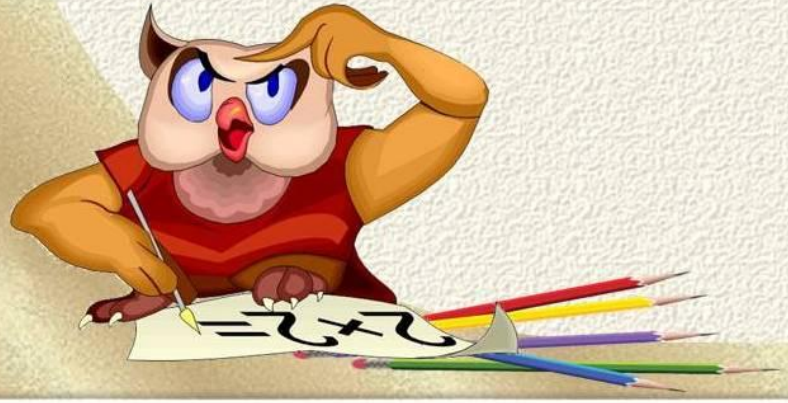

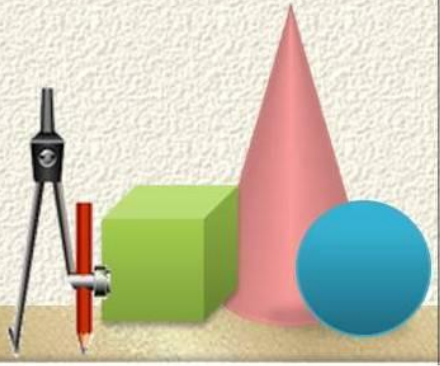

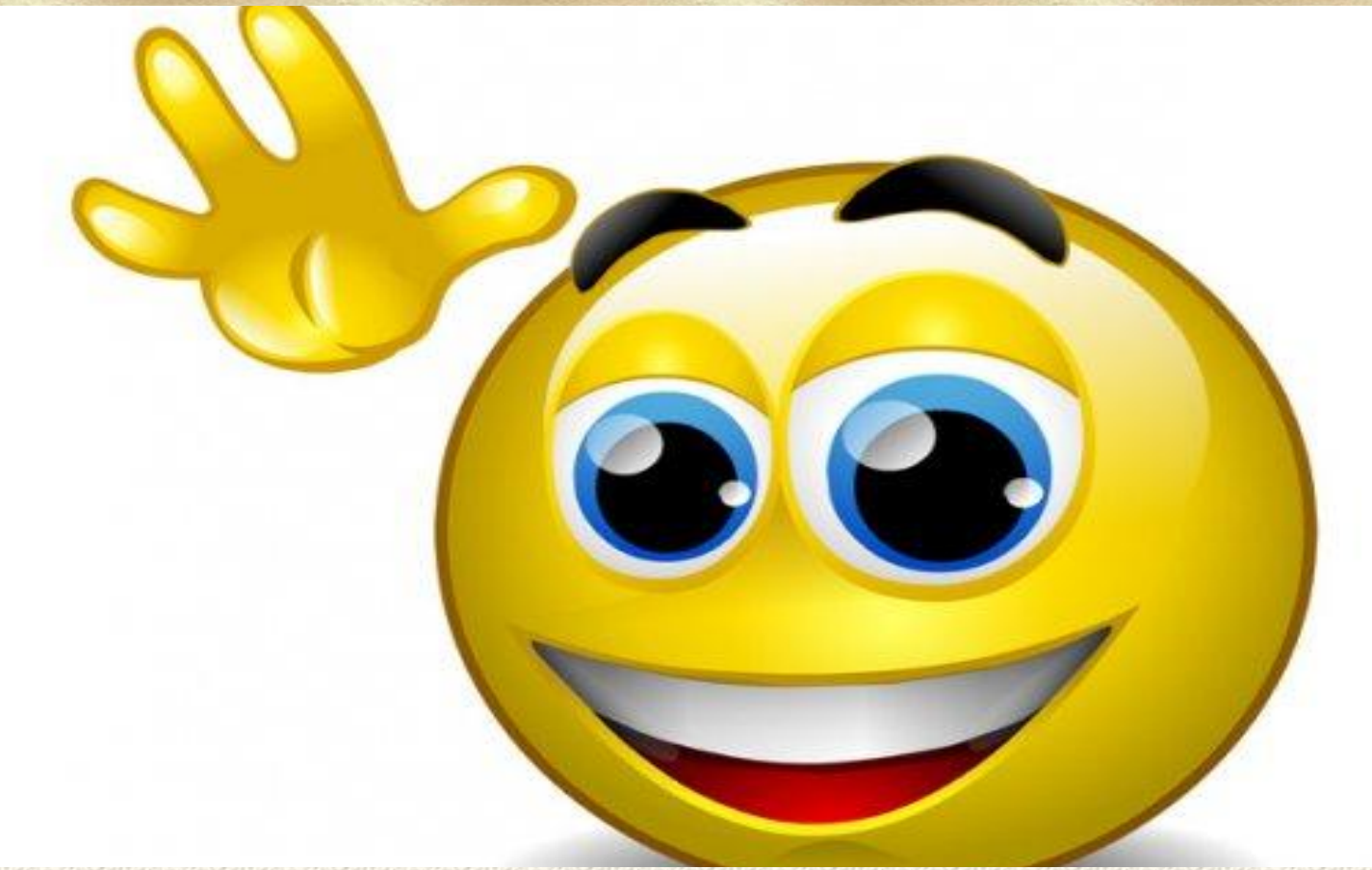

Сегодня я узнал....

Теперь я могу....

СПАСИБО ЗА УРОК!

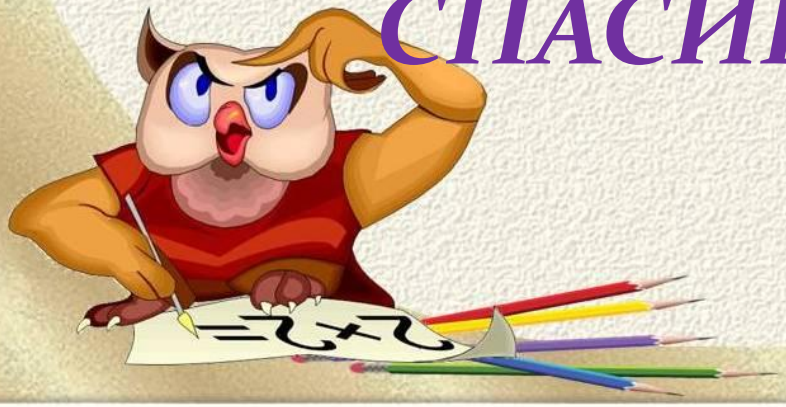

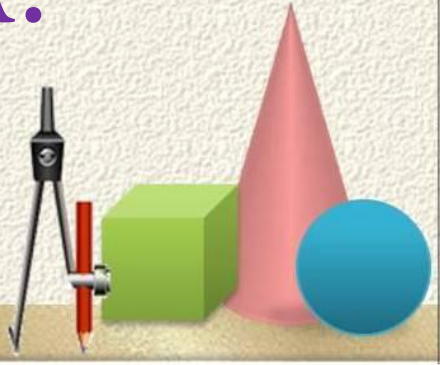