Тема: Число 5. Цифра 5

- **Цели:** создать условия для формирования представления о числе 5 , развития способностей писать цифры с помощью графической модели, осуществлять сложение и вычитание в пределах пяти, активизации знаний учащихся о равенствах и неравенствах; способствовать развитию мыслительных операций (синтеза, анализа, обобщения); способствовать воспитанию чувства товарищества, аккуратности, усидчивости.

Планируемые результаты образования:

Предметные: *знают:* состав числа 5, случаи сложения и соответствующие случаи вычитания, связанные с составом числа 5; *умеют:* присчитывать по 1, писать цифру 5, обозначать число 5 цифрой 5, строить натуральный ряд чисел, получать число 5 путем прибавления 1 к 4.

Метапредметные (критерии сформированности/оценки компонентов универсальных учебных действий – УУД):

Регулятивные: отличают верно выполненное задание от неверного, проговаривают последовательность действий на уроке.

Познавательные: перерабатывают полученную информацию: делают выводы в результате совместной работы всего класса.

Коммуникативные: вступают в речевое общение, допускают существование различных точек зрения, строят монологическое высказывание.

Личностные УУД: уважают мысли и настроения других людей, проявляют доброжелательное отношение к одноклассникам, помогают им при необходимости.

Оборудование: презентация к уроку, учебник, пропись, карандаш.

По каким признакам разбили эти фигуры на группы?

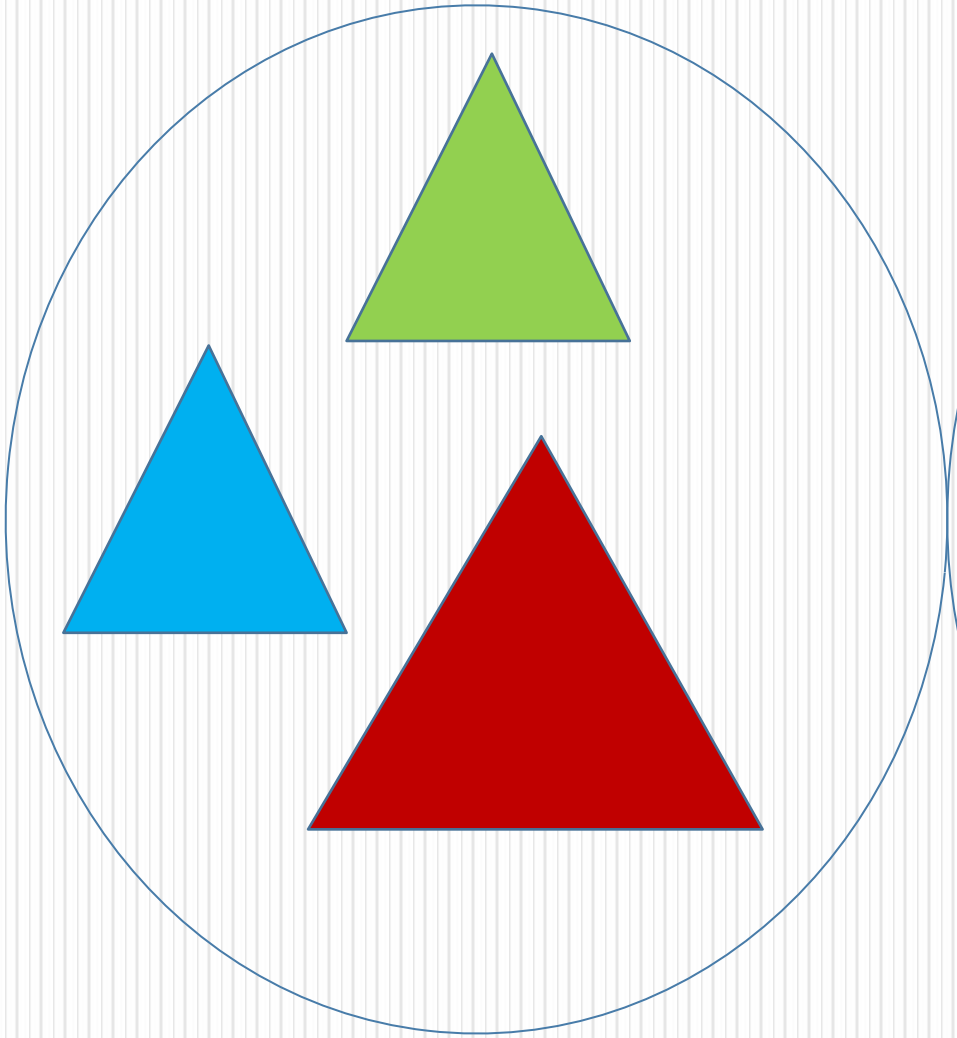

3

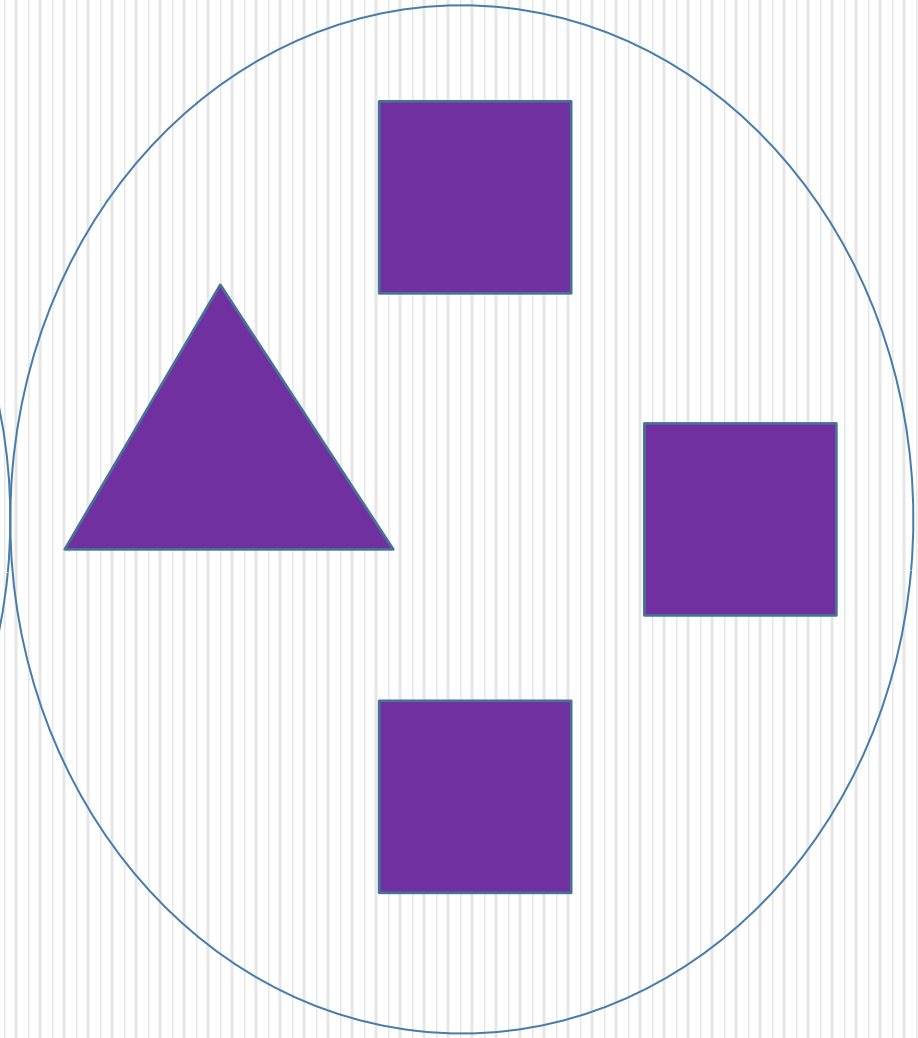

4

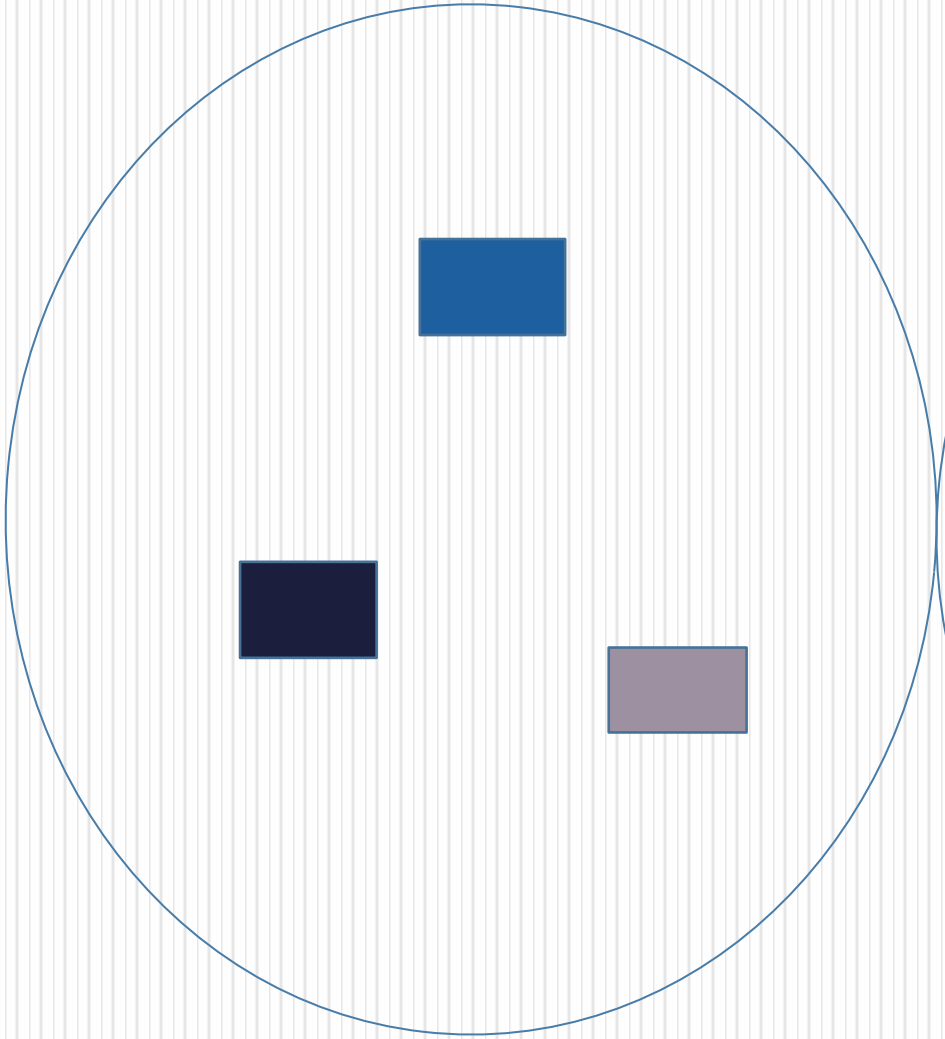

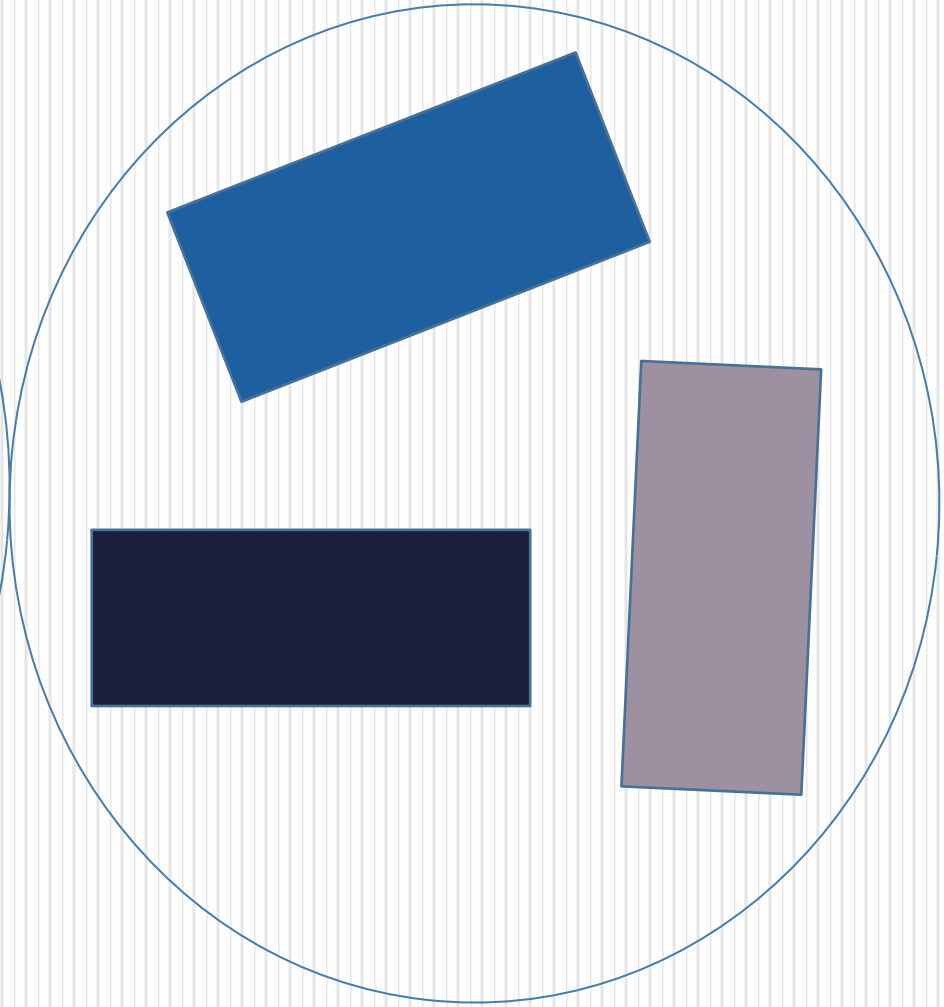

По каким признакам разбили эти фигуры на группы?

3

3

Как называются эти линии?

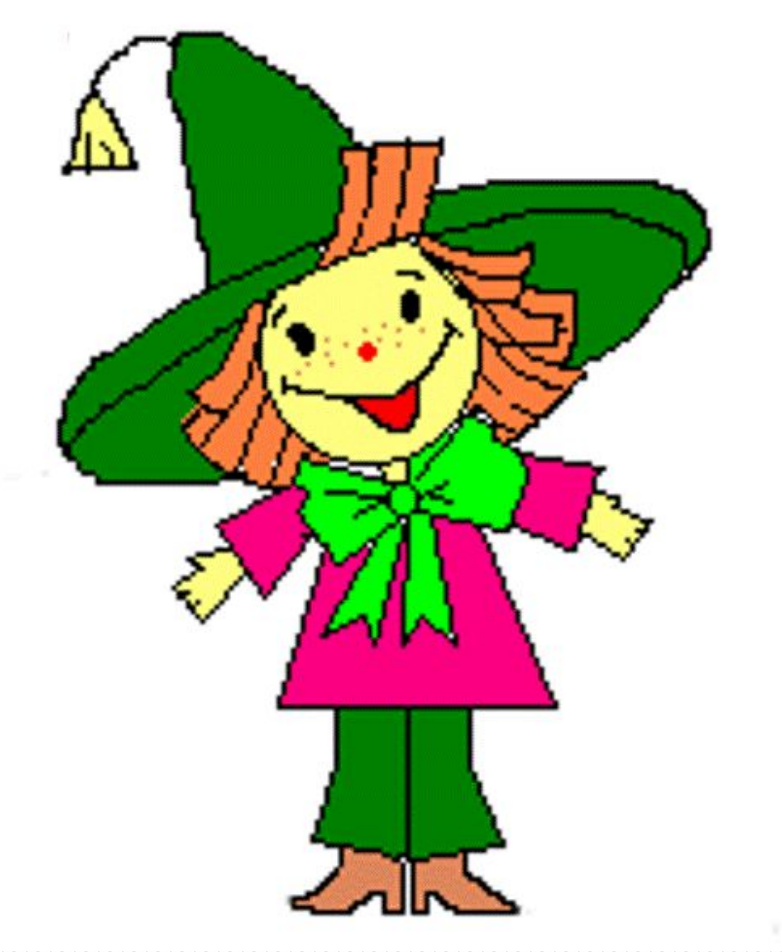

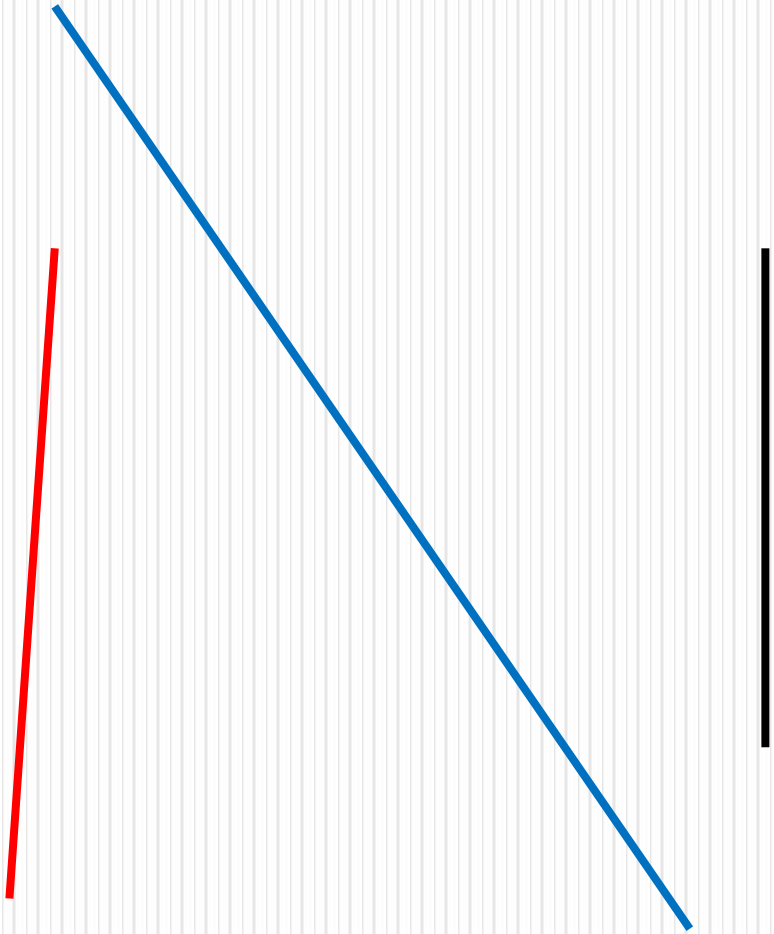

Как называются эти линии?

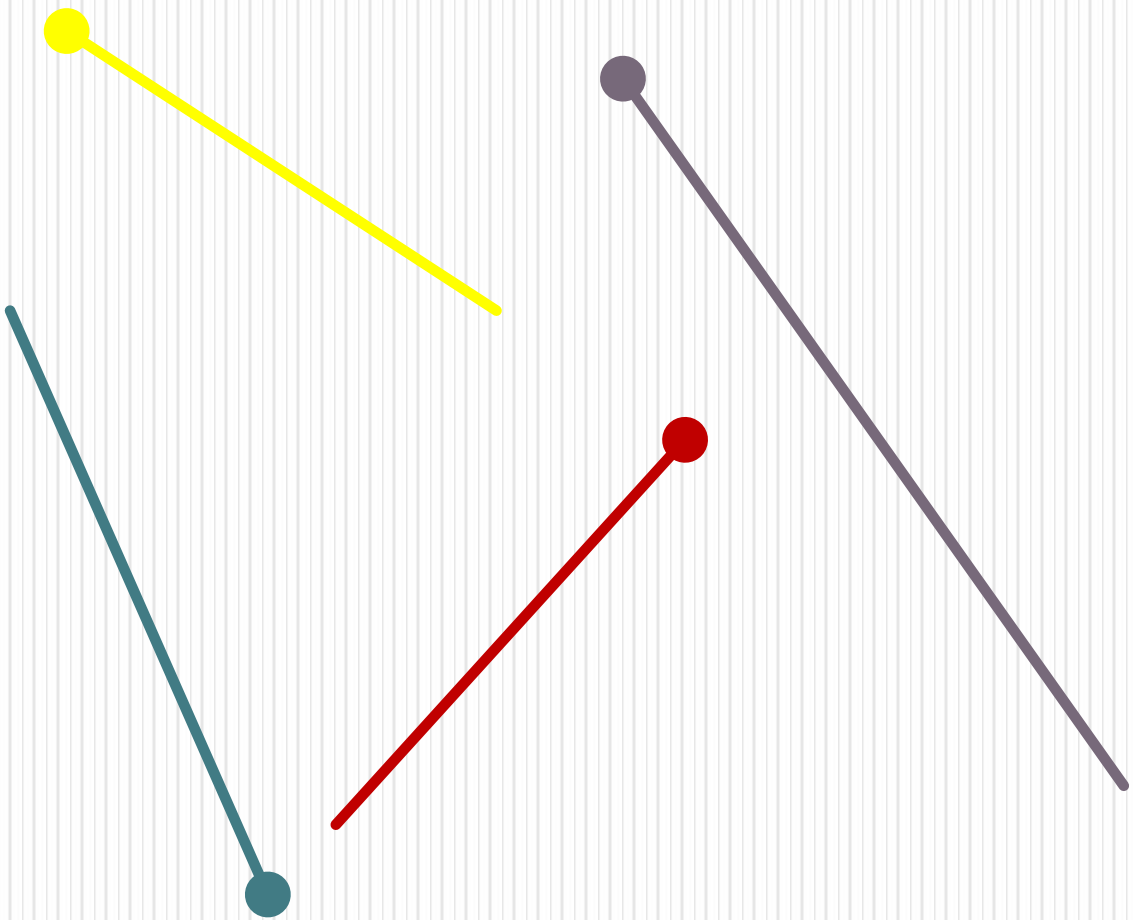

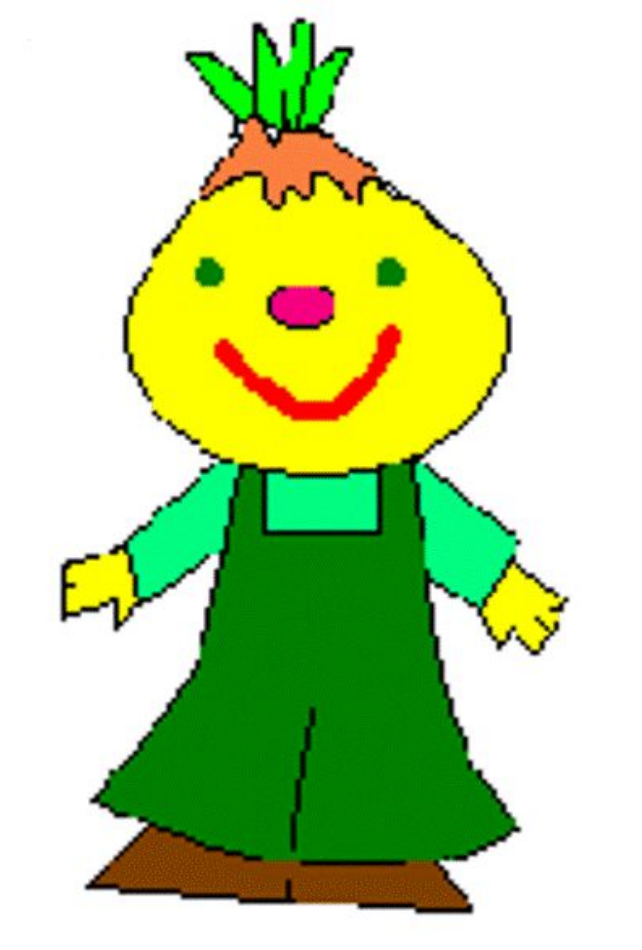

Как называются эти линии?

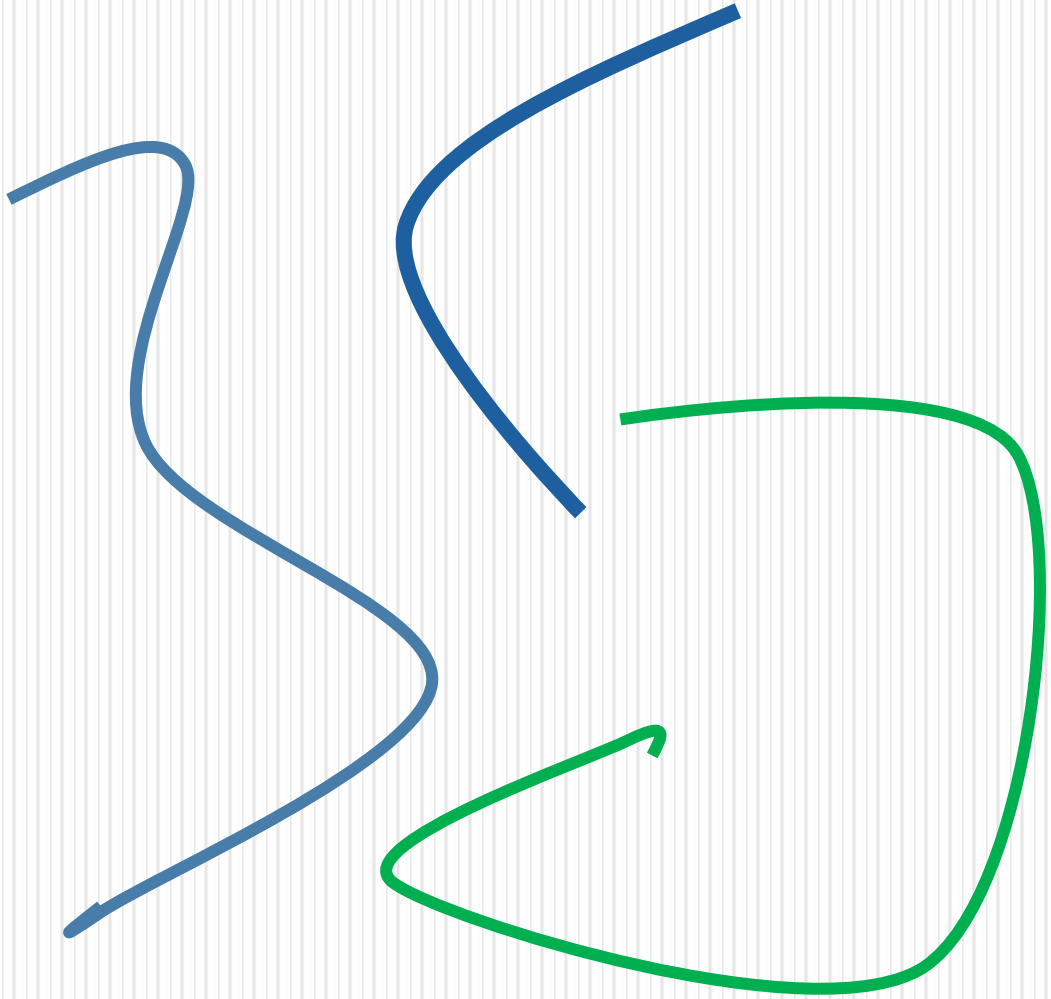

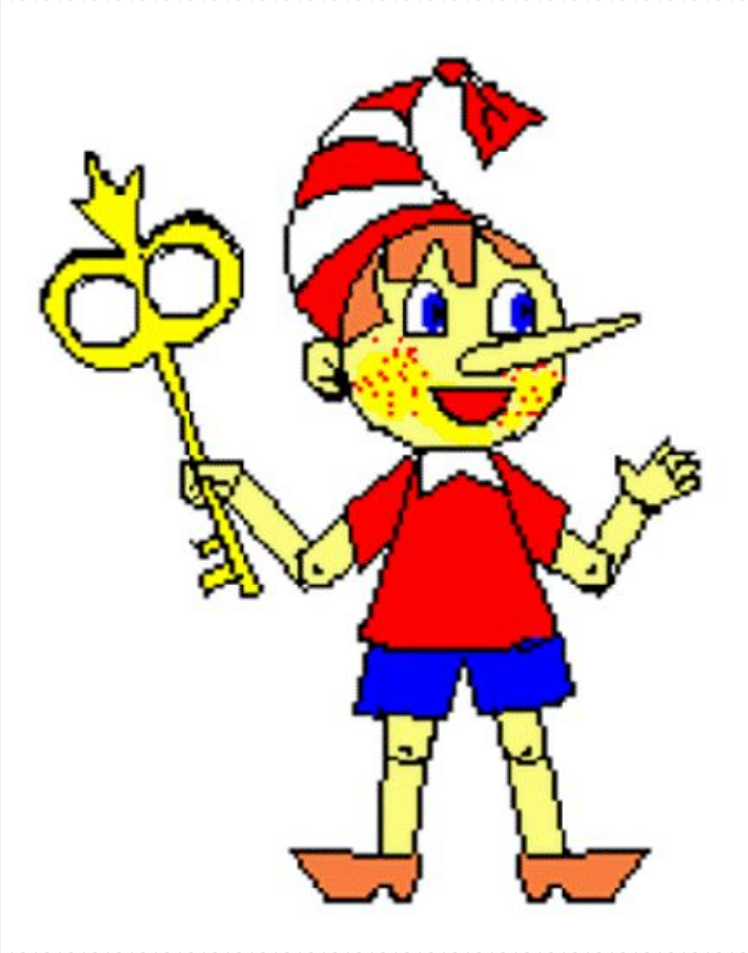

Как называются эти линии?

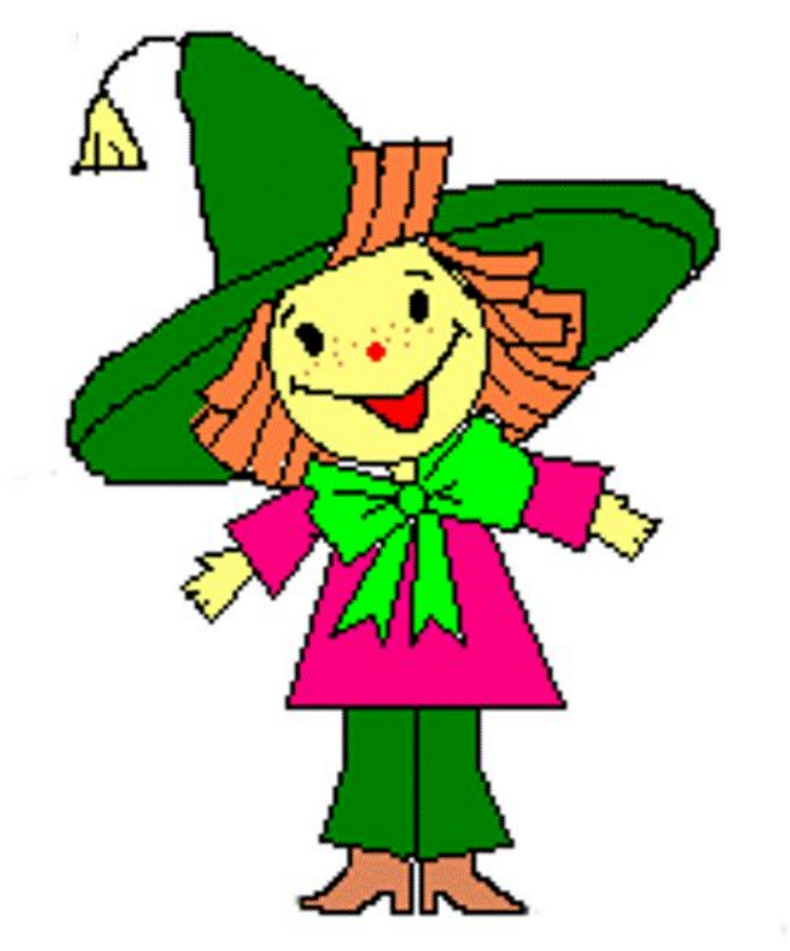

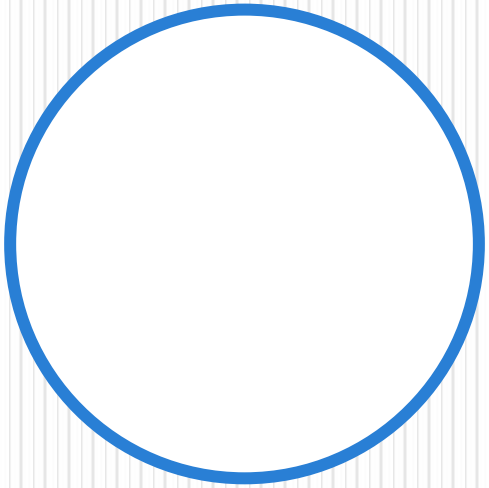

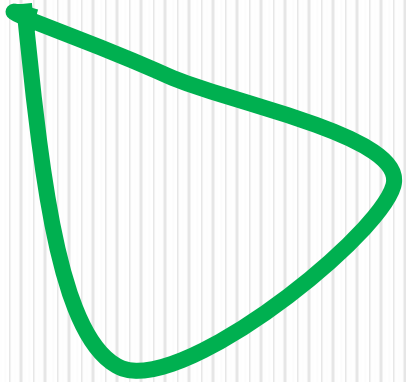

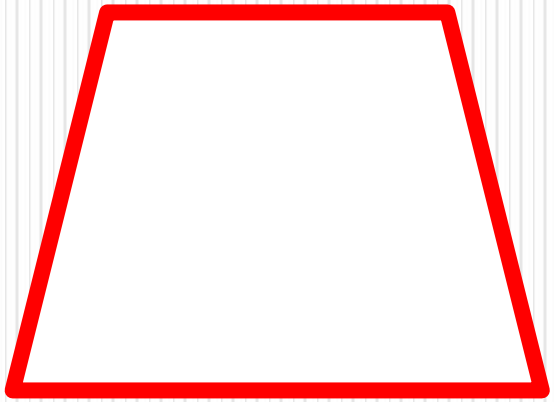

Как называются эти фигуры?

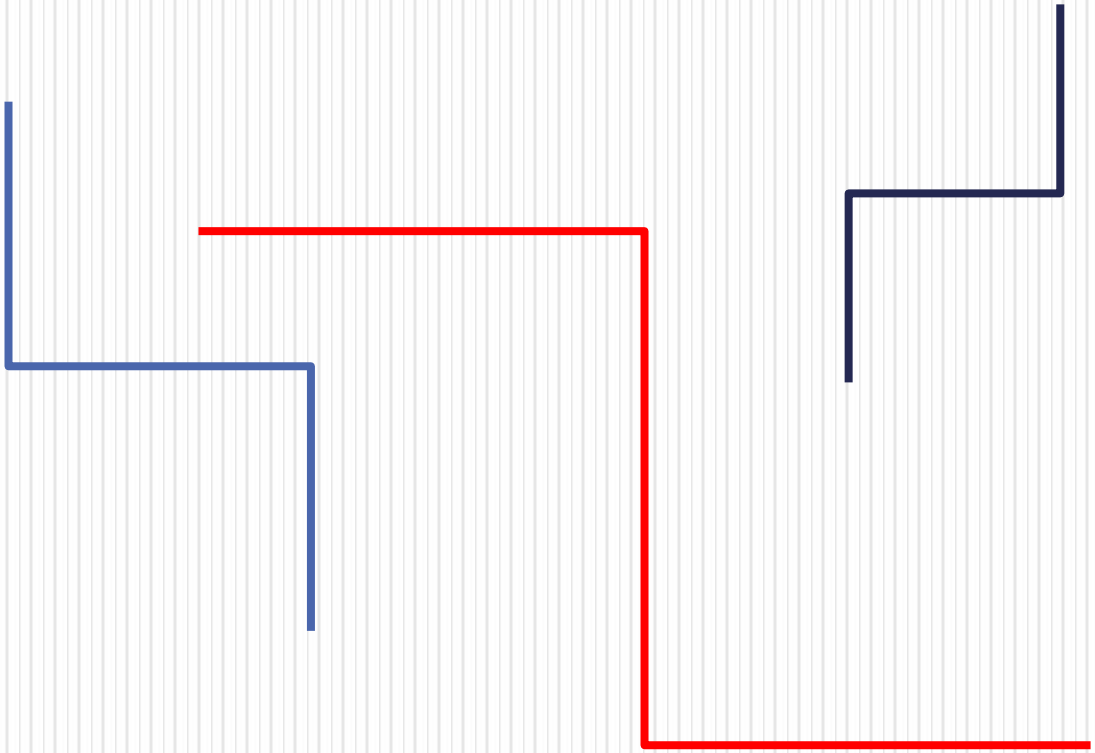

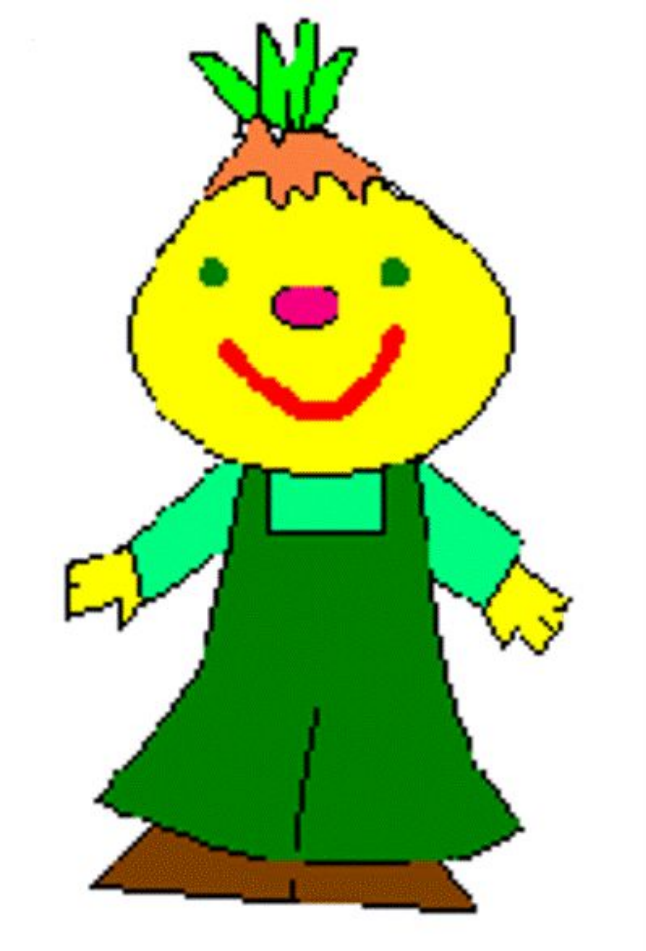

Сколько попугайчиков на рисунке?

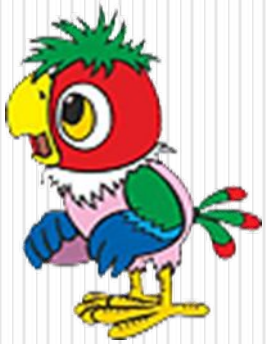

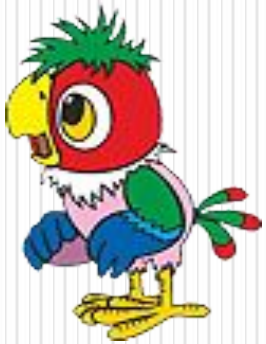

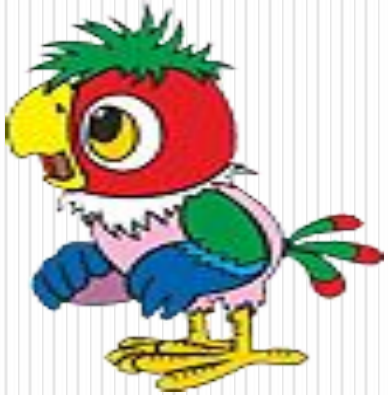

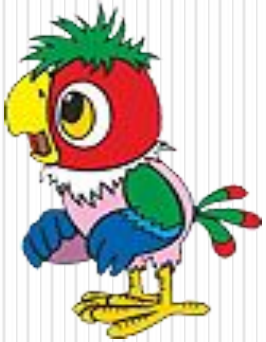

4

Сколько пчелок на рисунке?

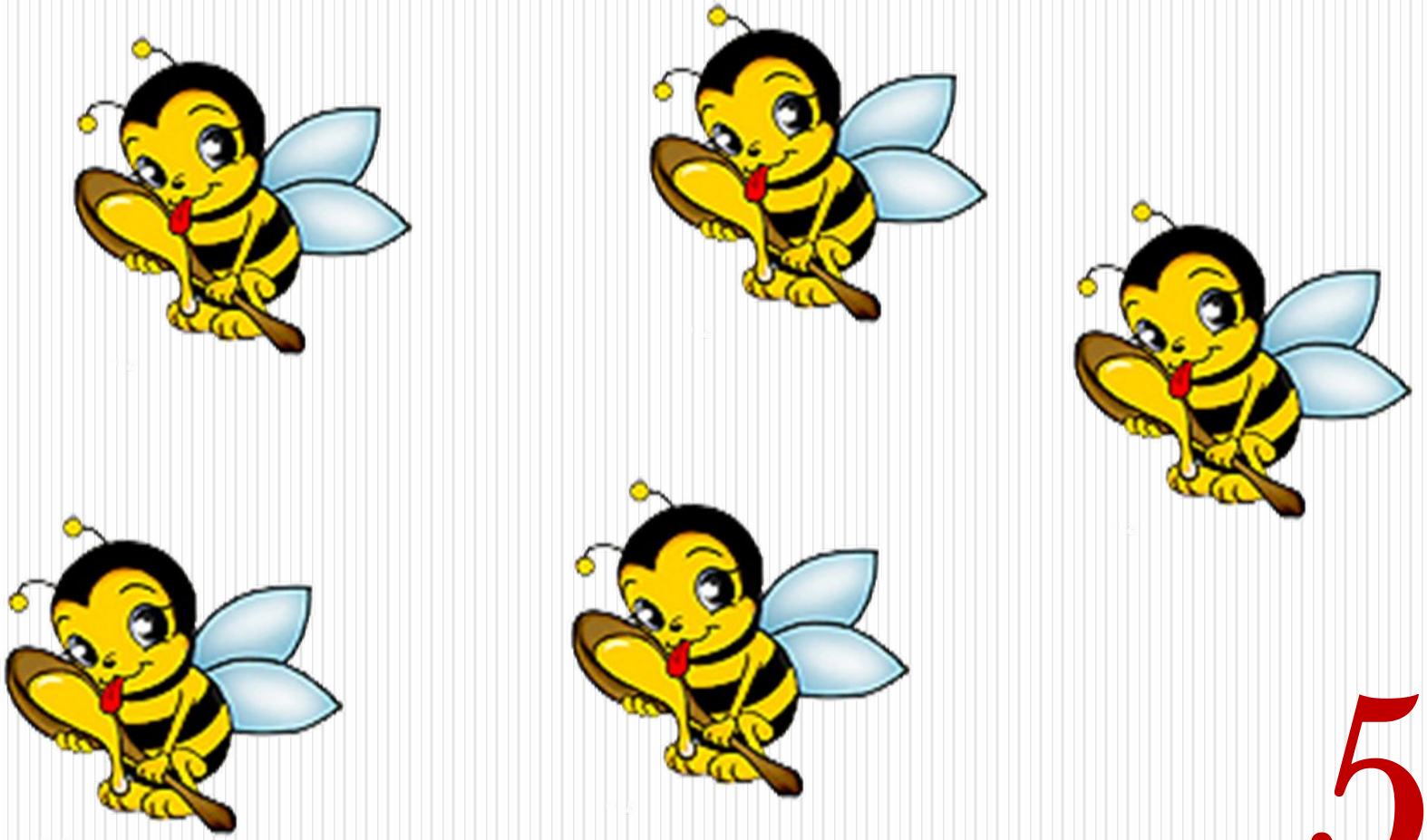

5

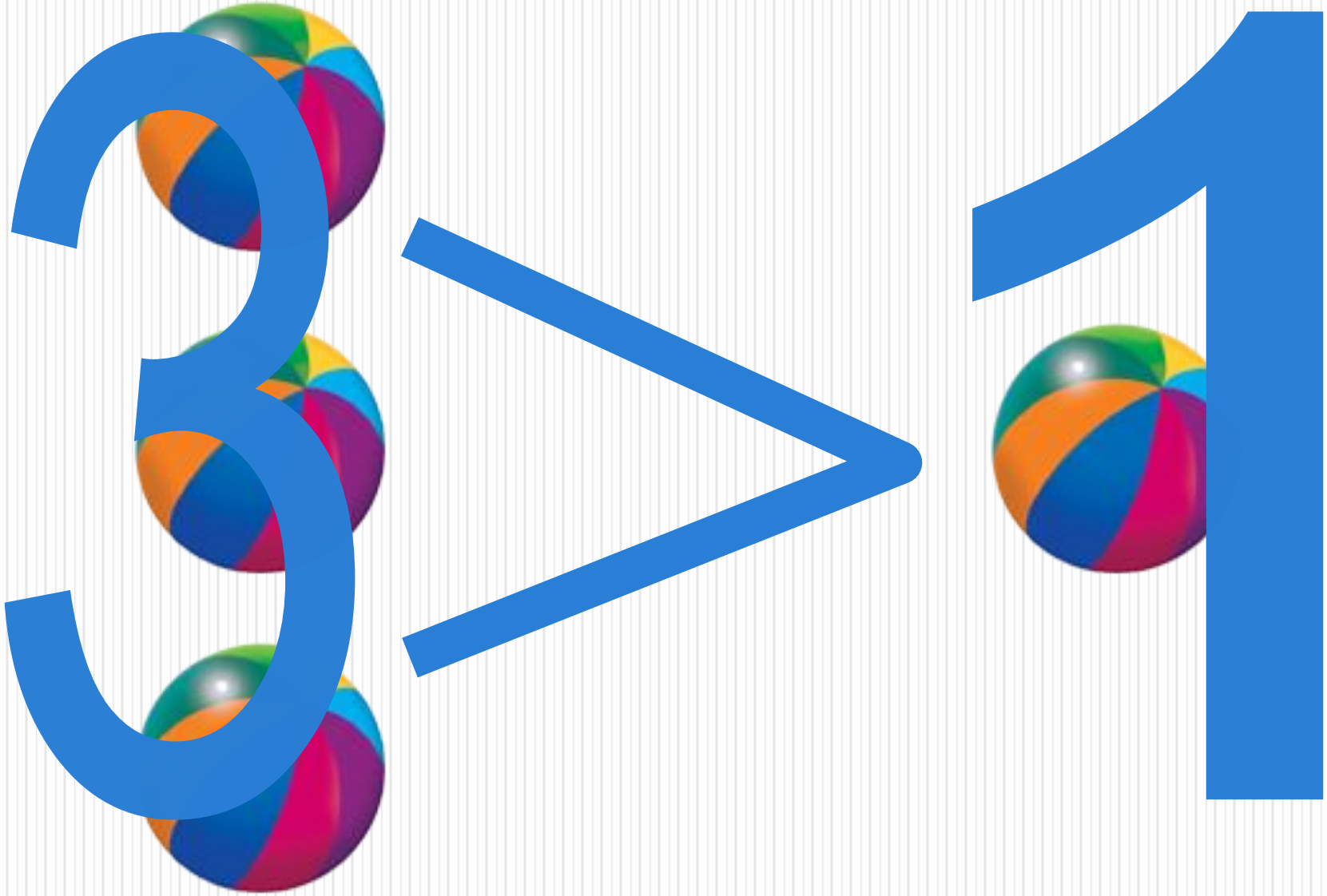
3 > 1

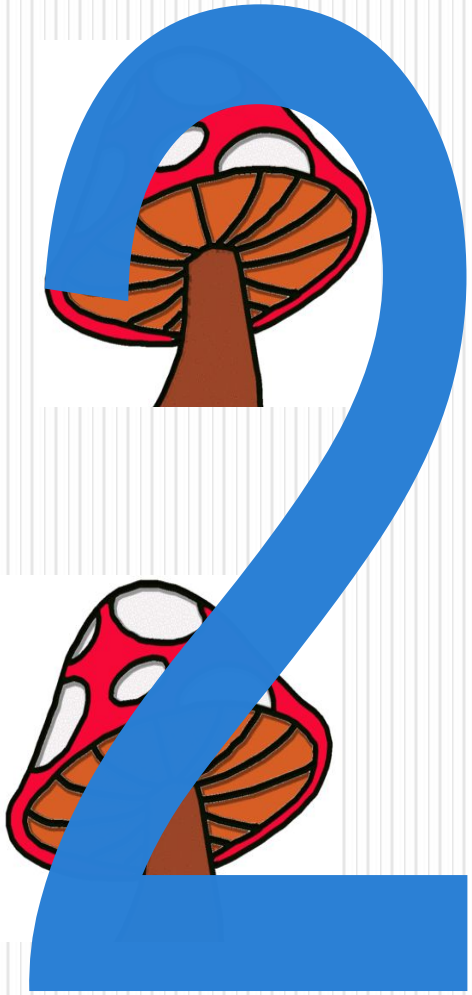

$2 < 4$

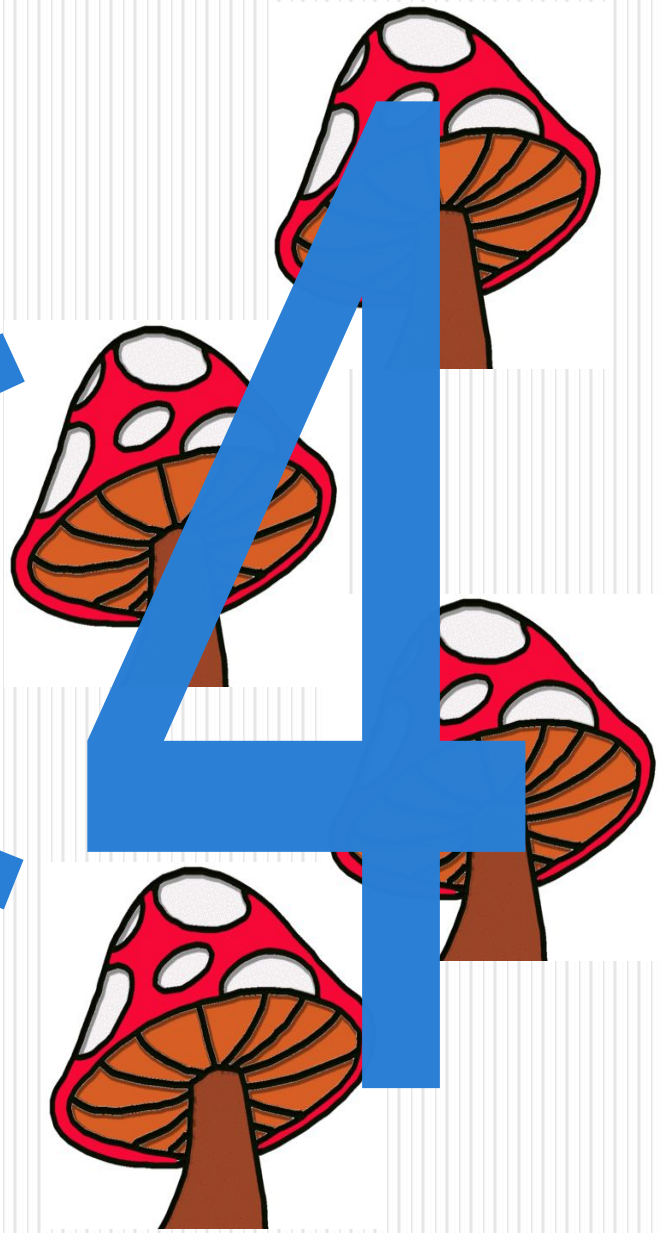

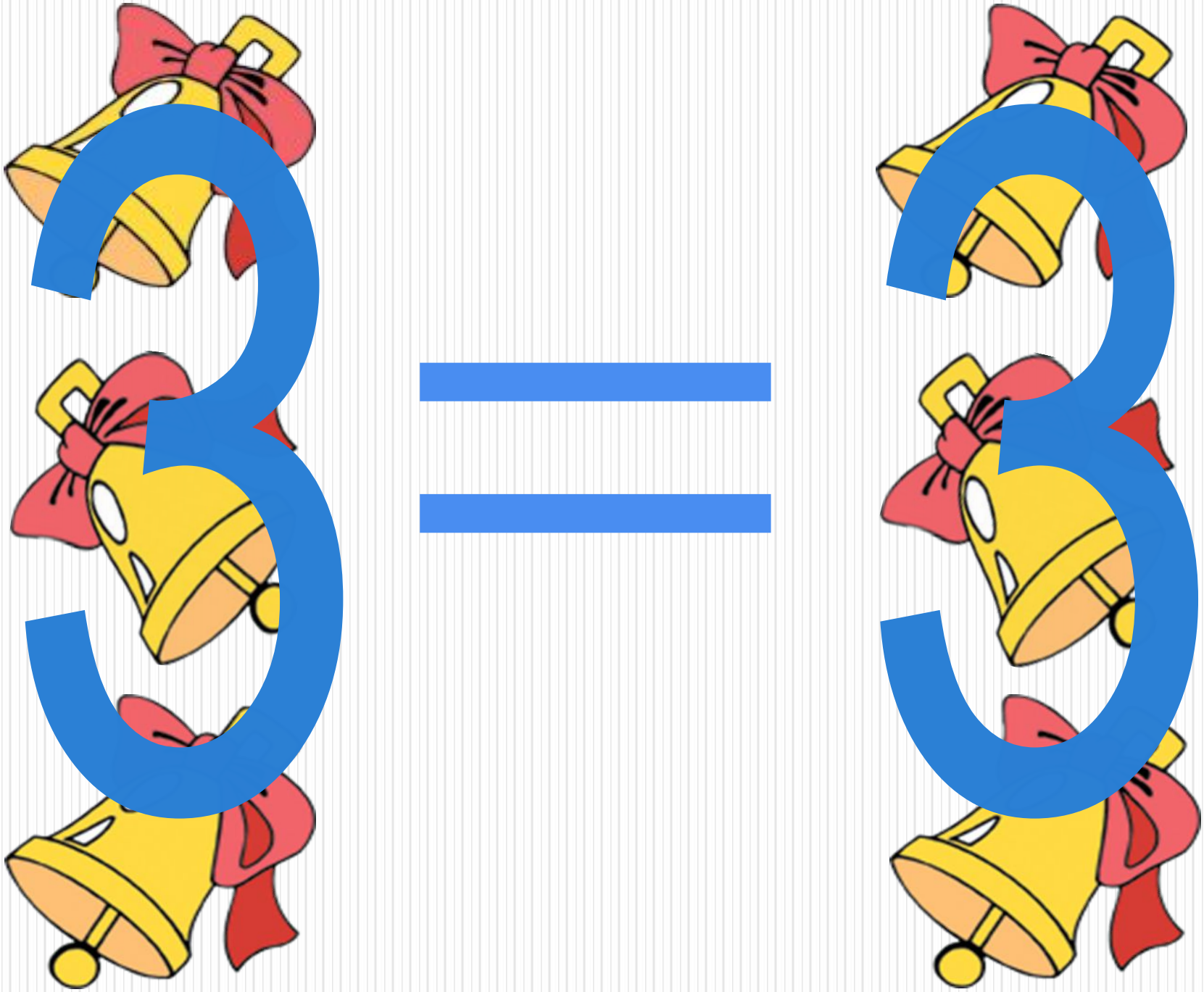
3 = 3

Как называются эти выражения?

- $3>1$
- $3=3$
- $2<4$

Работа по учебнику

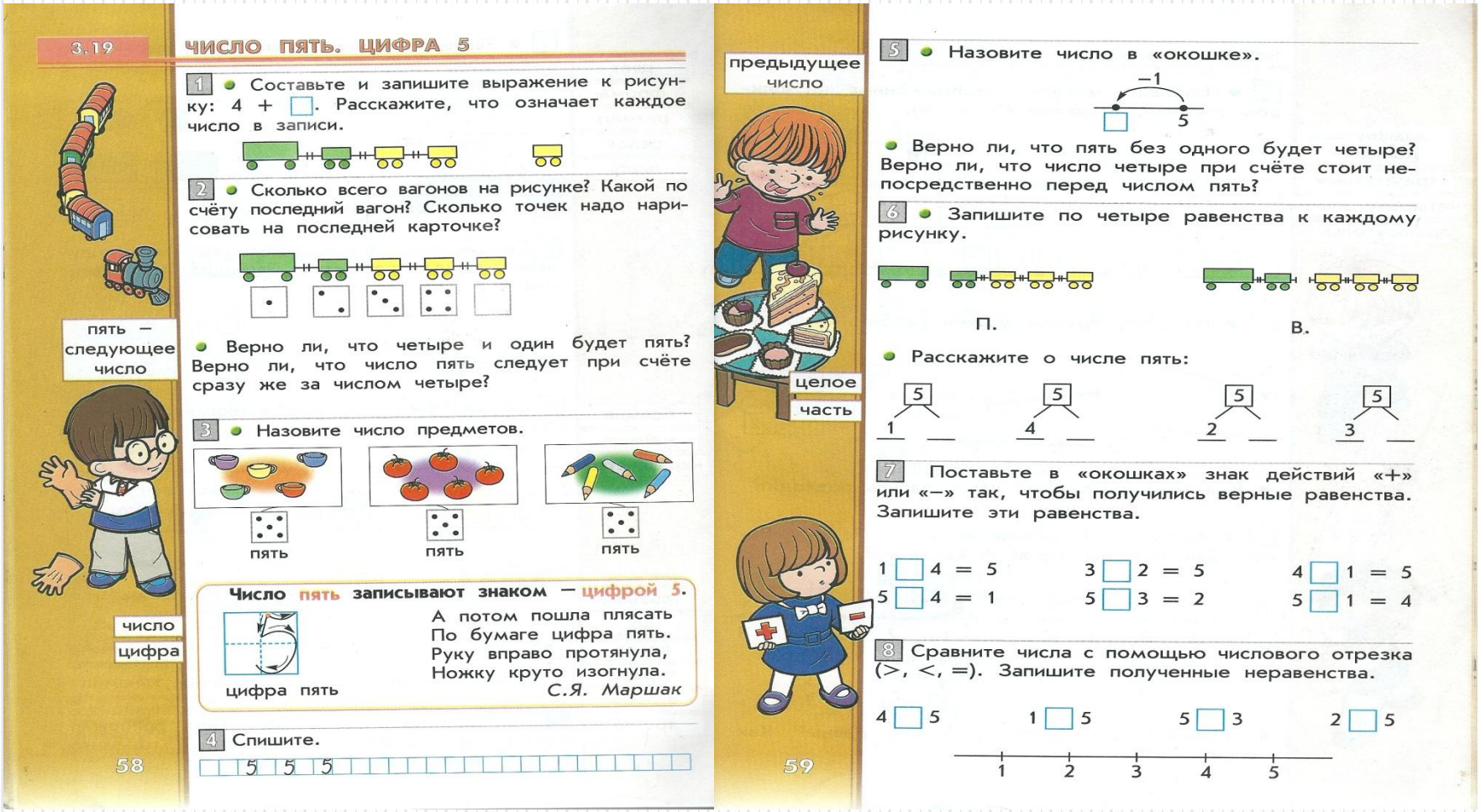

3.19

ЧИСЛО ПЯТЬ. ЦИФРА 5

1 • Составьте и запишите выражение к рисунку: 4 + □. Расскажите, что означает каждое число в записи.

2 • Сколько всего вагонов на рисунке? Какой по счёту последний вагон? Сколько точек надо нарисовать на последней карточке?

• Верно ли, что четыре и один будет пять? Верно ли, что число пять следует при счёте сразу же за числом четыре?

3 • Назовите число предметов.

пять пять пять

Число пять записывают знаком — цифрой 5.

цифра пять

А потом пошла плясать
По бумаге цифра пять.
Руку вправо протянула,
Ножку круто изогнула.
С.Я. Маршак

4 Спишите.

5 5 5

пять — следующее число

число

цифра

58

предыдущее число

целое

часть

59

5 • Назовите число в «окошке».

−1

5

• Верно ли, что пять без одного будет четыре? Верно ли, что число четыре при счёте стоит непосредственно перед числом пять?

6 • Запишите по четыре равенства к каждому рисунку.

П. В.

• Расскажите о числе пять:

5: 1 ___ 5: 4 ___ 5: 2 ___ 5: 3 ___

7 Поставьте в «окошках» знак действий «+» или «−» так, чтобы получились верные равенства. Запишите эти равенства.

1 □ 4 = 5 3 □ 2 = 5 4 □ 1 = 5

5 □ 4 = 1 5 □ 3 = 2 5 □ 1 = 4

8 Сравните числа с помощью числового отрезка (>, <, =). Запишите полученные неравенства.

4 □ 5 1 □ 5 5 □ 3 2 □ 5

1 2 3 4 5

Работа в прописи

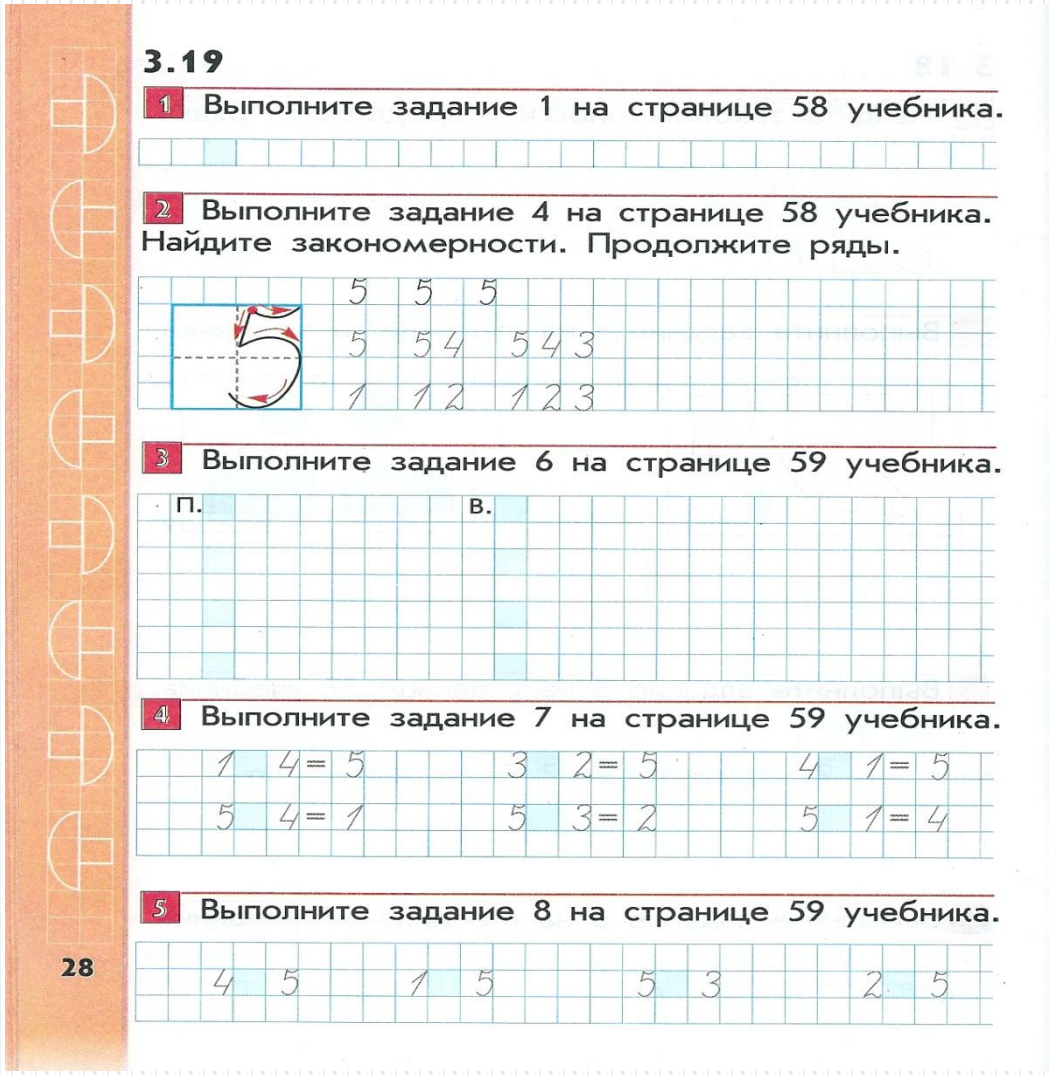

3.19

1 Выполните задание 1 на странице 58 учебника.

2 Выполните задание 4 на странице 58 учебника. Найдите закономерности. Продолжите ряды.

5 5 5

5 5 4 5 4 3

1 1 2 1 2 3

3 Выполните задание 6 на странице 59 учебника.

П. В.

4 Выполните задание 7 на странице 59 учебника.

1 4 = 5 3 2 = 5 4 1 = 5

5 4 = 1 5 3 = 2 5 1 = 4

5 Выполните задание 8 на странице 59 учебника.

4 5 1 5 5 3 2 5

28