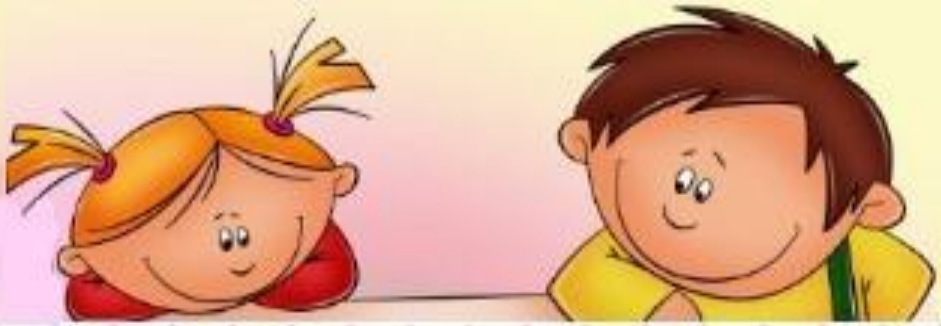

Урок математики 2 класс

Учитель: Карпунина И. Н.

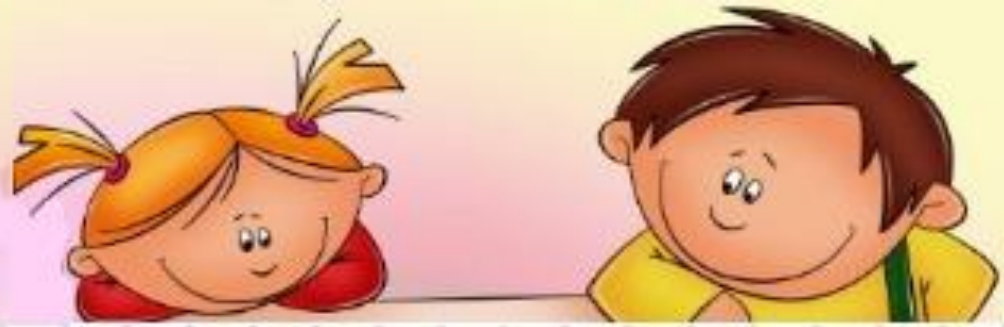

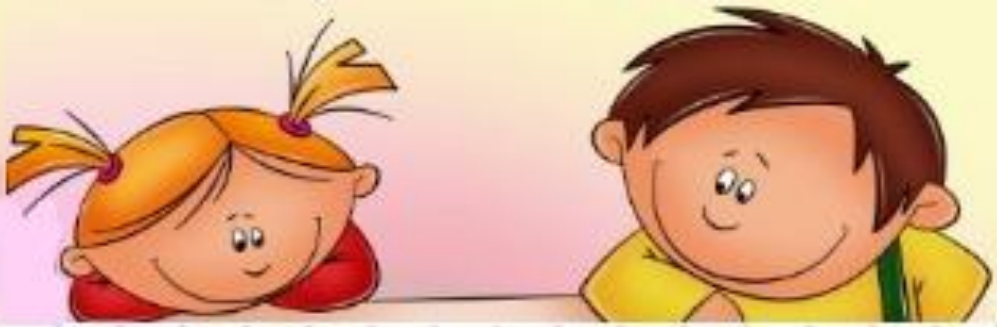

57+ 9 =66

63- 7 = 56

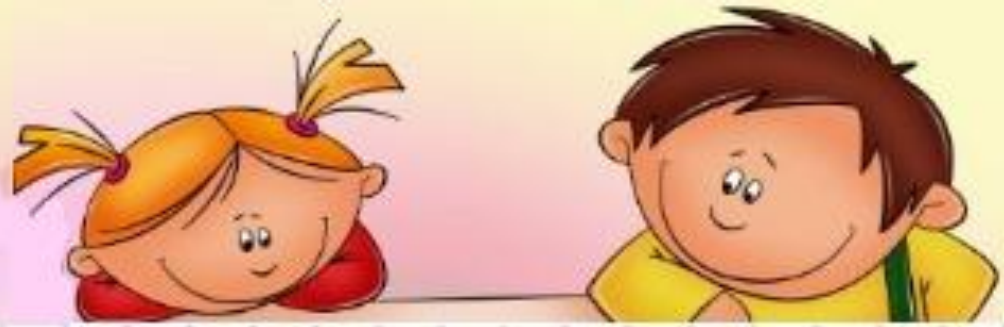

45+ 39 = 84

36+14 = 50

80 -

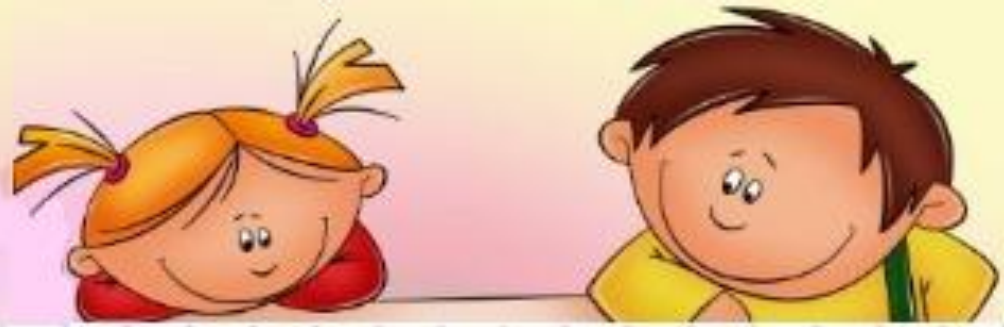

51 = 29

96-91 = 5

99 -

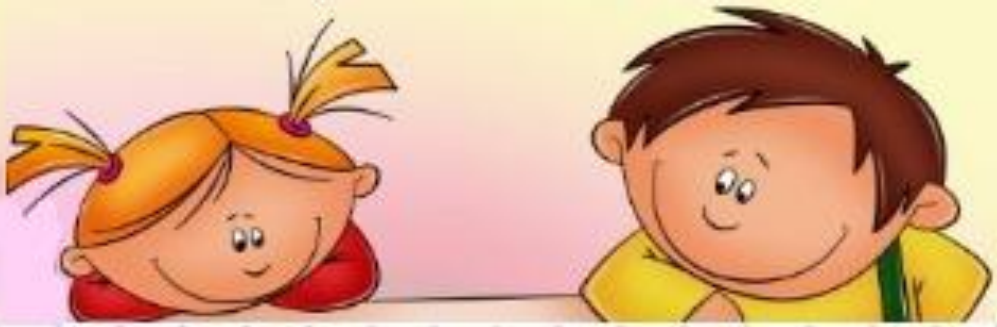

5 = 94

68 + 20 = 88

67 -

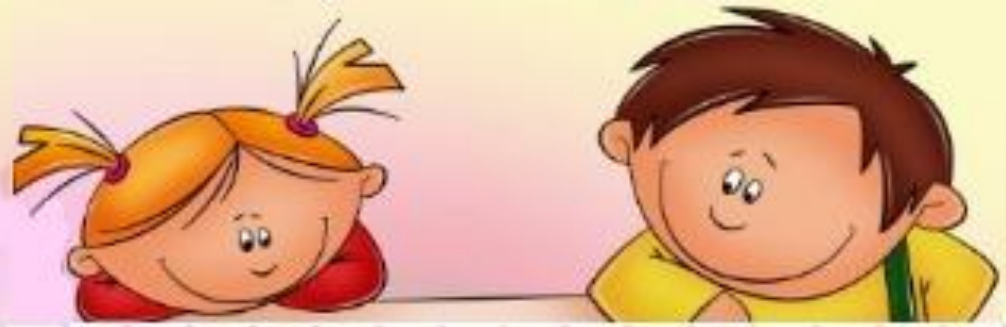

47 = 20

82 - 80 = 2

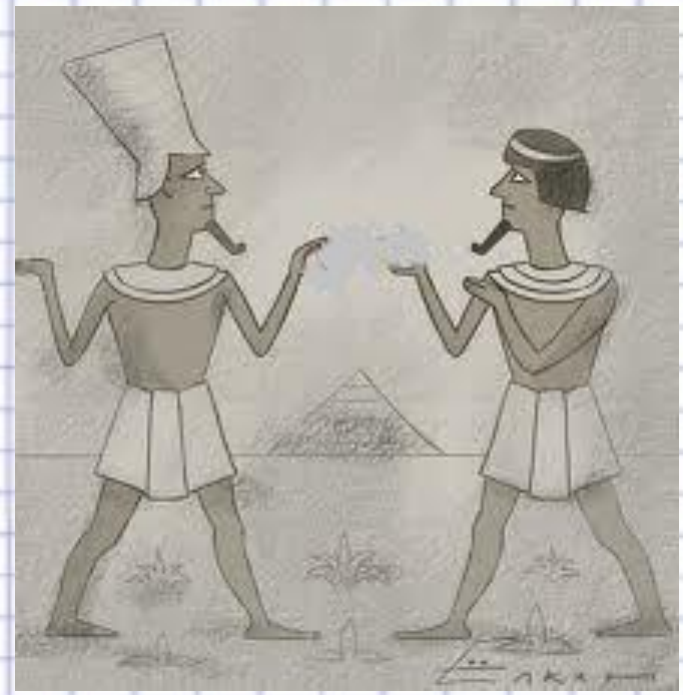

В древнем Египте границы земельных участков измеряли ходьбой.

Египтяне шли по границе своего участка и измеряли его. Так и появилось слово: «*пери*» – ходить, «*метрос*» – измерять.

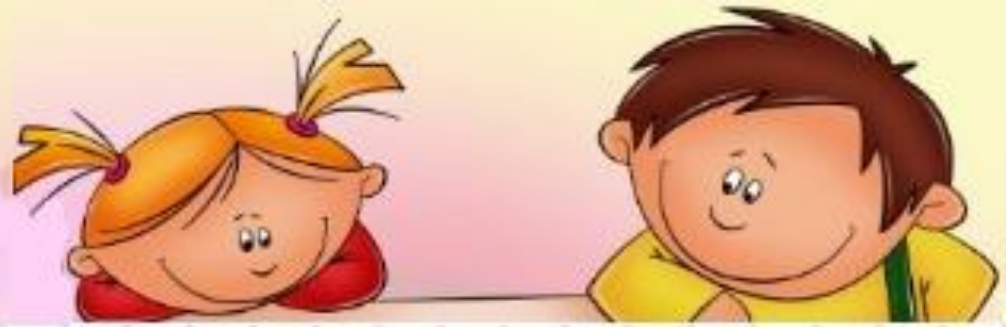

15 СМ

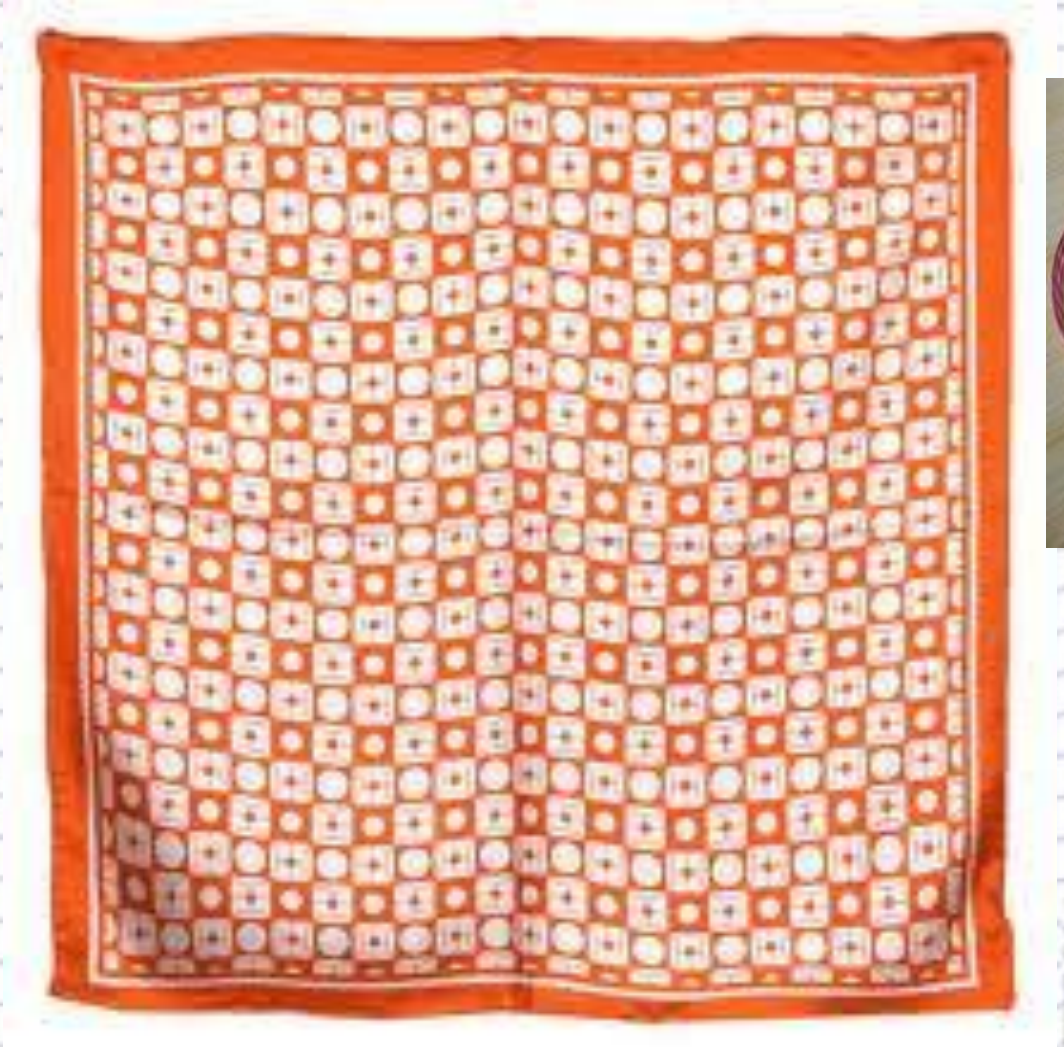

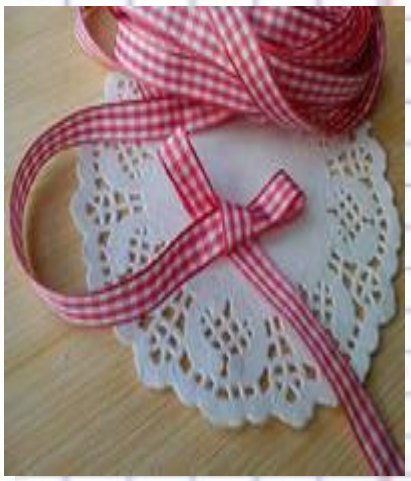

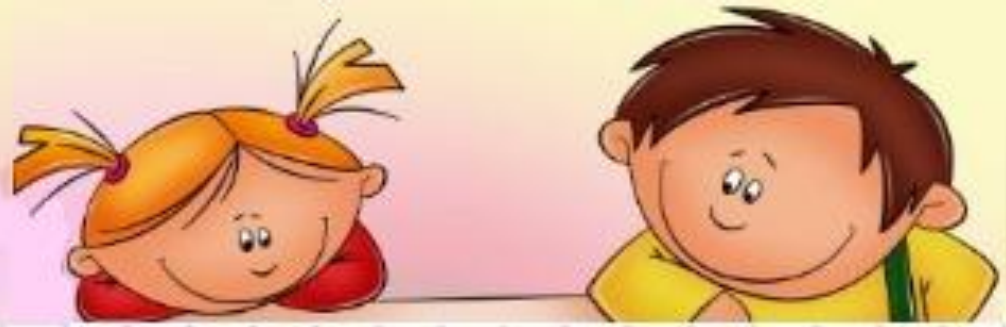

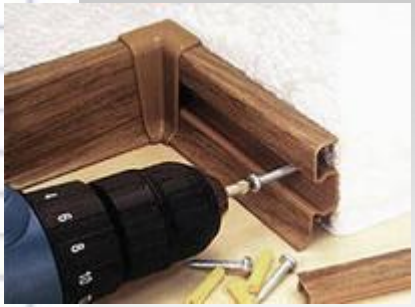

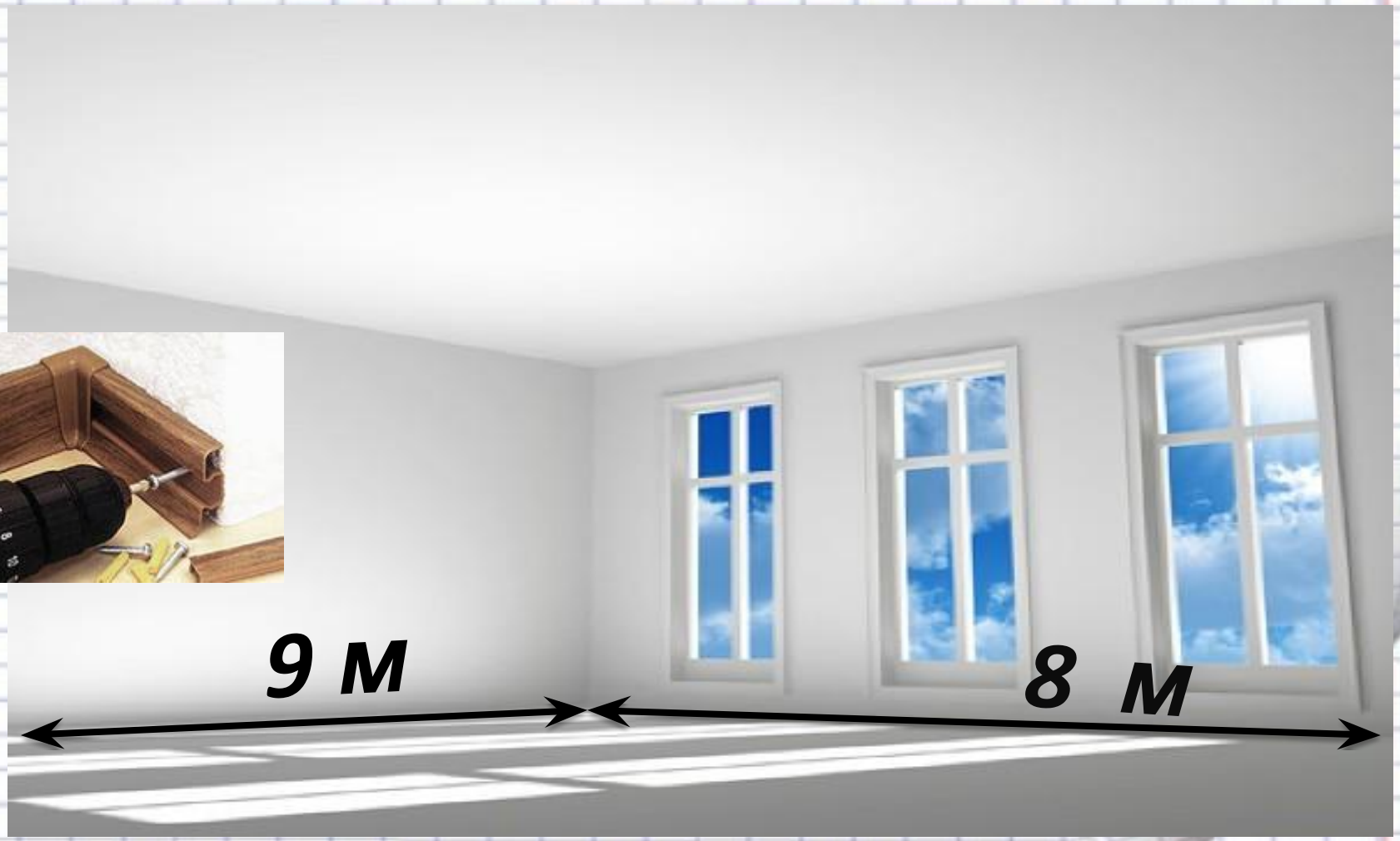
9 м

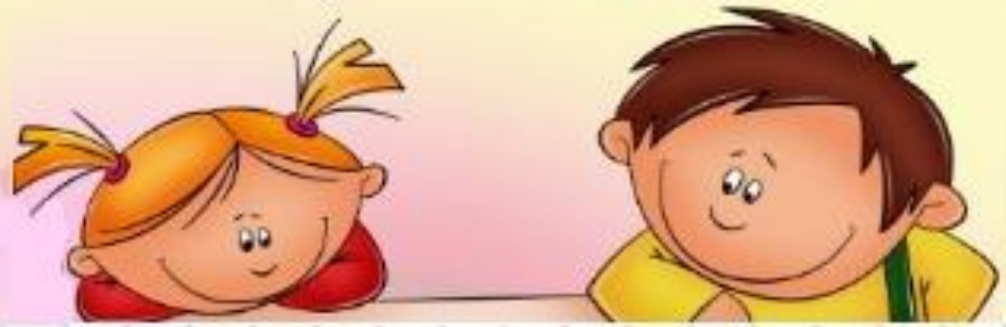

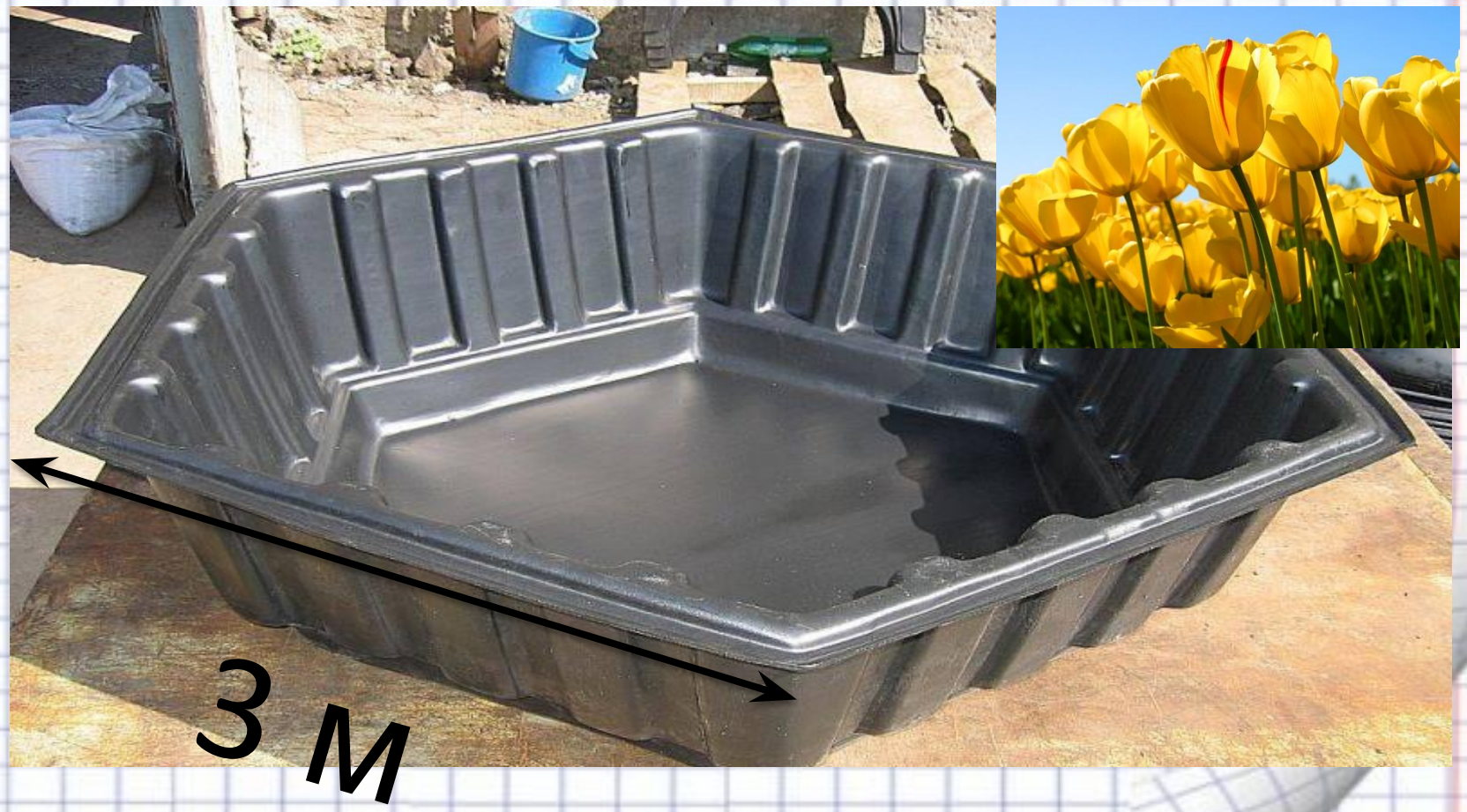

8 м

3 м

Проверь себя

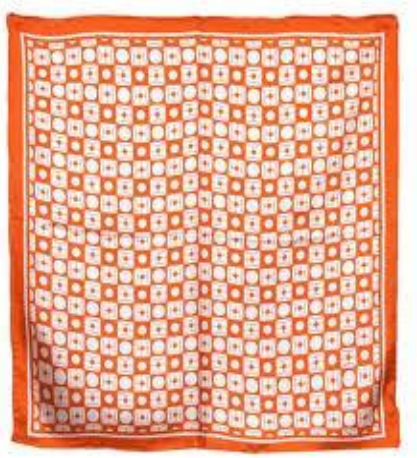

P = 15+15+15+15 = 60 (см)

P = 9+8+9+8 = 34 (м)

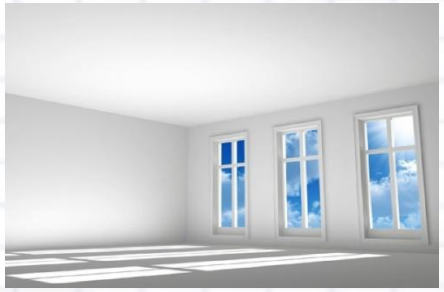

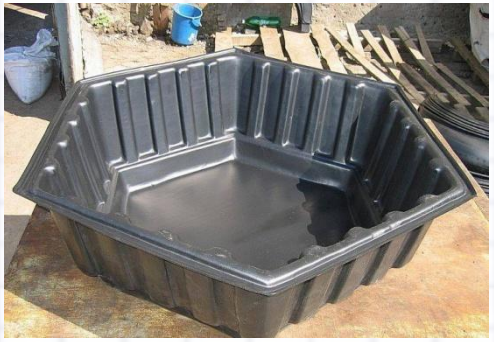

P = 3 +3+3+3+3+3= 18 (м)

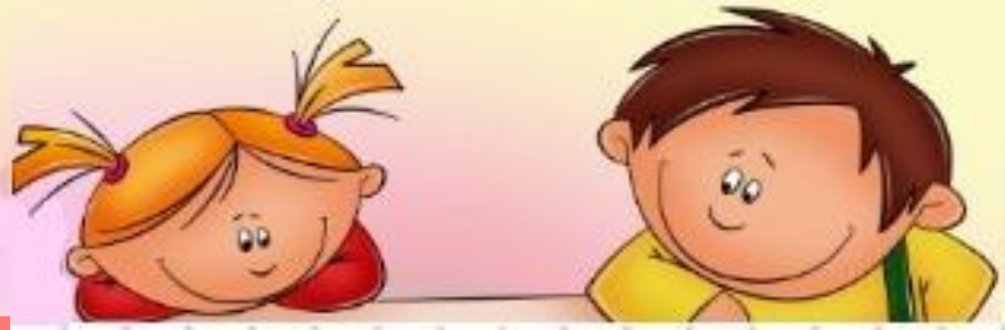

Периметр

Периметр **– это сумма всех длин сторон многоугольника.**

Периметр обозначается *буквой латинского алфавита – Р (пэ), измеряется в см, дм, м, км.*

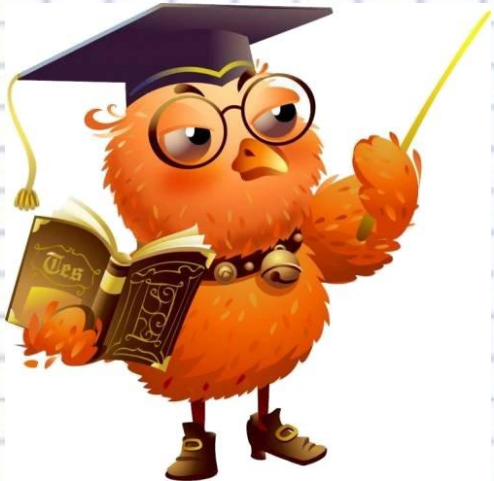

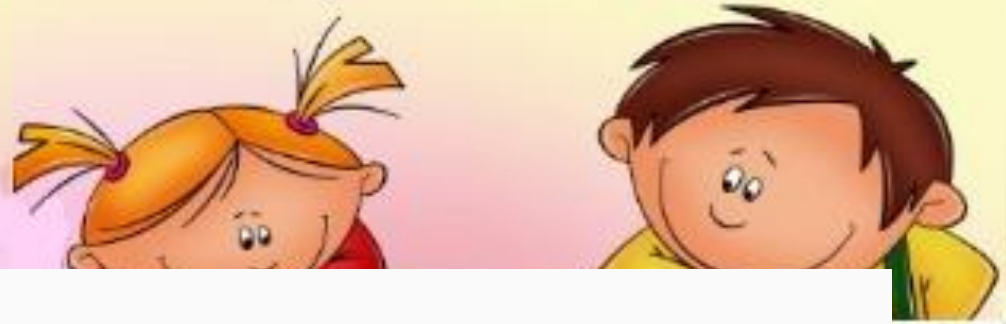

Лю[illegible]ужно

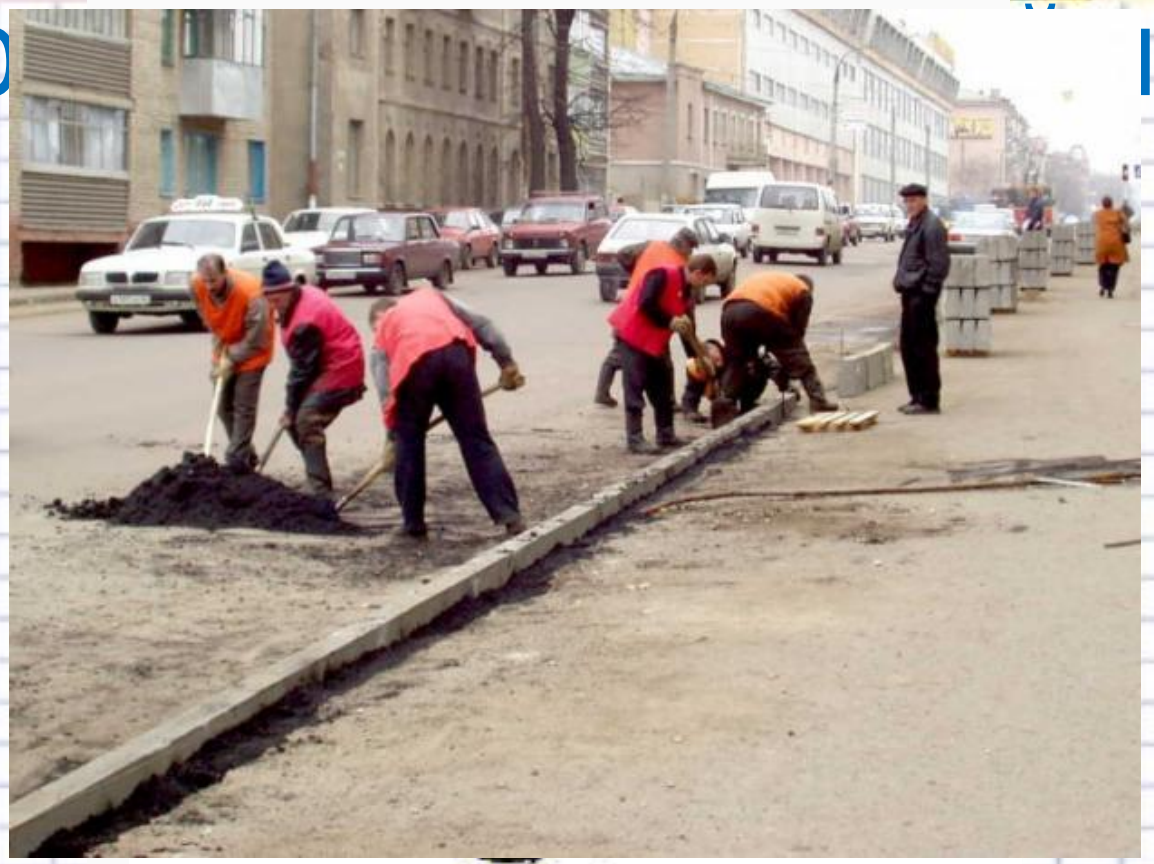

дорожа[illegible]чему

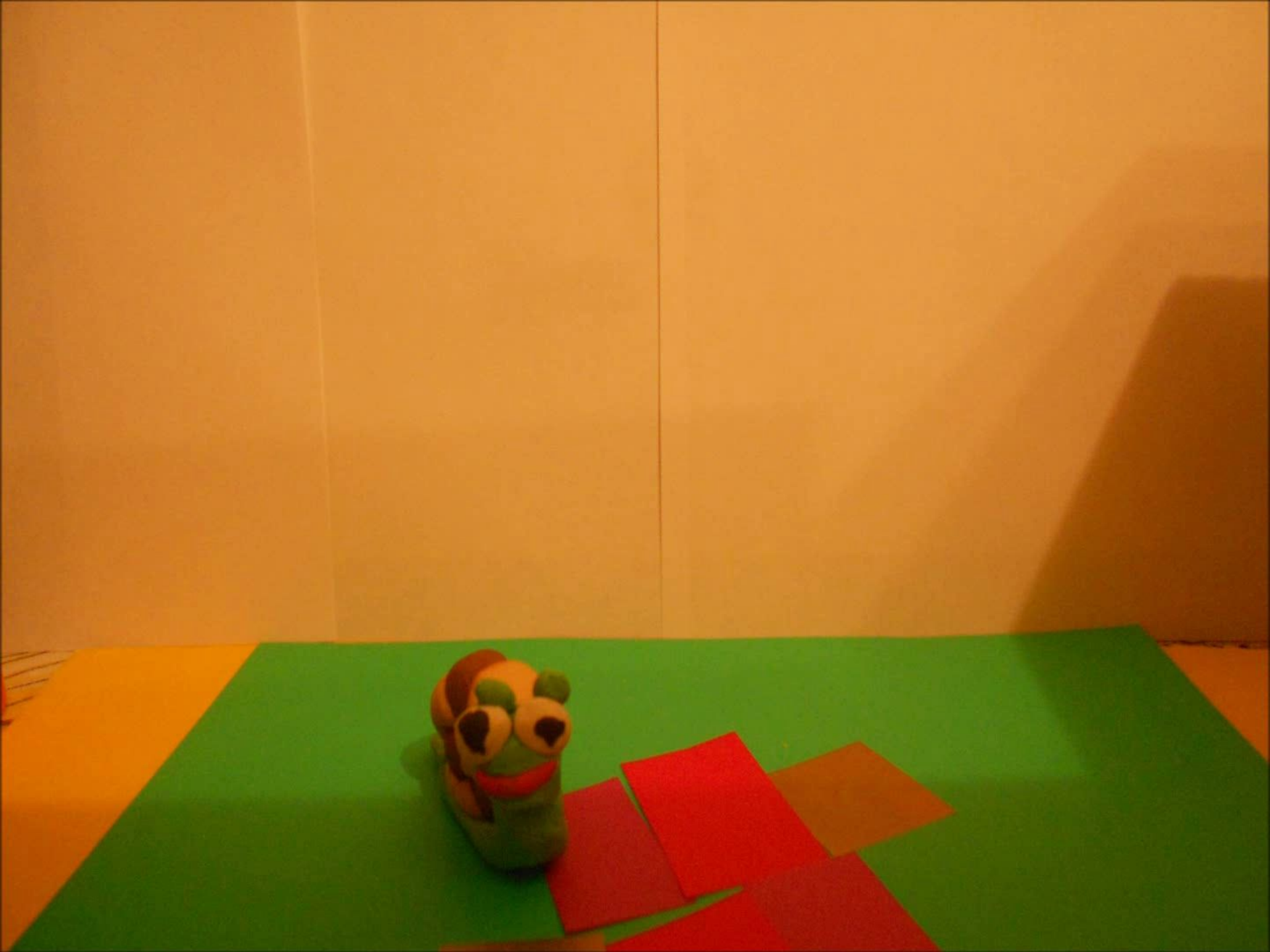

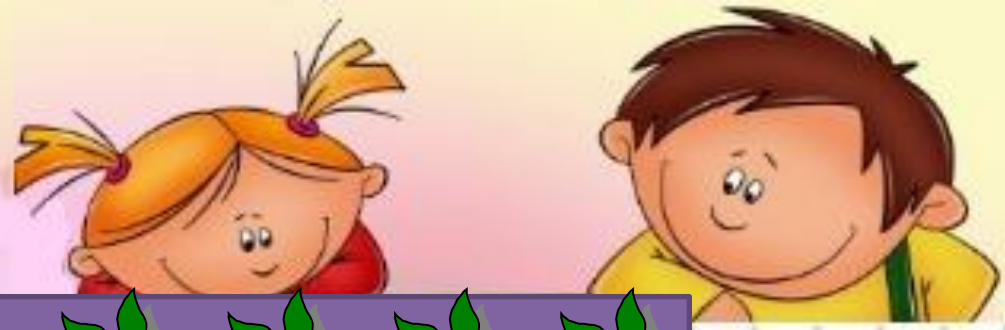

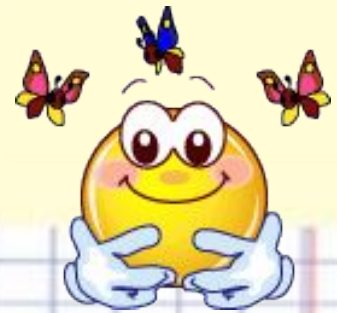

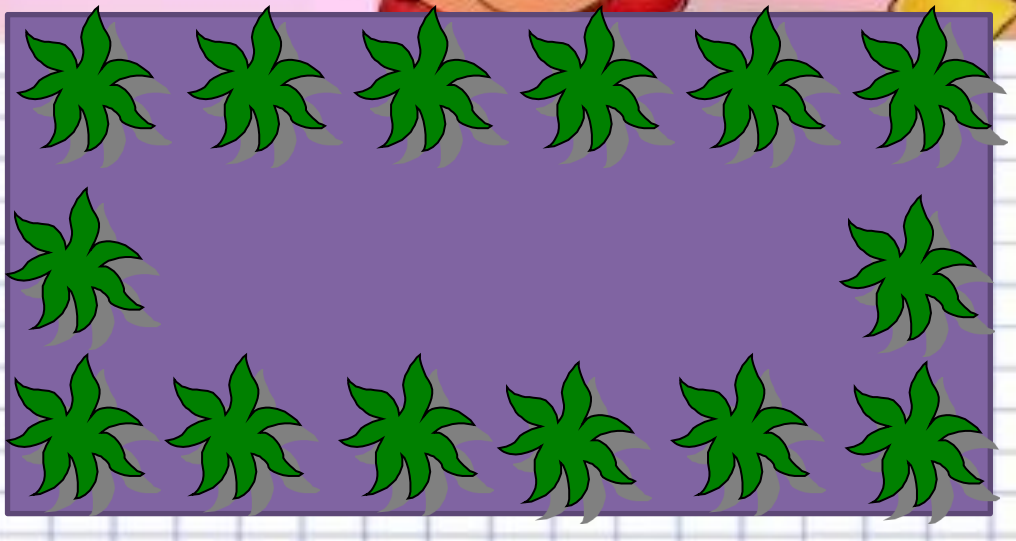

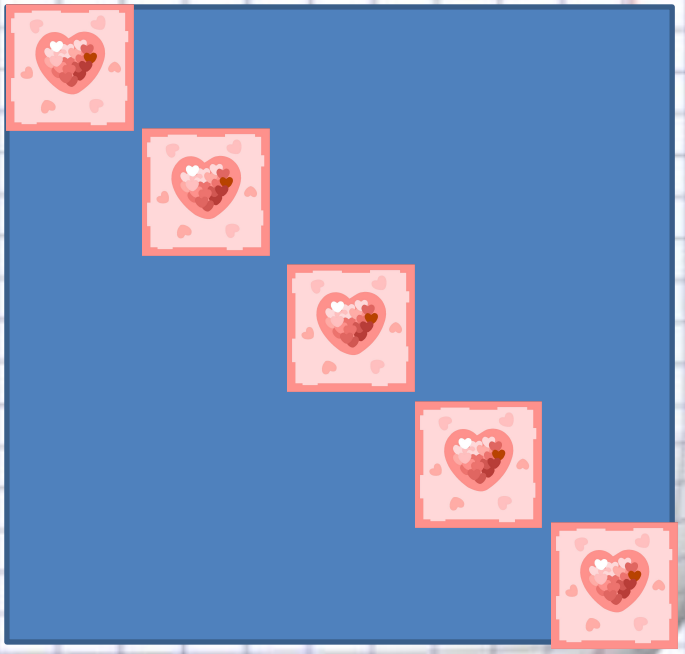

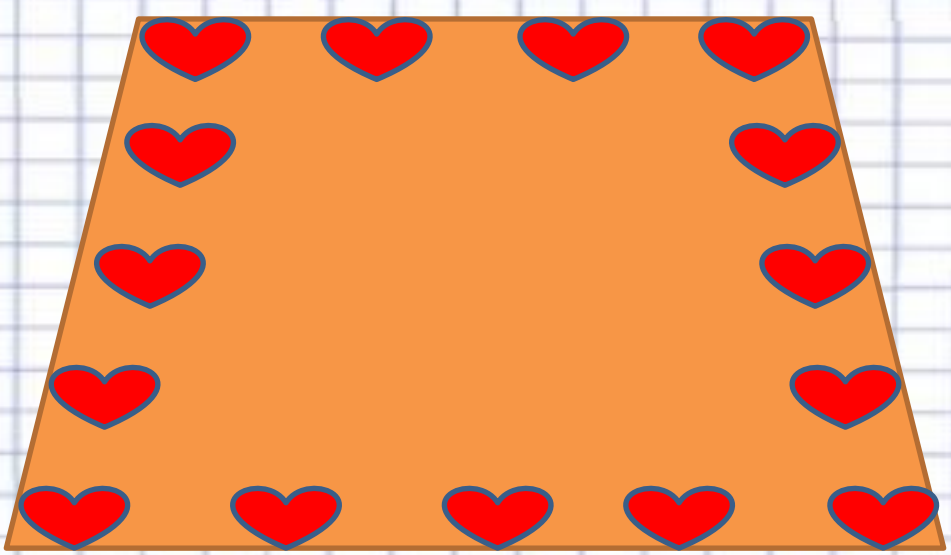

ИГРА «НАЙДИ ОШИБКУ»

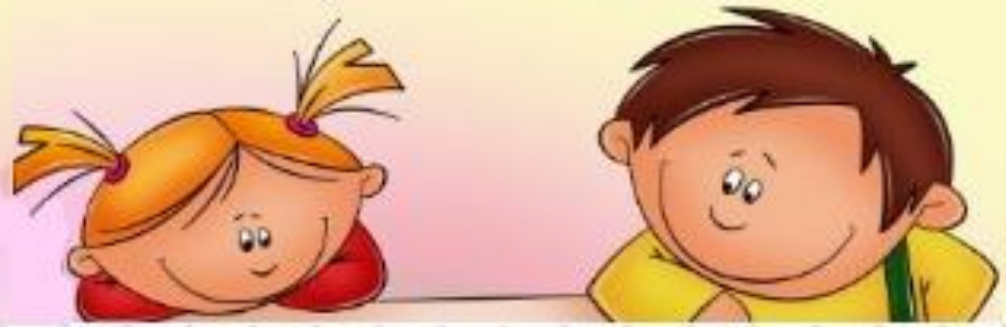

Молодцы

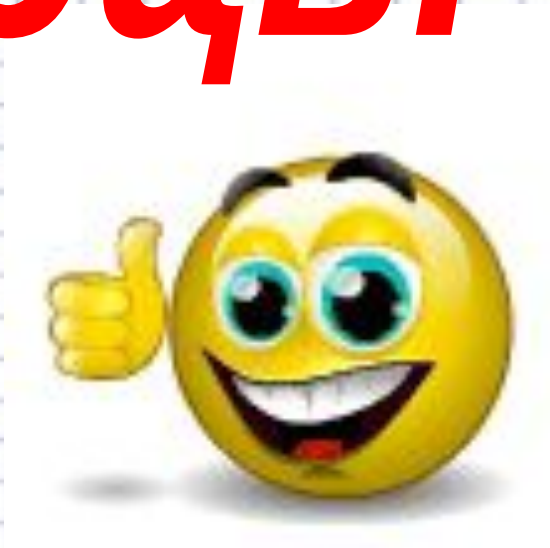

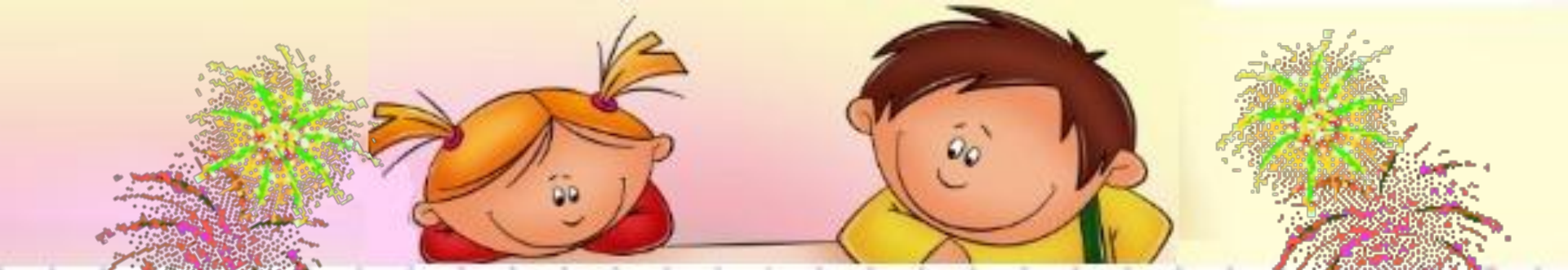

СПАСИБО!

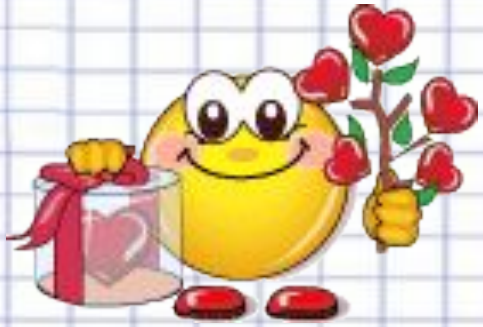

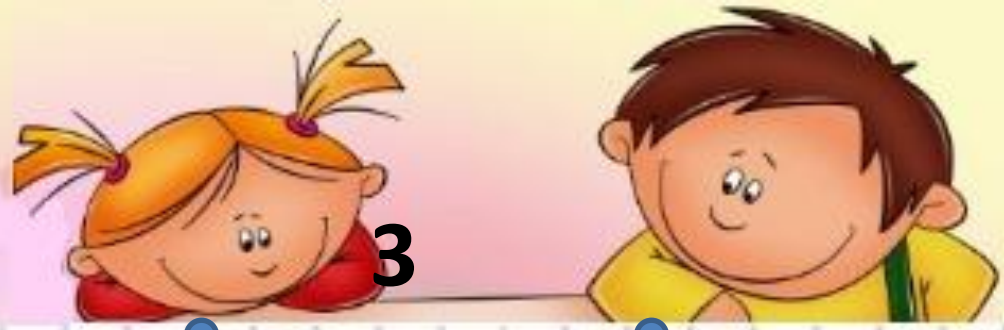

3

5

4

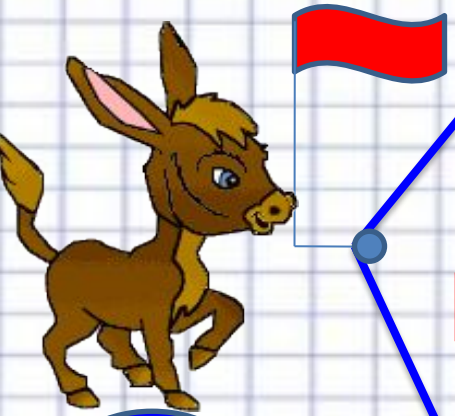

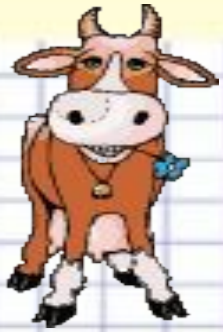

12

Какую форму имеет беговая дорожка?

Кто сколько пробежал?

Узнайте длину беговой дорожки?

6

30

5

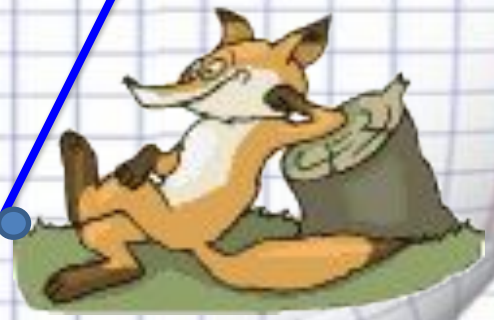

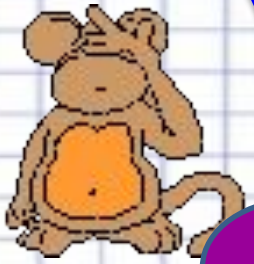

7

25

18