Найдите сумму чисел 25 и 37

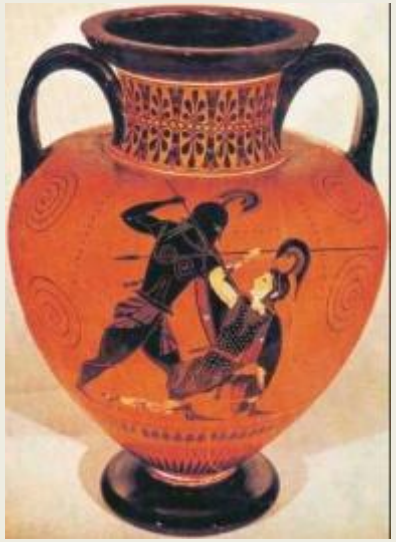

62

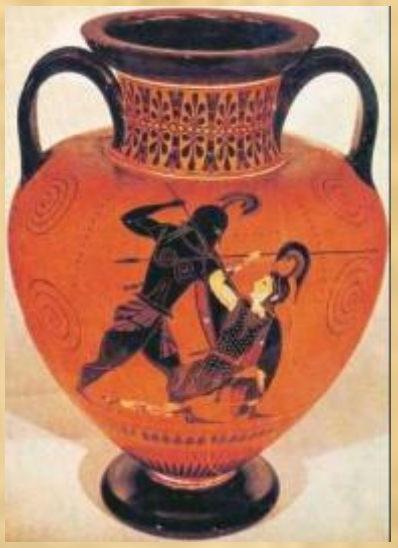

Увеличьте 45 на 28

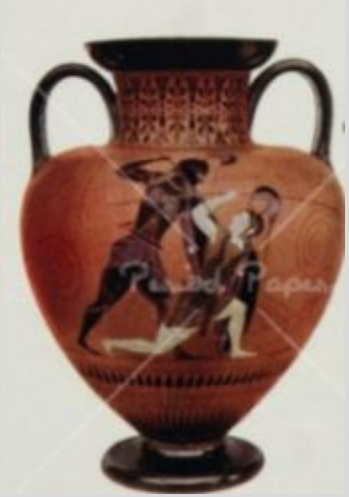

73

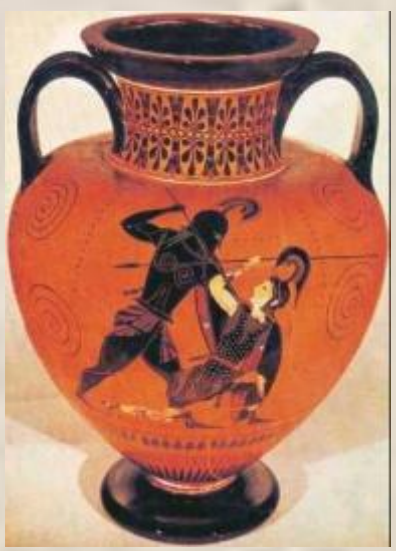

Уменьшите 92 на 23.

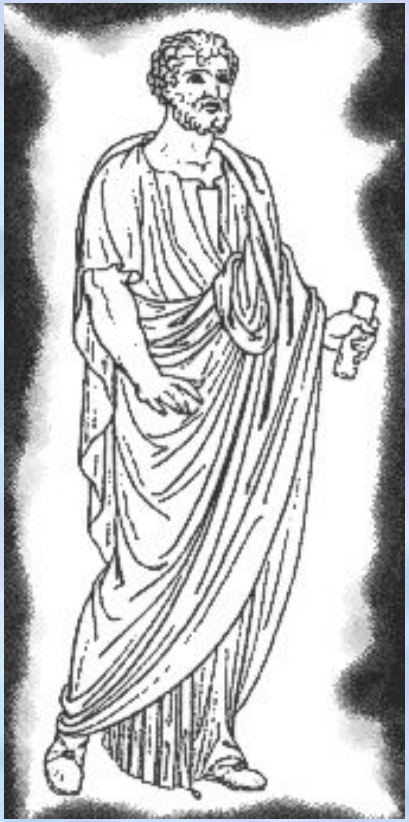

69

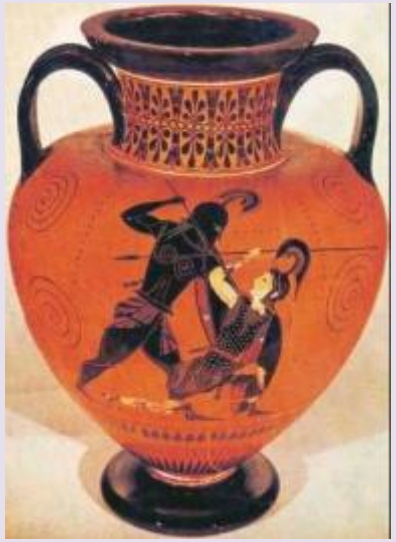

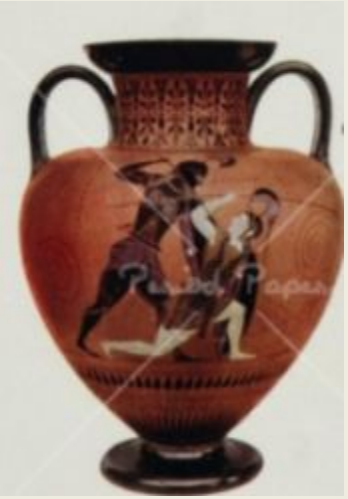

Сумма чисел равна 56,
первое слагаемое – 18.
Чему равно второе слагаемое?

38

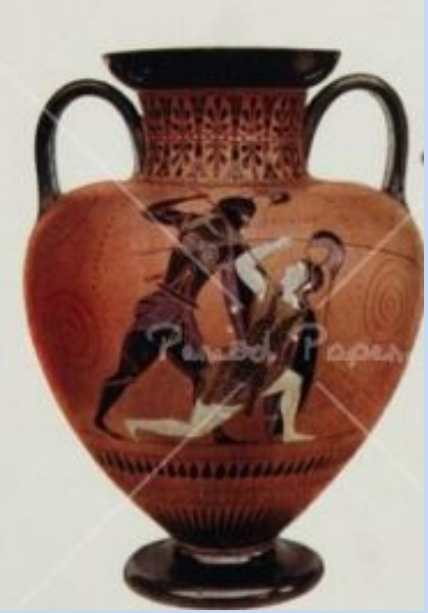

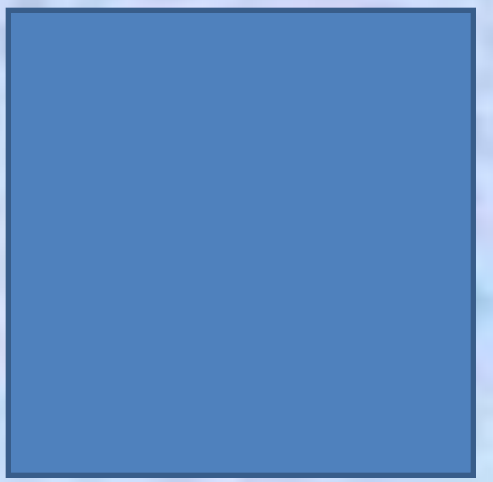

Периметр квадрата 16 см

Чему равна длина одной стороны?

4

CM

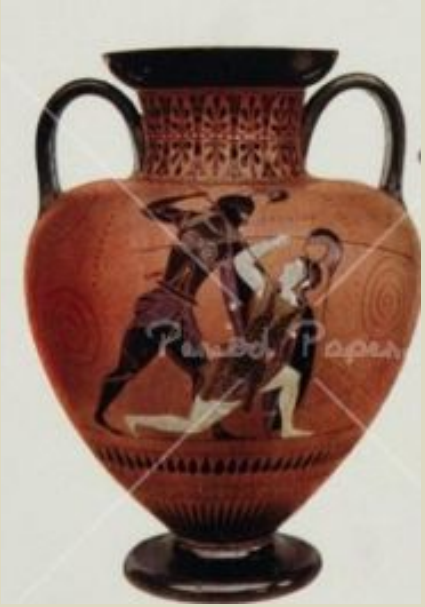

Найдите разность чисел 28 и 27

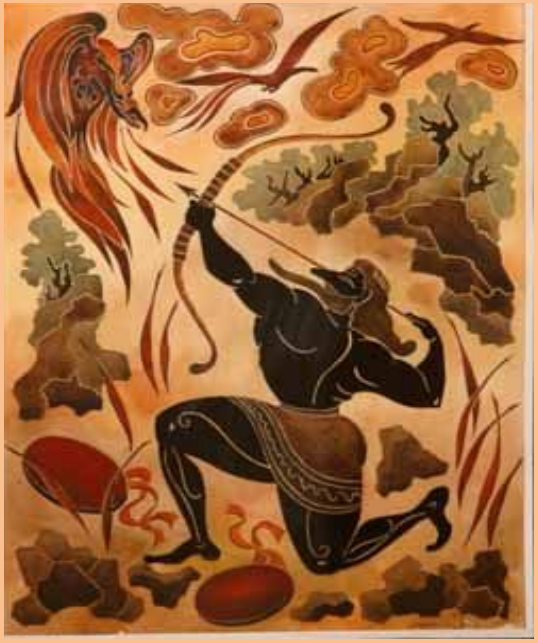

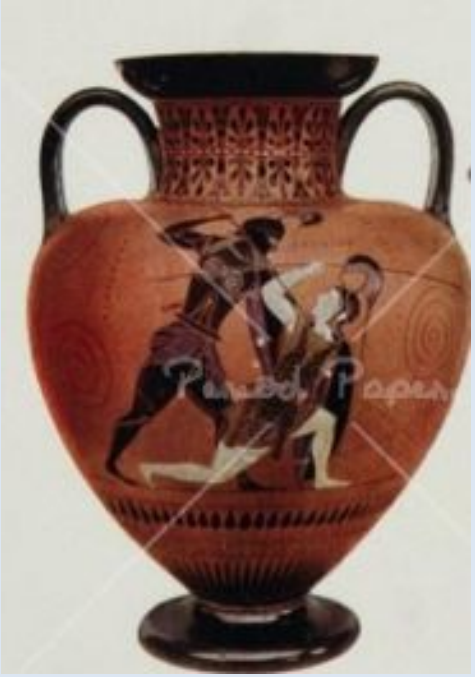

1

Чему равно частное чисел 28 и 7?

4

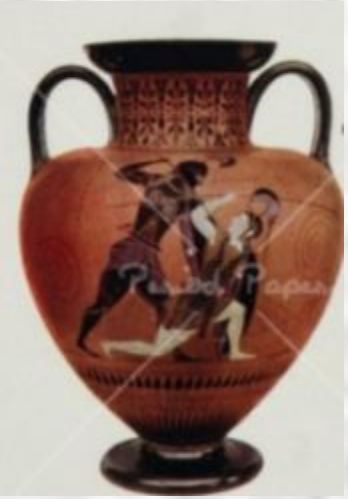