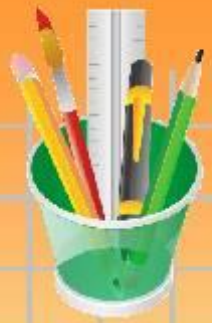

Круг.
Окружность.

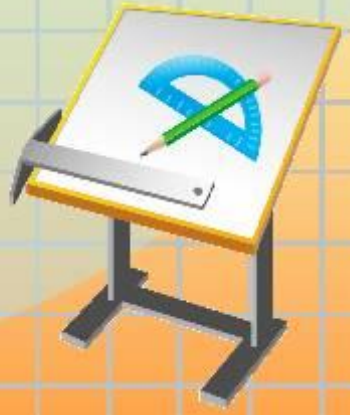

Назовите, какие доли круга получились на каждом чертеже.

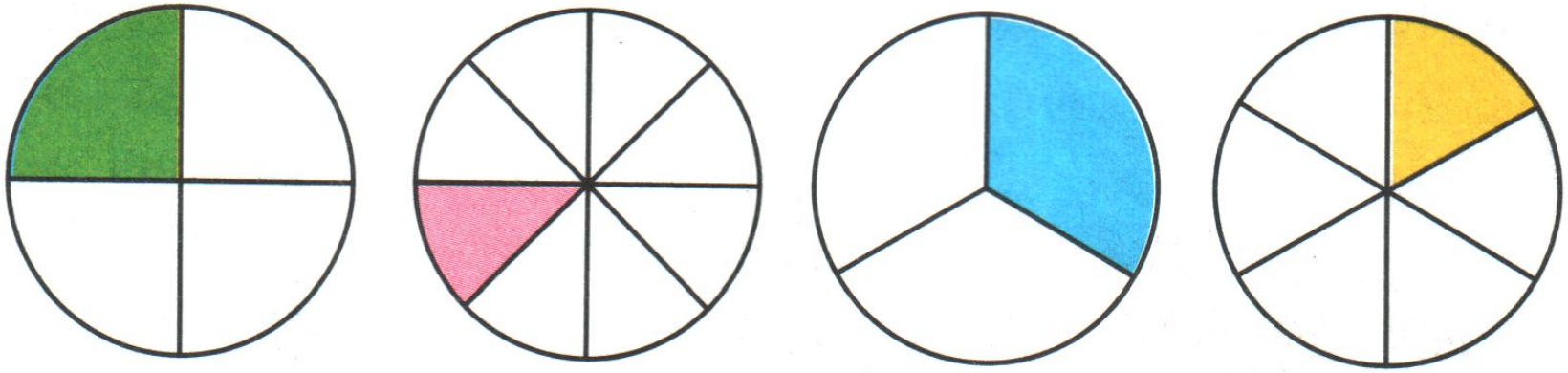

Сравните, какая доля больше:

- одна восьмая или одна четвёртая;

- одна третья или одна шестая.

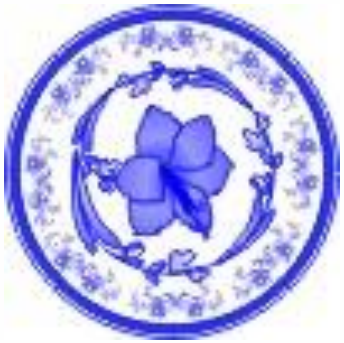
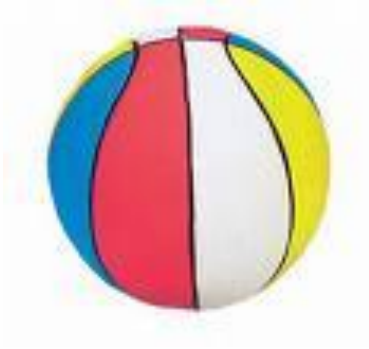
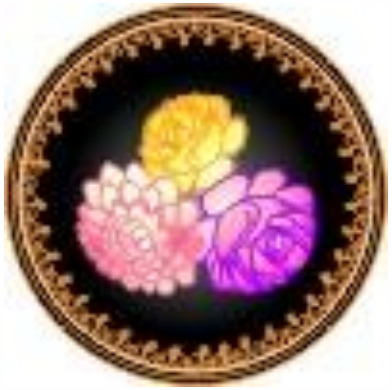
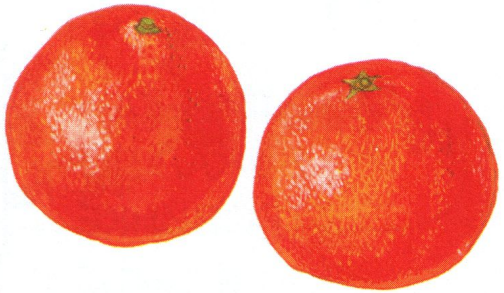
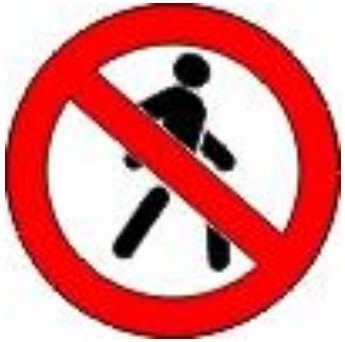
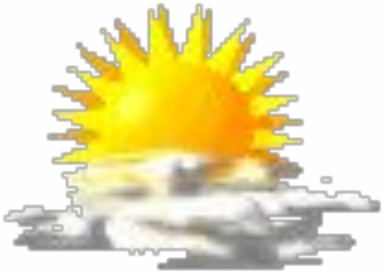
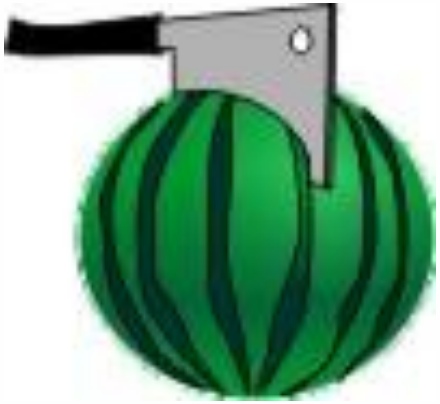
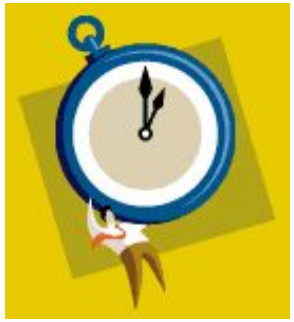
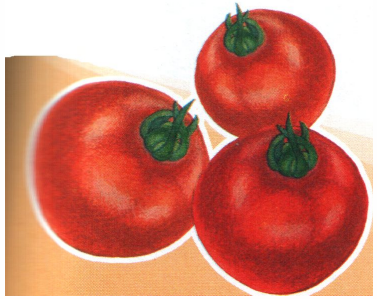

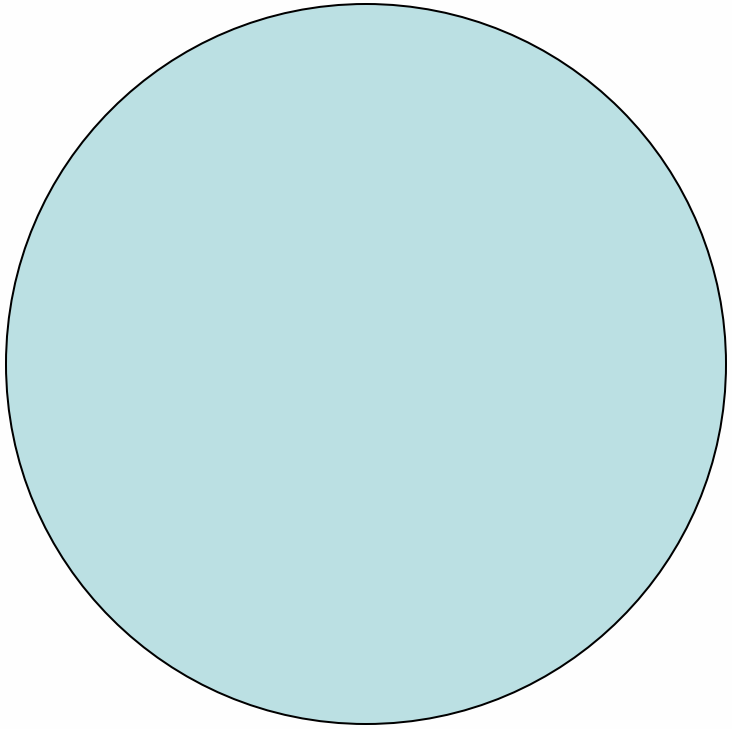

круг

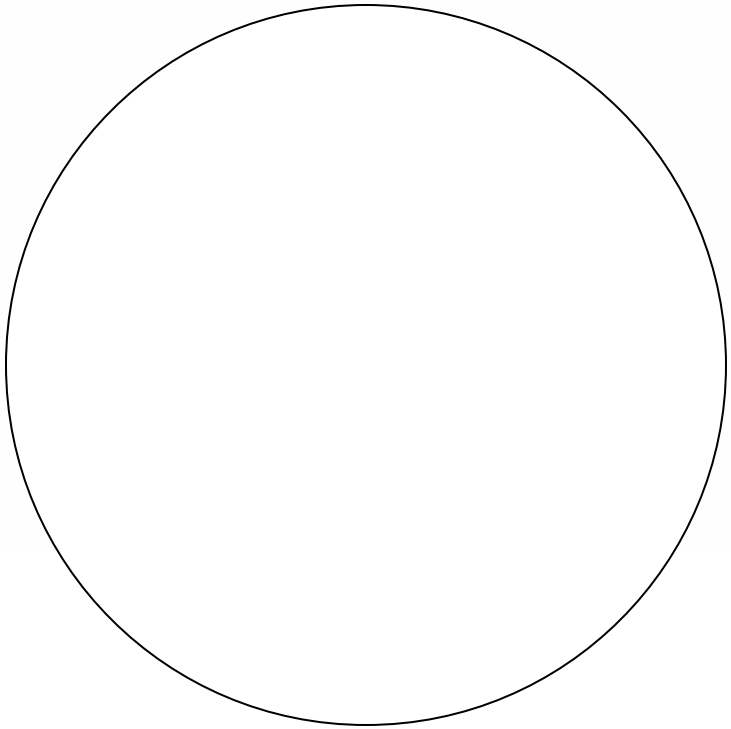

окружность

Запомните!

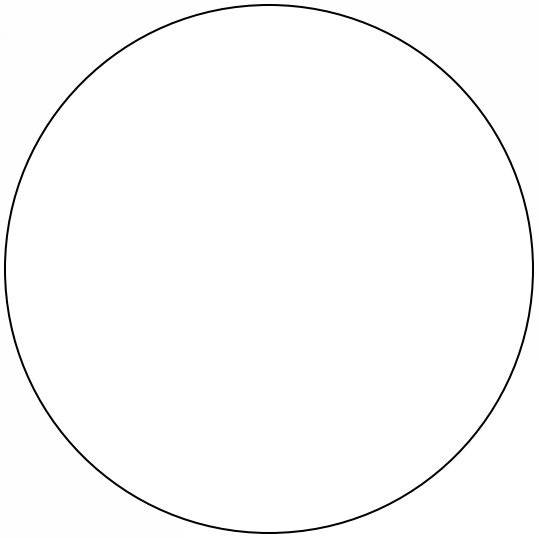

Окружность **– это граница круга.**

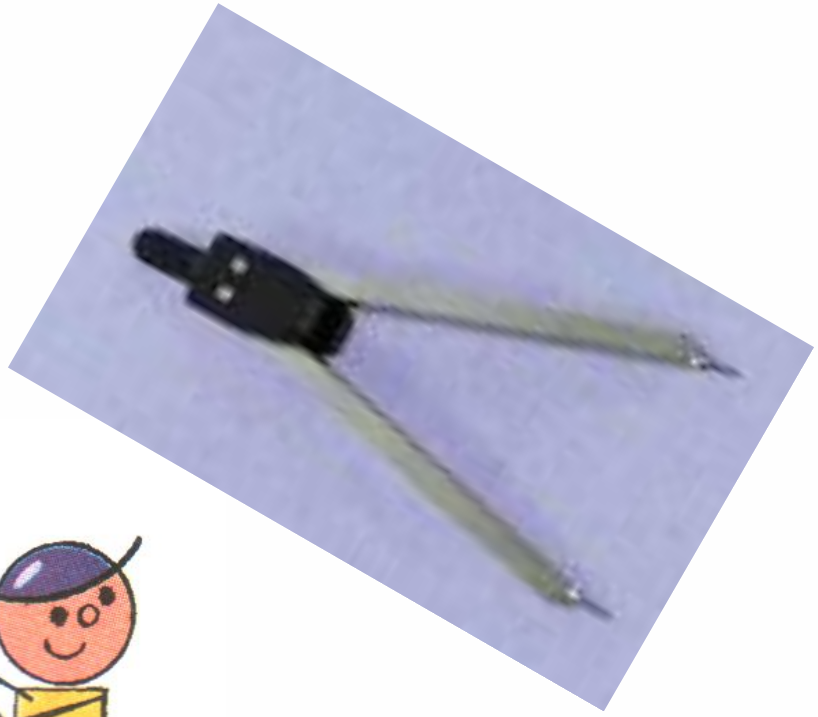

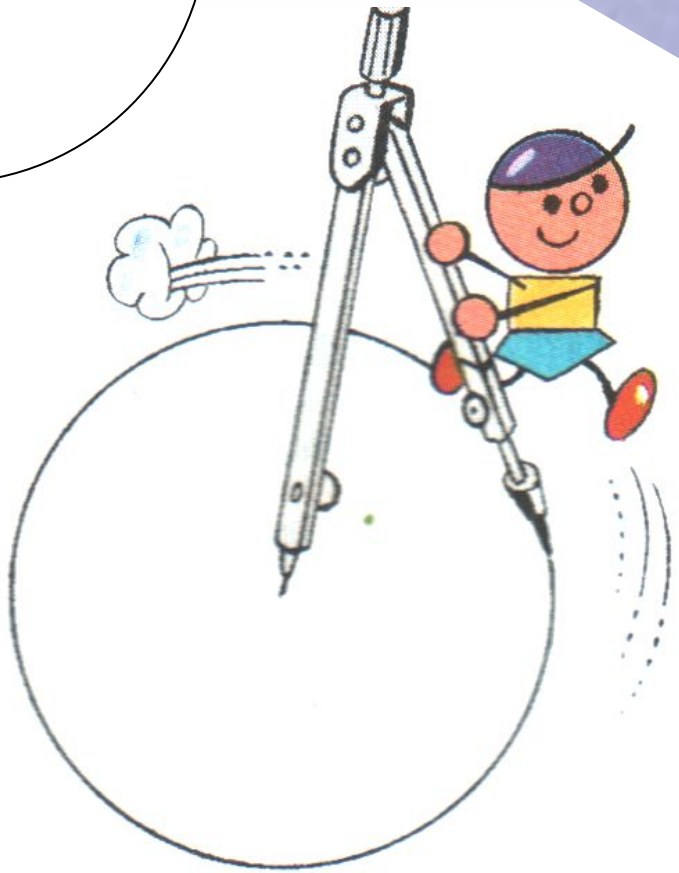

Круг **– это часть плоскости, ограниченная окружностью.**

Точка О – **центр окружности**

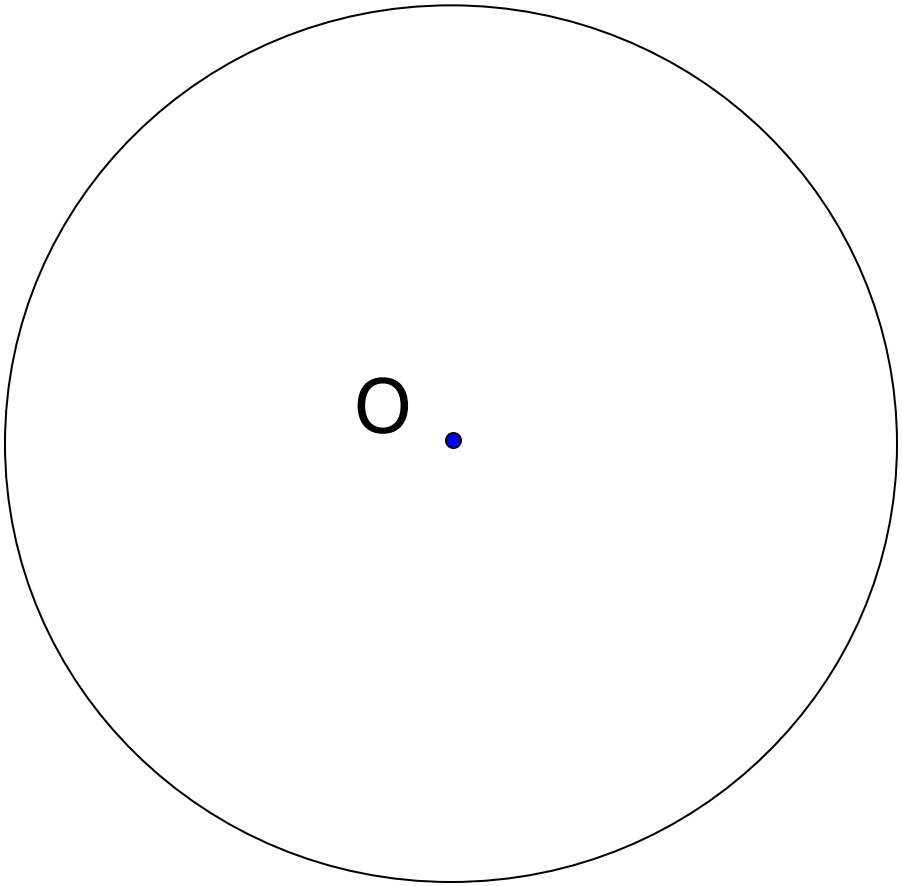

Отрезок ОА – **радиус окружности**

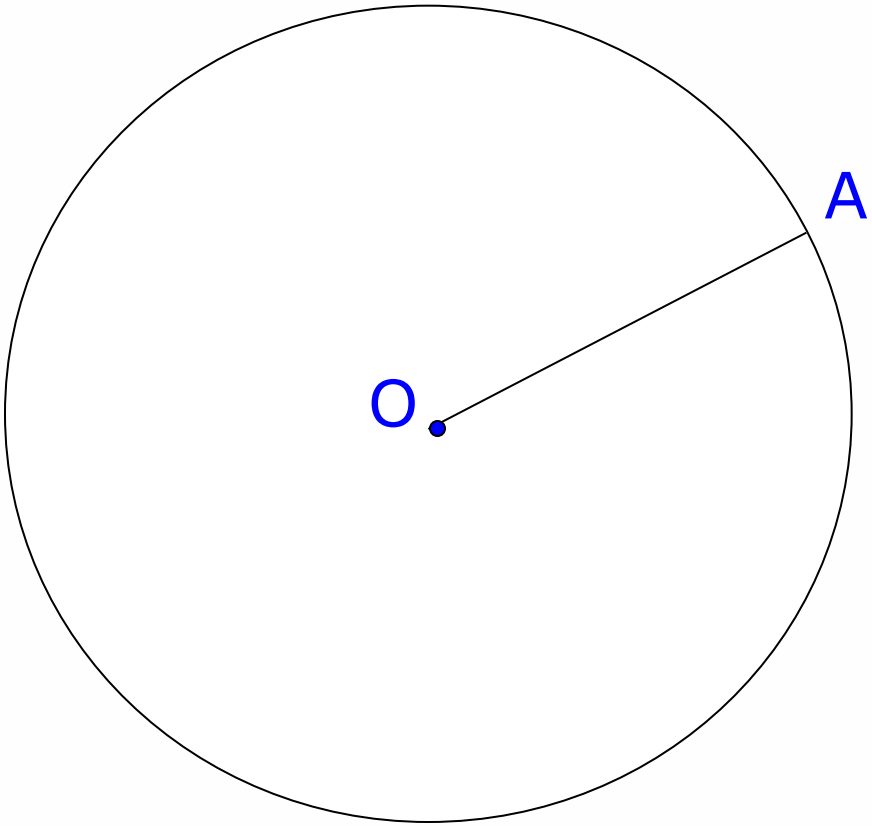

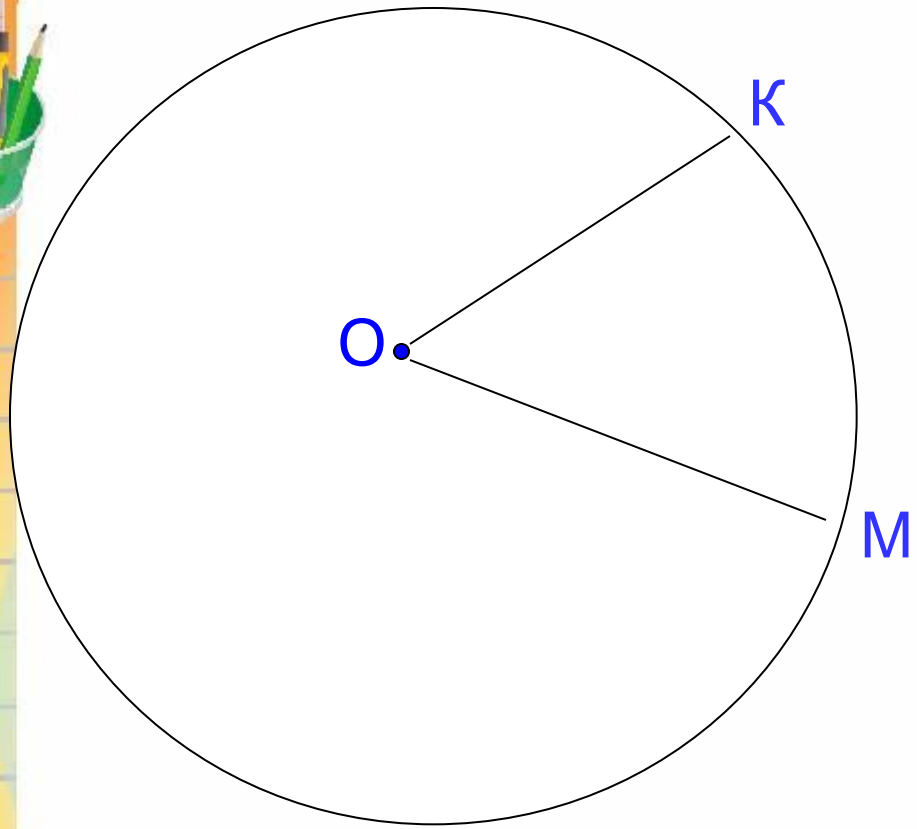

Радиусы одной окружности (круга) равны.

- Начертите окружность радиусом 2 см.
- Возьмите цветной карандаш и аккуратно выделите линию окружности.
- Как показать круг?

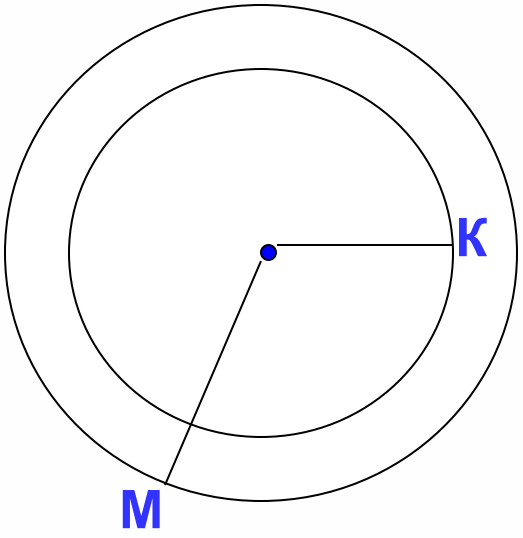

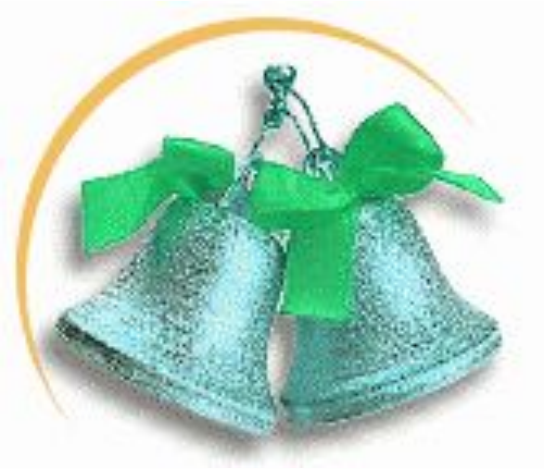

- Отметьте центр окружности и проведите её радиус. Обозначьте точками.

Работа с учебником

с. 83 №3

- Прочитайте задачу.

- Запишите схему:

30 кг – 6 кг

25 кг - ? кг

- Как найти четвёртое пропорциональное число?

1) 30 ? 6 = (кг)

2) 25 ?

Работа с учебником

С. 83 № 5 (1, 2 столбик)

Домашнее задание

С. 83 № 2, № 4, № 5 (3 столб.)