Урок математики

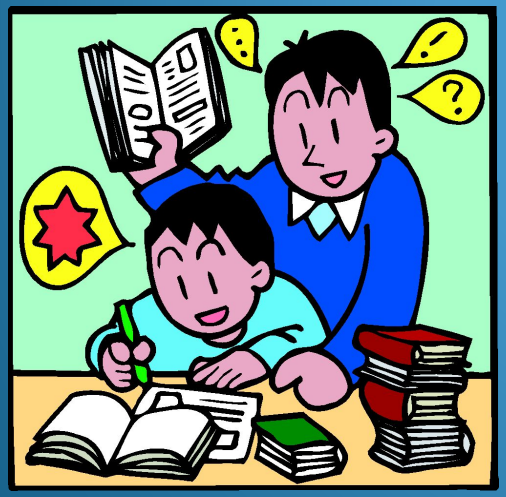

«Математическая цепочка»

Врачи утверждают, что если съесть 600 г этой ягоды, то человек запасется витаминами на всю зиму. О какой лечебной ягоде идёт речь?

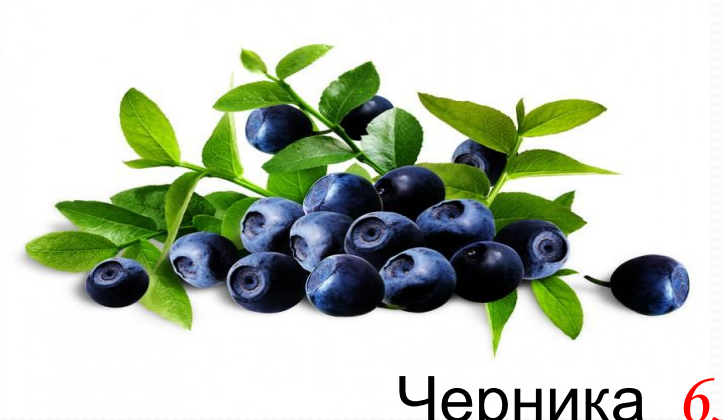

Черника 65

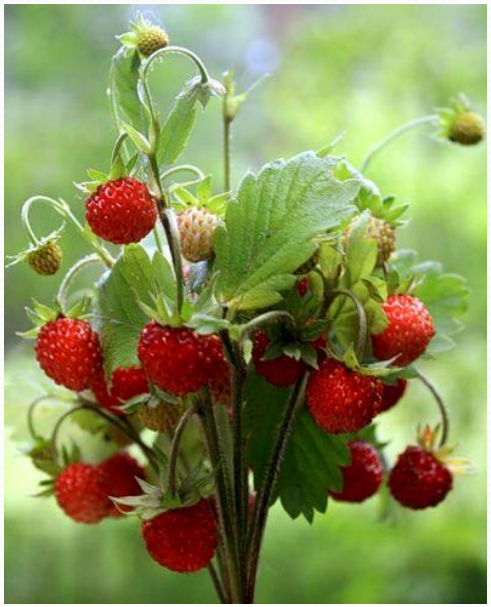

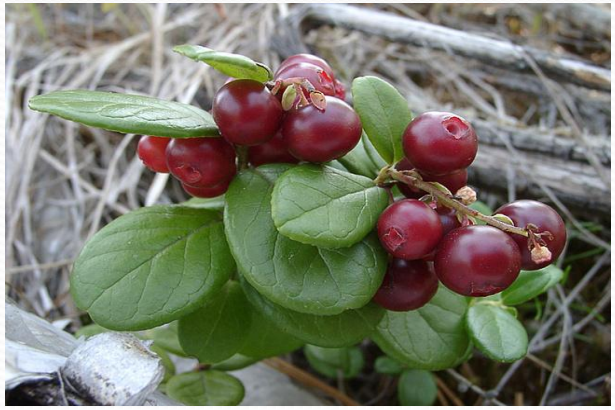

Клюква

95

Земляника

75

29 + 41 : 10 + 7 : 2 +

1 + 12 : 2 + 65 . 1 =

= ?

Ответ: *75*

Земляника

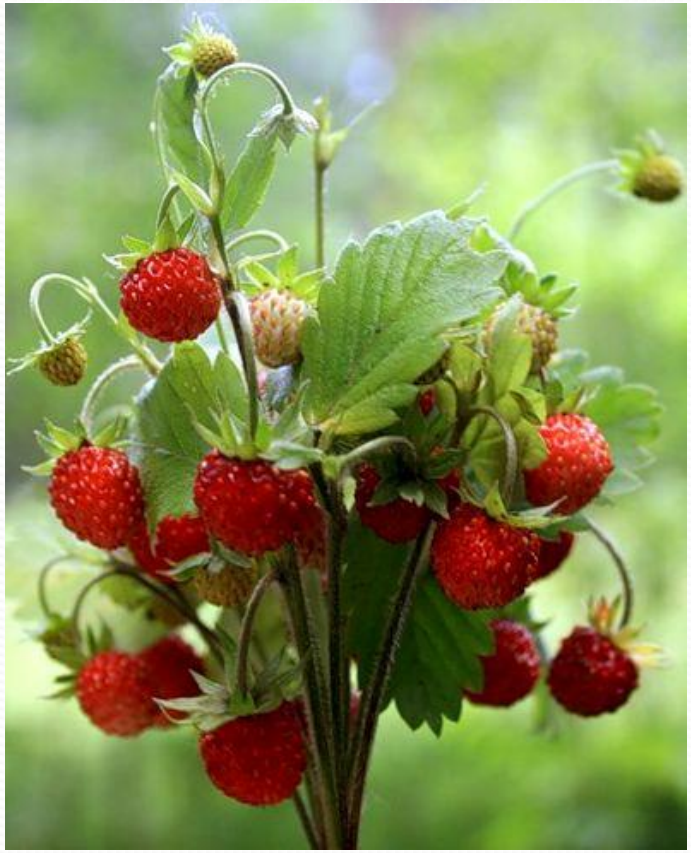

Решаем устно:

$200 : 40$

$280 : 7$

$1000 : 50$

$560 : 8$

$(1200 - 600) : 300$

$3 \cdot (350 + 150)$

$(840 - 140) + 380$

$900 + (1465 - 365)$

Задача на движение

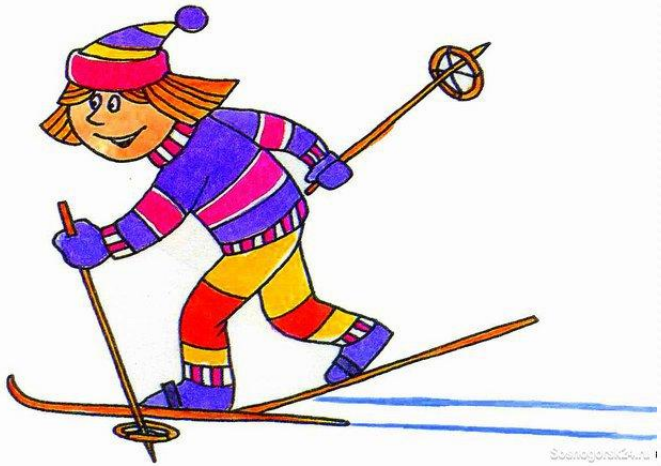

Идя со скоростью *12* км/ч, лыжник прошёл без остановки *36* км. Сколько часов он шёл?

СКОРОСТЬ	ВРЕМЯ	РАССТОЯНИЕ
12 км/ч	?	*36* км

$$S : V = t$$

Решение:

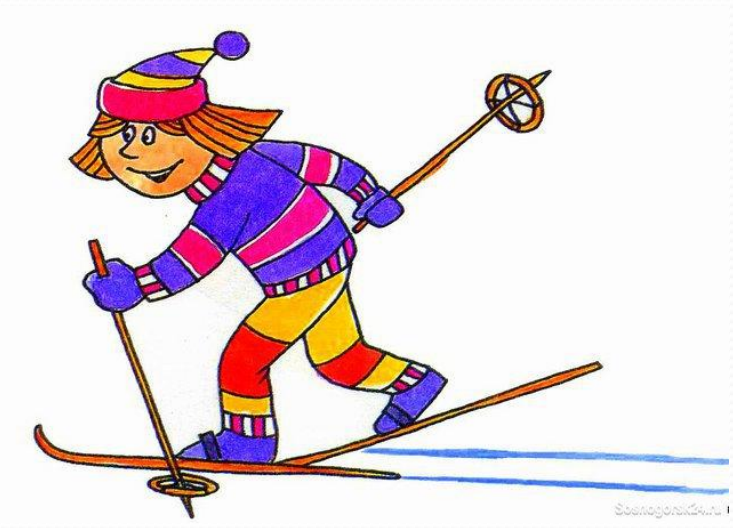

$36 : 12 = 3$(ч)

Ответ: 3 часа шёл лыжник

«Математическая цепочка»

Какой зверь самый чистоплотный?

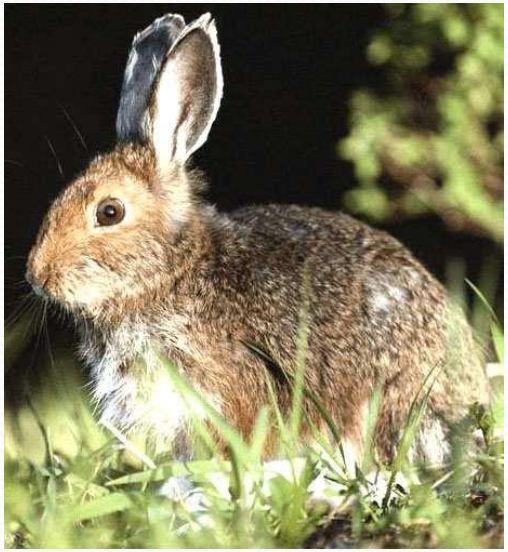

Заяц

4

Ёж 12

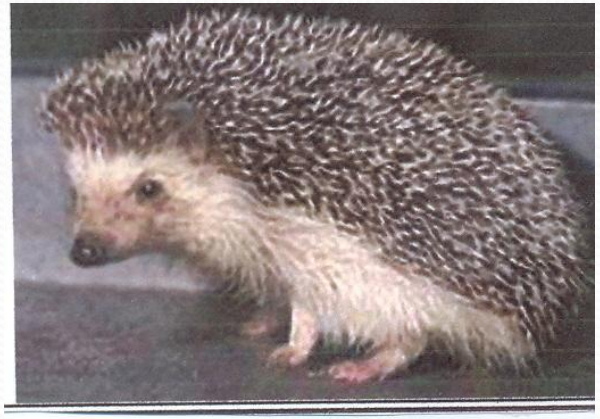

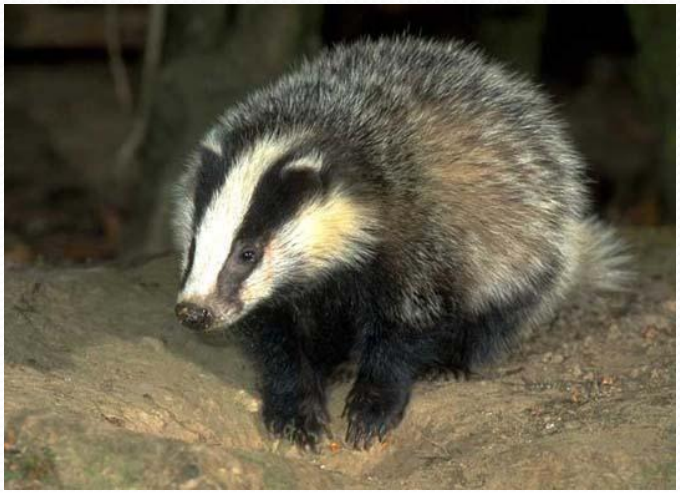

Барсук

2

3 · 4 : 6 · 10 : 5 ·

9 + 64 : 10 + 8 : 9 =

= ?

Ответ: *2*

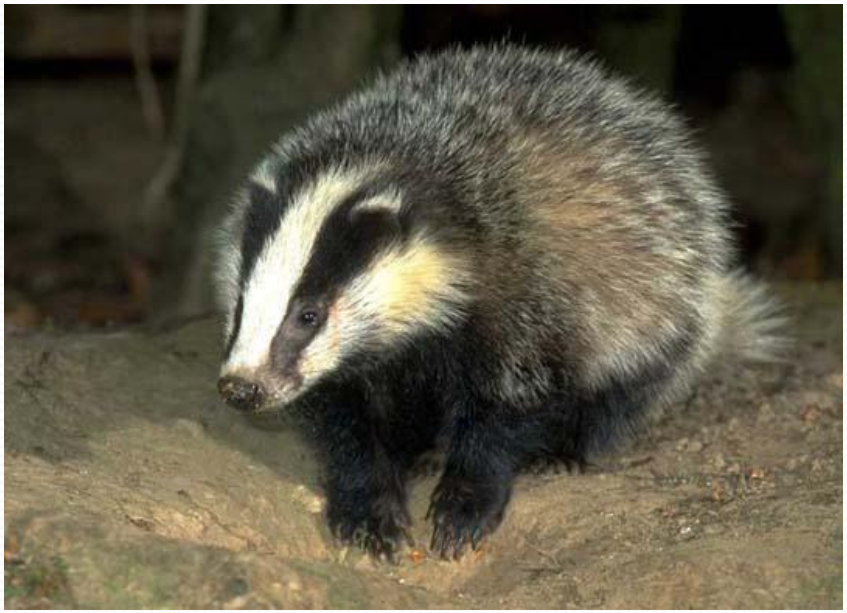

Барсук

Считаем устно:

$16200 + 800$

$700 + 14300$

$8400 + 1600$

$4800 + 500$

$(600 + 800) : 2$

$(2200 - 400) : 9$

$(4000 + 2400) : 8$

$(10000 - 1900) : 9$

Задача на движение

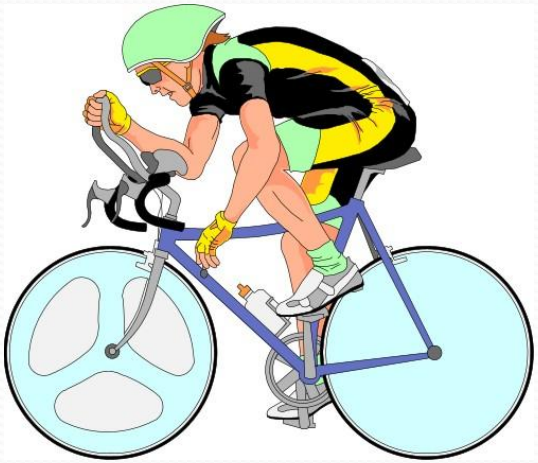

За *2* часа велосипедист проехал *18* км. Сколько километров он проедет за *3* ч с той же скоростью?

СКОРОСТЬ	ВРЕМЯ	РАССТОЯНИЕ
? км/ч	*2* часа	*18* км
? км/ч	*3* часа	?

$S : t = V$ $V \cdot t = S$

Решение:

1) $18 : 2 = 9$ (км/ч) – скорость;

2) $9 \cdot 3 = 27$ (км)

Ответ: 27 км велосипедист пройдёт с той же скоростью за 3 часа.

Считаем устно:
Игра «Молчанка»

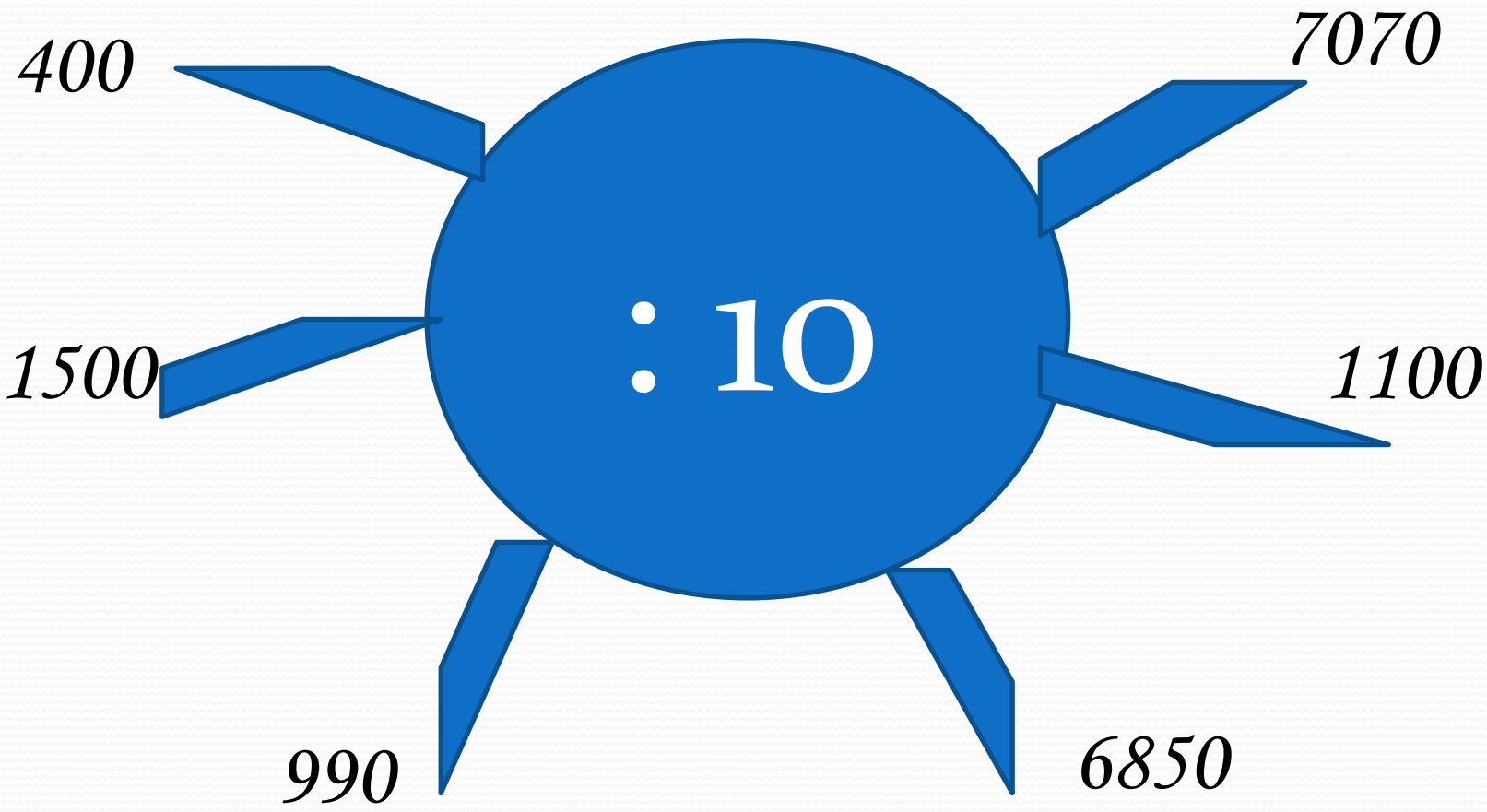

Московский Кремль

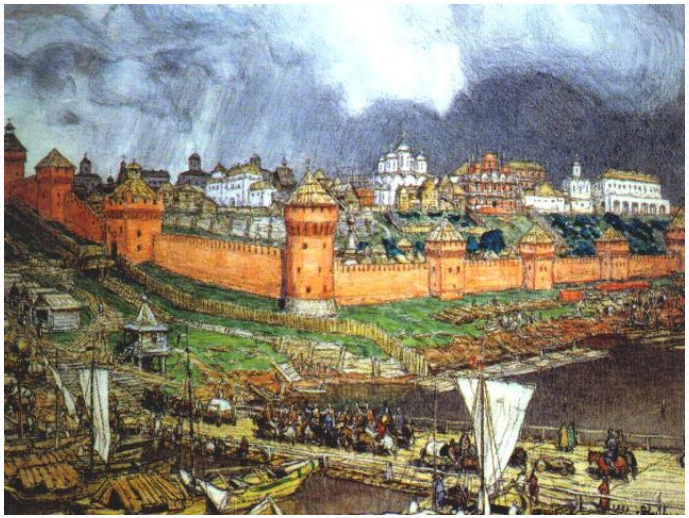

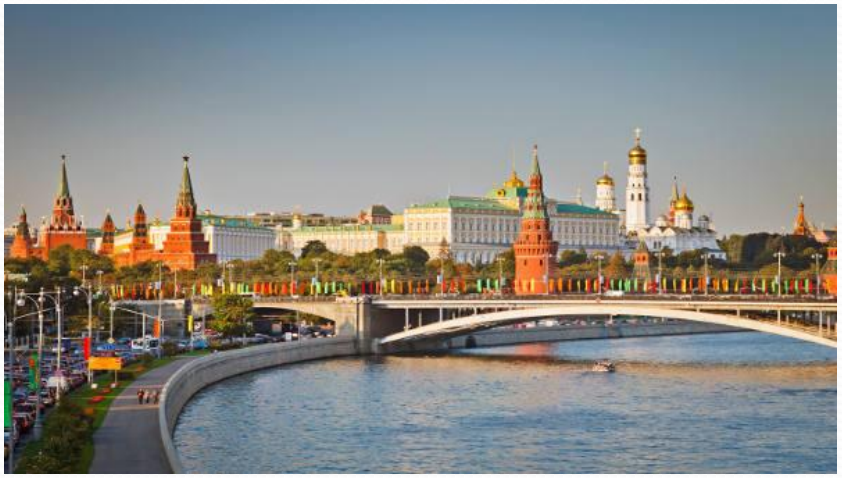

Московский Кремль XIв. Занимал площадь 15000 квадратных метров. Площадь Кремля, построенного при Юрии Долгоруком, была на 75000 квадратных метров больше, чем в XI веке. Вычислите площадь нового Кремля.

Ответ:

$15000 + 75000 = 90000$ (м ^{2}) -

Площадь нового Кремля

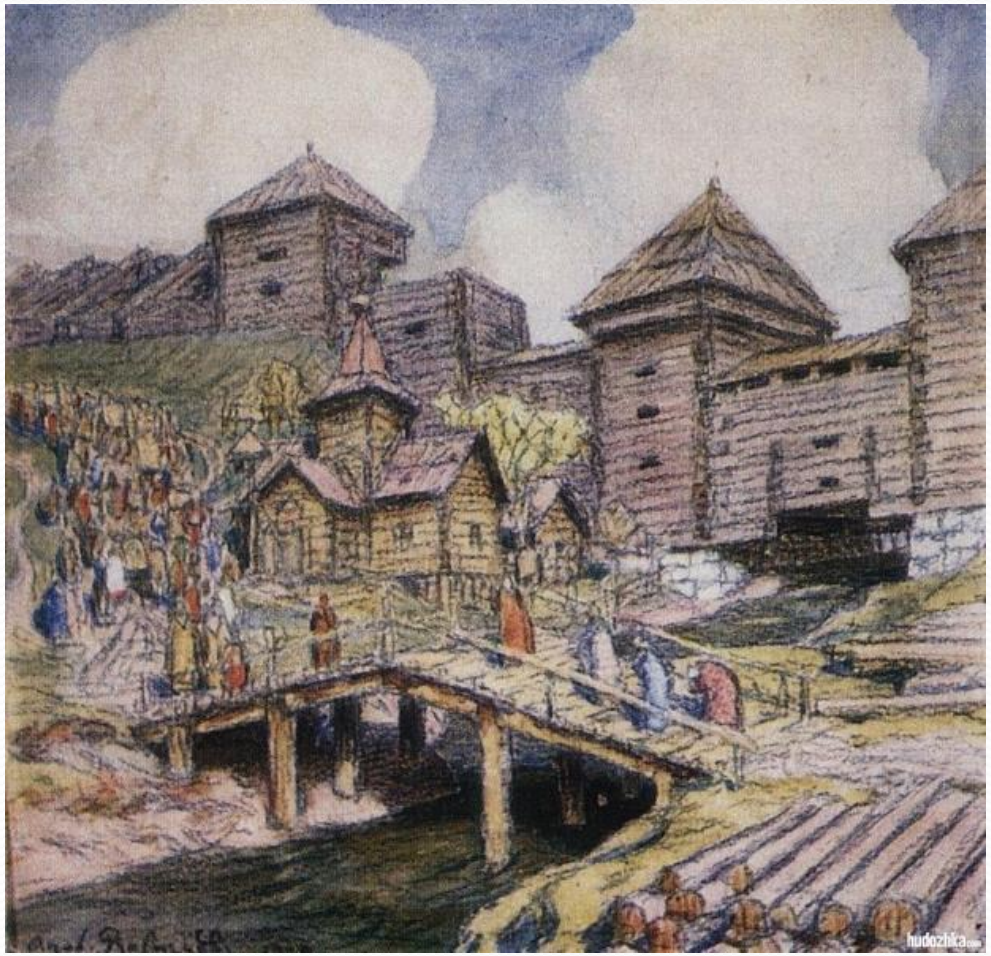

Ров первого деревянного Кремля имел глубину 5 м, а ширину – в 3 раза больше, чем глубину. Вычислите ширину рва.

Ответ:

$5 \cdot 3 = 15$ (м) – ширина рва первого деревянного Кремля

Внутренние детали Московского Кремля сделаны из этого дерева и служат уже 500 лет.

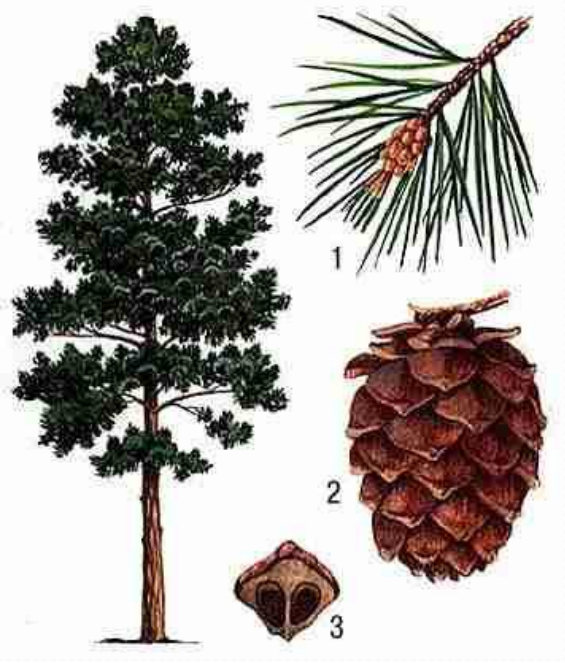

Кедр *57*

Сосна

62

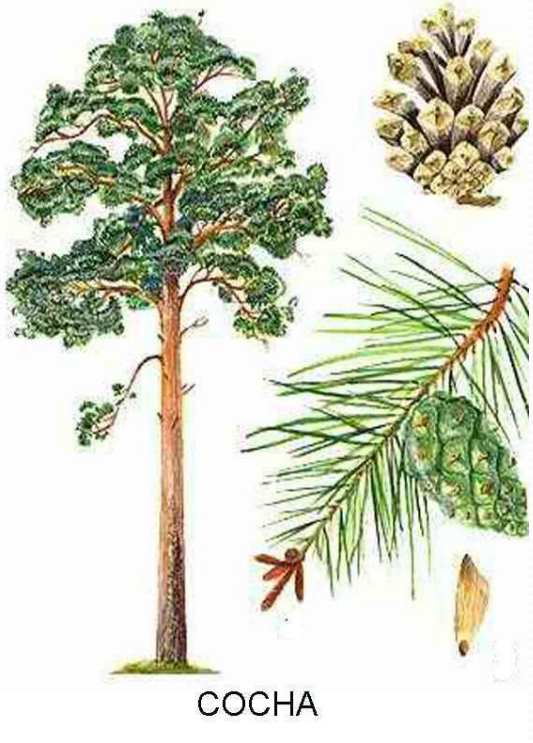

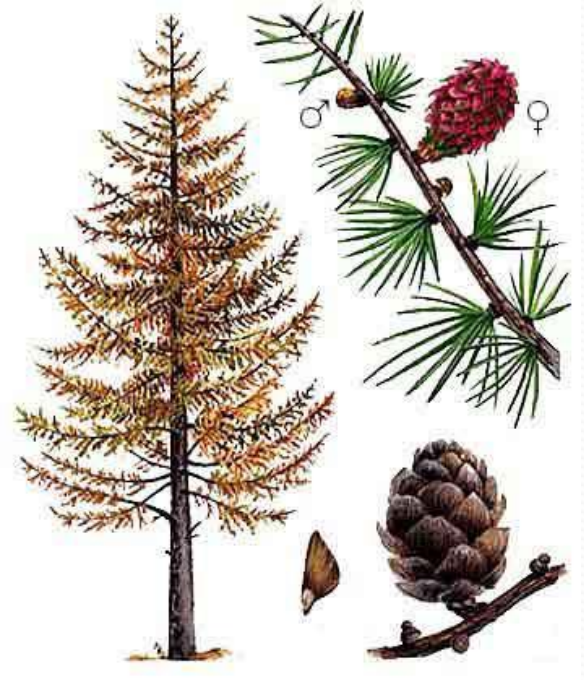

Лиственниц а *74*

5 · 2 : 1 + 64 - 18 +

4 : 10 · 2 : 1 + 62 =

= ?

Ответ: *74*

Лиственница

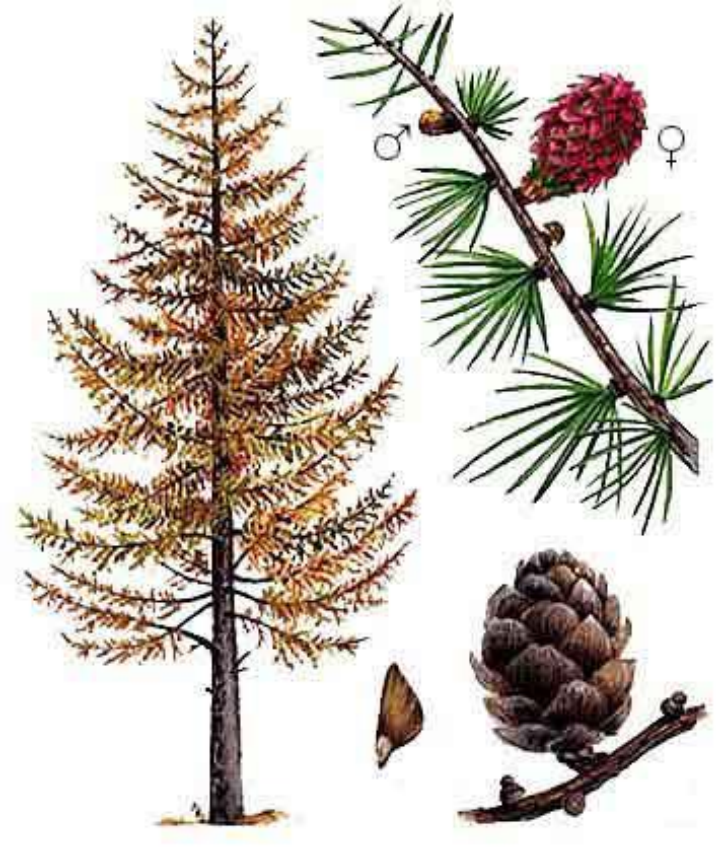

Древесина этого дерева не гниёт, а со временем становится твёрже.

В какой стране родилась традиция отмечать Новый год?

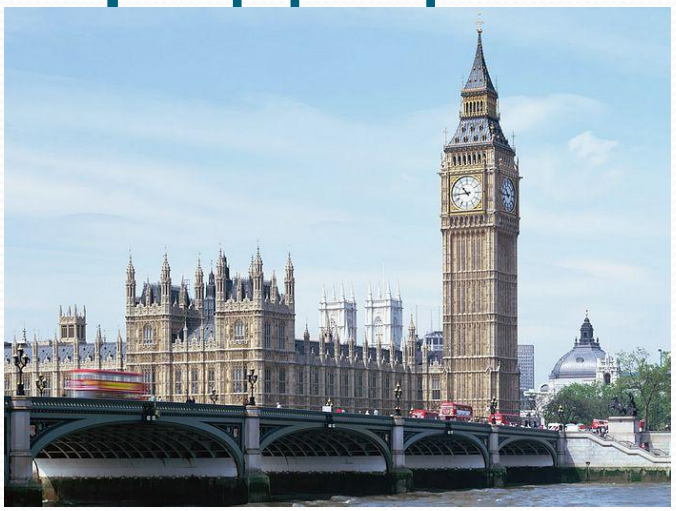

Англия

70

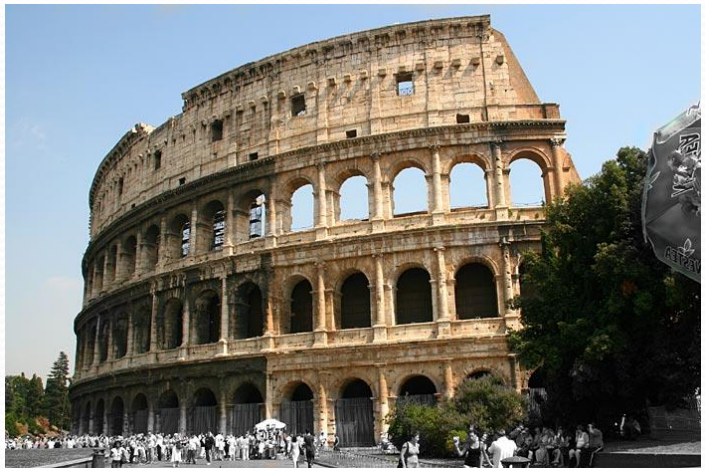

Италия *27*

Россия

38

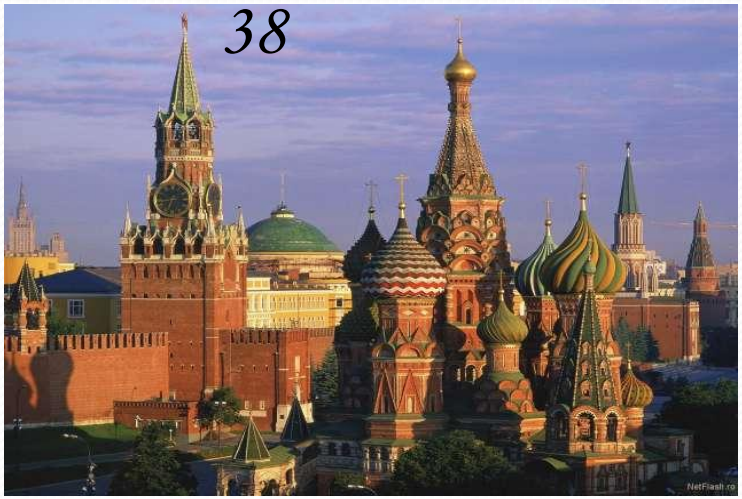

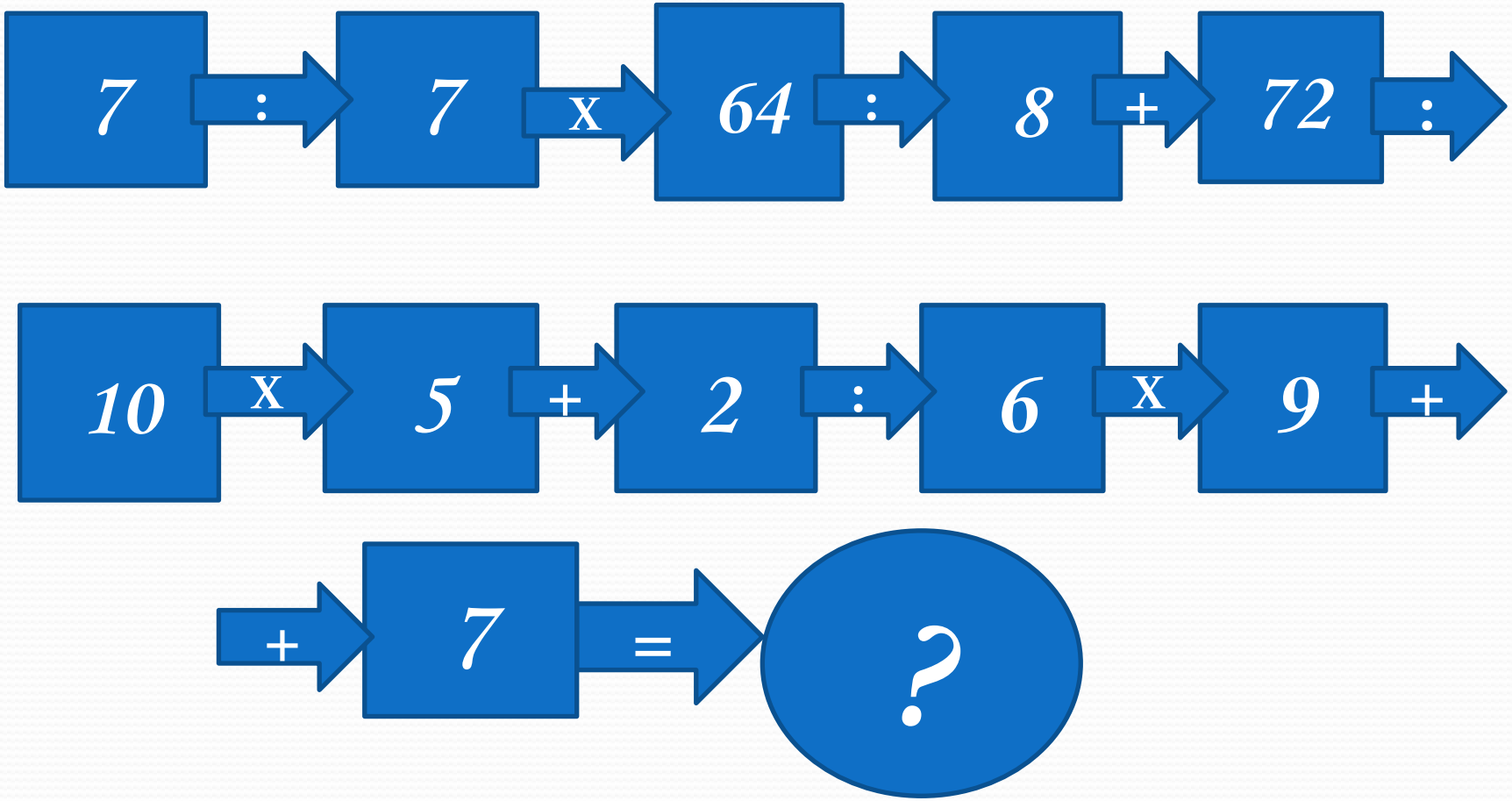
7
:
7
x
64
:
8
+
72
:
10
x
5
+
2
:
6
x
9
+
+
7
=
?

Ответ: *70*

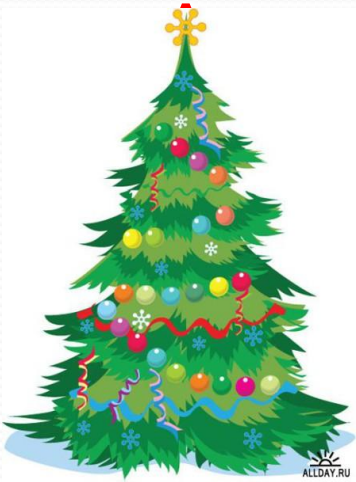

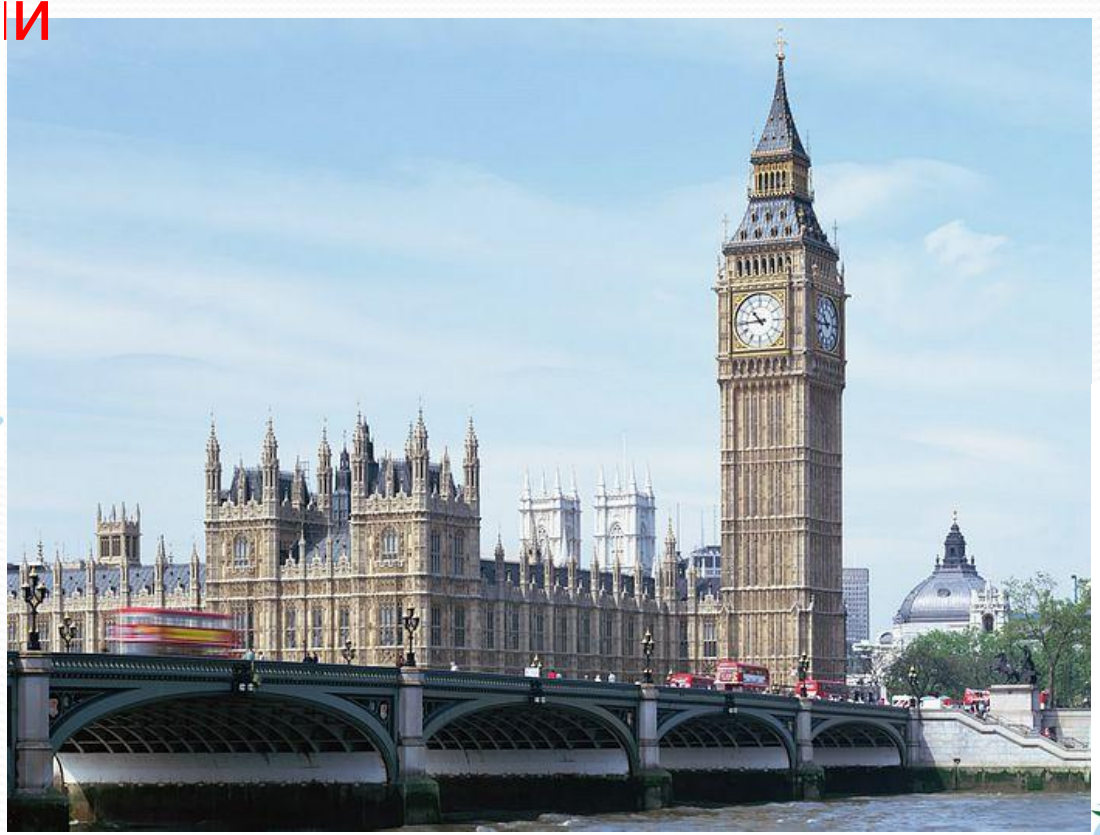

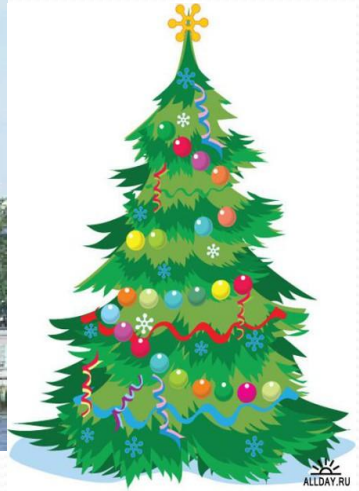

Традиция отмечать Новый год зародилась в

Считаем устно:

6 т = …кг

3 т 200 кг = …кг

8 т 10 кг = …кг

5 ц = …кг

3 ц 80 кг = …кг

2 ц 5 кг = …кг

Молодцы!!!

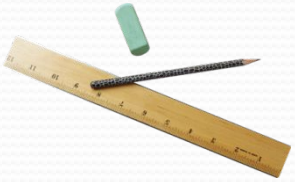

Отдохни !

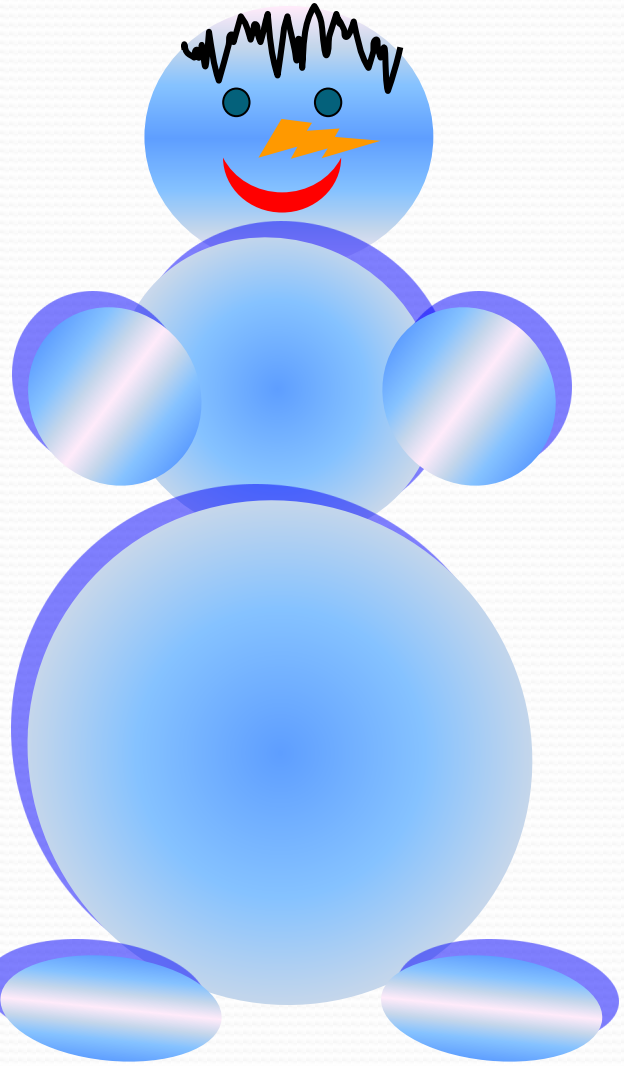

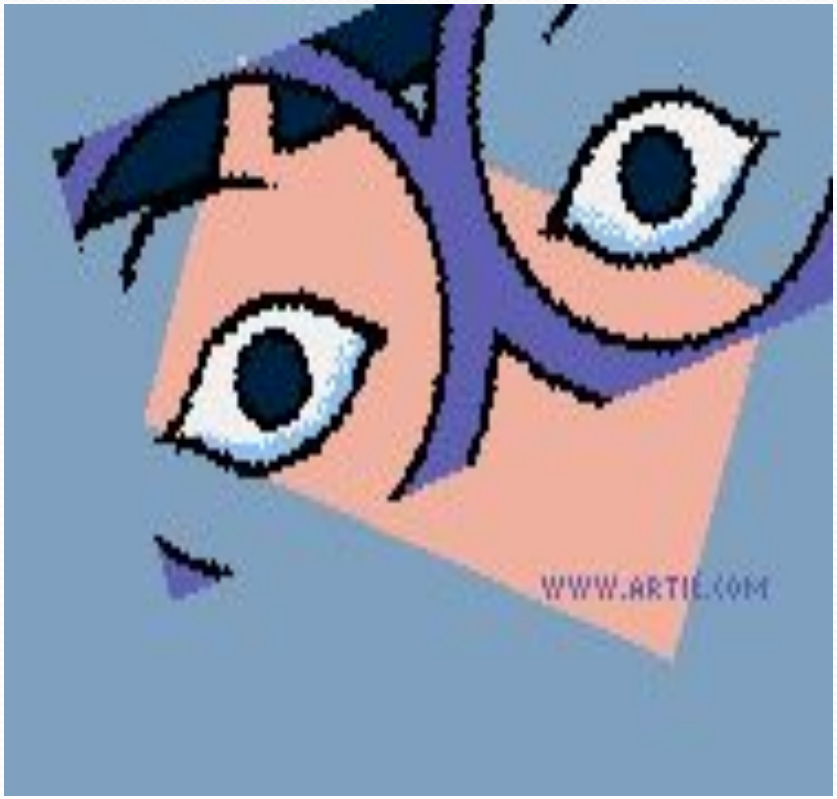

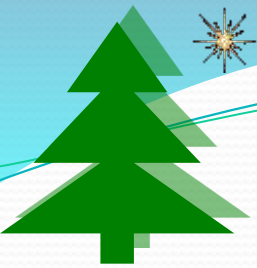

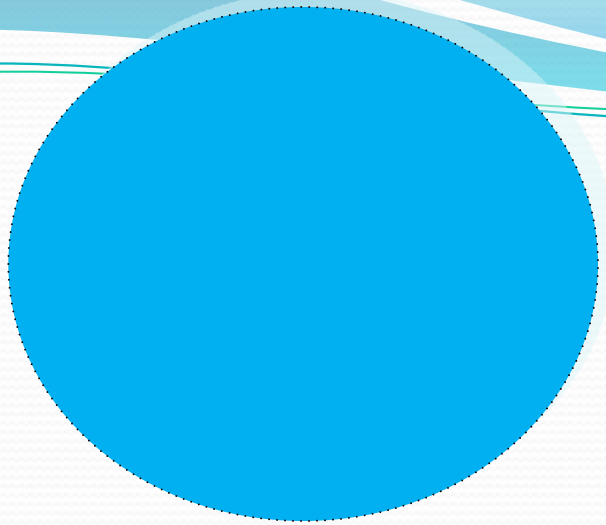

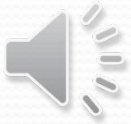

Demonstration

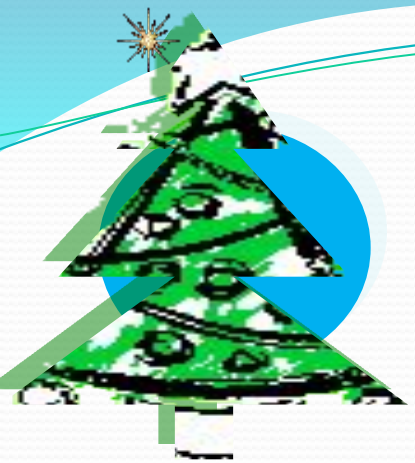

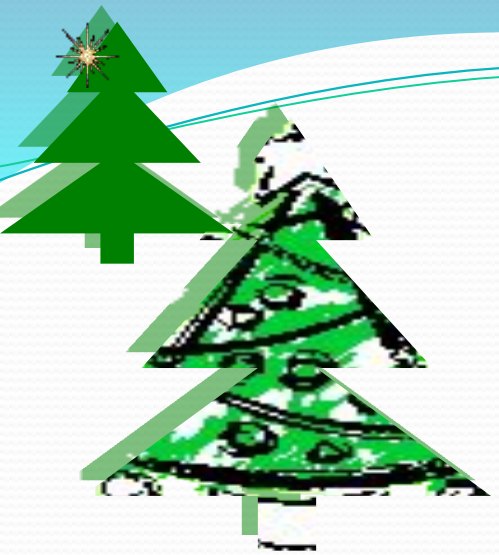

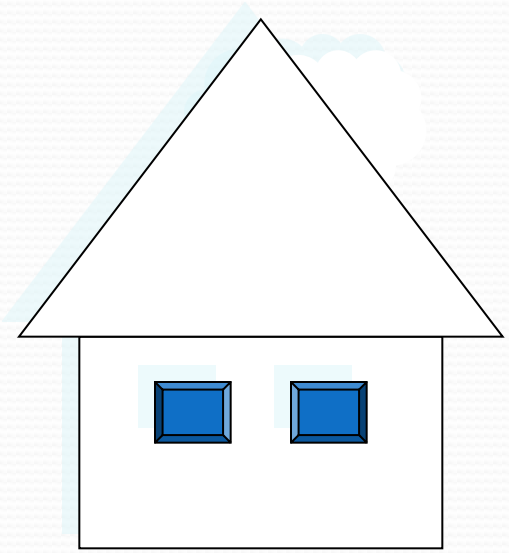

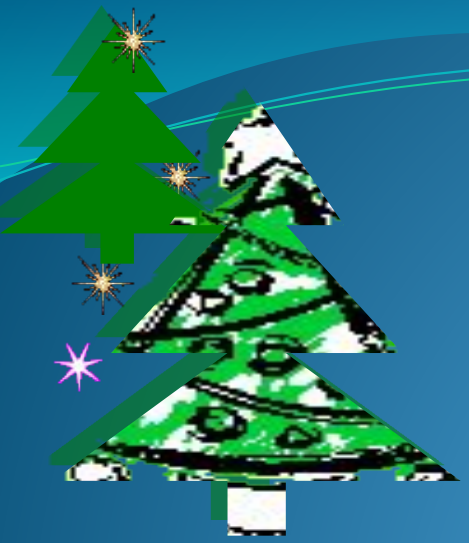

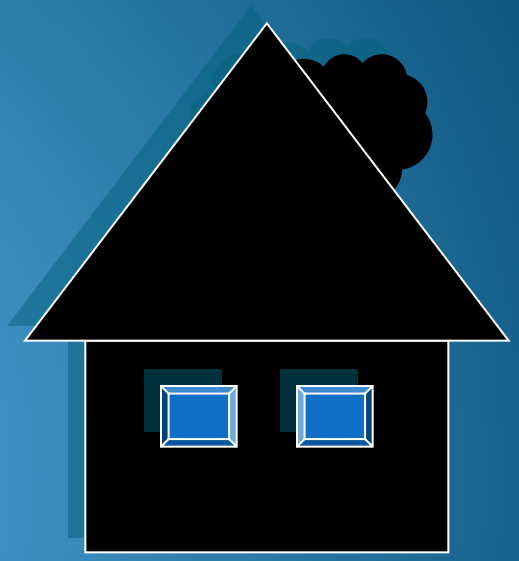

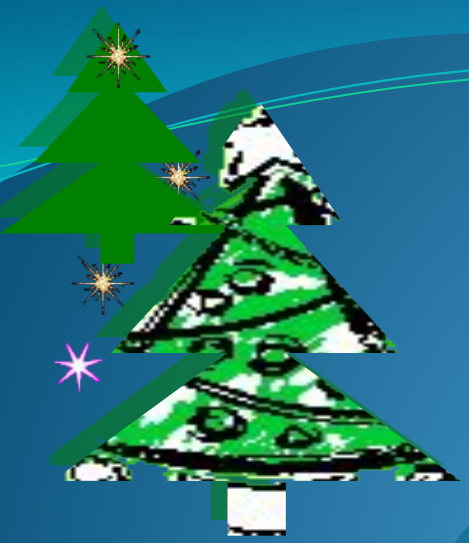

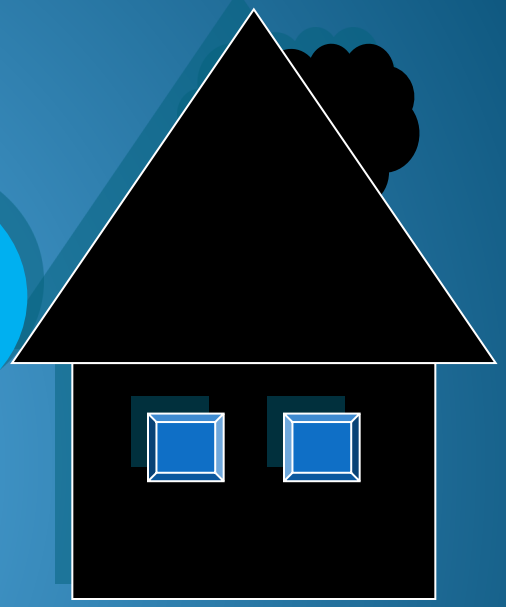

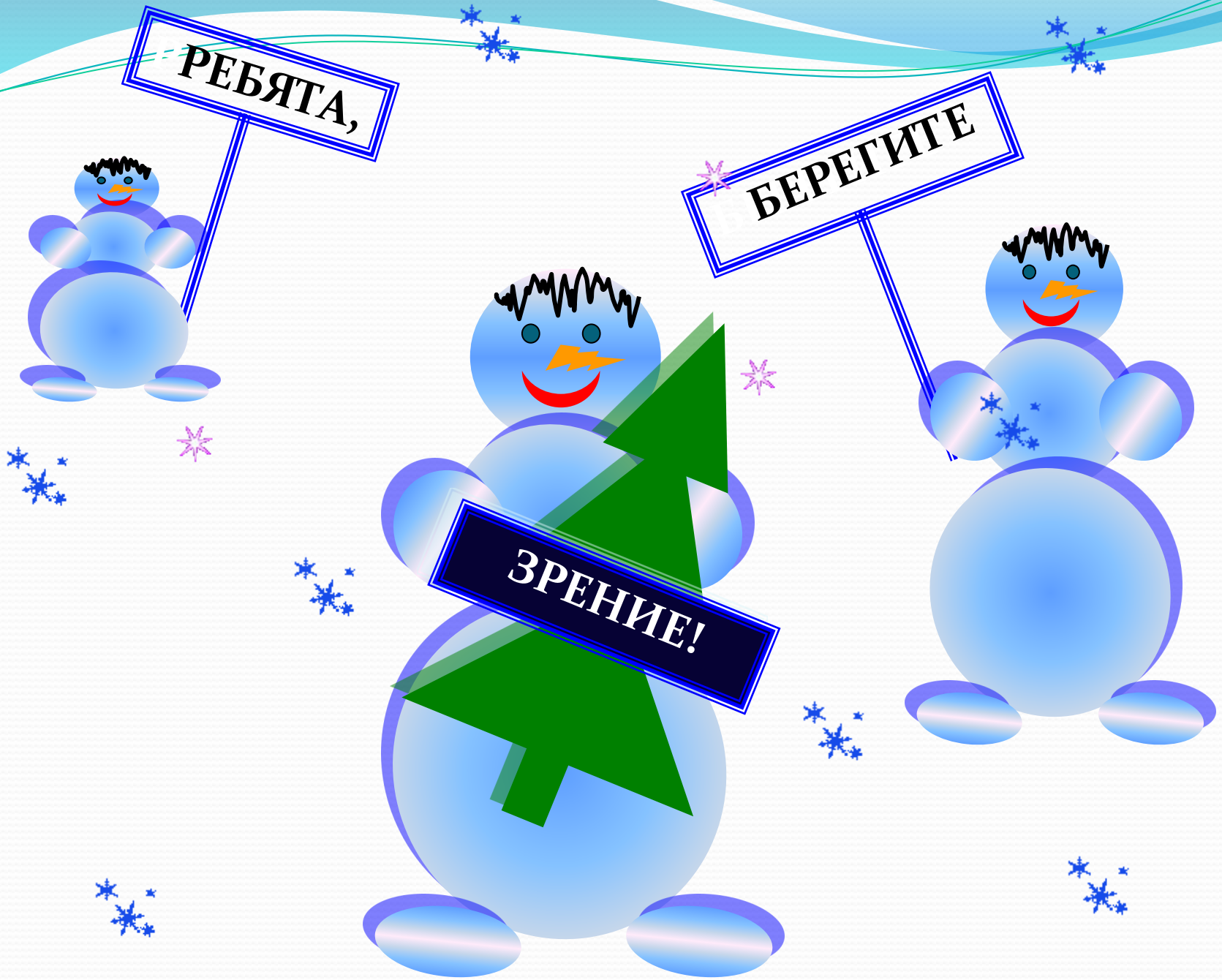
РЕБЯТА,
БЕРЕГИТЕ
ЗРЕНИЕ!

Самостоятельная работа

№162,№163

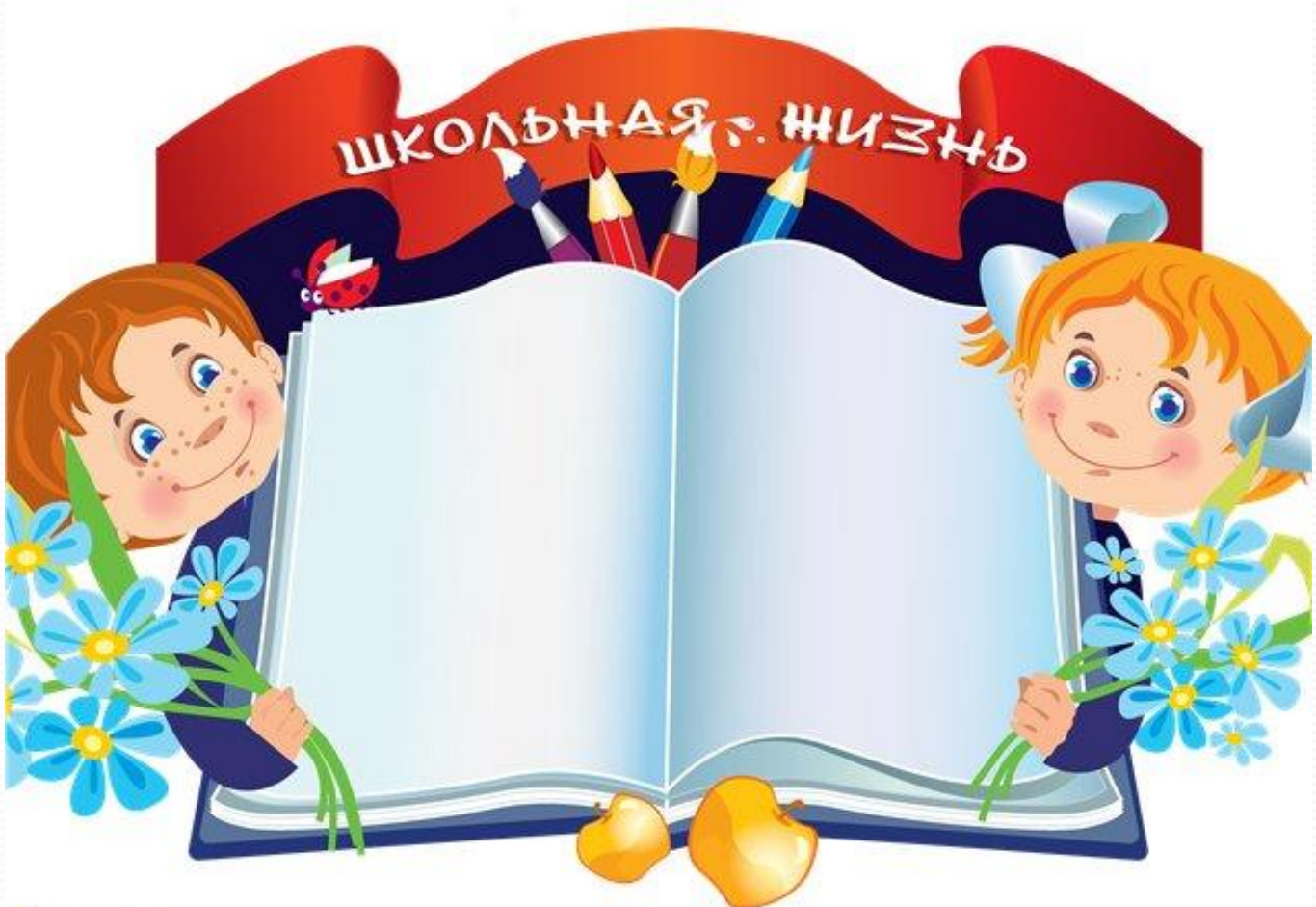

Задача №163

	Масса слив в 1 ящ. или корз.	Количество	Масса слив
Ящики	?,на 5 кг меньше	?, на 86 шт. больше	?
Корзины	?	6 шт.	84 кг

?