Презентация

урока

математики

Урок математики

Тема:

« Величины. Длина»

Учебник Л.Г.Петерсон

Математика

Устный счёт

Продолжи ряд

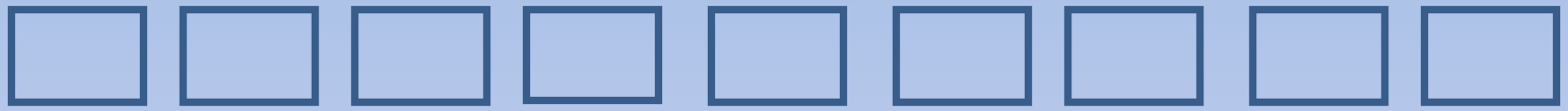

Каждый третий раскрась зелёным цветом.

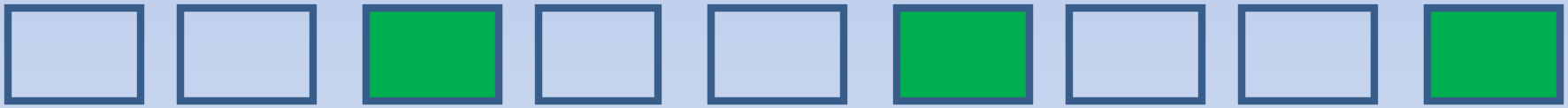

Предшествующий зелёному закрась жёлтым.

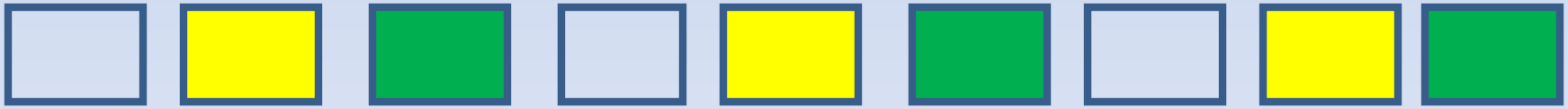

Закрась остальные вагончики красным.

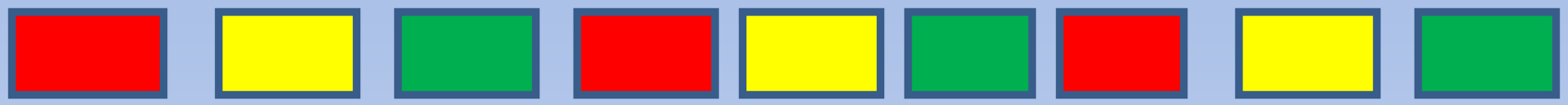

2. Из всех исключи красные, составь равенство.

9 – 3 = 6

Из оставшихся исключи половину.

6 – 3 = 3

Сравни длину составов.

7 > 5, 1 < 6

Назови признаки фигур

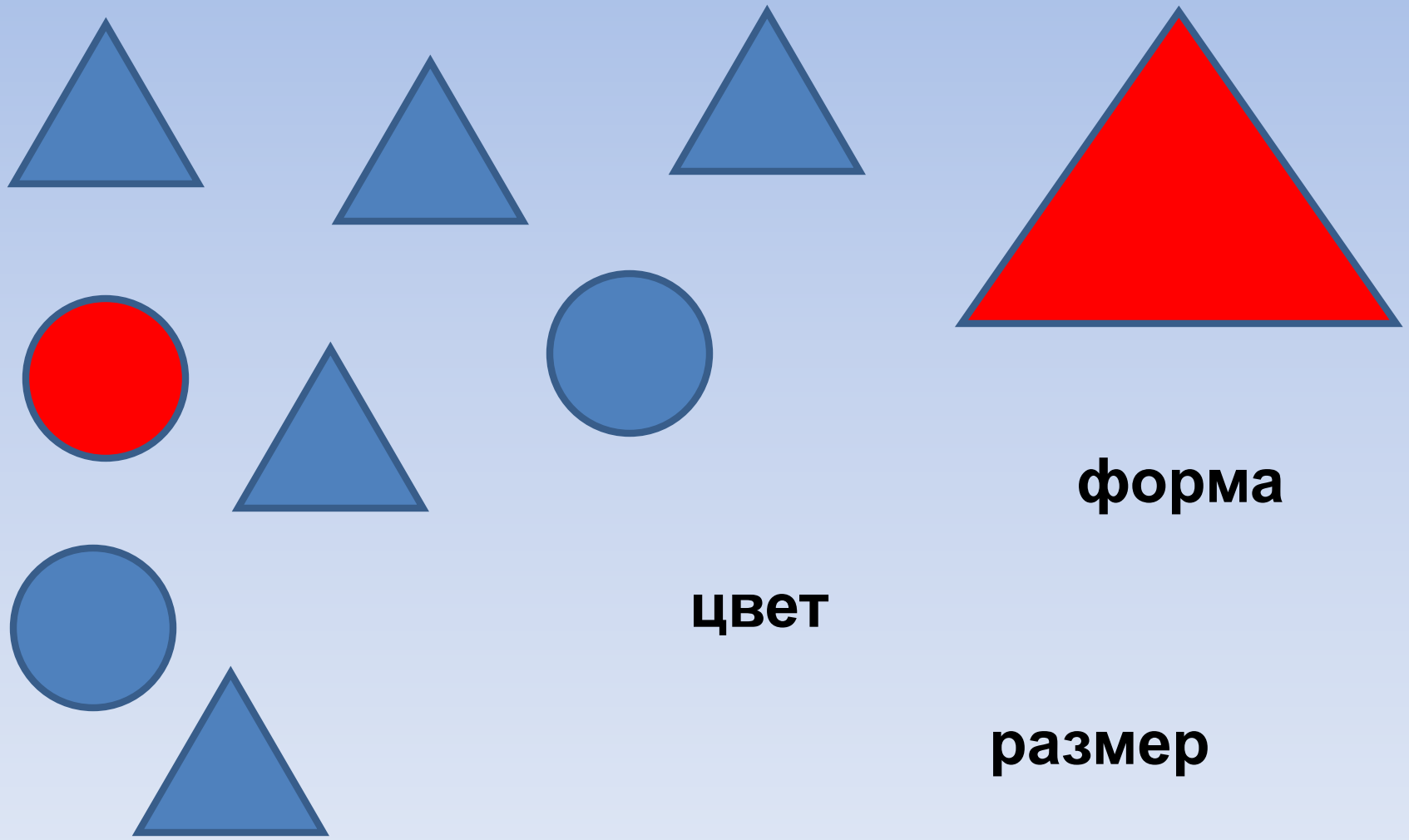

форма

цвет

размер

Множества фигур по их признакам

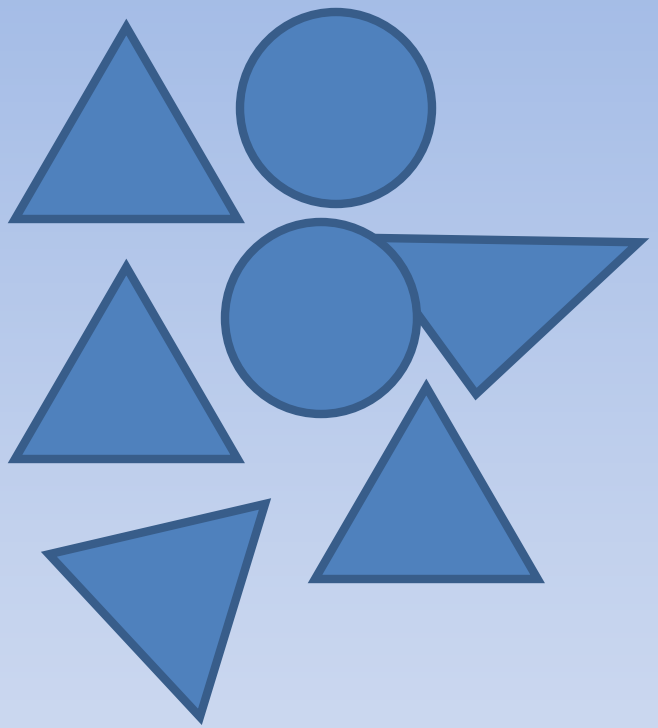

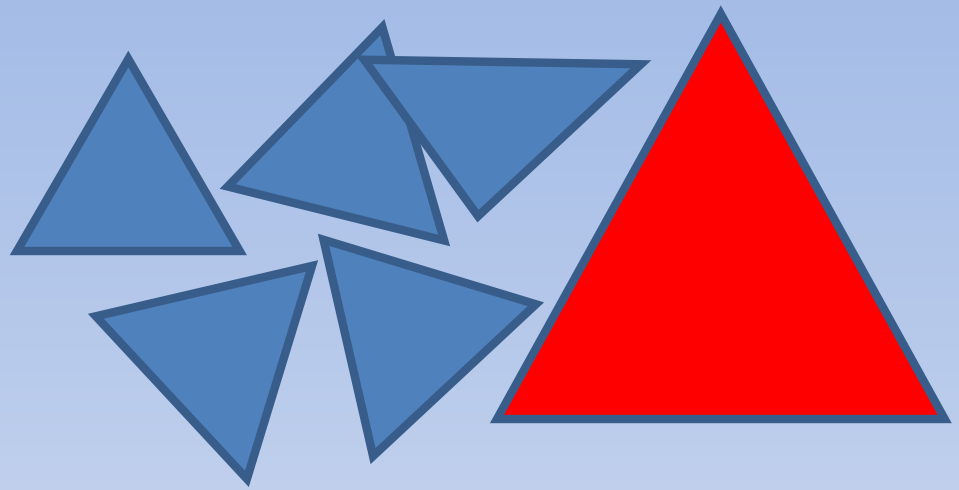

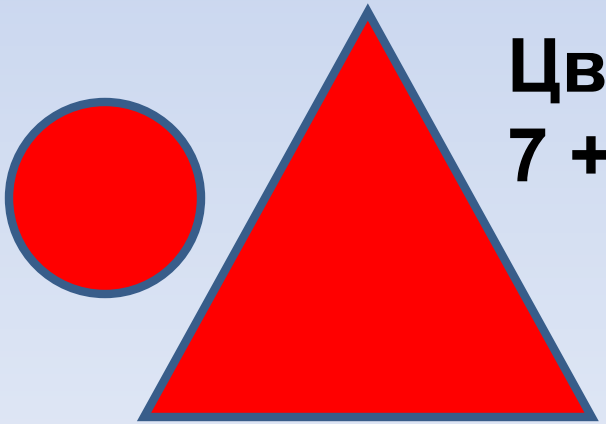

Форма
6 + 3 = 9

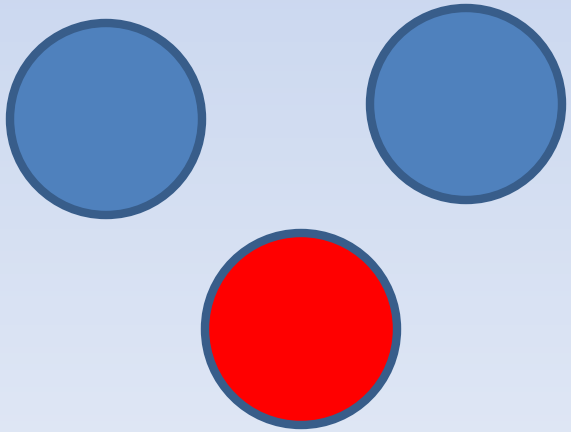

Цвет
7 + 2 = 9

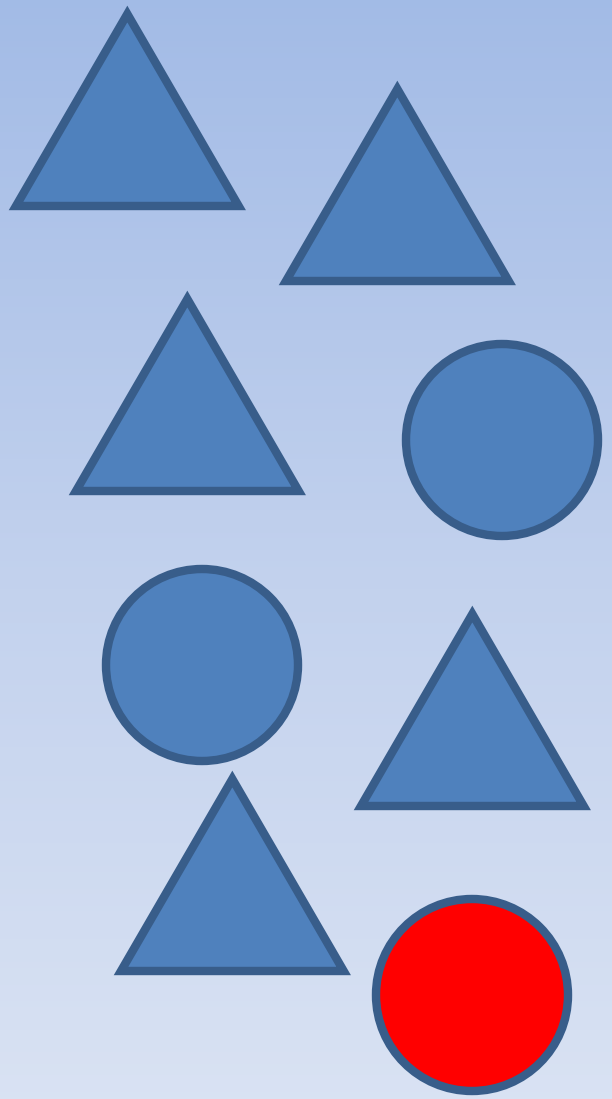

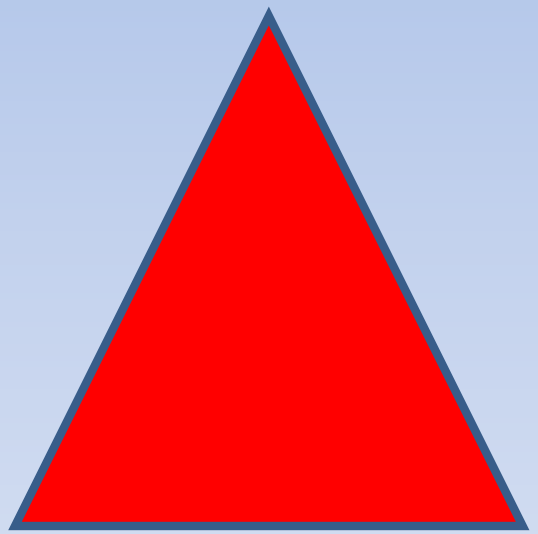

Размер
1 + 8 = 9

Практическая работа

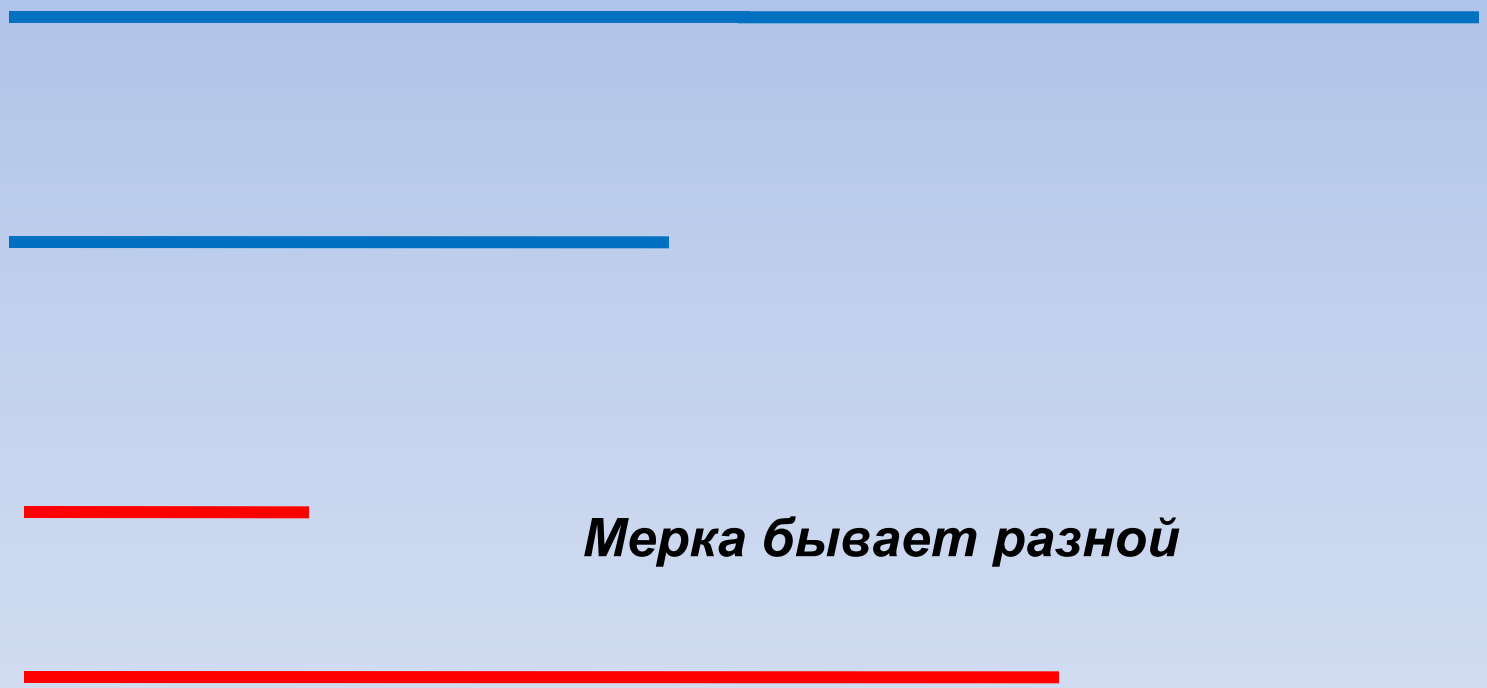

Мерка бывает разной

Сравнение отрезков по длине

Величина – это то, что можно измерить!

масса

объём

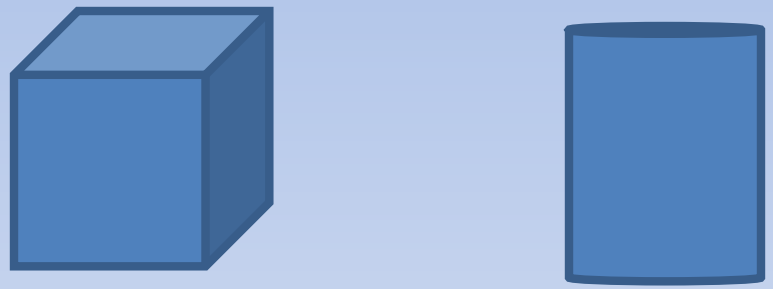

число

1 2 3 4 5 6 7 8 9

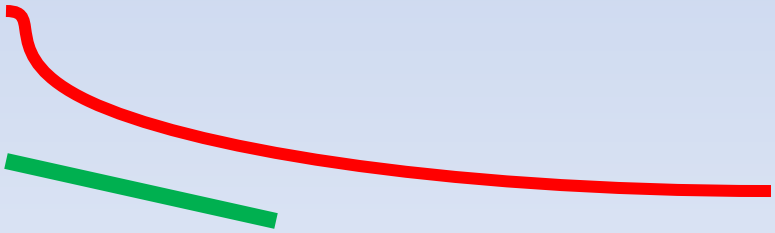

длина