640	51000	81	7	40000	4	63000	210	27000	32000
и	б	о	р	о	д	и	л	д	р

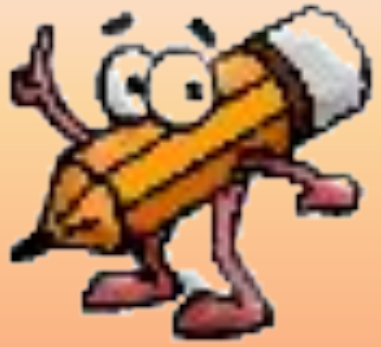

ТЕМА: «ДОЛИ И ДРОБИ»

Мы делили апельсин.

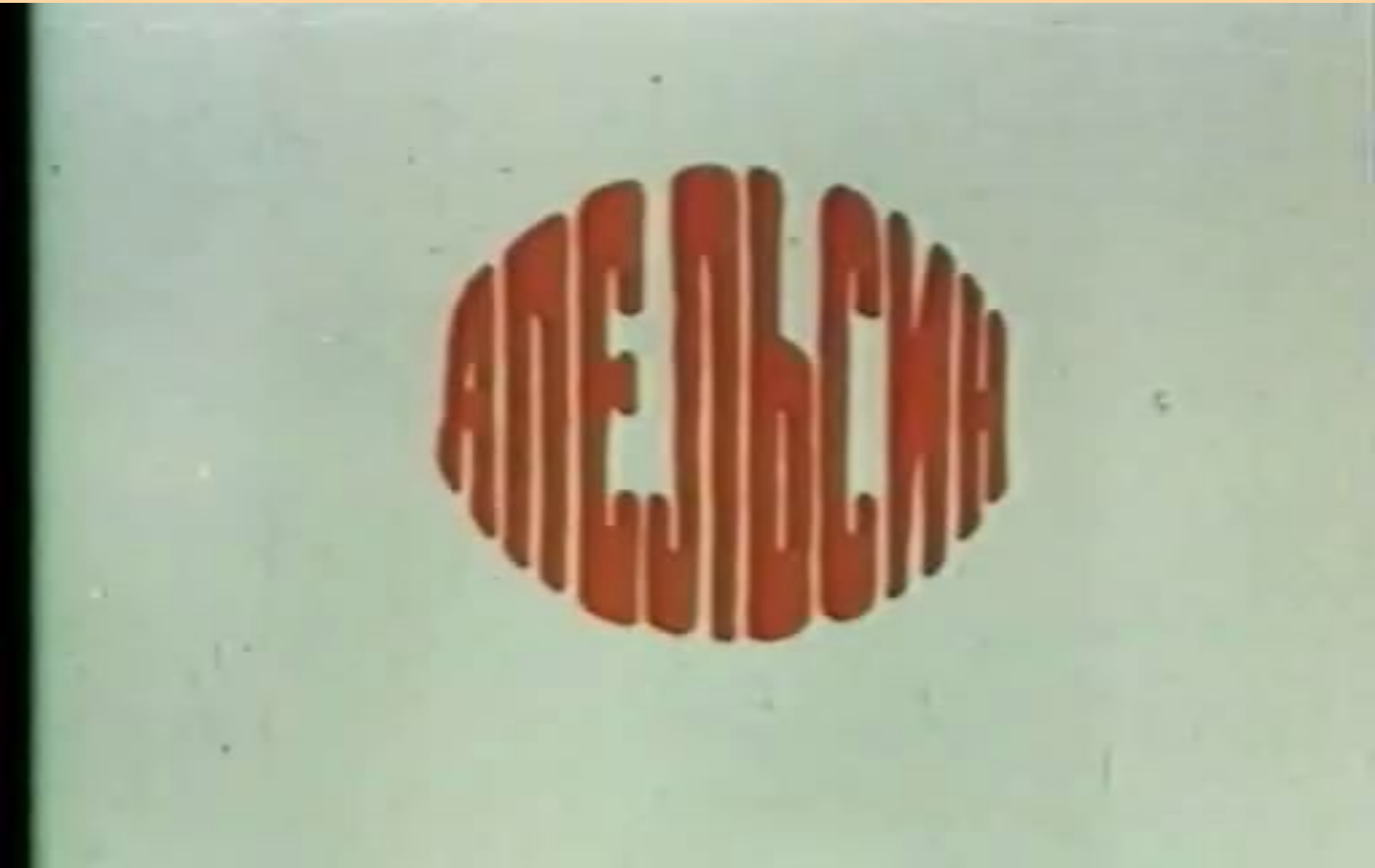

ЦЕЛЬ УРОКА:

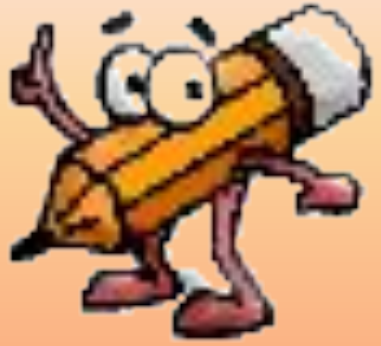

Научиться записывать, называть и сравнивать доли.

Доля – это одна или несколько равных частей целого

1 часть из 5

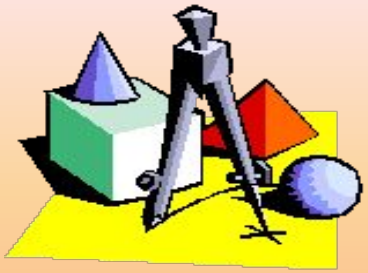

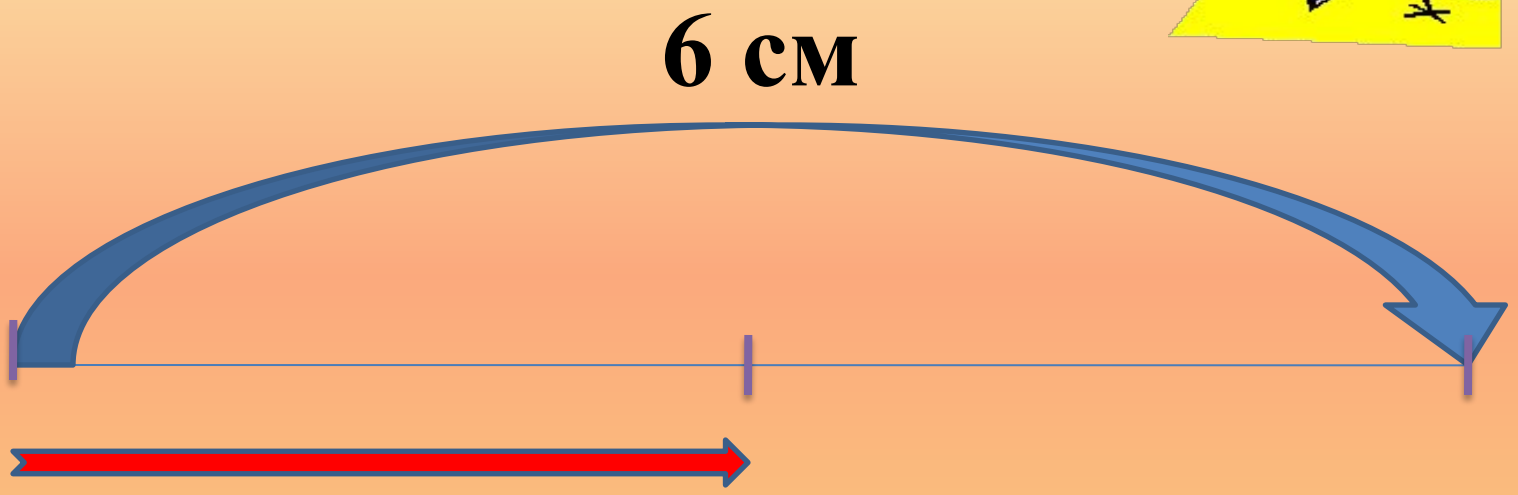

$\frac{1}{5}$			

числитель

знаменатель

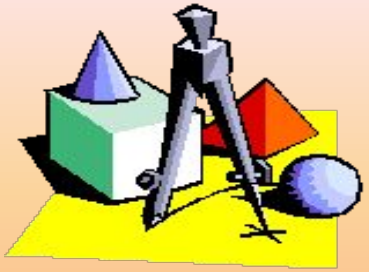

Половина (одна вторая доля) целого записывается так:

$$\frac{1}{2}$$

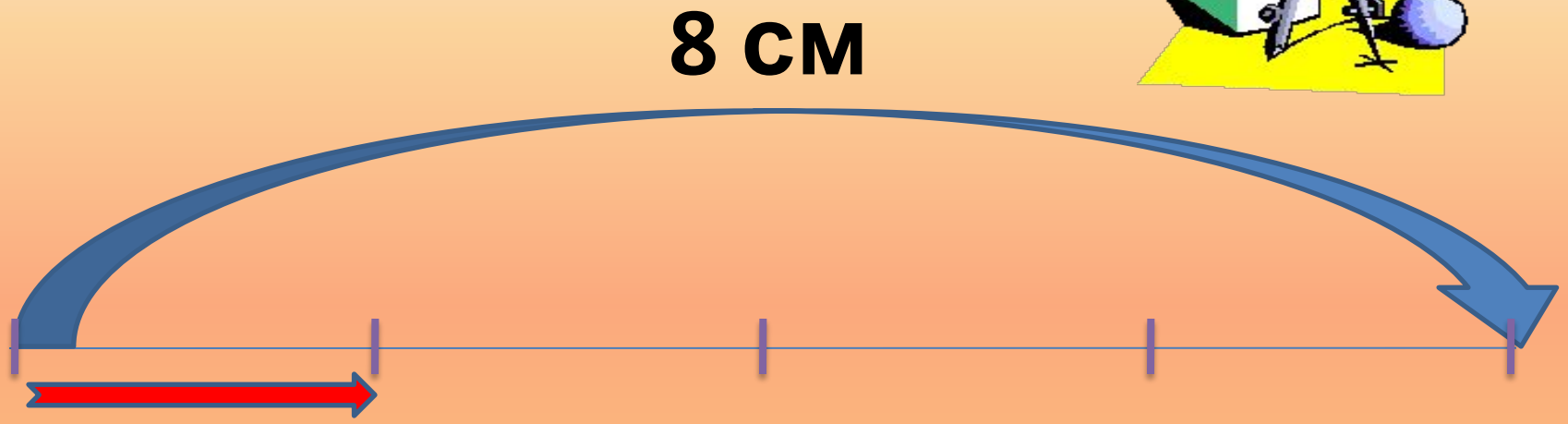

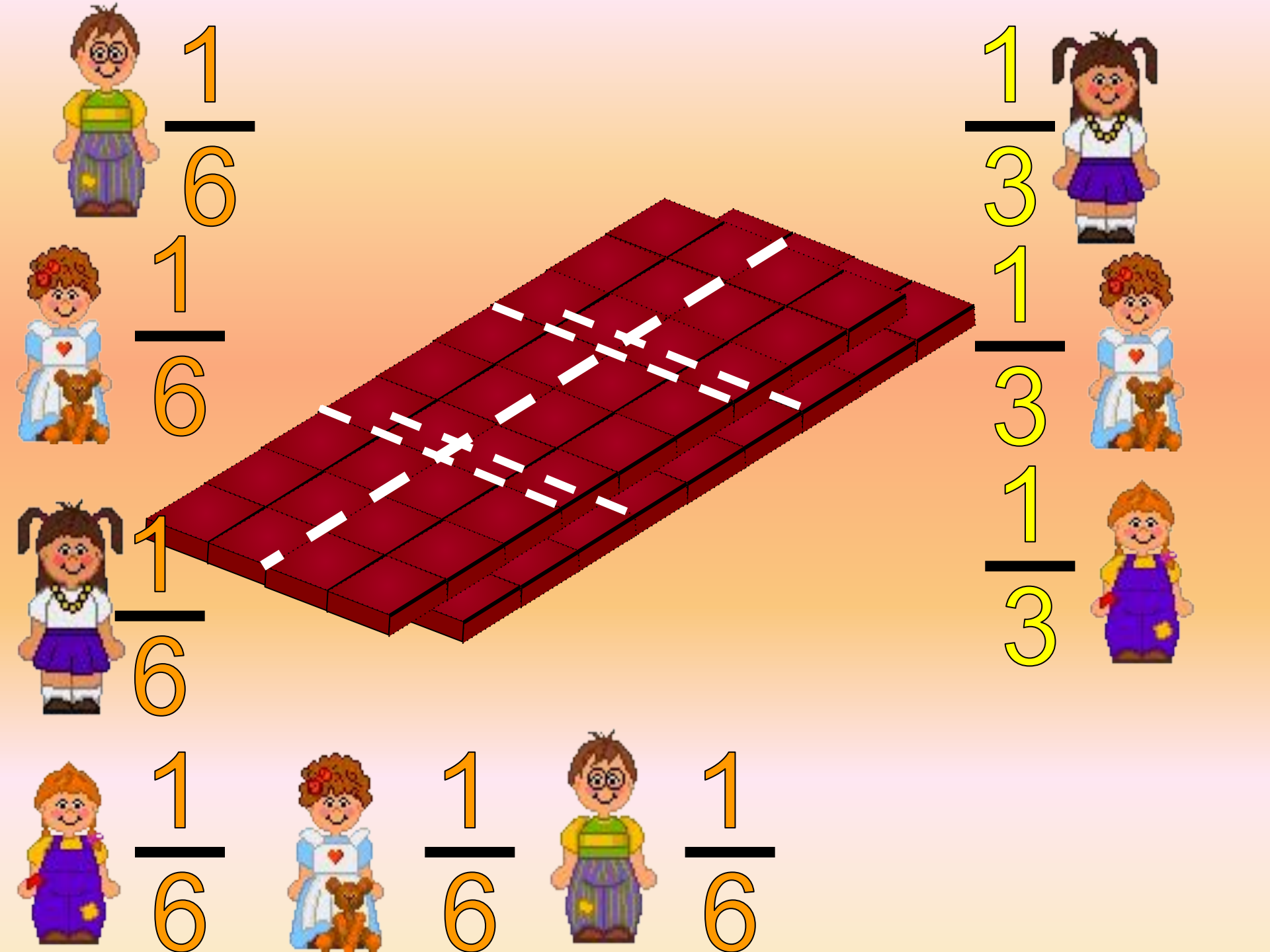

Четверть (одна четвёртая доля) целого записывается так:

$$\frac{1}{4}$$

1/6
1/6
1/6
1/3
1/3
1/3
1/6
1/6
1/6

Вывод

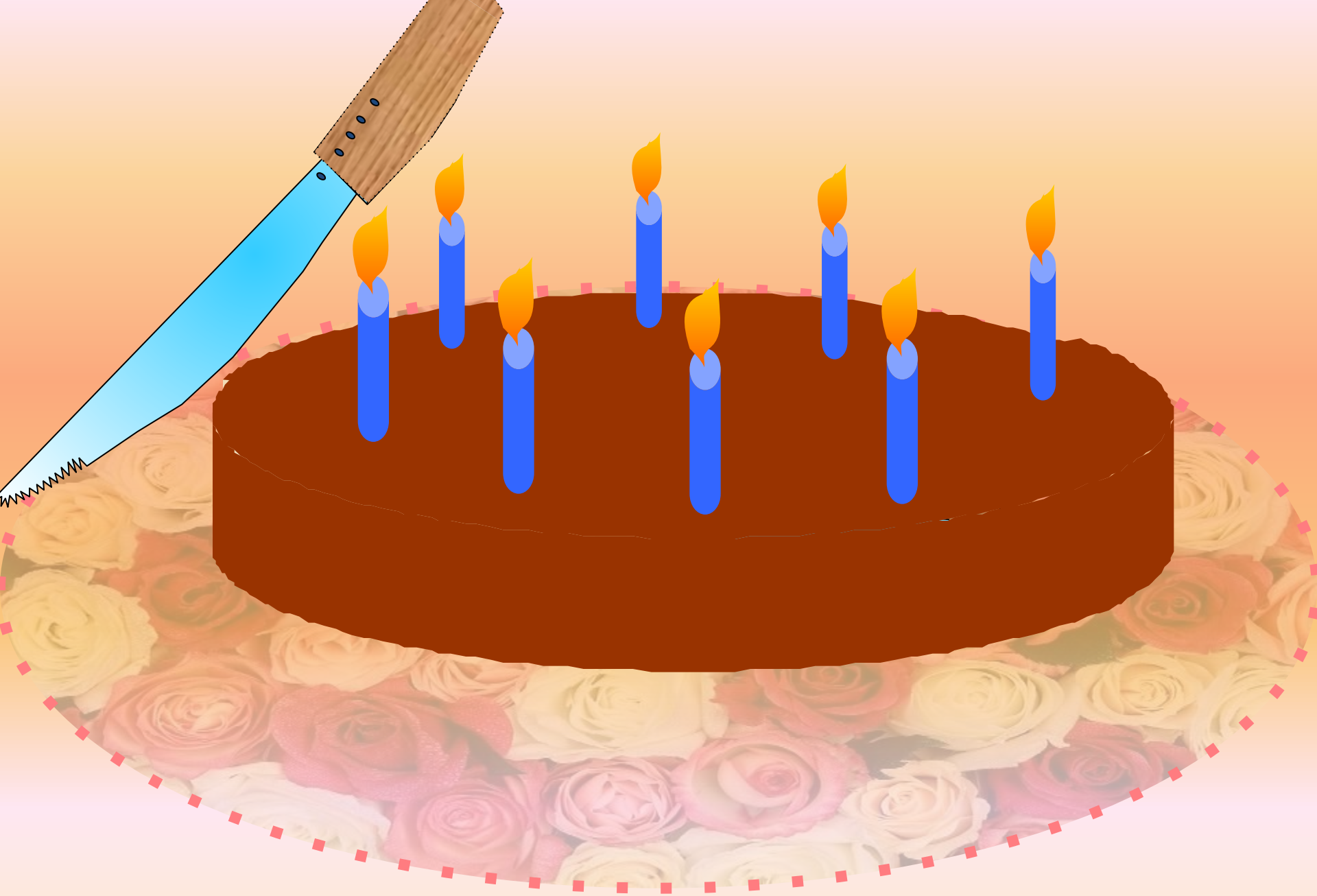

Чем больше частей,
тем меньше доля

$$\frac{1}{3} \qquad \frac{1}{2}$$

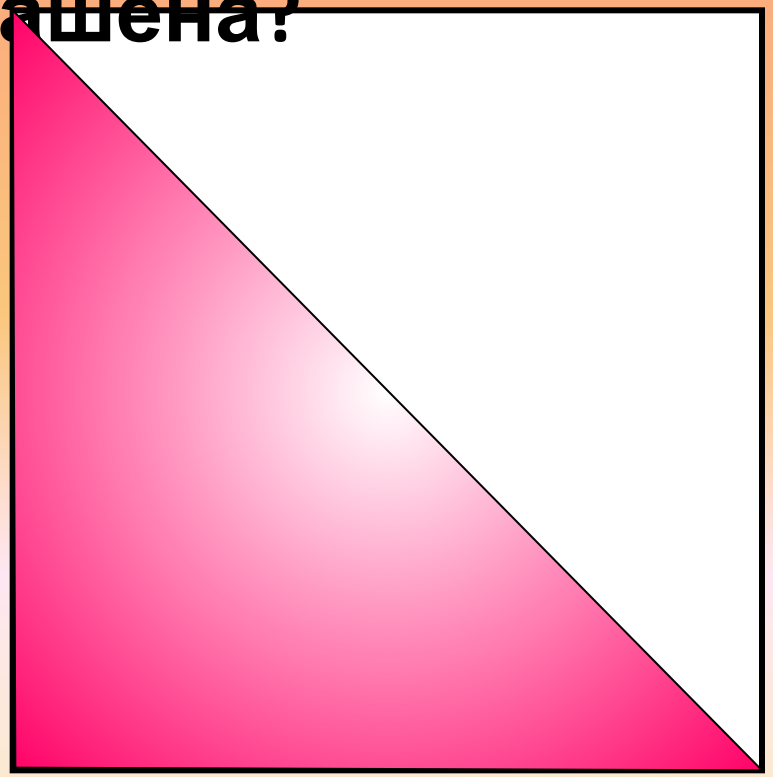

Какая доля фигуры закрашена?

$\frac{1}{3}$ $\frac{1}{2}$

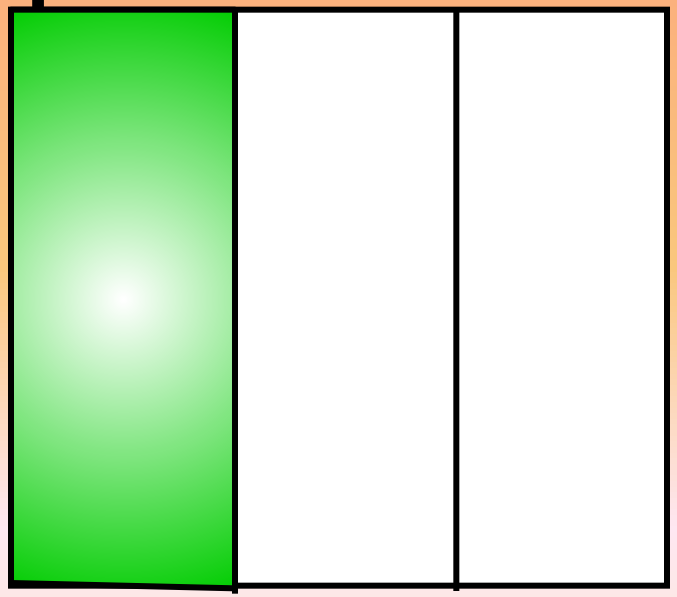

Какая доля фигуры закрашена?

$$\frac{1}{3} \qquad \frac{1}{4}$$

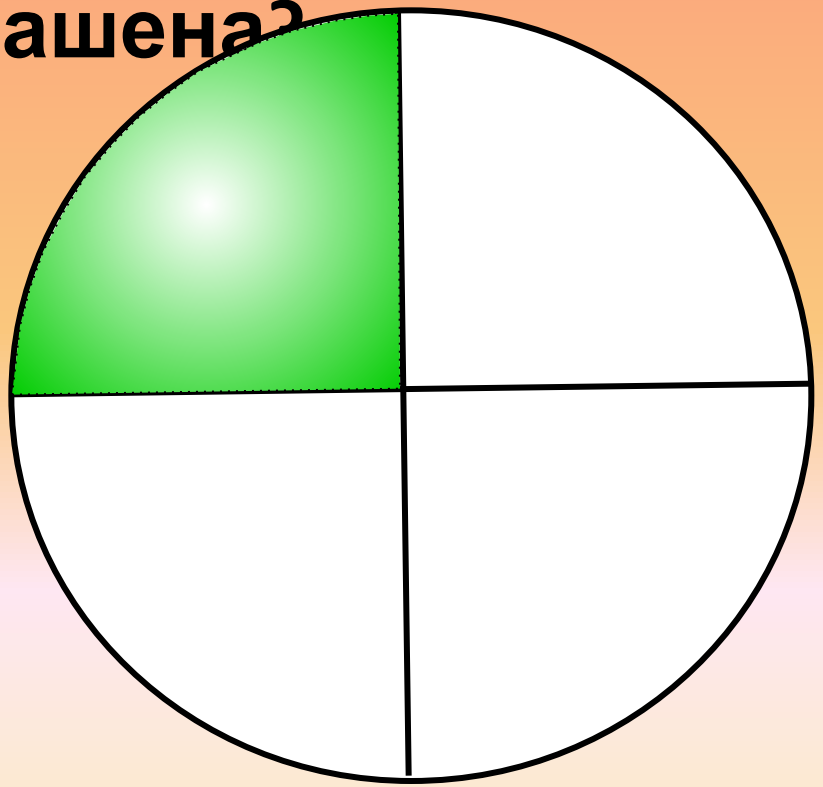

Какая доля фигуры закрашена?

Домашнее задание

- с. 113 № 330, № 332

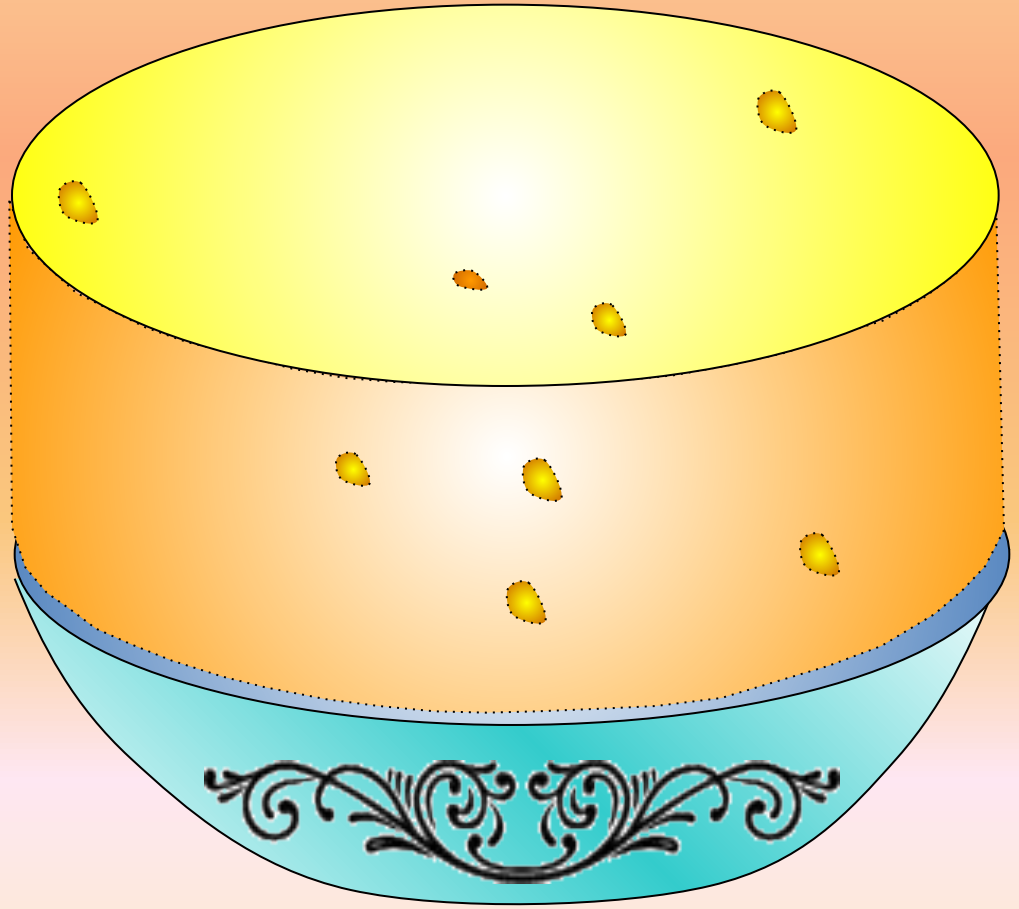

Как разрезать головку сыра на 8 равных долей,

сделав только три разреза?

Решение

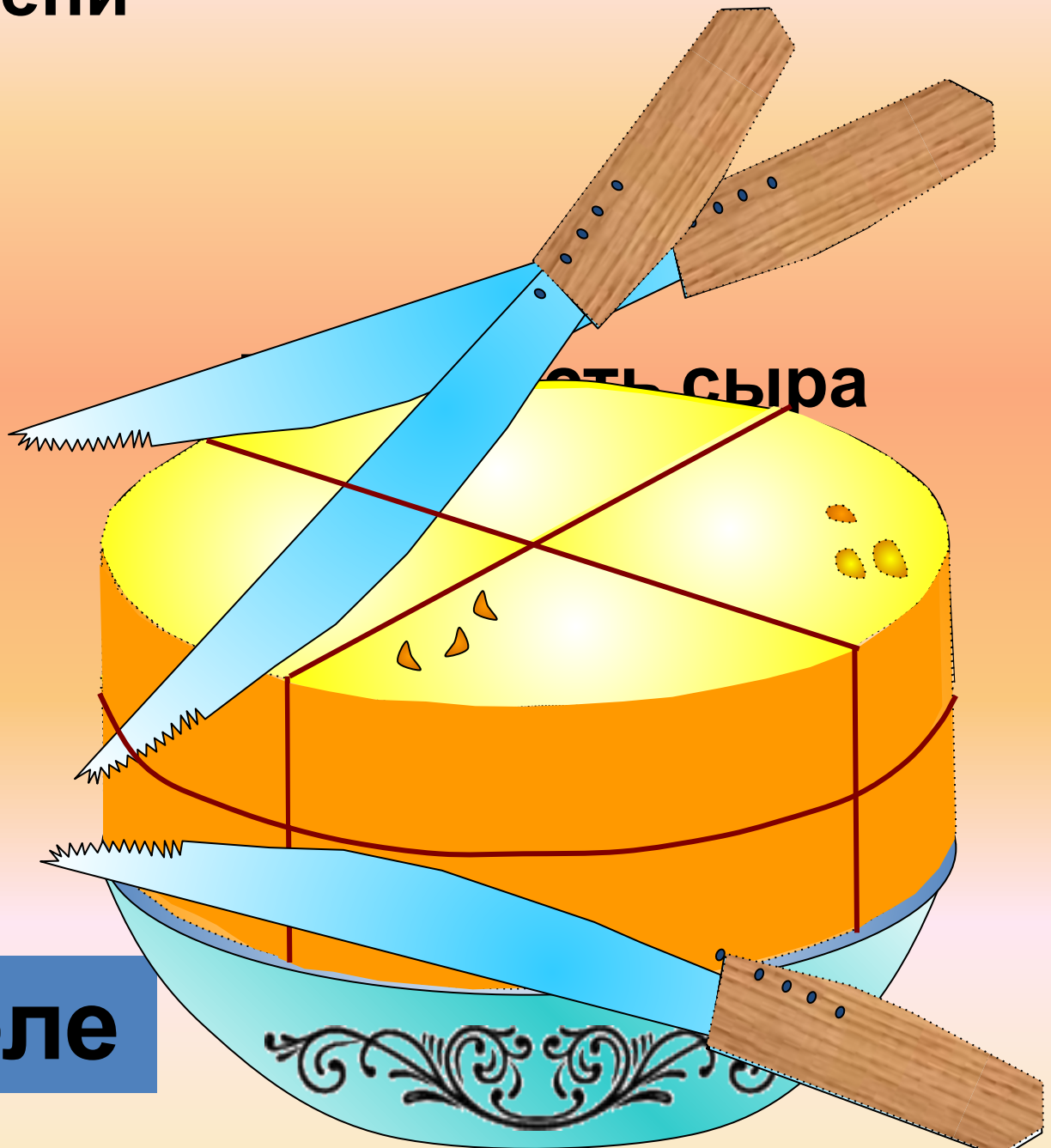

8 долей

СПАСИБО ЗА УРОК