Сложение и вычитание

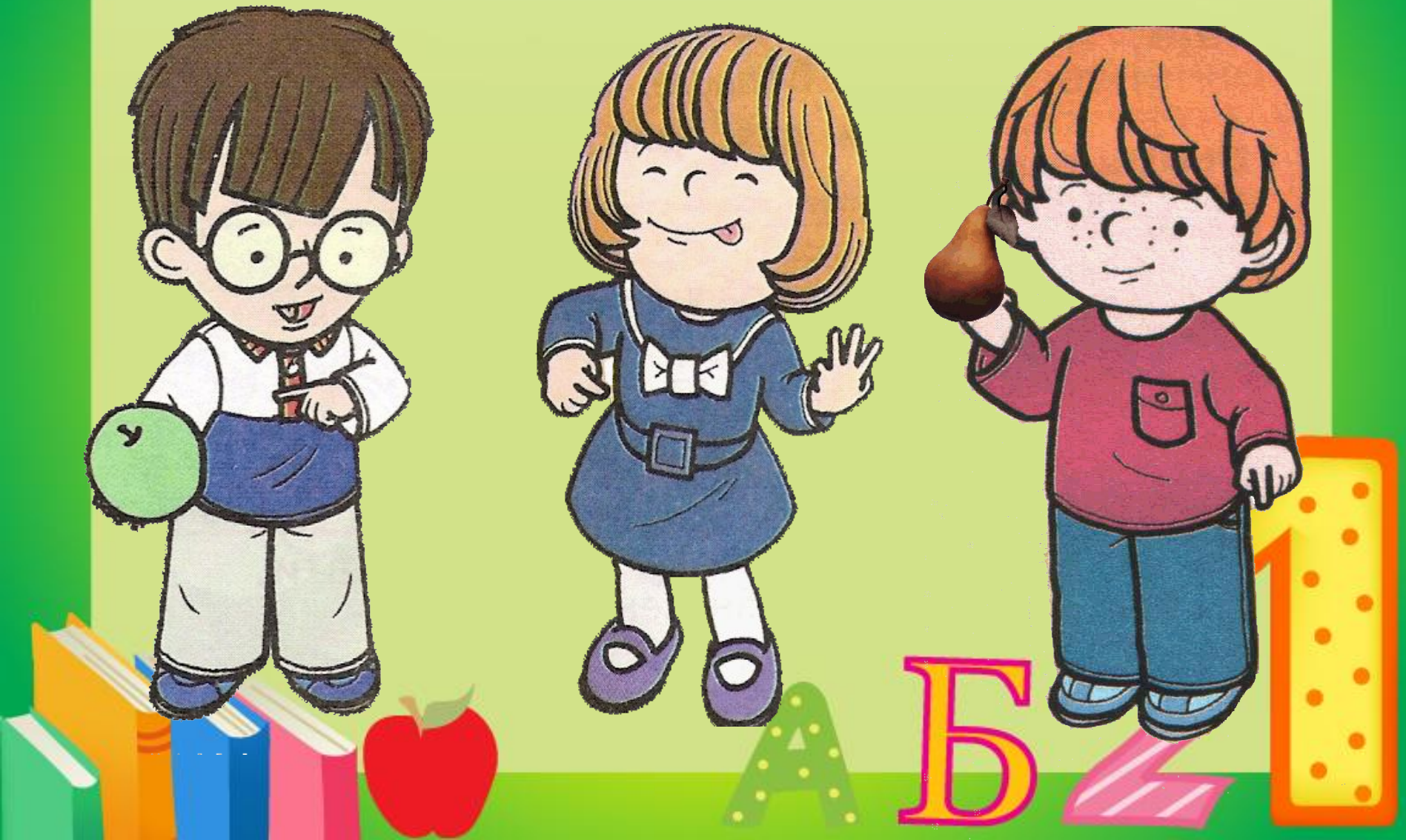

Устный счёт

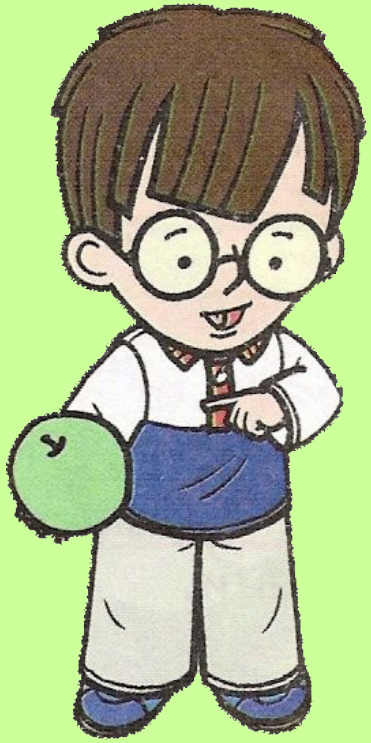

Расставь числа в порядке убывания. Последнее число выложи с помощью счётных палочек римскими цифрами.

13, 6, 18, 9, 5, 16

ПРОВЕРИМ?

18, 16, 13, 9, 6, 5

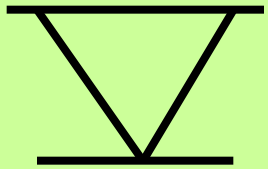

Составьте две суммы и две разности с числами 8 , 5, 13

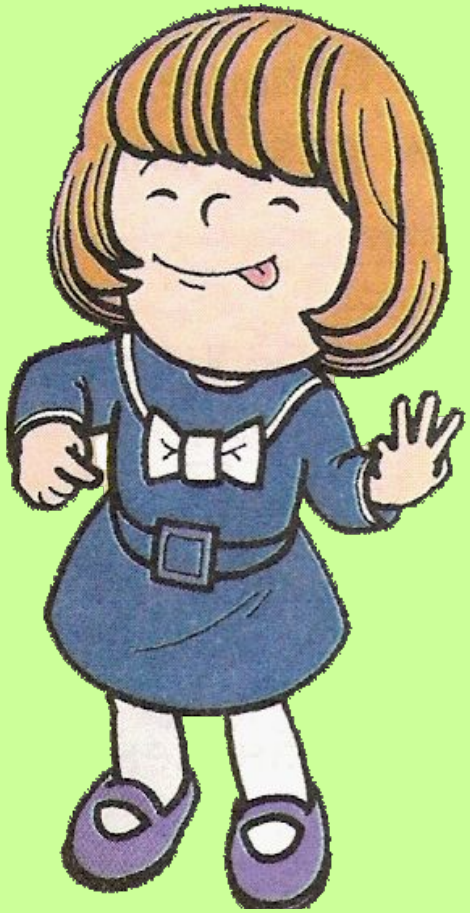

8+5=13

5+8=13

13-5=8

13-8=5

Соедини схему и выражение.

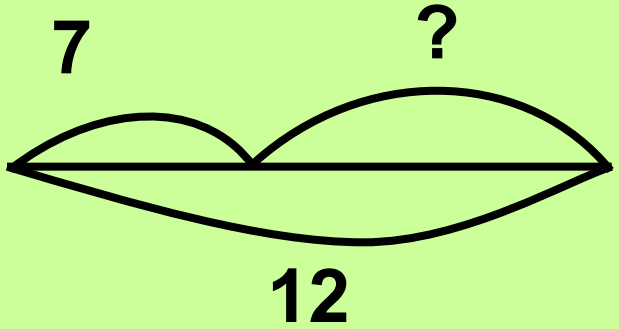

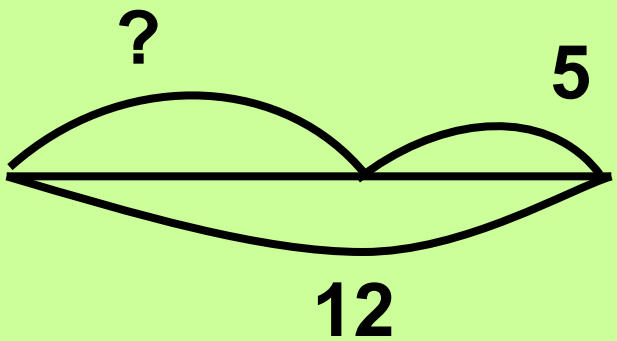

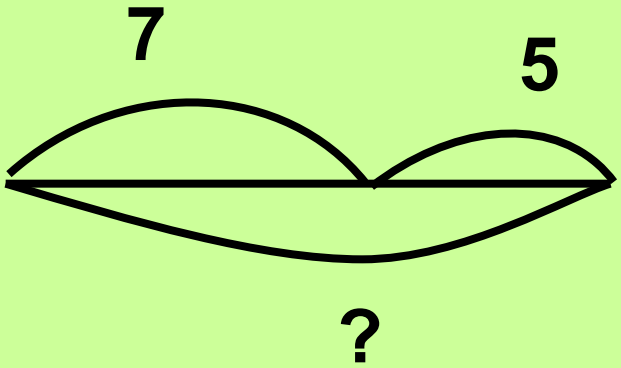

Придумай задачу ко второй схеме.

12-5=7

7+5=12

12-7=5

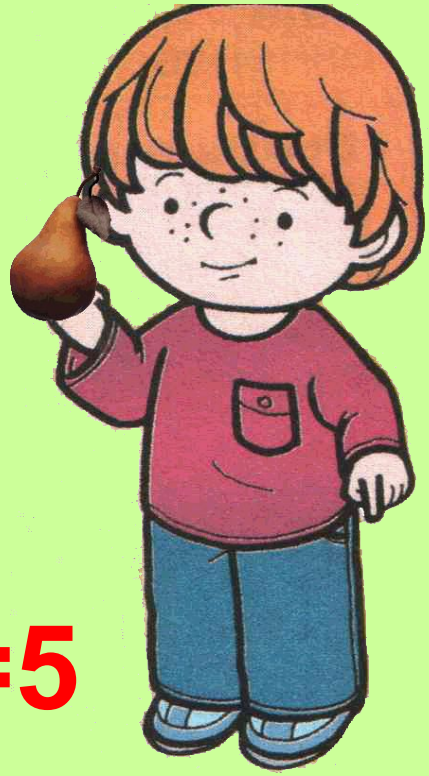

Сосчитай, сколько здесь прямоугольников.

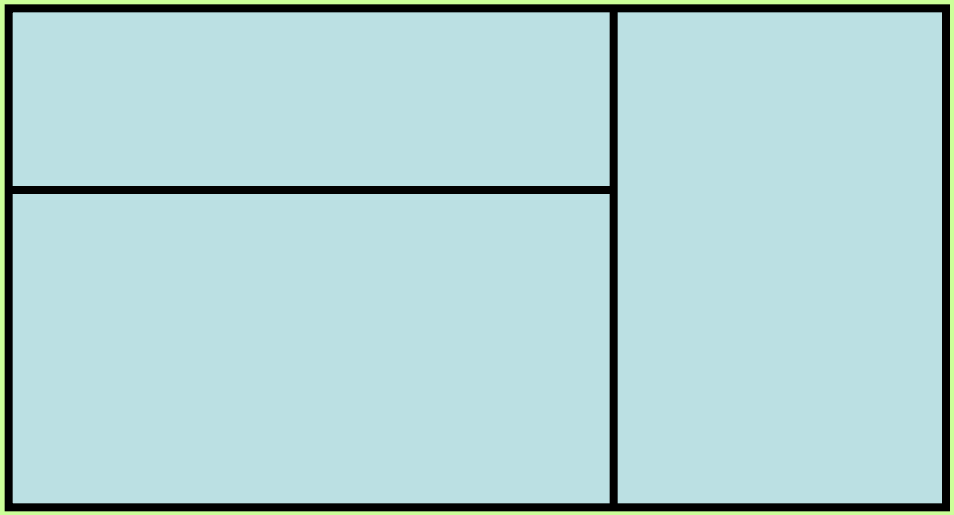

5

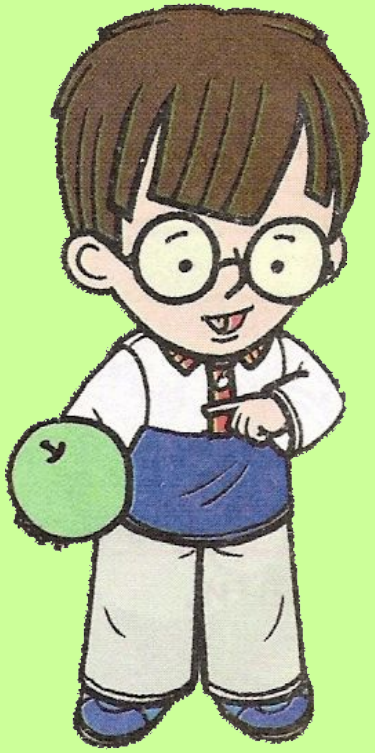

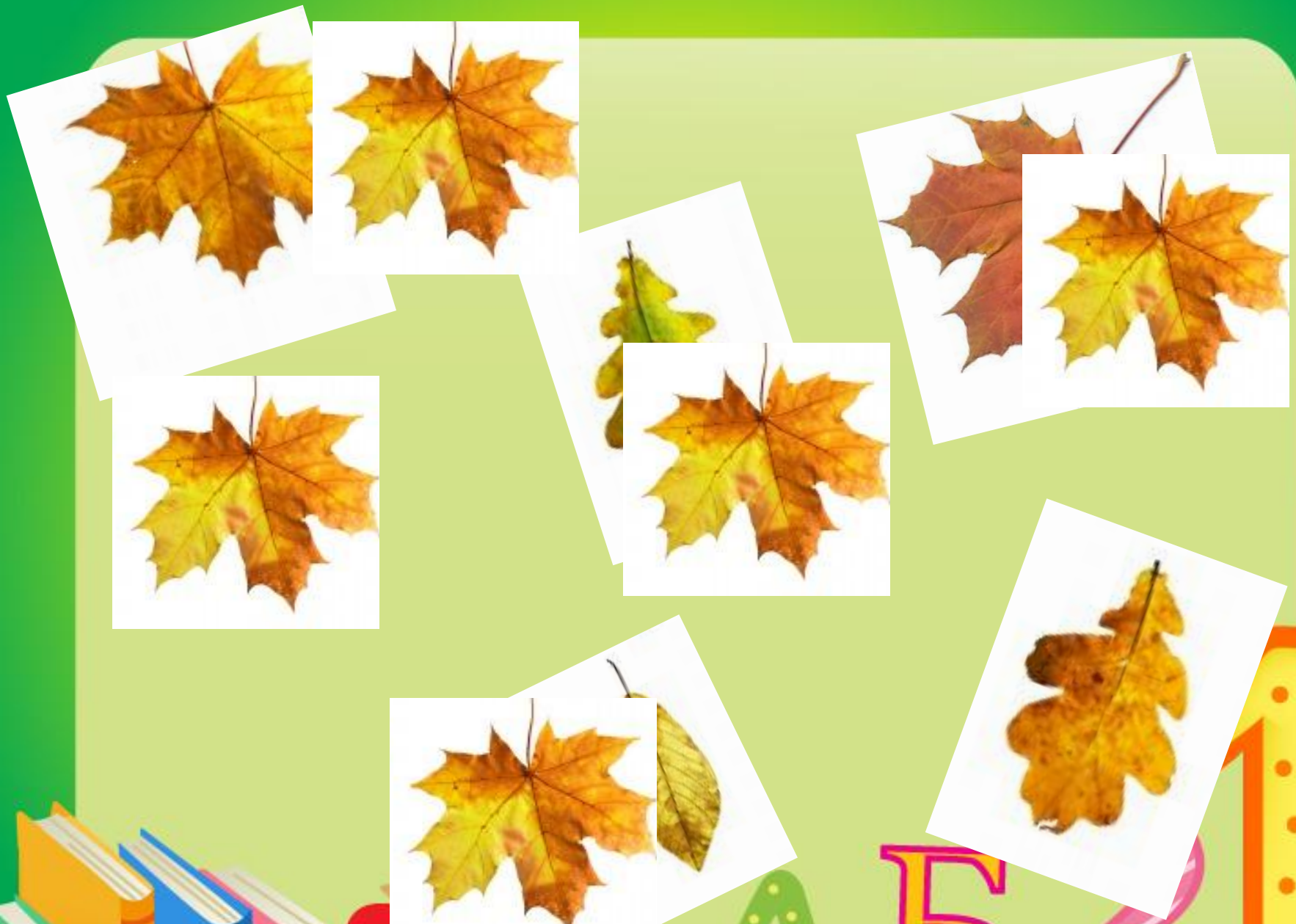