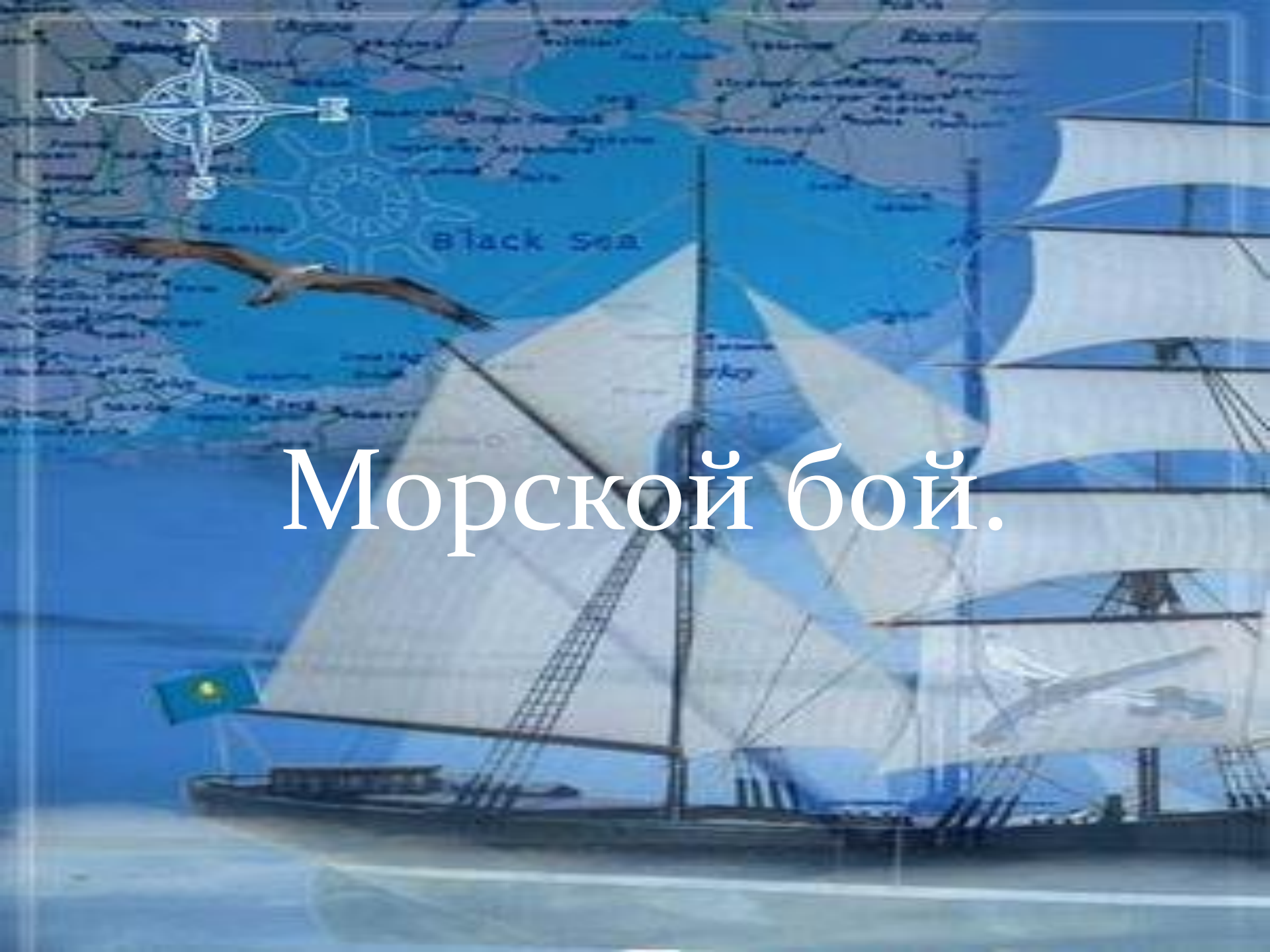

Морской бой.

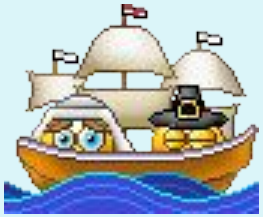

A B C

1

2

3

ОСТРОВ ВЕСЕЛЬЧАКОВ

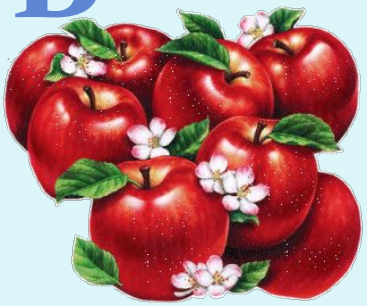

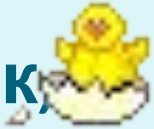

На ели растёт 15 яблок, а на дубе 13.
Где урожай больше?

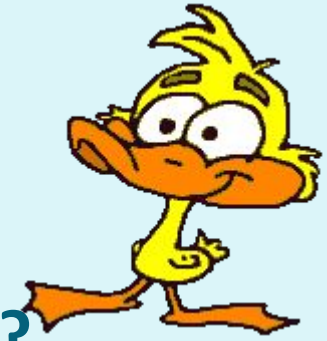

На одном берегу – цыпленок,
На другом – утенок,
Посередине остров.
Кто быстрее доплывет до острова?

ОСТРОВ ЗАНИМАТЕЛЬНЫХ ЗАДАЧ.

- На тарелке 4 половинки яблока и 4 четвертинки. Сколько было яблок до того, как их разрезали?
- На столе 5 груш. Одну из них разрезали пополам. Сколько груш стало?
- На столе лежало два яблока и семь груш. Сколько овощей лежало на столе?
- Сколько ног у 3 ежат и 4 ужат?

ОТДОХНЁМ!

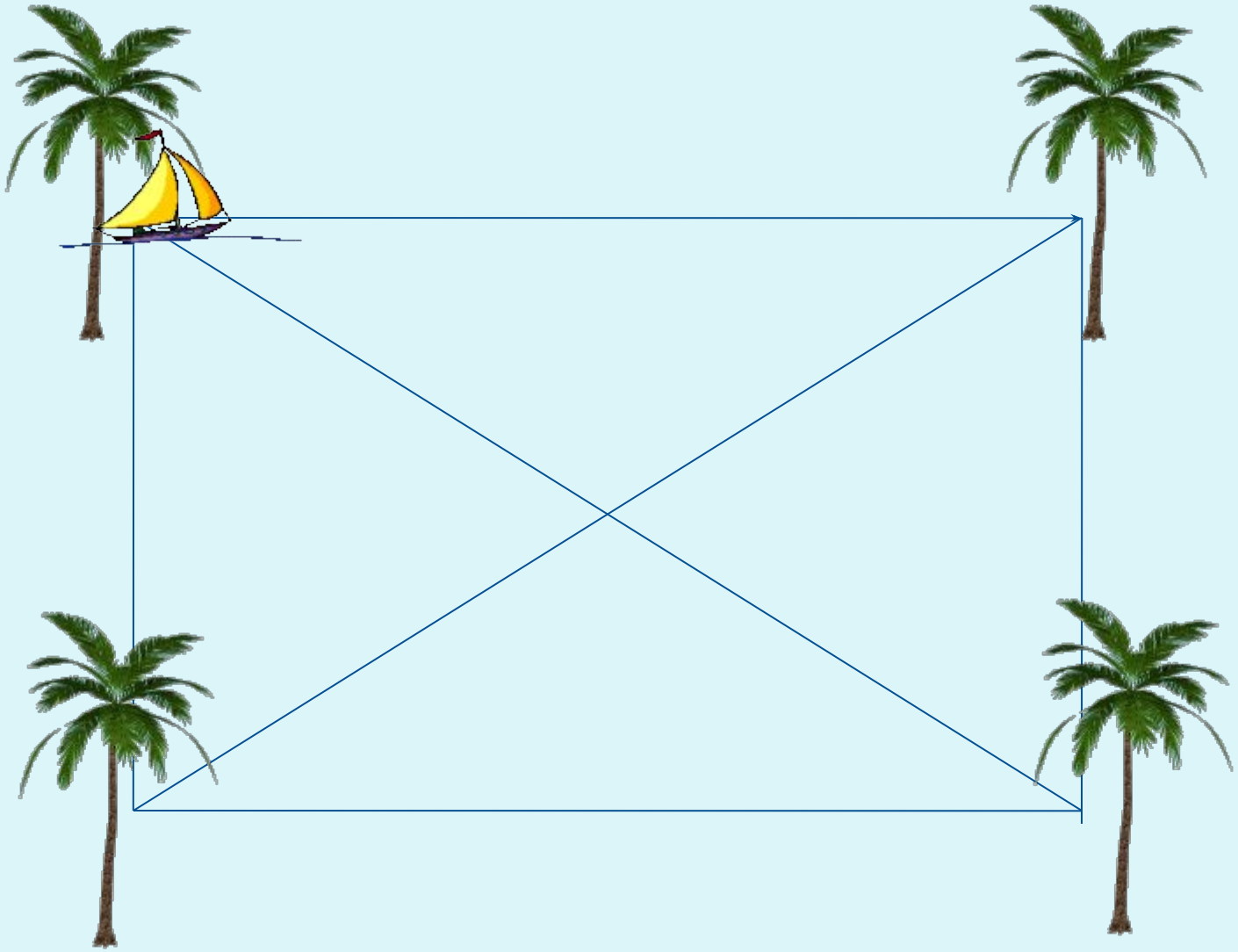

ЗАПИСКА В БУТЫЛКЕ.

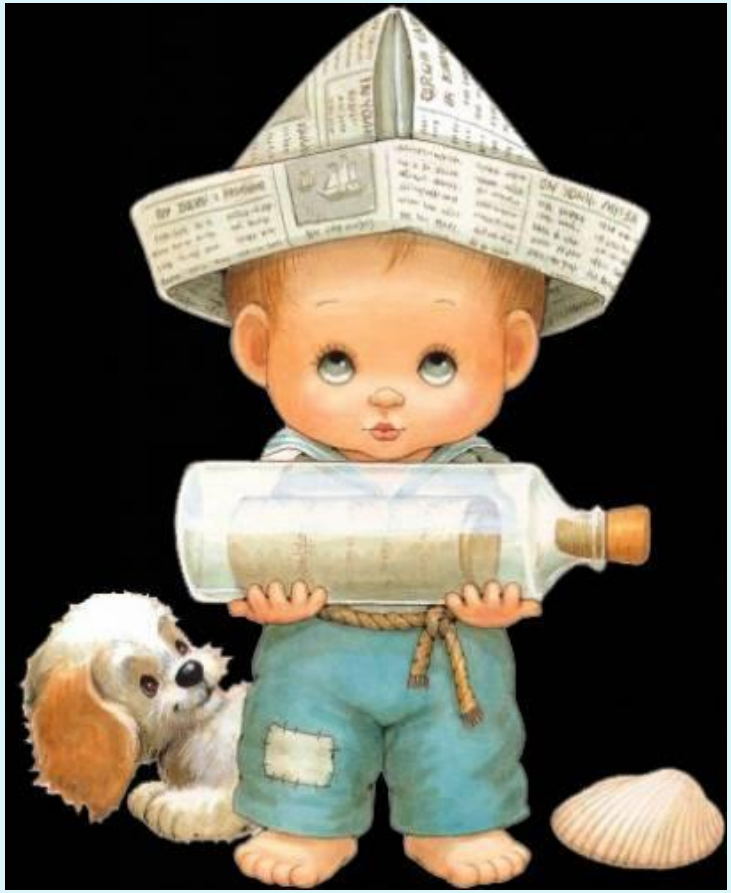

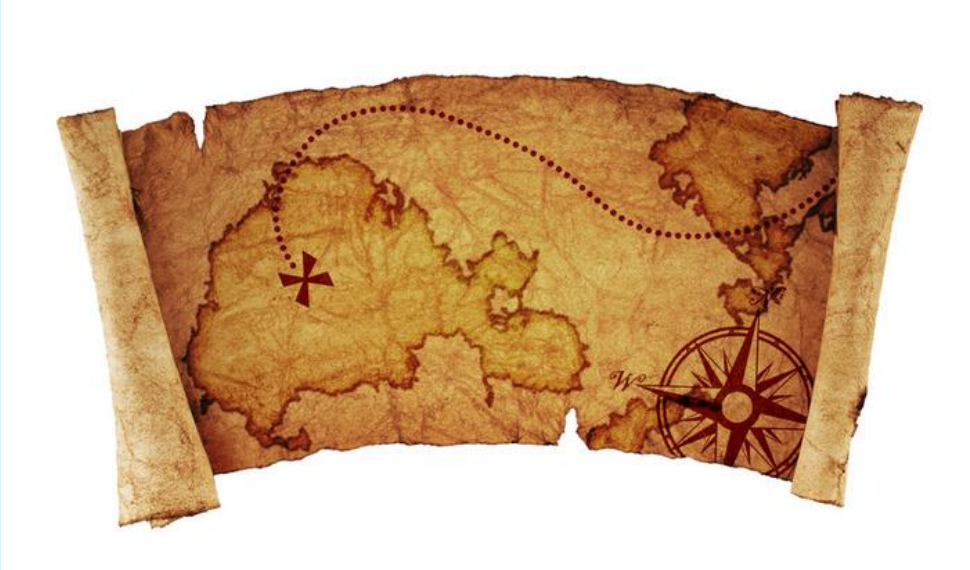

КОНКУРС КАПИТАНОВ

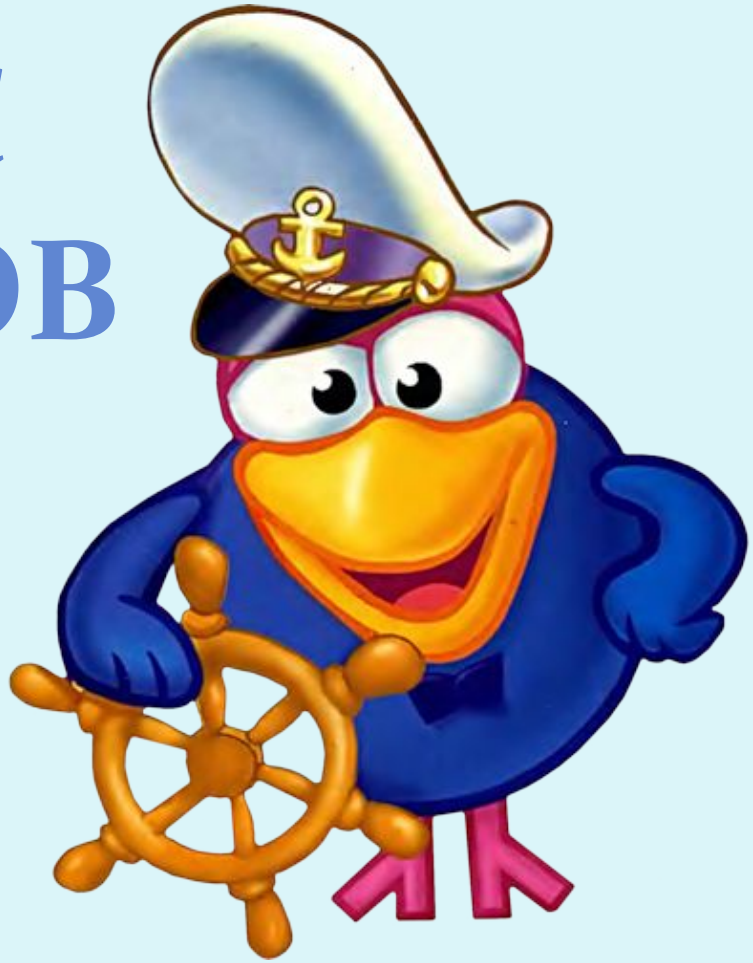

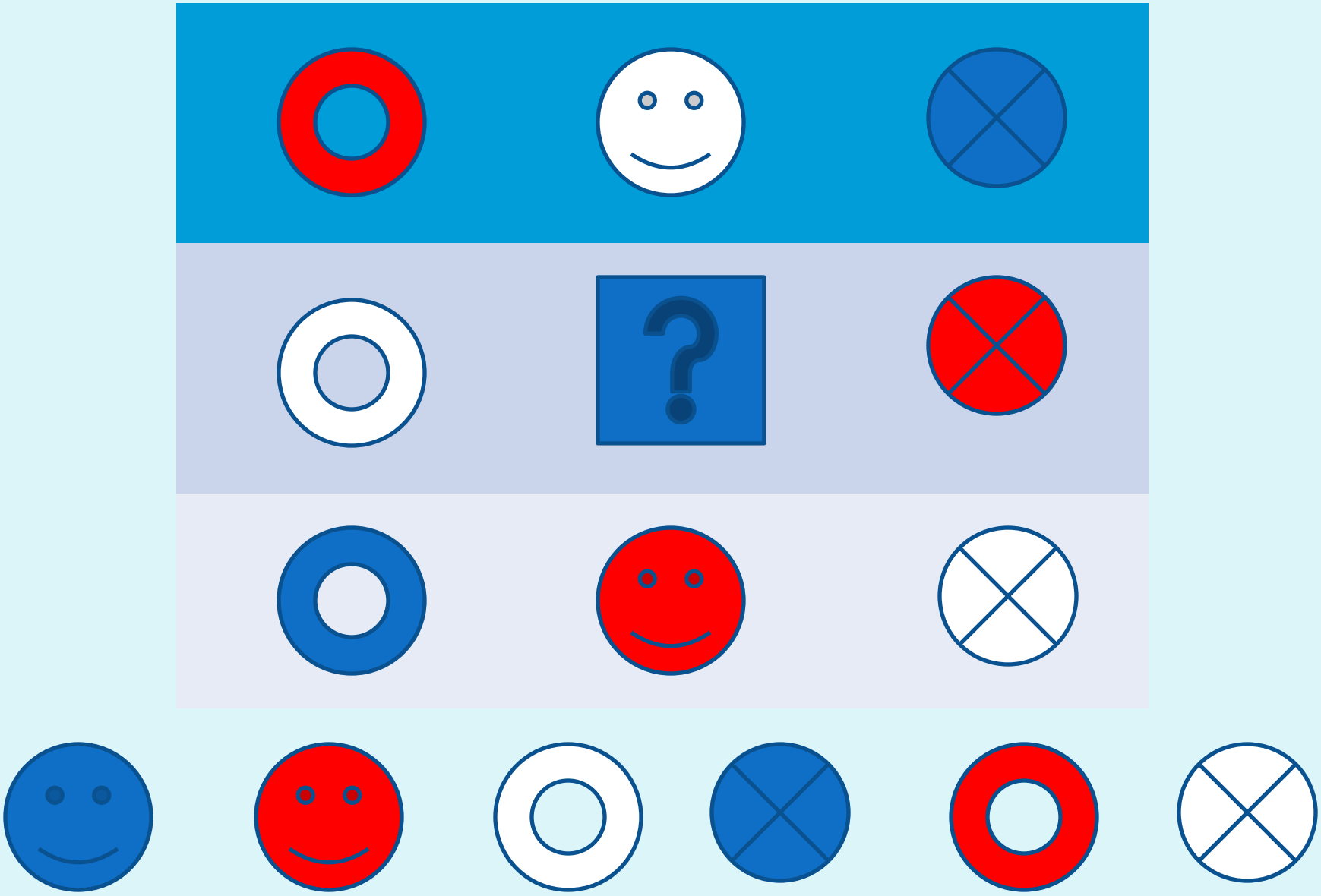

РАЗМИНКА

РЫБАЛКА

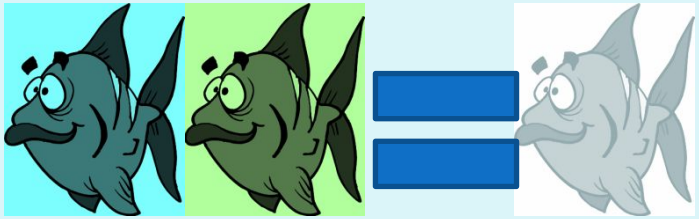

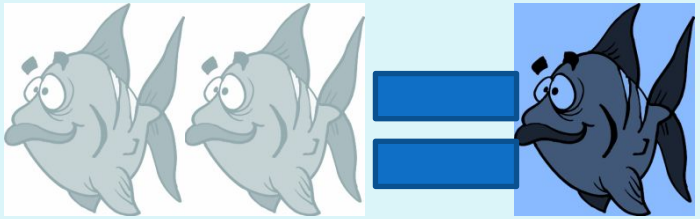

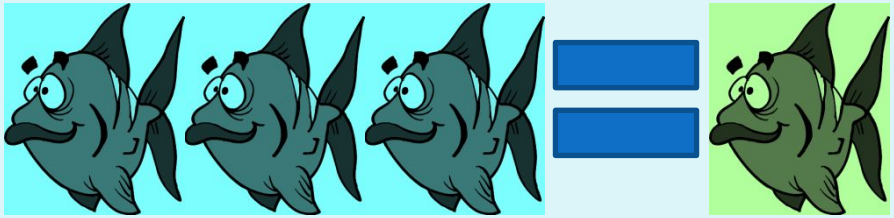

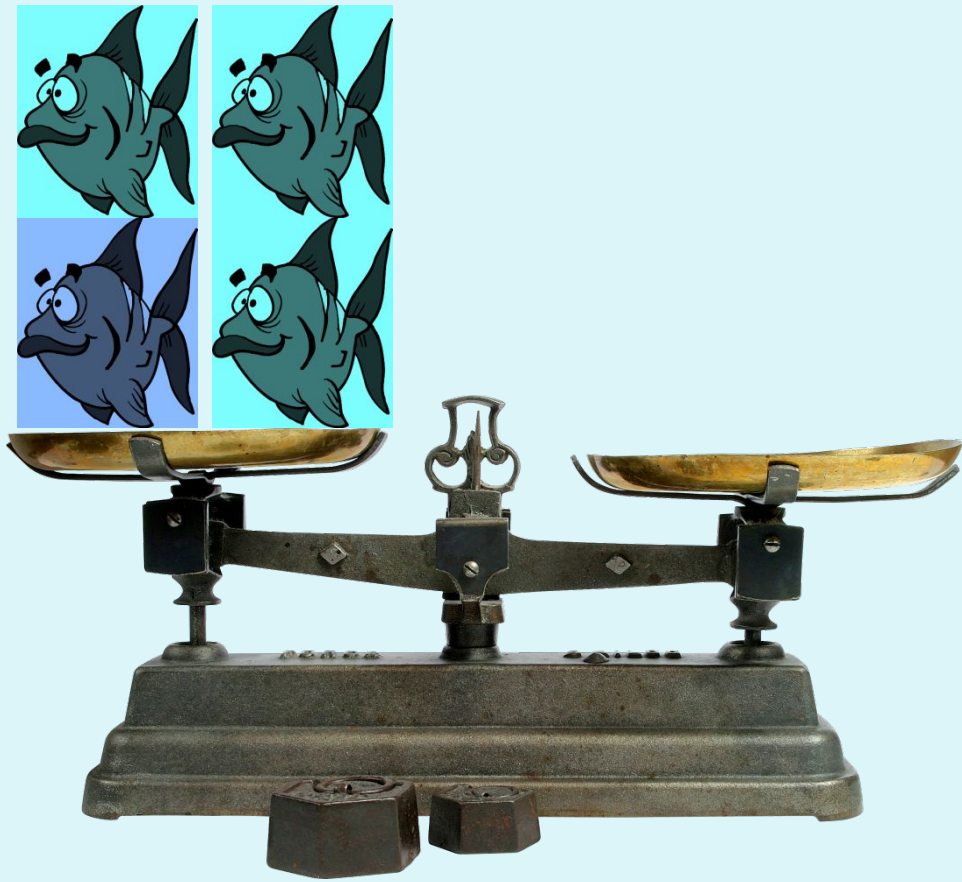

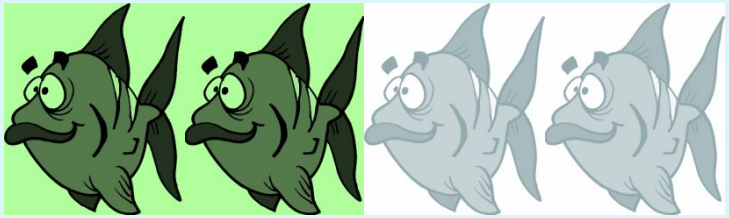

ПИРАТСКИЙ КОРАБЛЬ ПОТОПЛЕН!

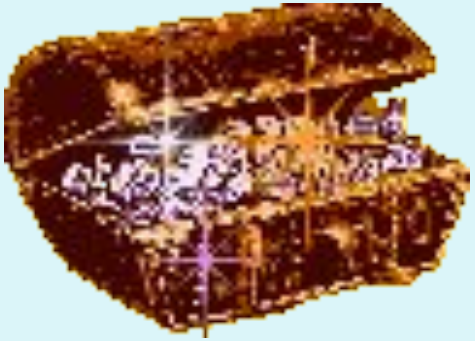

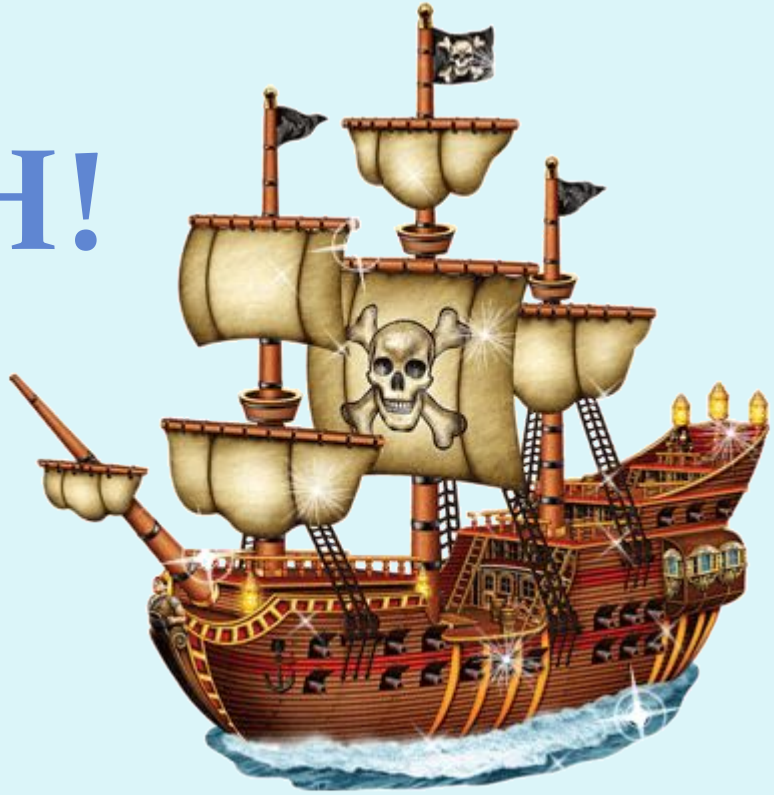

ФОТО КЛАССА