ЦИРК!

Билетная касса

Для покупки билета в цирк решите круговые примеры.

Ответ последнего примера соответствует стоимости билета.

Стоимость билета… 13 рублей

Весёлые клоуны

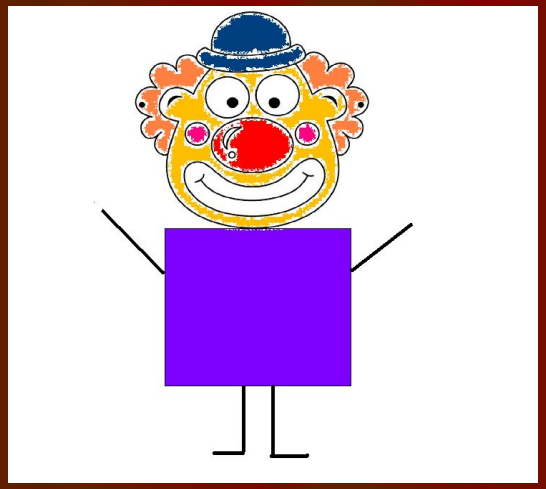

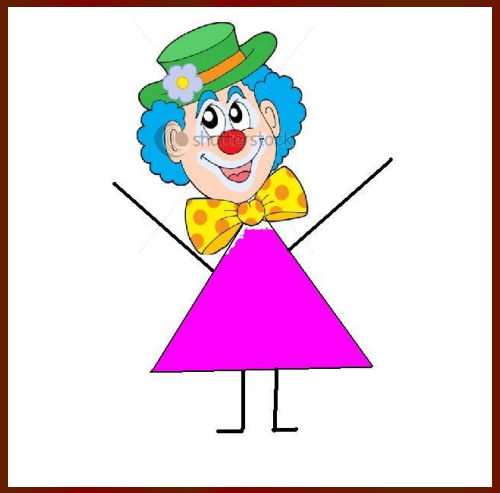

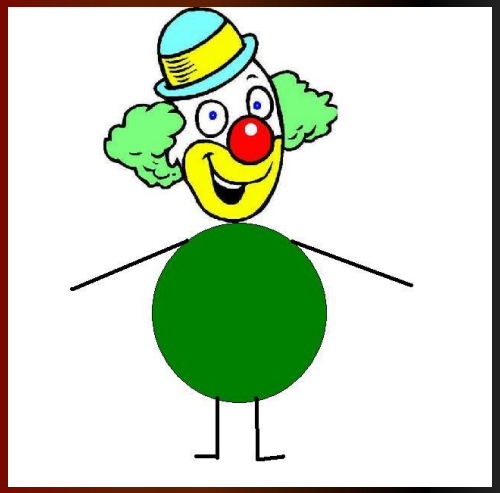

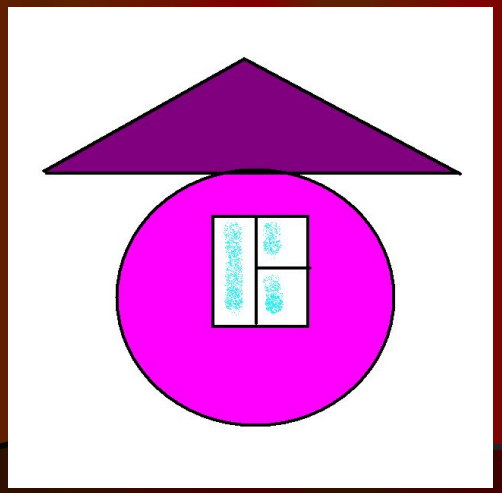

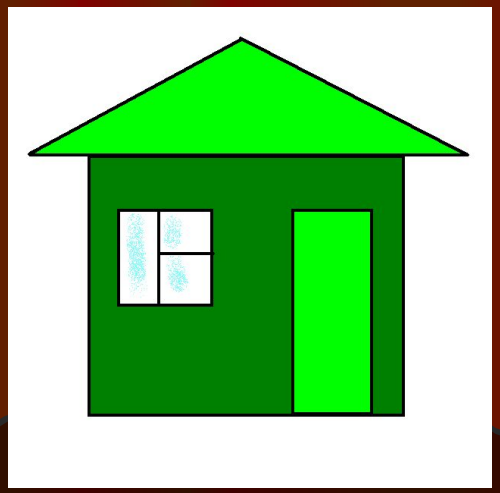

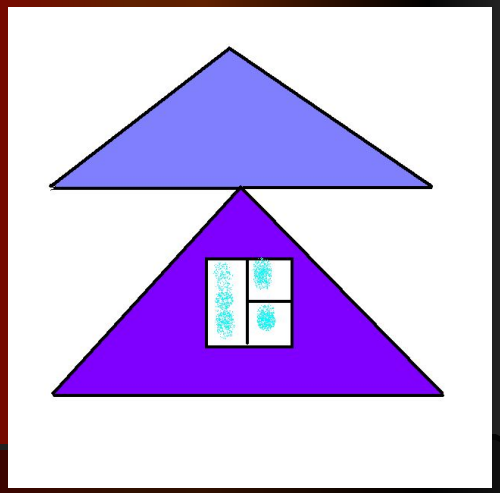

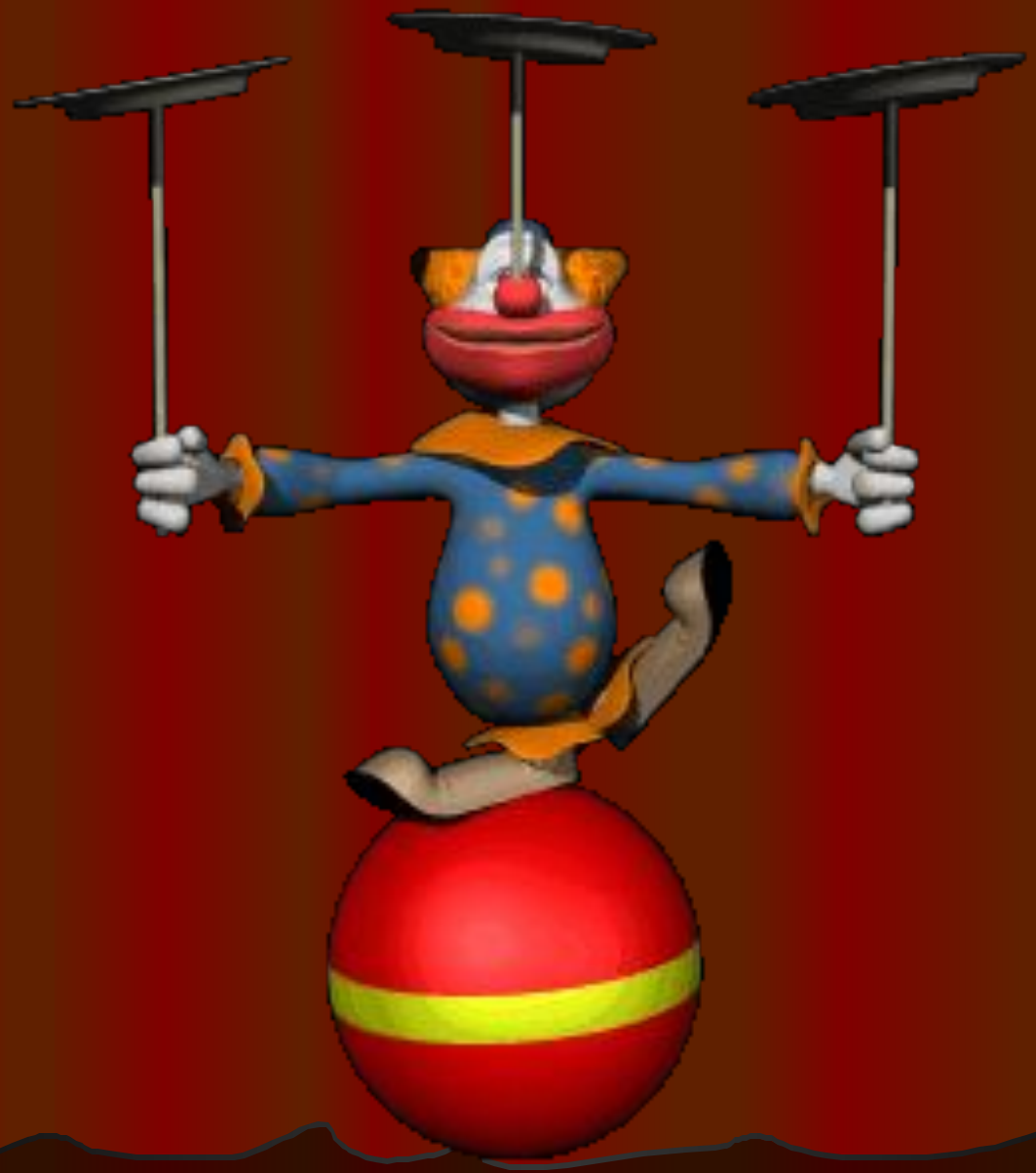

Дрессированные слоны

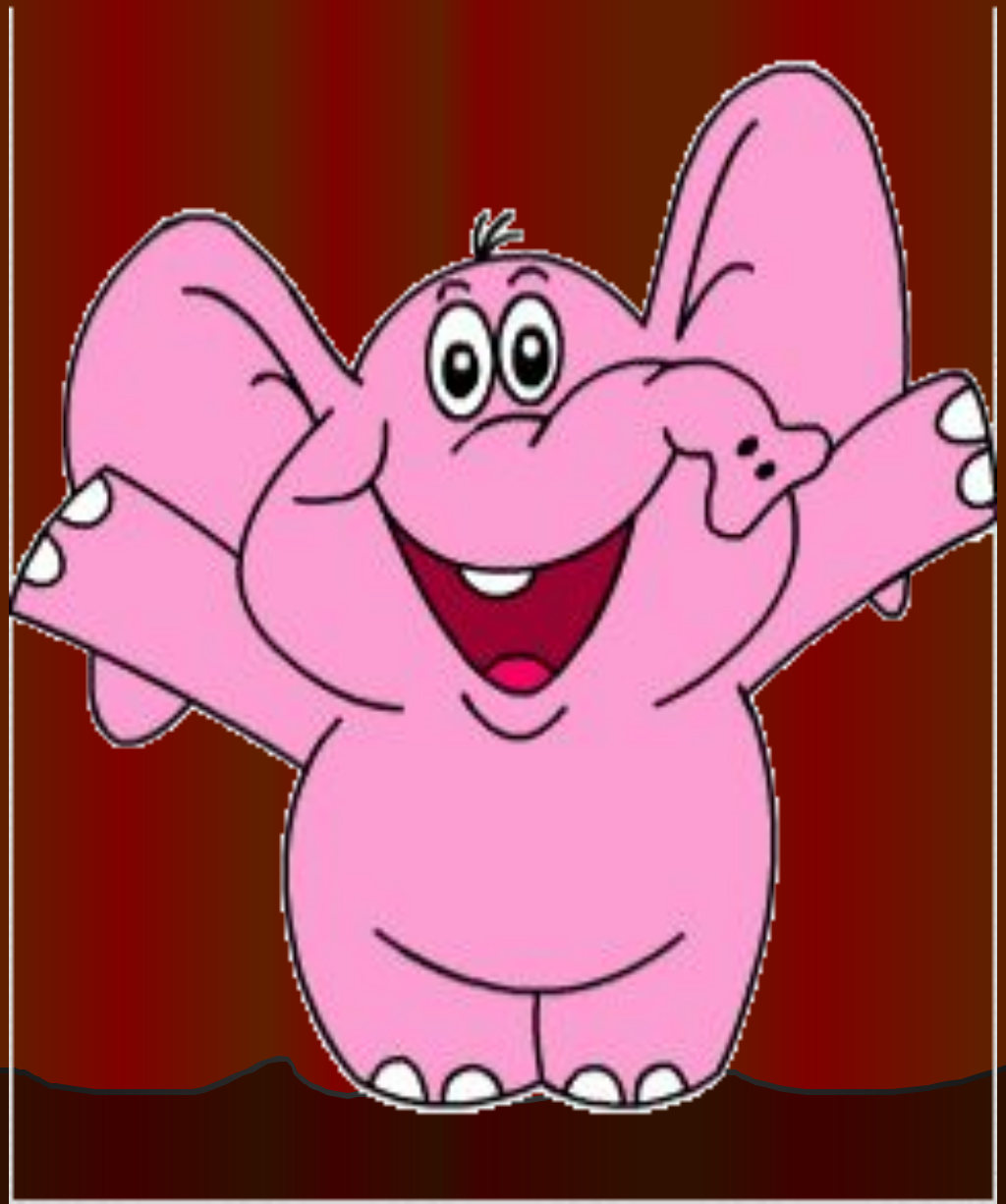

Вставьте третье число.

Ответ: 4, 3, 9.

Антракт

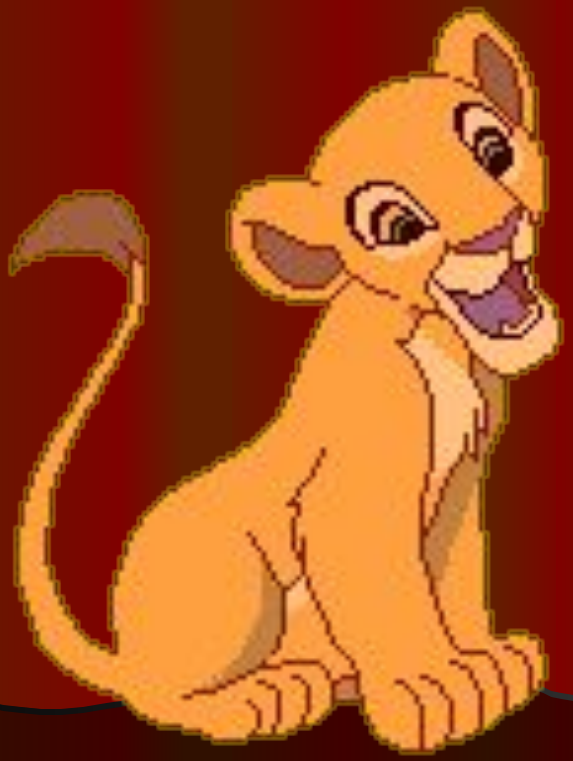

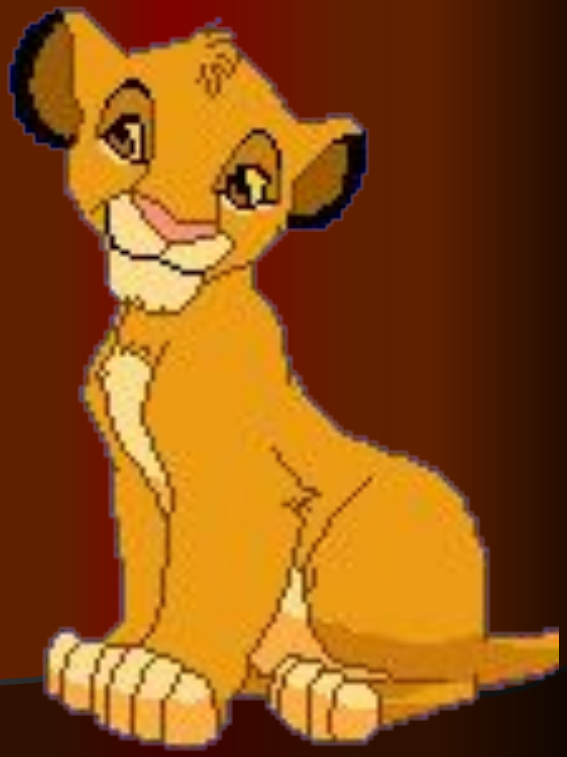

Танцующие зайчики

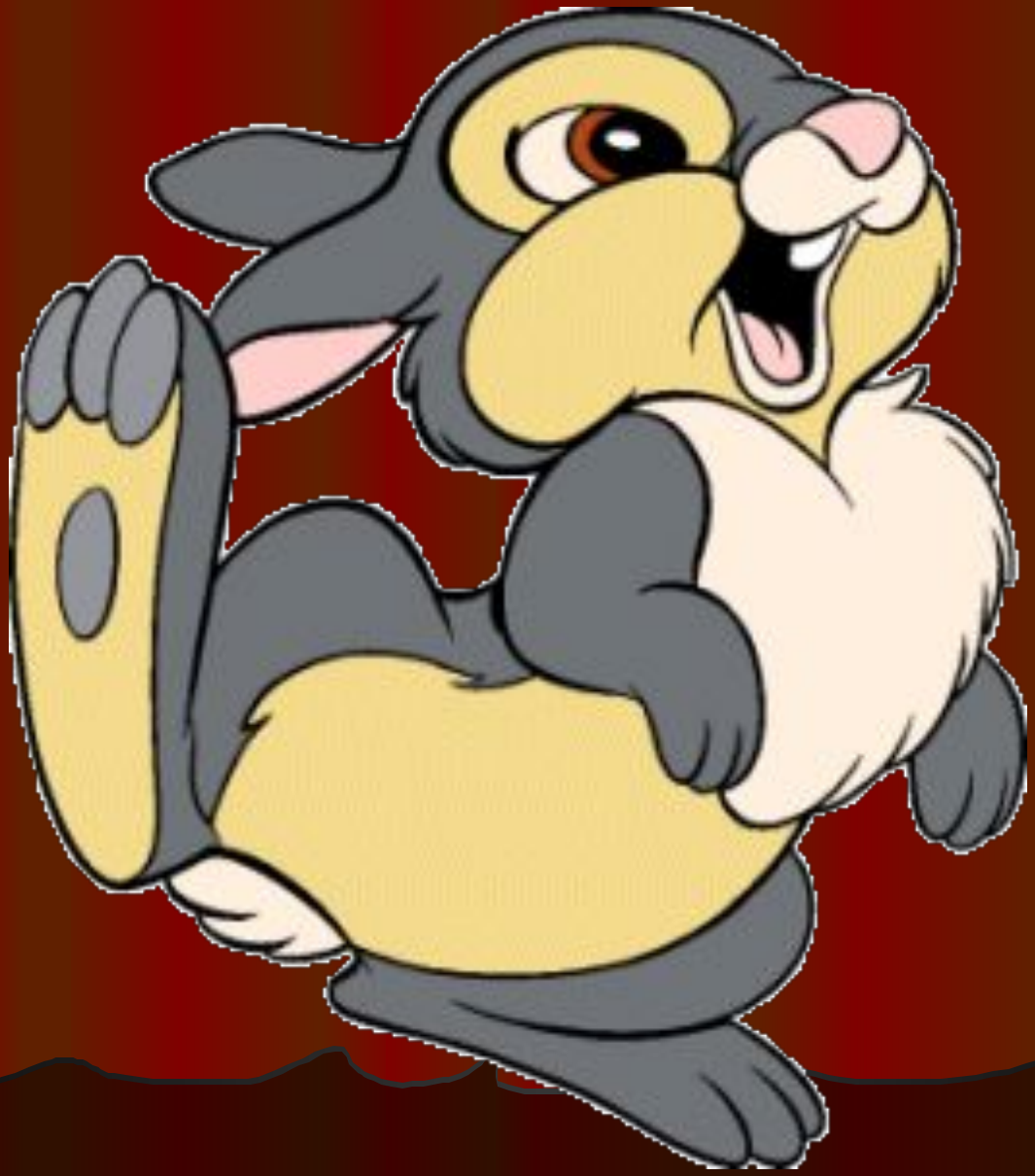

Зайчонок и крольчонок ели морковку. Зайчонок съел 6 морковок, а крольчонок на 3 морковки больше.

Сколько всего морковок съели друзья?

Ответ: 15 морковок.

Сообразительный тигрёнок

1 дм 3 см = … см

18 см = … дм … см

1 дм 5 см = … см

11 см = … дм … см

14 см = … дм … см

1 дм 3 см = … см

Сообразительный тигрёнок

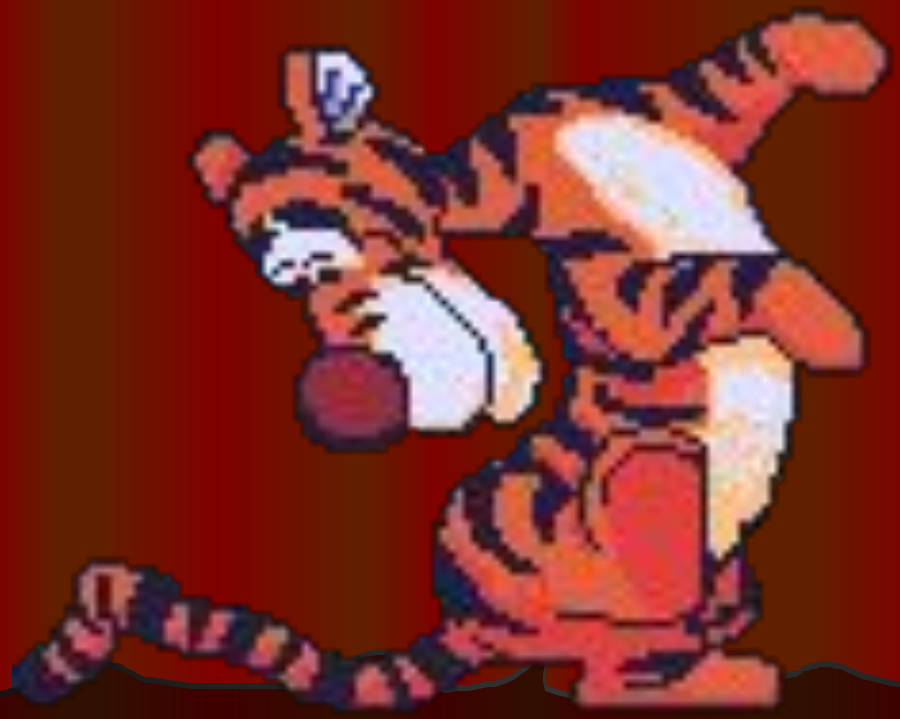

1 дм 3 см = 13 см

18 см = 1 дм 8 см

1 дм 5 см = 15 см

11 см = 1 дм 1 см

14 см = 1 дм 4 см

1 дм 3 см = 13 см

Фокусник

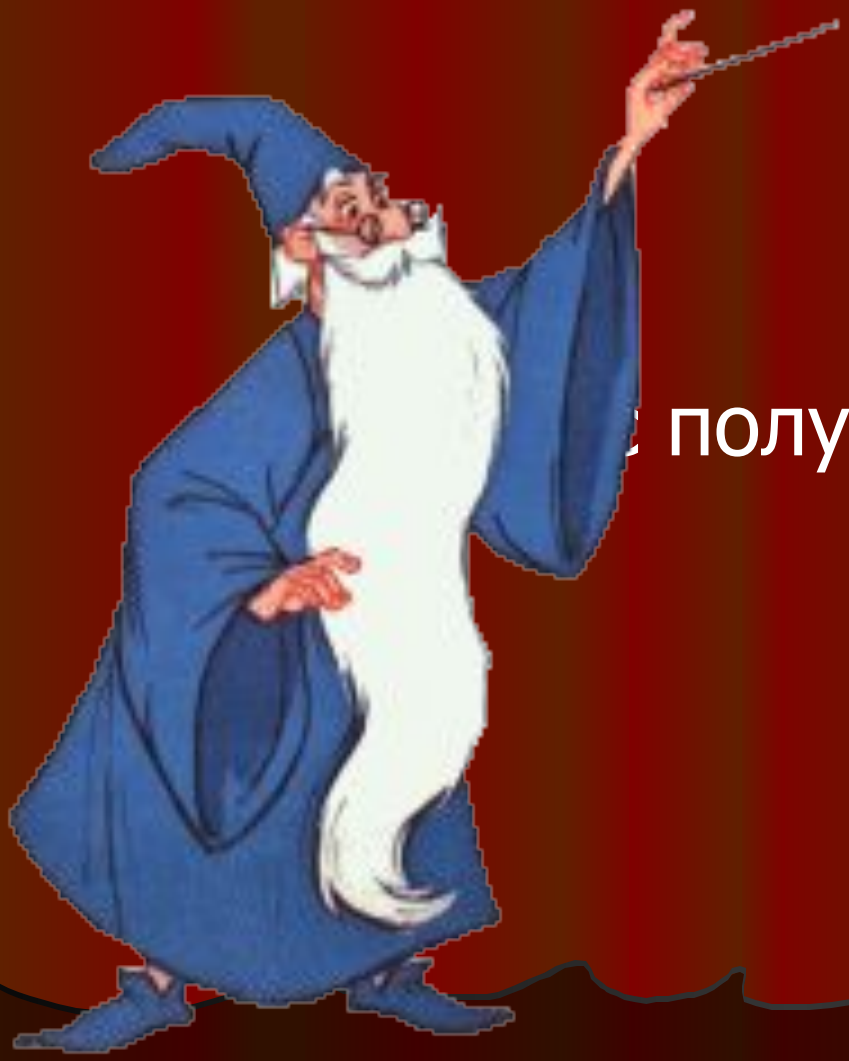

получилось 7

Спасибо за внимание!

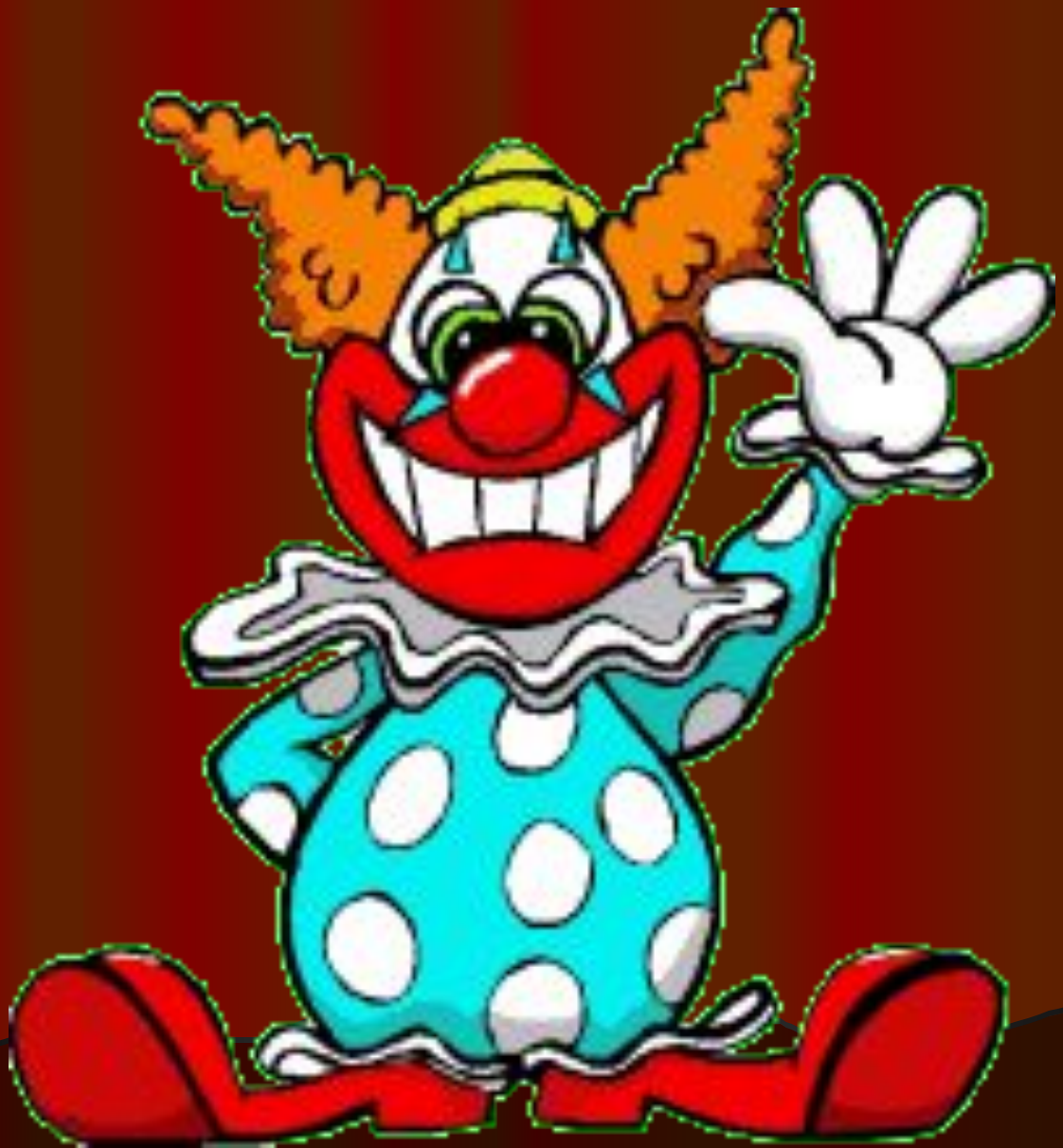