Числа от 1 до 10. Повторение.

Урок математики в 1В классе

Чему научились?

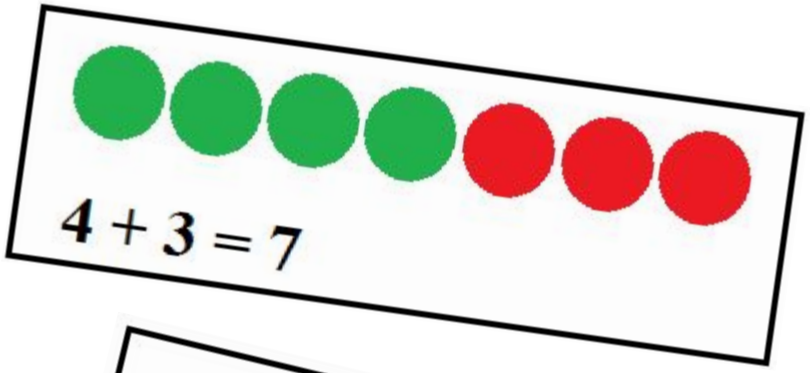

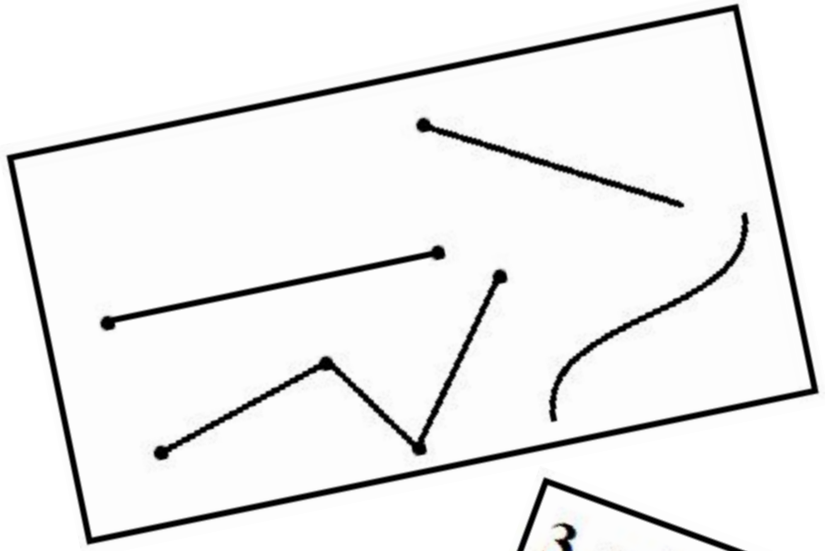

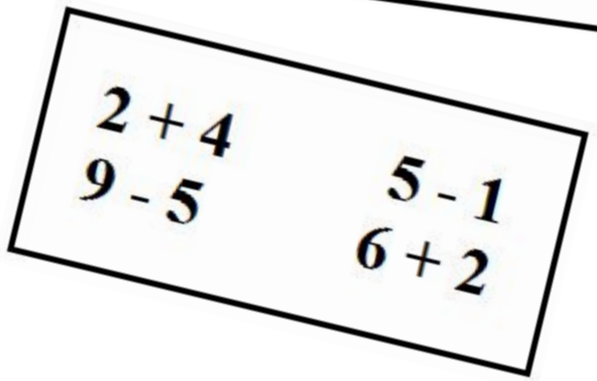

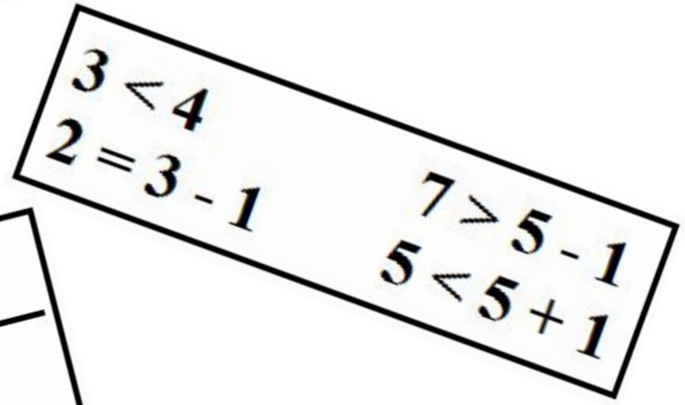

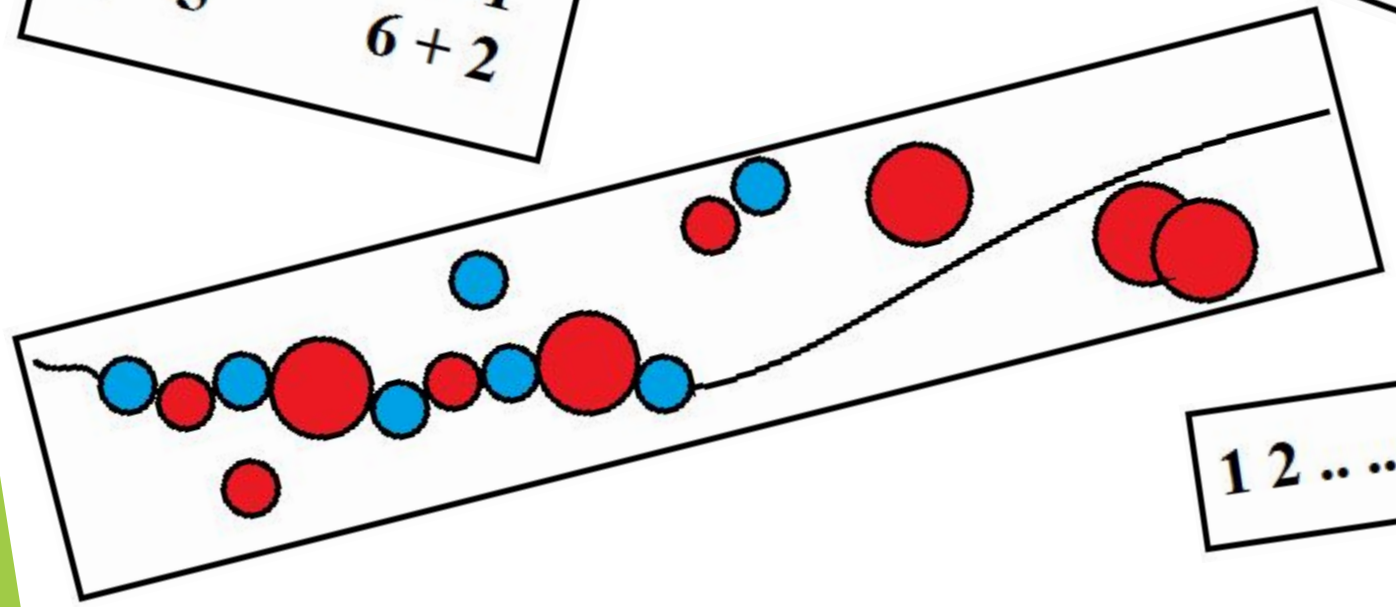

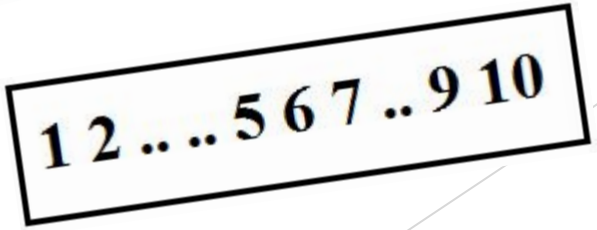

ЗОЖ

+ + + + = 30Ж

Карточка 1.

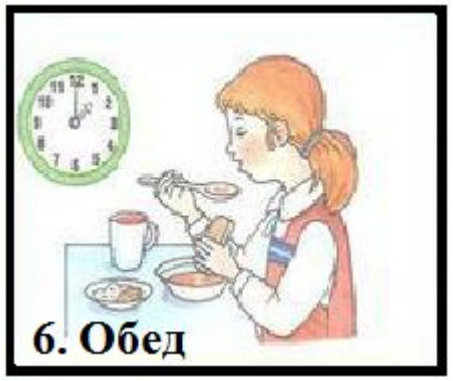

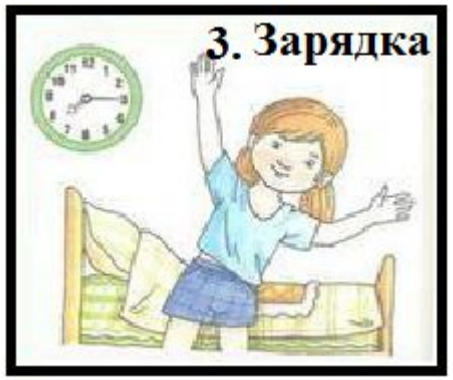

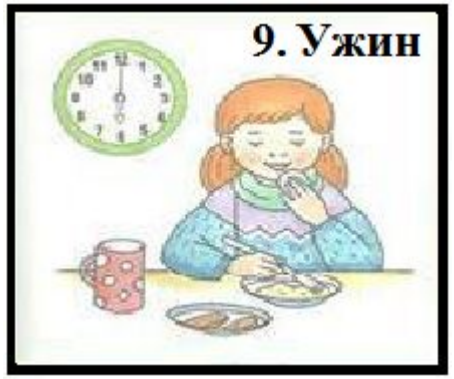

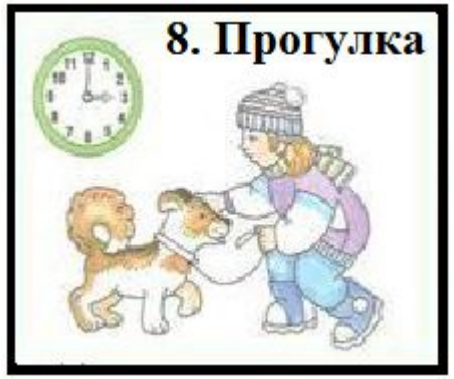

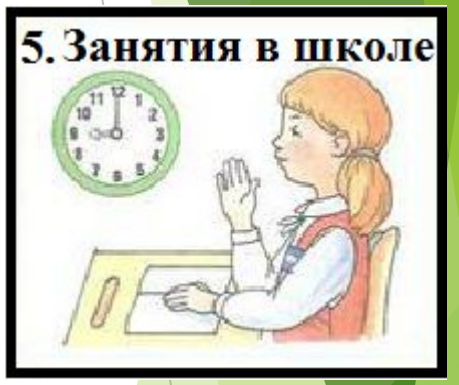

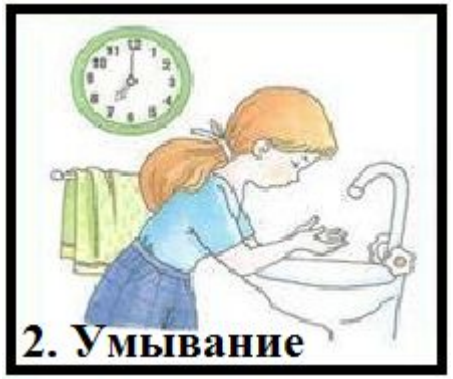

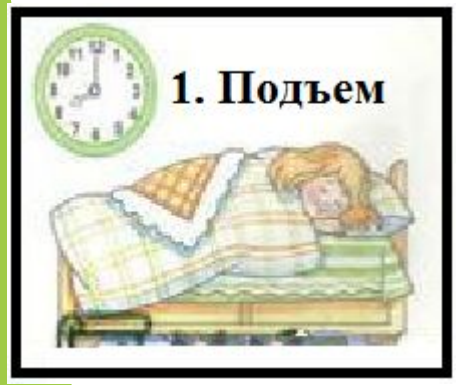

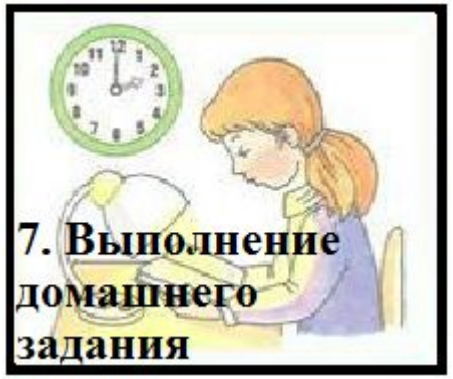

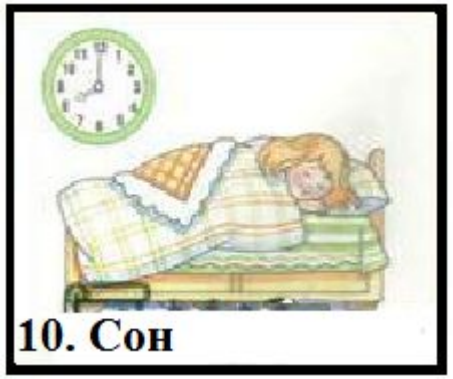

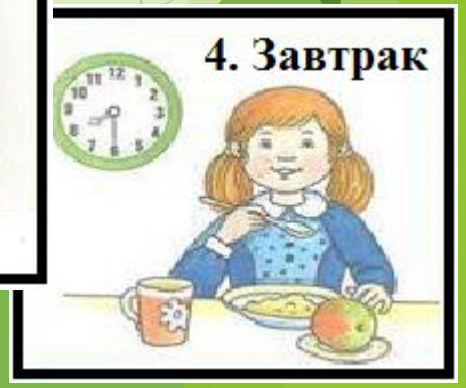

Восстанови последовательность событий, записав номера карточек по порядку:

Режим дня школьника

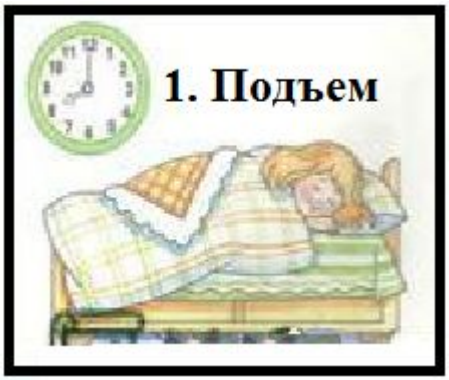

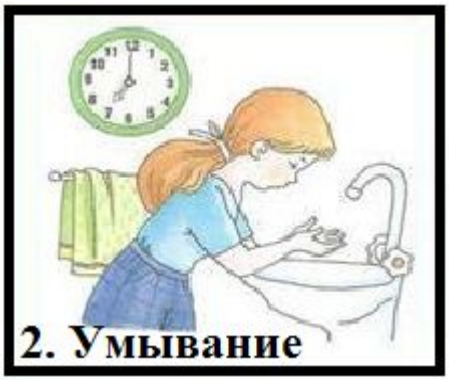

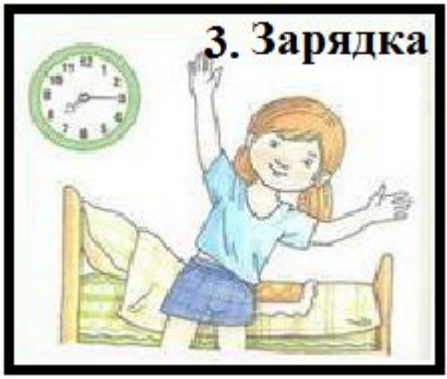

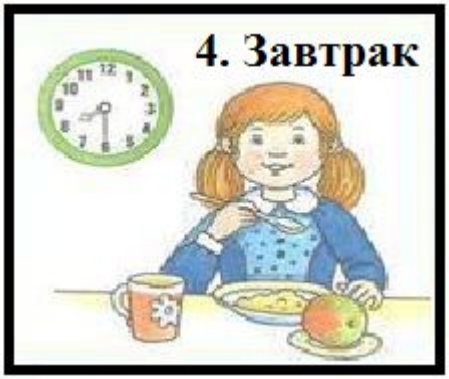

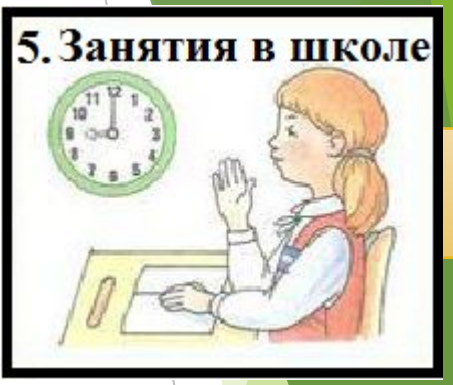

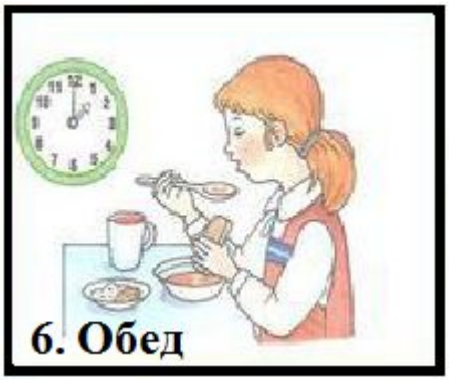

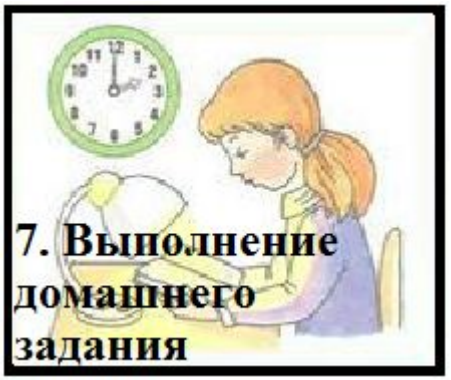

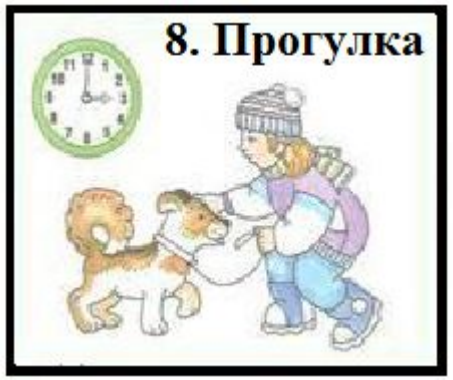

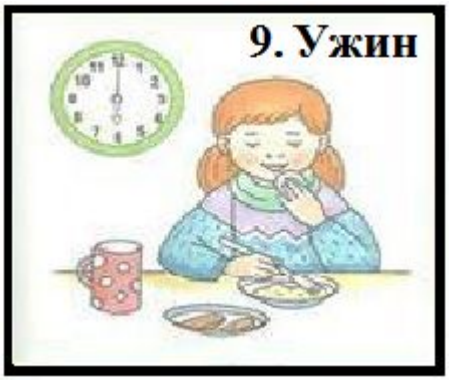

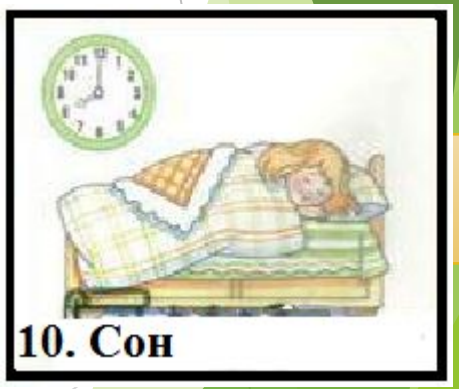

РЕЖИМ ДНЯ + [ ] + [ ] + [ ] + [ ] = ЗОЖ

Карточка 2.

Реши примеры и узнай:

Сколько раз в день нужно умываться?

Сколько минут нужно чистить зубы?

Сколько минут первокласснику можно сидеть за компьютером?

Сколько минут необходимо проветривать комнату зимой?

4 - 2 **9 + 1**

4 + 1 **8 - 1**

РЕЖИМ ДНЯ + ГИГИЕНА + + + = ЗОЖ

Карточка 3.

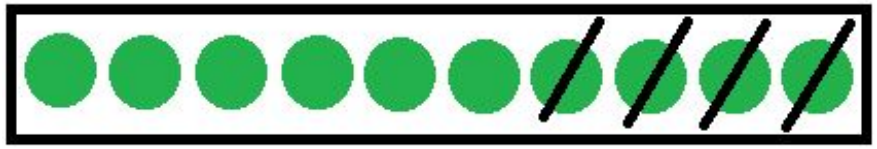

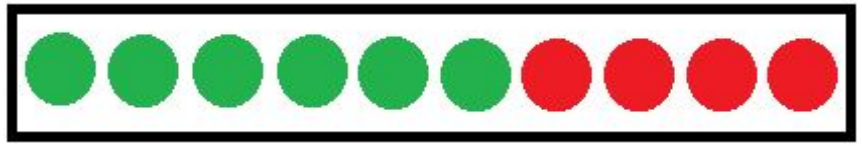

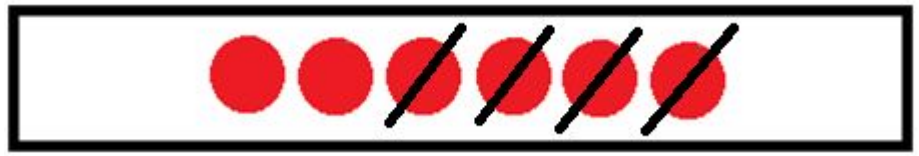

Соотнеси задачу со схематическим рисунком и числовым выражением:

6 + 4

10 - 4

6 - 4

РЕЖИМ ДНЯ + ГИГИЕНА + ЧИСТЫЙ ВОЗДУХ + + = ЗОЖ

Карточка 4.

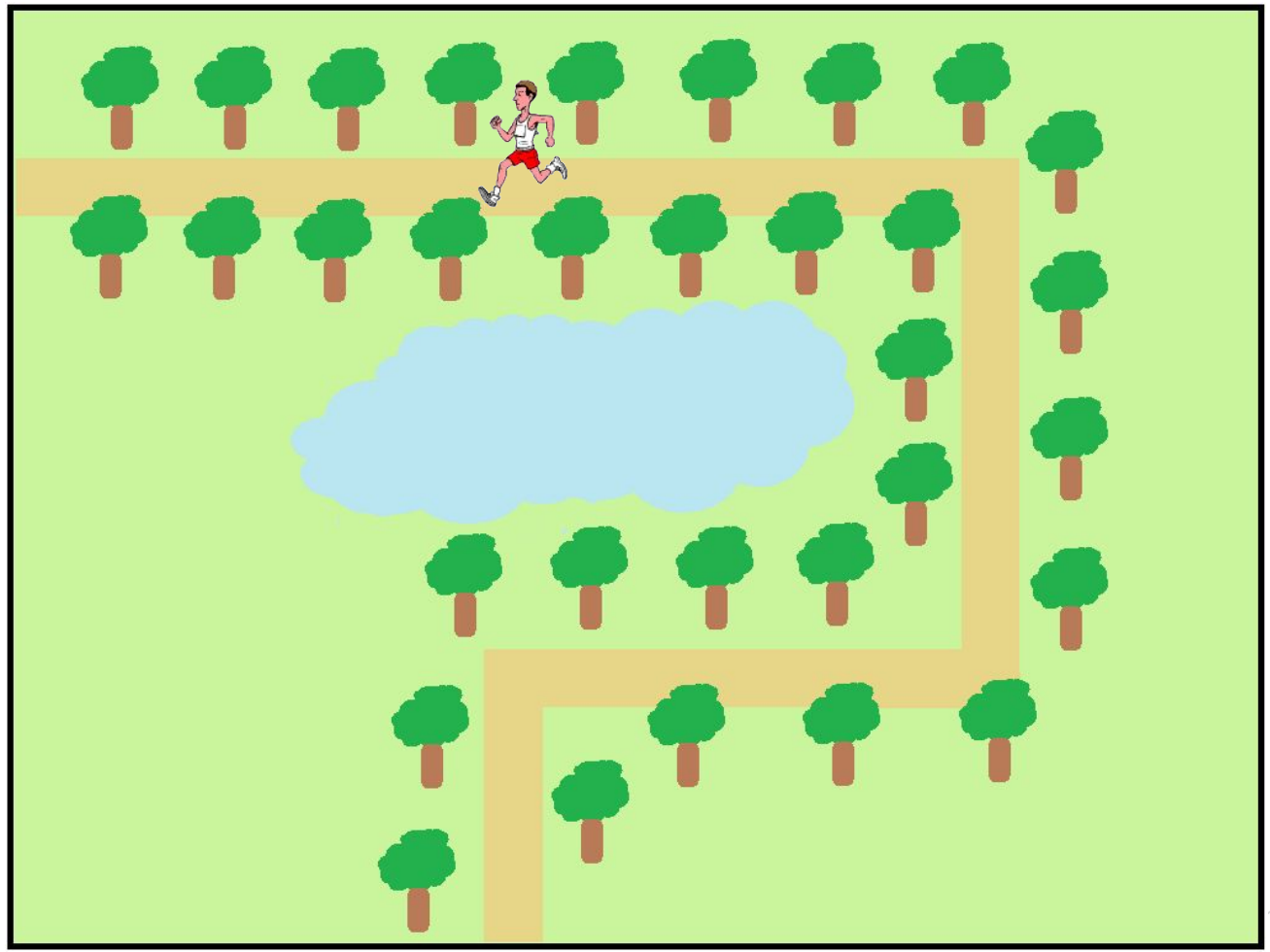

Бегун пробежал по дорожке. Сколько поворотов он сделал?

В виде какой фигуры можно представить дорожку? Дай характеристику этой фигуре.

РЕЖИМ ДНЯ + ГИГИЕНА + ЧИСТЫЙ ВОЗДУХ + СПОРТ + _____ = ЗОЖ

Физминутка:

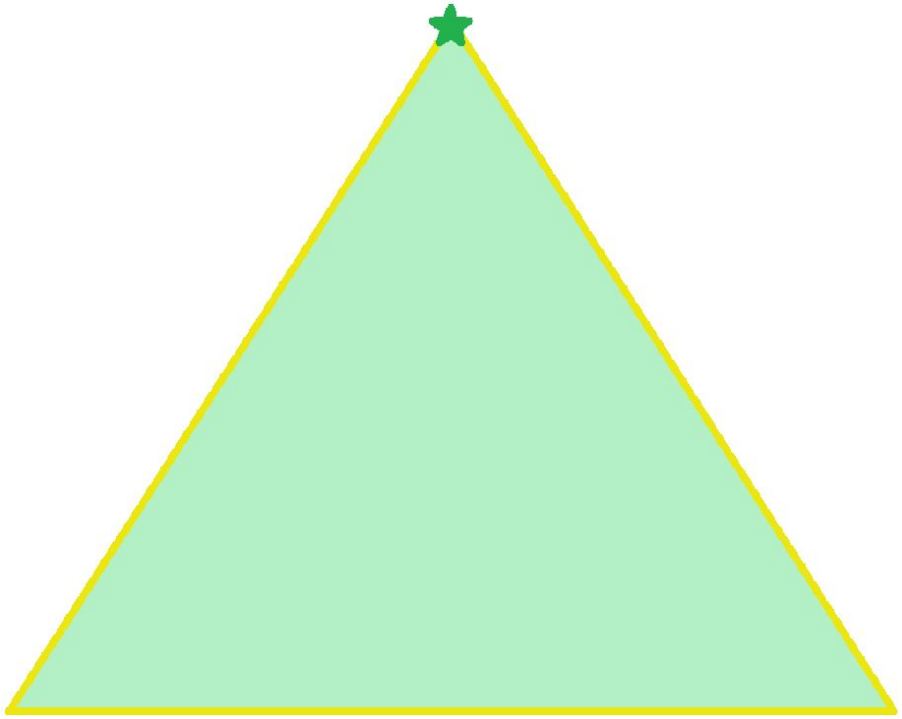

Обведи глазами треугольник, начиная со звездочки:

Физминутка

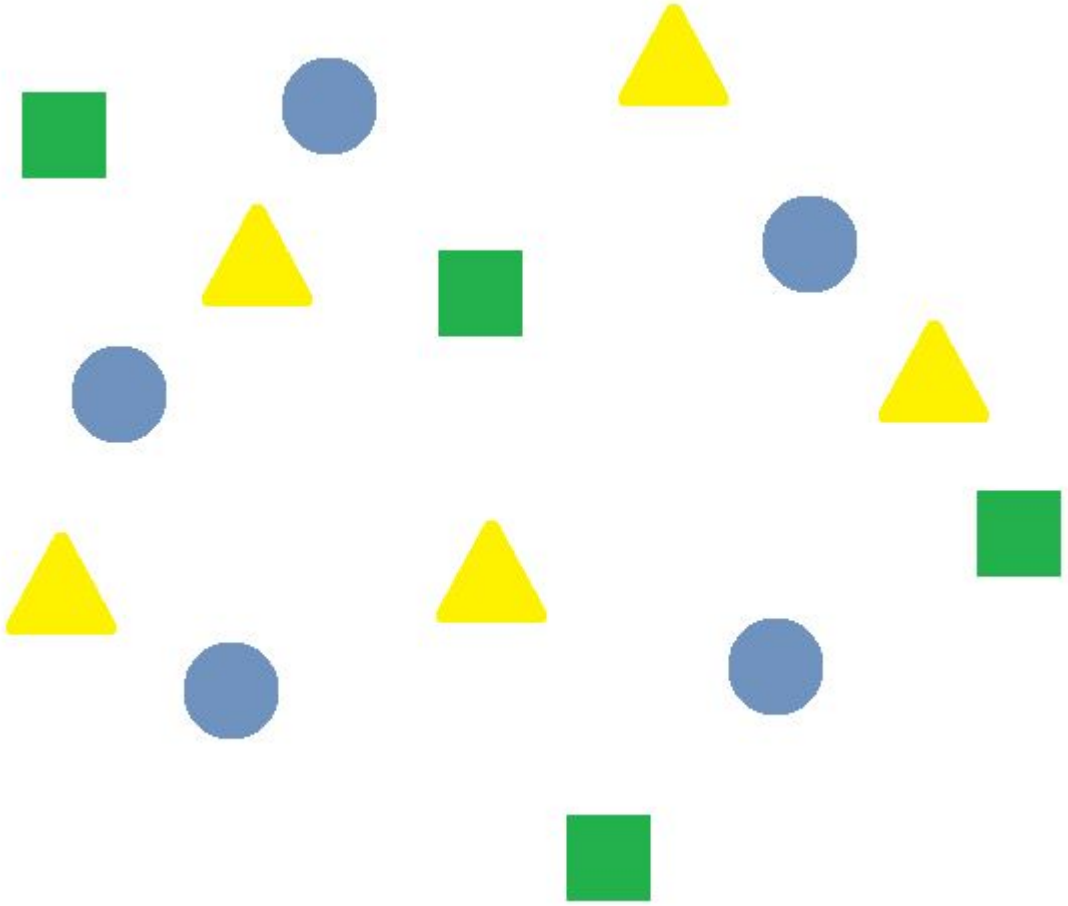

Закрой глаза столько раз, сколько на рисунке кругов… треугольников… квадратов

Физминутка

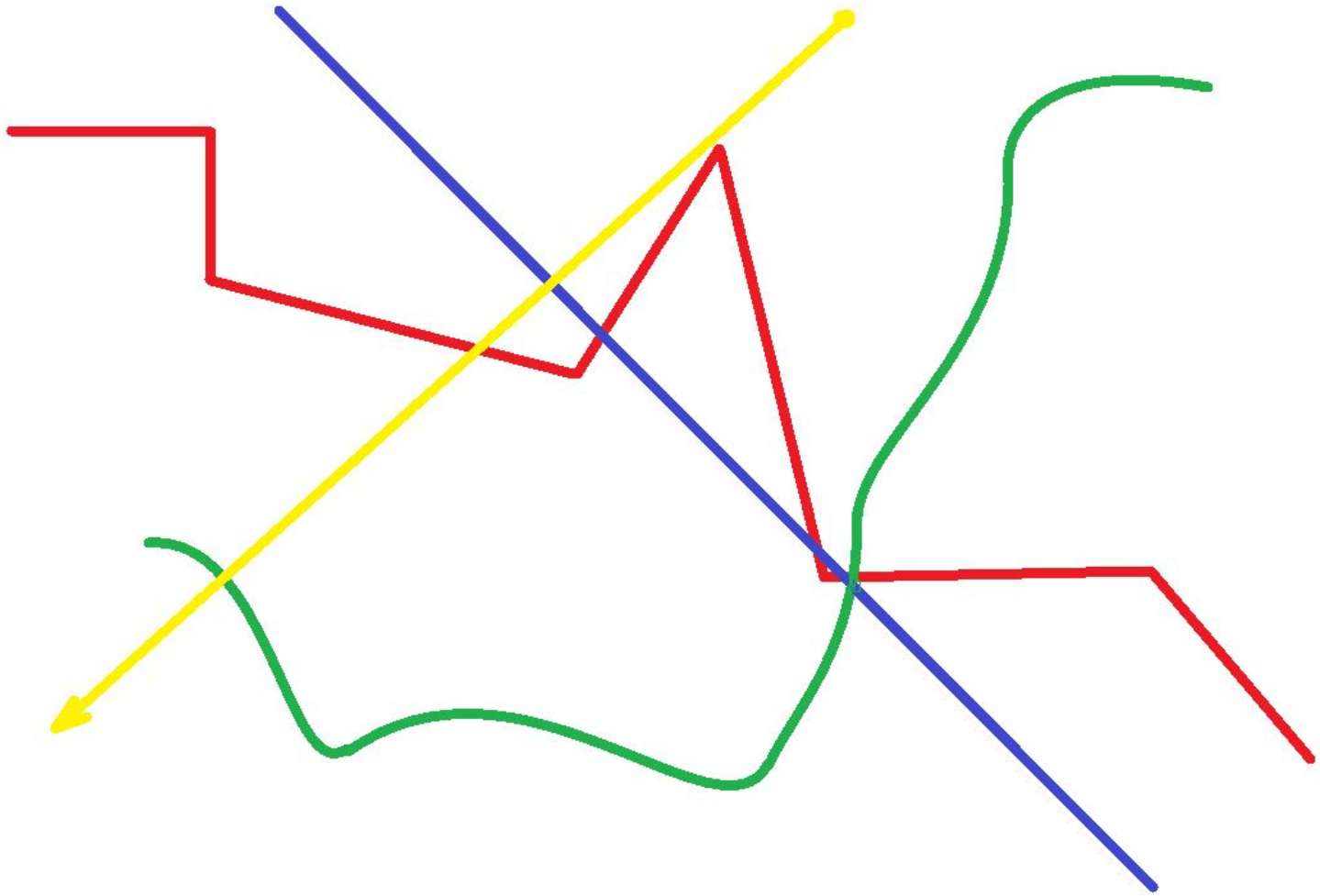

Проследи глазами по зеленой линии.

Карточка 5.

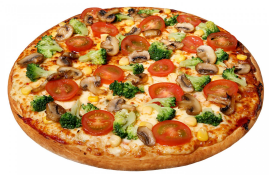

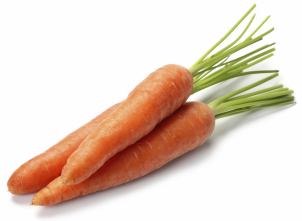

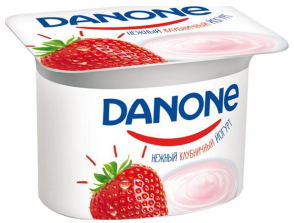

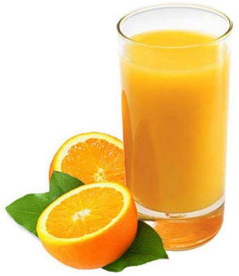

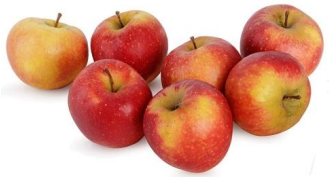

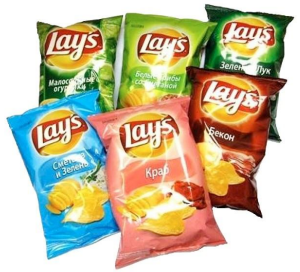

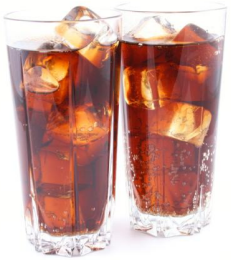

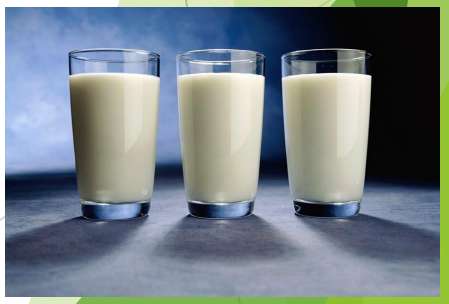

Вставьте знаки >, < или =, обозначив количество предметов цифрами.

РЕЖИМ ДНЯ + ГИГИЕНА + ЧИСТЫЙ ВОЗДУХ + СПОРТ + ПИТАНИЕ = ЗОЖ

РЕЖИМ ДНЯ

ЧИСТЫЙ ВОЗДУХ

Здоровый Образ Жизни

ГИГИЕНА

СПОРТ

ПИТАНИЕ

Будьте здоровы!

СПАСИБО ЗА УРОК!