Тема «Равенства»

Тарасова Нина Сергеевна,
учитель начальных классов НОУ СОШ «ЛОТОС»
г.Москва

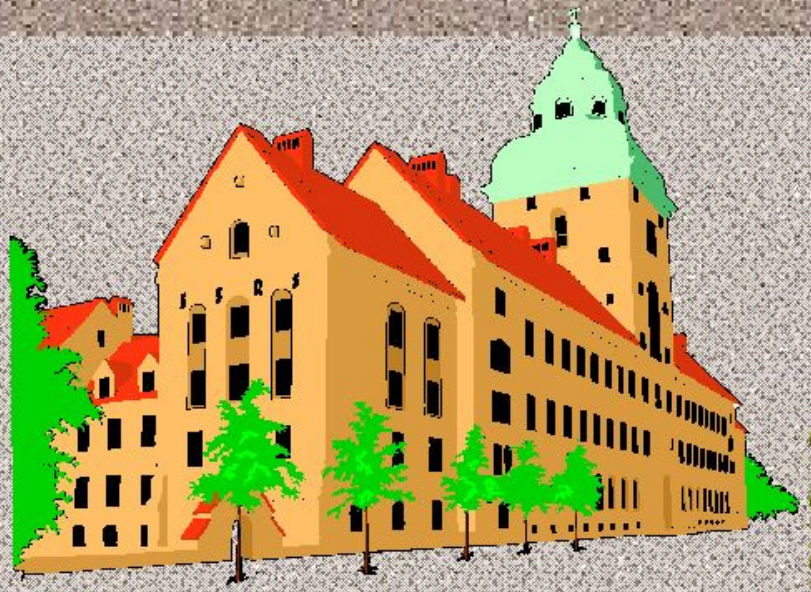

У каждого человека есть дом.
Дом – это то место, куда ты
хочешь возвращаться вновь
и вновь.
Дом – это там где тебя всегда
Ждут, всегда тебе рады.

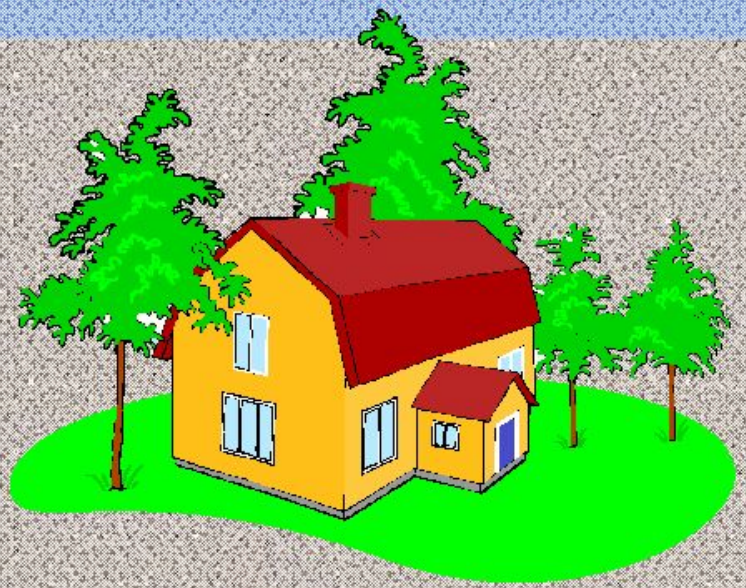

Начать строительство дома

Игра

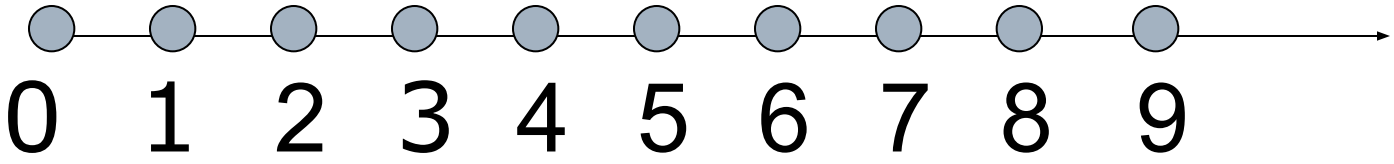

«Ты мне – я тебе»

7+2	**4+2**	**4+4**
4+3	**3+1**	**0+1**
1+2	**1+4**	**1+1**

Какая цифра исчезла?

4	7	2
6	9	5
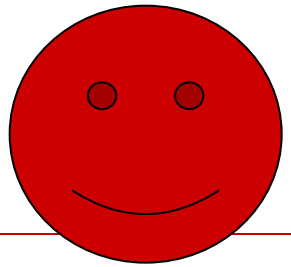	3	8

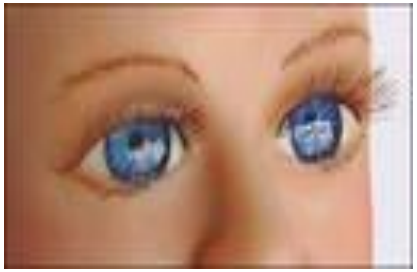

Загадка

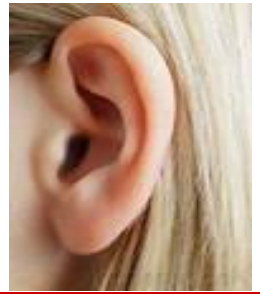

1 2 3 4 5 6 7

8 9 10

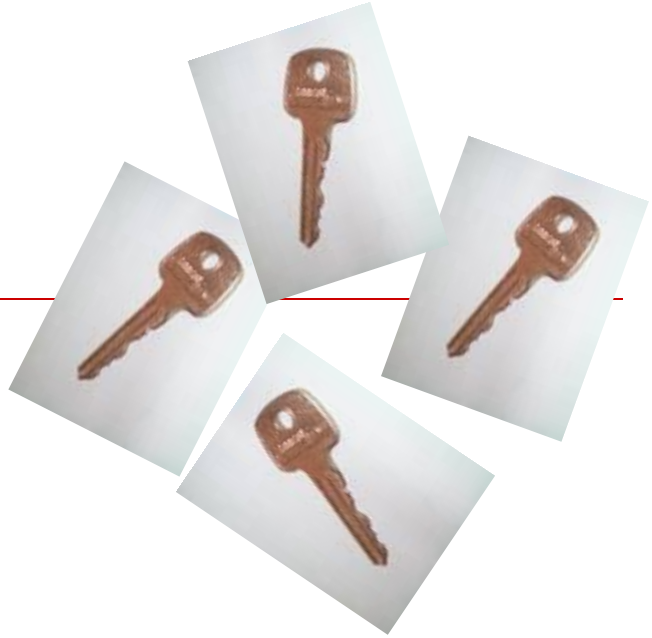

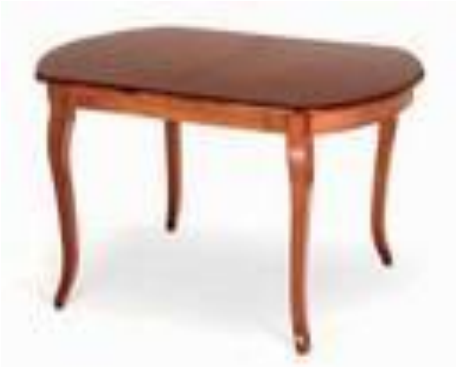

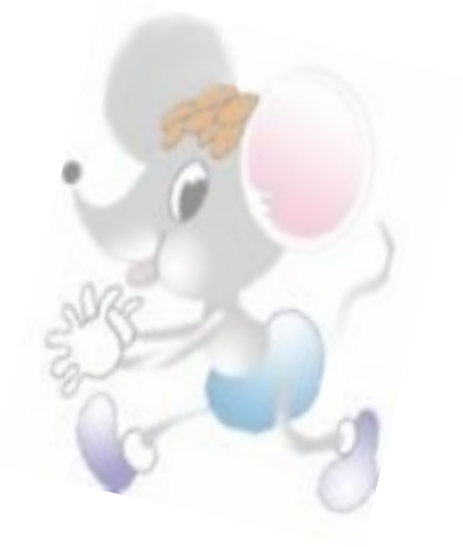

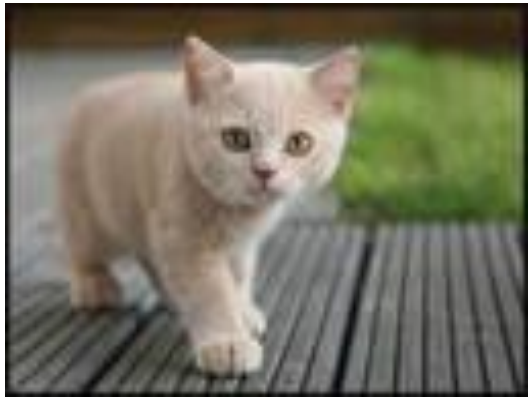

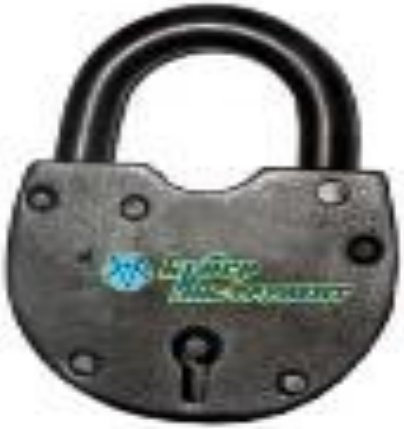

46

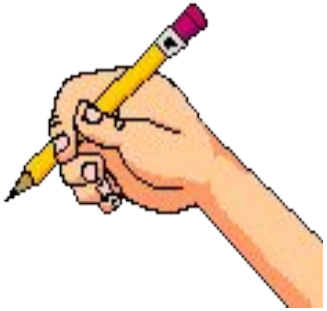

Физминутка

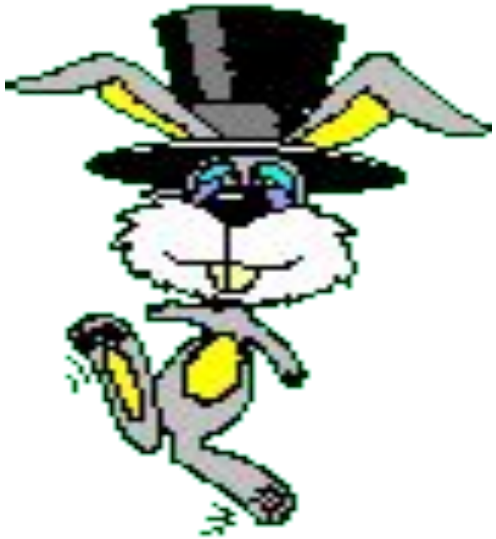

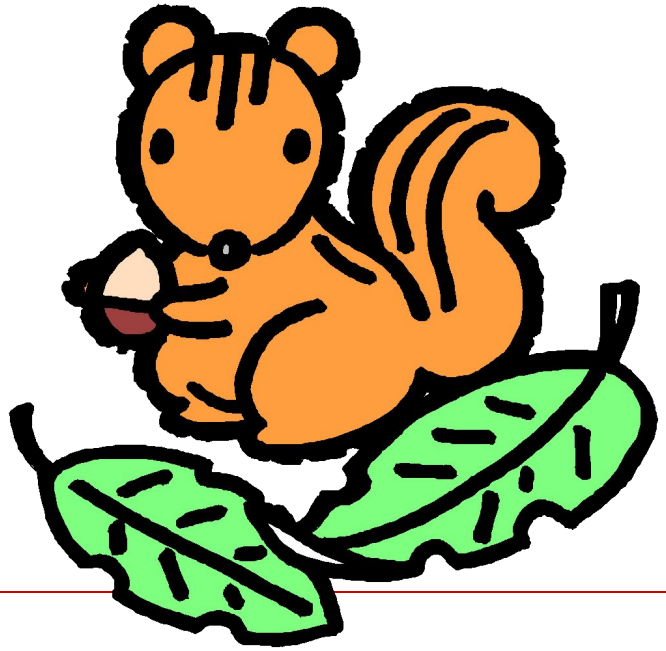

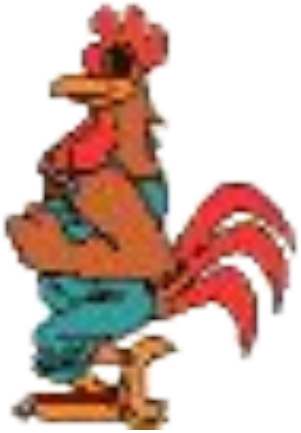

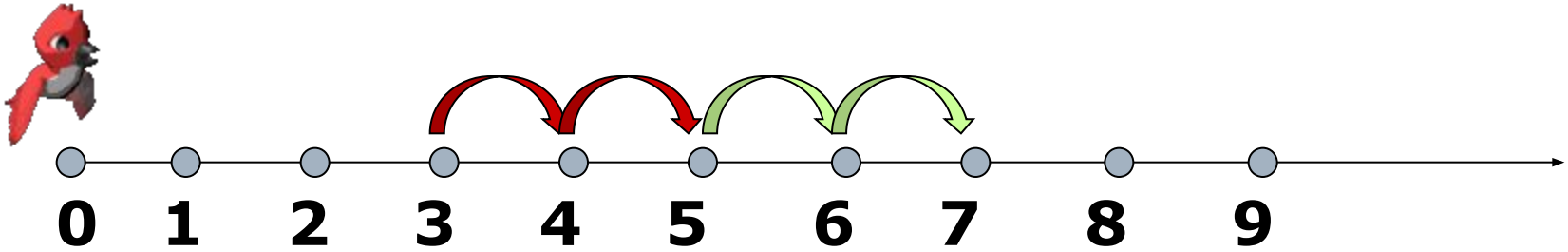

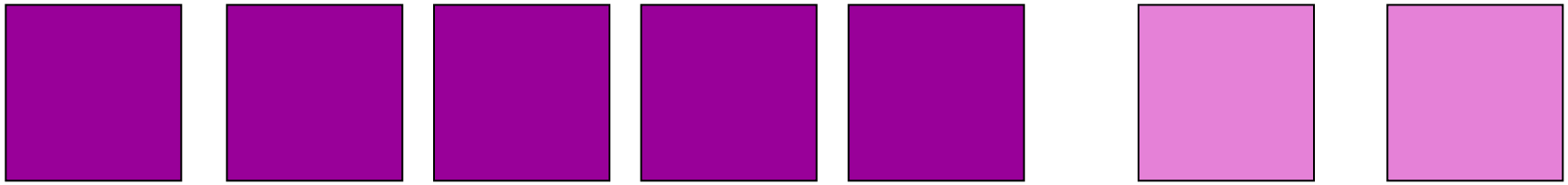

5+2=7

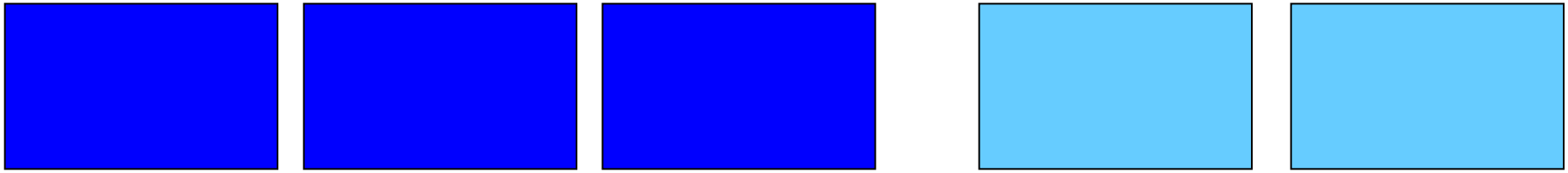

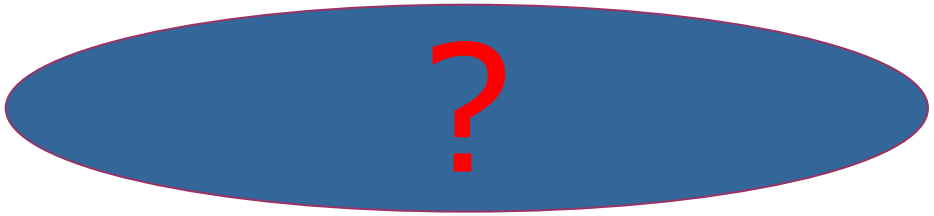

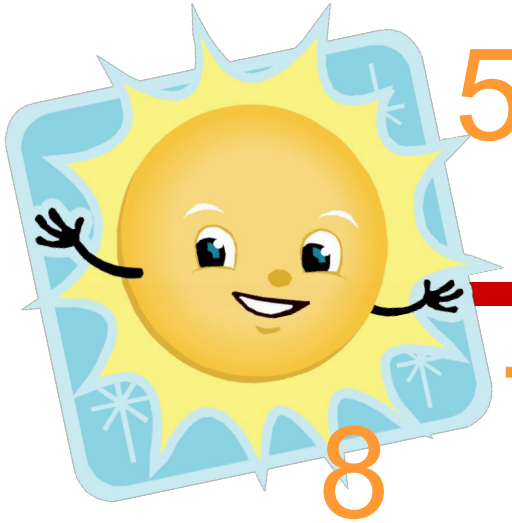

5

7

8

0 1 2 3 4 5 6 7 8 9

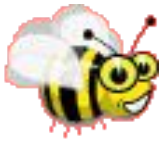

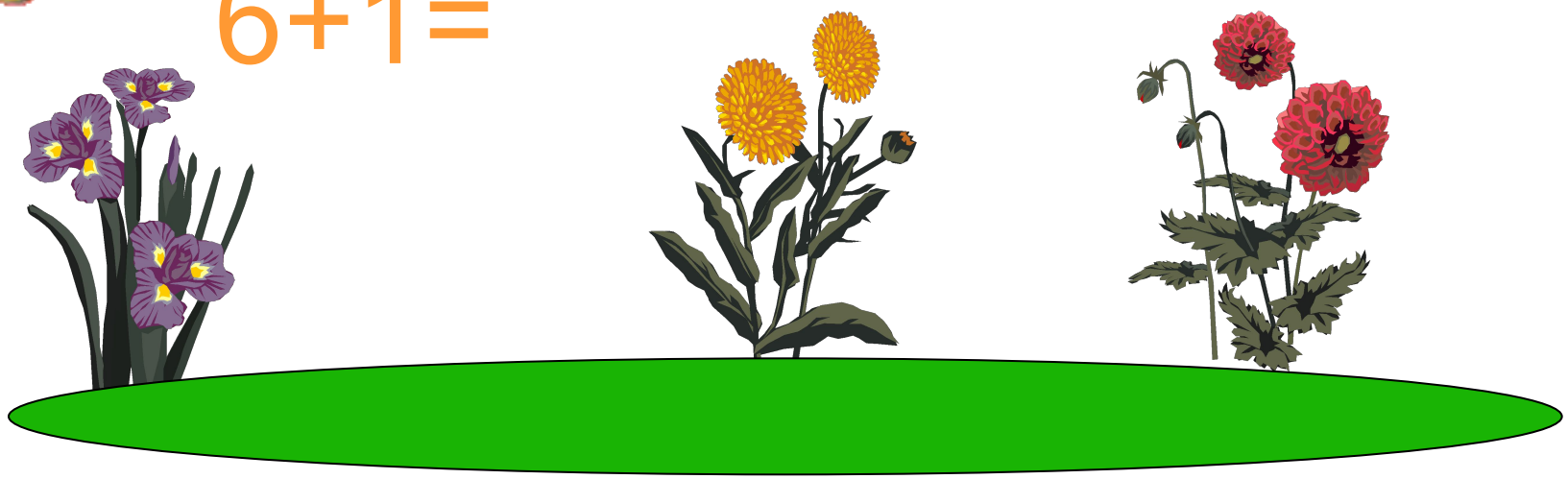

4+1=

7+1=

6+1=

7 + 2 = 9 4 + 5 = 9 6 + 3 = 9

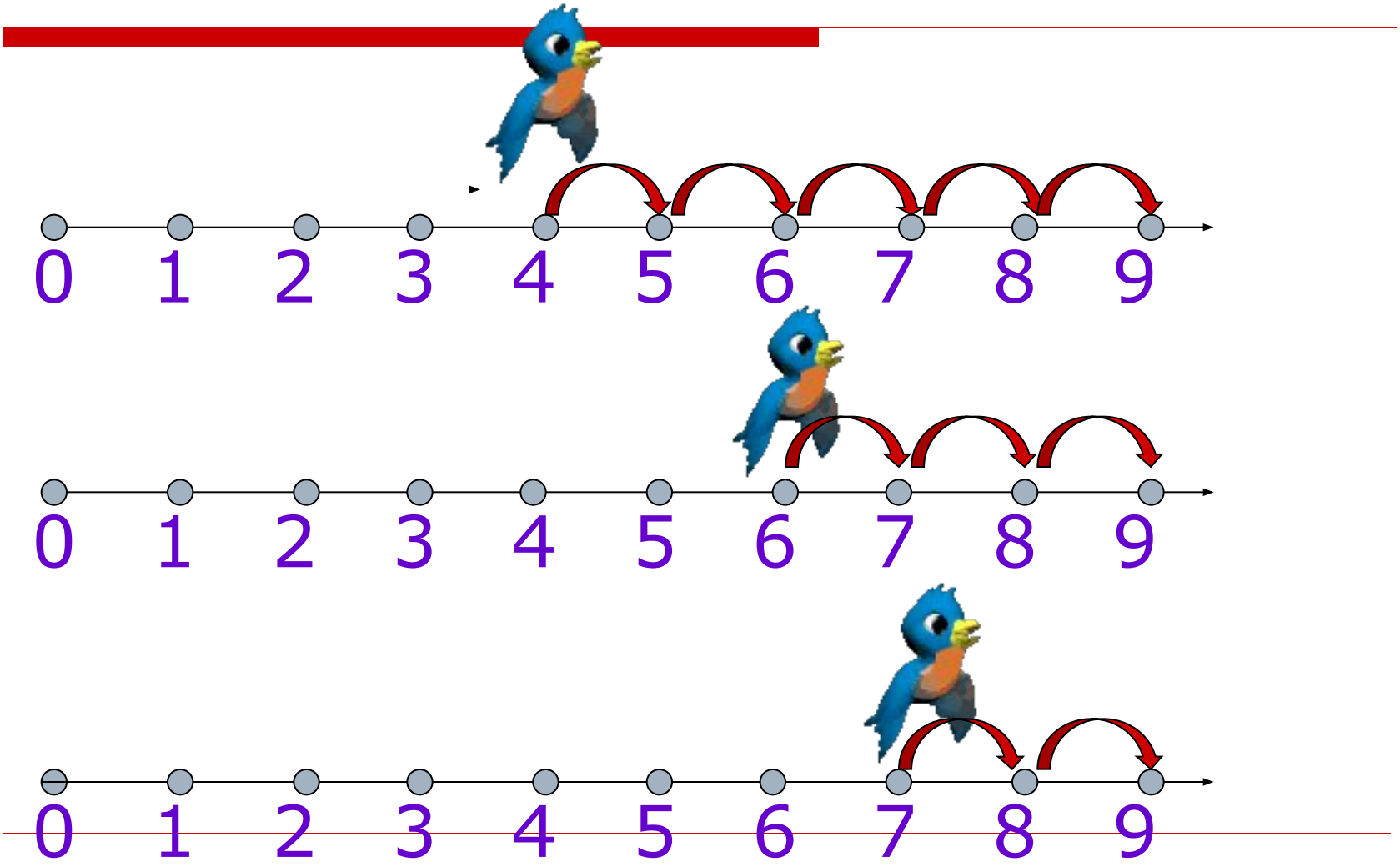

Молодцы!

2+7=9 5+4=9 3+6=9

Проверь!

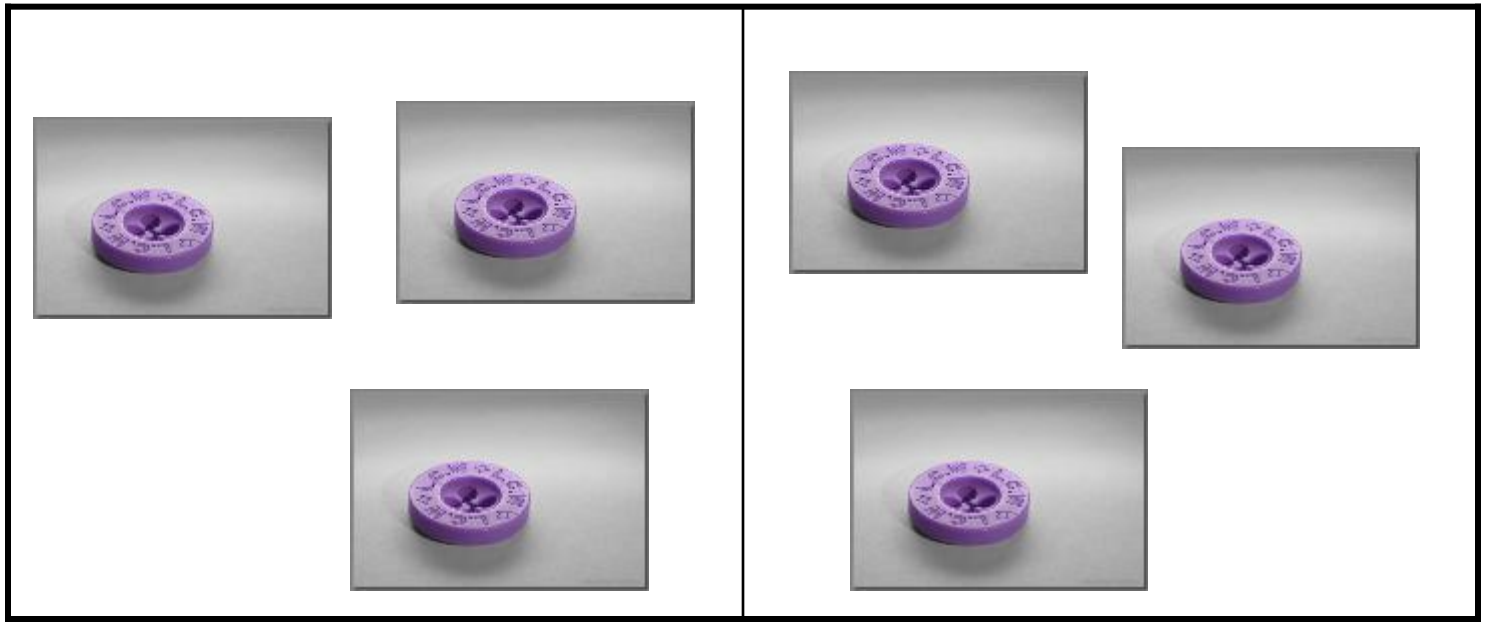

Проверь!

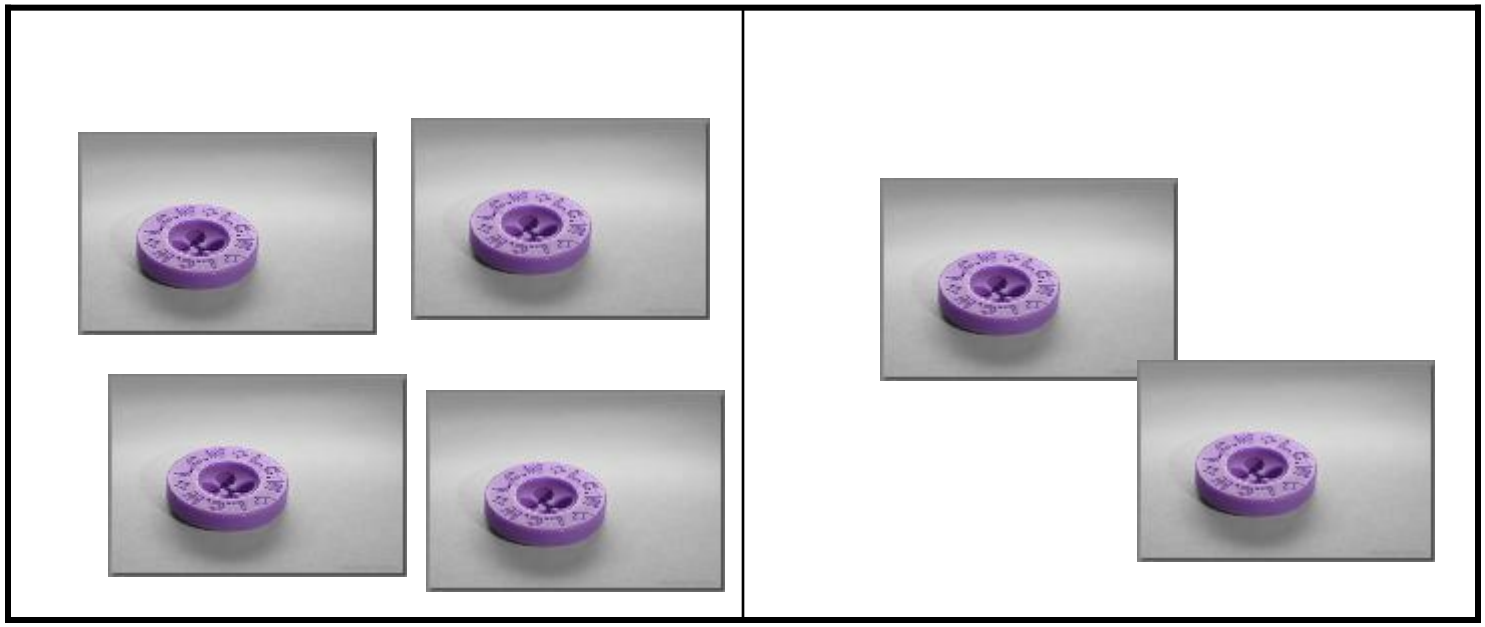

Проверь!

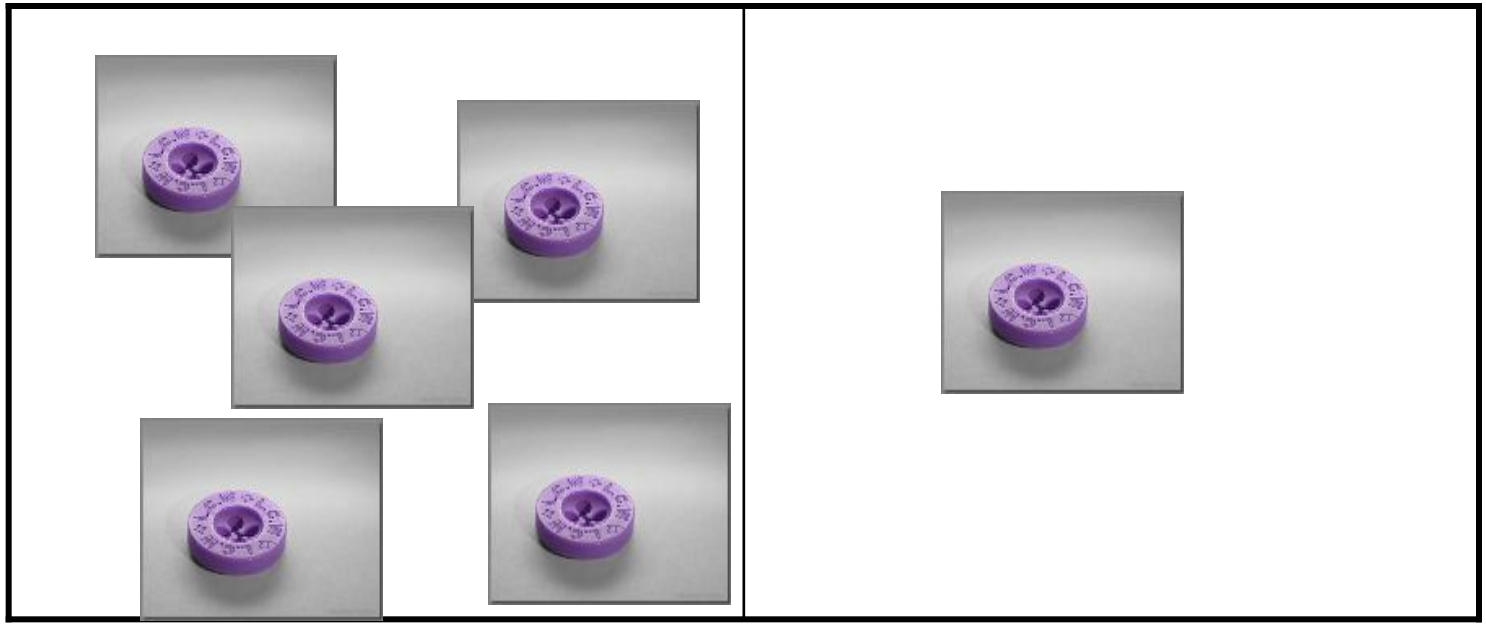

Выполни задание

1 . . 4 5 . 7 . 9

Запиши пропущенные числа

Дополни количество фигур до 7

*** + 2 = 7 6 + * = 9 4 + * = 5**

Закончи равенства

Проверь!

1 2 3 4 5 6 7 8 9

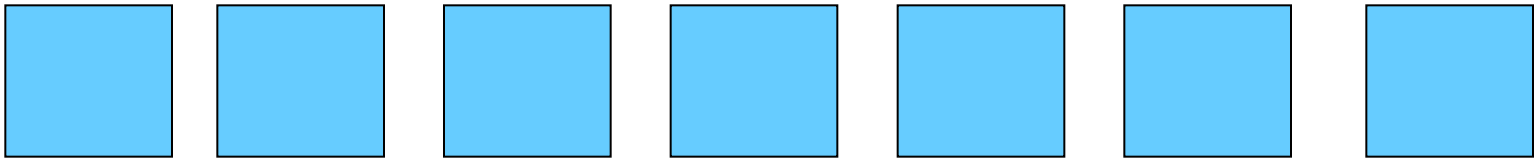

5+2=7 6+3=9 4+1=5

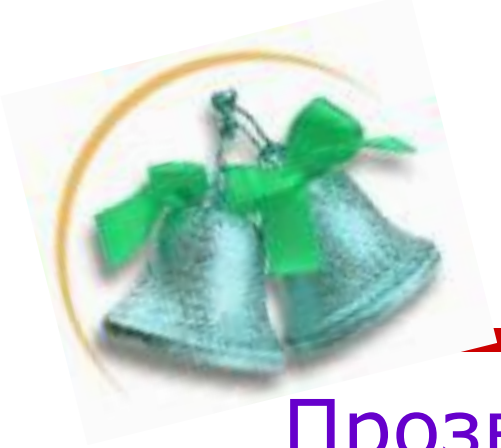

Спасибо за урок!

Прозвени-ка,
дружок,
Голосистый
звонок.
Перемену ждут
ребята.
Поиграть,
попрыгать
надо!

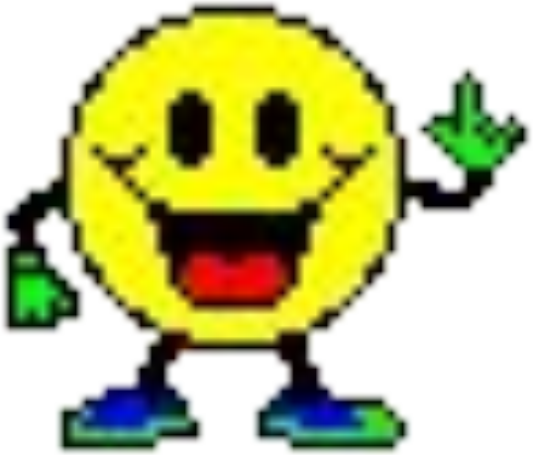