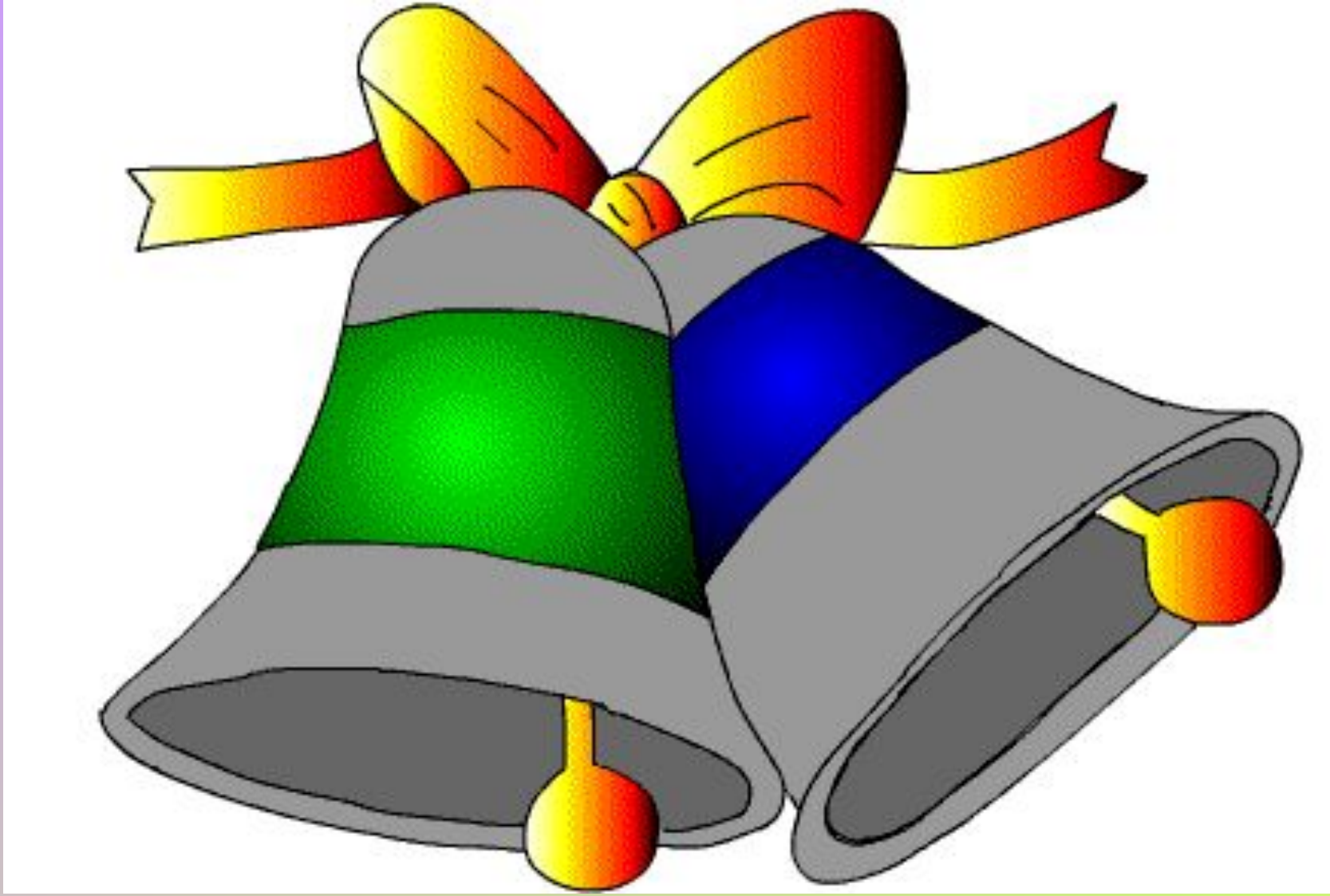

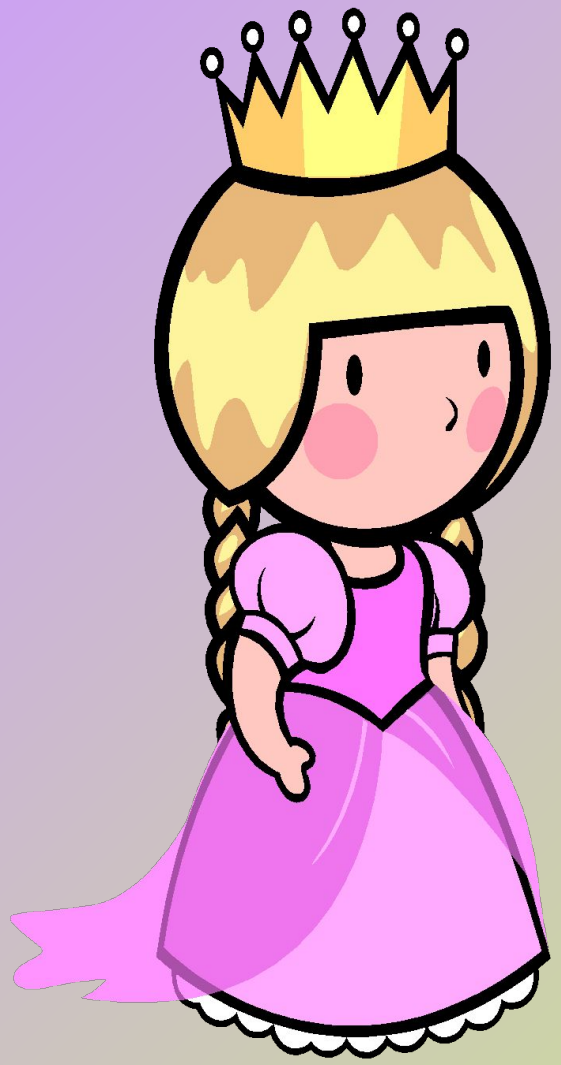

А справитесь ли вы с моими заданиями?

Заполни пустые клеточки

$3 + \boxed{5} = 8$

$8 - \boxed{4} = 4$

$\boxed{7} + 3 = 10$

$2 + 8 = \boxed{10}$

$\boxed{9} - 3 = 6$

$6 - 4 = \boxed{2}$

Назовите следующие при счёте числа

- 10,9,8,7,...
- 11,12,13,...

10

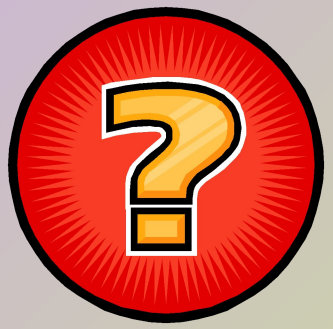

20

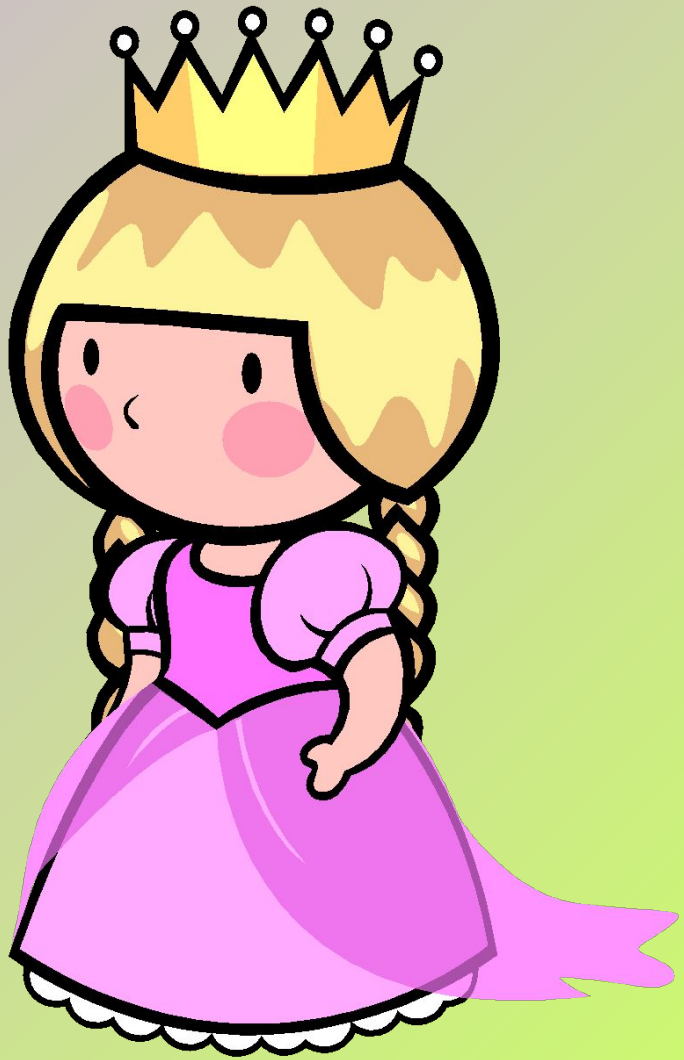

1 1

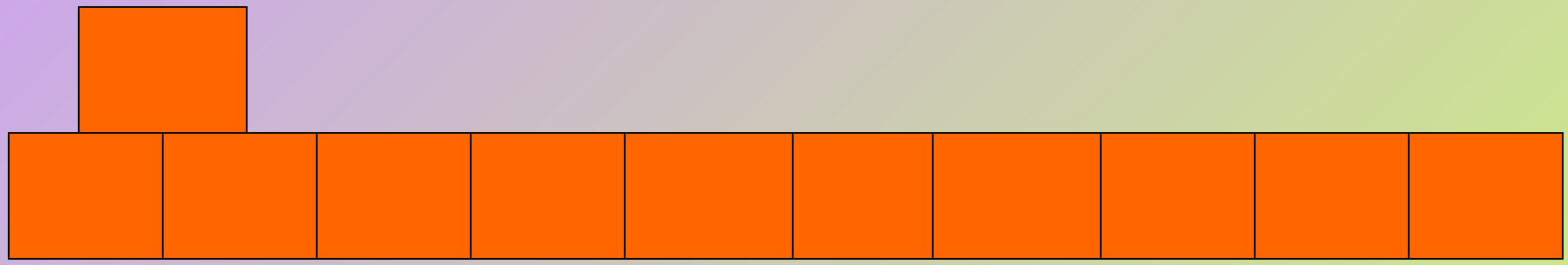

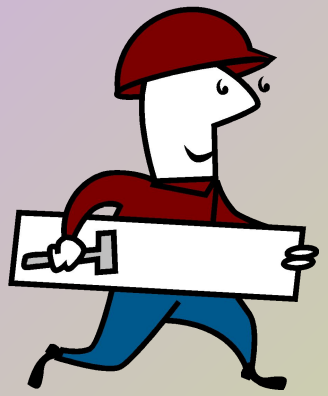

одиннадцать

1 2

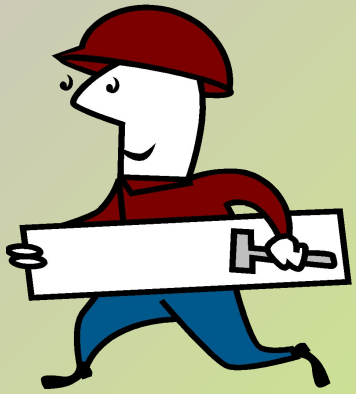

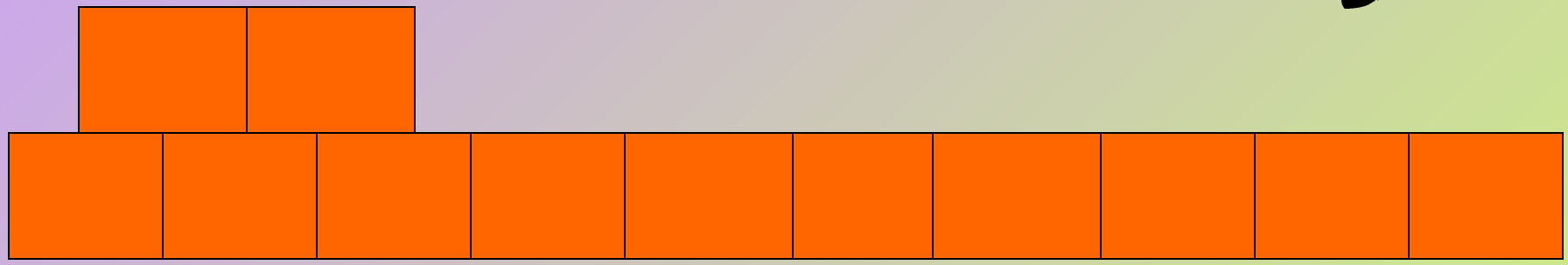

двенадцать

1 5

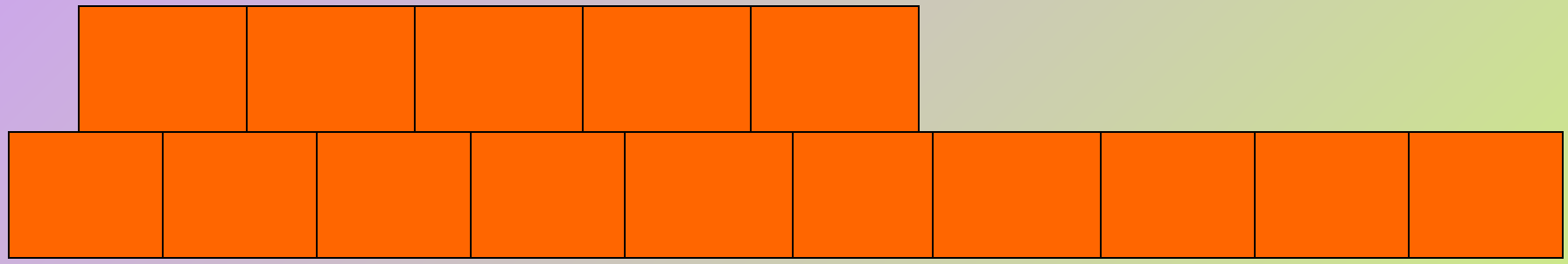

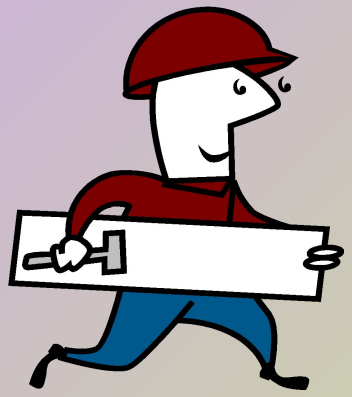

пятнадцать

2 0

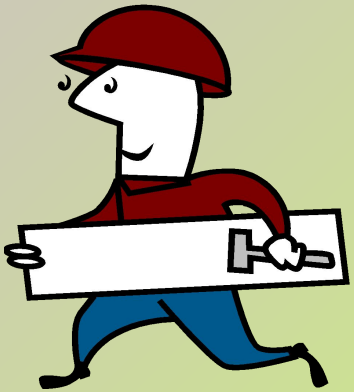

двадцать

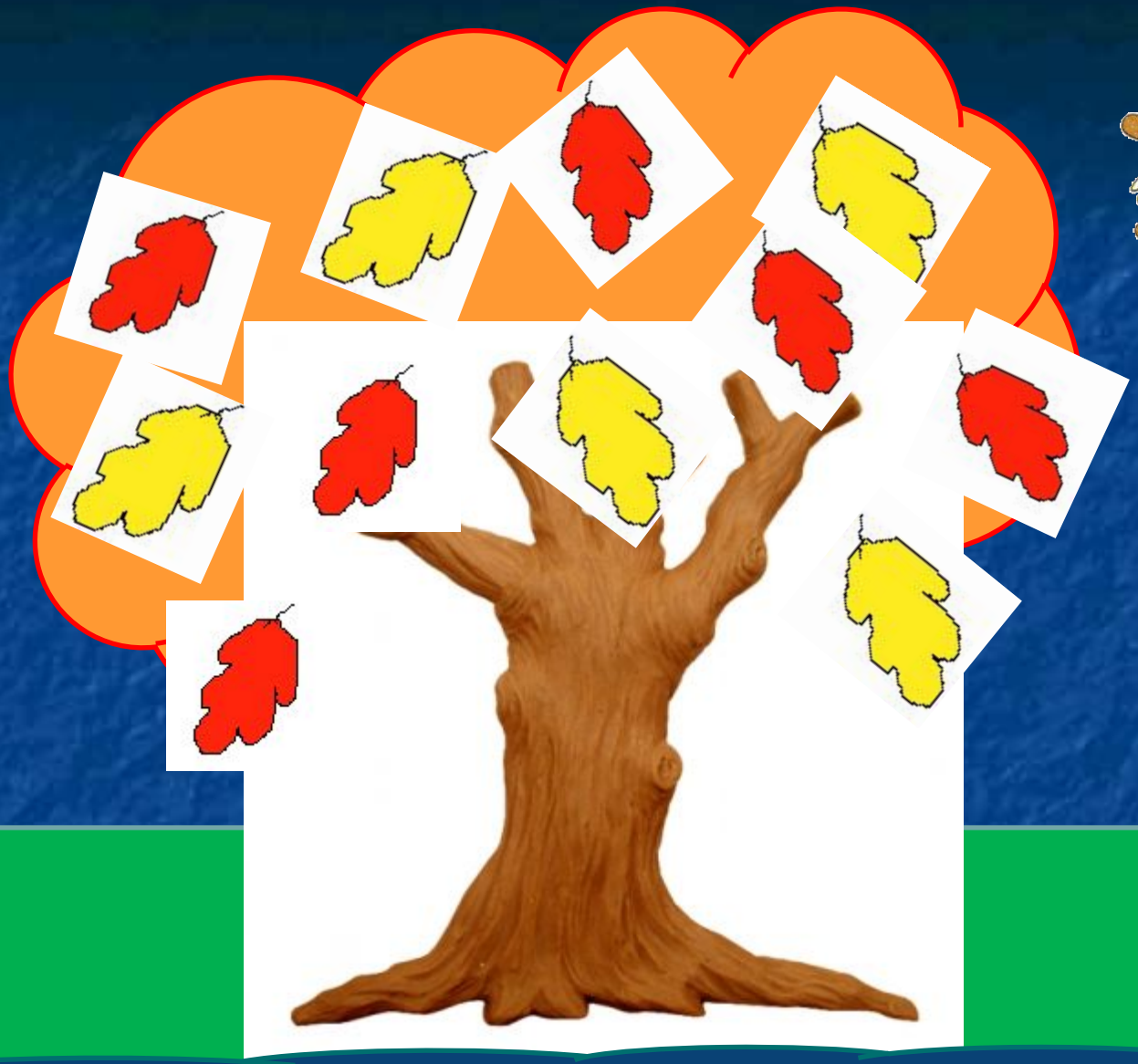

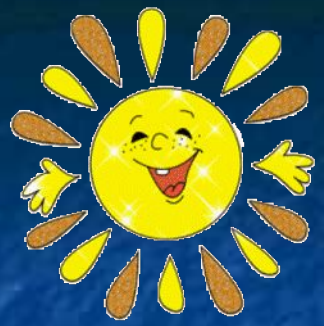

Сколько копеек на каждом рисунке?

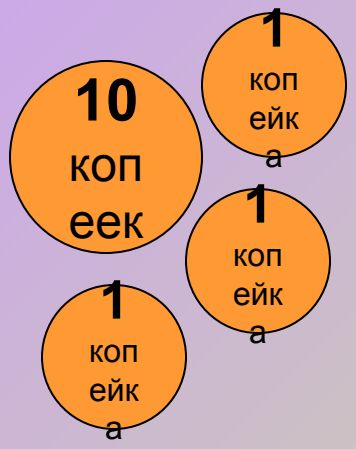

1 3

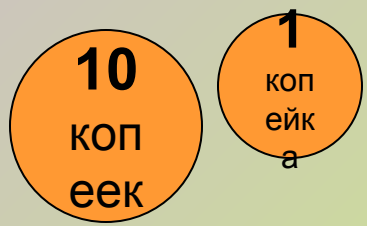

1 1

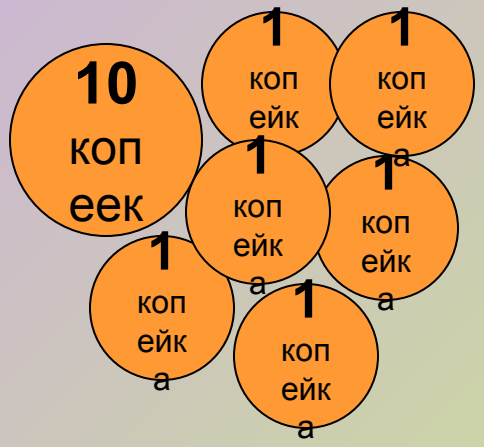

1 6

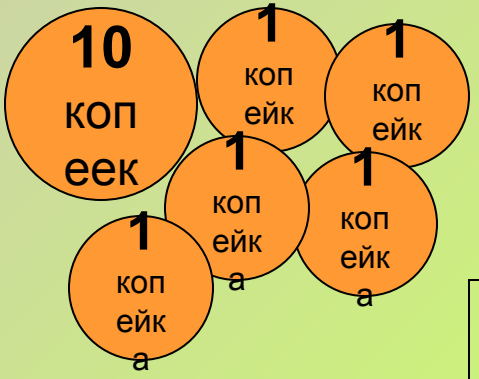

1 5

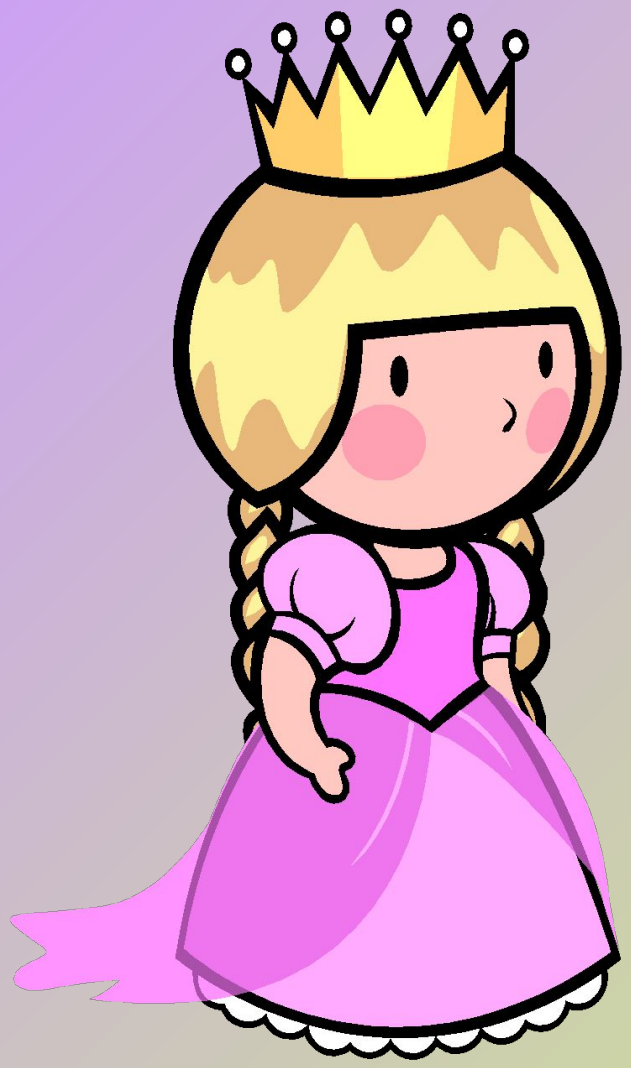

Ребята, вы справились с моими заданиями!

Молодцы !