Урок математики в 1 классе
Решение логических задач

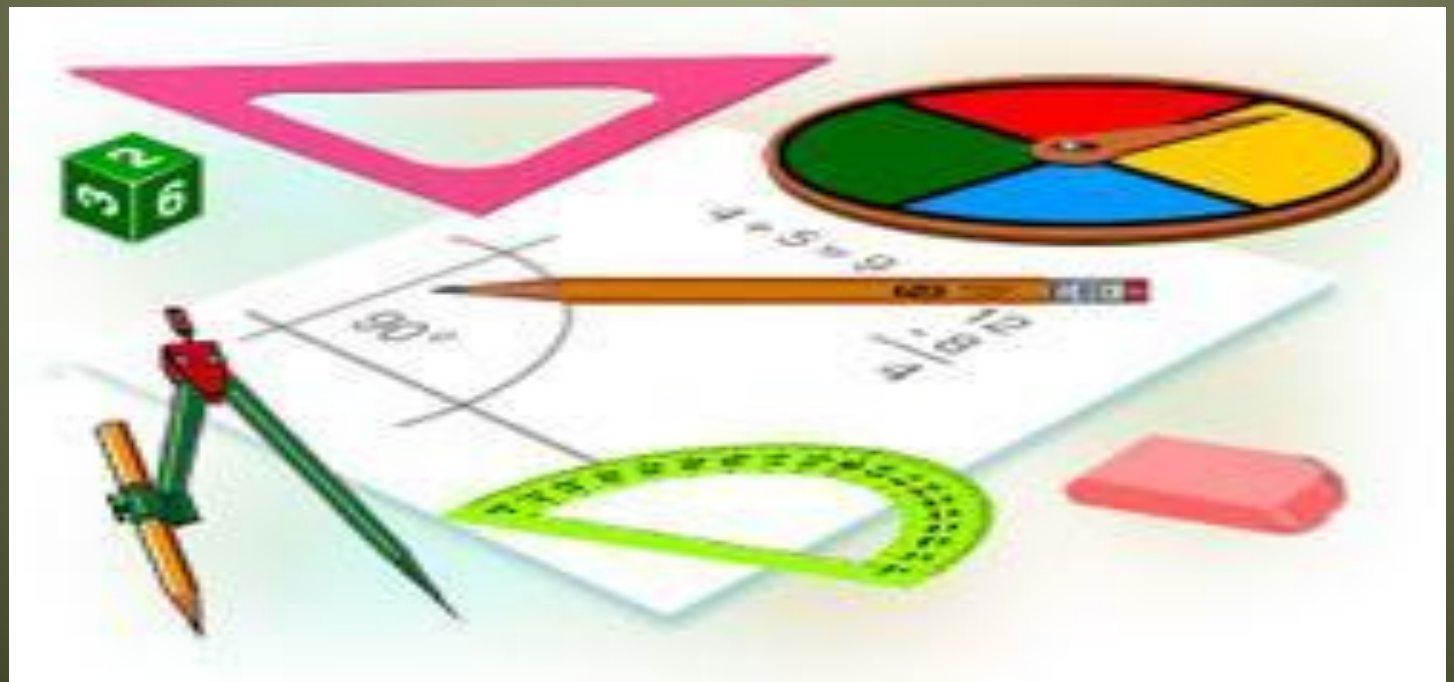

Задача

- условие
- вопрос
- решение
- ответ

Важно не переставать задавать вопросы…
Не утрачивайте с годами святой любознательности.
Альберт Эйнштейн

Задачи

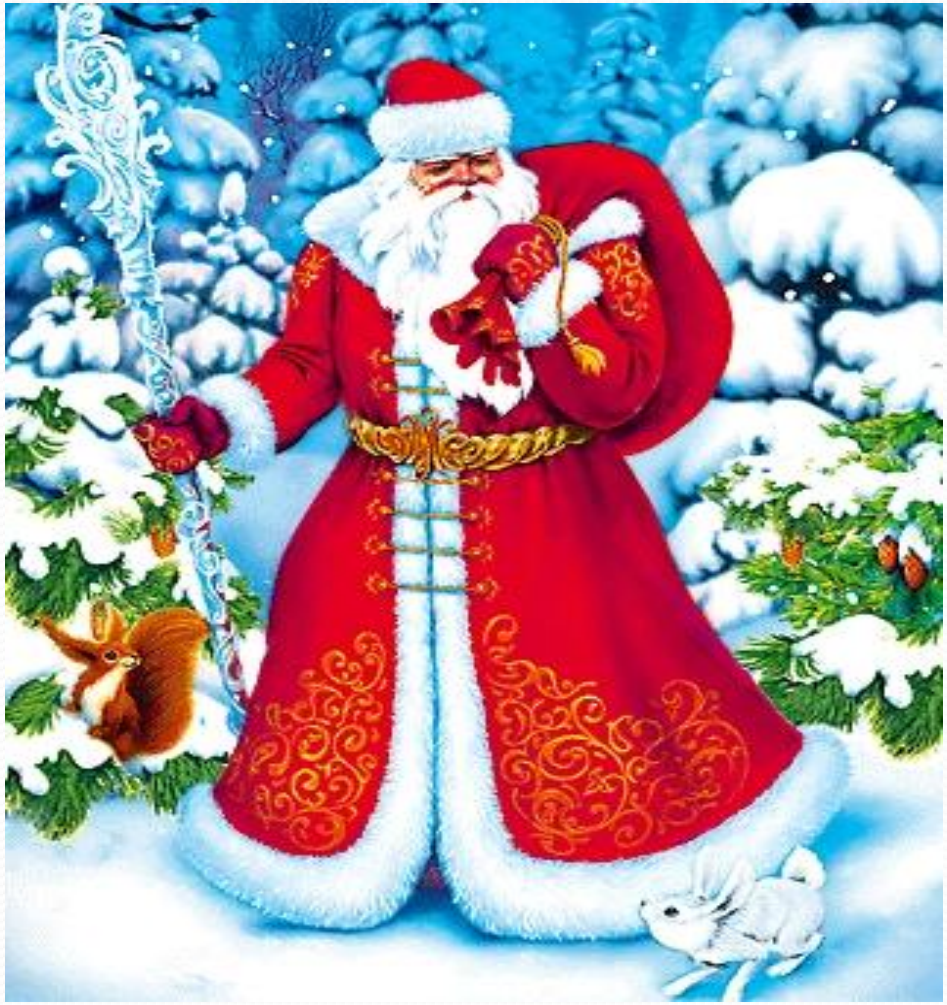

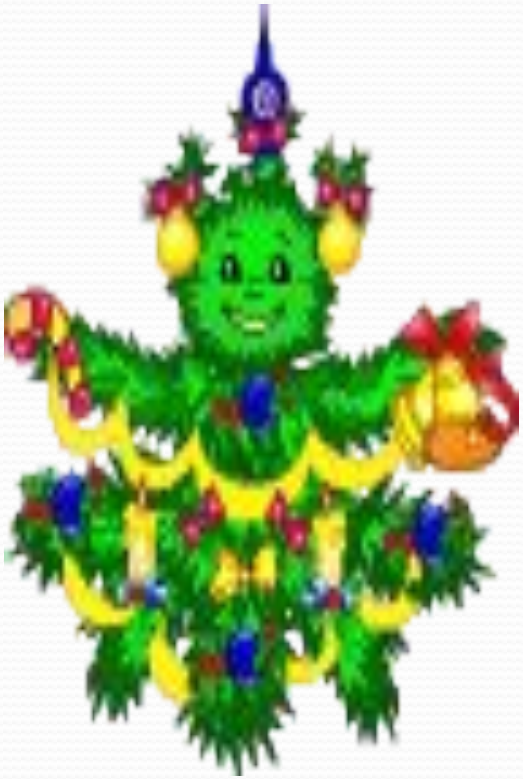

Какая картинка лишняя?

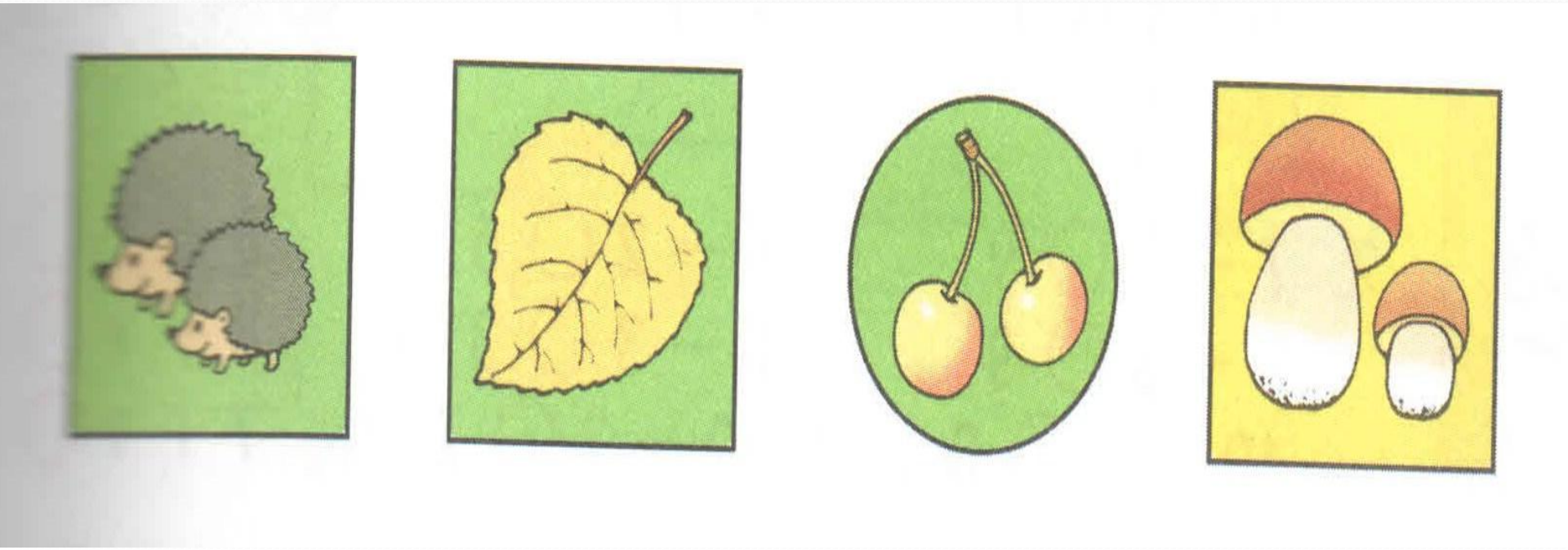

Кто лишний?

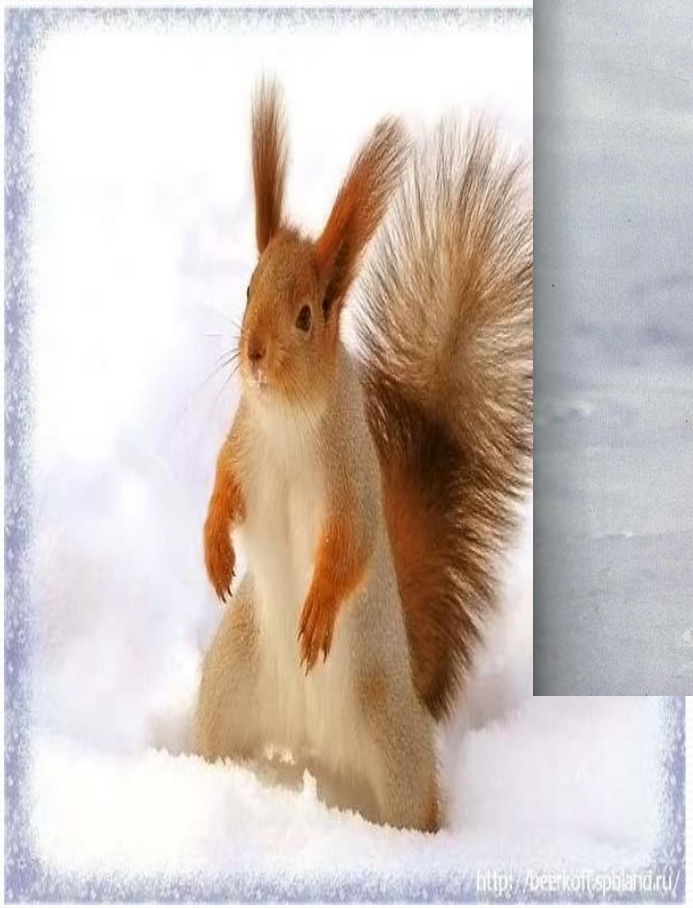

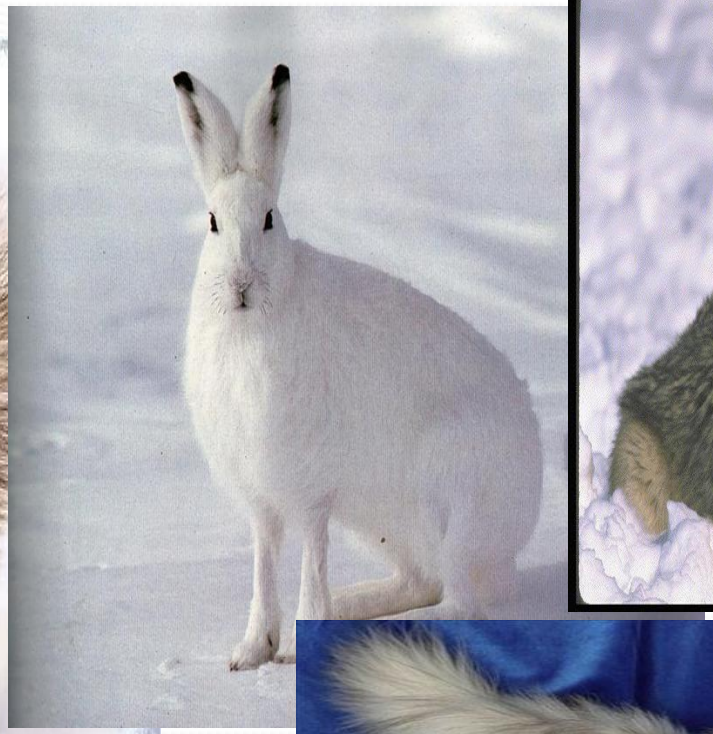

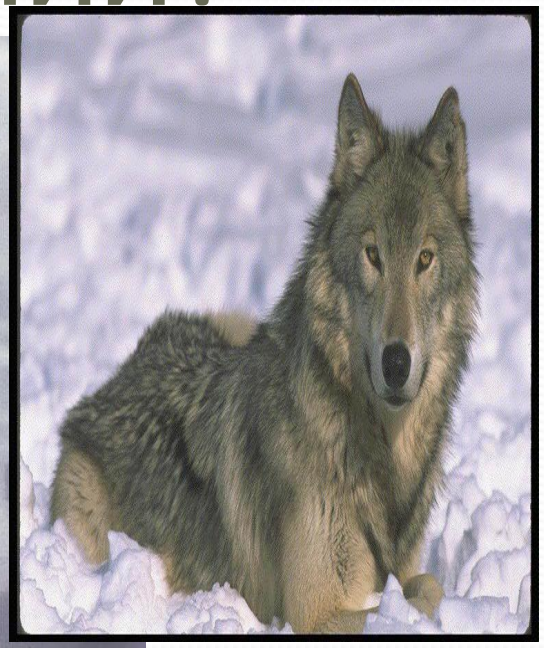

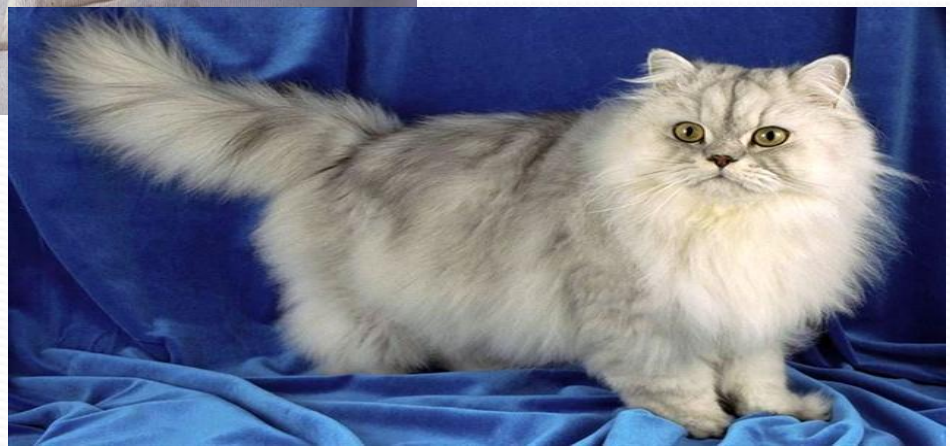

У кого какая кошка ?

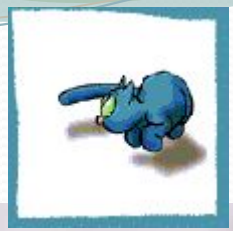

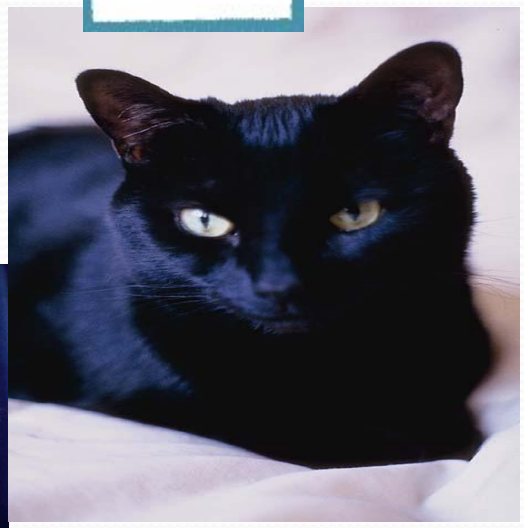

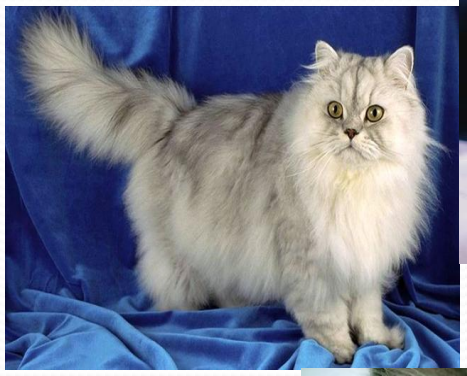

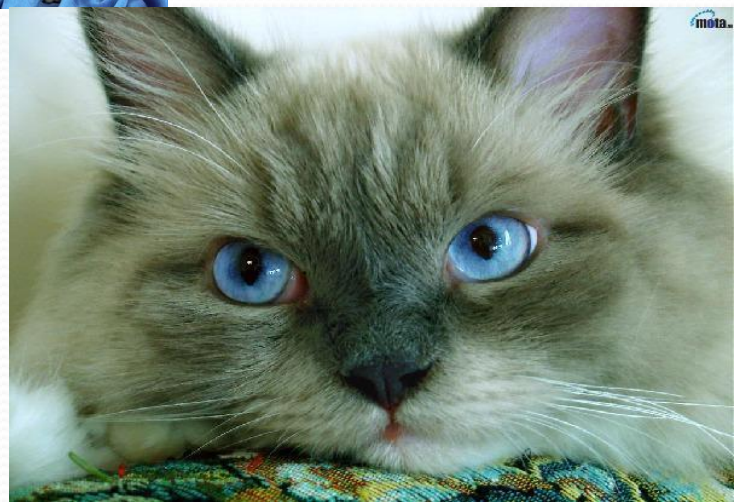

- О.
- Д.
- К.

Сколько всего треугольников?

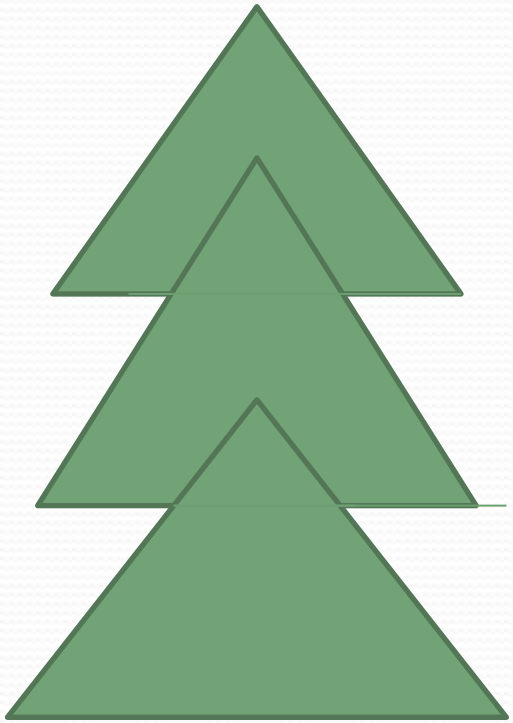

5

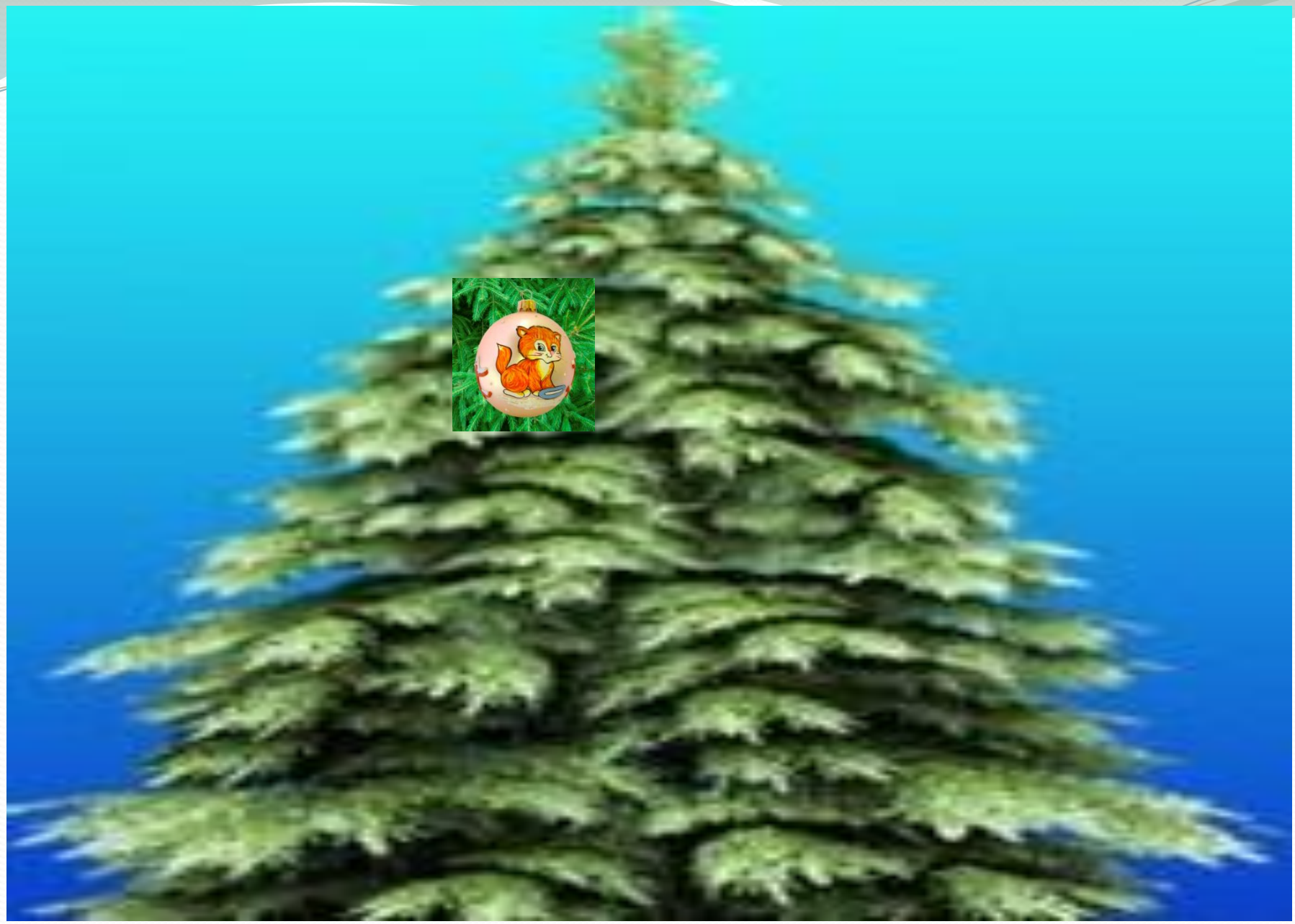

Сколько здесь чисел, которые меньше 6, но больше 2?

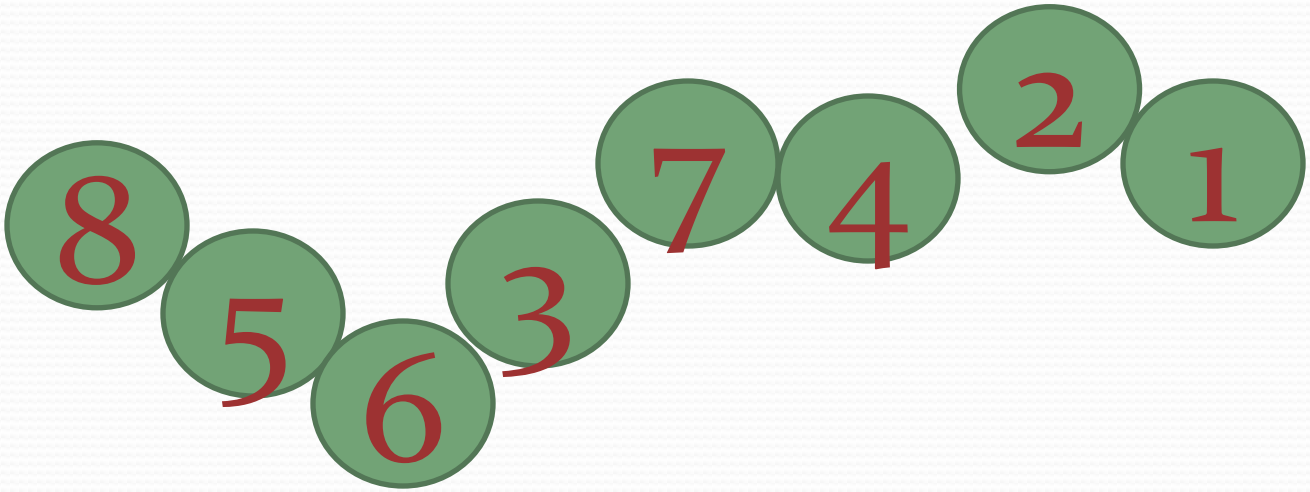

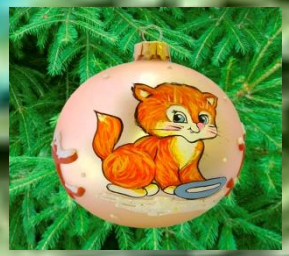

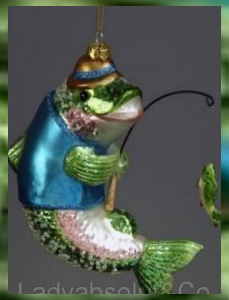

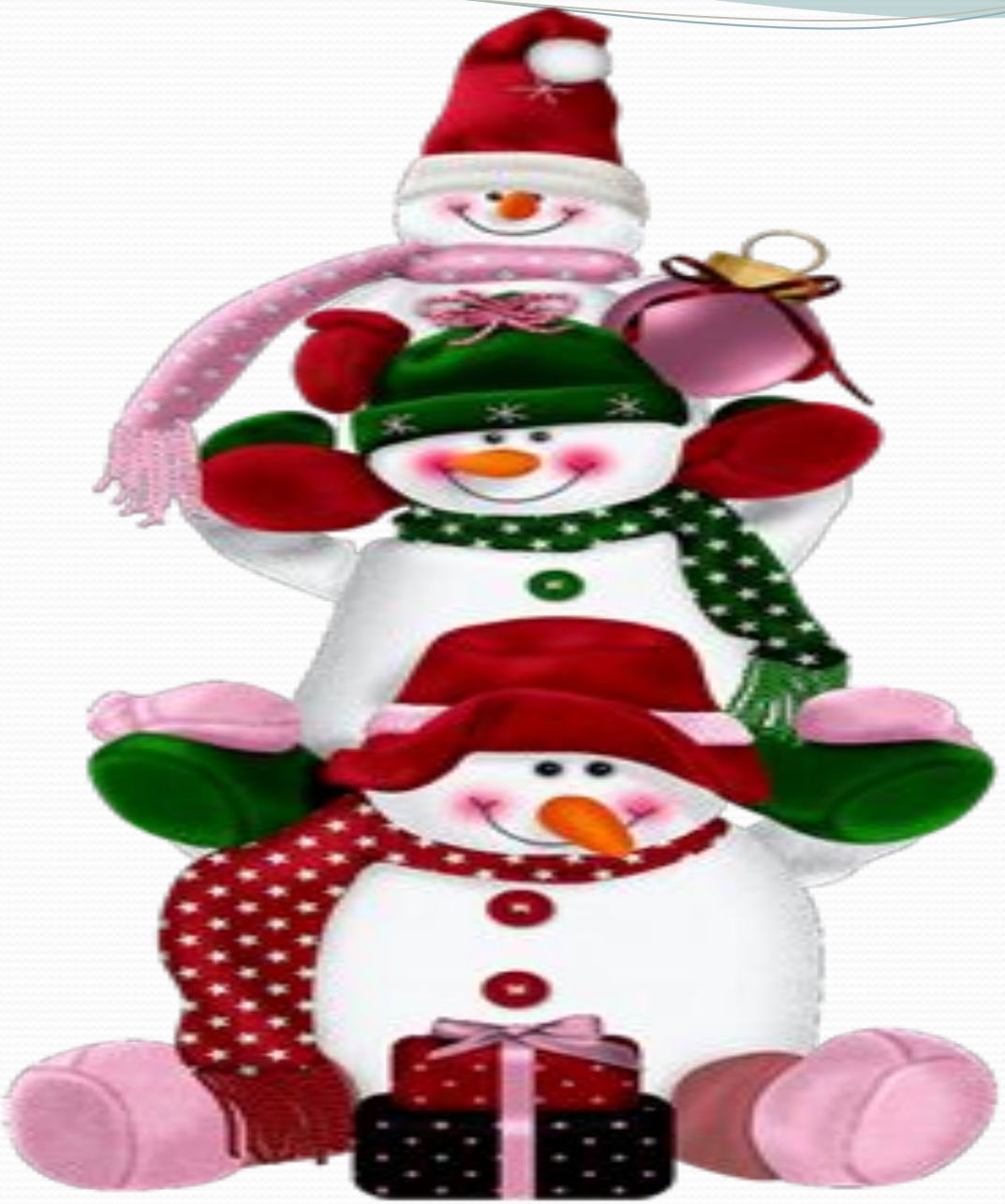

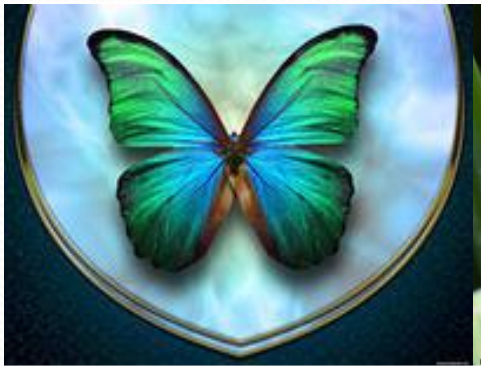
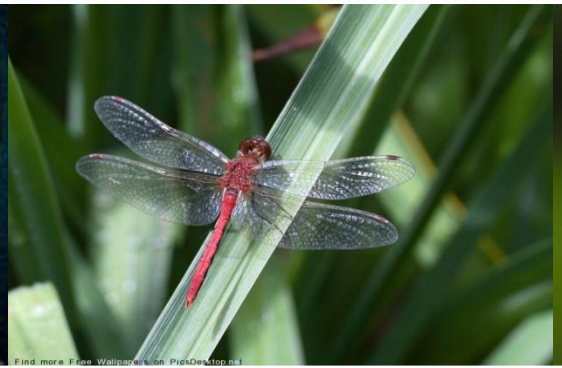
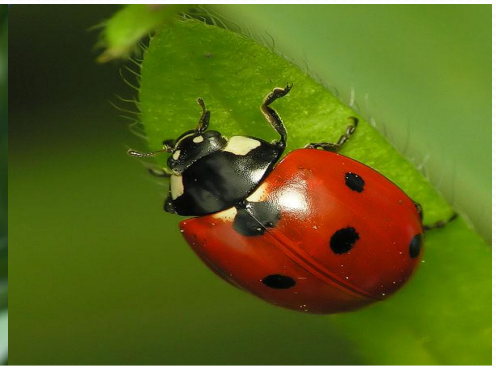

	бабочка	стрекоза	божья коровка
ромашка	-	+	-
колокольчик	+	_	_
василёк	-	_	+

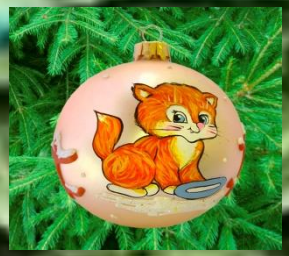

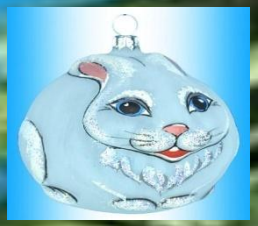

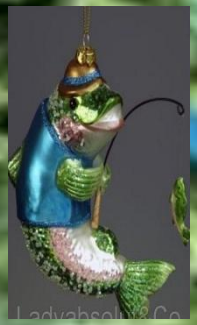

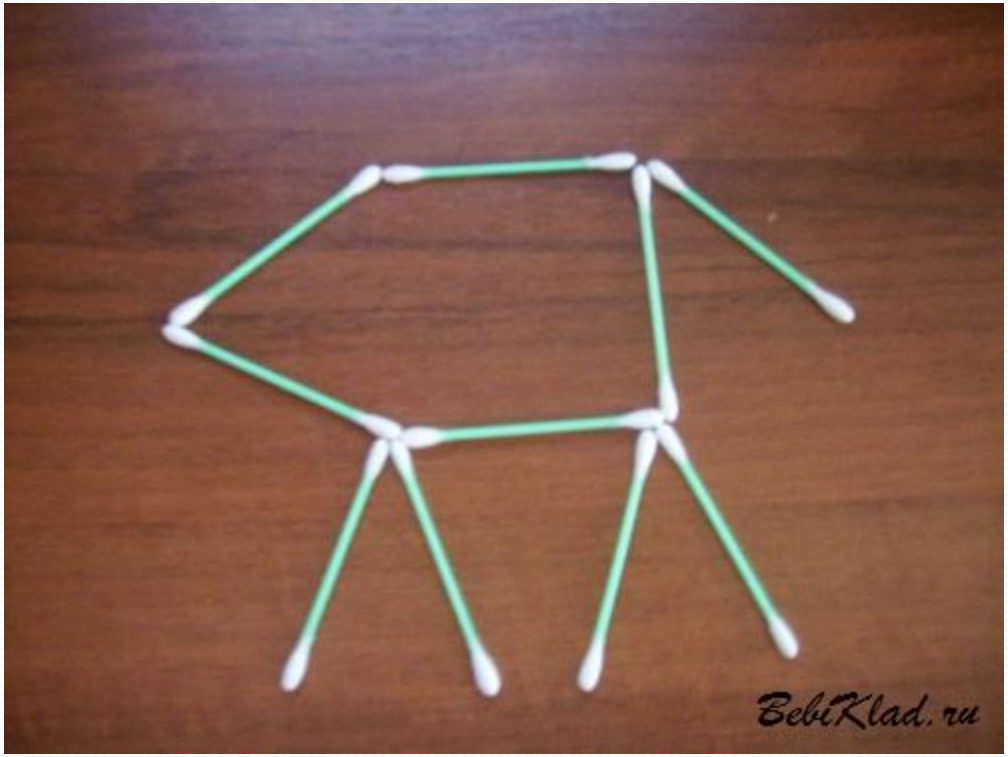

	первое	второе	третье
Ушастик	-	-	+
Белянчик	-	+	-
Пушистик	+	-	-

BebiKlad.ru

ответ

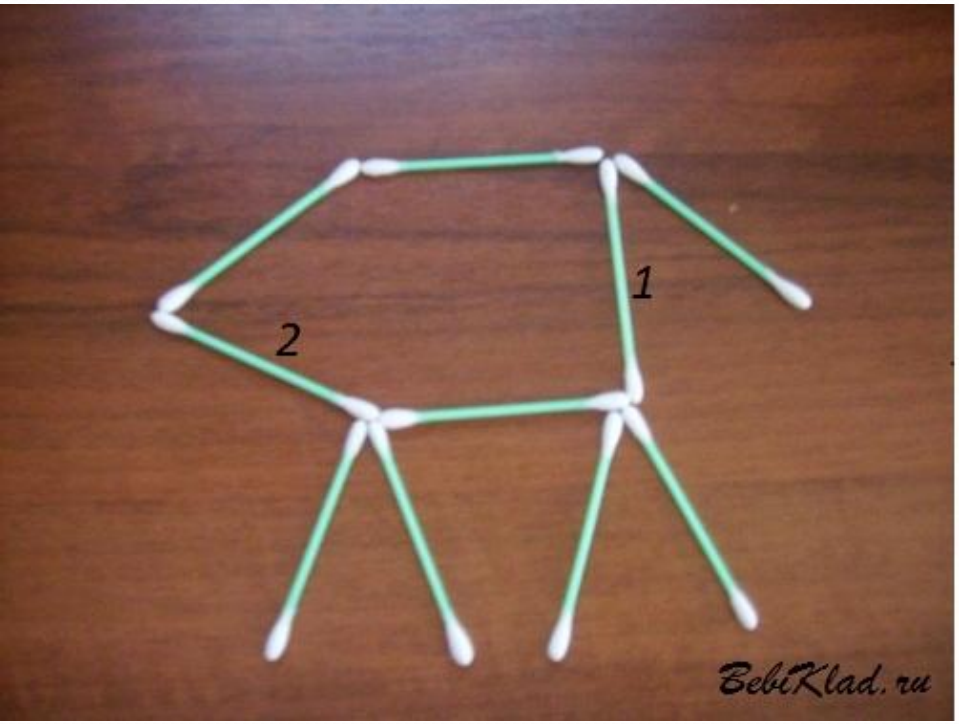

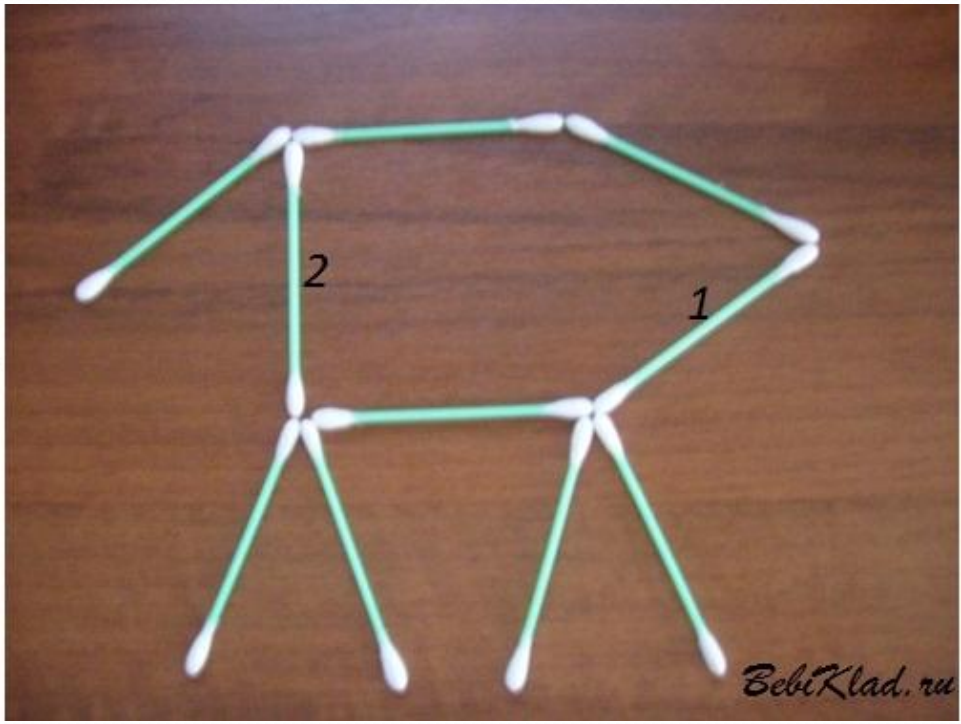

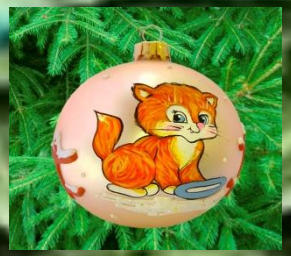

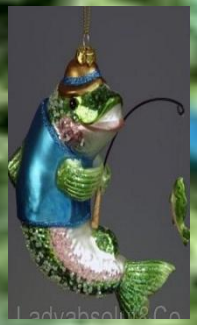

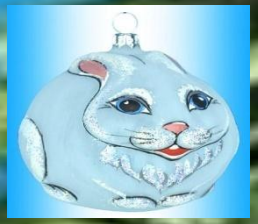

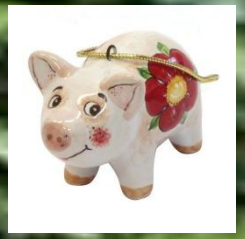

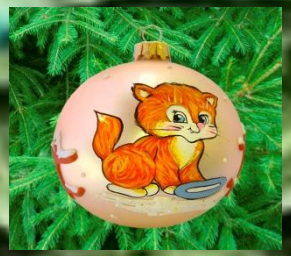

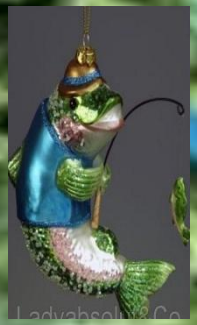

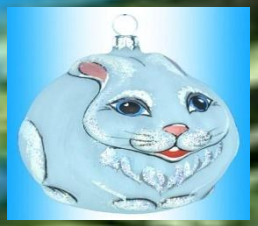

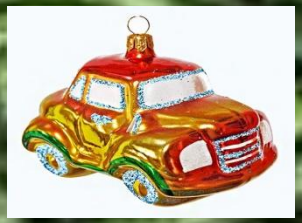

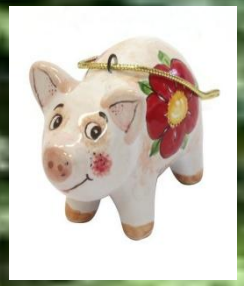

Кто это?

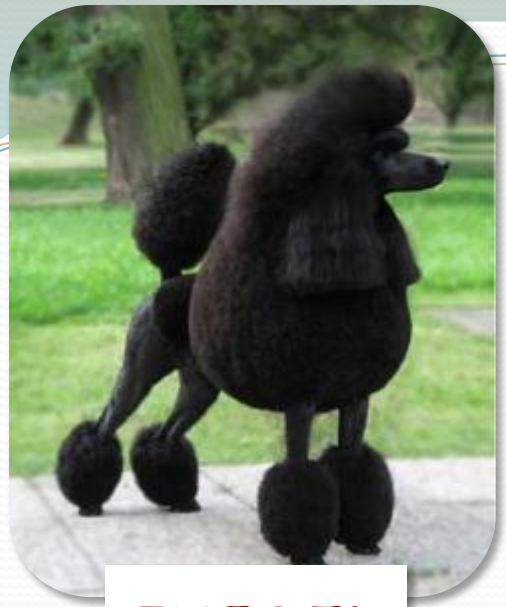

пудель

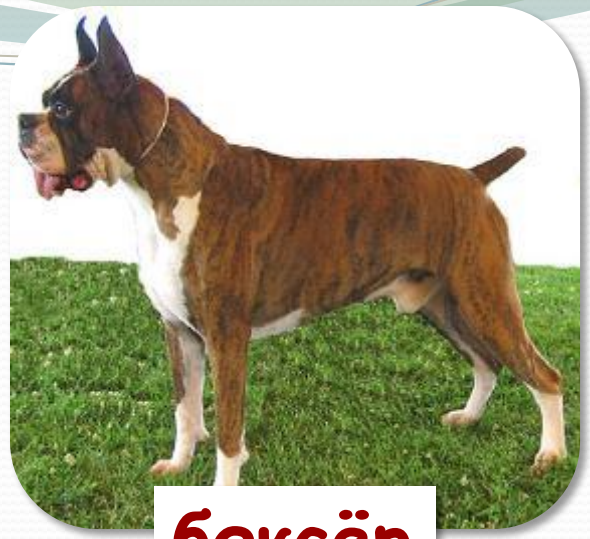

боксёр

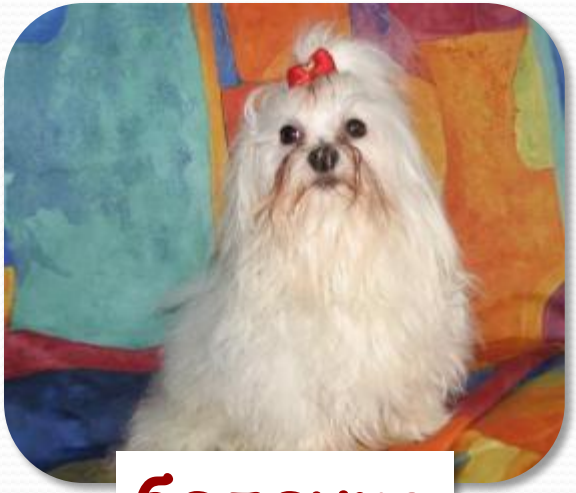

болонка

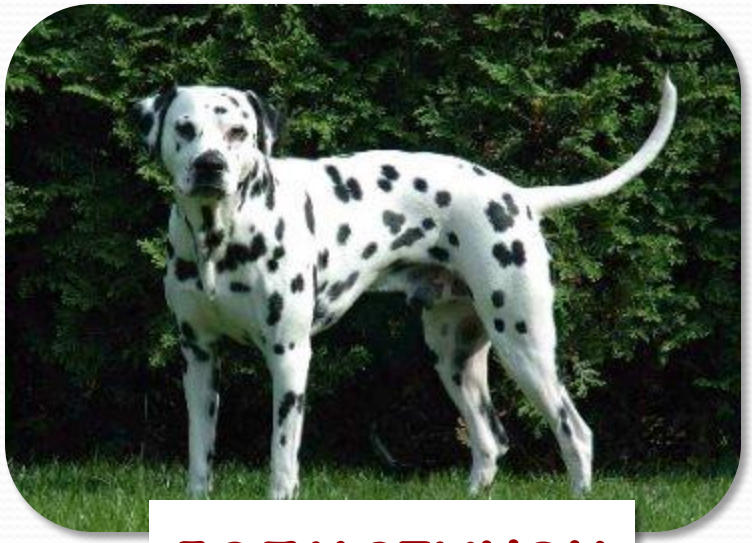

далматинец

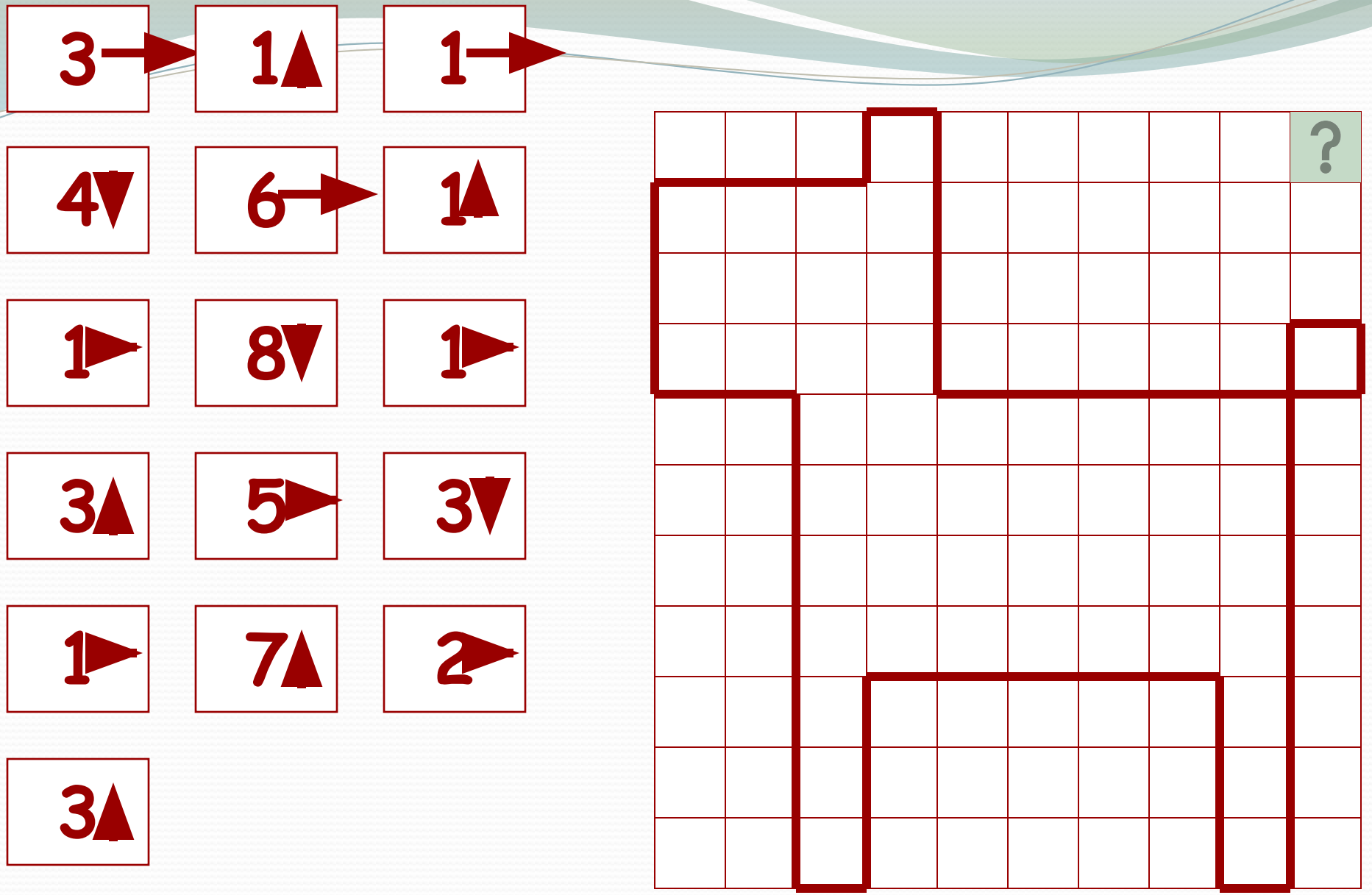
3
1
1
4
6
1
1
8
1
3
5
3
1
7
2
3
?

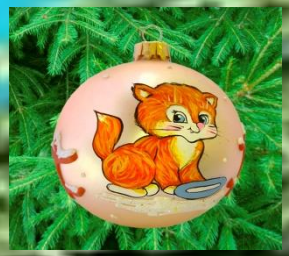

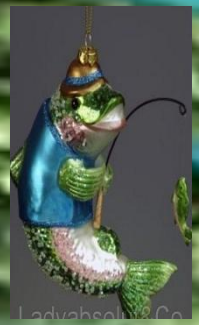

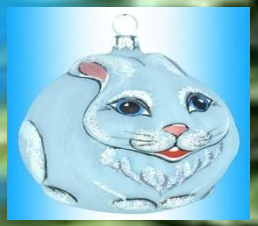

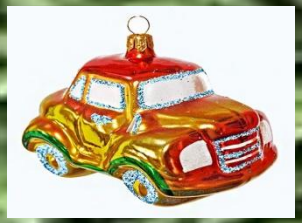

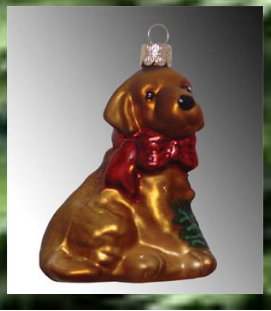

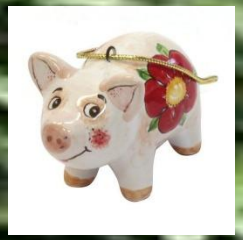

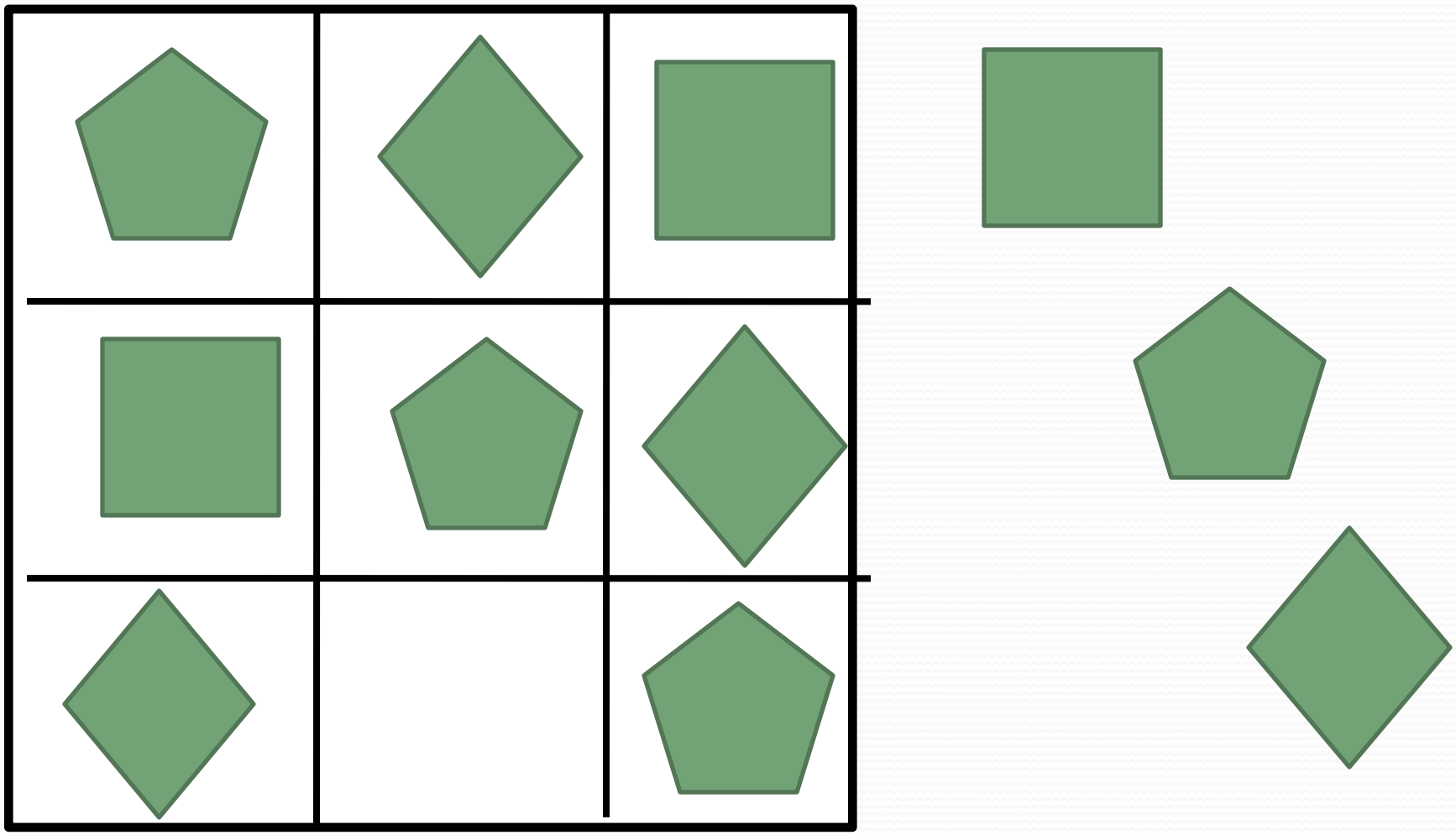

Выбери и вставь нужную фигуру

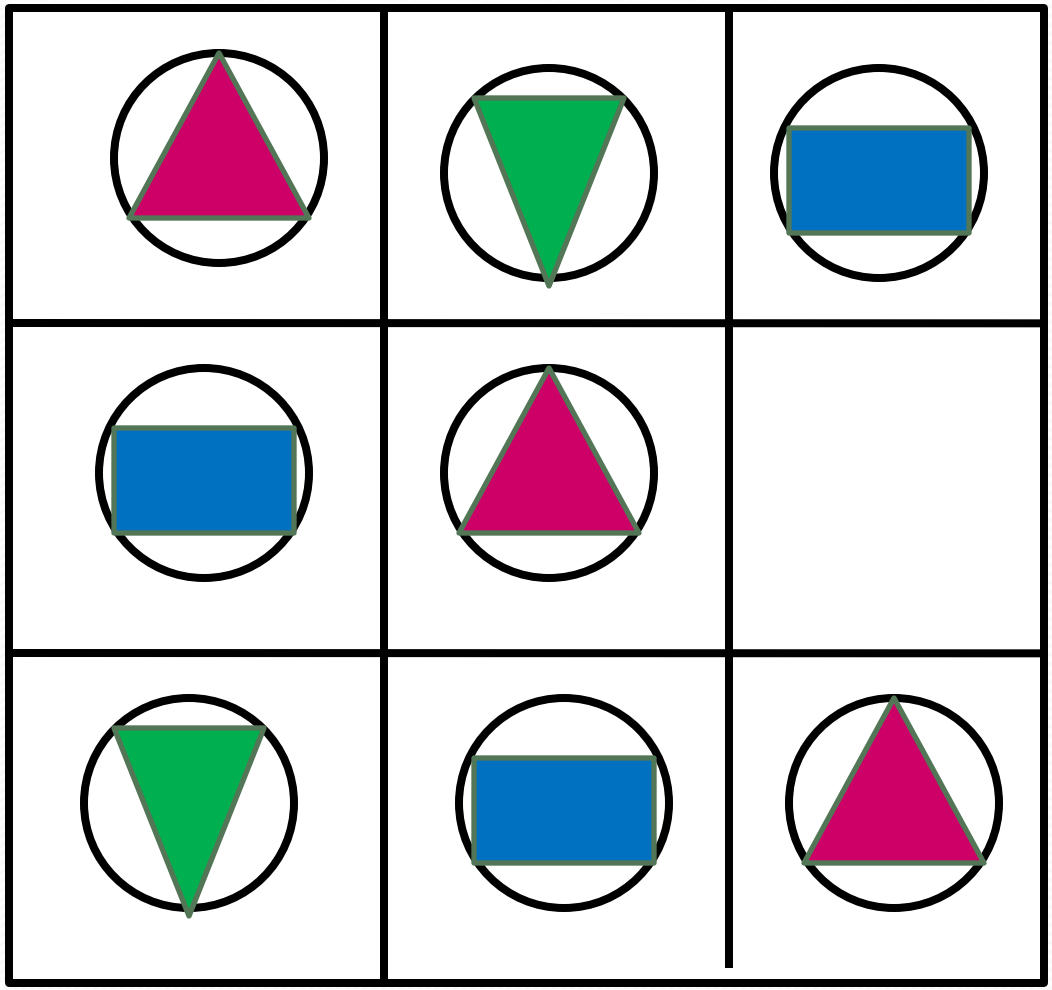

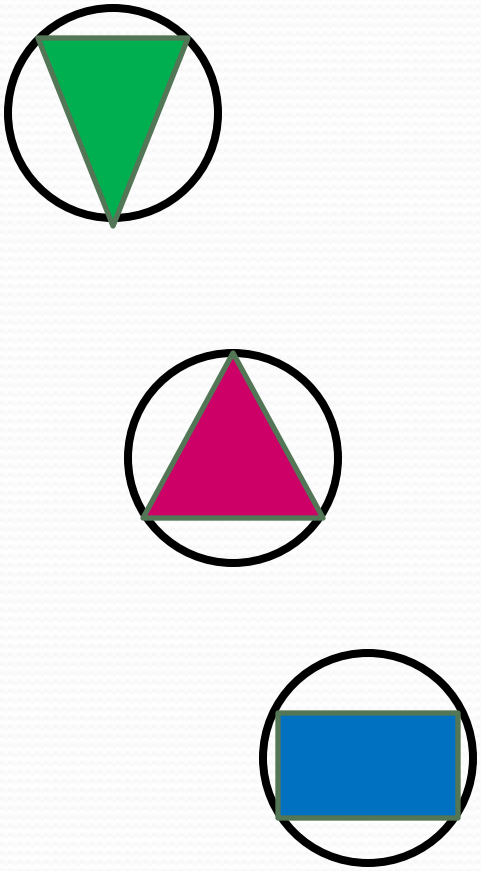

ОЦЕНИ СВОЮ РАБОТУ

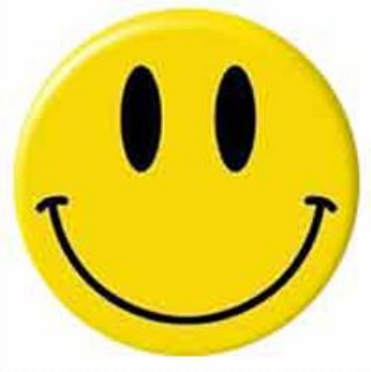

ОТЛИЧНО!

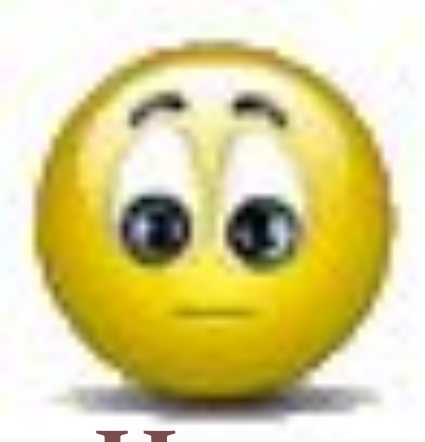

Нужно поработать

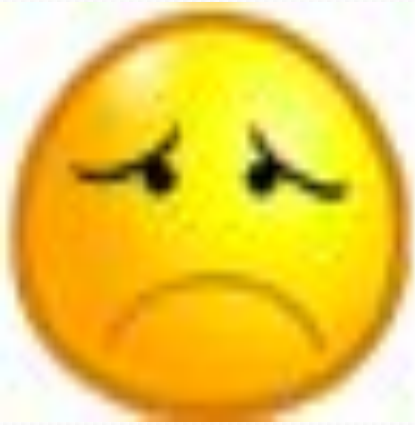

ПЛОХО