МАТЕМАТИКА

3 КЛАСС

ПРОВЕРКА ДОМАШНЕГО ЗАДАНИЯ

8	3	28	41
6	1	54	70
9	3	32	31

Сегодня на уроке

Рефлексия.
Итог.
Домашнее задание.

Работа над задачей.
Самостоятельная работа (решение примеров).
Решение геометрических задач

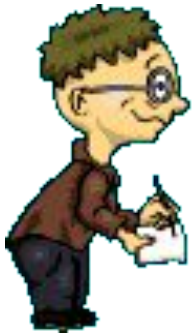

Физ. минутки

Знакомство с новой темой урока.
Первичное закрепление.

Минутка чистописания.

Устный счёт.
Посчитаем устно.

УСТНЫЙ СЧЁТ

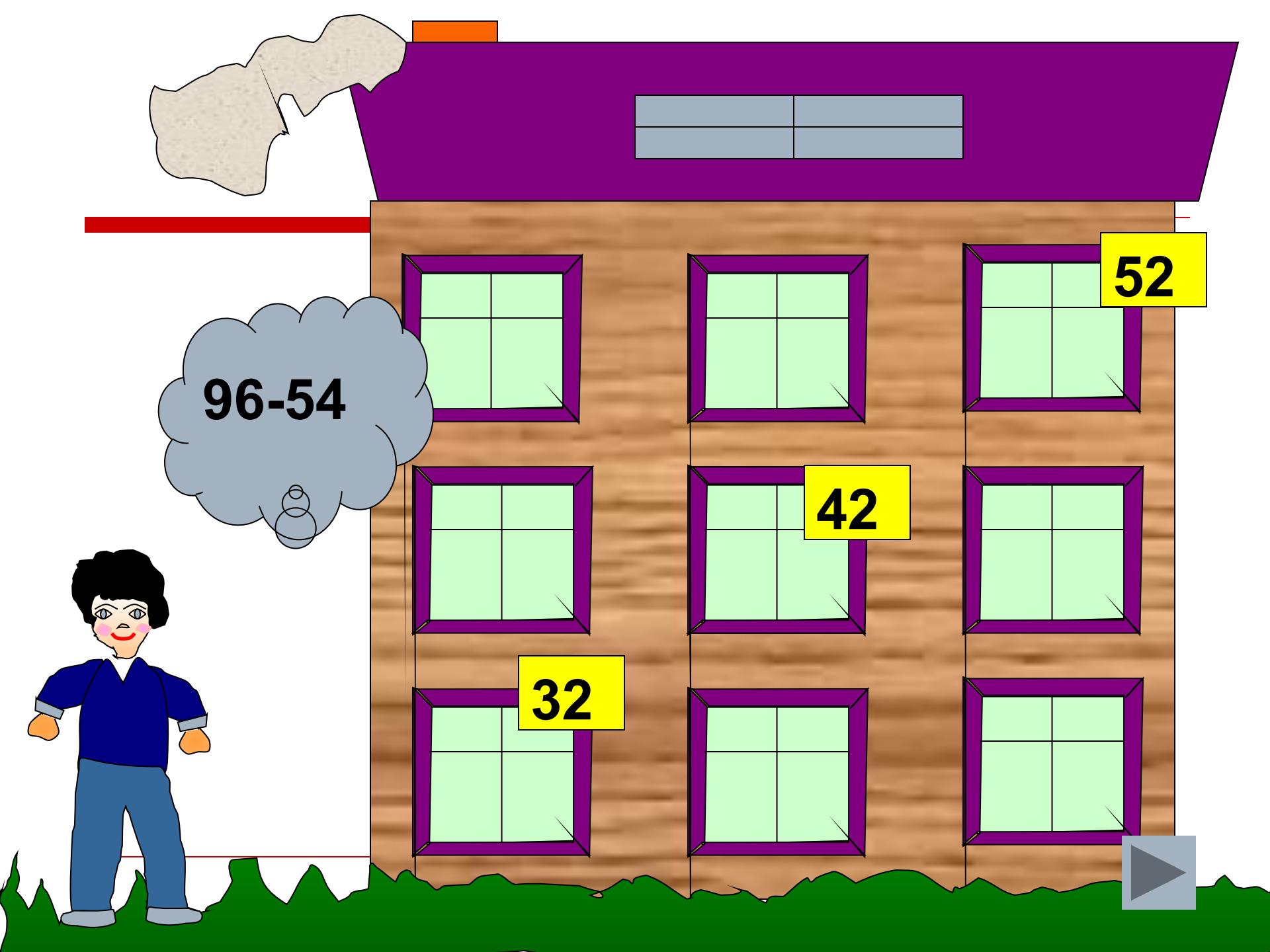
96-54
52
42
32

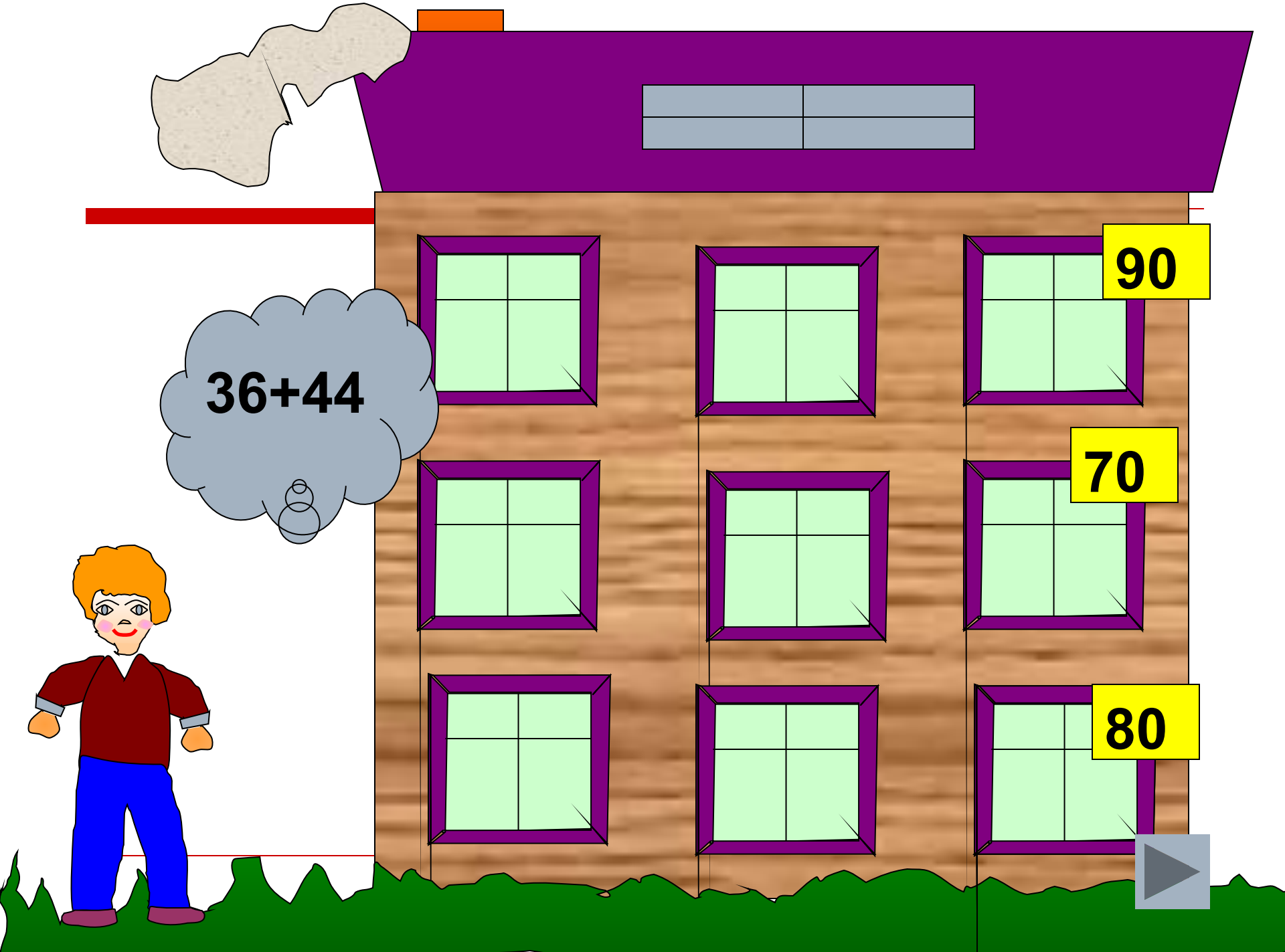
36+44
90
70
80

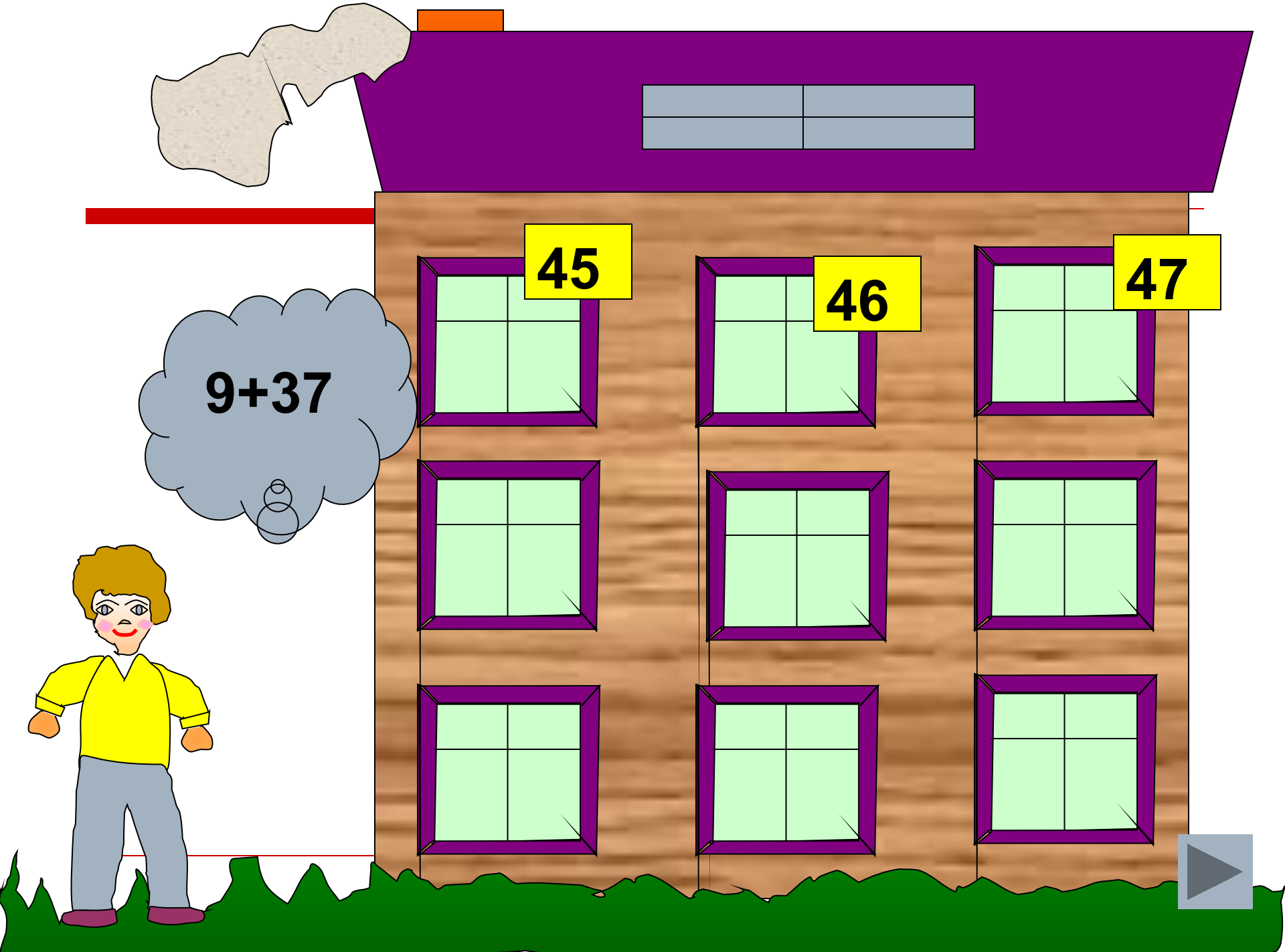
9+37
45
46
47

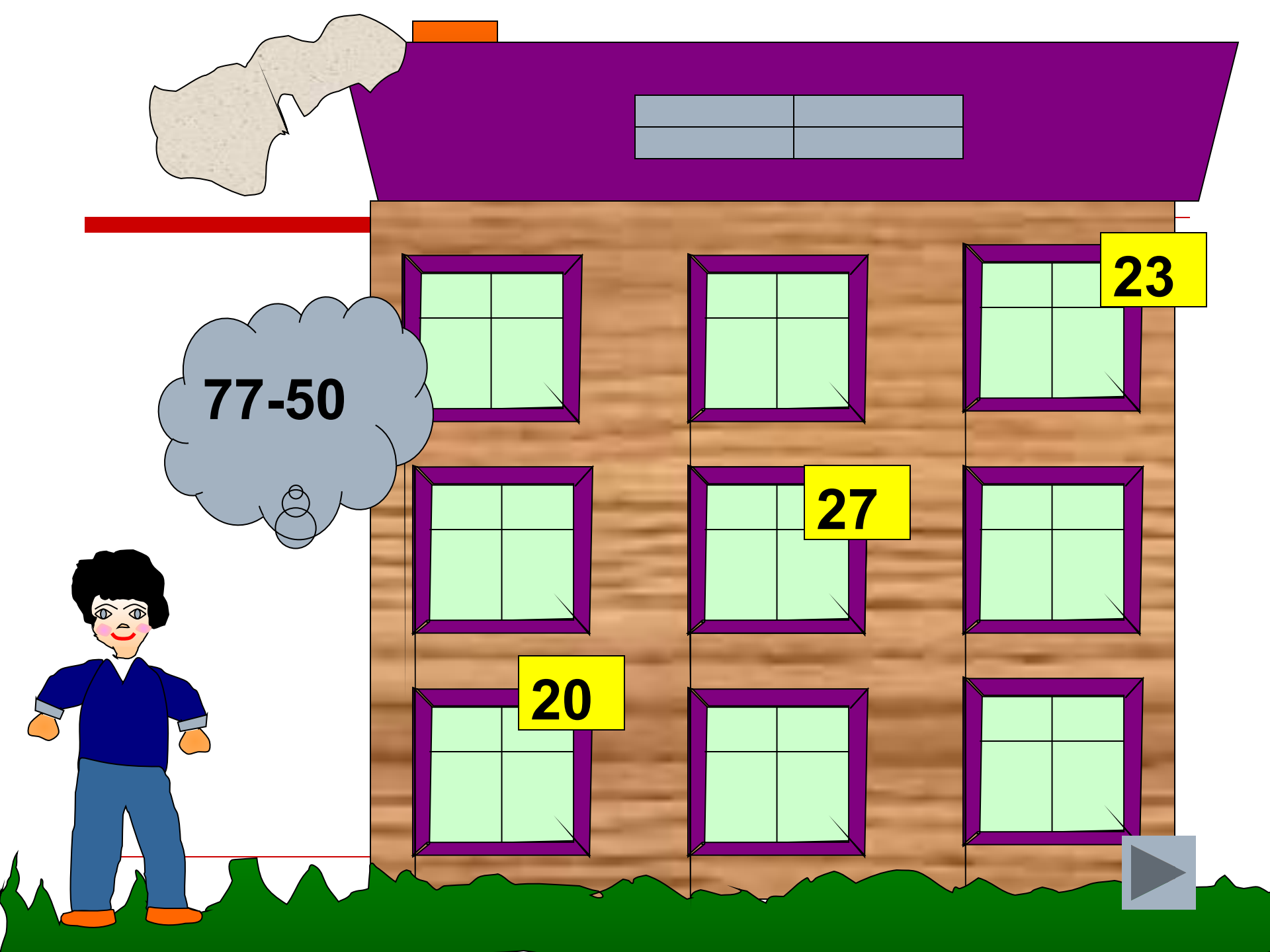
77-50
23
27
20

Множитель	6	4	5	4	3	8	4
Множитель	2	5	3	7	10	3	8
Произведение	12	20	15	28	30	24	32

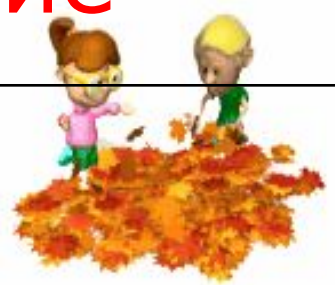

Каких шариков больше, во сколько раз?

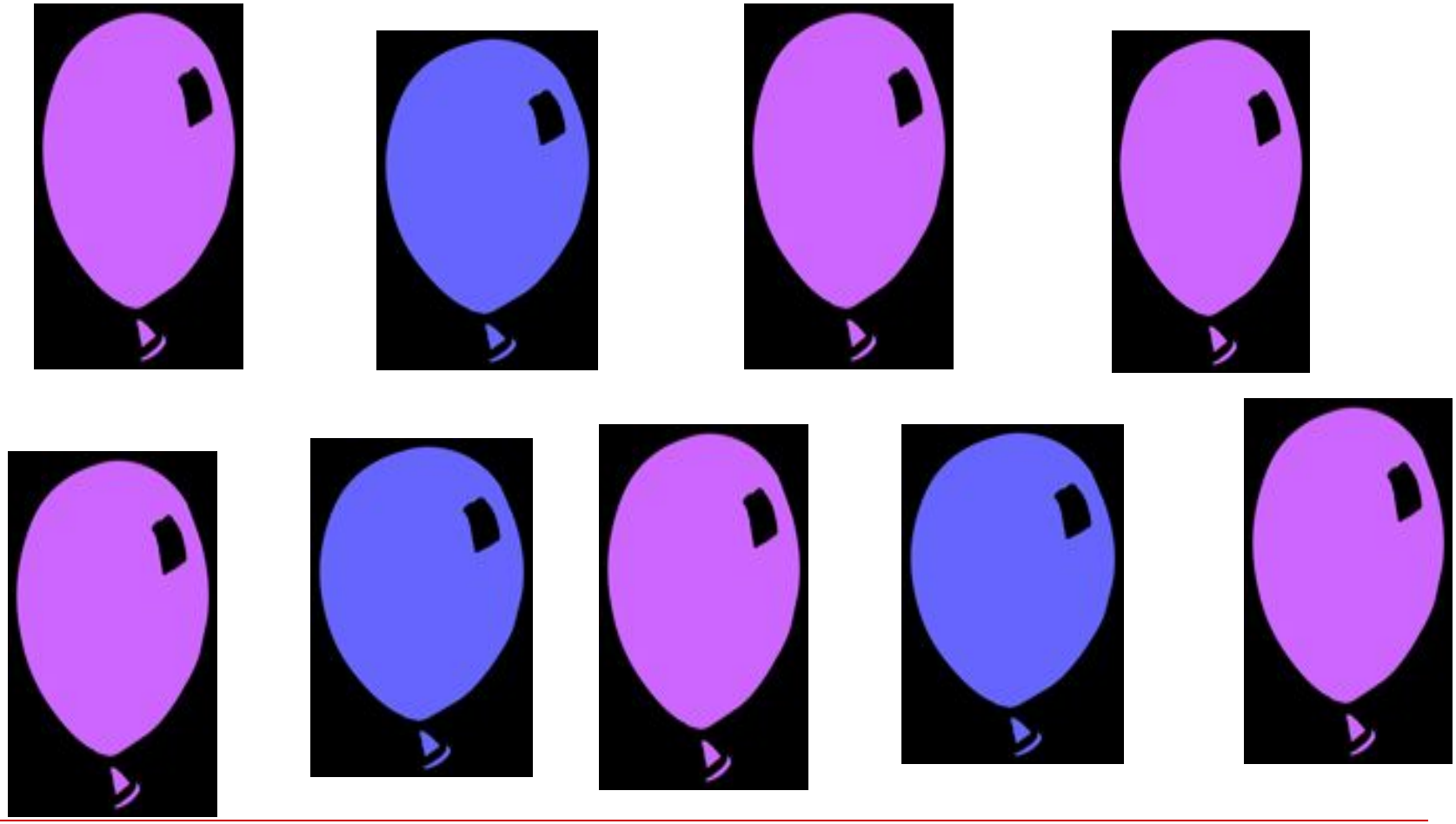

мышей.

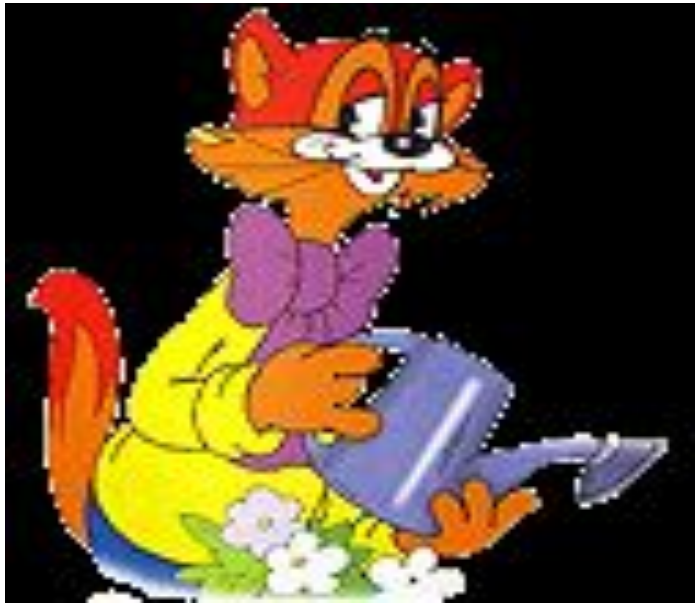

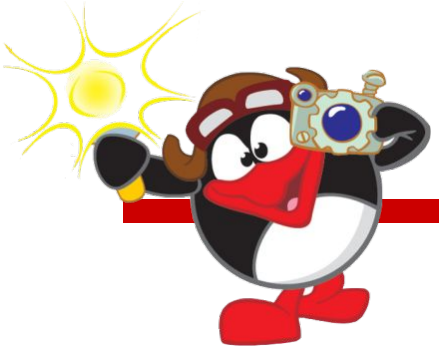

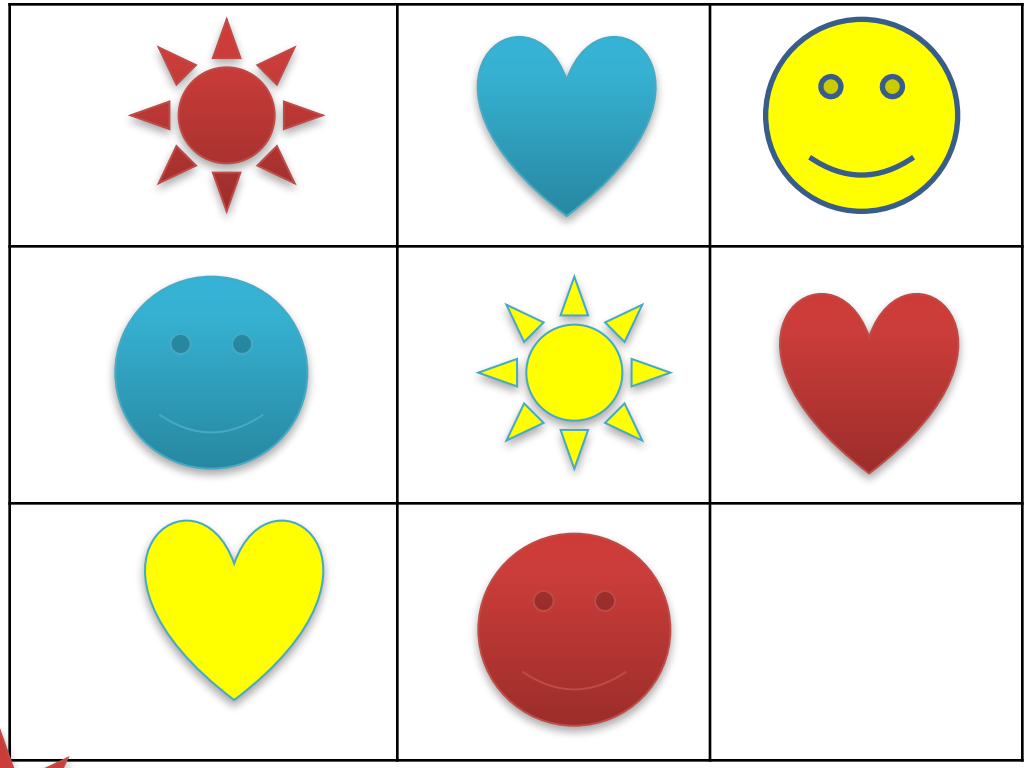

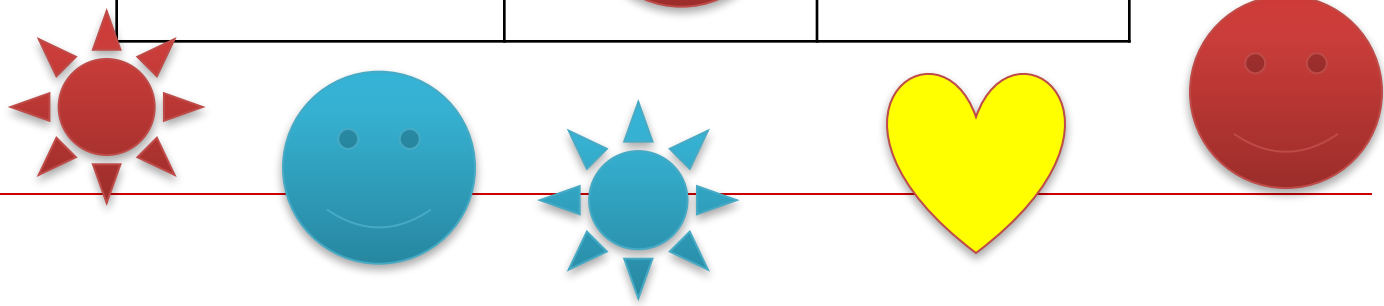

Сколько цветов вырастил Леопольд?

6

Вычислите

2x8=	16	16:8=2
3x8=	24	24:8=3
4x8=	32	32:8=4
5x8=	40	40:8=5
6x8=	48	48:8=6
7x8=	56	56:8=7
8x8=	64	64:8=8
9x8=	72	72:8=9

с.62, №1 (1,2 столбики)

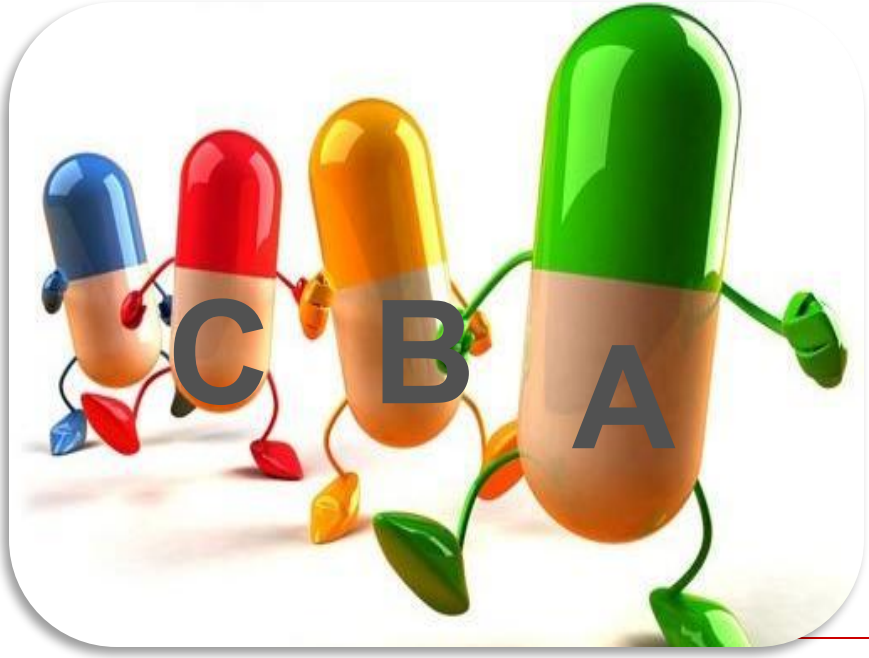

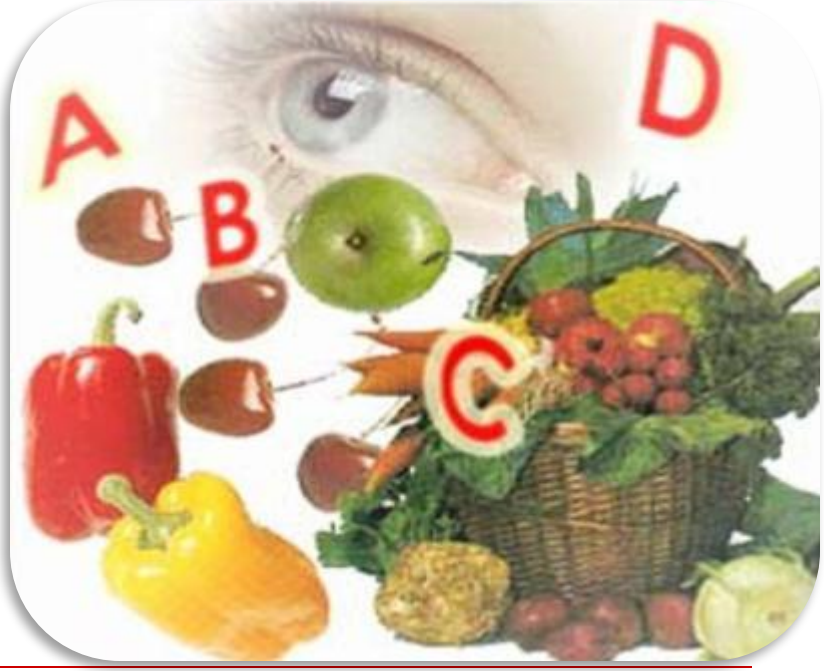

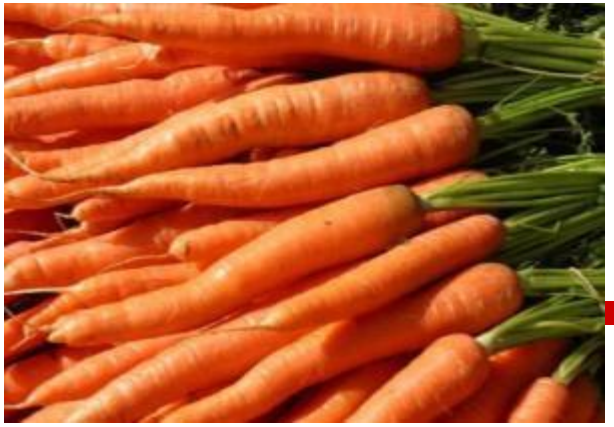

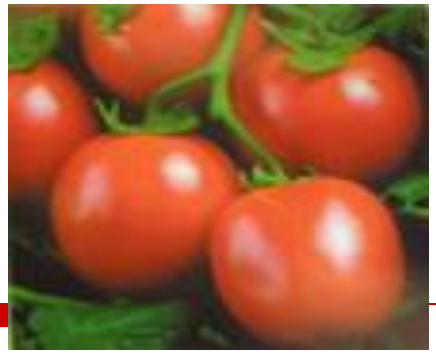

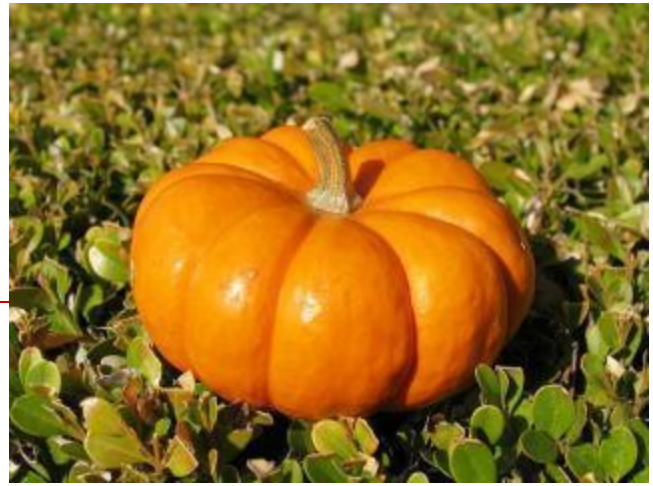

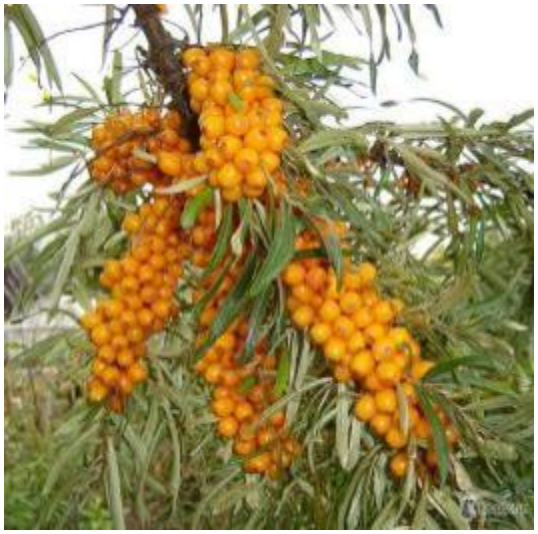

Работаем цепочкой

Никогда не унываю,
И улыбка на лице,
Потому что принимаю
Витамины А, В, С.

A

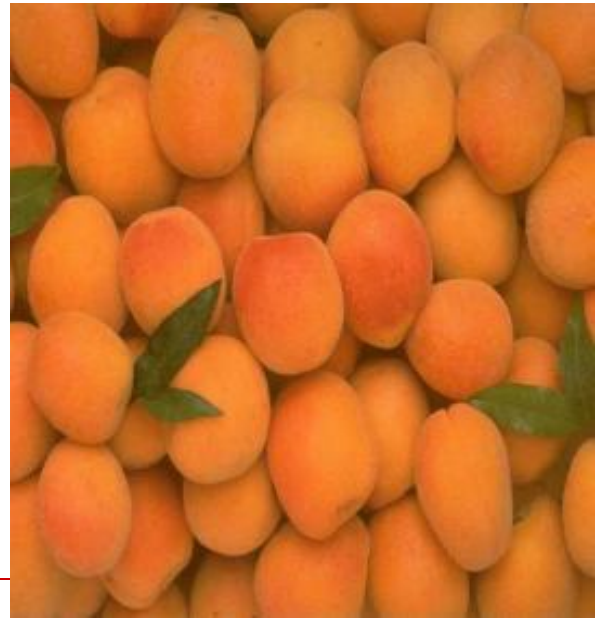
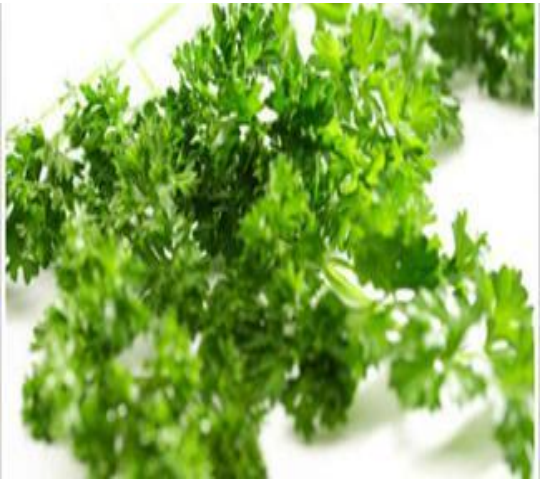
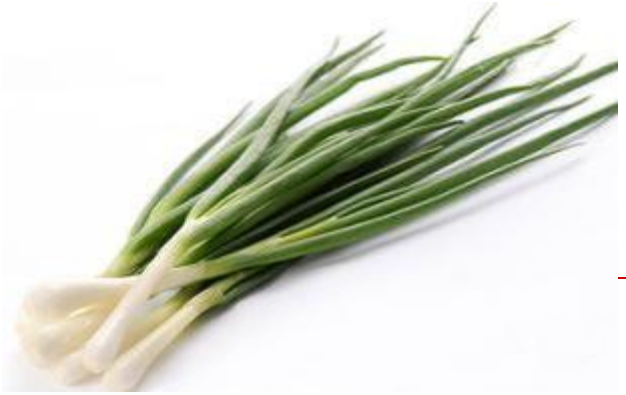

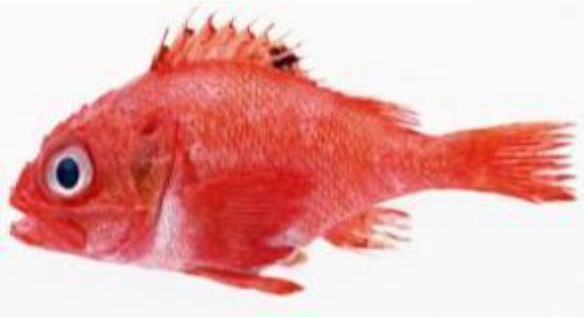

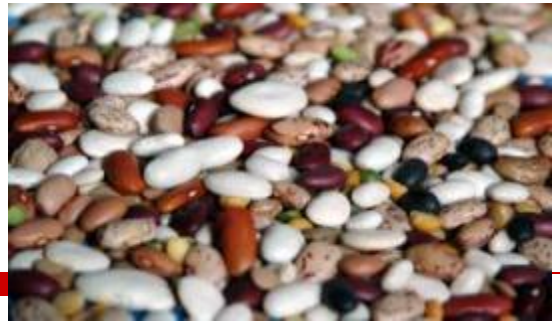

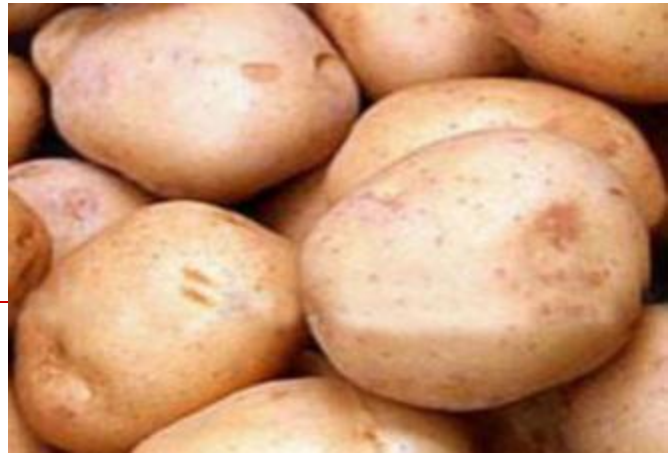

B 1

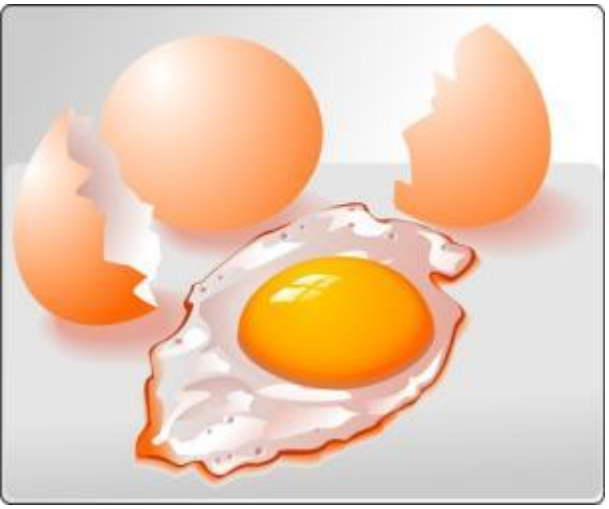

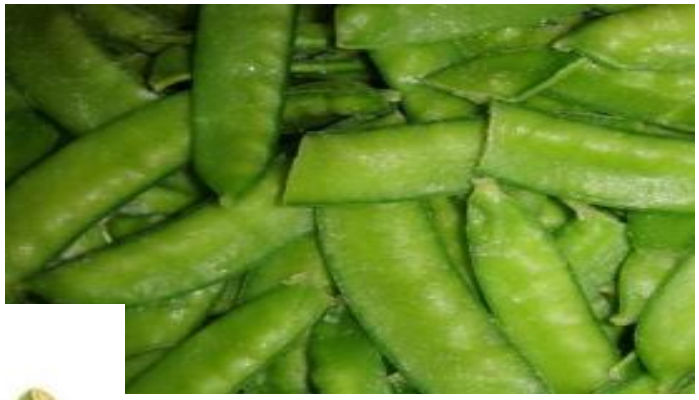

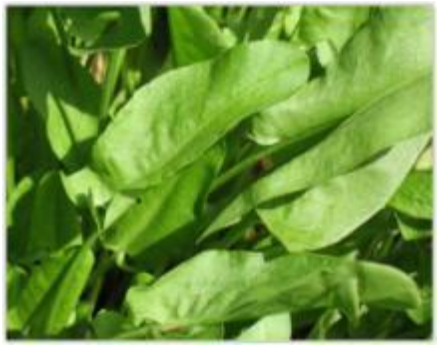

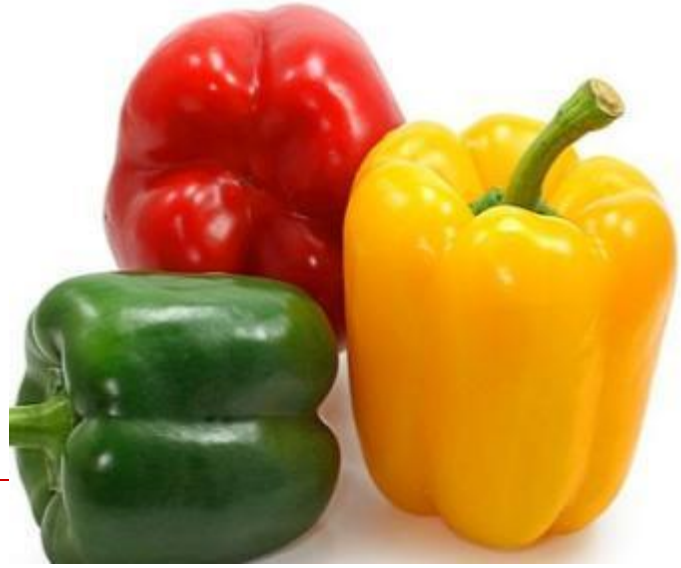

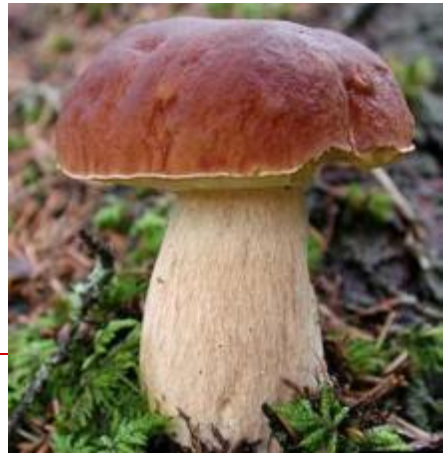

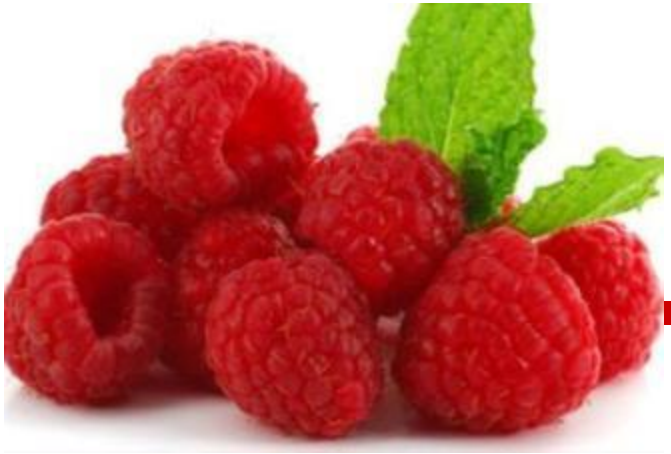
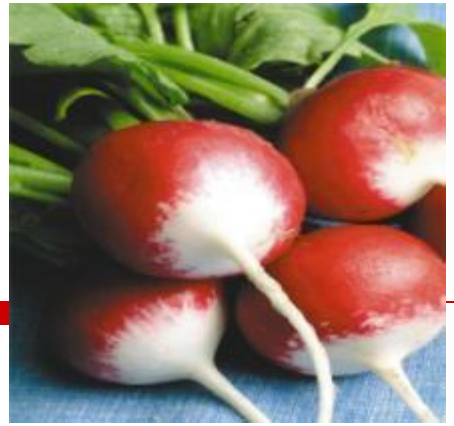
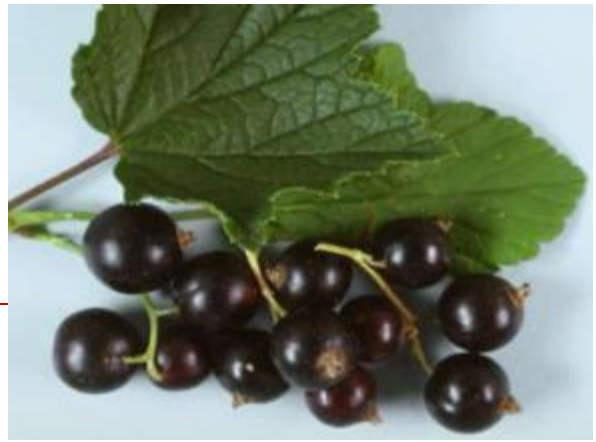
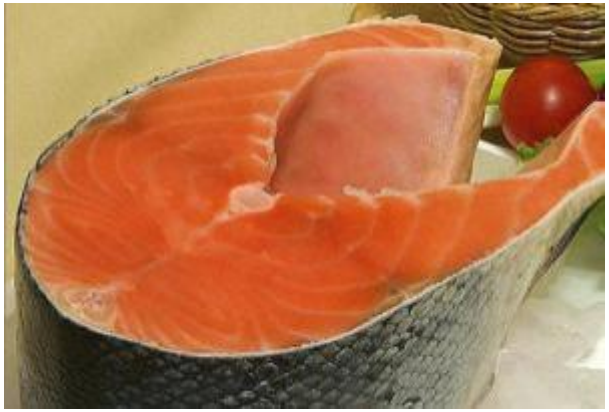

C

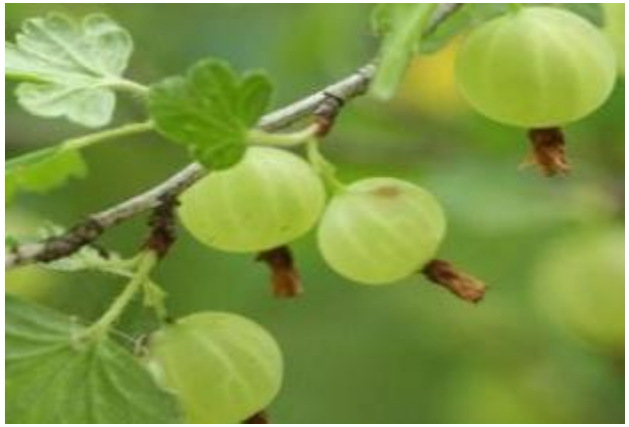
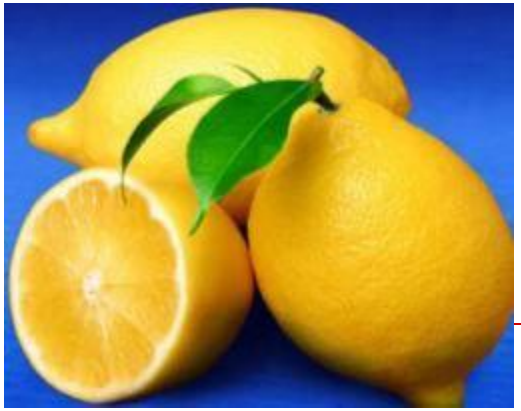
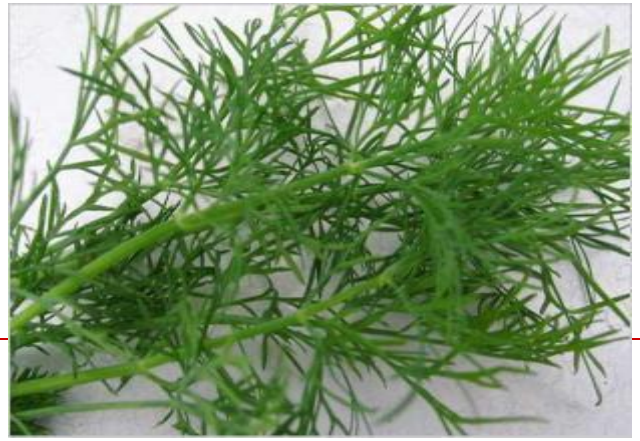
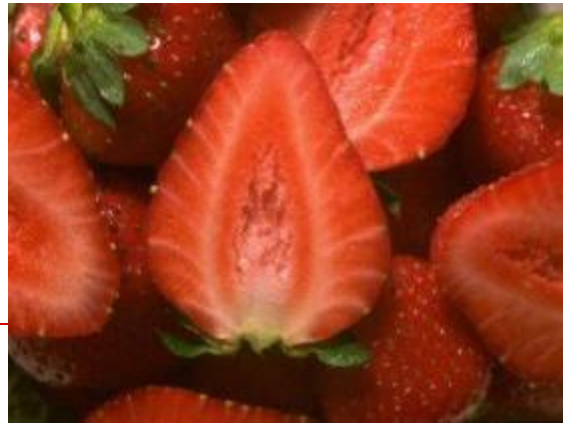

Задача 4(1)

Лука – 24 кг

Чеснока – ?, в 4 раза **м**

Моркови - ?, в 5 раз **б.**

Самостоятельная работа

Сам. работа

(40 – 32) х4 1х(16 +15) 32 : 4

(17 + 13) : 3 7х (17 – 10) 21 : 3

36 : 6 3х4 5х3

21 : 3 4х9 27 : 9

Самопроверка

32	31	8
10	49	7
6	12	15
7	36	3

Геометрическая задача

S=

P=

Итог урока:

- Что нового на уроке мы сегодня узнали?
- Что учились делать на уроке?

- Какие задания были для вас наиболее интересными?

- Какие задания были для вас трудными?

Оцените свою работу на уроке

Домашнее задание:

с. 62, № 1 (3-5 столб.), №5.