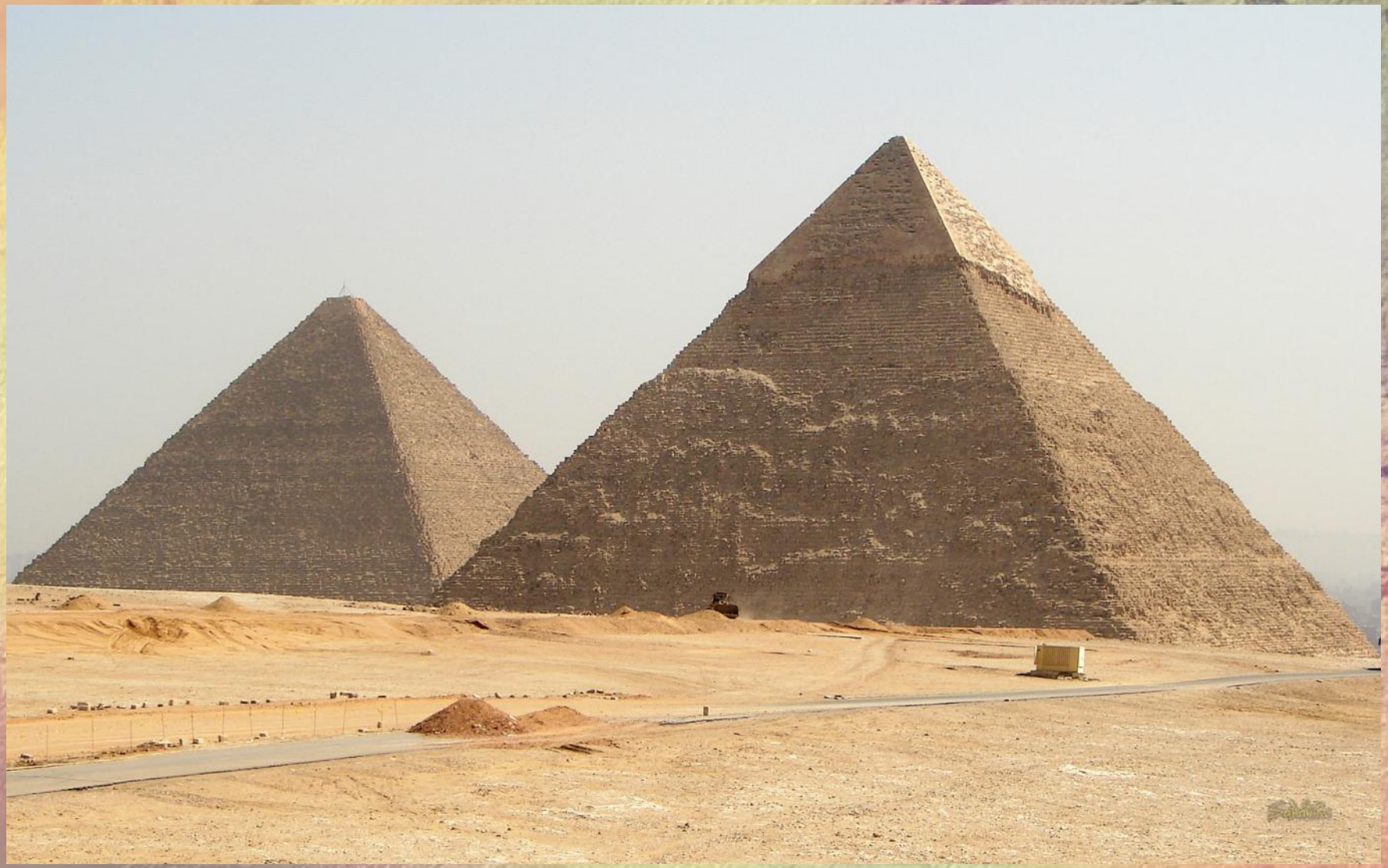

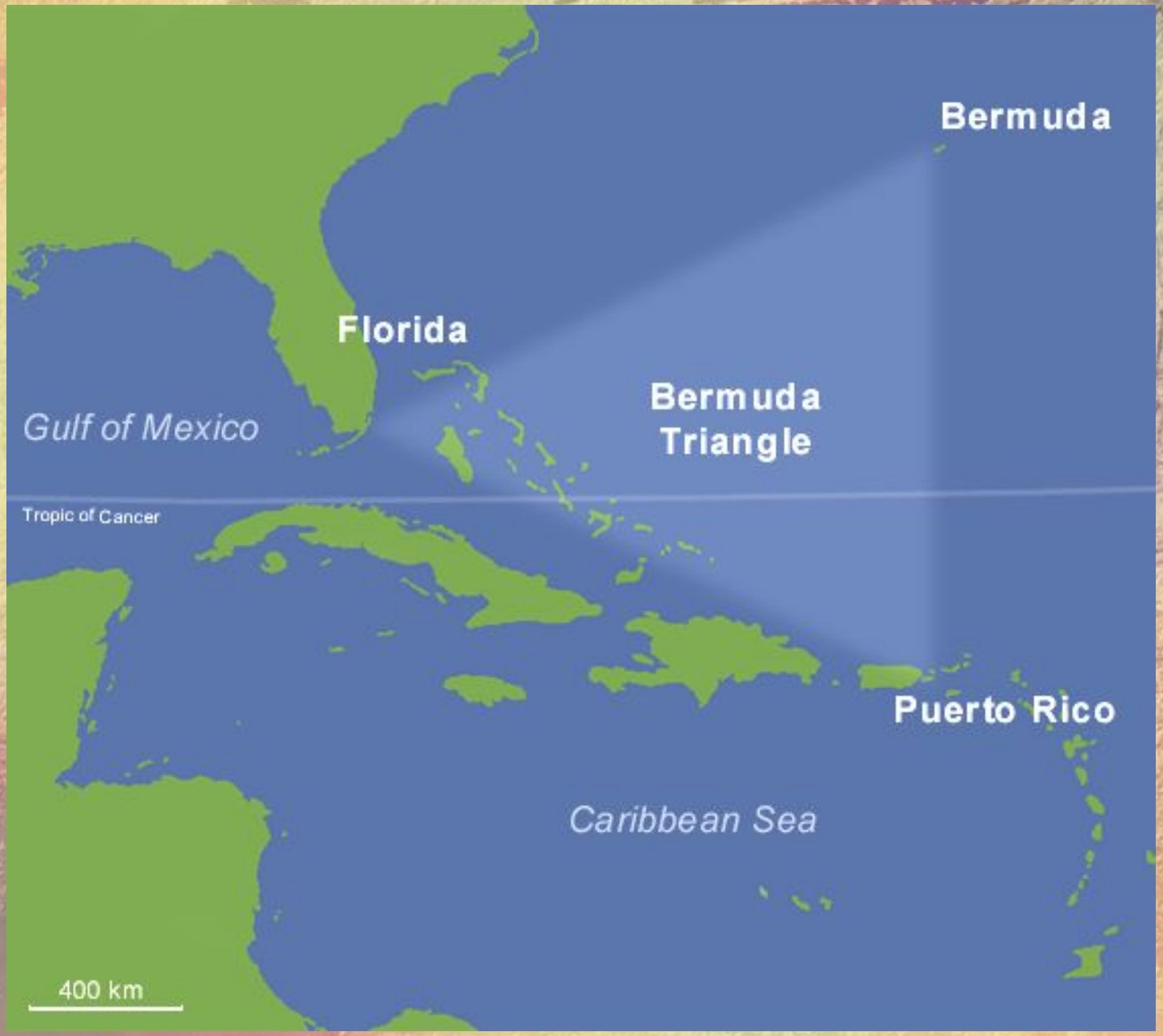

Я пришел сюда учиться,
Не лениться, а трудиться!
Только тот, кто много знает
В жизни что-то достигает.

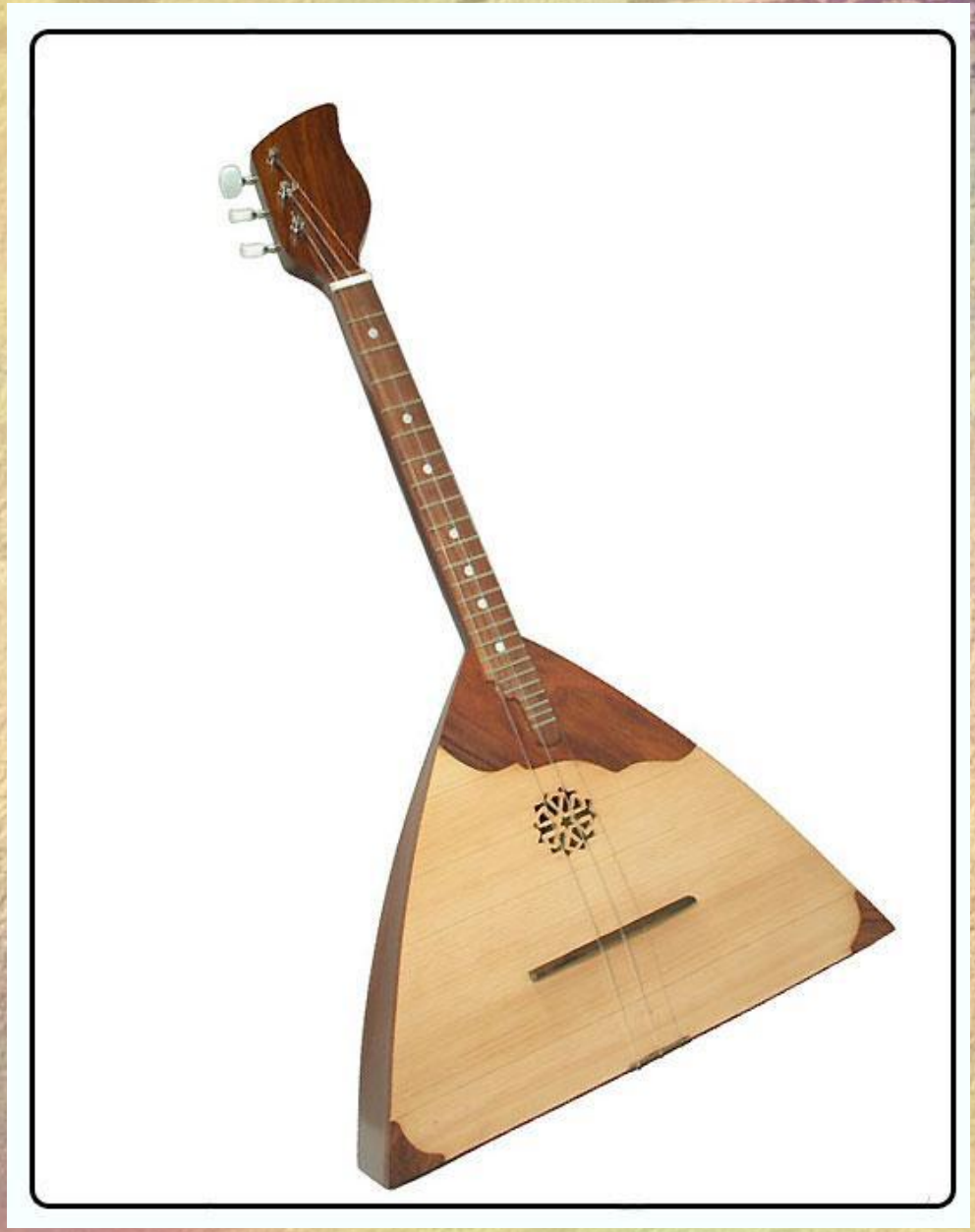

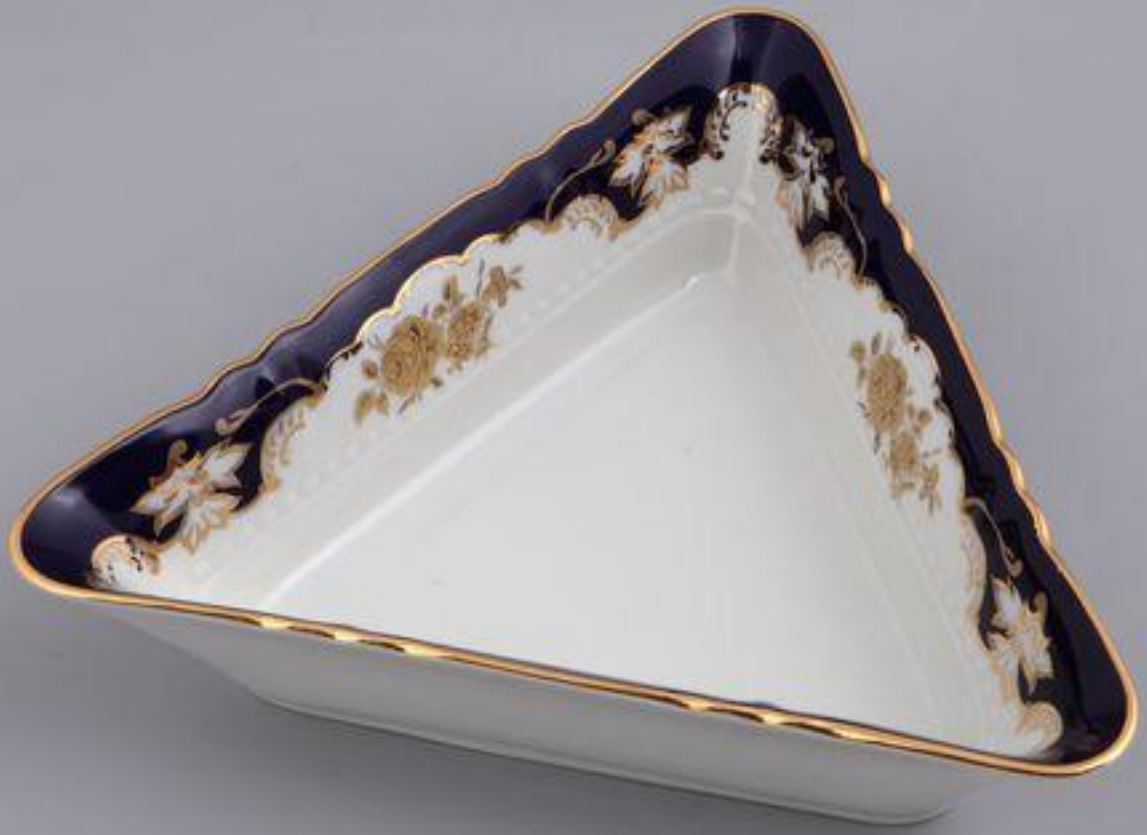

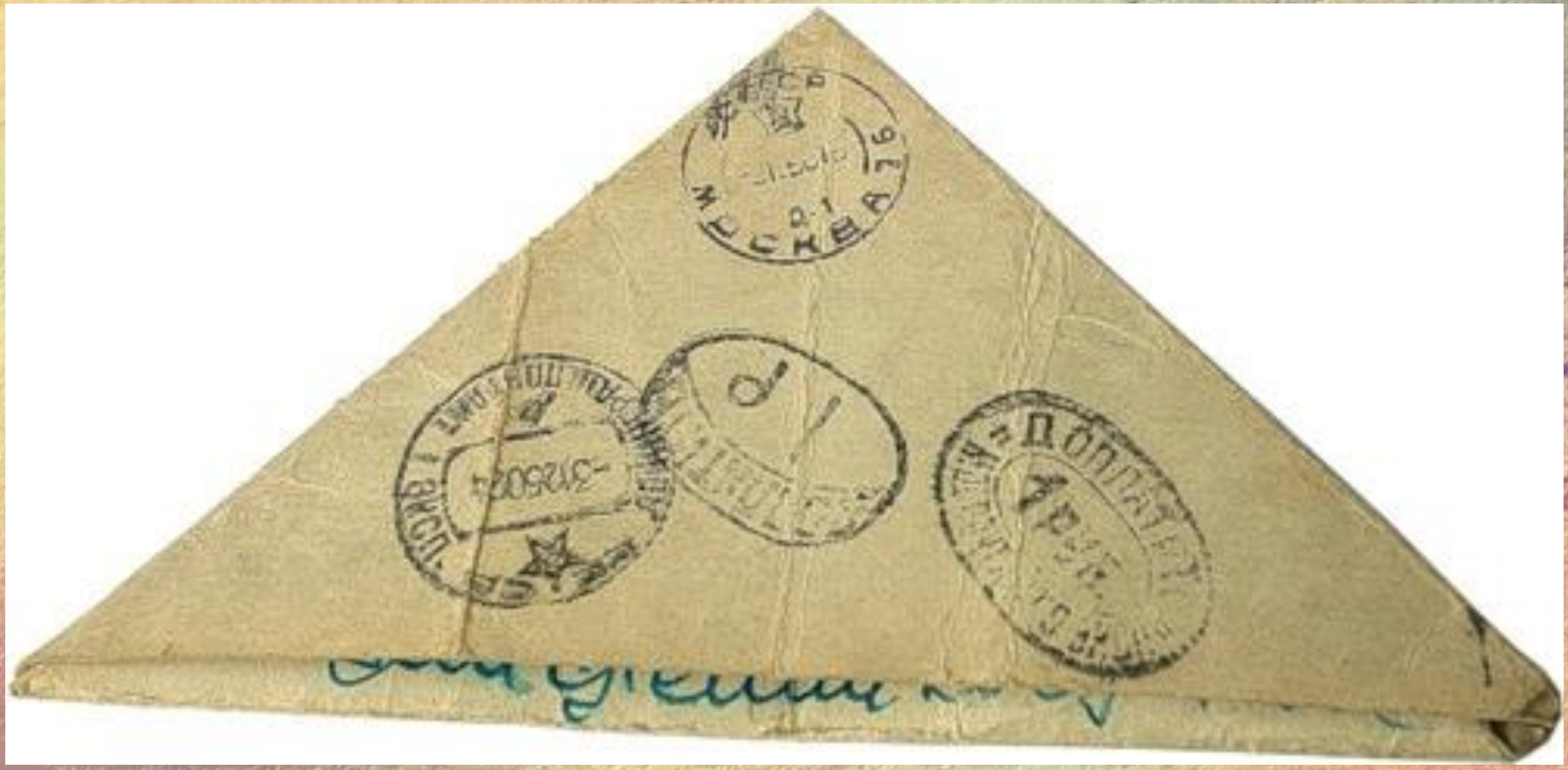

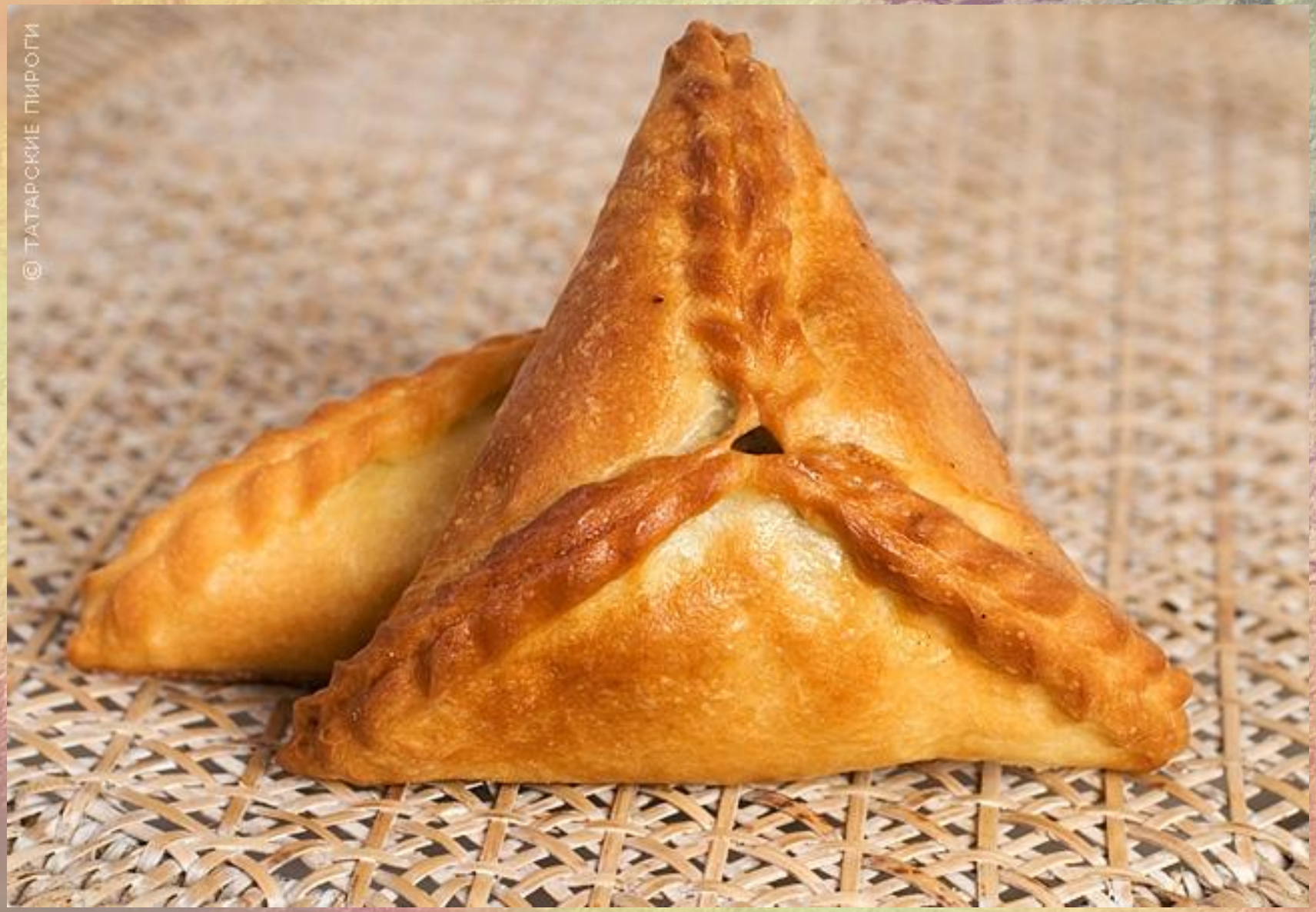

Bermuda
Florida
Bermuda
Triangle
Gulf of Mexico
Tropic of Cancer
Puerto Rico
Caribbean Sea
400 km

© ТАТАРСКИЕ ПИРОГИ

60	180	110	950	52	32	320	2500	590	422	554
Т	Р	Е	У	Г	О	Л	Ь	Н	И	К

40 · 80 : 100 = О

3 · 26 – 18 = Т

250 + 700 = У

4 + 96 : 2 = Г

560 : 7 · 4 = Л

902 – 348 = К

200 · 7 – 300 = Е

649 – 40 – 19 = Н

880 : 44 · 9 = Р

482 – 60 = И

300 · 9 – 200 = Ь

Виды треугольников

ЦЕЛЬ:

узнать какие виды треугольников бывают

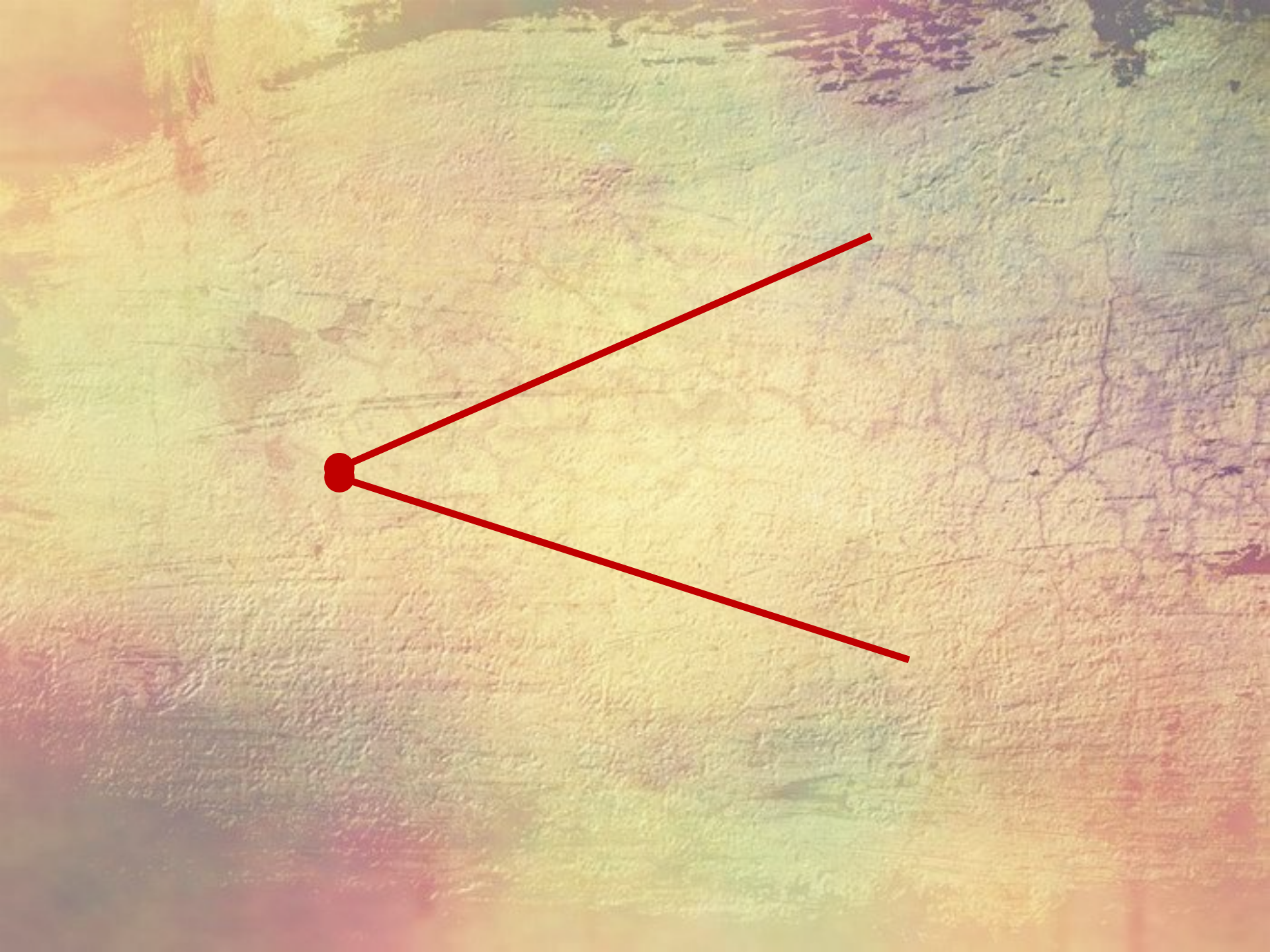

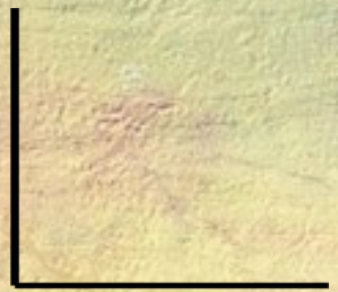

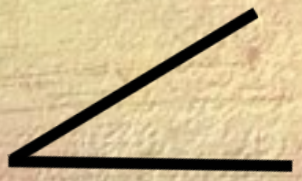

прямым углом называется
угол величиной 90°

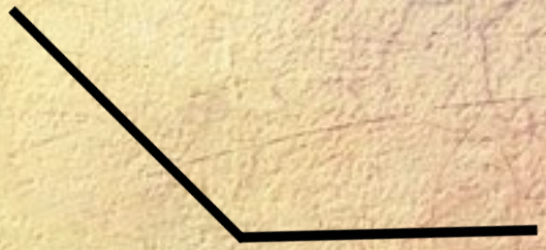

острым называется
угол меньше прямого

тупым называется
угол больше прямого

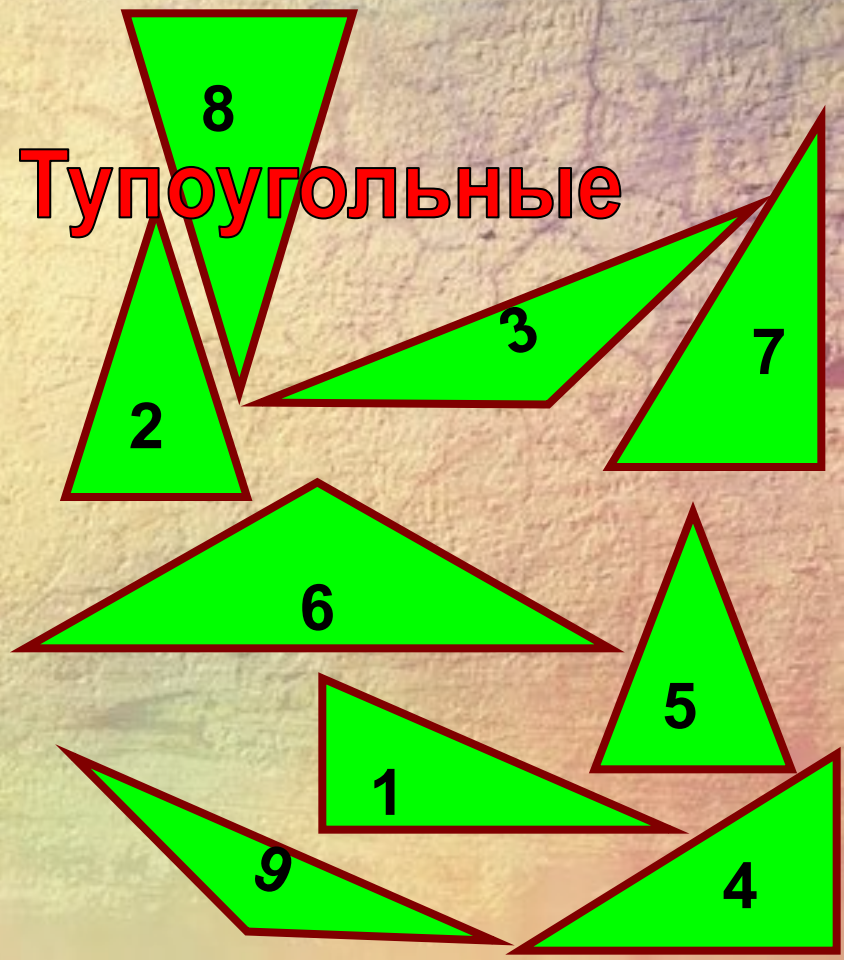

Остроугольные

Прямоугольные

«Найди лишнее»

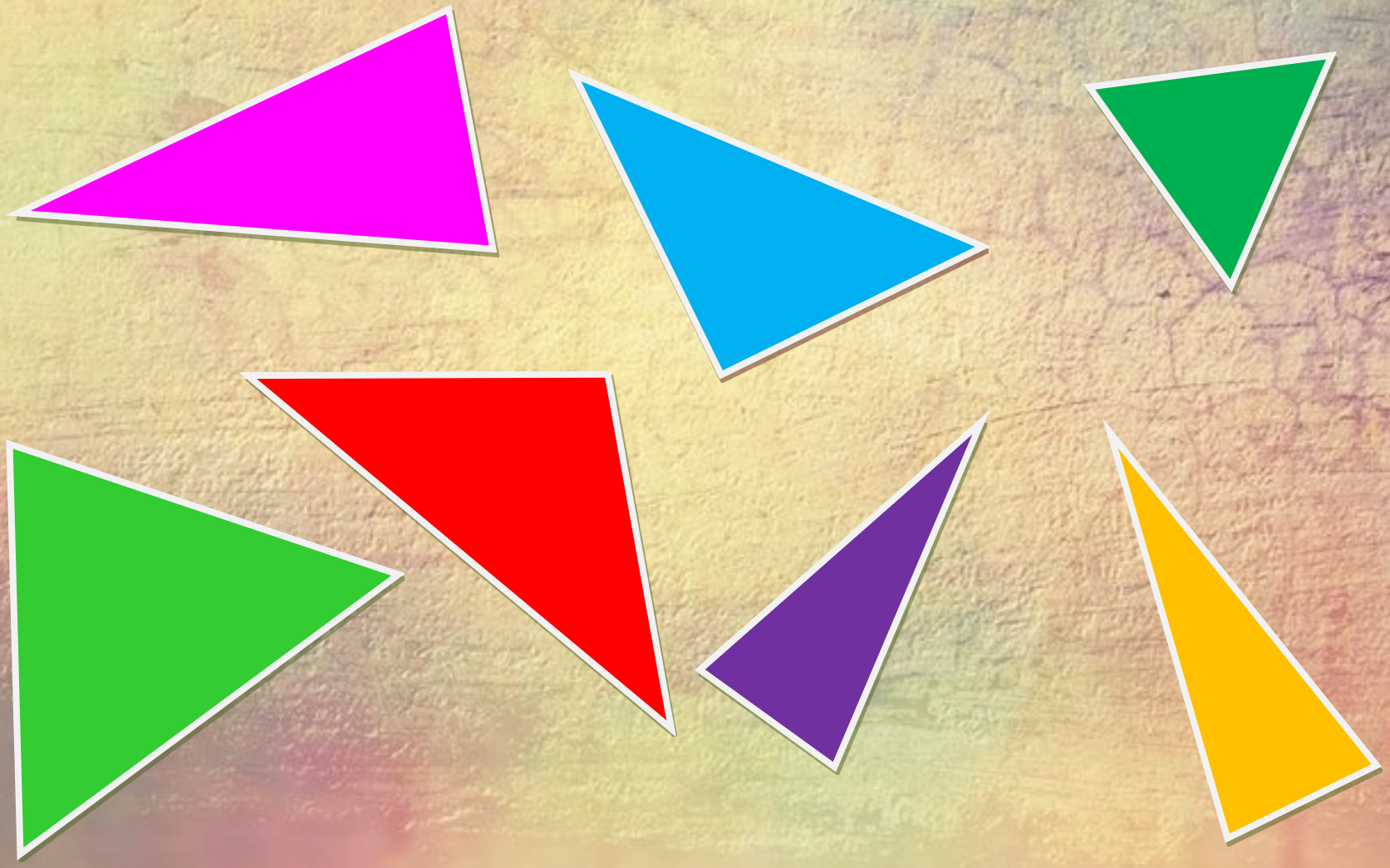

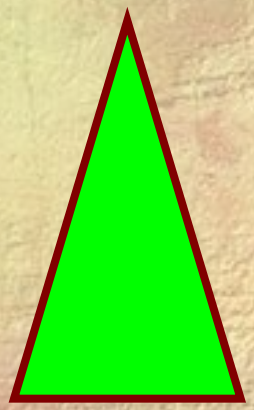

Остроугольный

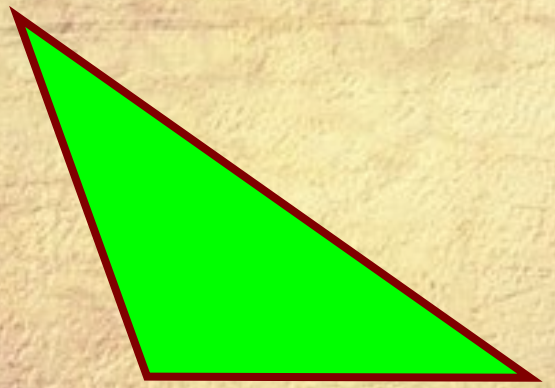

Тупоугольный

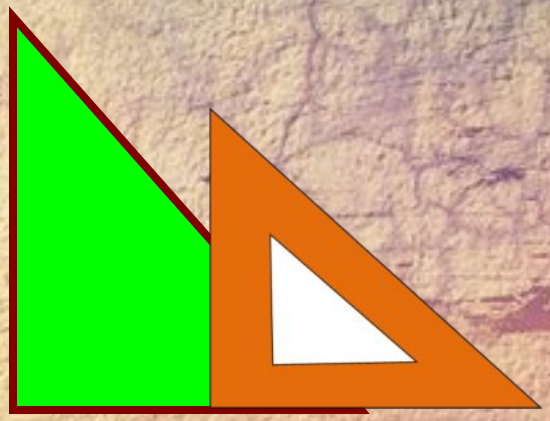

Прямоугольный

Виды треугольников

Тупоугольные

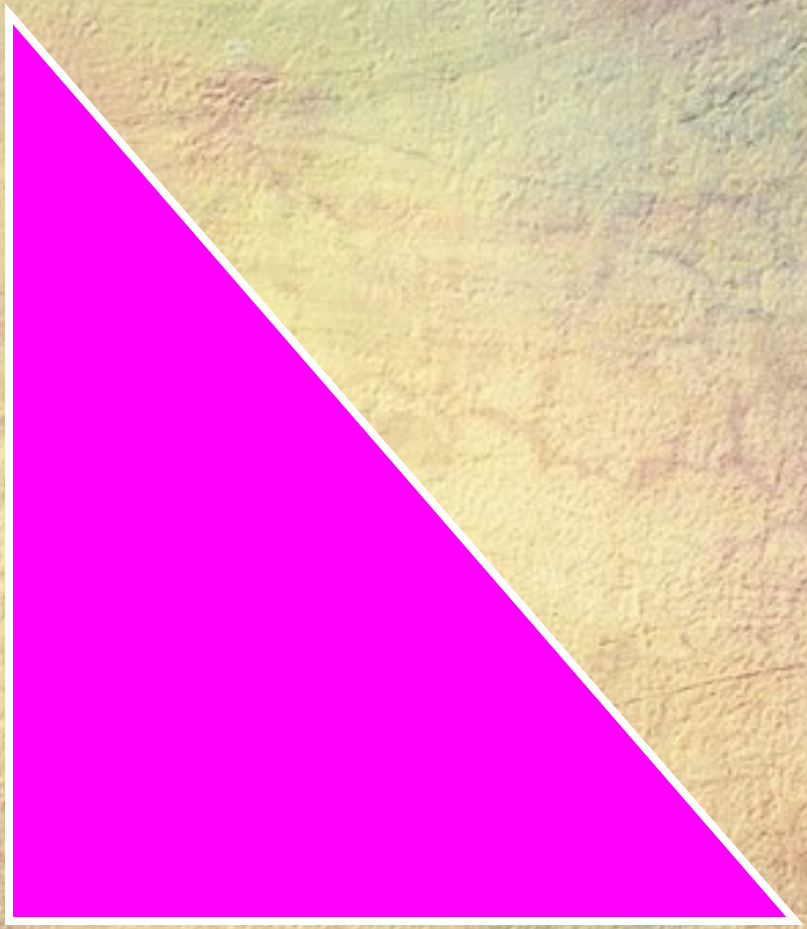

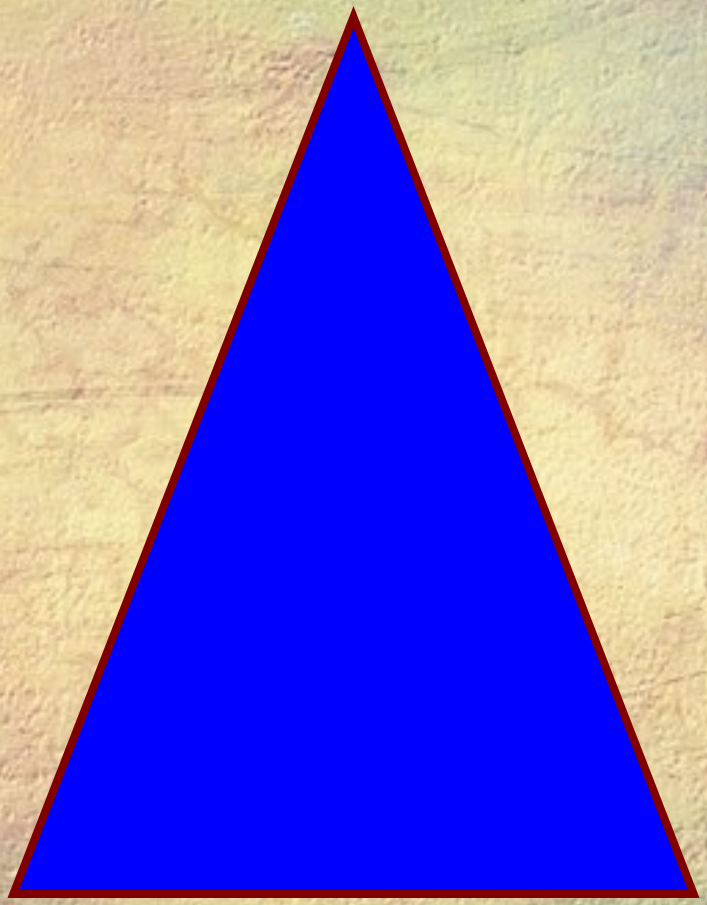

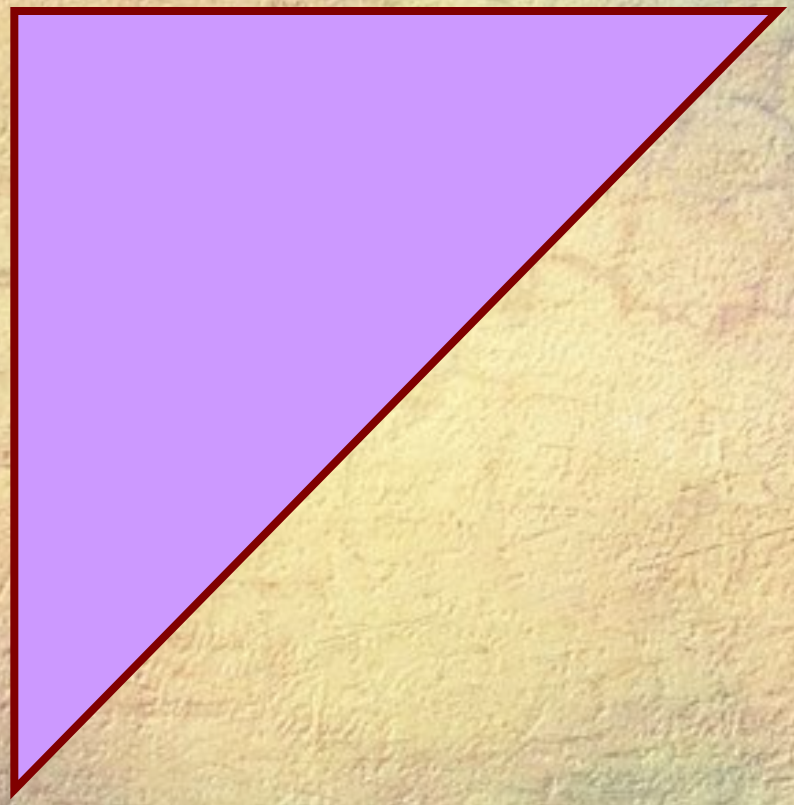

- это треугольники, в которых есть тупой угол.

Остроугольные

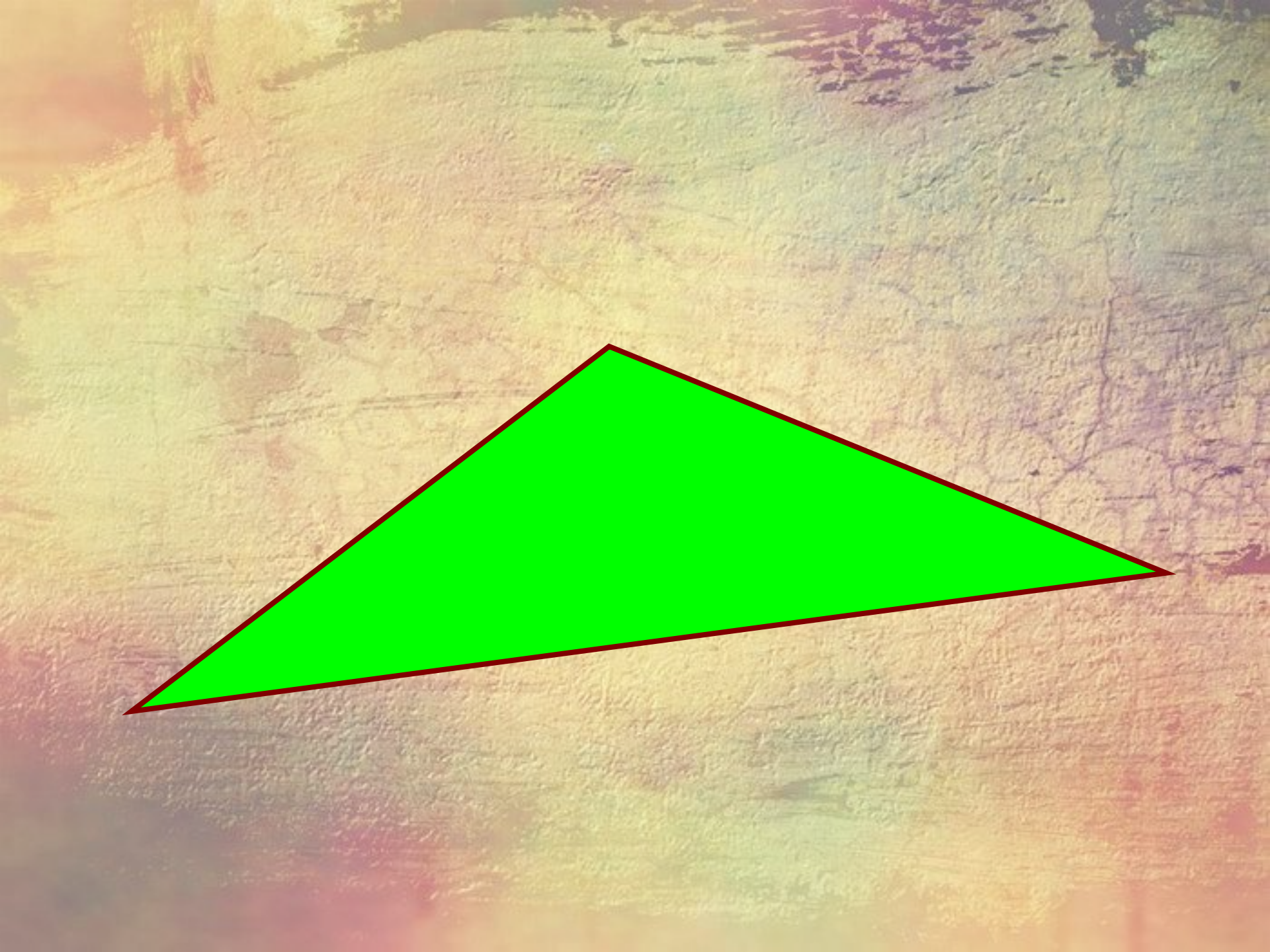

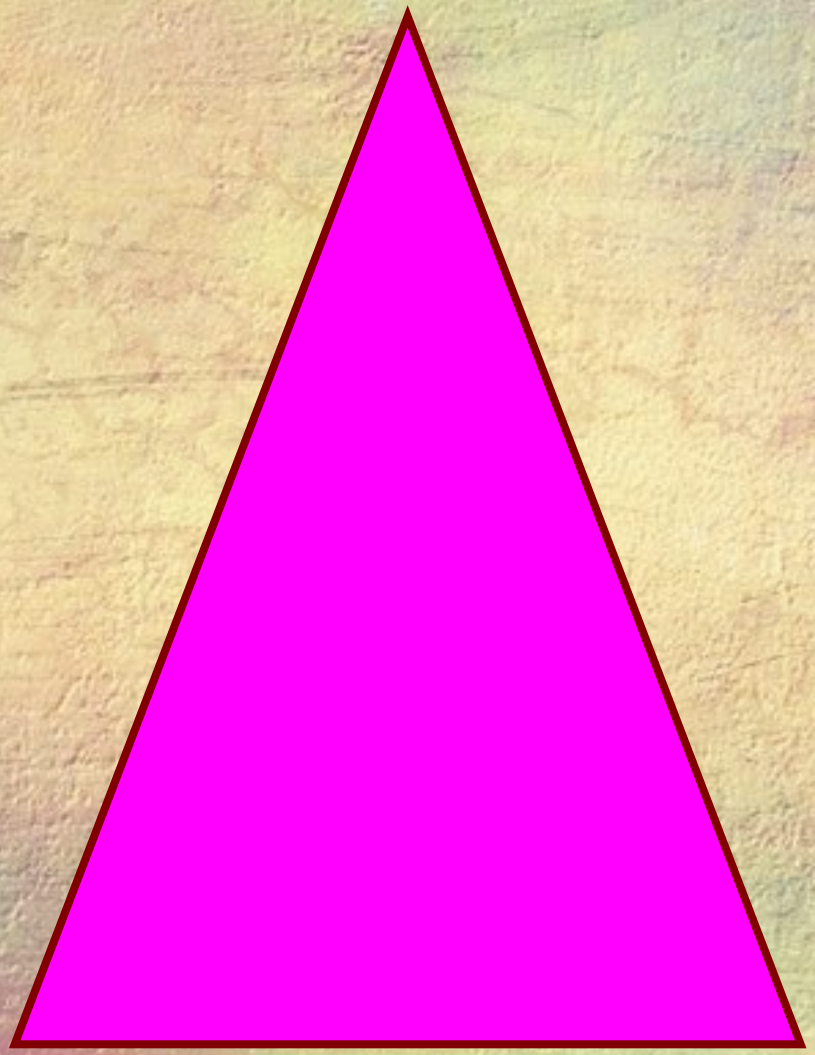

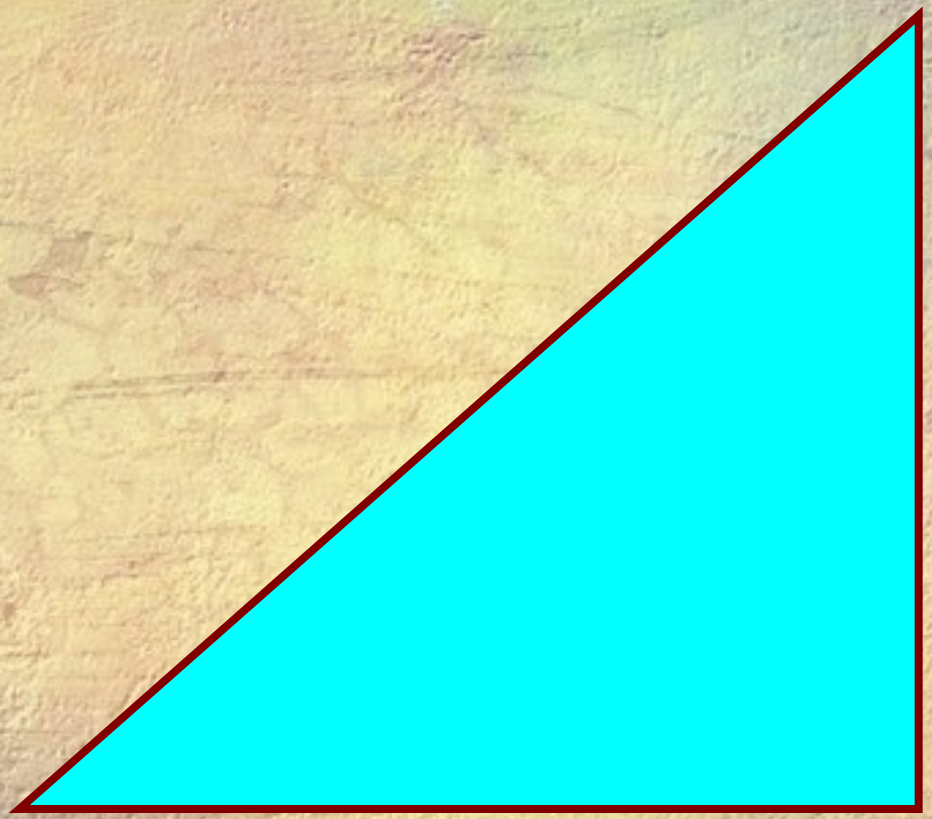

- это треугольники, в которых все уголы острые.

Прямоугольные

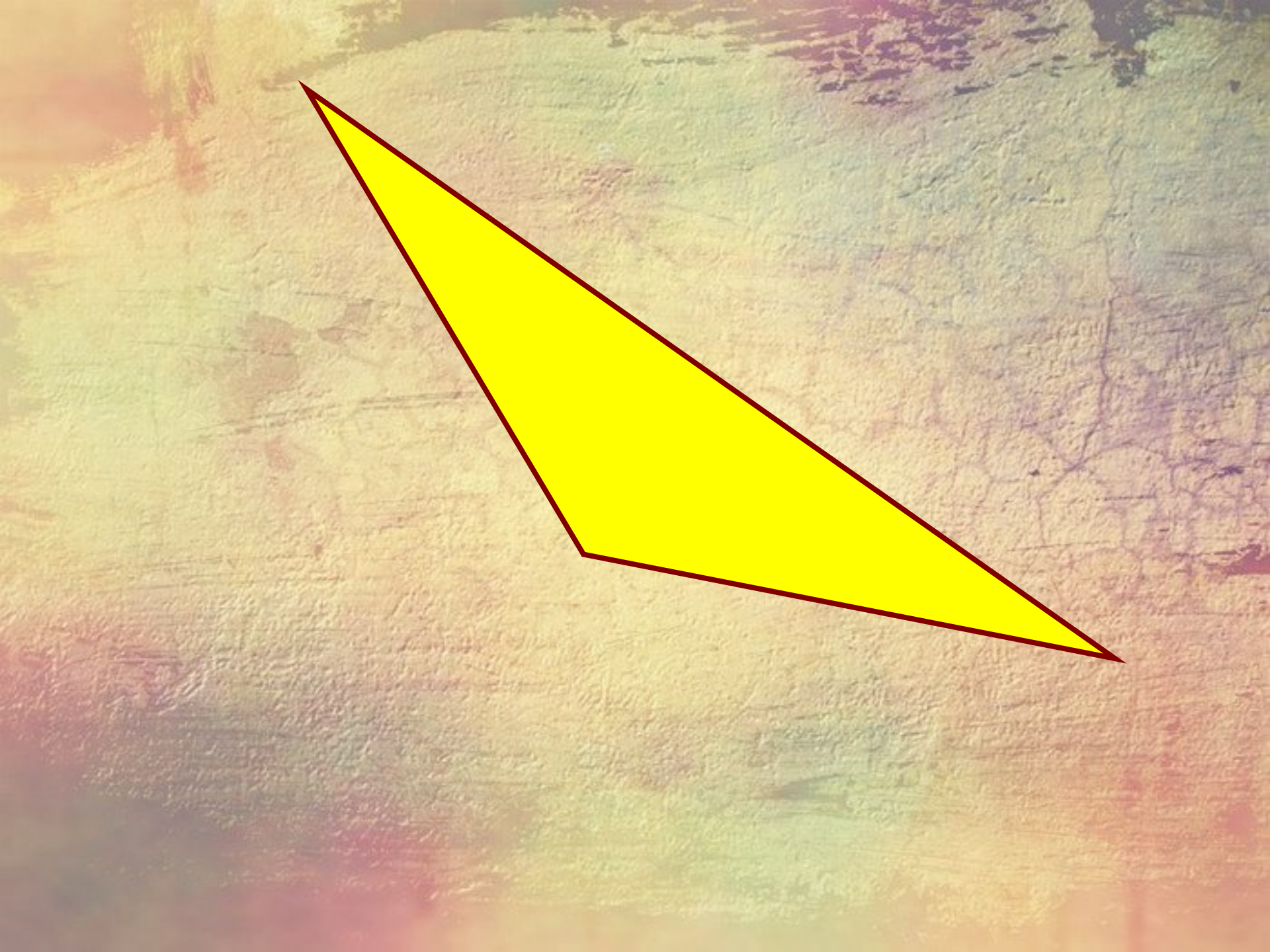

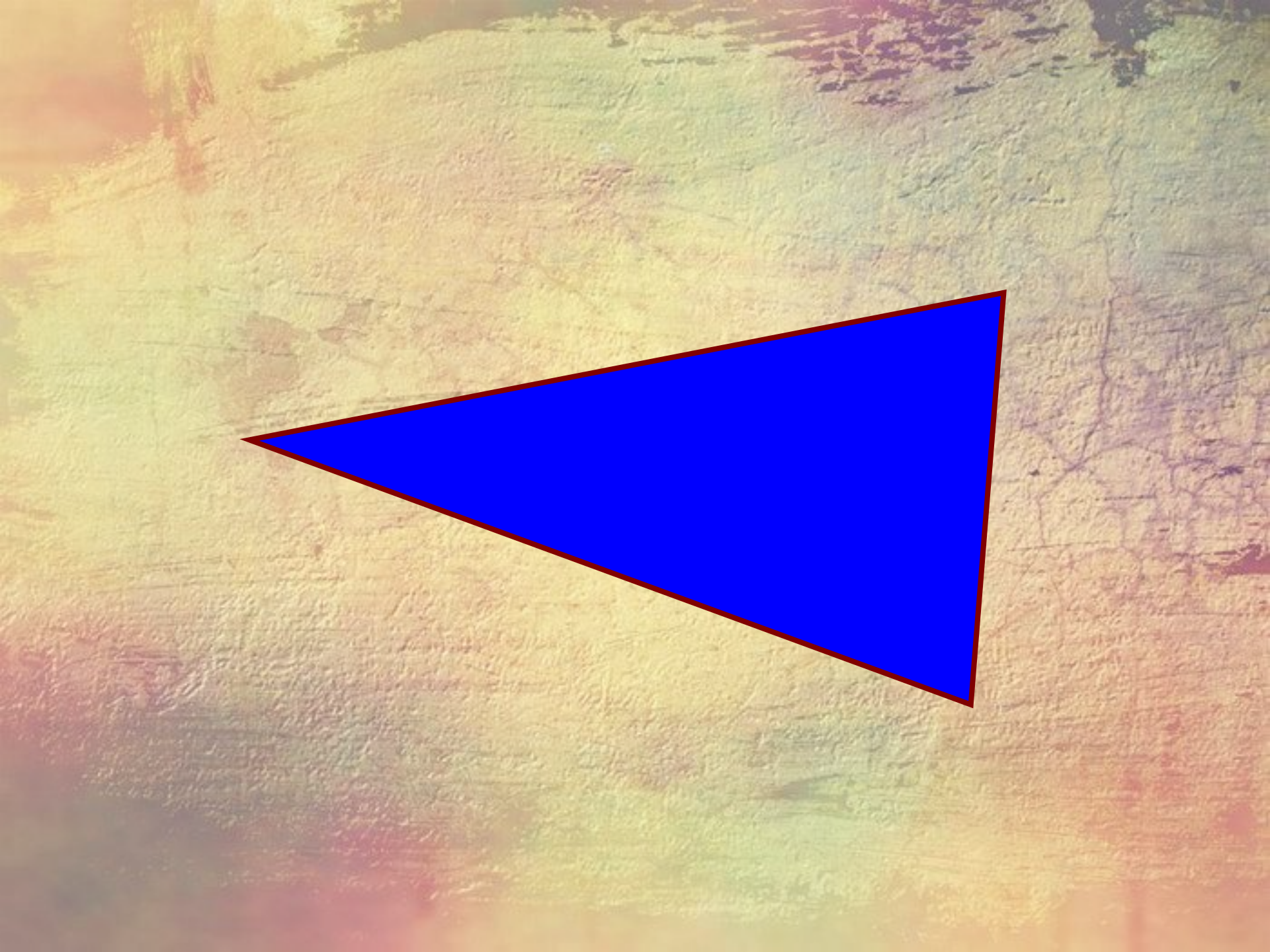

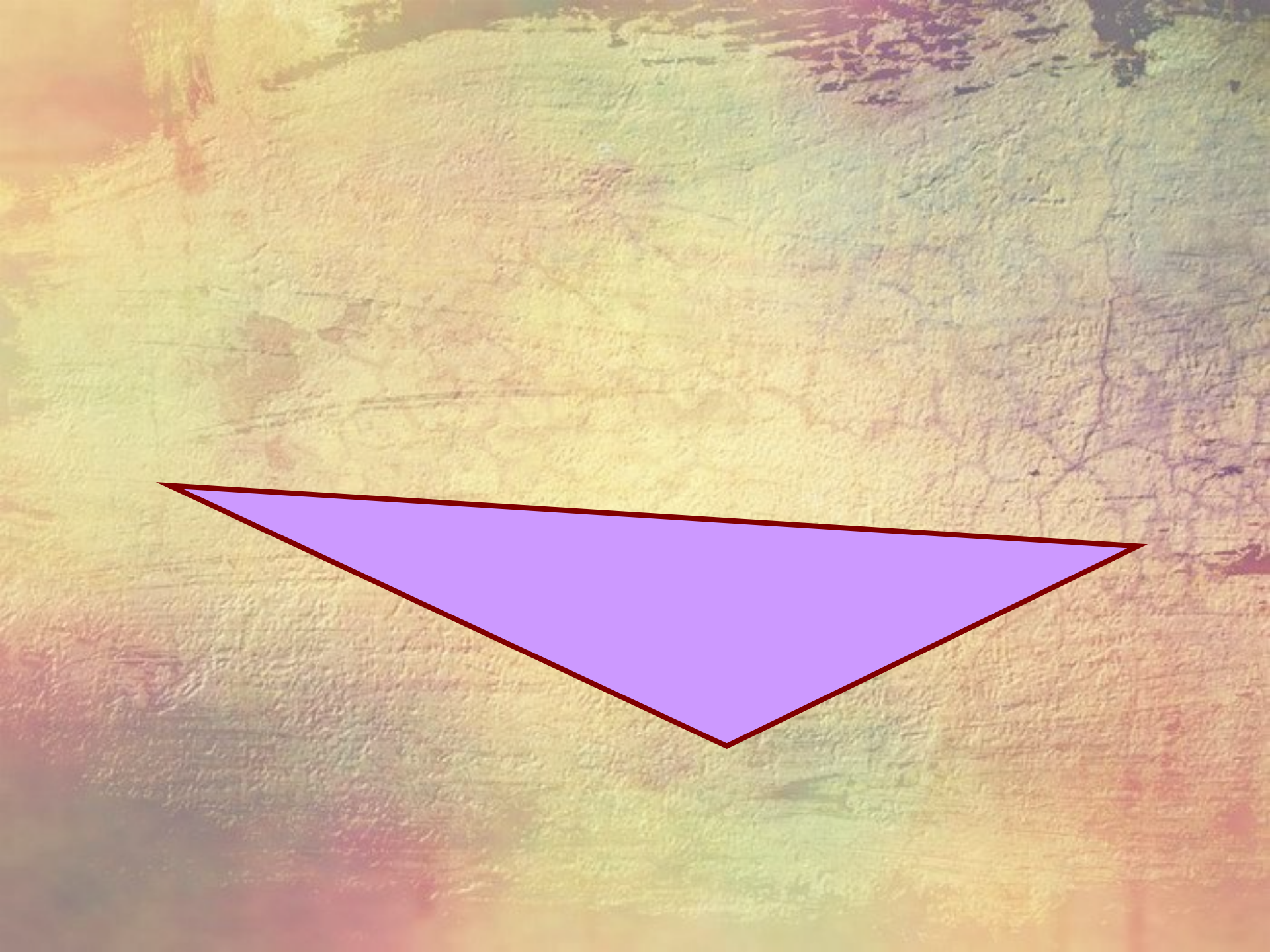

- это треугольники, в которых есть прямой угол.

Задание №1

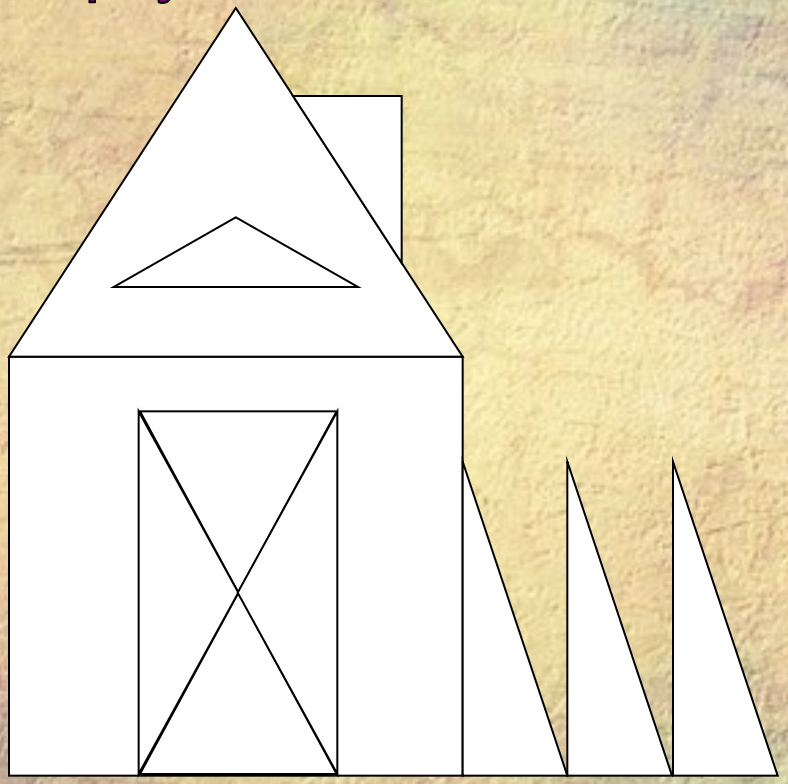

Найдите на рисунке треугольники и раскрасьте их по видам: прямоугольные – красным, тупоугольные – синим, остроугольные – зеленым.

На уроке

- Я узнал…
- Было интересно…
- Было трудно…
- Я приобрел…
- Я смог…
- Я попробую…
- Я научился…

САМООЦЕНКА

ПОНЯЛ ВСЁ

ПОНЯЛ, НО НЕ ВСЁ

НИЧЕГО НЕ ПОНЯЛ

Спасибо за урок!