Площадь фигуры
Единицы площади

Выполнила Апполонова Е.В
МОУ СОШ №169

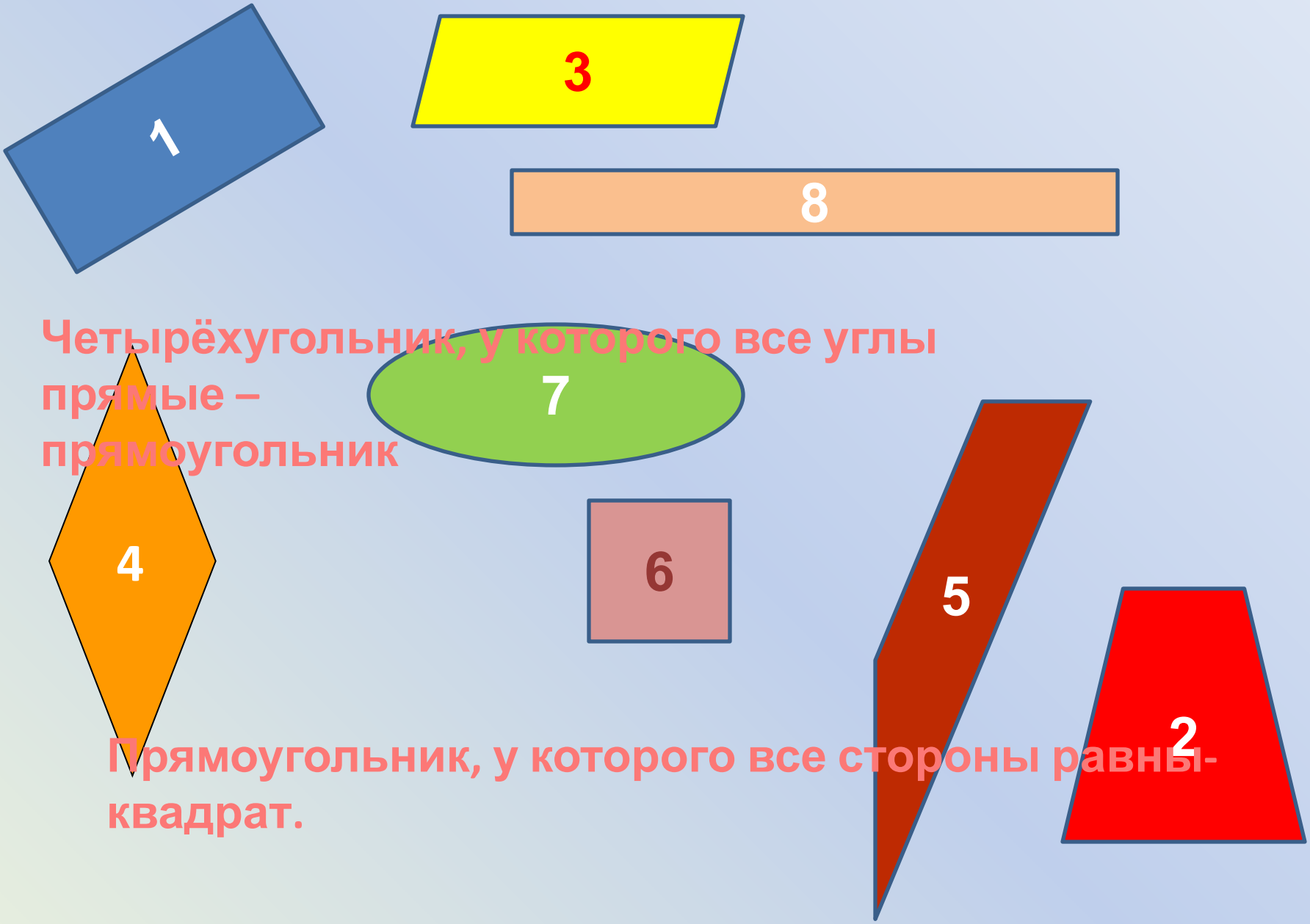

Четырёхугольник, у которого все углы прямые – прямоугольник

Прямоугольник, у которого все стороны равны- квадрат.

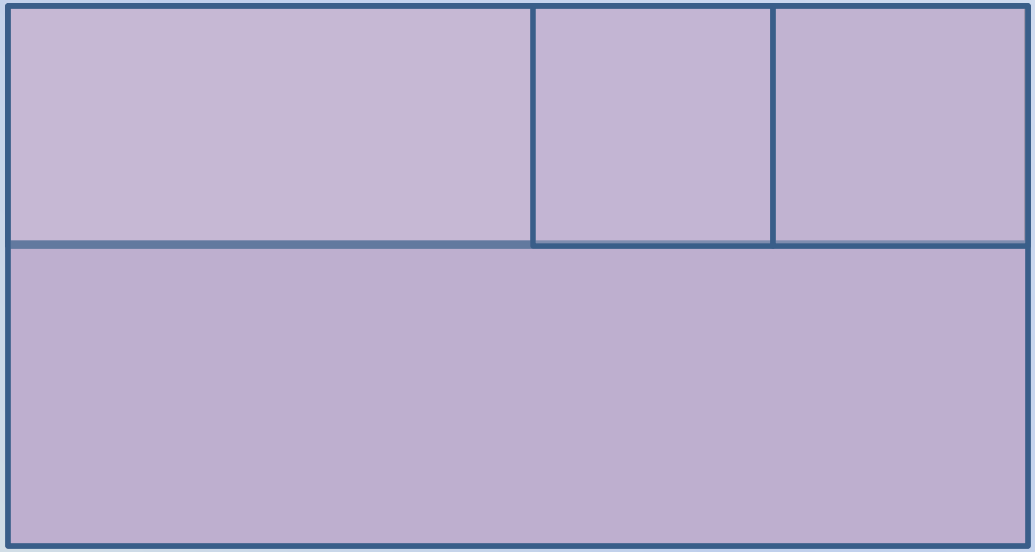

Прямоугольников - 6

Квадратов -2

Площадь -
это величина, которая указывает, сколько места занимает фигура на плоскости

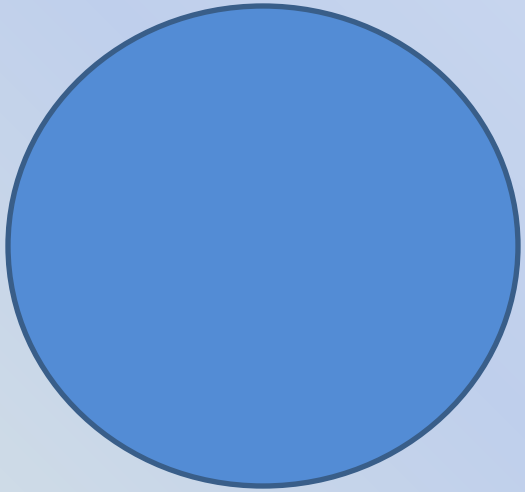

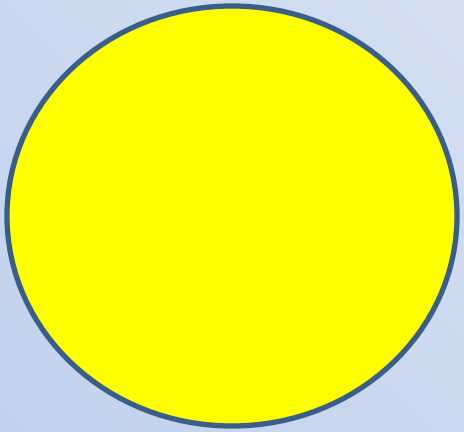

Площадь жёлтого круга меньше, чем площадь синего круга

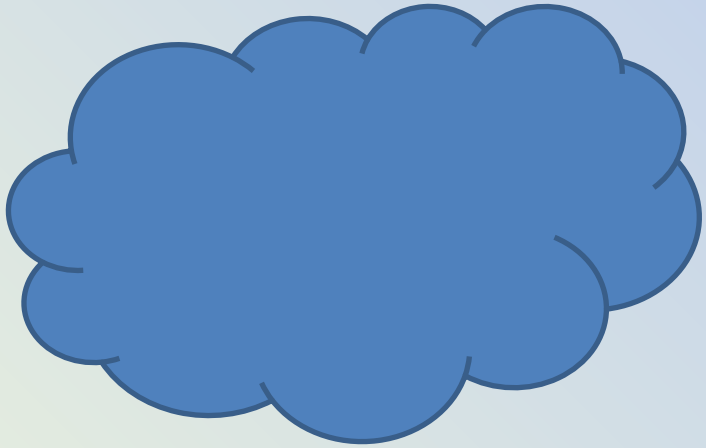

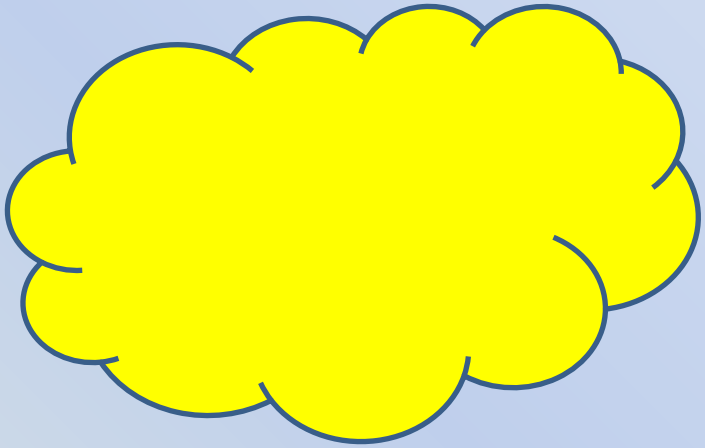

Фигуры имеют равную площадь

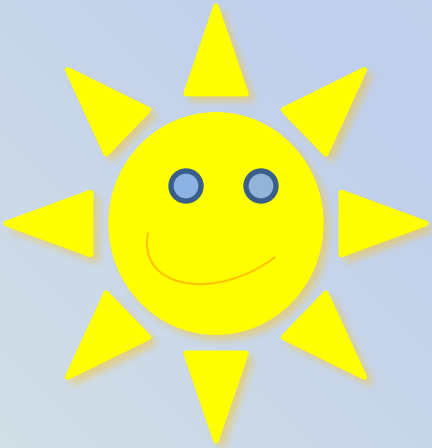

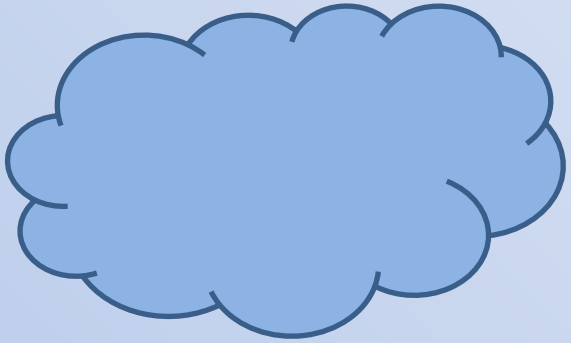

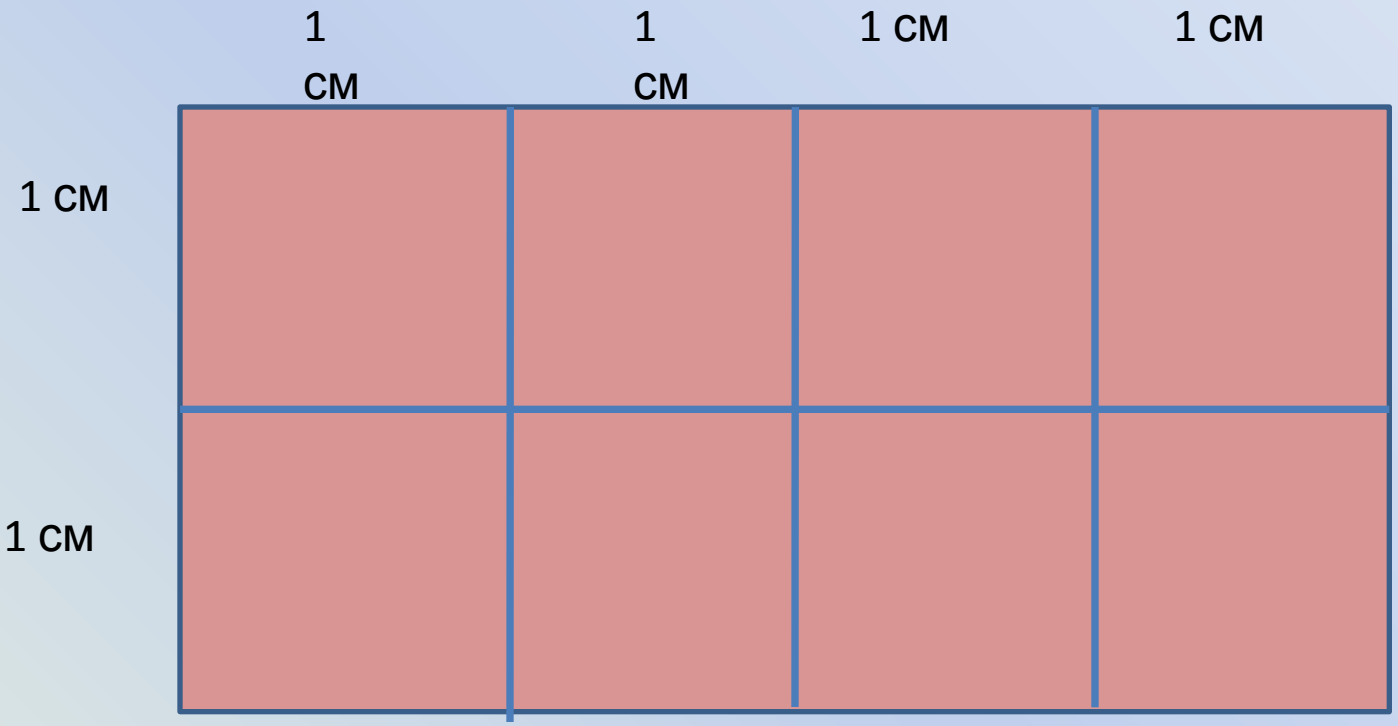

$1\ см^2$ - площадь квадрата со стороной 1 см

$1\ дм^2$ - площадь квадрата со стороной 1 дм

$1\ м^2$ - площадь квадрата со стороной 1 м

1 см
1 см
1 см
1 см
1 см
1 см

Вы очень старались! Молодцы!

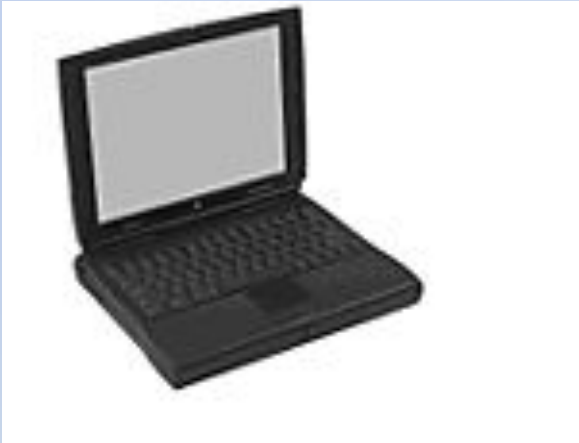