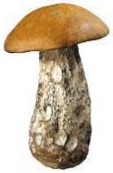
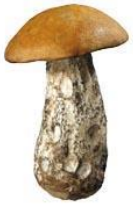
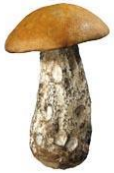
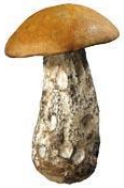
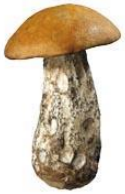
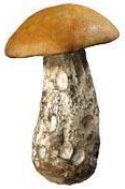
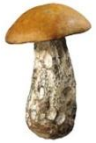
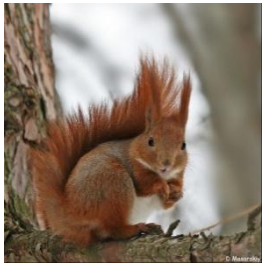
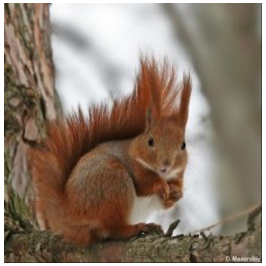
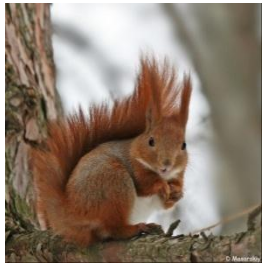
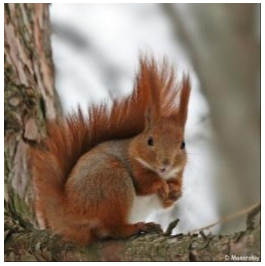
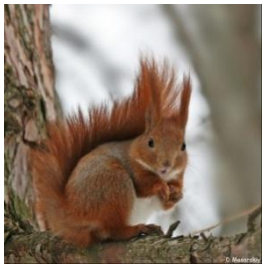
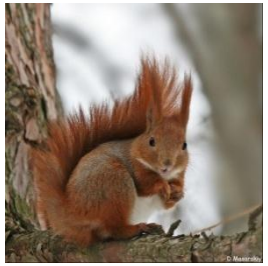

- 1, 2, 3, 4, 5, 6, 7, 8, 9

6+1

2+5

7-2

7-3

выражения

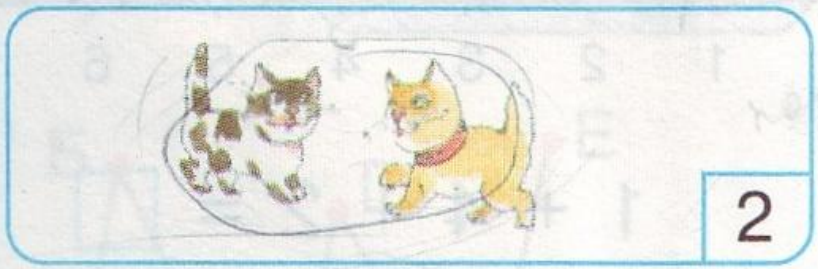

Рассмотри, что изменилось? Запиши недостающие числа и выражения.

2

+3 →

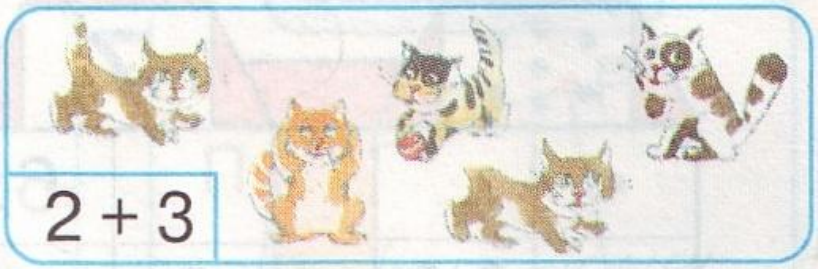

2 + 3

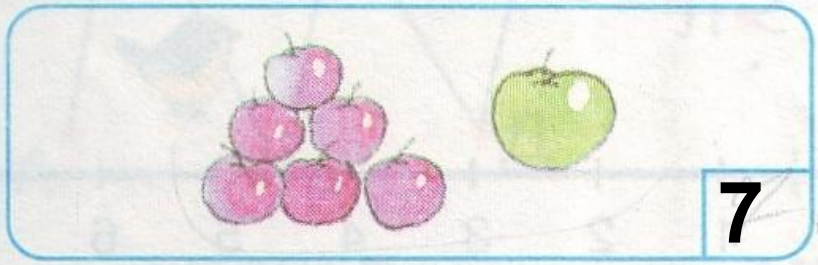

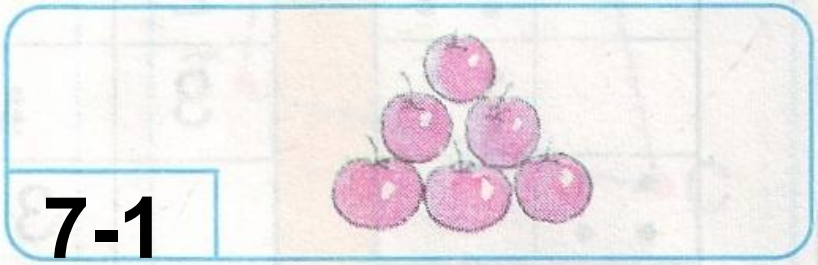

7

−1 →

7-1

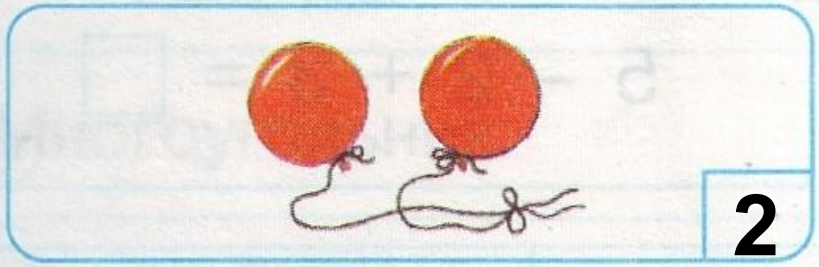

2

+2 →

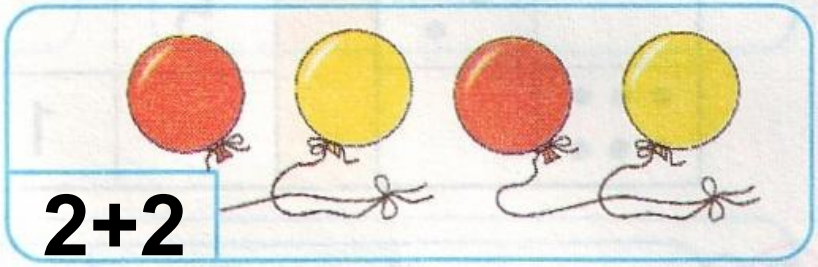

2+2

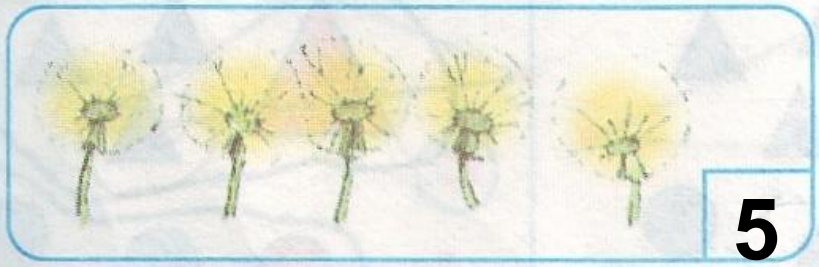

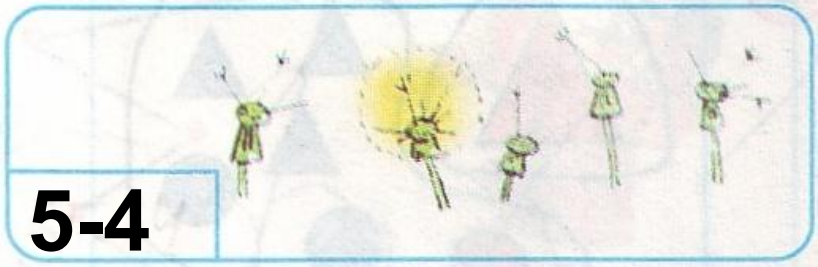

5

-4 →

5-4

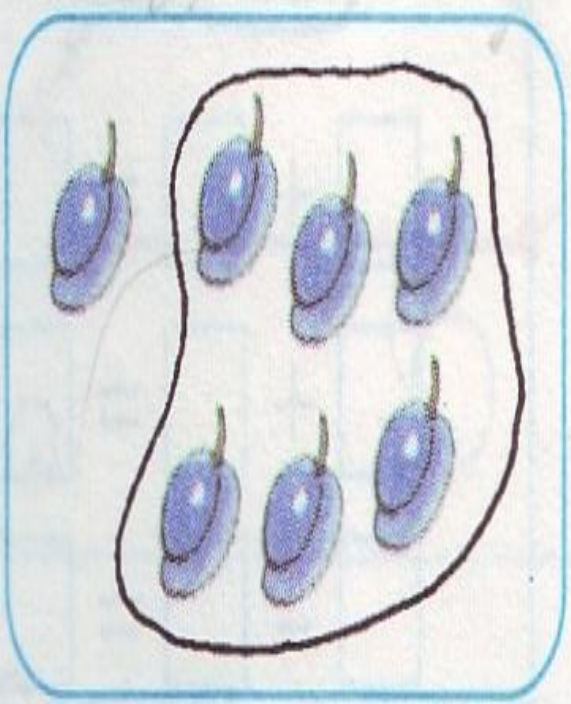

1+6

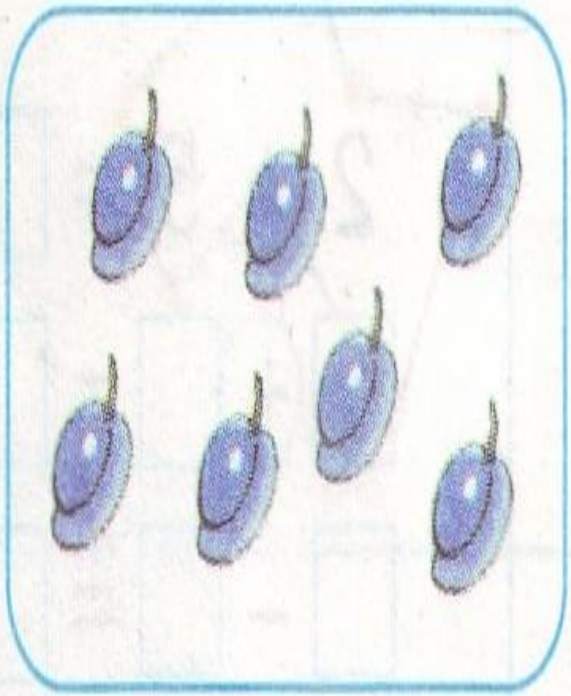

2+5

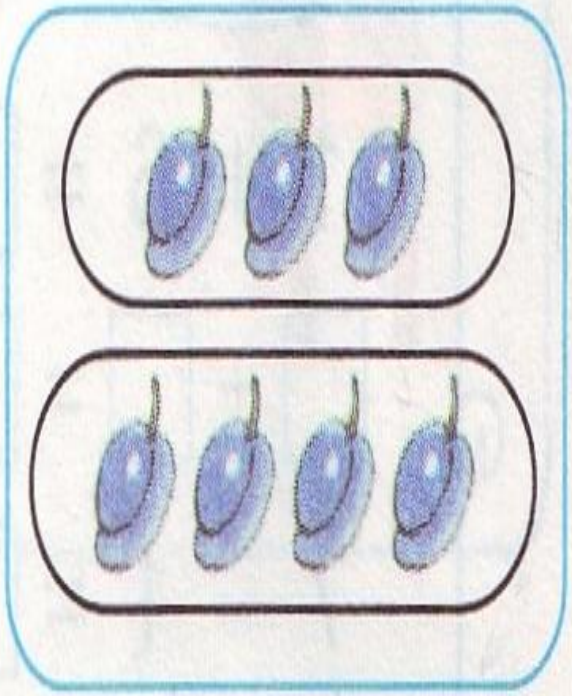

Следите глазками

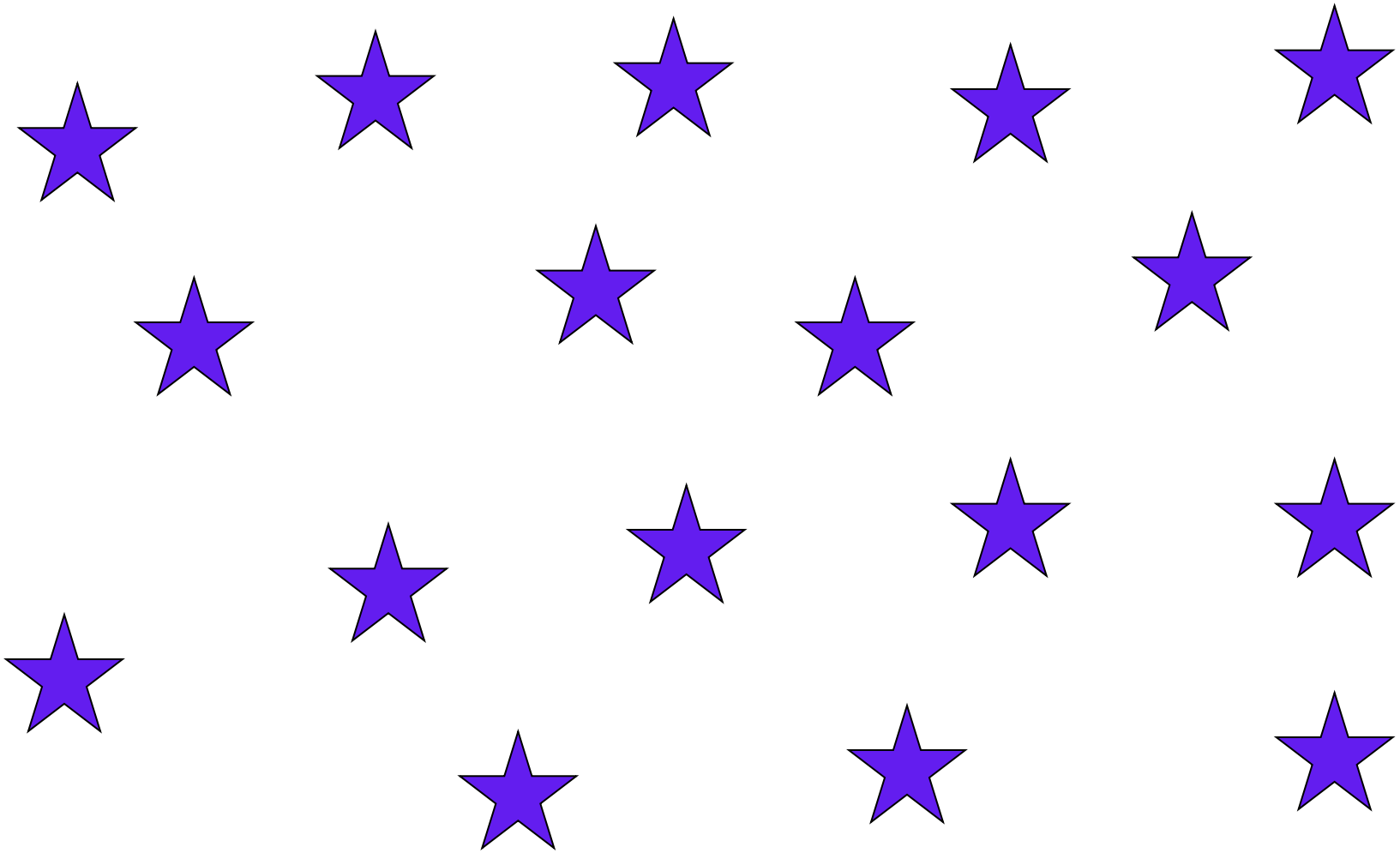