Тема урока:

То что, уже знаем,

Но именем еще не называем!

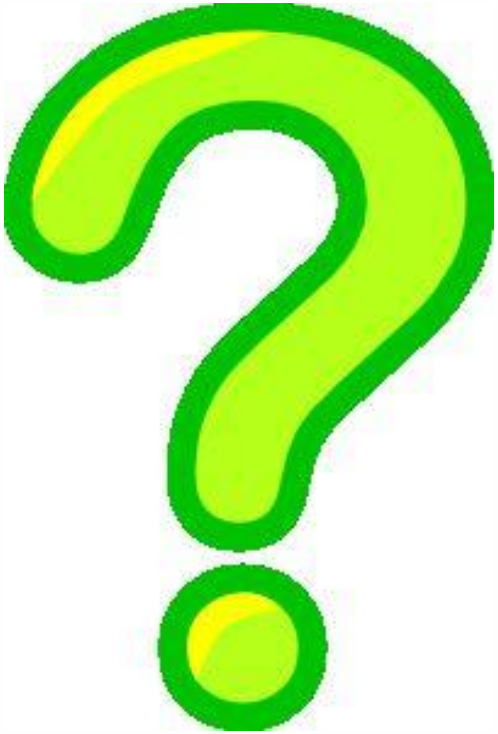

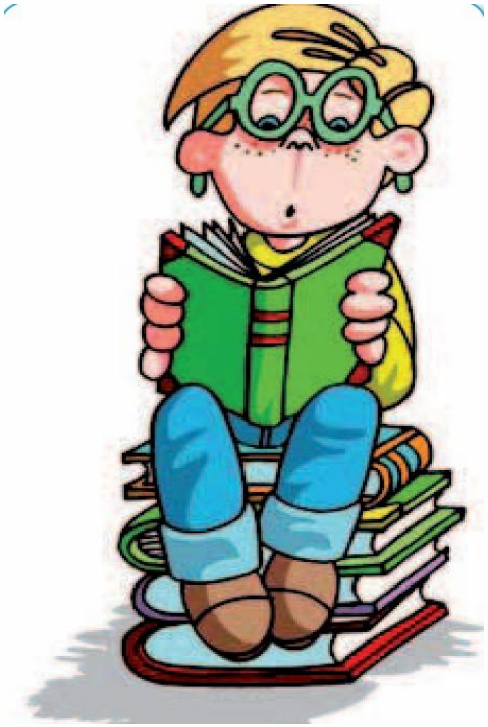

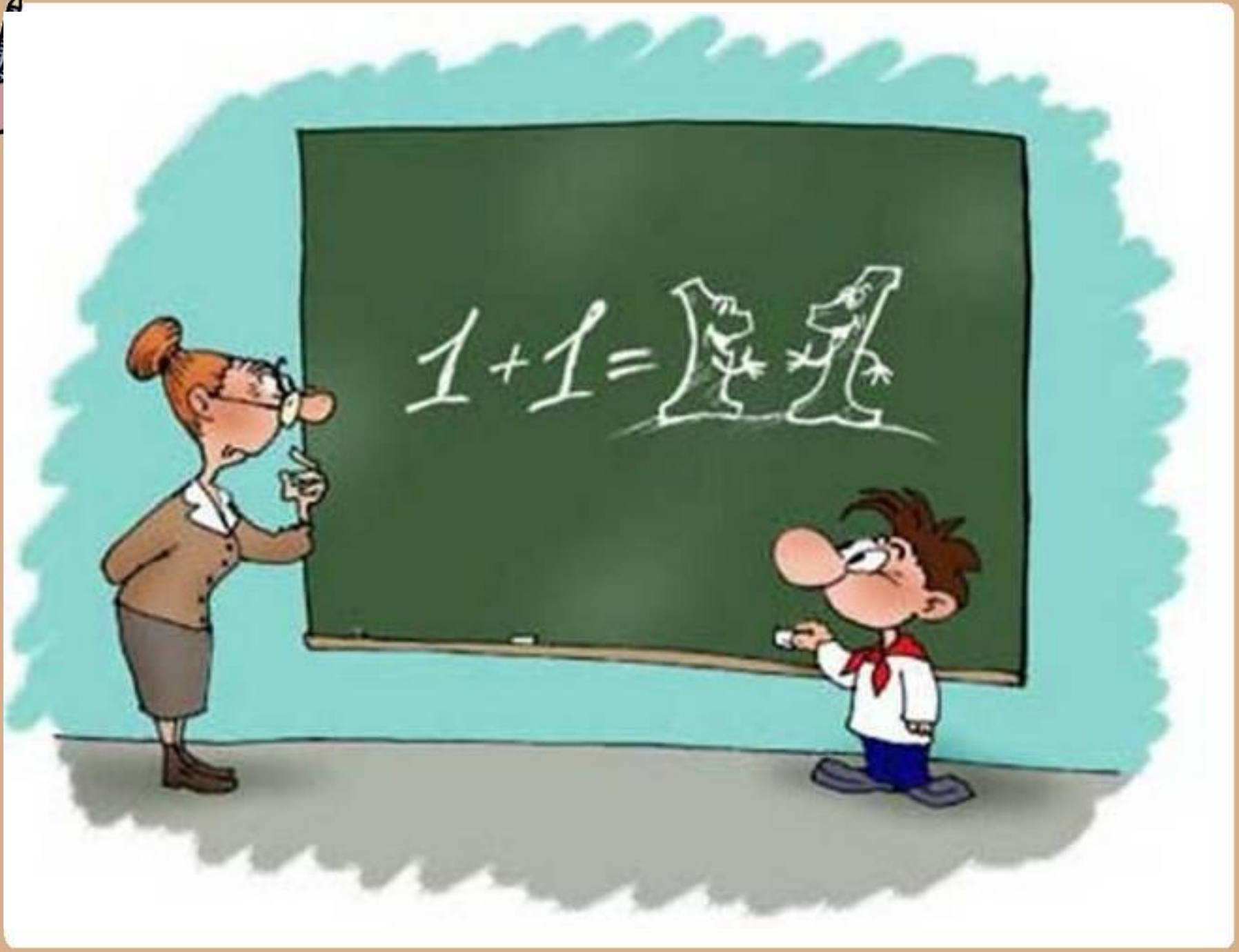
1+1=

29 ноября.

Классная работа.

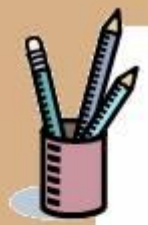

Правила работы в группе:

Работать тихо

Слушать мнение других

Работать сообща

Удачной нам работы!

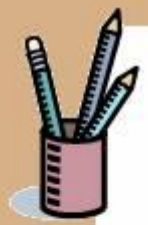

Устный счёт

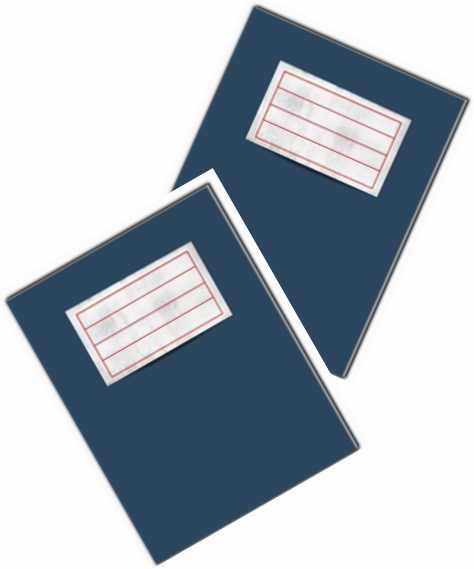

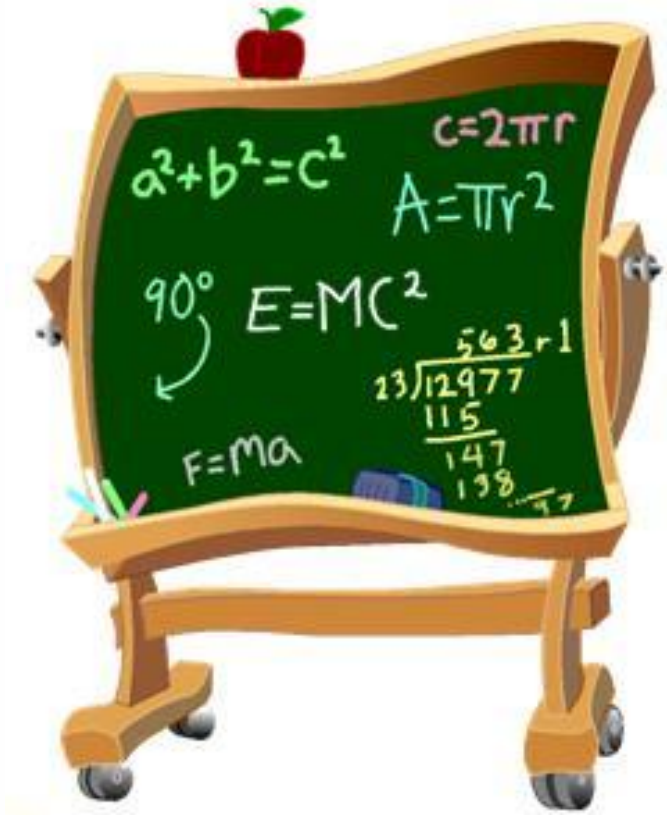

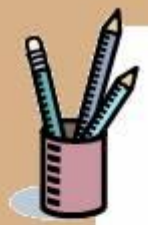

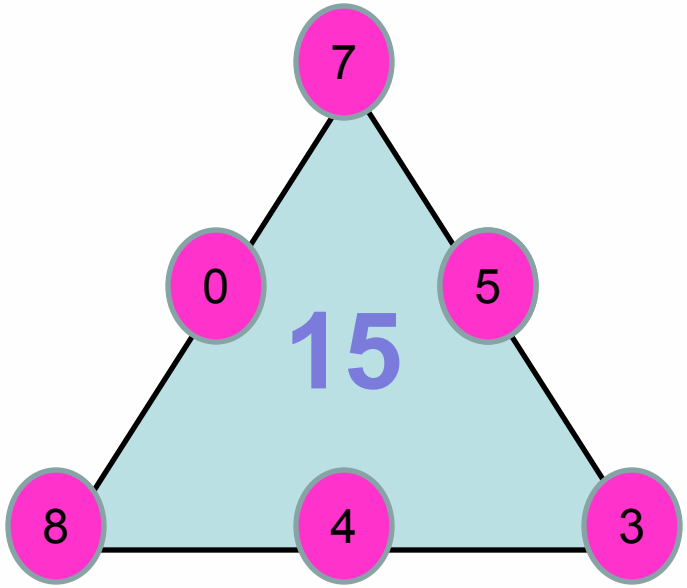

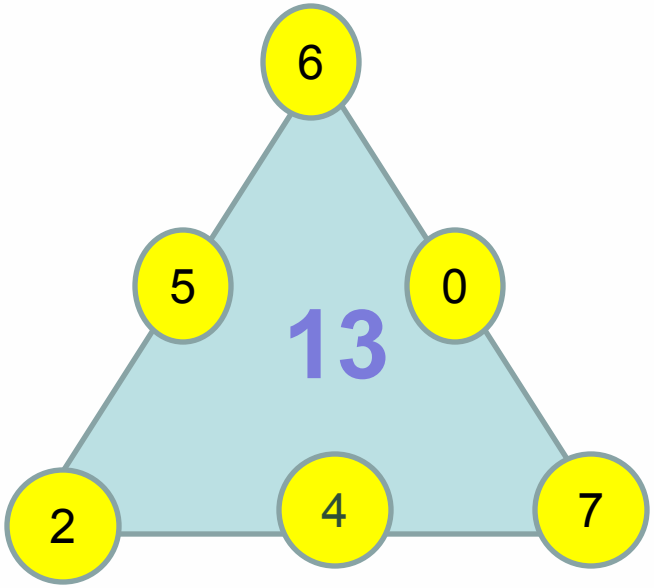

Вставьте в кружочки числа так, чтобы их сумма вдоль любой стороны треугольника равнялась числу, записанному в центре

Какая фигура скрывалась за числами?

Как найти сумму длин всех сторон?

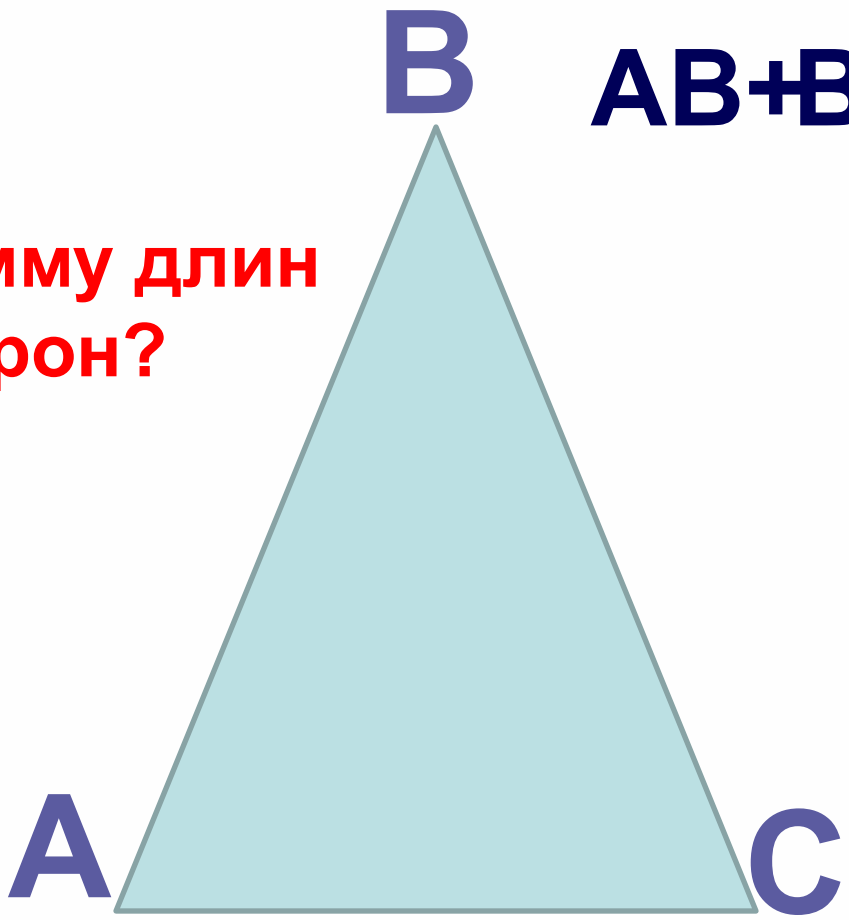

AB+BC+AC

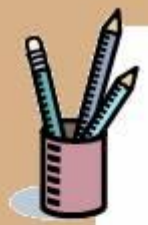

Подумай?

объем

периметр

ломаная

сантиметр

кг

масса

длина

литр

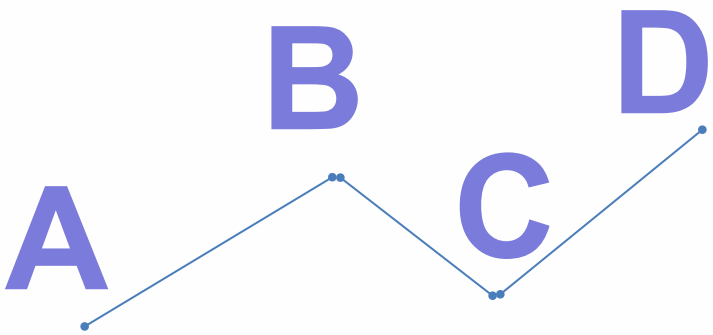

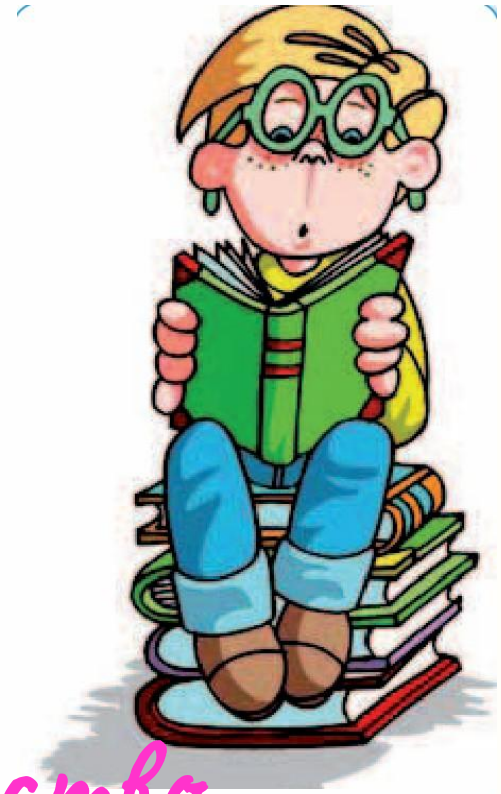

Определите количество Звеньев?

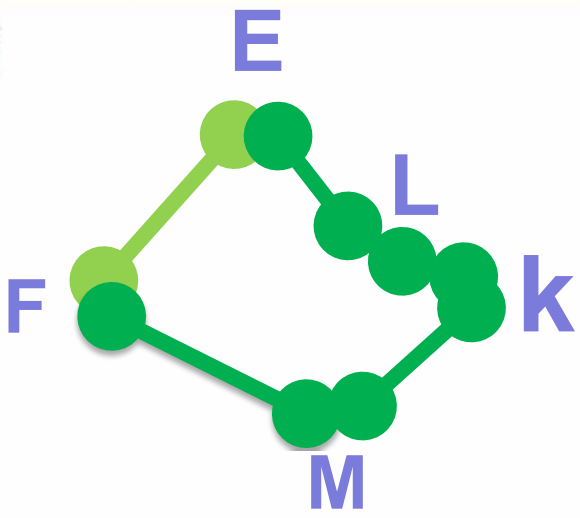

Как определить сумму длин всех сторон?

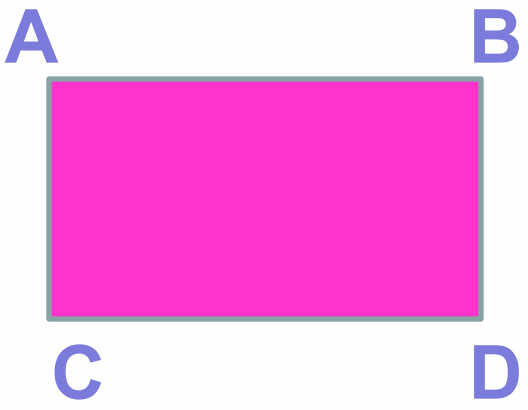

Посчитать количество Звеньев у каждой фигуры

Определить сумму длин всех сторон у фигур

FM+MK+KL+EL+FE

4+4+3+5+5=21СМ

AB+BD+DC+AC

7+4+7+4= 22 СМ

Влияет ли количество звеньев на сумму длин всех сторон?

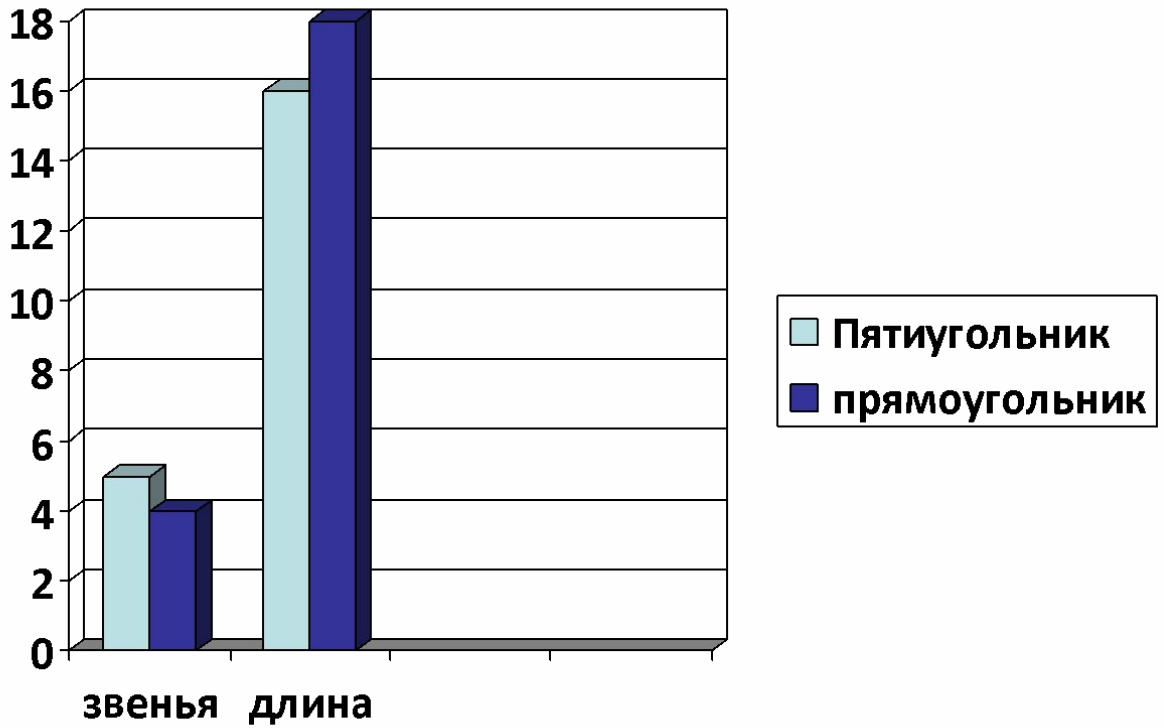

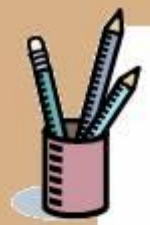

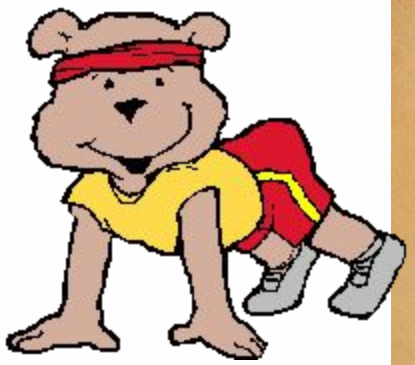

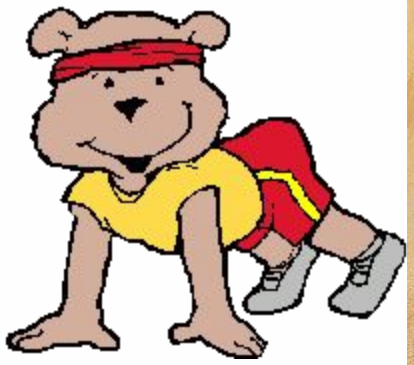

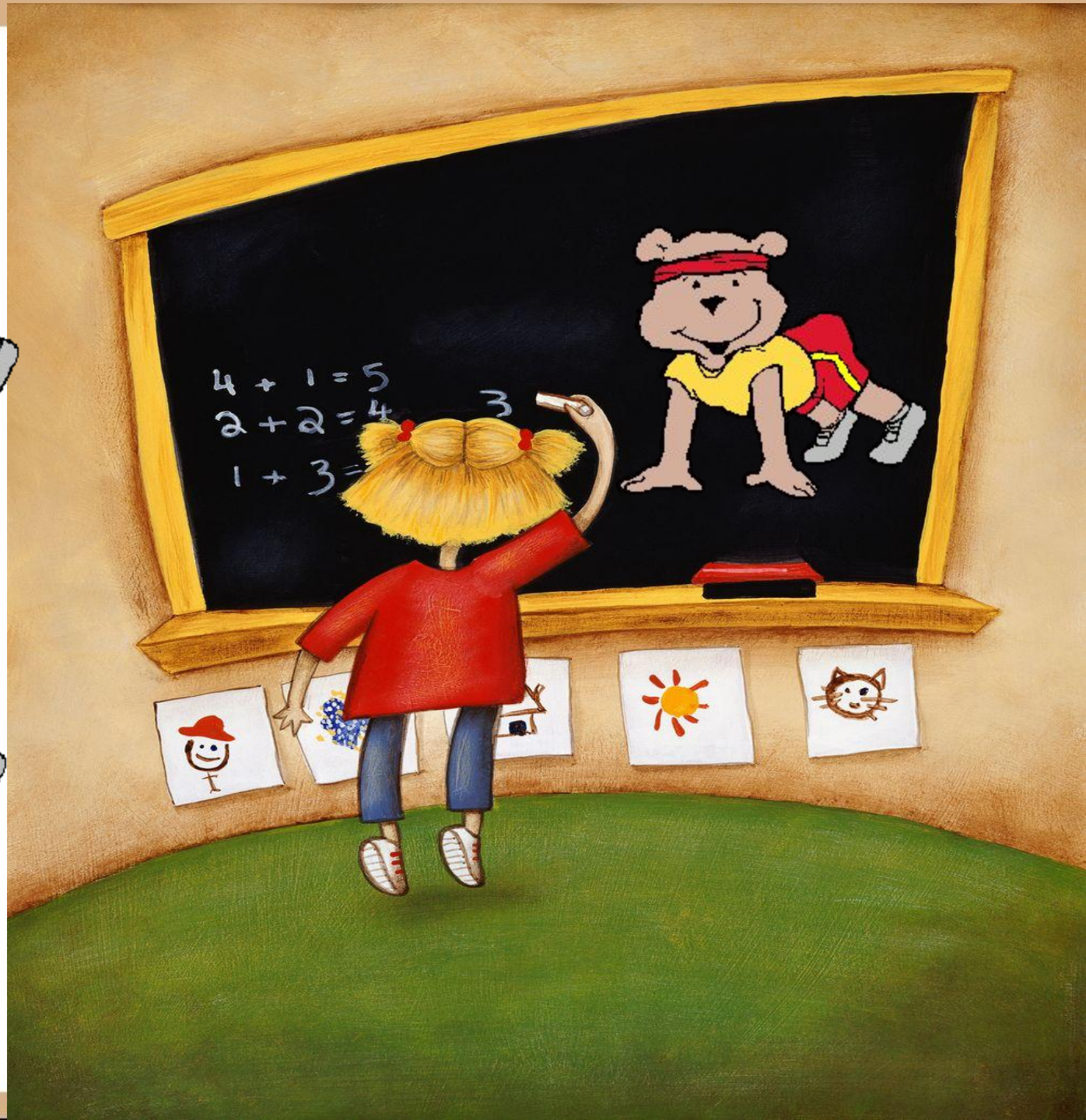

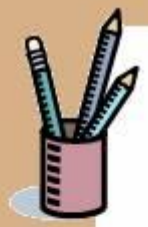

4 + 1 = 5
2 + 2 = 4
3
1 + 3 =

Периметр -

сумма длин всех сторон

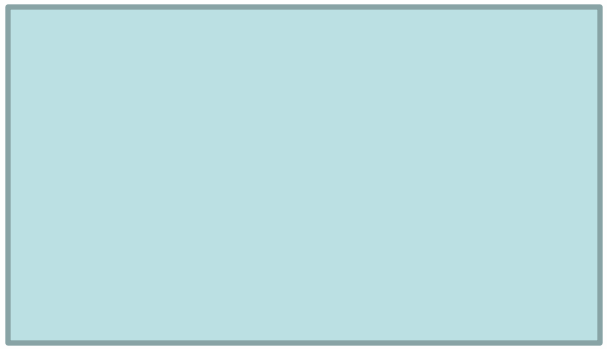

Р

Измерительные инструменты

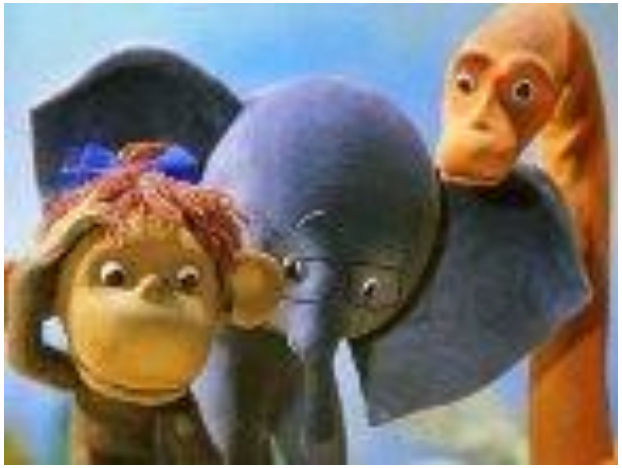

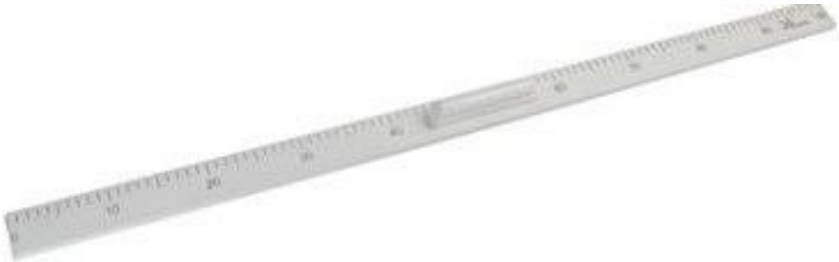

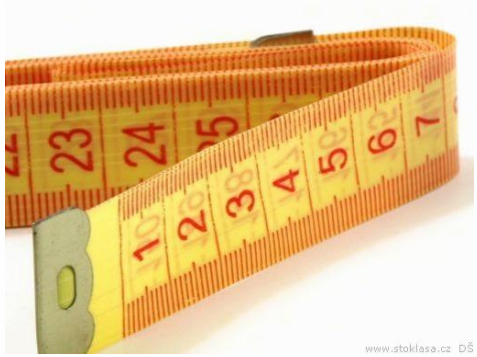

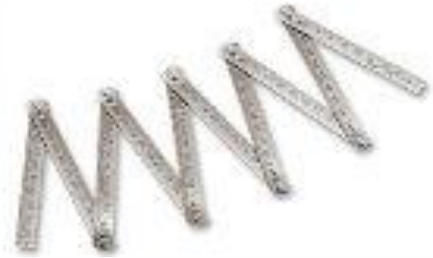

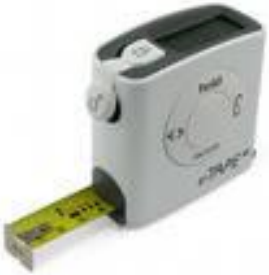

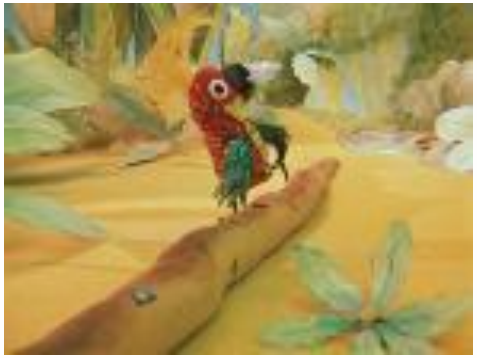

Проверь себя

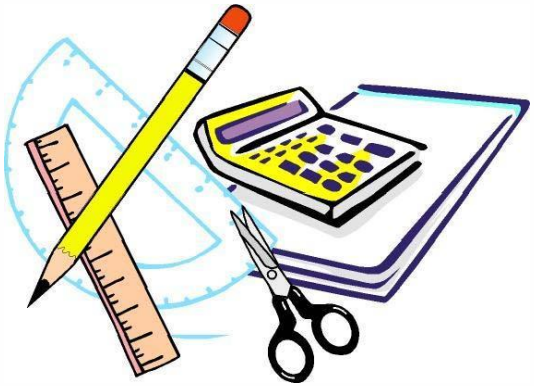

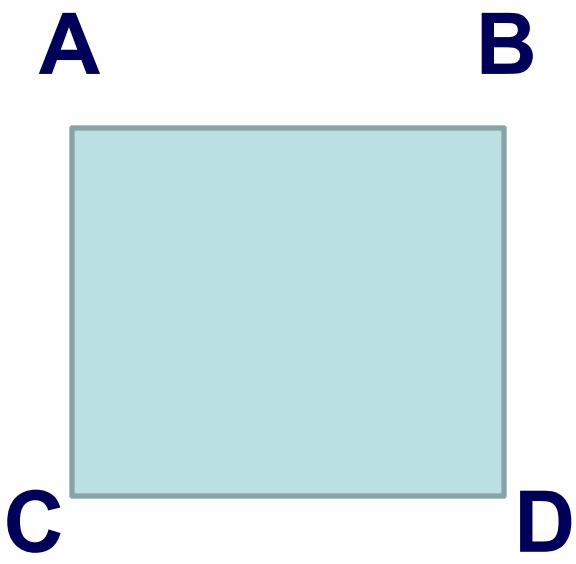

AB+BC+CD+AD

4+4+4+4=16 см – Р

Итог урока

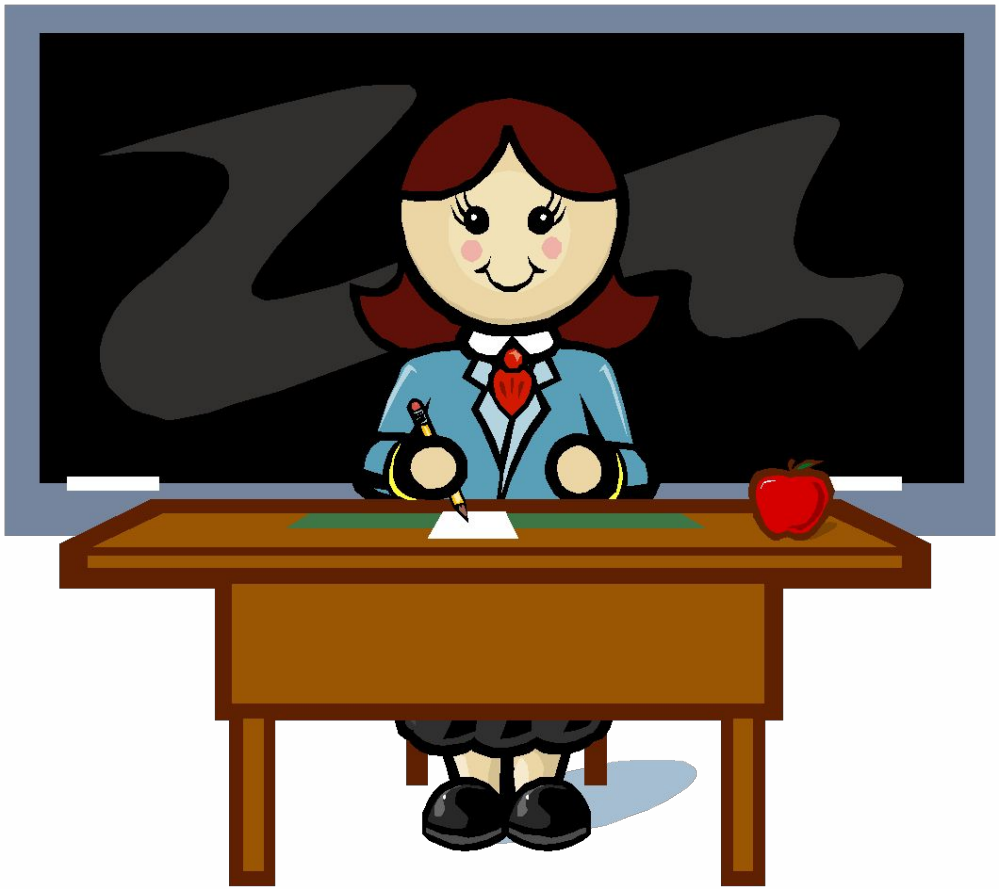

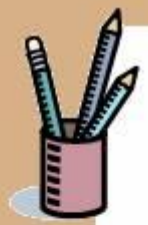

1	**2**	**3**	**4**	**5**	**6**	**7**	**8**	**9**	**10**
Оцени, насколько интересно показалась тебе эта работа									
1	2	3	4	5	6	7	8	9	10
Оцени, насколько сложными тебе оказались предложенные задания									
1	**2**	**3**	**4**	**5**	**6**	**7**	**8**	**9**	**10**
Оцени свой вклад в решении задачи (насколько ты полезен в группе)									
1	2	3	4	5	6	7	8	9	10

Спасибо за работу!

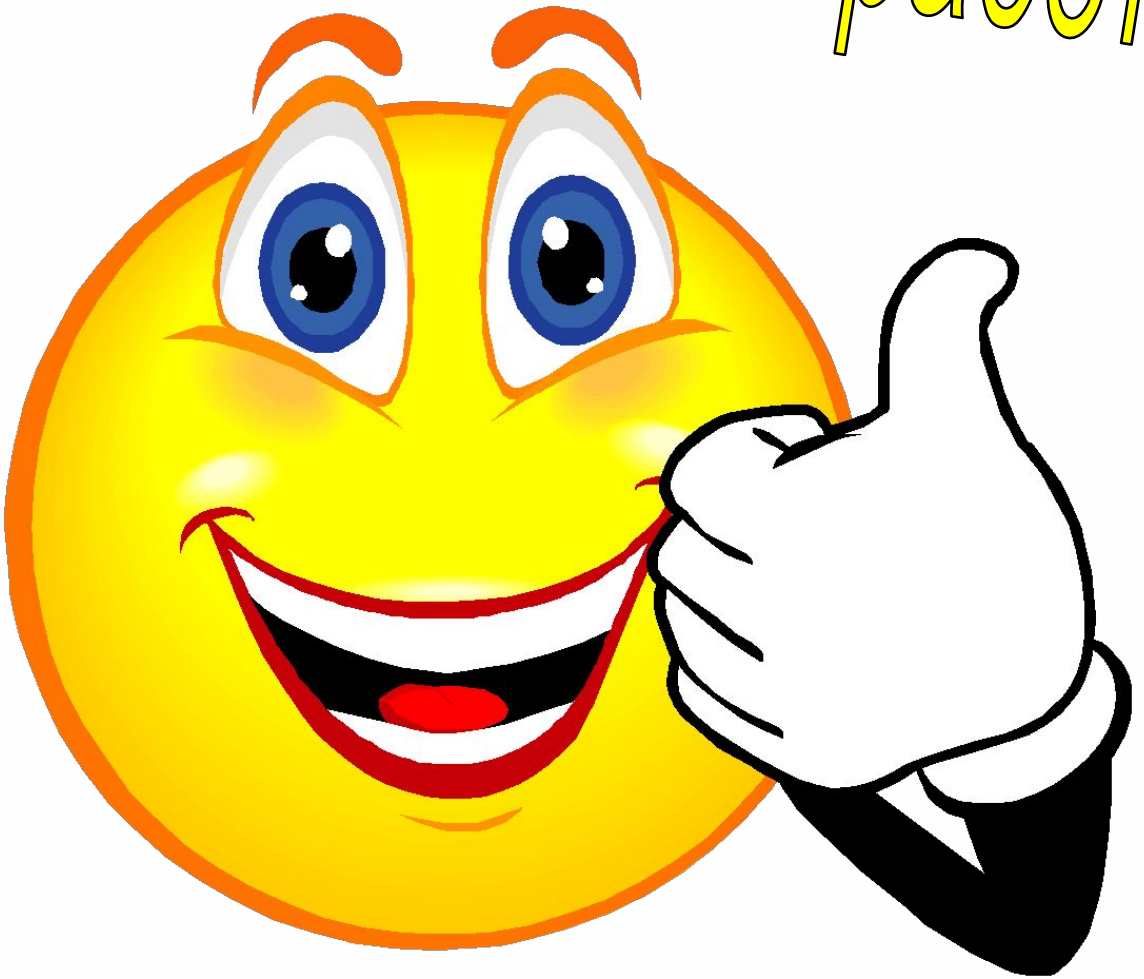