Вперед - к вершине знаний!

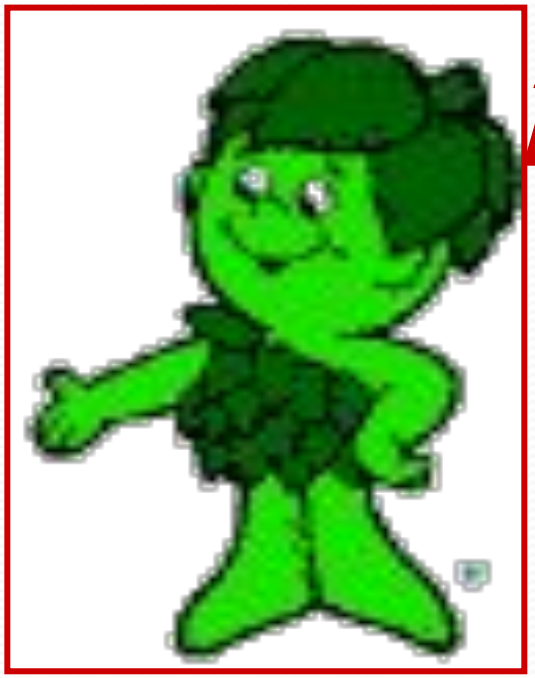

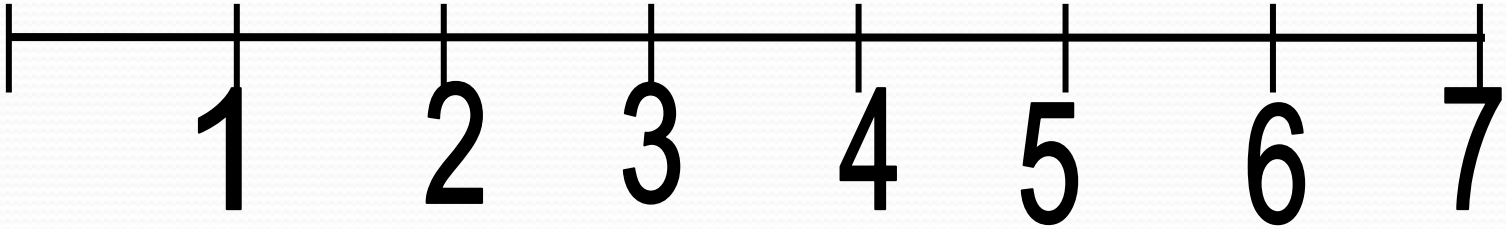

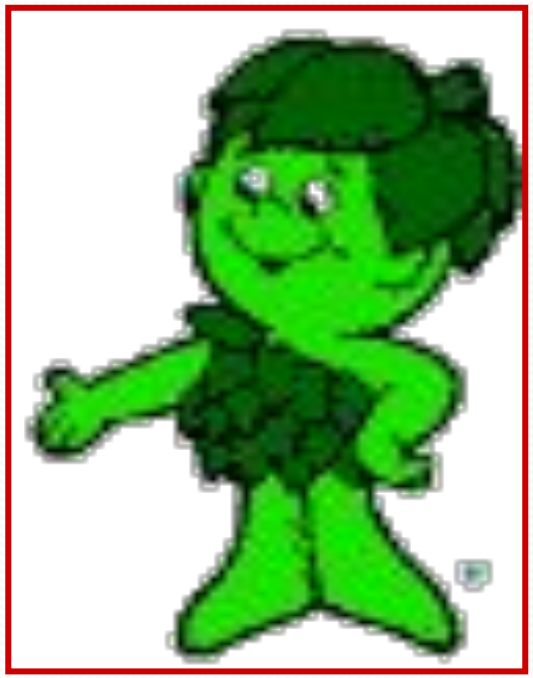

1		3		5		

7			4			1

Правила работы в парах:

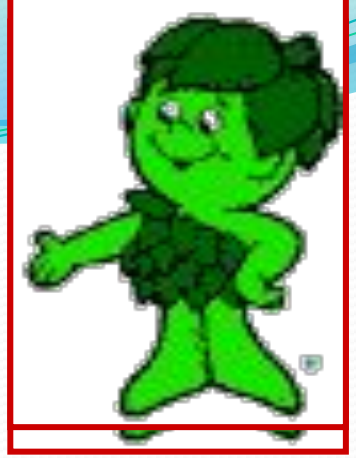

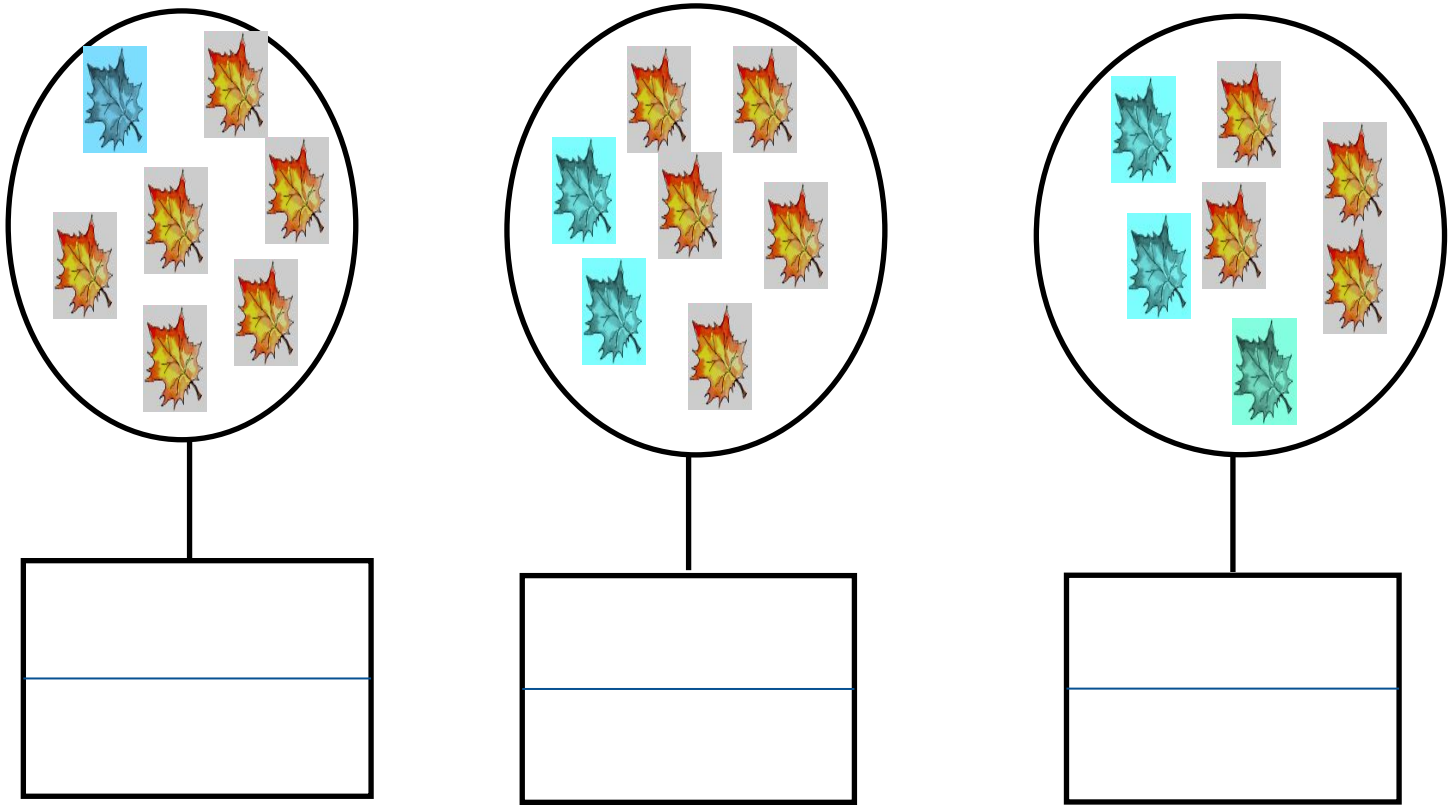

3-2

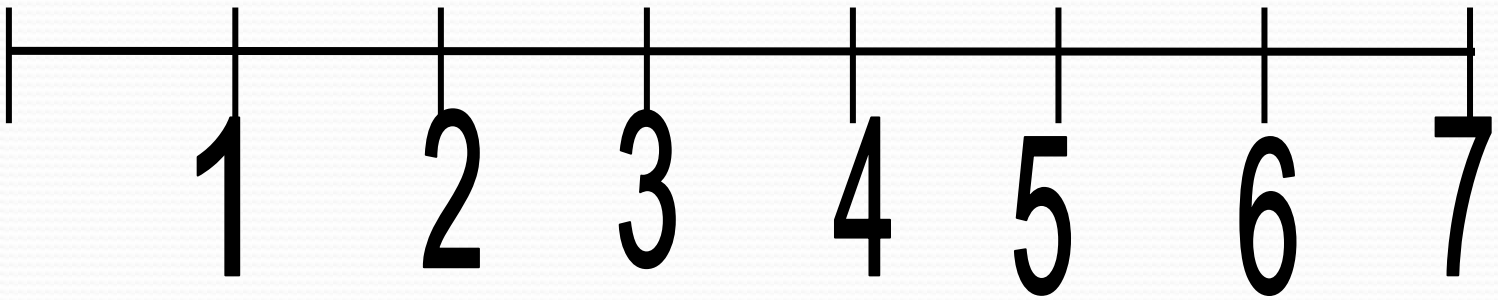

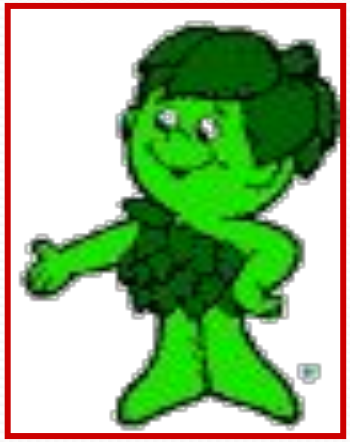

1+4

5 - 1

4 +3

7+1

План работы по изучению числа:

- 1. Определить место числа на числовом отрезке.
- 2. Дать характеристику числу 8.
- 3. Построить графическую модель числа 8.
- 4. Изобразить число 8 цифрой.
- 5. Записать состав числа 8.

1.

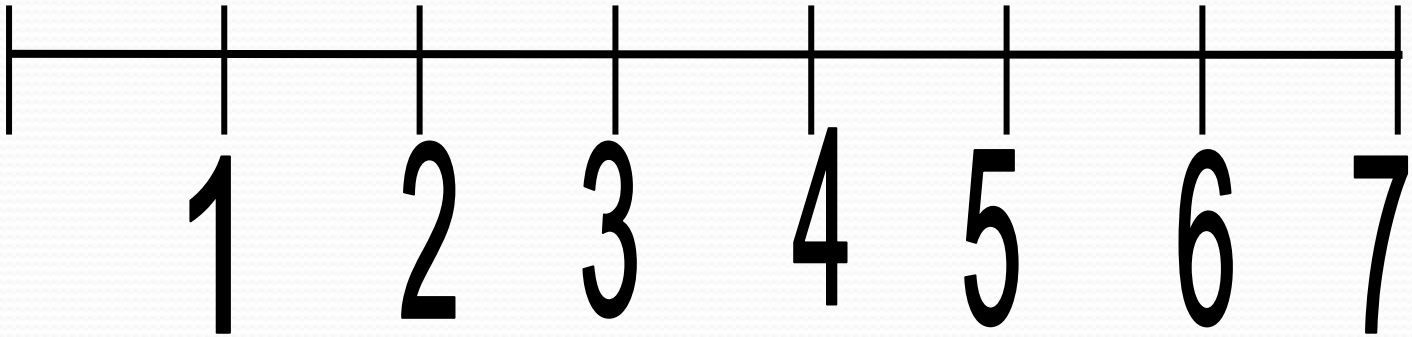

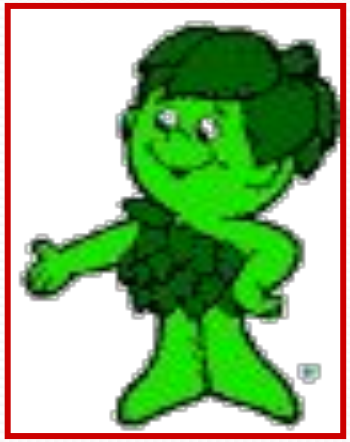

Определить место числа на числовом отрезке.

2. Дать характеристику числу 8.
3.

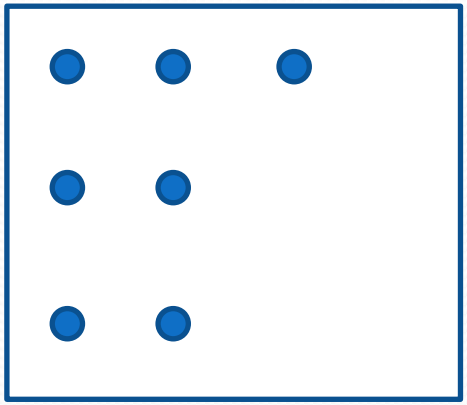

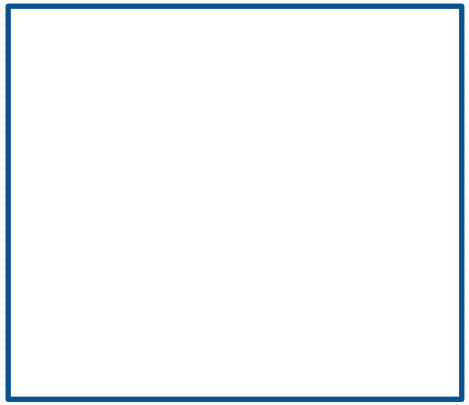

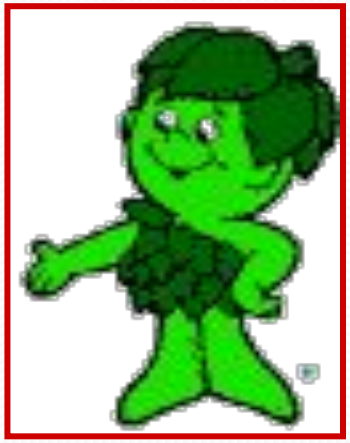

Построить графическую модель числа 8.

4.

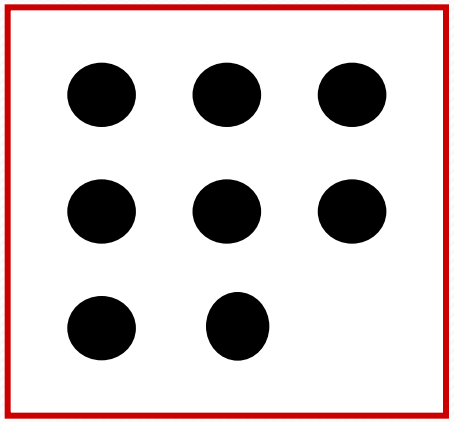

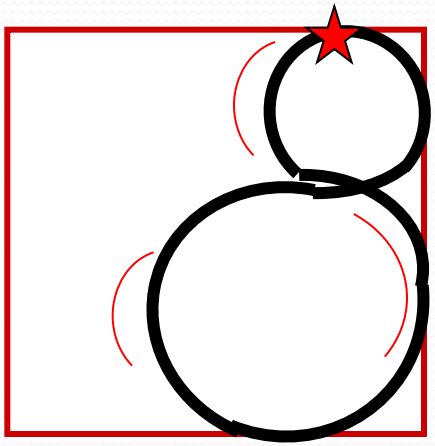

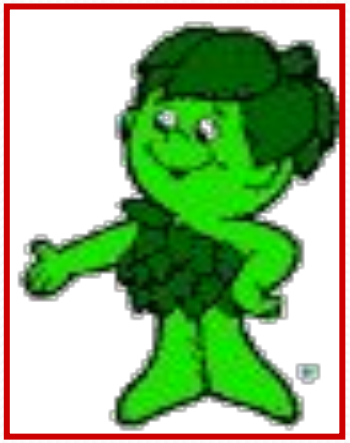

Изобразить число 8 цифрой

5.

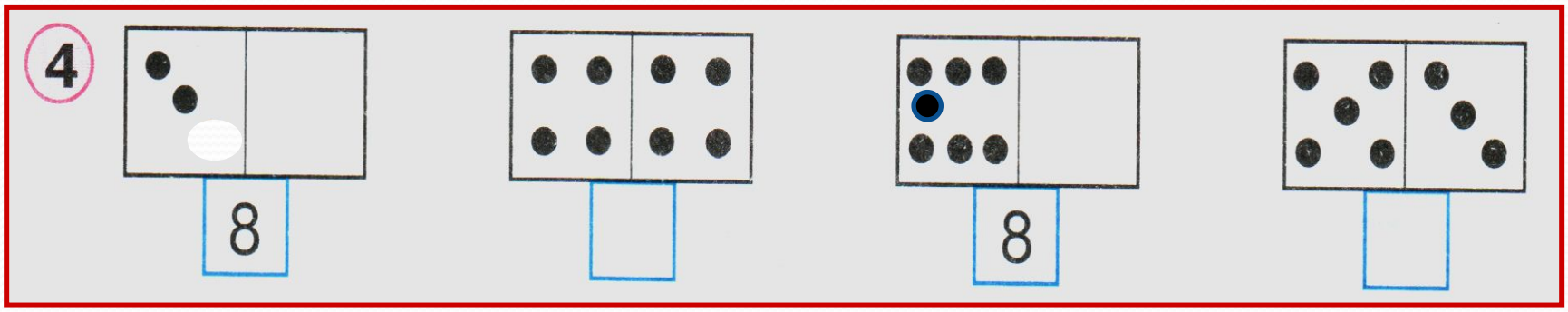

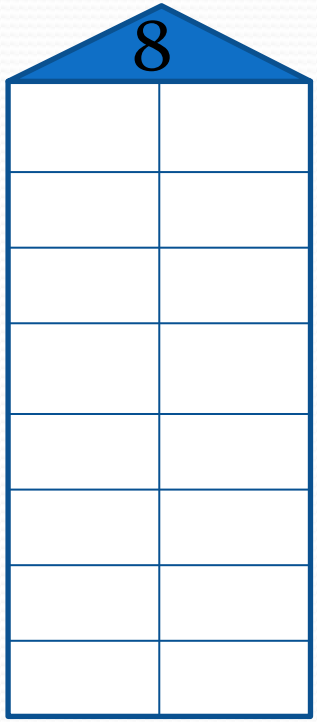

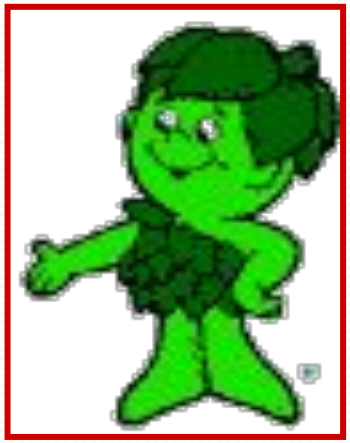

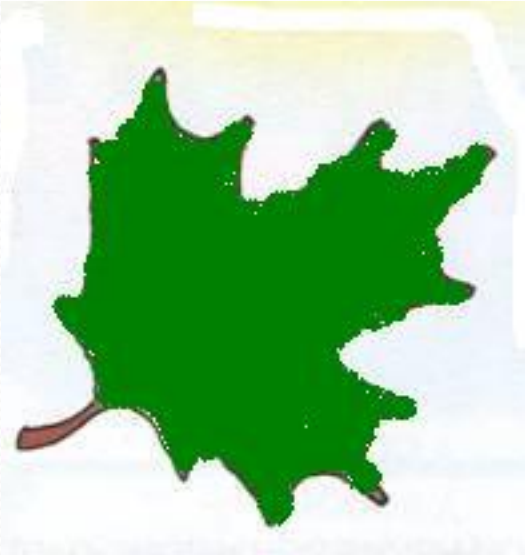

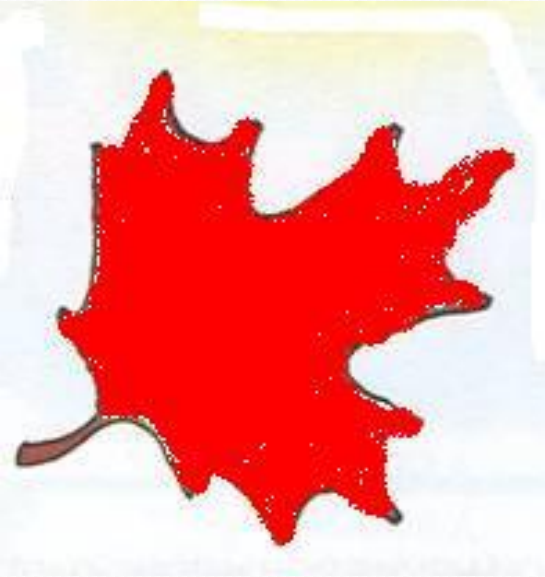

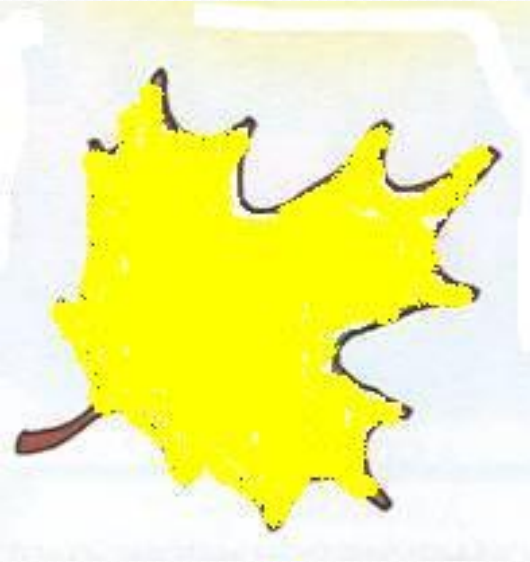

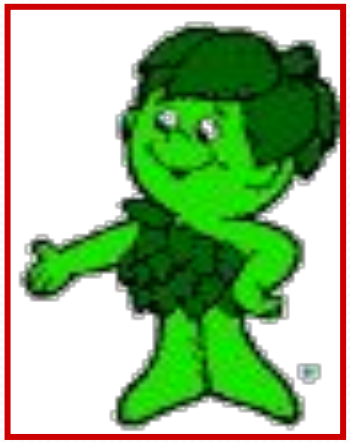

Записать состав числа 8

Домашнее задание:

Стр. 14 № 3, стр. 15 №4,5