Периметр прямоугольника.

Подготовила учитель начальных классов
МБОУ «СОШ №1» п. Тульского
Республики Адыгея
Хоба Светлана Евгеньевна.

СЧИТАЕМ УСТНО!

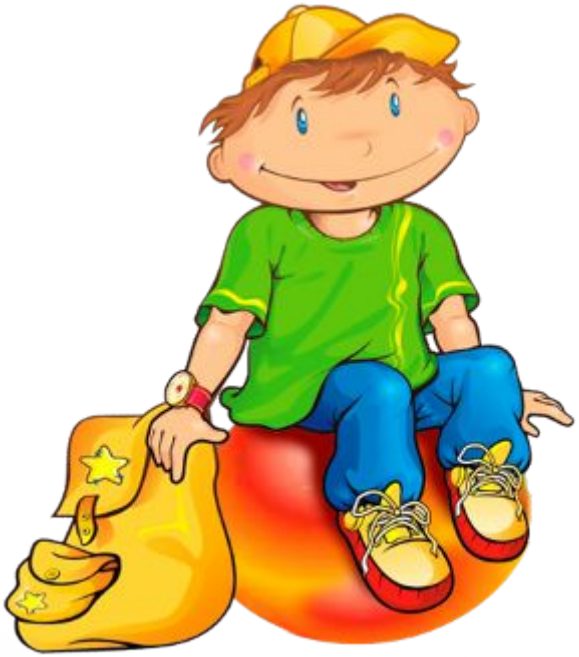

Подбери выражения к задаче

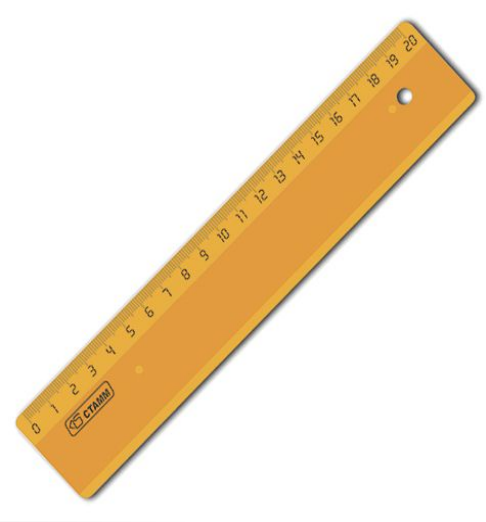

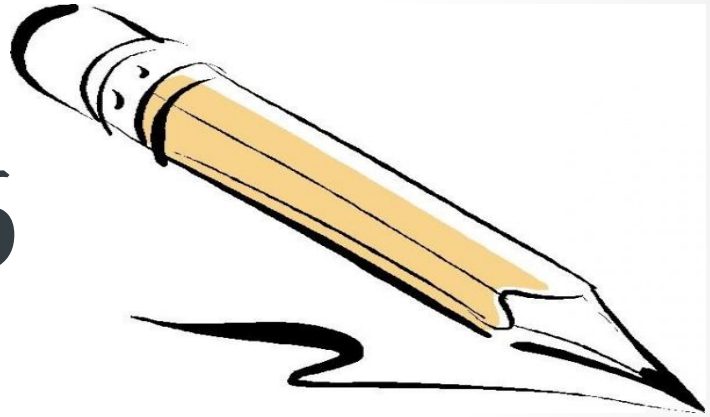

6.3

(6-3)+6

6-3

6+3

Математический диктант.

15-(6+5)=4

17-(18-9)=8

(4+8)-7=5

(46-40)+10=16

76+4=80

100-53=47

(3+8)+(12-6)=17

ОЦЕНИ свою работу.

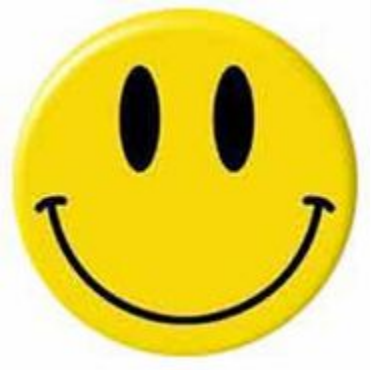

ОТЛИЧНО!

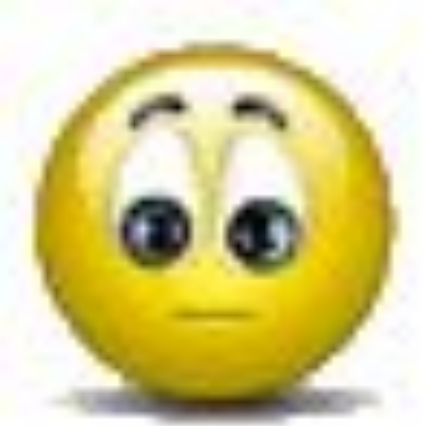

НЕ ОЧЕНЬ

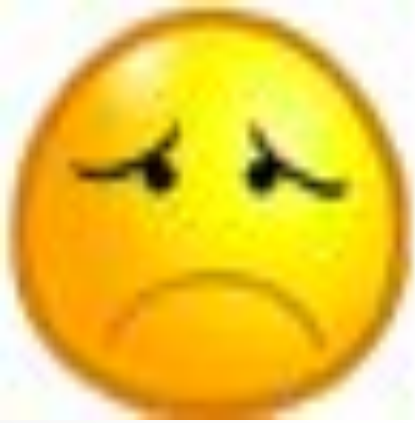

ПЛОХО

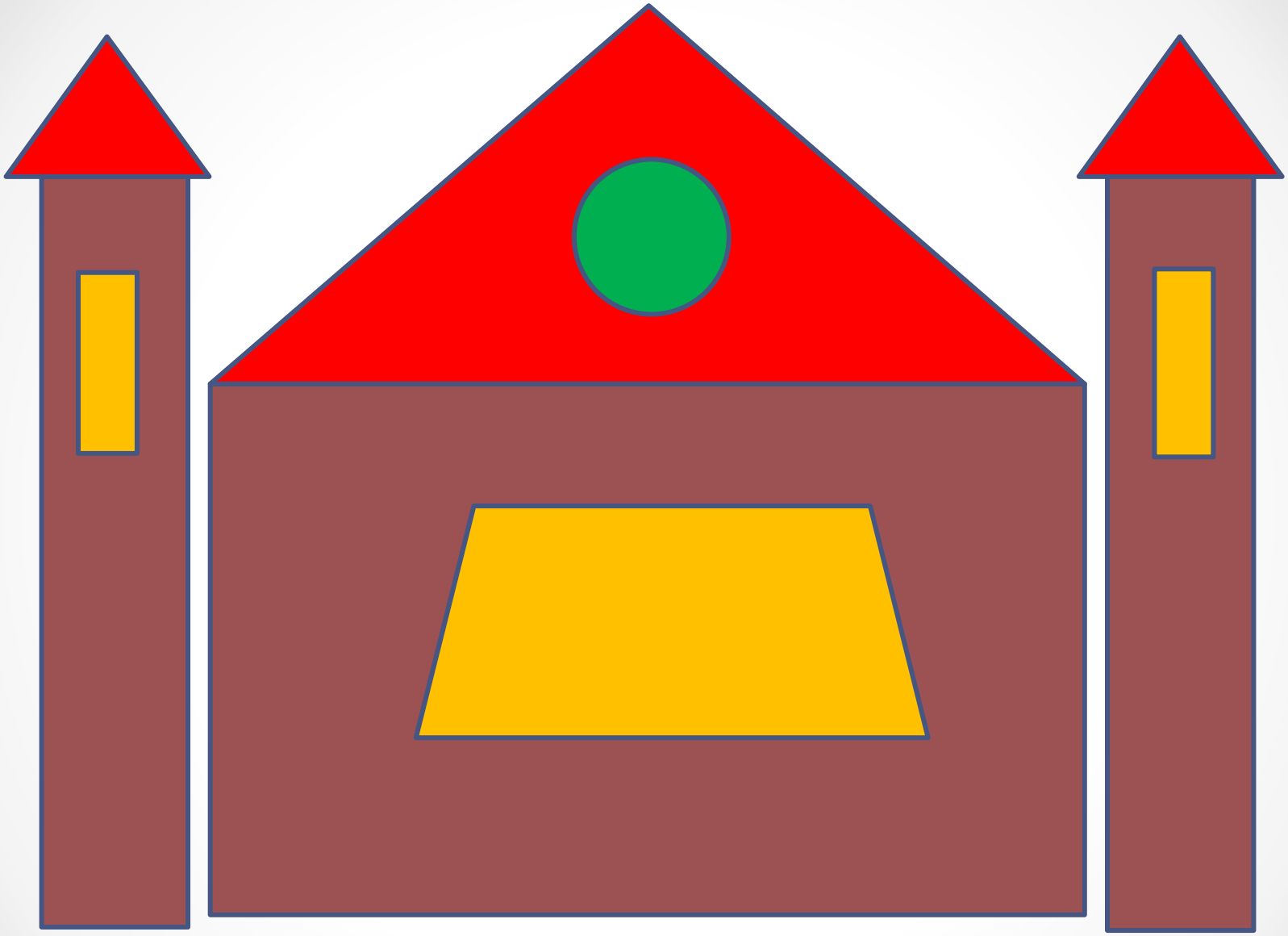

ПЕРИМЕТР прямоугольника (Р)

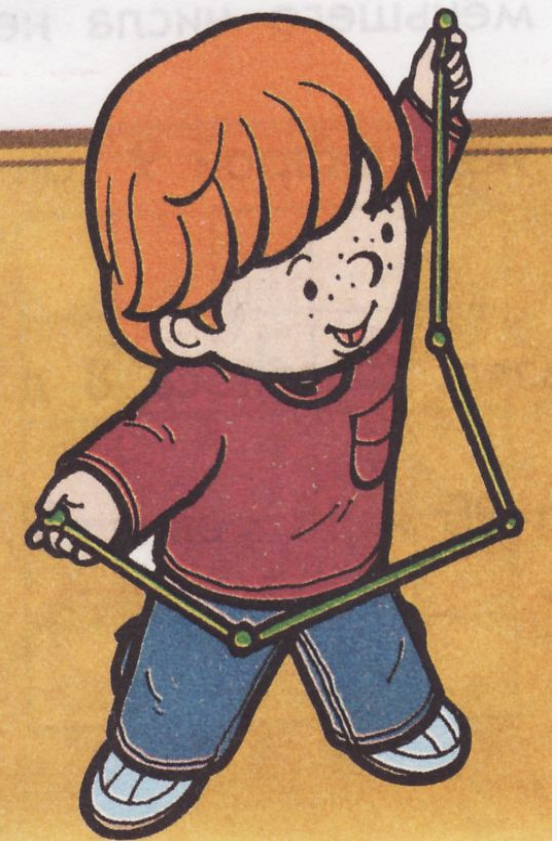

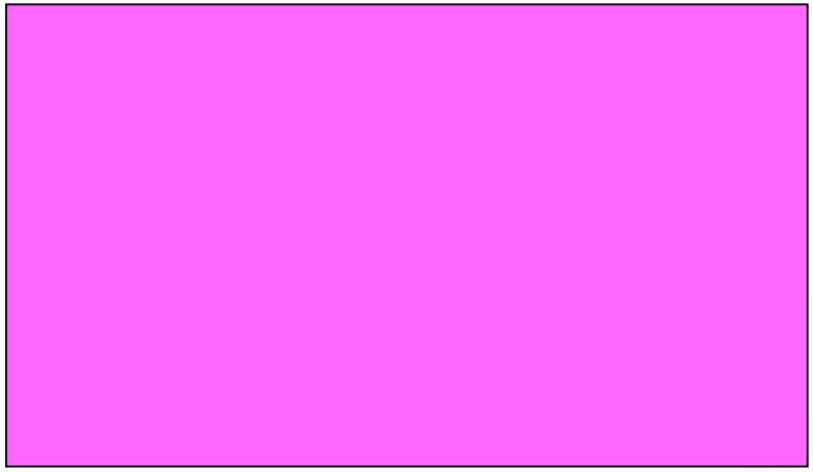

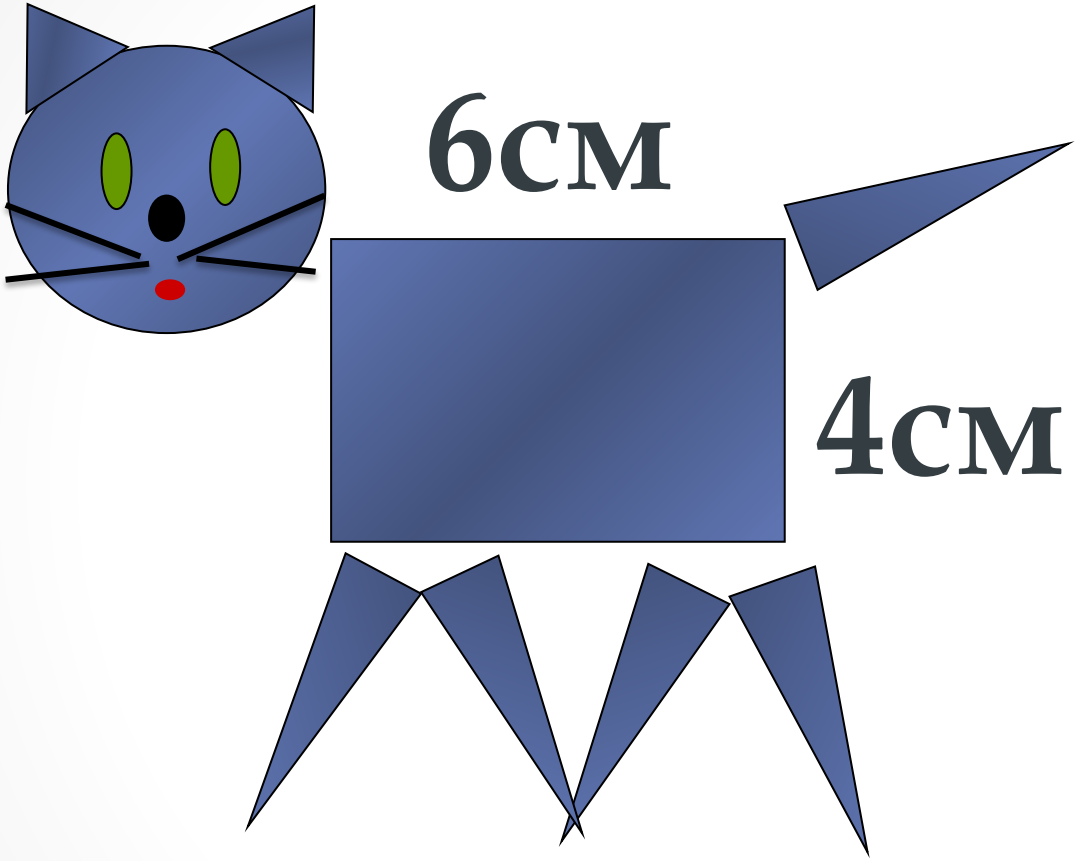

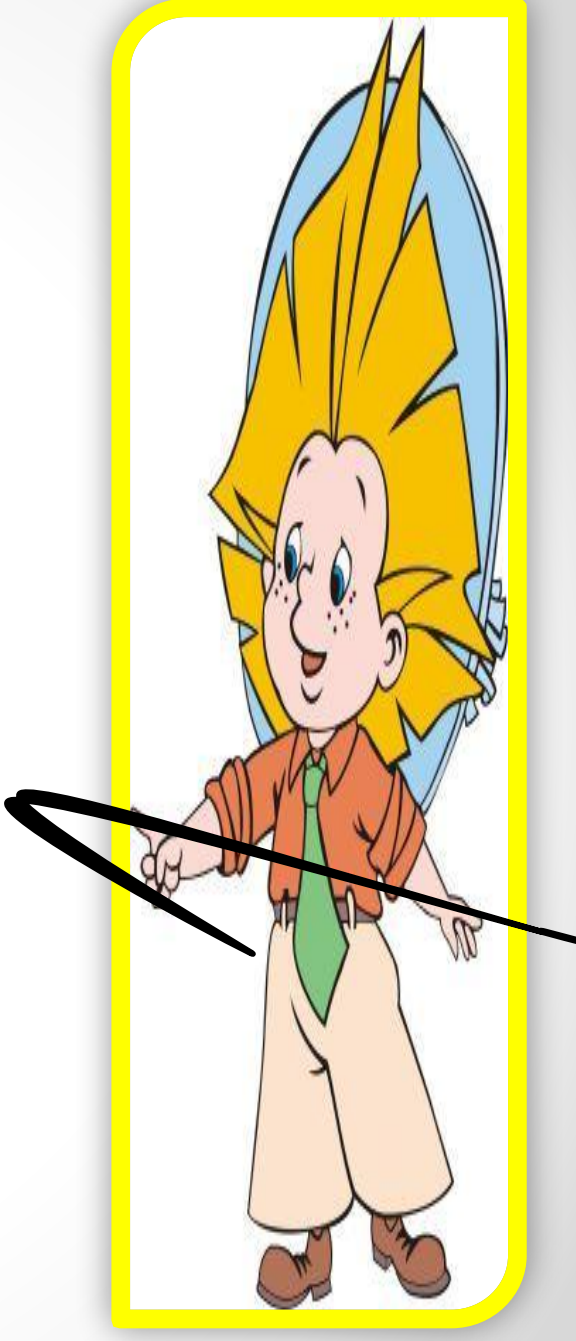

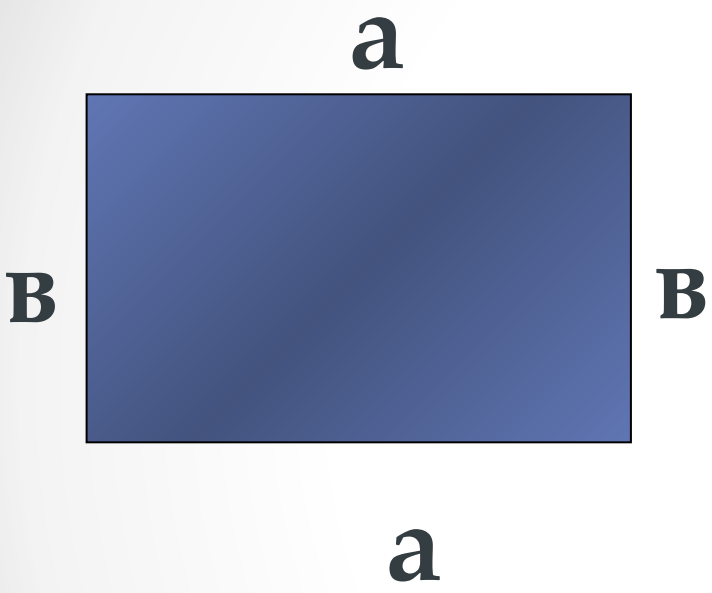

P=?

P= а+в+а+в

P= а.2 + в.2

P= (а+в) . 2

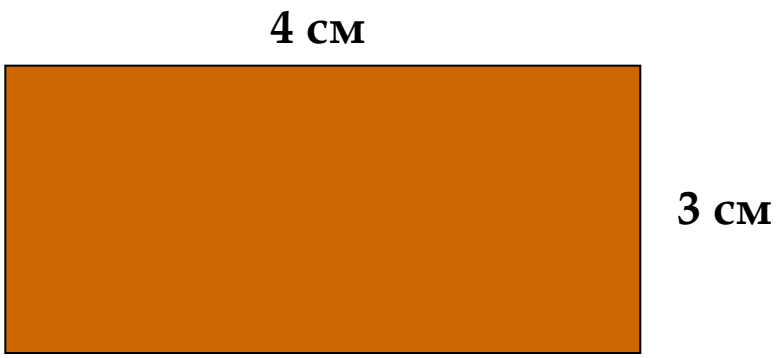

P - ?

P= 4 + 3 + 4 + 3 = 14см

P= 4.2 + 3.2 = 14см

P= (4+3).2 = 14см

Оцени работу товарища.

! -Молодец, всё понял и не ошибся.

+ -Хорошо, понял почти всё, но немного ошибся.

- Тебе нужна помощь .

Составь и реши задачу.

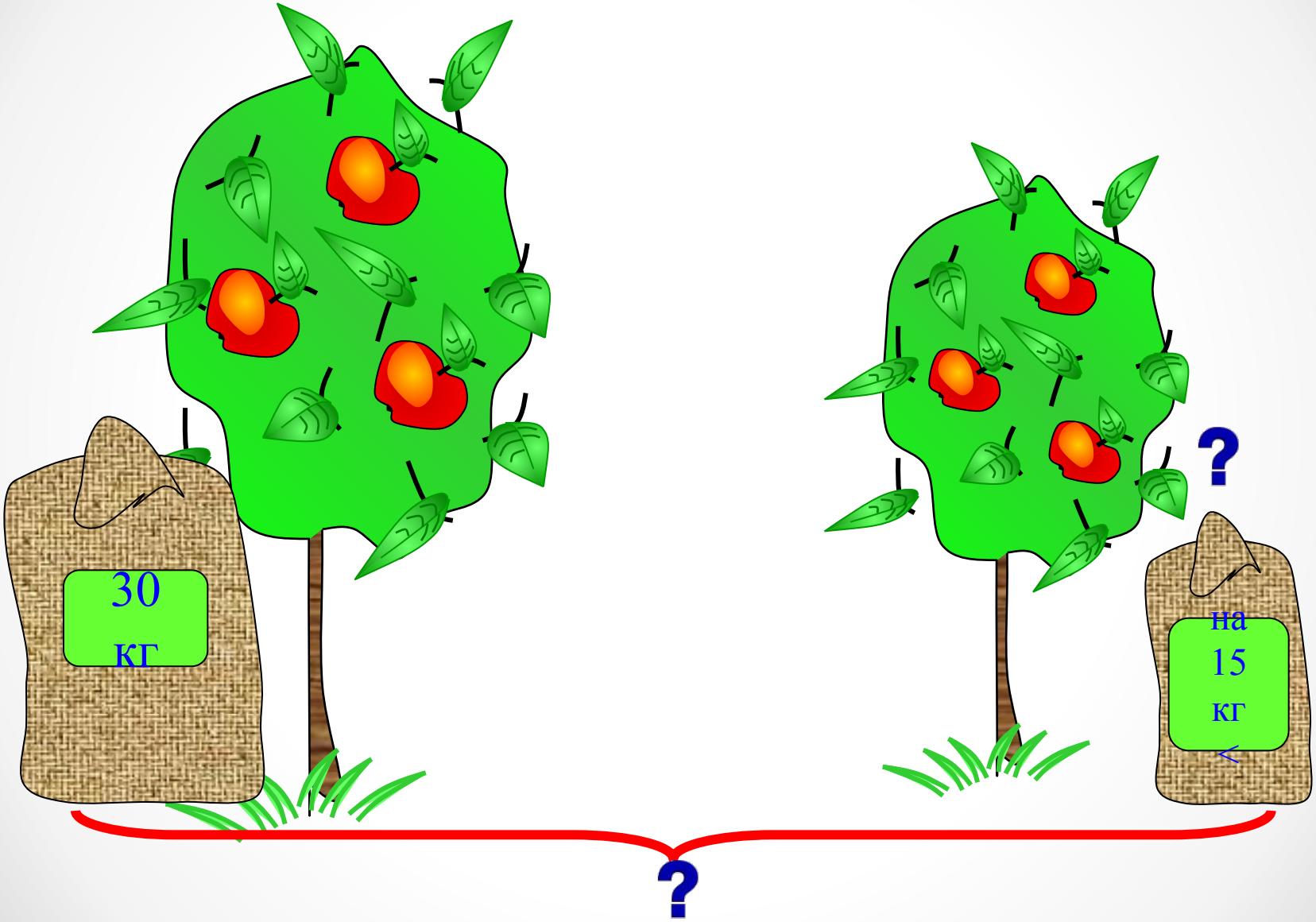

Рефлексия

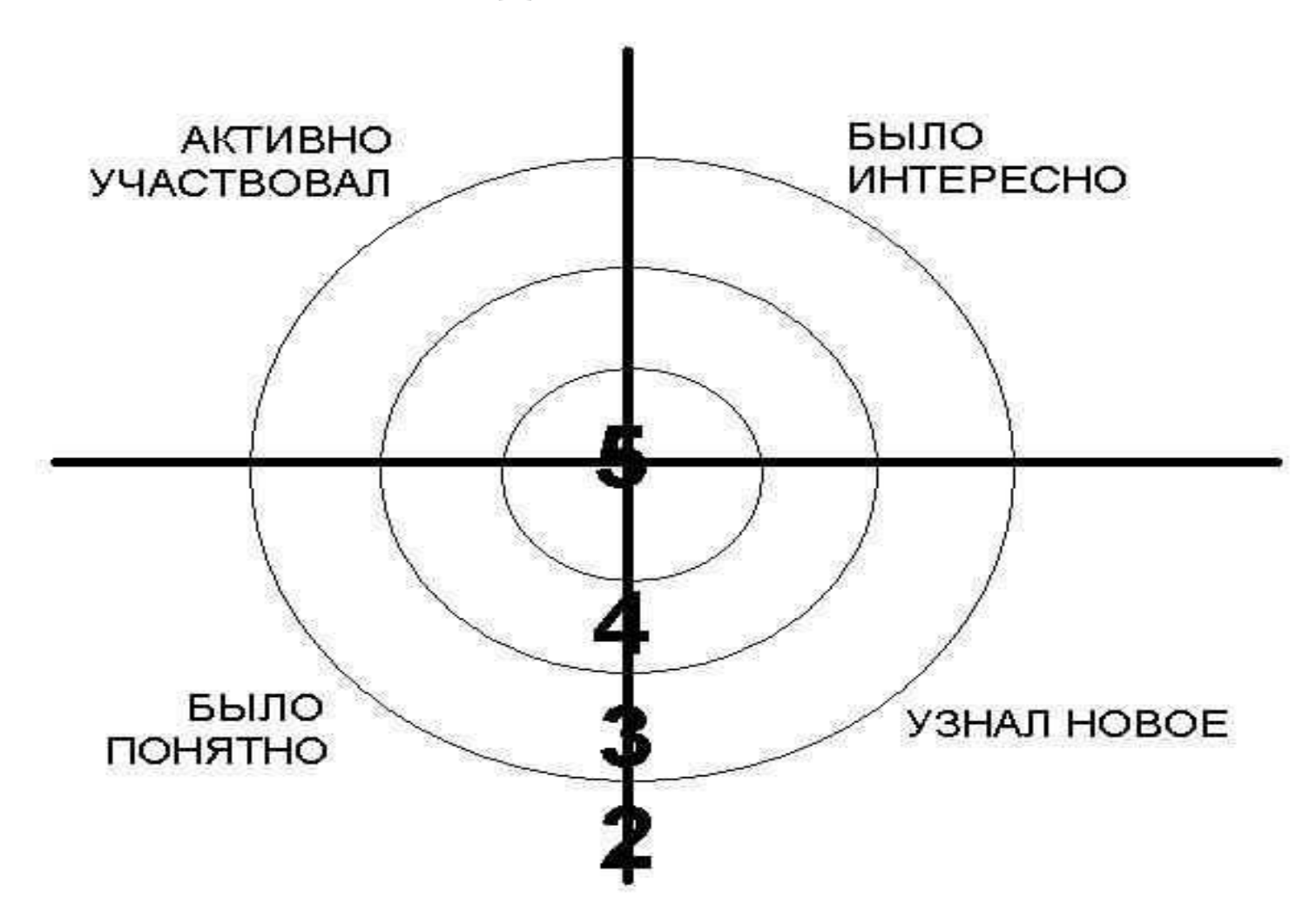
АКТИВНО УЧАСТВОВАЛ
БЫЛО ИНТЕРЕСНО
5
4
3
2
БЫЛО ПОНЯТНО
УЗНАЛ НОВОЕ

МОЛОДЦЫ!

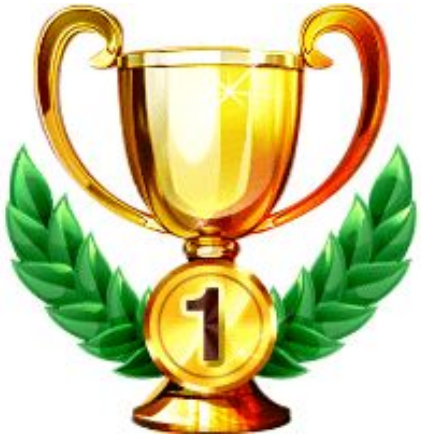