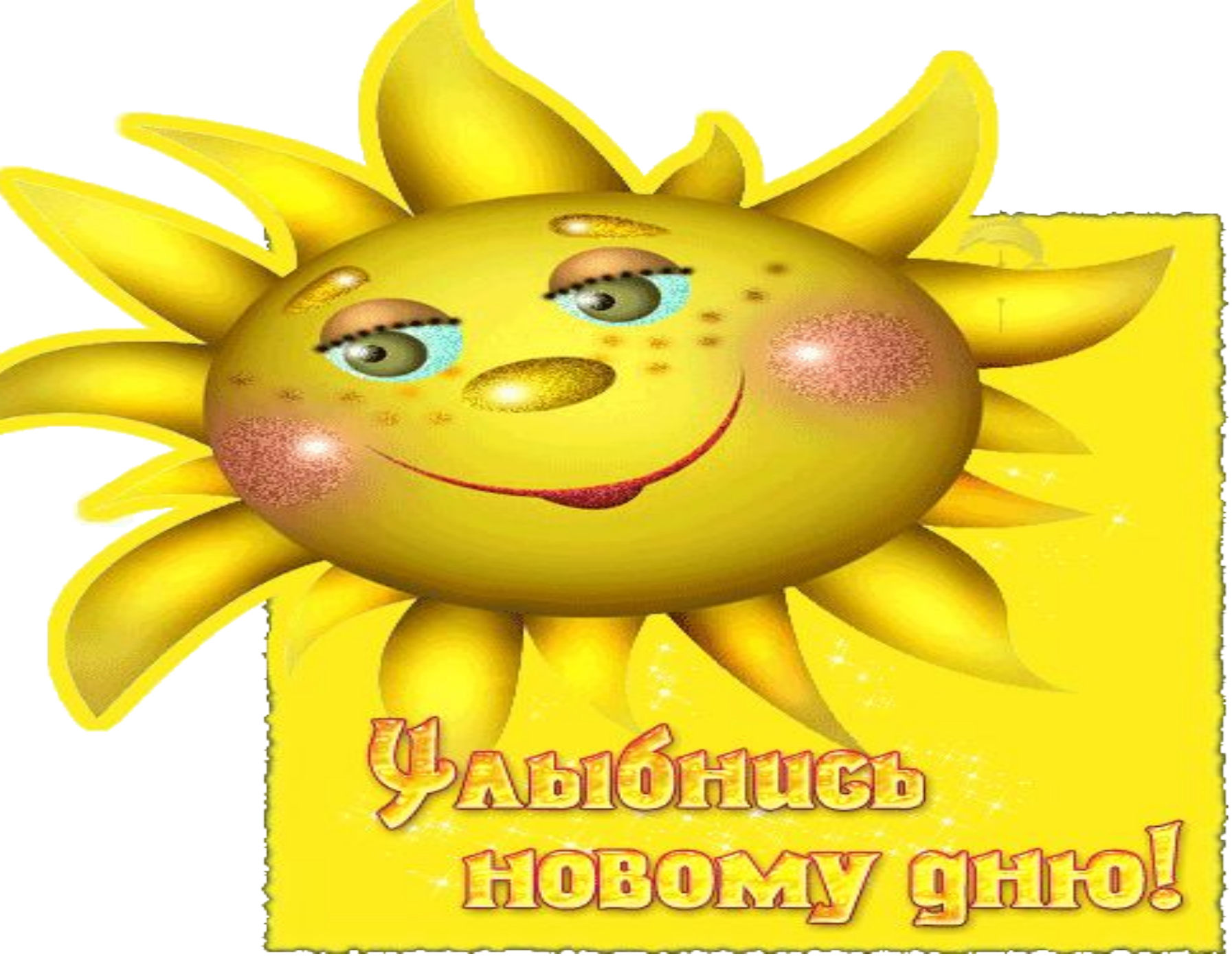
Улыбнись
новому дню!

# Маршрутный лист (Что будем делать на уроке?)

- Математический диктант
- Работа с геометрическими фигурами
- Записать верные числовые выражения
- Работа по карточкам
- Составление математического рассказа и решение задачи

# ВЕСЁЛЫЕ СЧИТАЛКИ

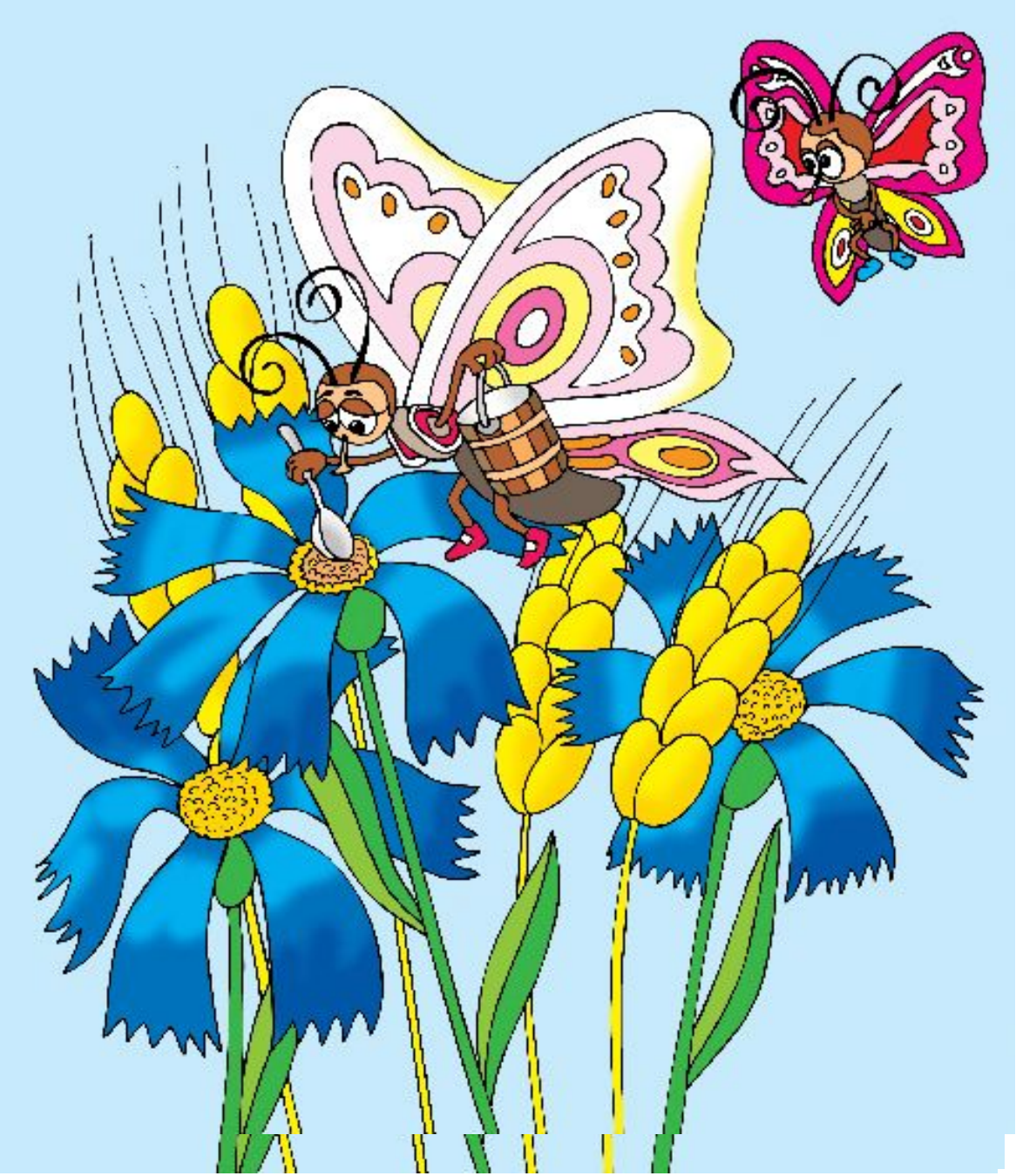

# Мотыльки и васильки

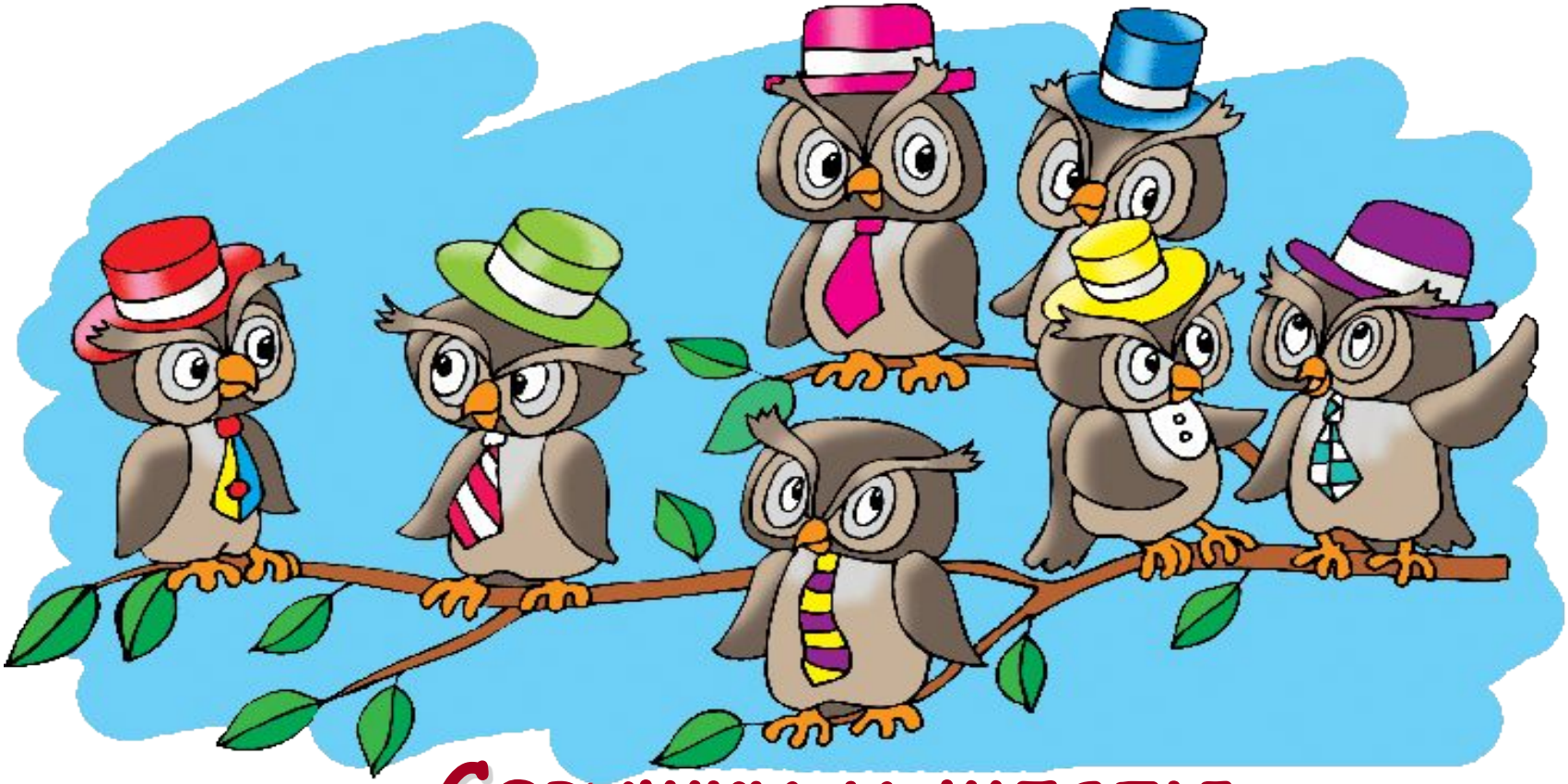

Вот синеют у реки
Чудо-диво васильки.
Ты, малыш, мне подскажи,
Сколько васильков во ржи?

Сколько видишь колосков?

Сколько вьётся мотыльков?

# Совушки и шляпы

Надевали совушки
Шляпы на головушки.
А одна всю ночь летала,
Шляпу где-то потеряла.

И сидит одна. Сердита,
Голова-то непокрыта!
Клювик вниз, поджала лапы.
Сколько сов надели шляпы?

# Зайчики и ёжик

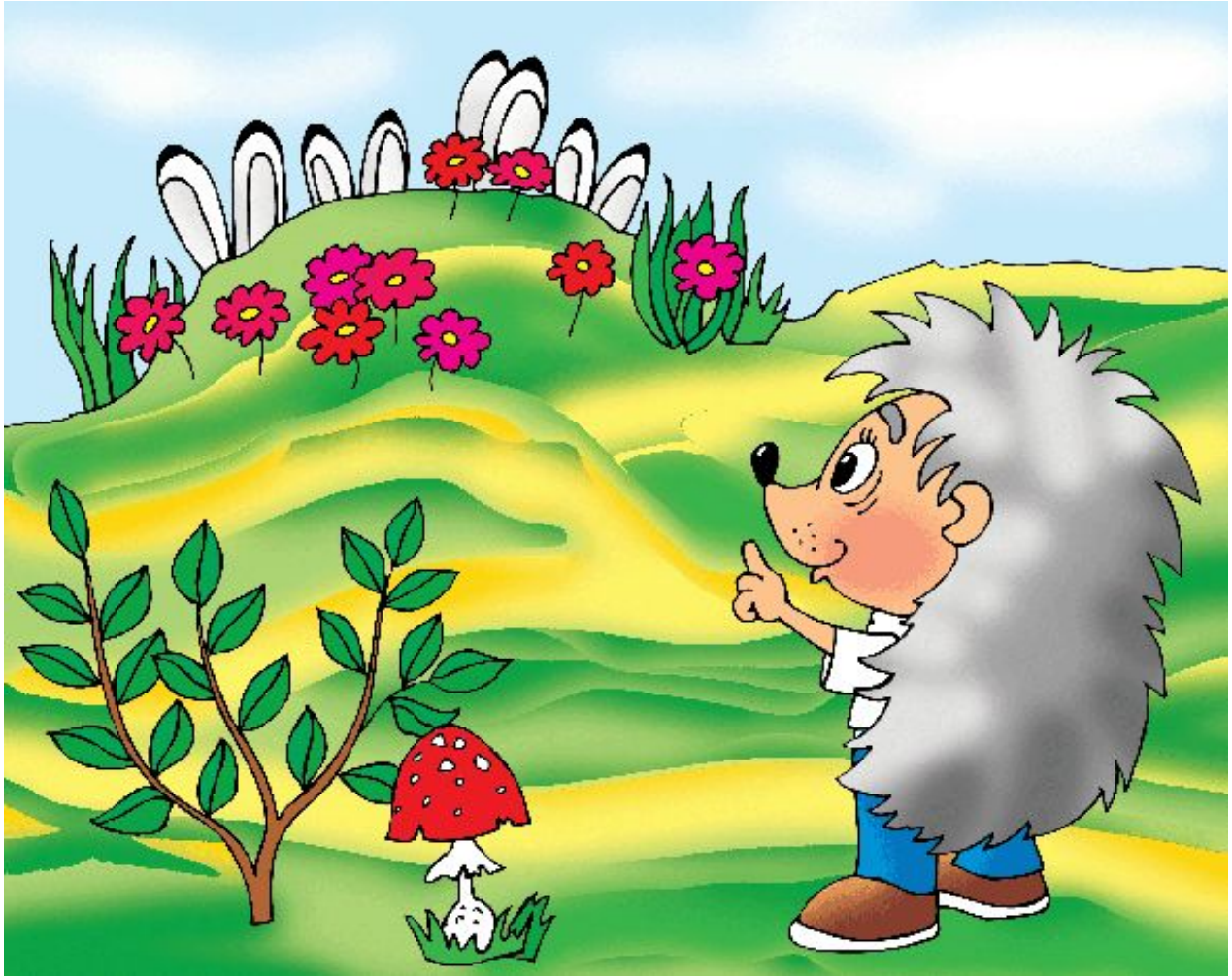

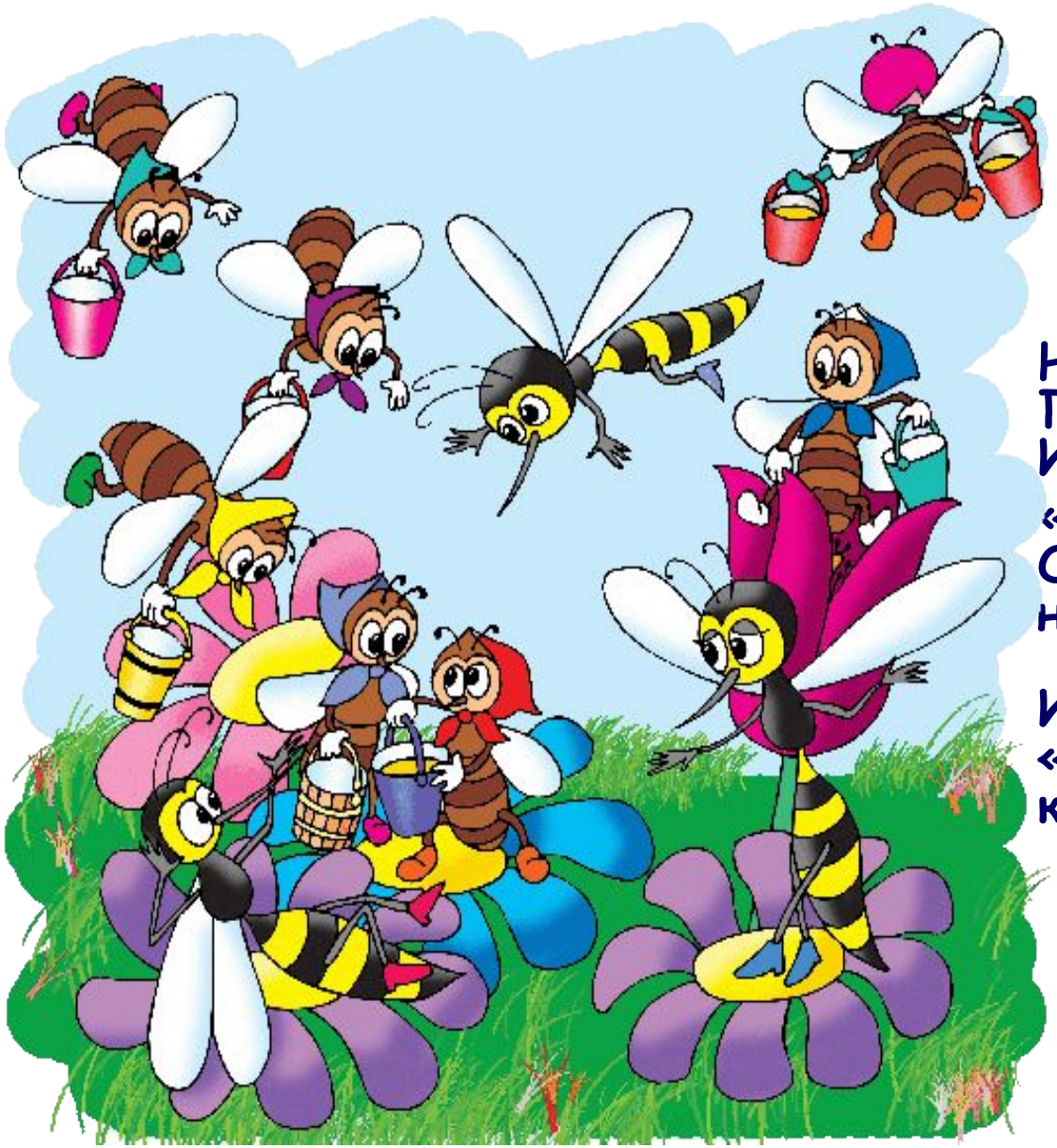

Ушки над бугром торчат...
Пара — это зайка.
Сколько за бугром зайчат?
Ну-ка, сосчитай-ка!

# Пчёлки и осы

На цветочки-медоносы
Прилетели пчёлы, осы.
И жужжат:
«Мы, млад и стар,
Очень любим пить нектар!»

И тебе жужжат вопрос:
«Сколько пчёлок? Сколь-ко ос?»

# Минутка чистописания

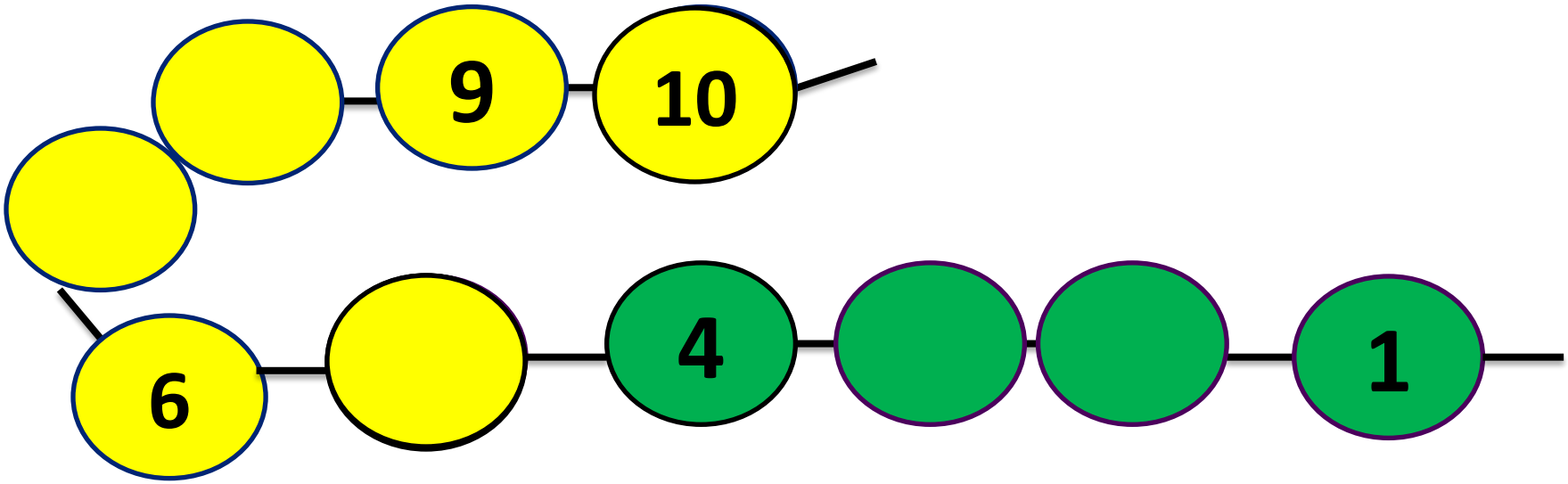


**2 3 5 7 8**

# Первое препятствие - математический диктант

| | | | | | |
|---|---|---|---|---|---|
| 4 | 3 | 5 | 8 | 9 | 6 |
| ё | ч | р | о | е | н |

# Проверяем

| | | | | | |
|---|---|---|---|---|---|
| 3 | 4 | 5 | 6 | 8 | 9 |
| Ч | ё | р | н | о | е |

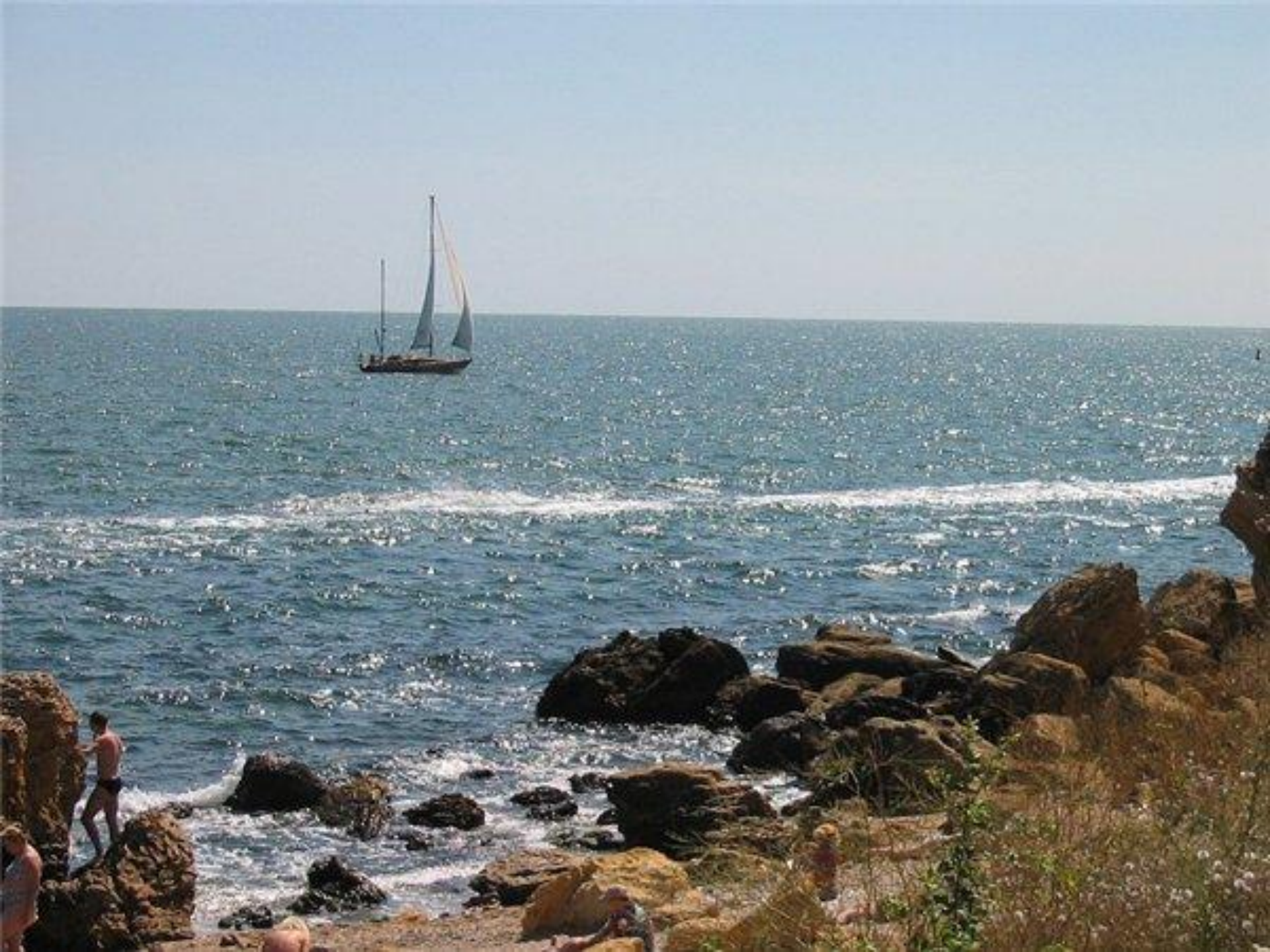

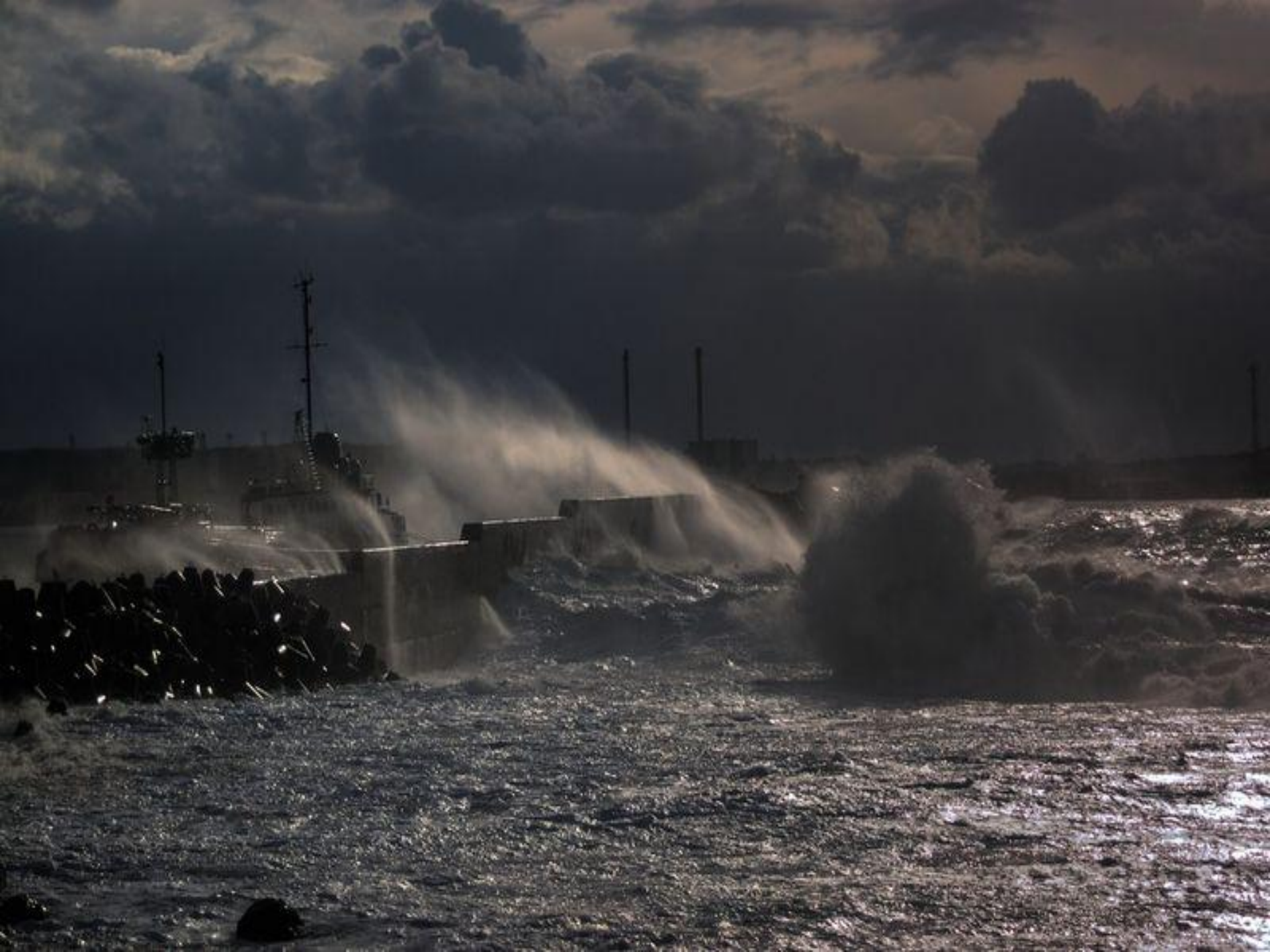

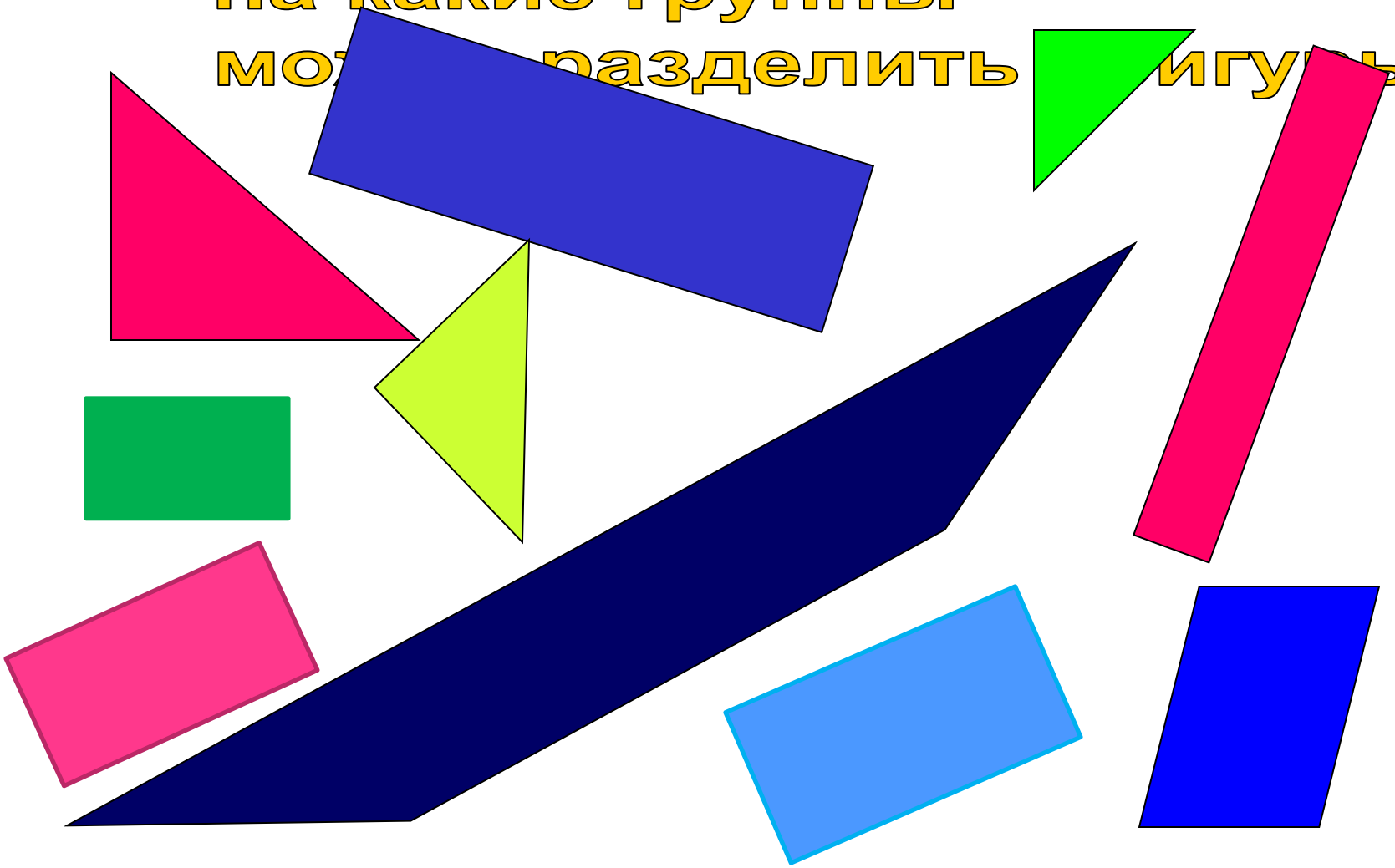

на какие группы
мо разделить игуры?

# проверь себя

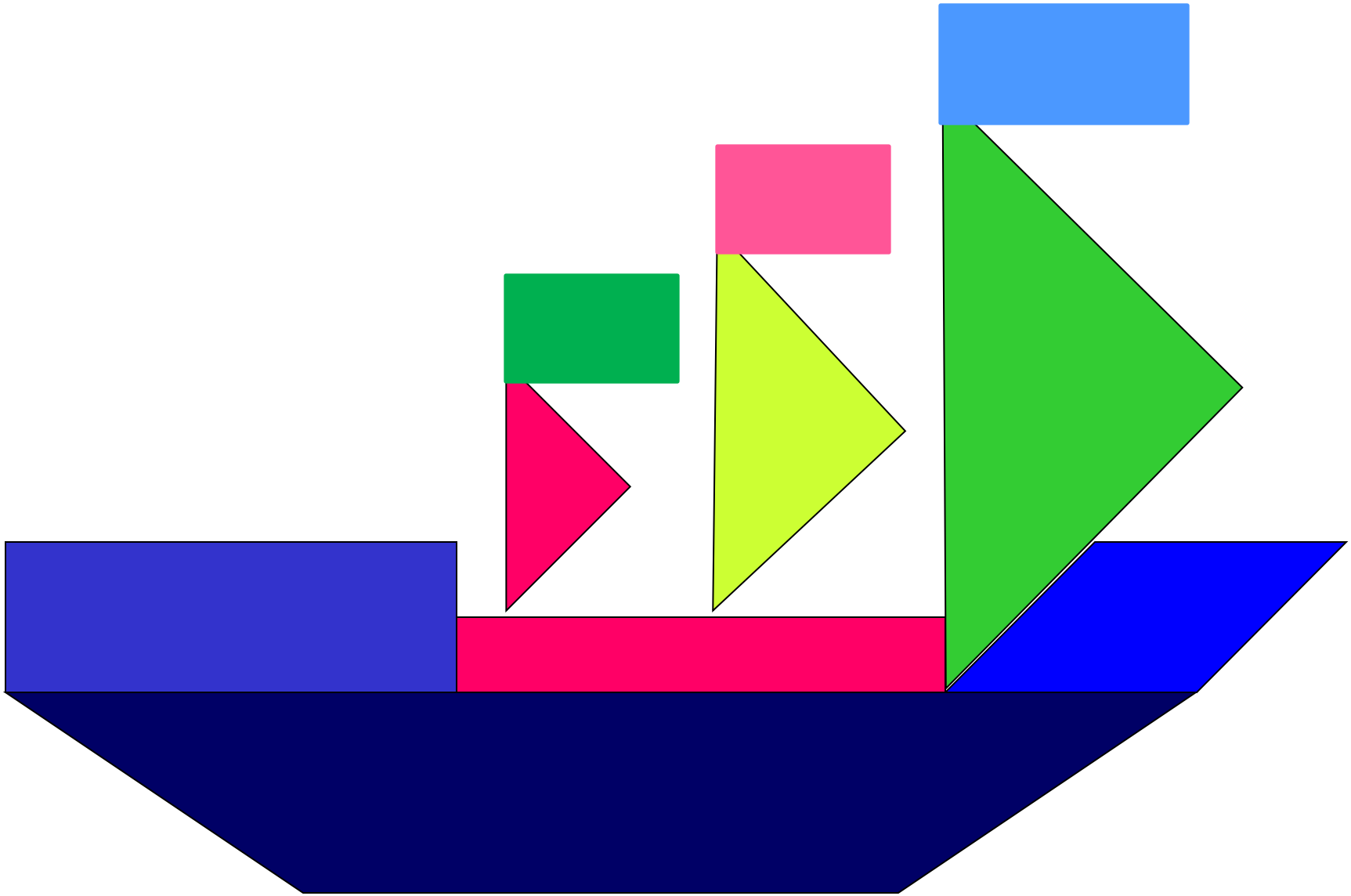

Цвет

Форма

Размер

# ФИЗКУЛЬТМИНУТКА

# Раздели на две группы

8+ □ =10

10-3= □

6+ □ =9

5+2= □

□ -4=5

10-8= □

□ +5=9

8- □ =3

# Проверь себя

| | |
|---|---|
| 8+2=10 | 10-3=7 |
| 6+3=9 | 9-4=5 |
| 5+2=7 | 10-8=2 |
| 4+5=9 | 8-5=3 |

# Молодцы!

# Работа

# По

# карточкам

- ***Работаем по учебнику.***

- ***Стр. 25 № 15 «Продолжи ряды чисел»***

**+ или-**

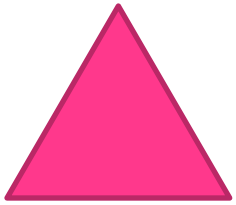

4+1 ☐ 2 ☐ 3=10

6 ☐ 2 ☐ 3 +4=9

5 ☐ 4-2 ☐ 1=8

7 ☐ 1 ☐ 5+2=3

# Оцени свою работу

# *Физминутка «На море»*

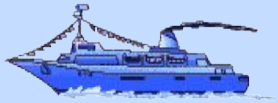

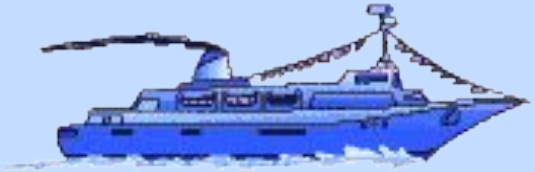

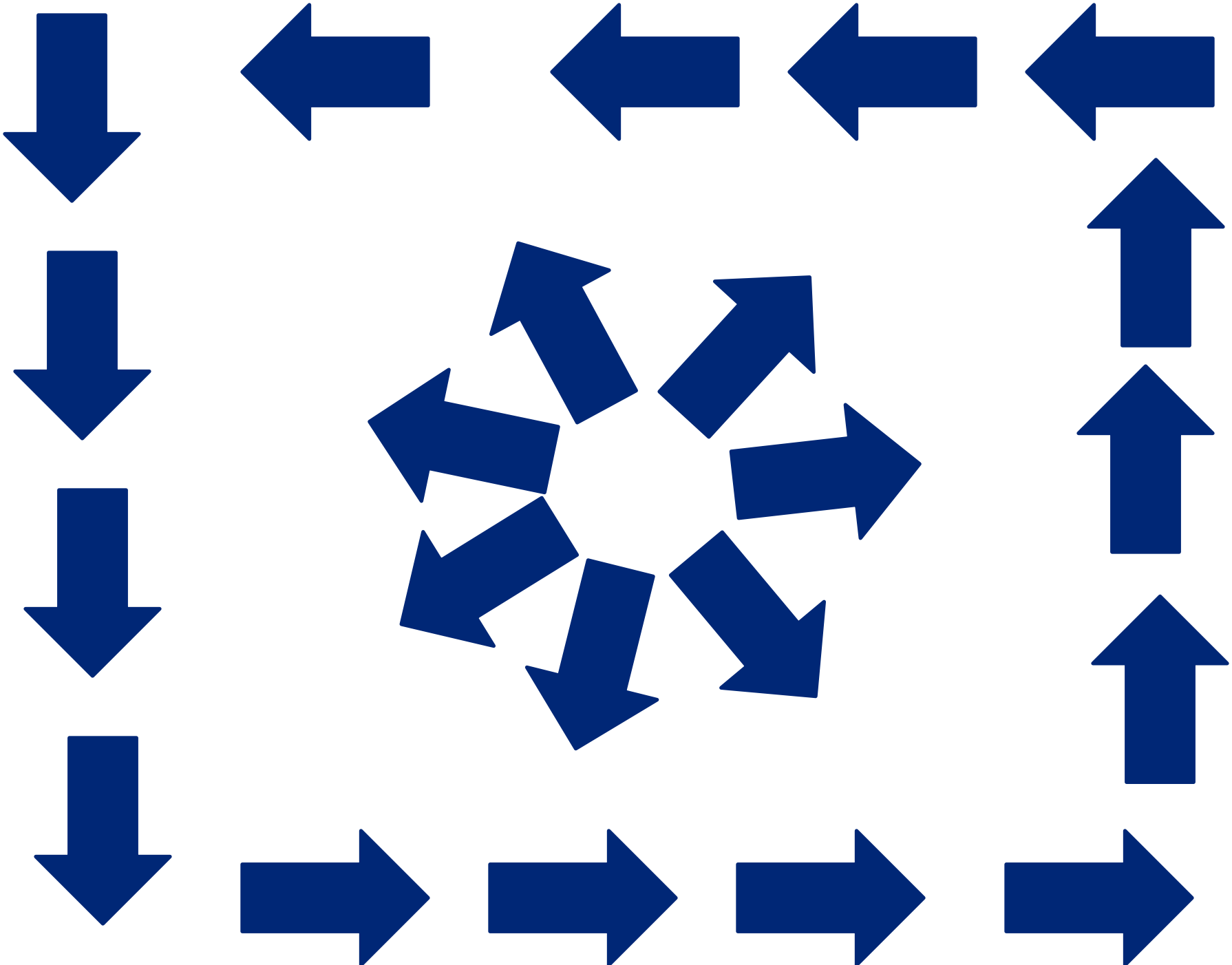

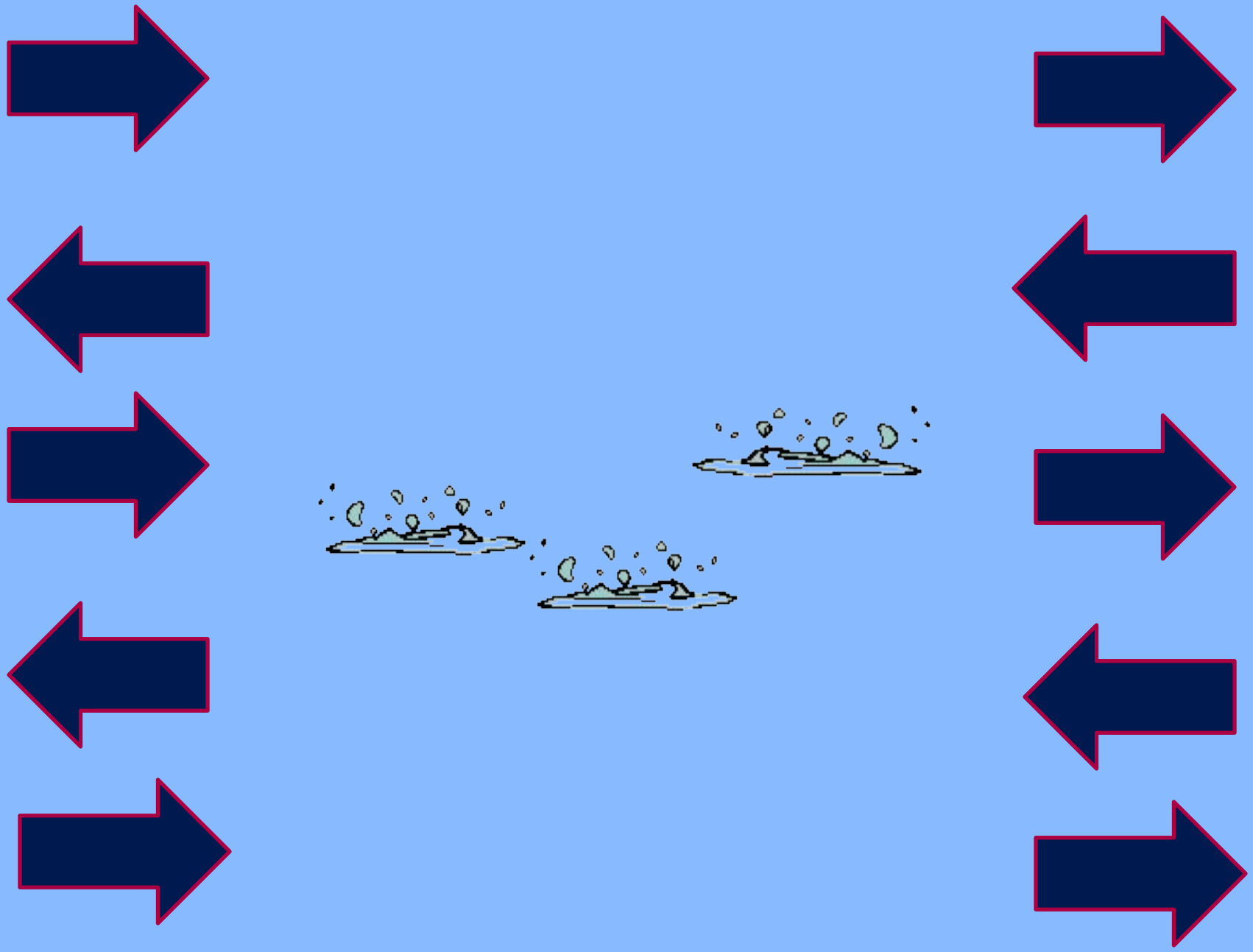

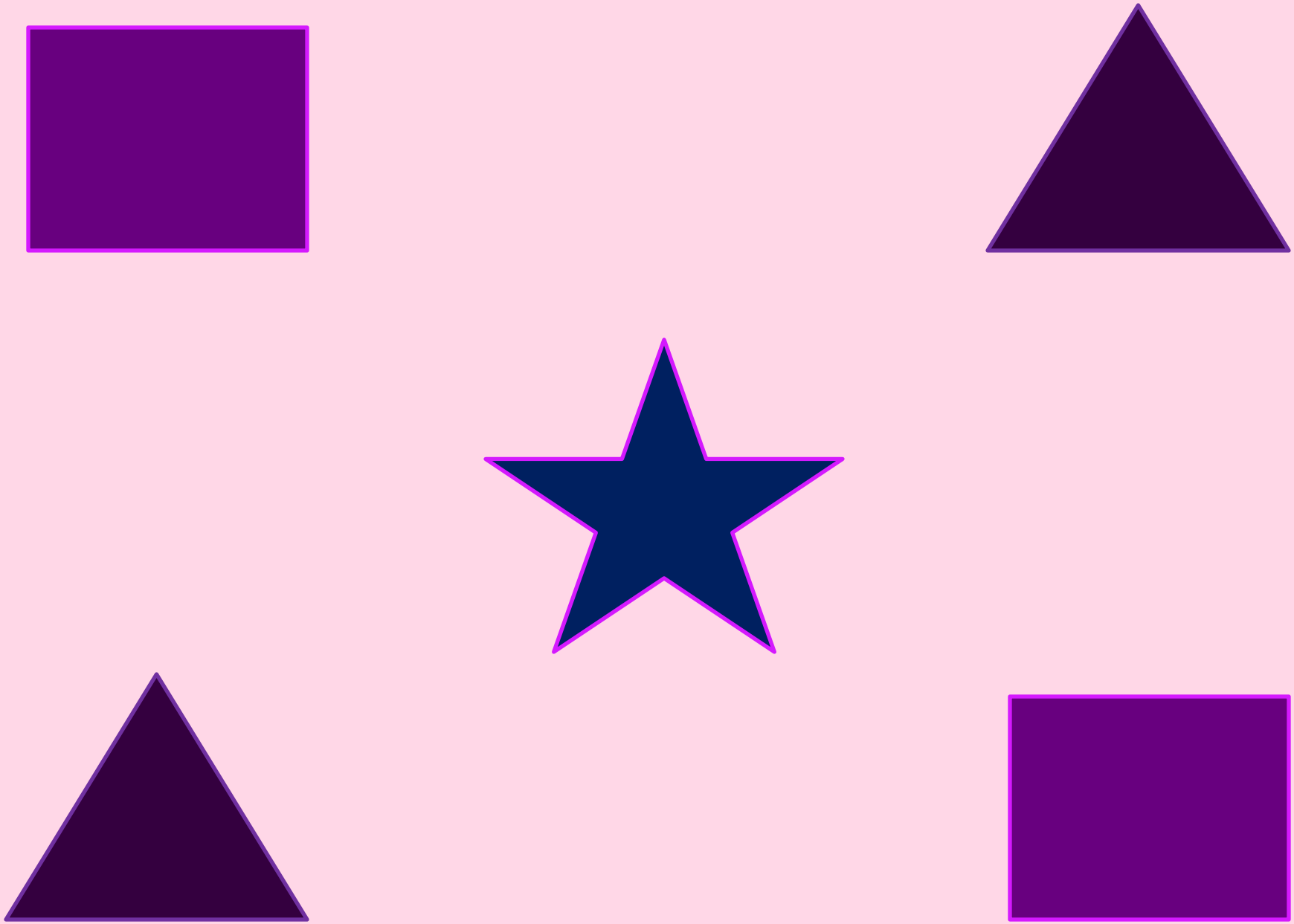

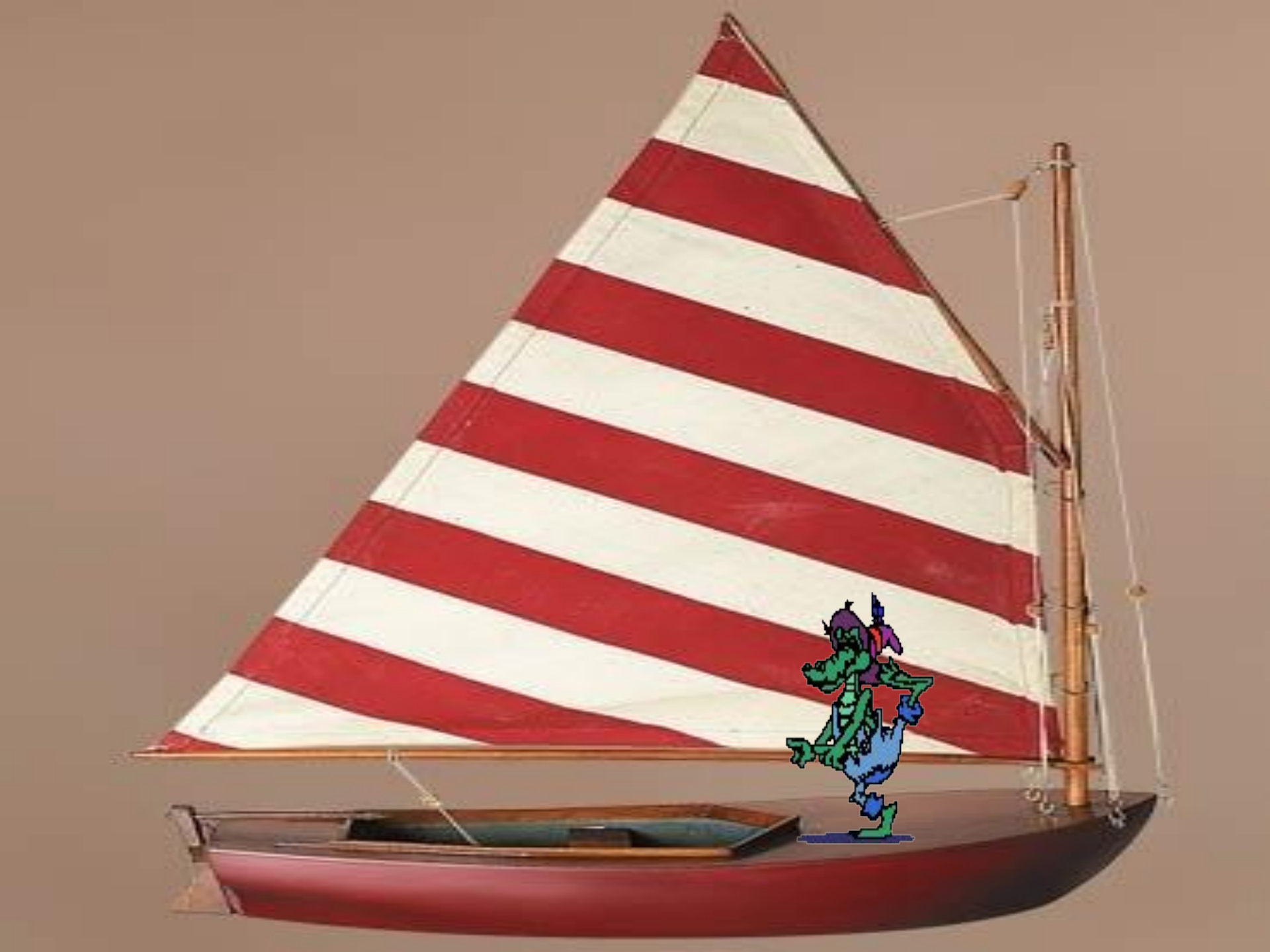

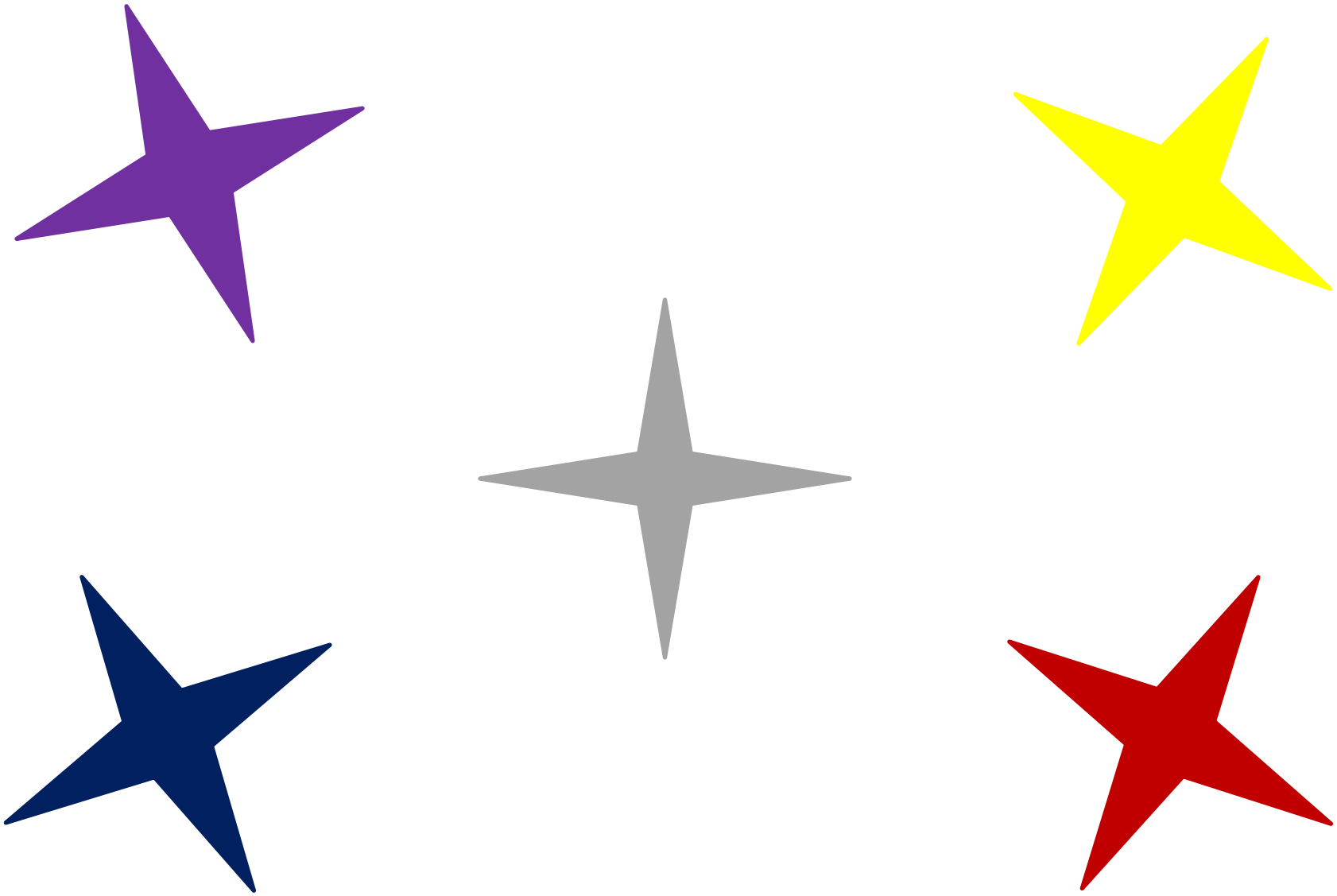

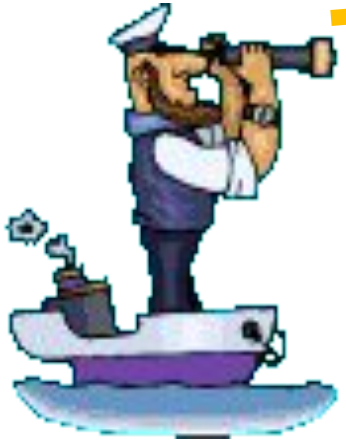

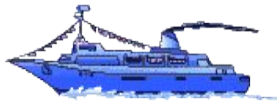

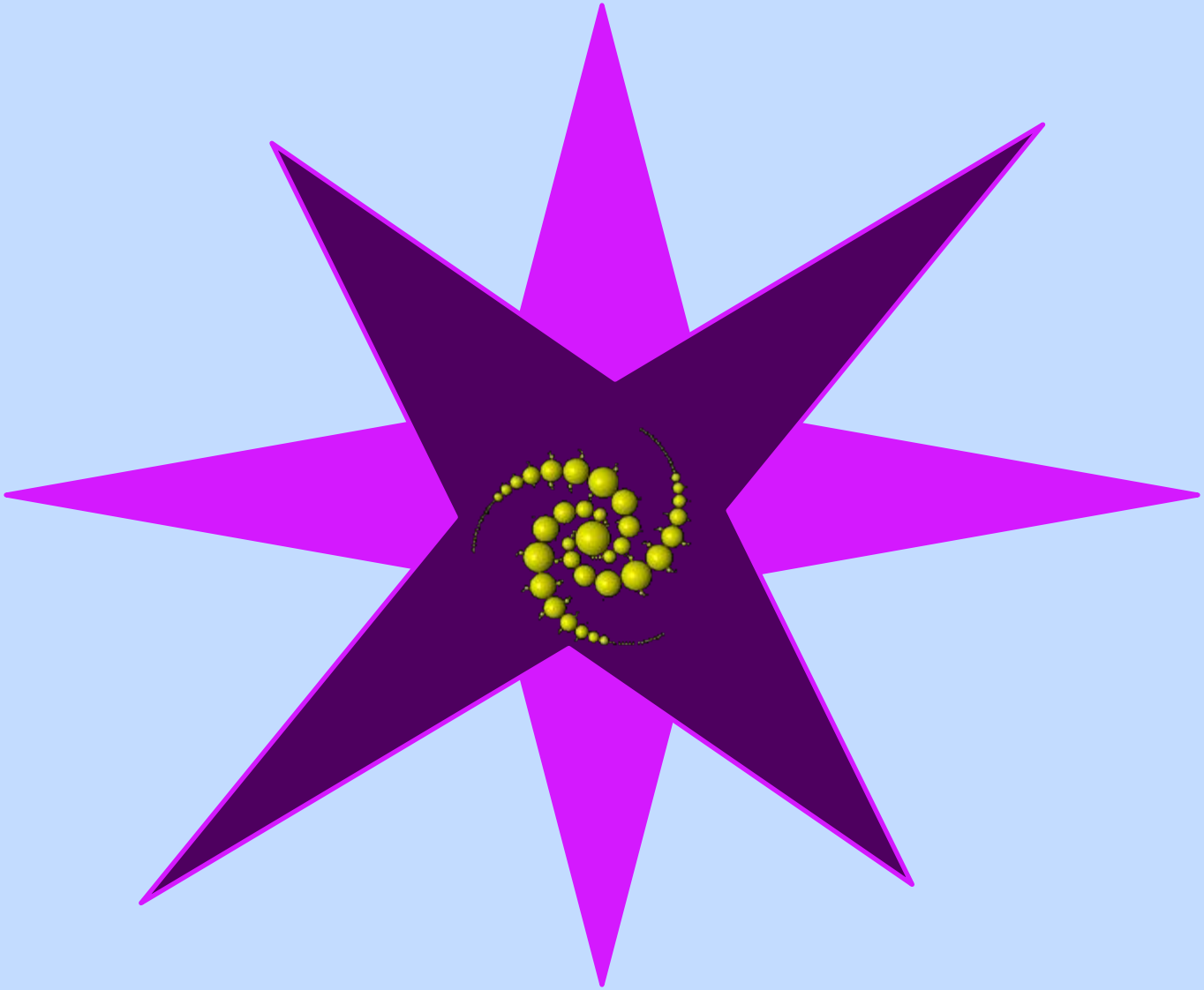

# Ребята, чтобы стать моряком, надо иметь хорошее зрение! Берегите зрение!

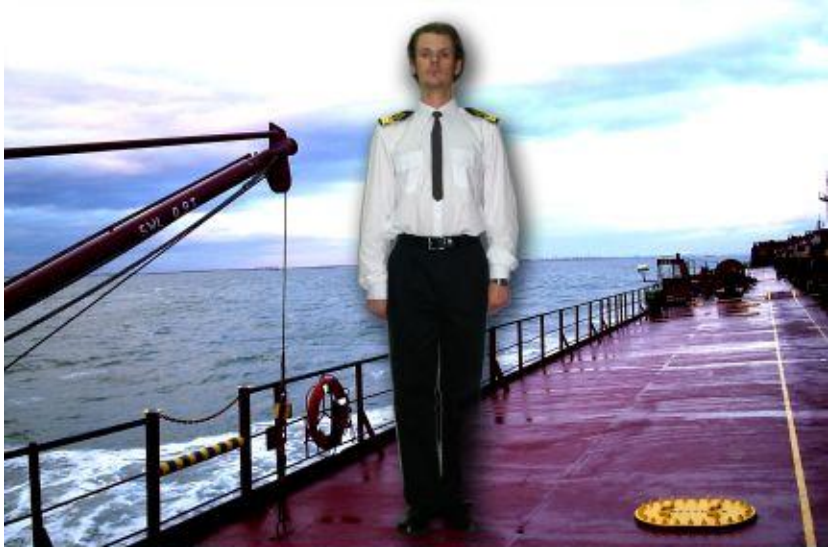

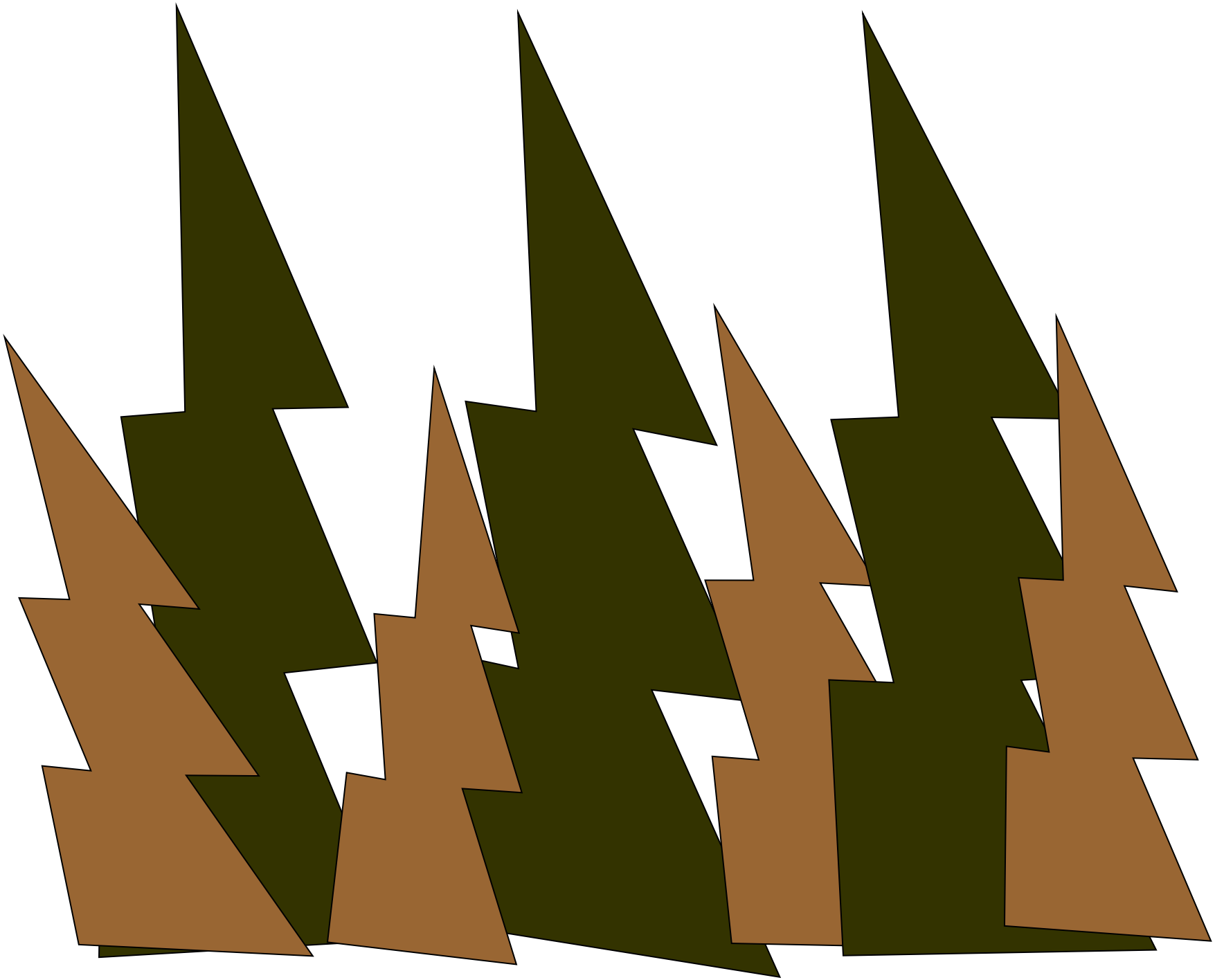

**На пути 3 большие скалы и 4 маленькие.**

**Сколько всего скал на пути?**

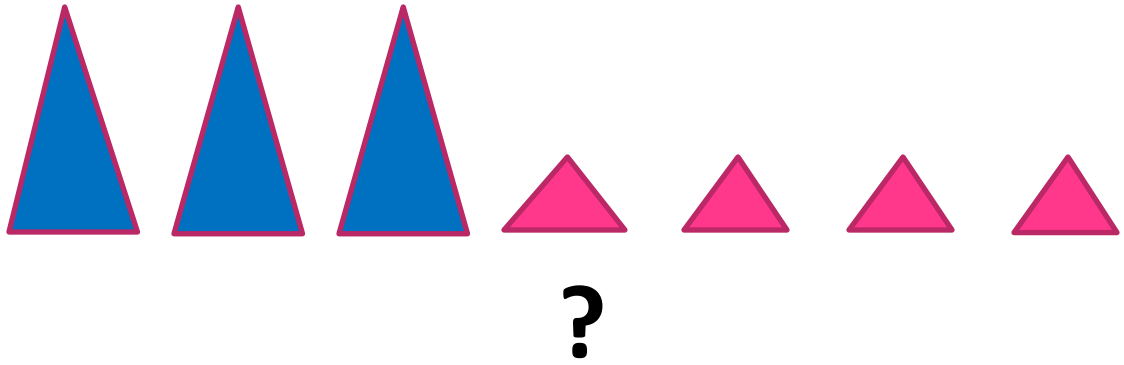


**Ответ:**

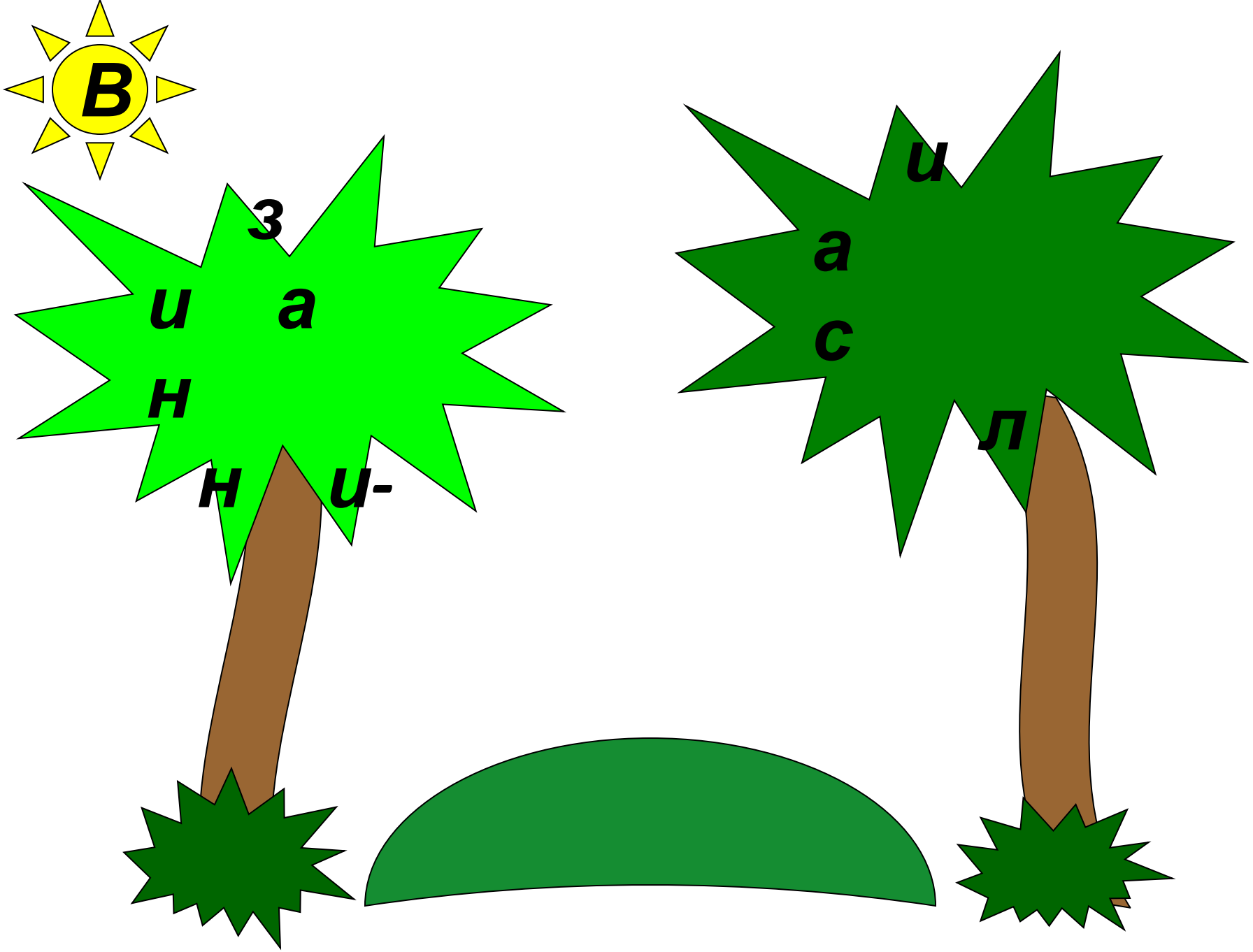
В
з
и а
н
н и-
и
а
с
л

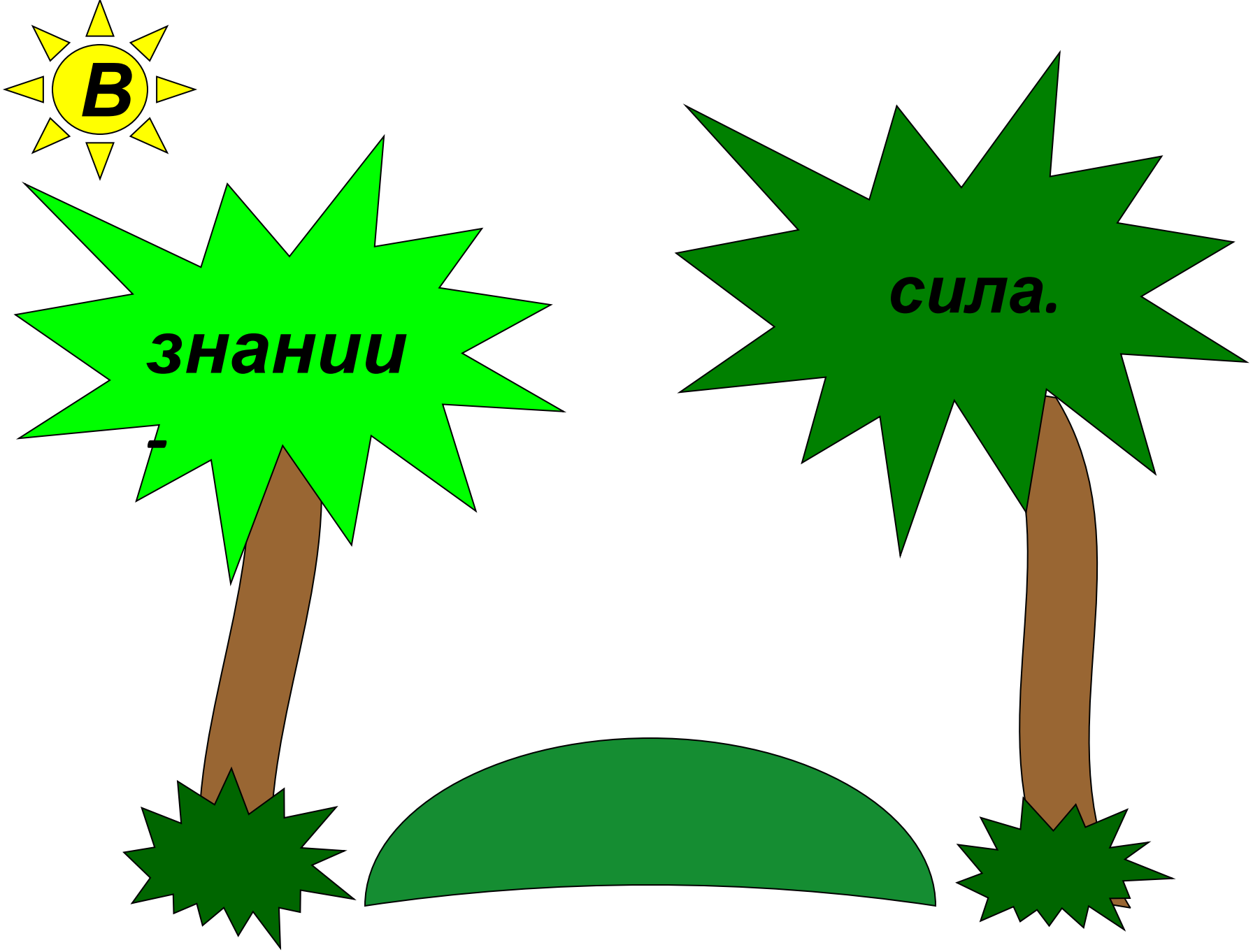
В
знании
-
сила.

# Молодцы!