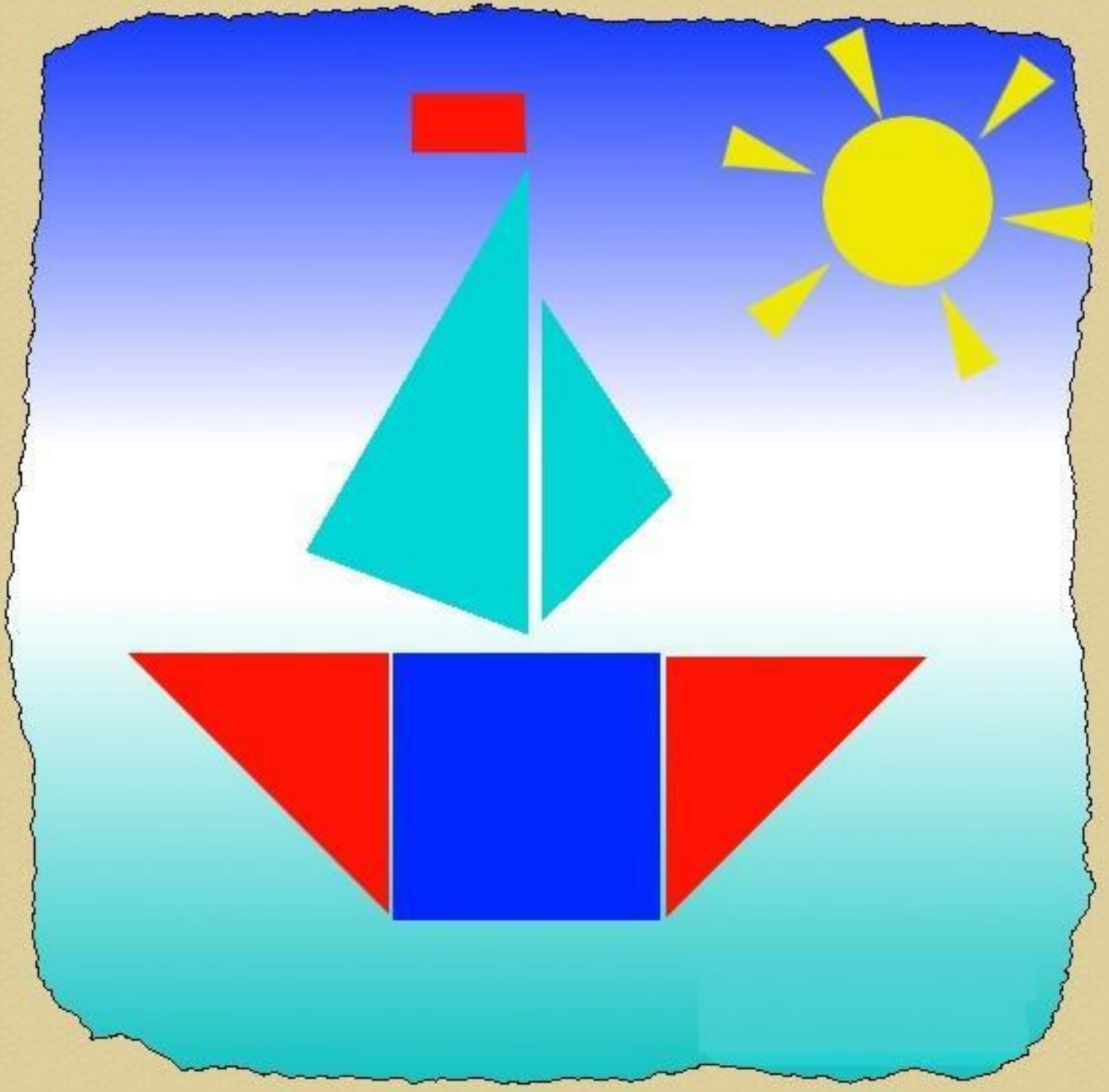

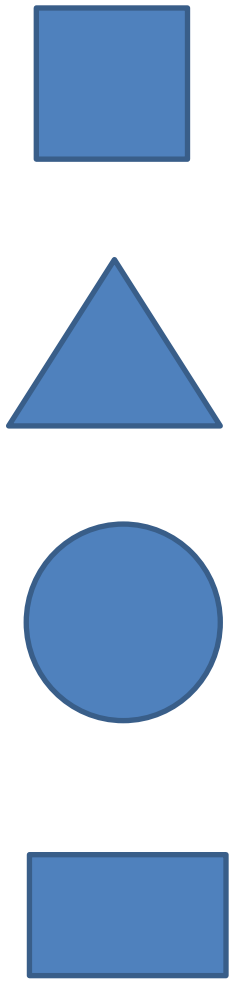

УГОЛ

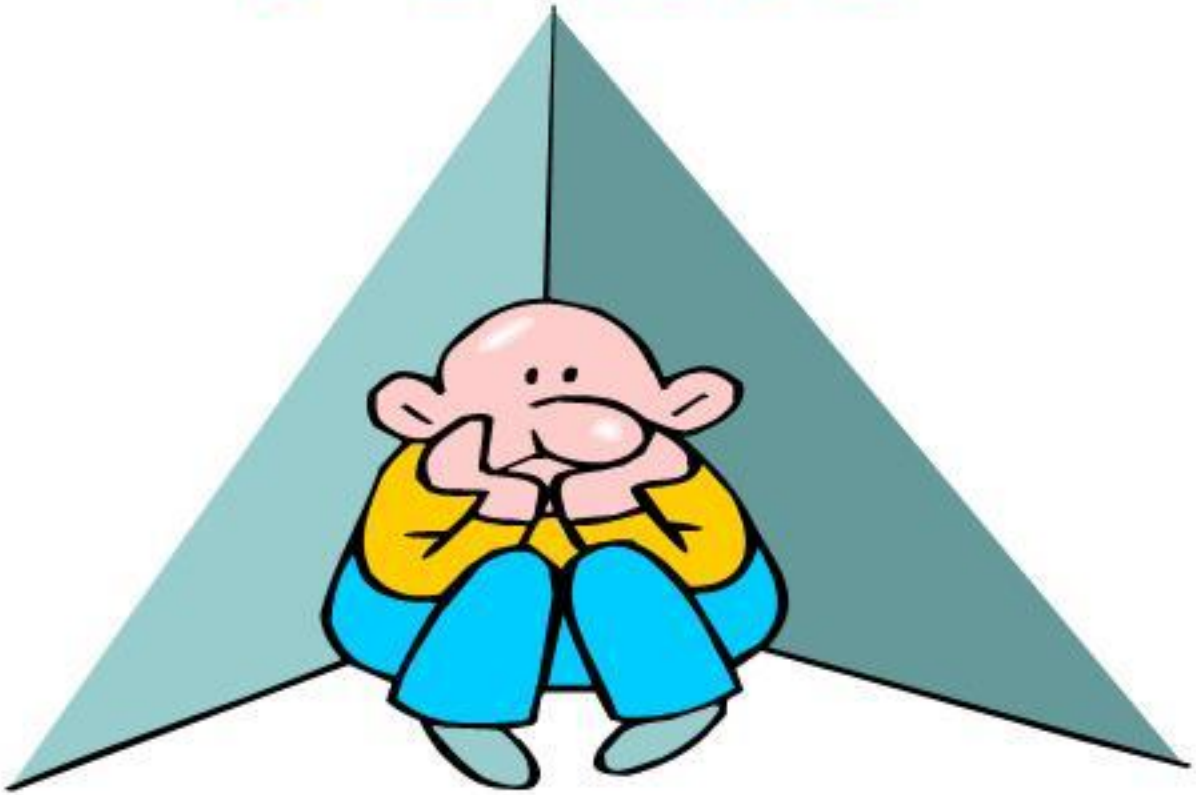

900igr.net

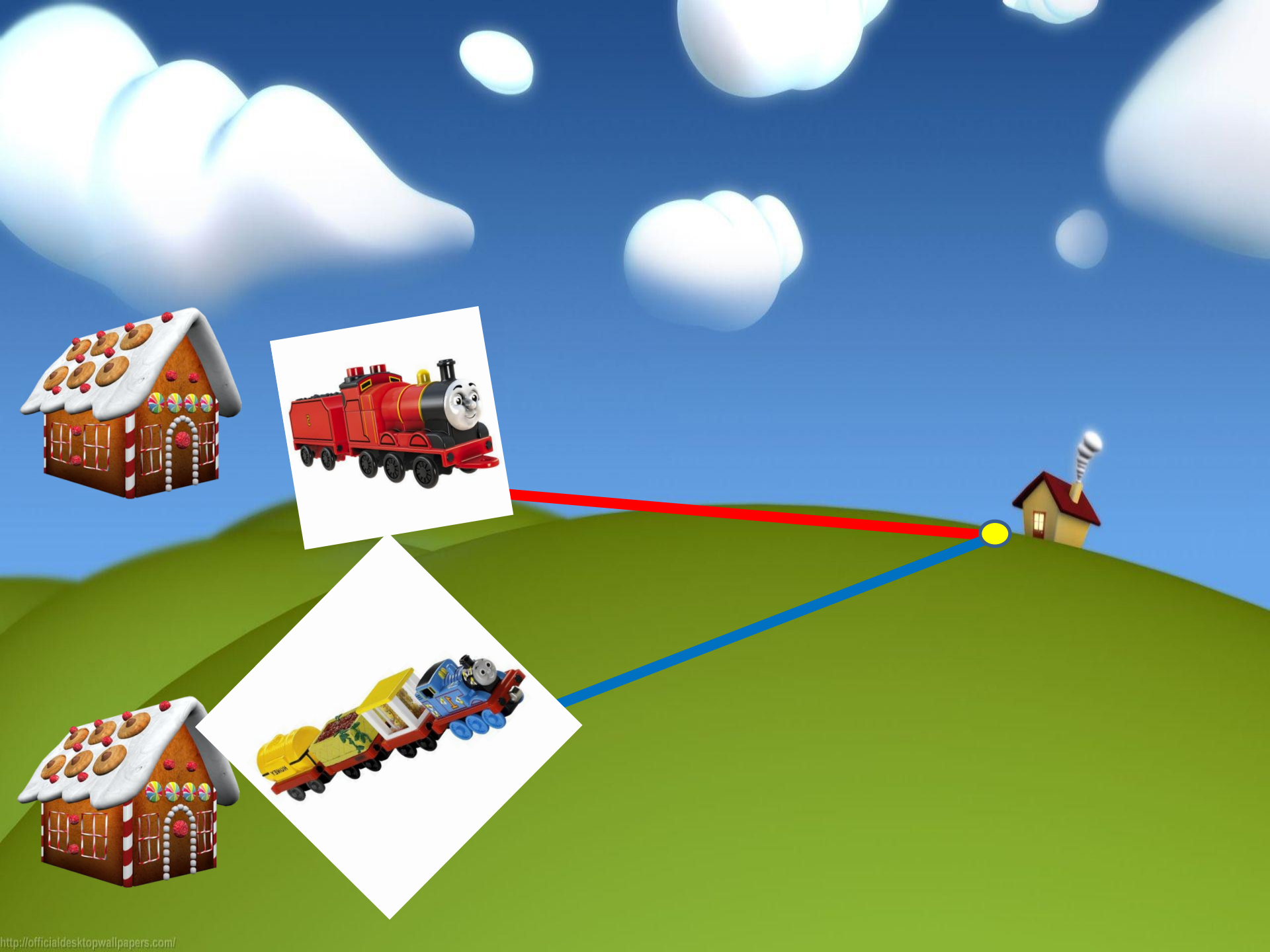
http://officialdesktopwallpapers.com/

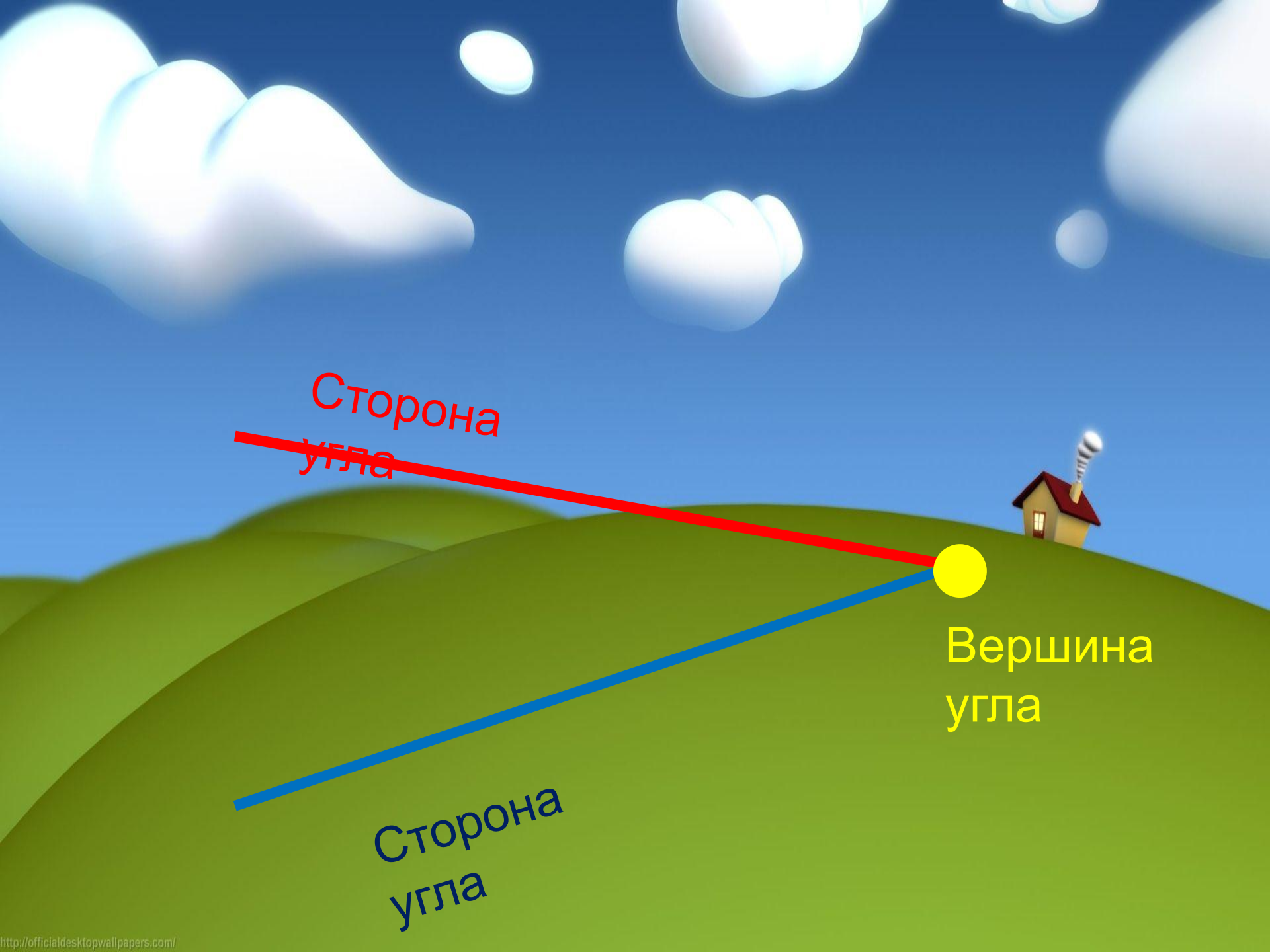

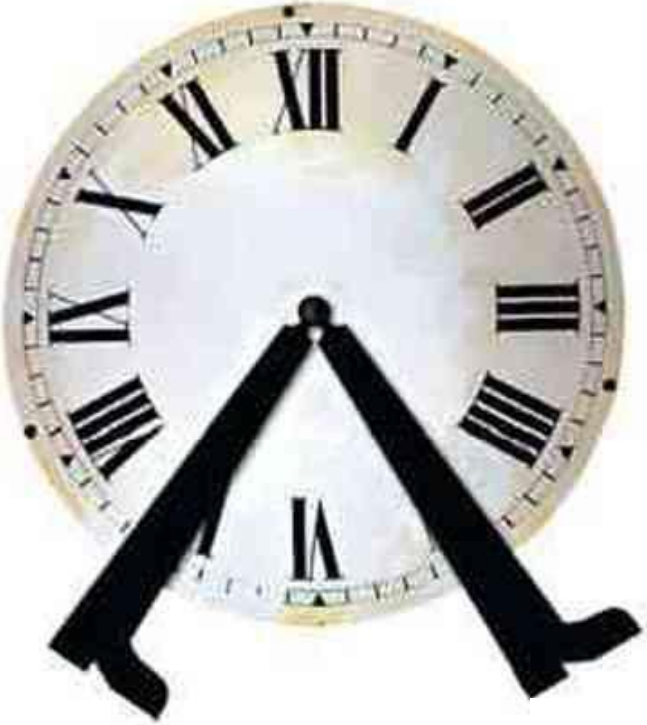

Сторона угла
Вершина угла
Сторона угла
http://officialdesktopwallpapers.com/

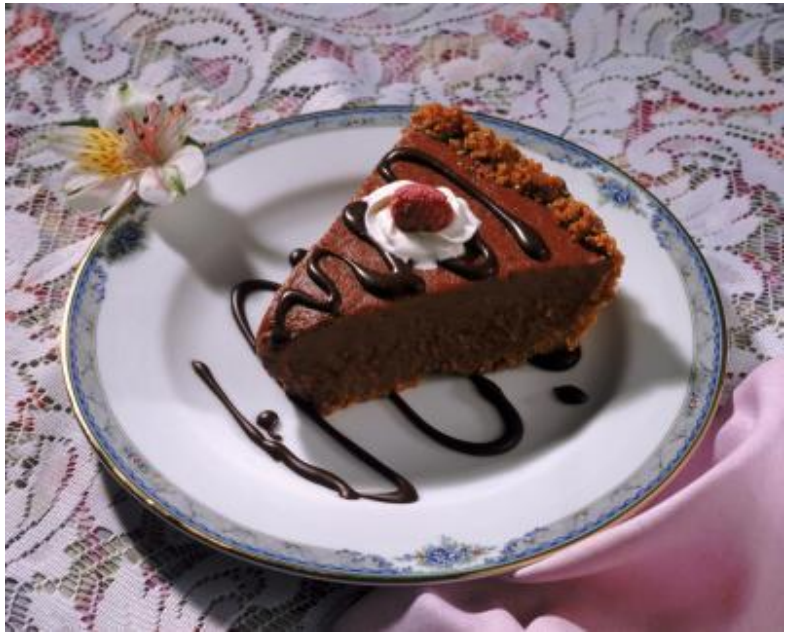

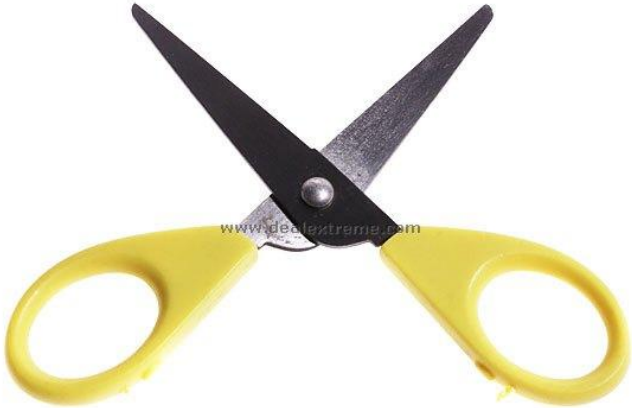
www.deeplextreme.com

Сделай также

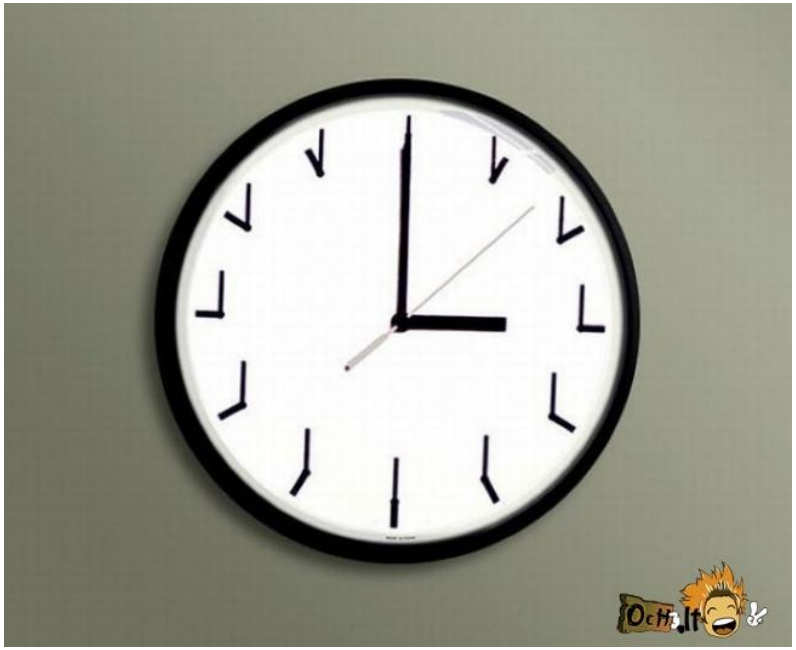

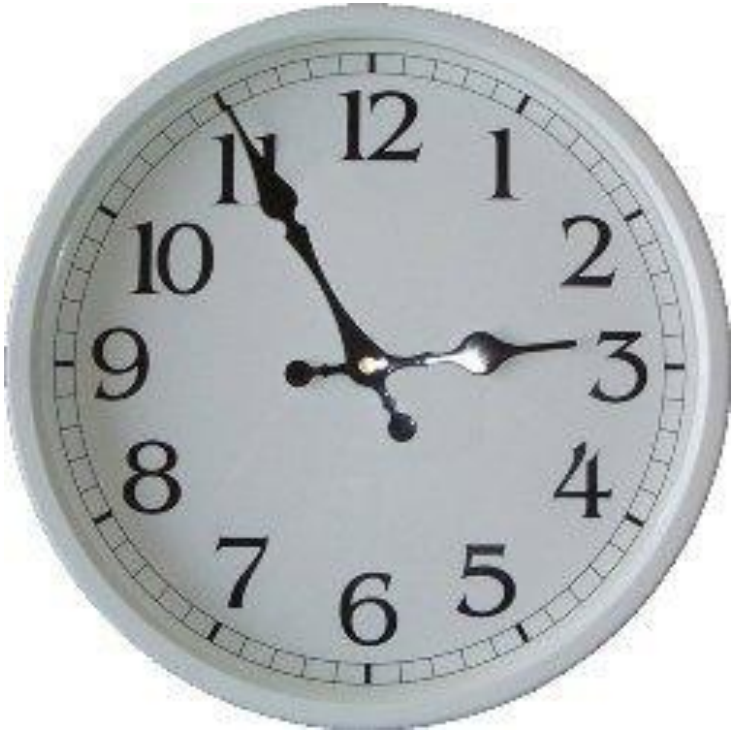

Домашнее задание:
Рабочая тетрадь
Стр.15 № 2, стр. 16 № 5, № 6.

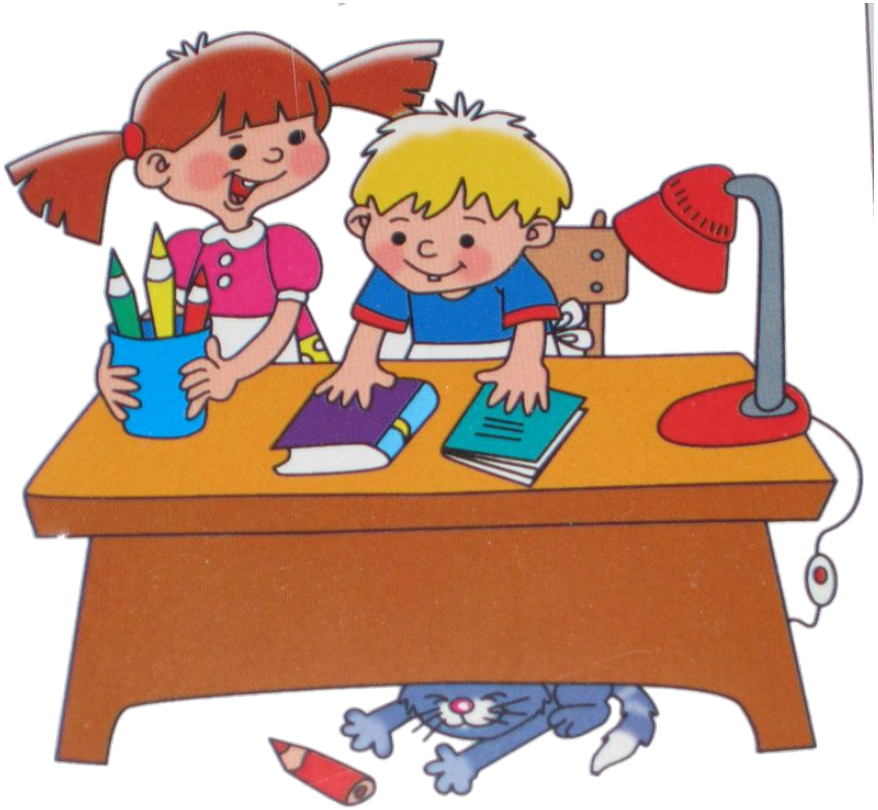