Математика

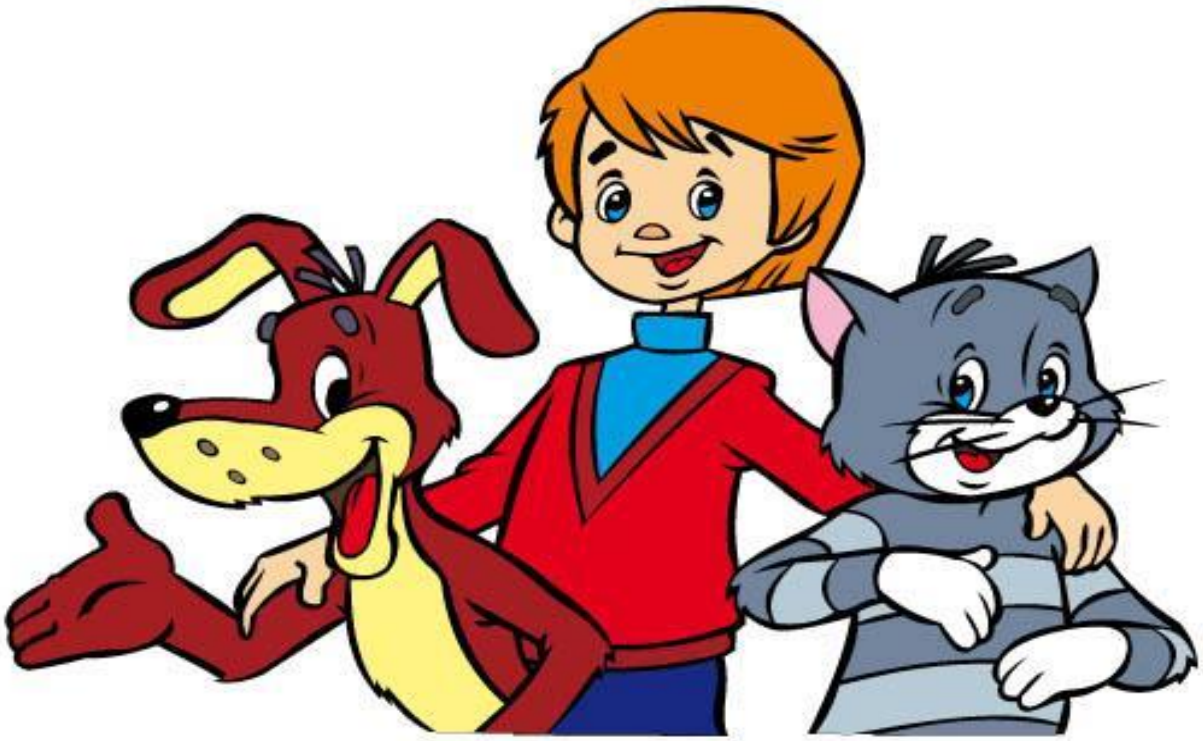

Тема урока:

Умножение и деление на *2* и *3*

Закреплени

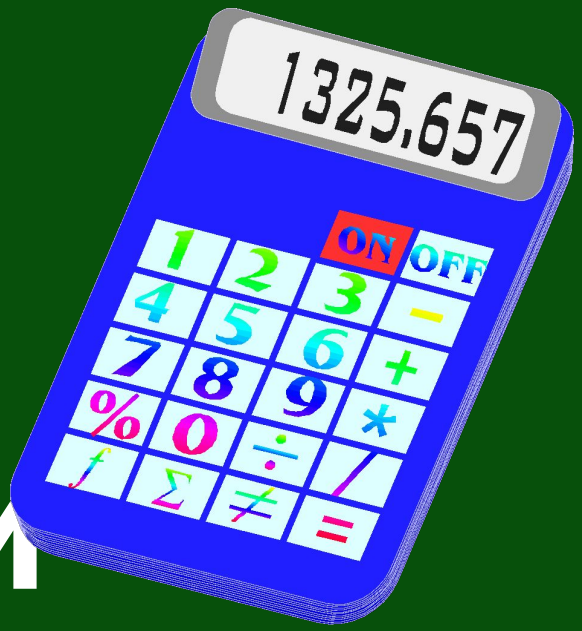

5x2

9x2

2x2

2x10-6

7x2+10

2x3+20

7x2-6

9x2+7

2x4+25

2x8+15

10x2-13

(50-17)x2

(64-36)x2

(16+18)x2

(56-30)x2

10, 18, 4, 14, 24, 26.

8, 25, 33, 31, 7.

66, 56, 68, 52.

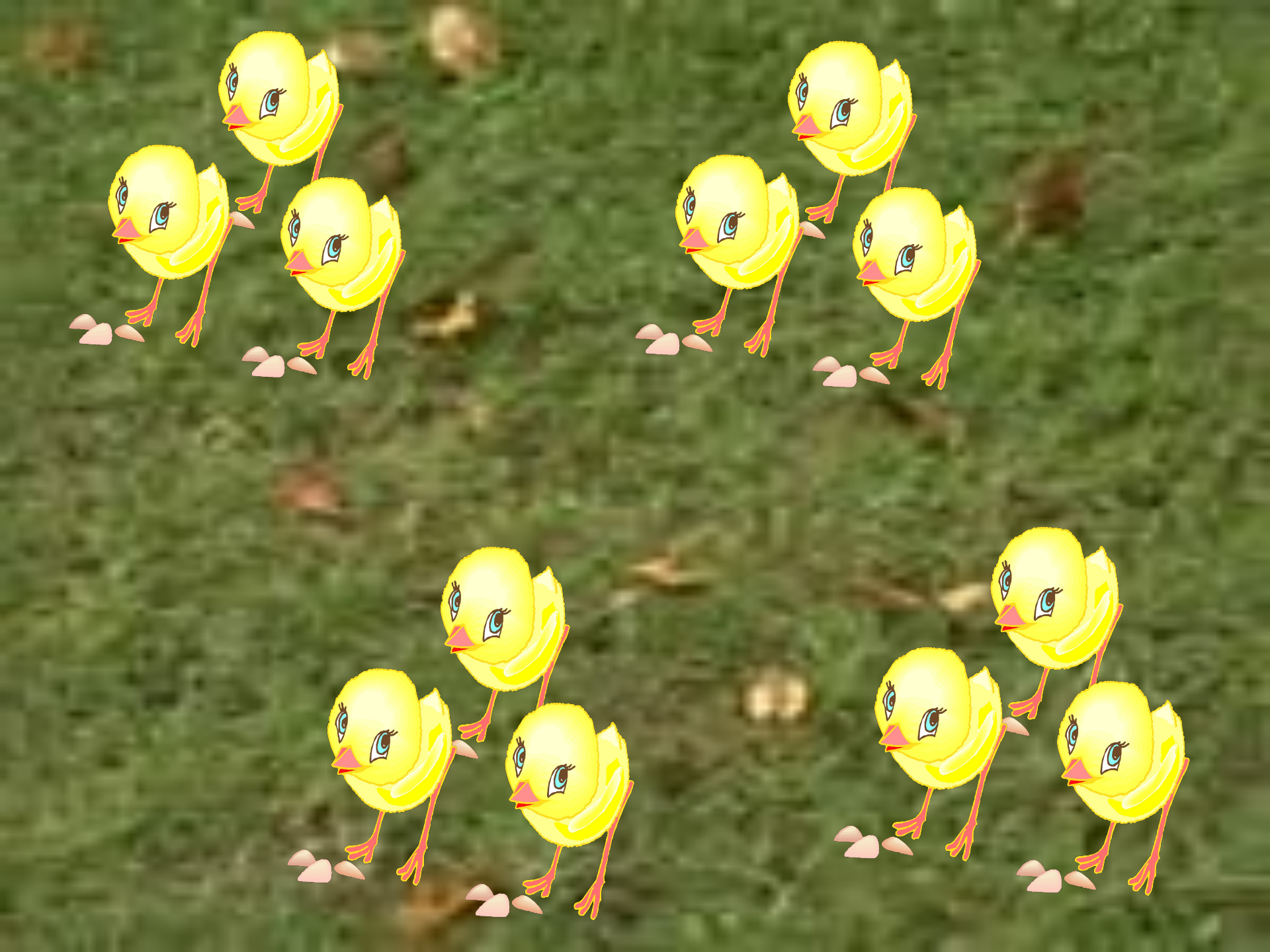

8 крольчат рассадите в клетки по 2

Сколько … ?

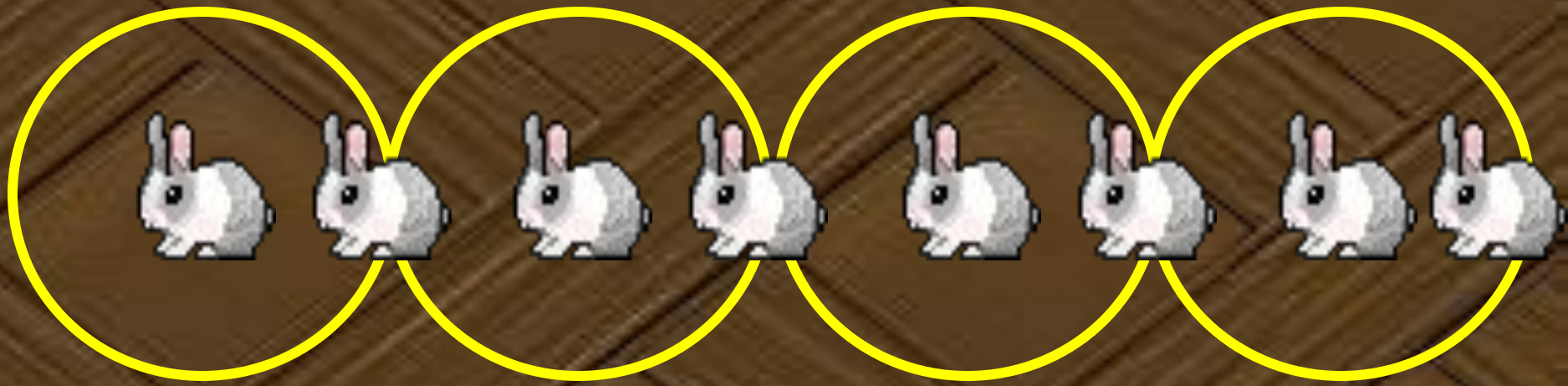

Сколько прямоугольников на рисунке?

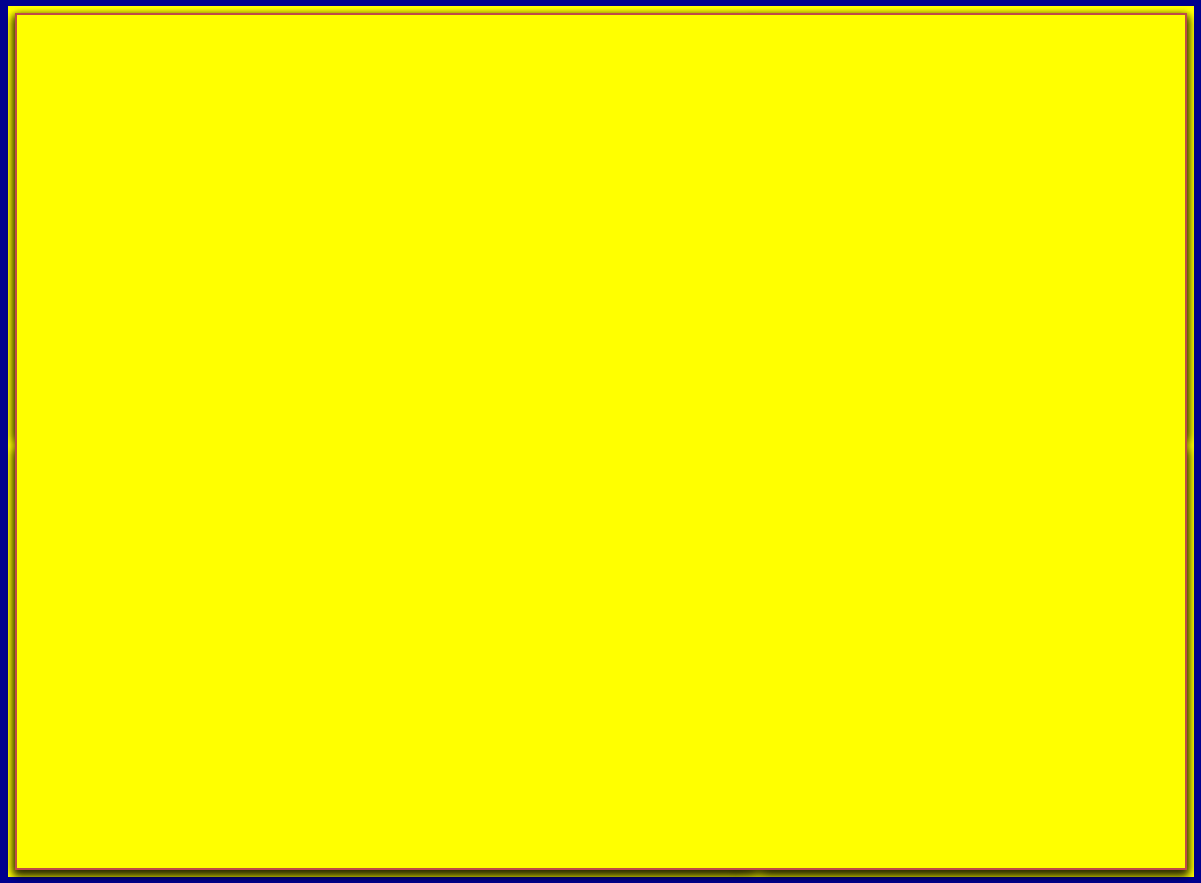

? на 3 м больше

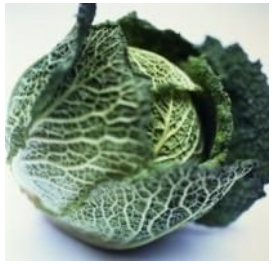

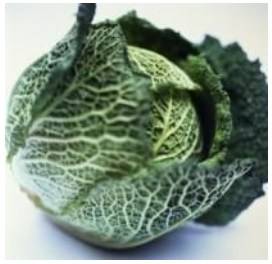

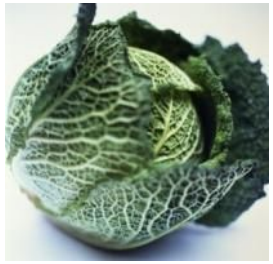

Р- ?

4 м

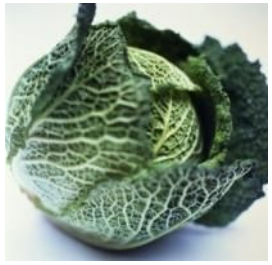

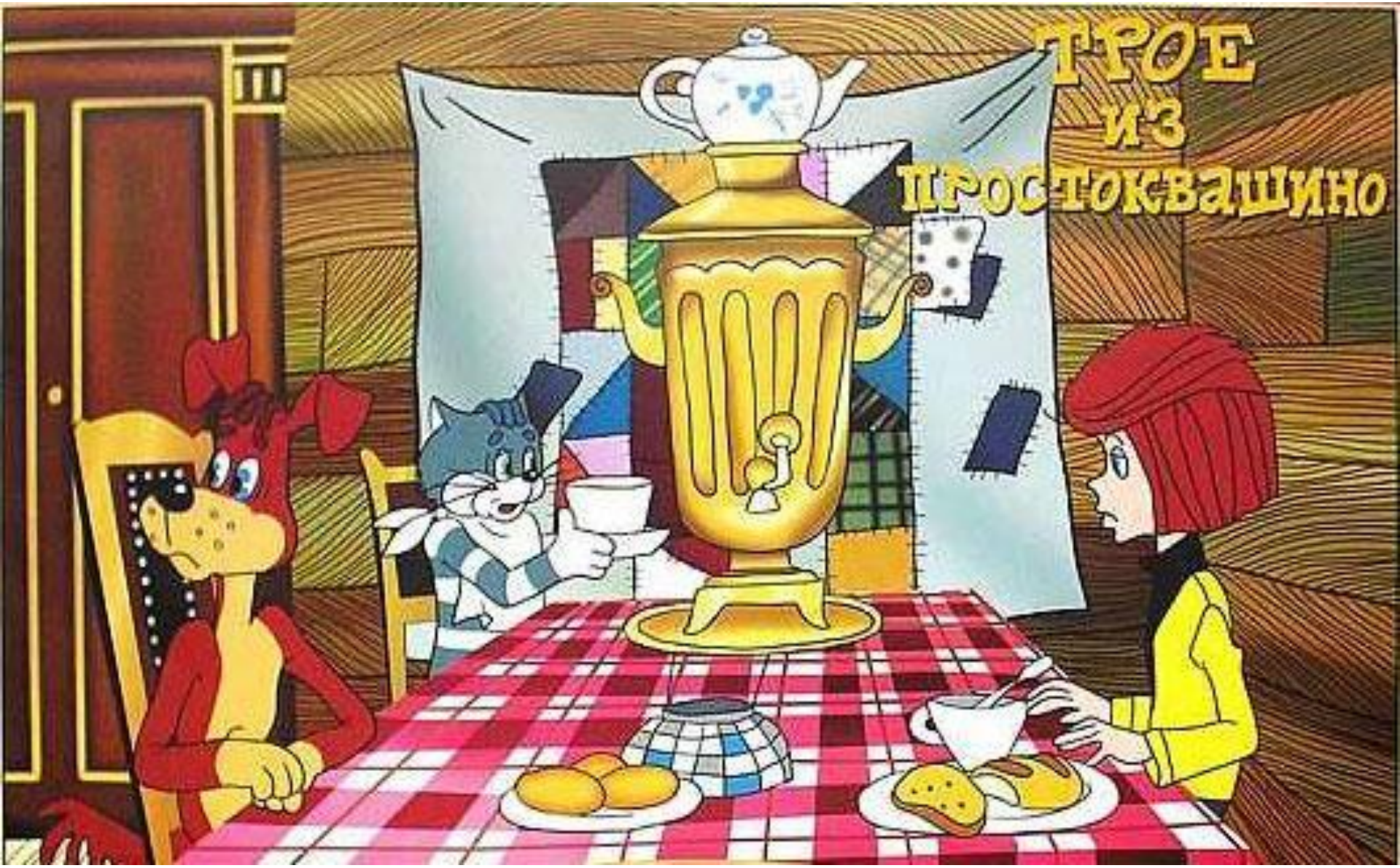
ТРОЕ
ИЗ
ПРОСТОКВАШИНО

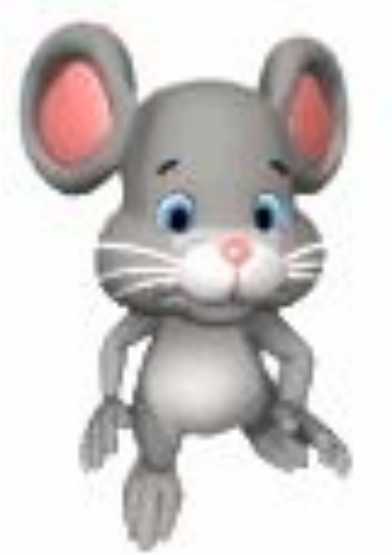

10

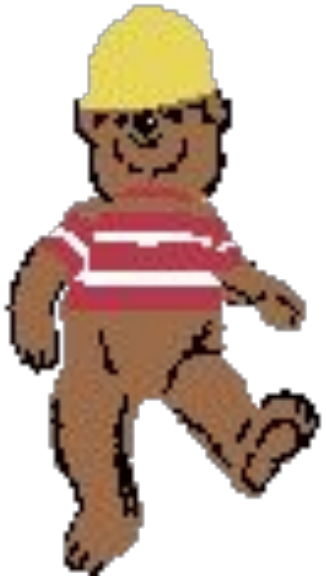

14

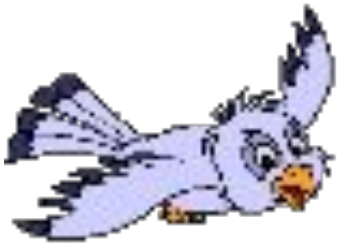

8

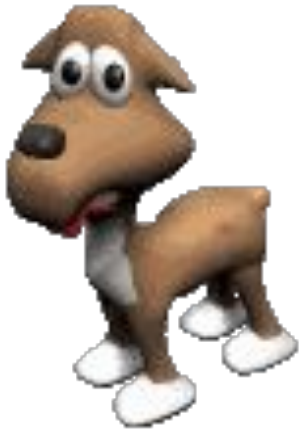

18

Спасибо всем за урок!

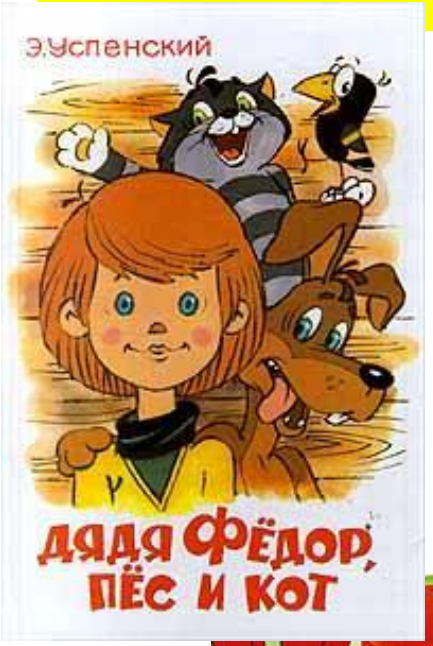

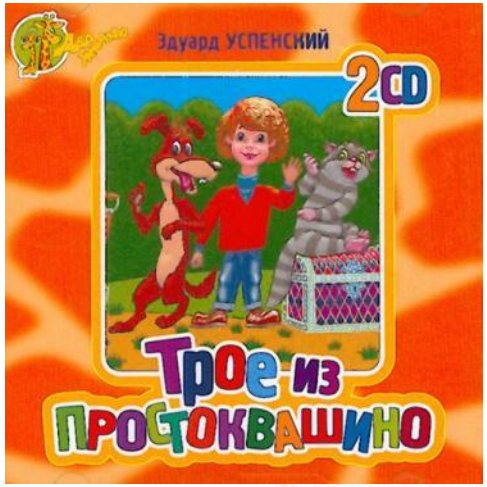

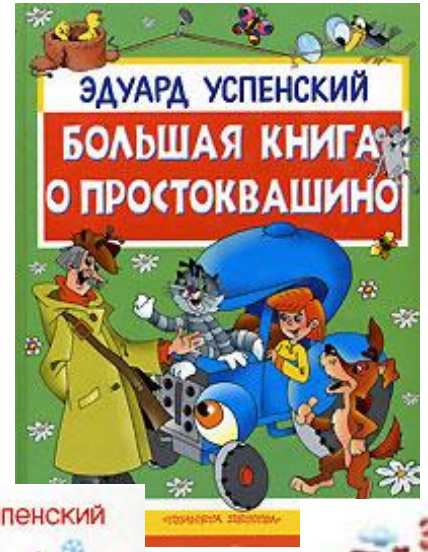

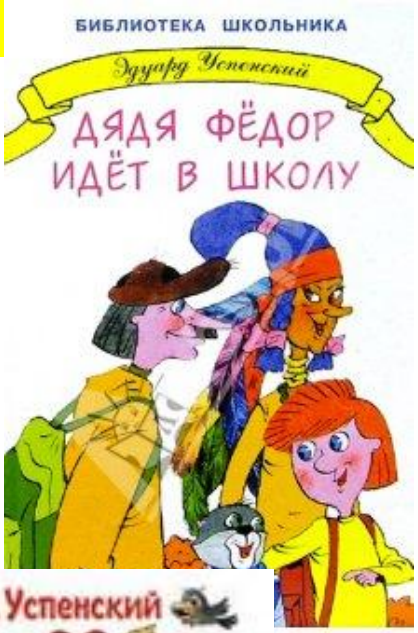

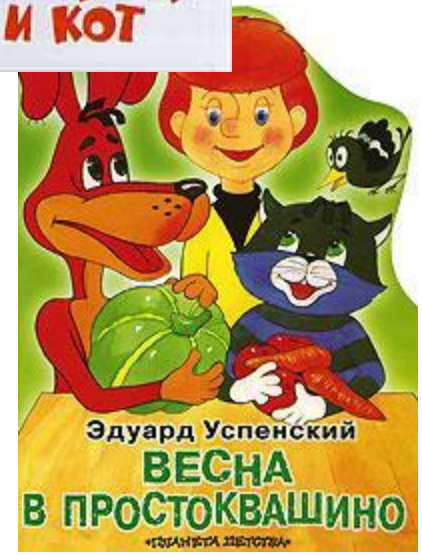

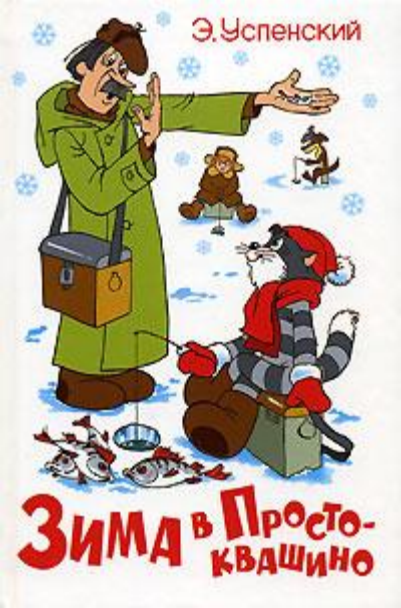

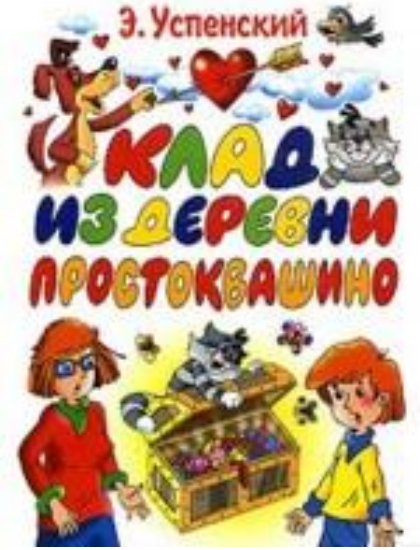