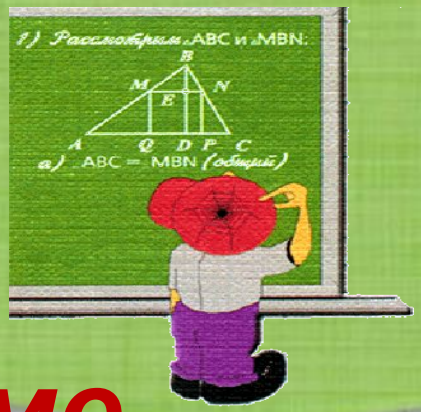

Урок по теме «Координатная плоскость»(6 класс)

МОБУ «Новочеркасская СОШ»

Булдакова Л.П.

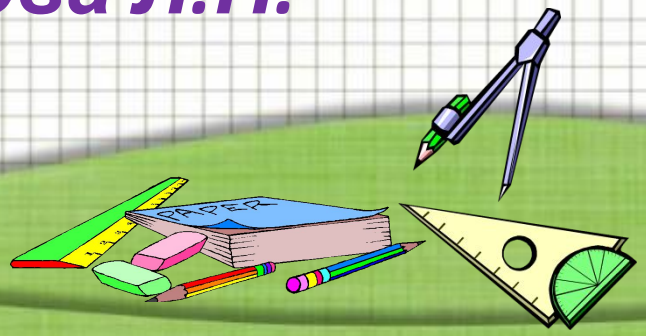

Цель урока -отработать основные понятия и определения темы, навыки построения точек на координатной плоскости и определения координат точек.

Задачи урока: - развить навыки построения точек по заданным координатам и определения координат точек по алгоритму;

- развить умения работы с тестовыми заданиями;

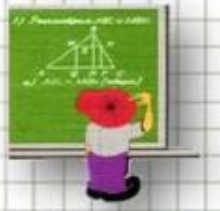

Тестовая работа

- **1. Под каким углом пересекаются координатные прямые, образующие систему координат на плоскости?**
- *А)под острым углом ; б) под прямым углом*
- *В) под тупым углом ; г) под развернутым углом*
- ***2.**

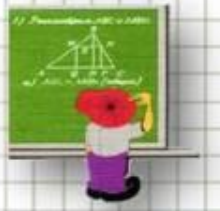

Как называется горизонтальная прямая?*
- а) аппликата ; б) ордината ; в) абсцисса ; г)биссектриса

- ***3. Как называется вертикальная прямая?***
- ***А)ордината ; б) абсцисса ; в) аппликата; г) биссектриса***
-

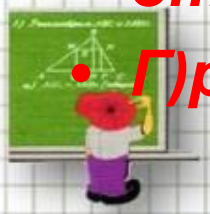

- ***. 4. Как называют точку пересечения этих прямых?***
- ***А)начало всех начал; б) середина; в)начало отсчета***
- ***Г)разделитель***

- ***5. Как называют пару чисел, определяющих положение точек на плоскости?***
- ***А)координаты точки; б)числа на плоскости***
- ***В) числа для точки ; г)показатели точки***

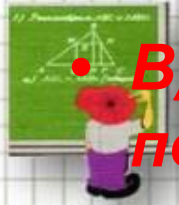

- ***. 6. Что показывают стрелки на координатных прямых?***
- ***А)Что прямые можно продолжить; б) Положительное направление***
- ***В)Отрицательное направление; г) Ничего не показывают***

- ***7. В какой четверти может находиться точка, имеющая координаты с разными знаками?***
- ***А)в 1 или во 2; б) только во 2 ; в)во 2 или в 3***
- ***Г) во 2 или в 4***
- ***8.**

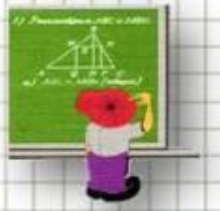

Как правильно записываются координаты?*
- ***А) (х;у) б)(у;х) в)х, у г)в любом порядке***

Проверь себя

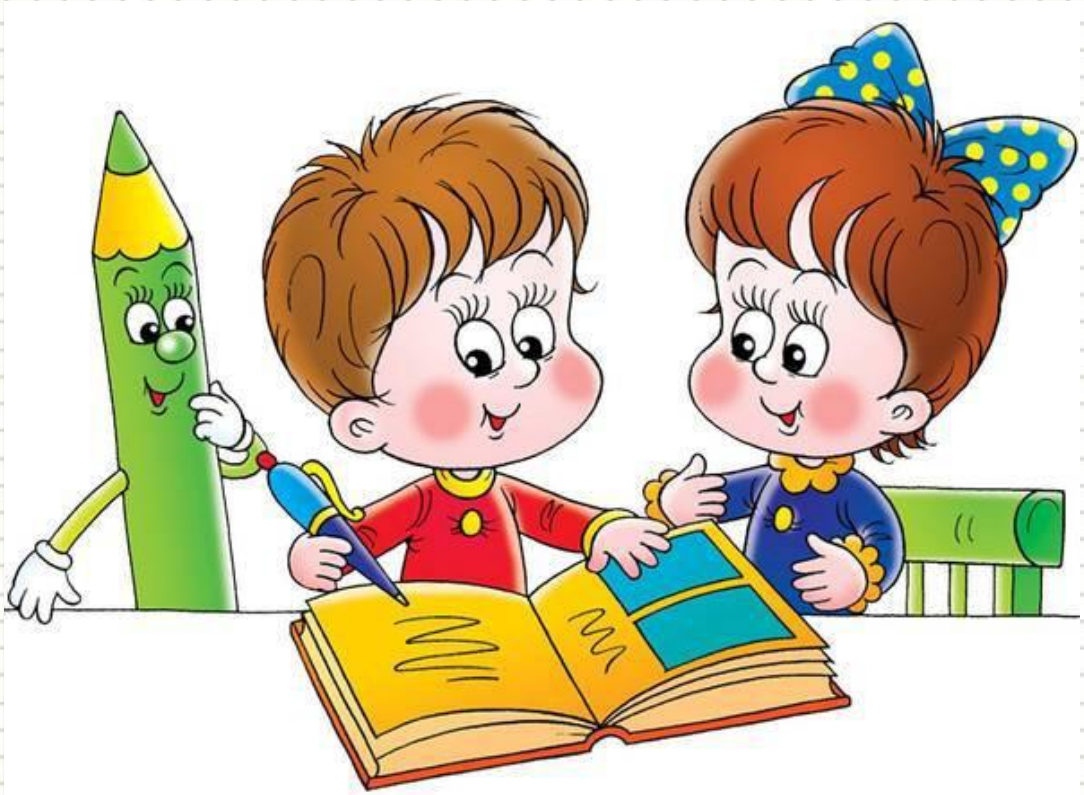

- 1б
- 2в
- 3а
- 4в
- 5а
- 6б
- 7г
- 8а

Ответь на вопрос

1.

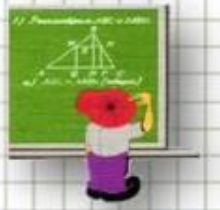

Выбери точки расположенные левее оси ординат A(-2;-3), B(5;16), C(-7;-9), D(-5;1), E (7;0).
2. Выбери точки расположенные ниже оси абсцисс A(-2;-3), B(5;16), C(-7;-9), D(-5;1), E (7;0).
3. Выбери точки расположенные правее оси ординат A(-2;-3), B(5;16), C(-7;-9), D(-5;1), E (7;0).

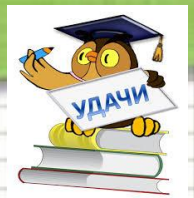

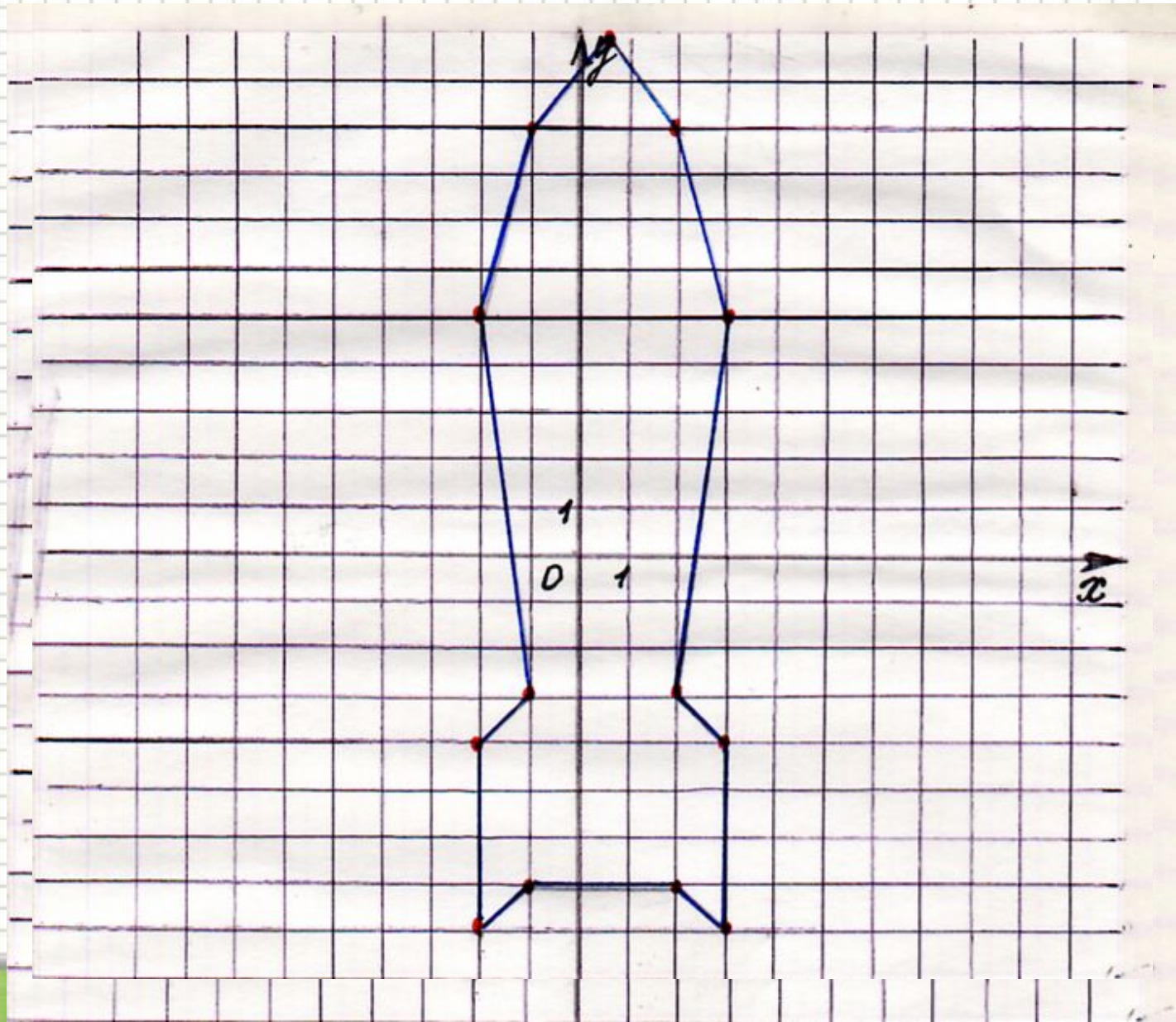

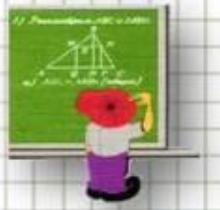

На координатной плоскости построена «ракета». Назовите координаты выделенных точек и сделайте соответствующие записи в тетрадях.

Выполни

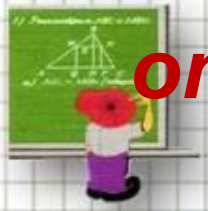

- Постройте на координатной плоскости четырехугольник АВСД, координаты его вершин: А(-2;4) В (6;4) С(6;-2) Д(-2;-2). Измерьте стороны полученного четырехугольника и найдите его площадь и периметр. Укажите координаты точки пересечения отрезков АС и ВД.

Построй рисунок

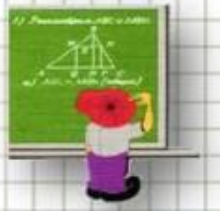

- (1;2) (3;4) (7;5) (9;4) (14;0) (20;-6) (10;0) (9;-2) (9;-4) (6;-4) (7;-3) (7;-2) (2;-2) (2;-4) (-1;-4) (0;-3) (0;0) (-5;4) (-7;4) (-8;5) (-6;7) (-5;7) (1;2) глаз (-6;6). О чем помнить нам надобно при выполнении этого задания?
- *(Кто быстрее и красивее)*

Задание на дом

- №.437
- №428

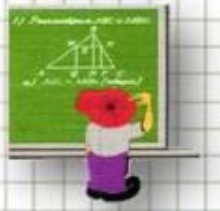

(а;в)

Источники

- Учебник Математика 6кл. Зубарева И.И
- Мордкович А.Г
- .Пособие для учителя.
- Сеть интернет

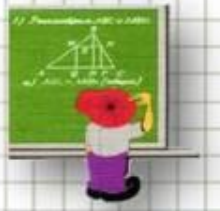