УРОК-ПРЕДСТАВЛЕНИЕ по математике в 1 классе

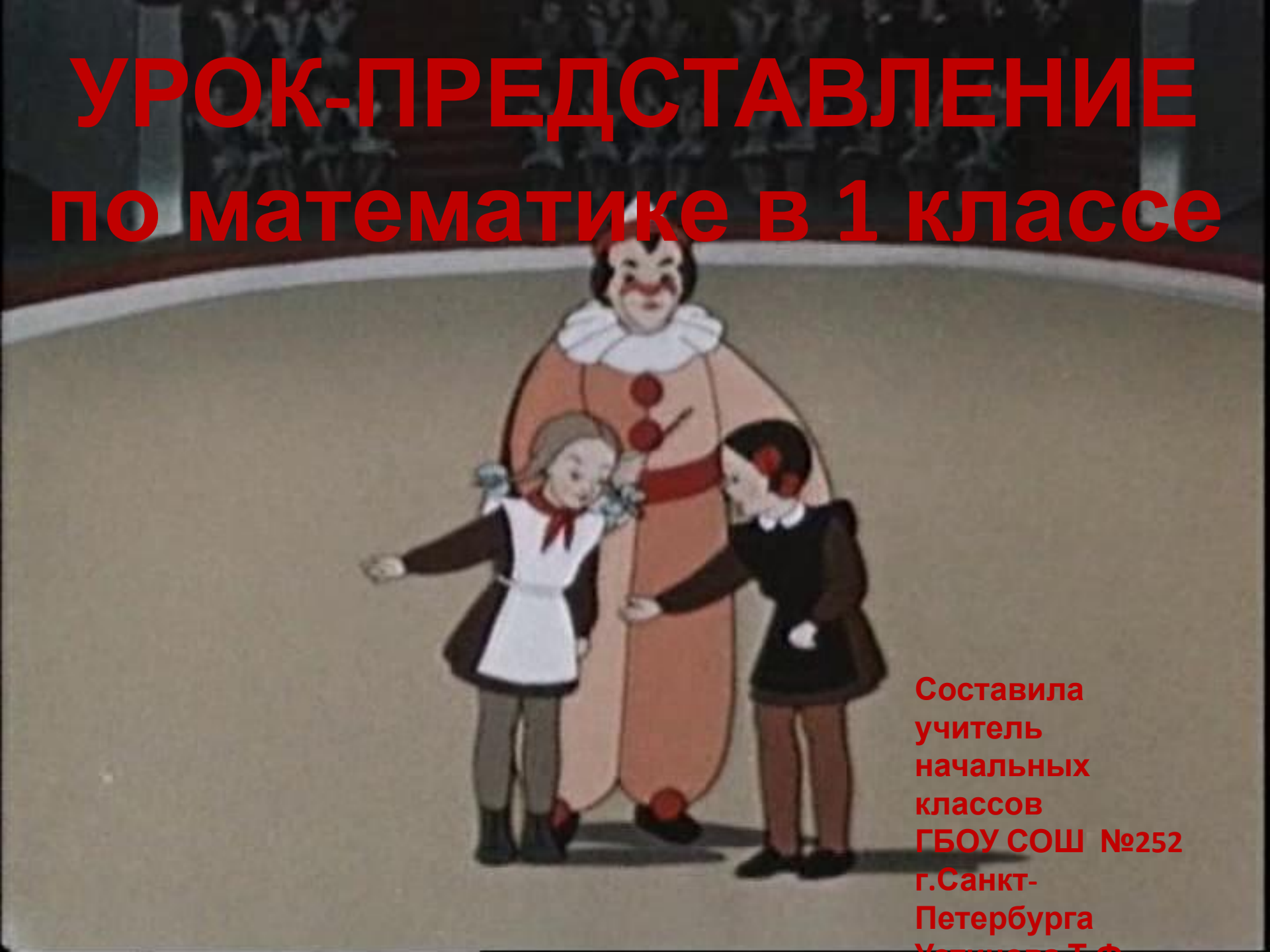

Составила учитель начальных классов ГБОУ СОШ №252 г.Санкт-Петербурга

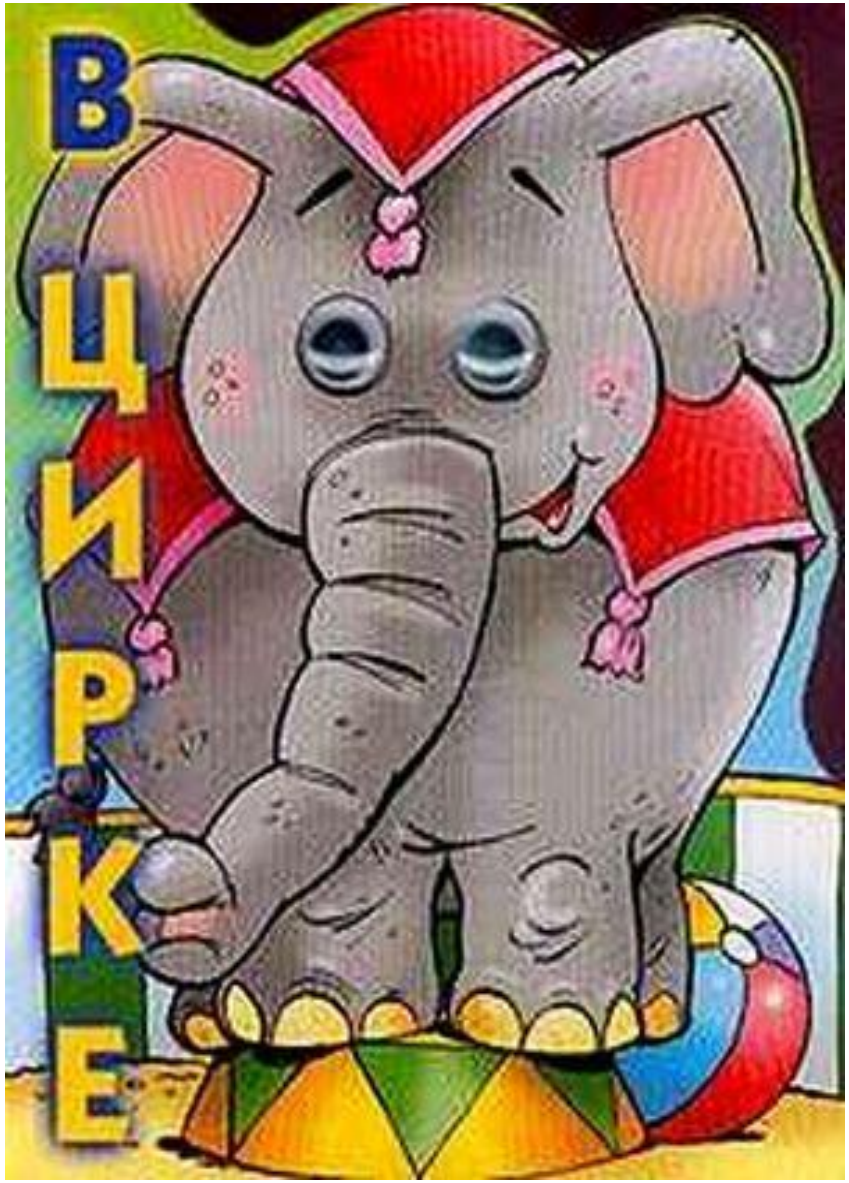

1 2 3 4 5 6 7 8 9 10

6

4

8

3

10

6

7

5

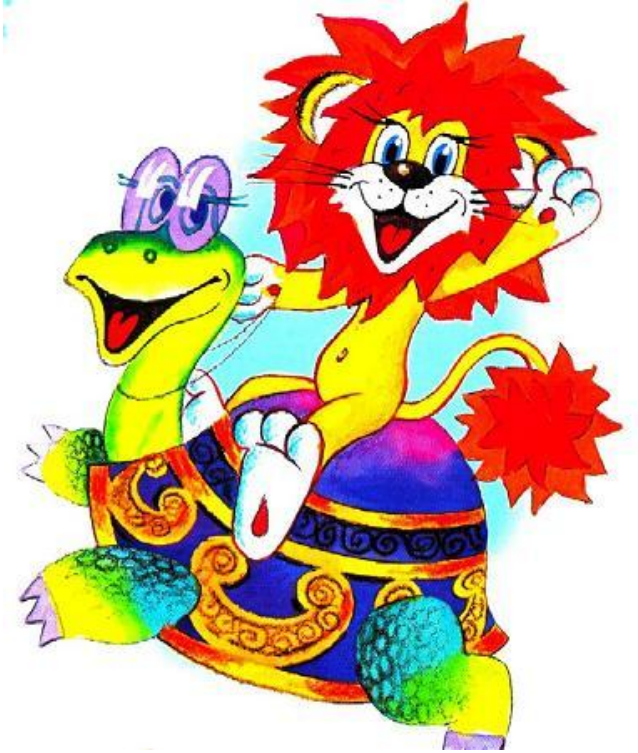

5+1=

7-1=

3+3=

3+2=

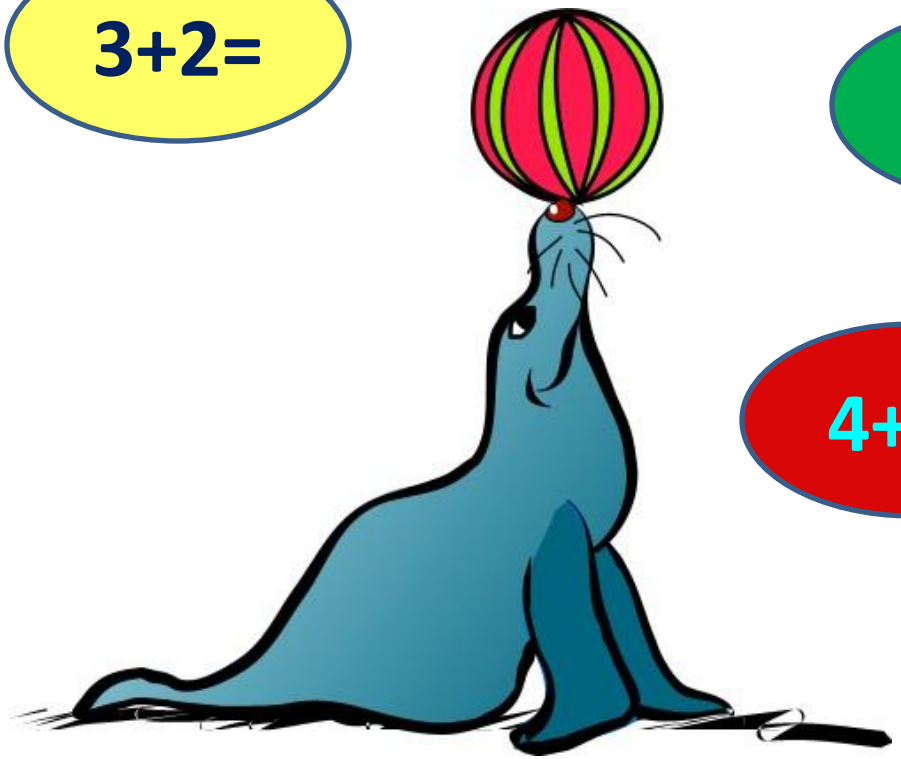

9-1=

2+2=

4+1=

10-1=

6+2=

8-1=

1+1=

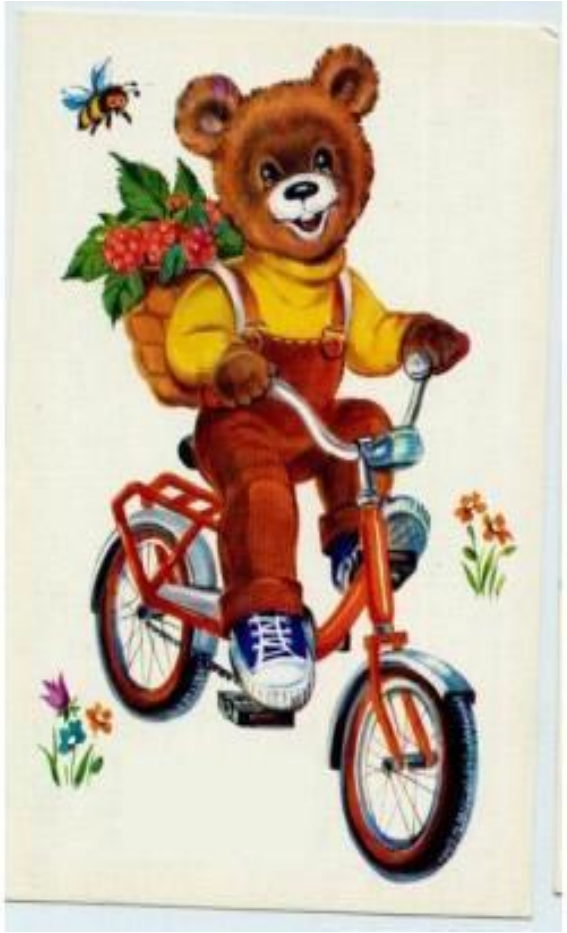

5
см

?
см

на 2 см
короче

5+4=

6-1=

8+2=

8-0=

9+1=

4+3=

2+4=

3+5=

7-6=

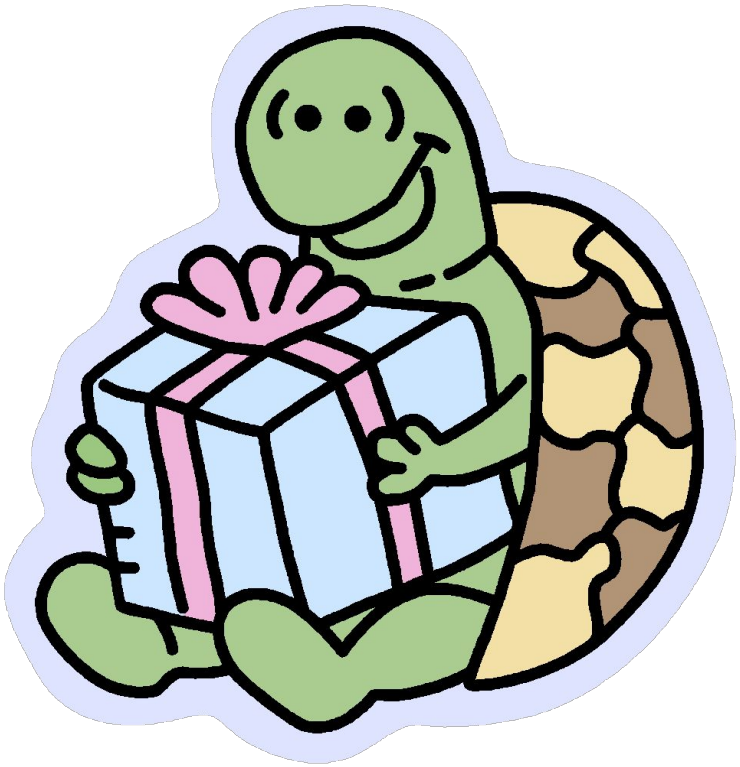

Какая фигура лишняя?

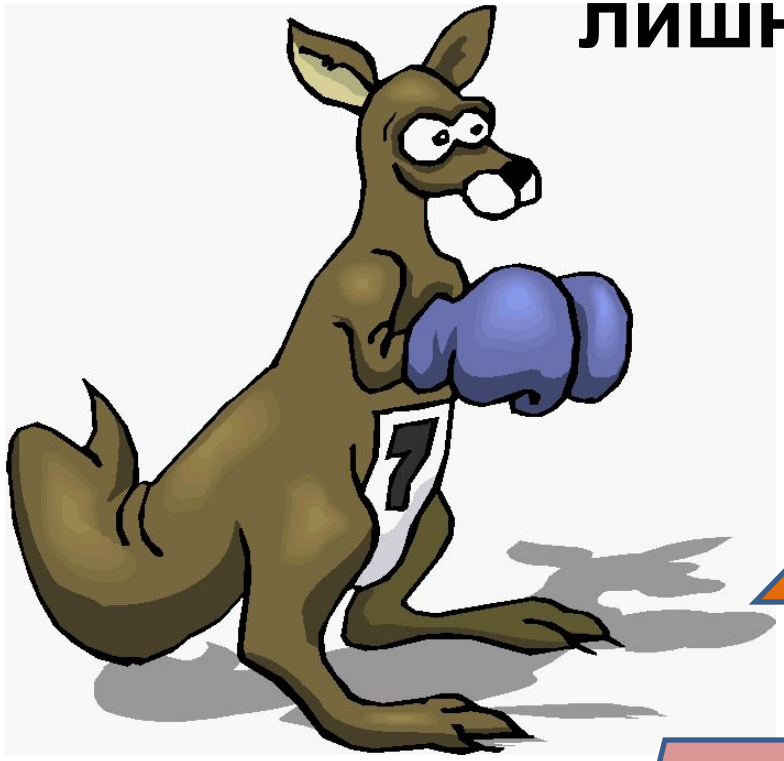

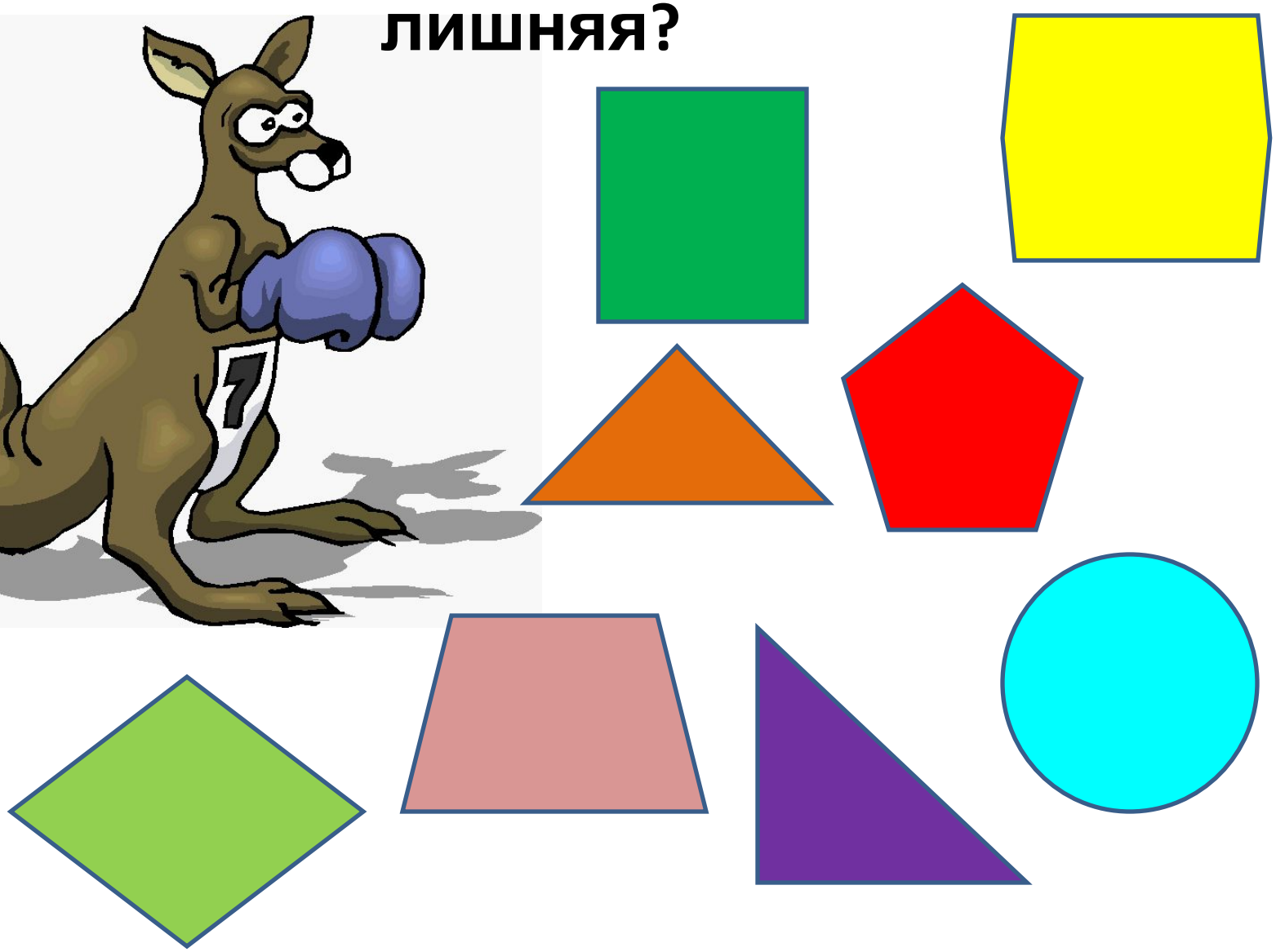

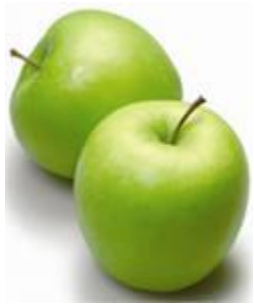

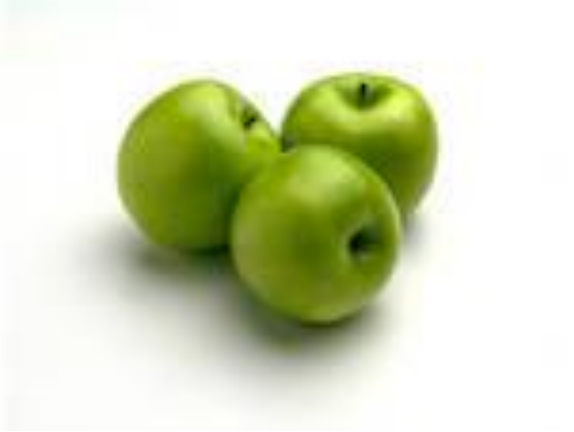

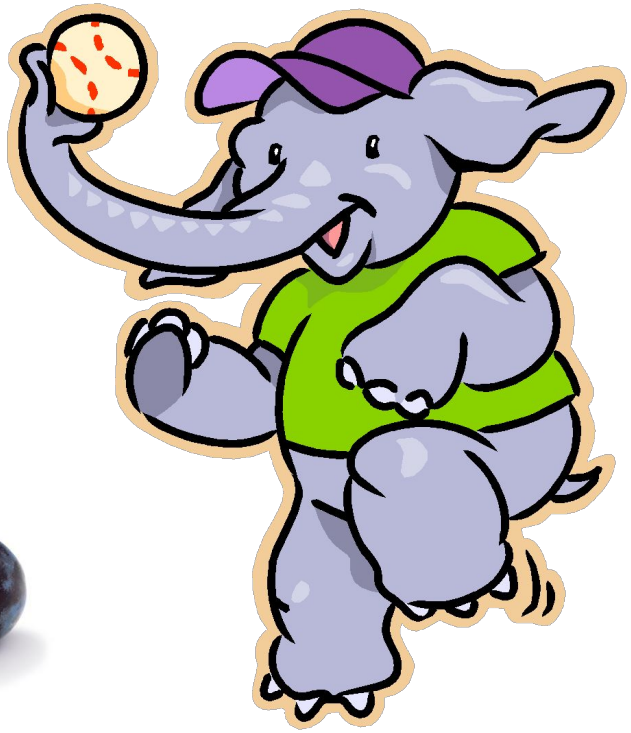

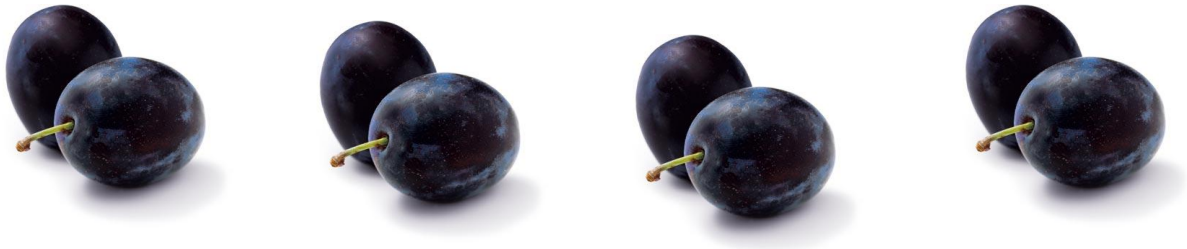

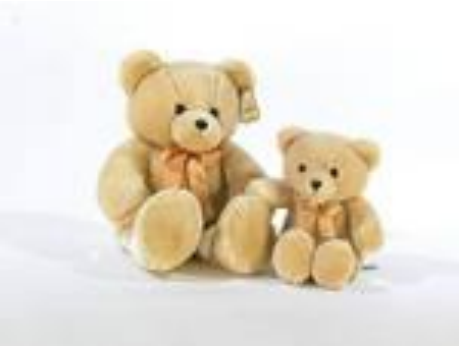

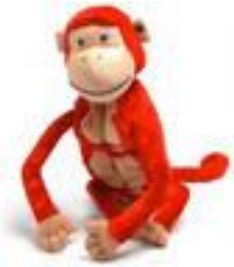

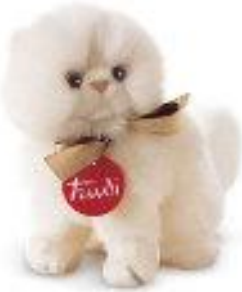

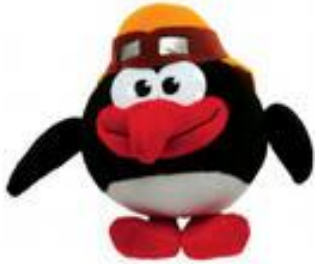

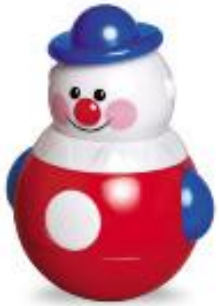

ЗАДАЧА

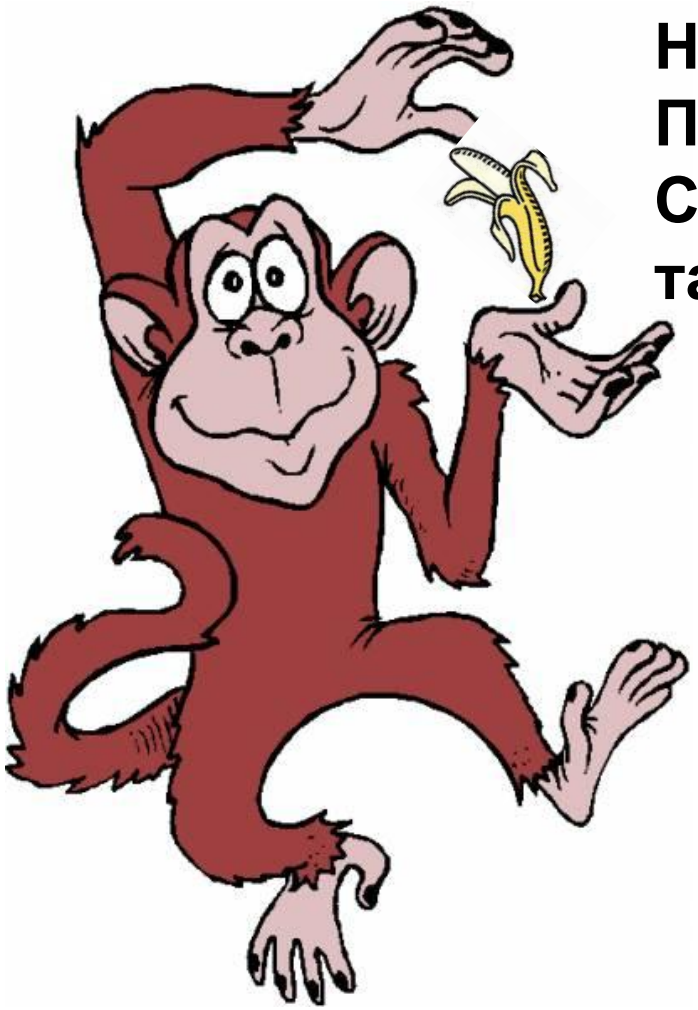

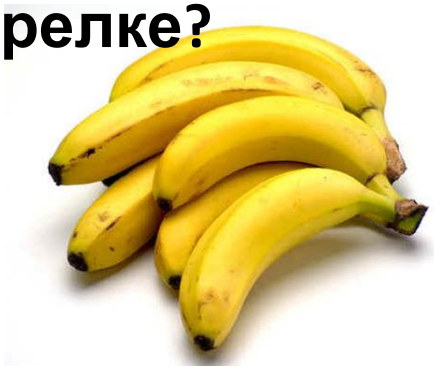

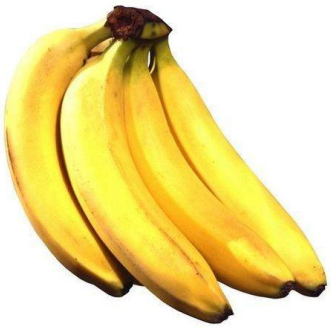

На тарелке было 6 бананов. Потом положили ещё 4 банана. Сколько бананов стало на тарелке?

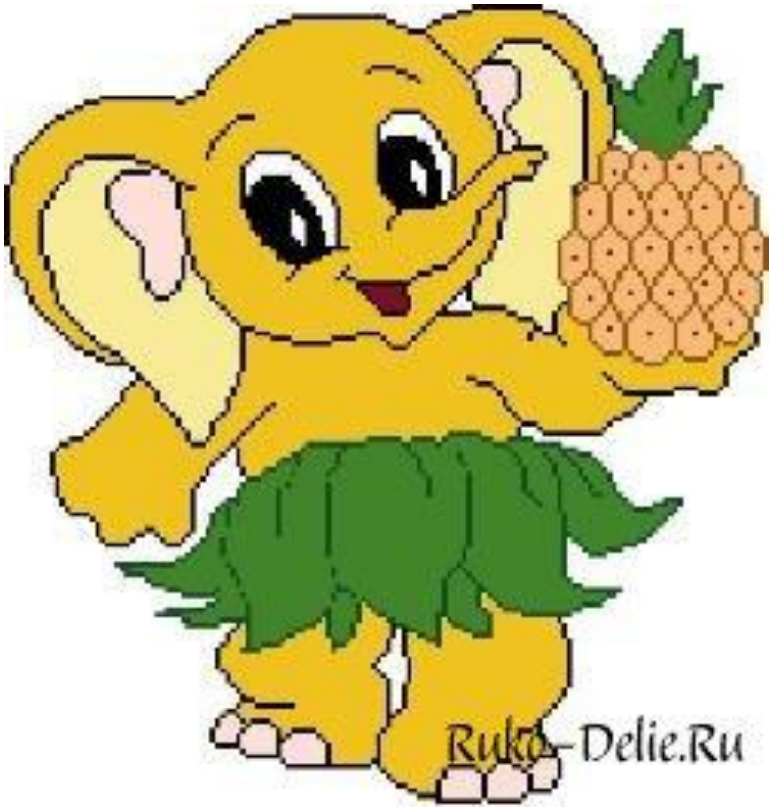

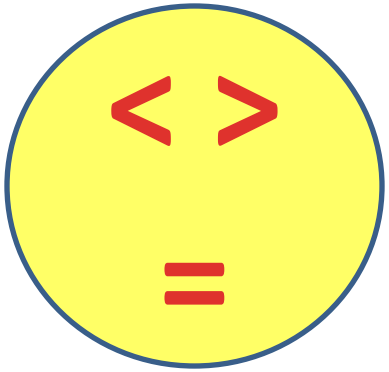

Было – 6 б.

Положили – 4 б.

Стало - ?

6 + 4 = 10 (б.) - стало

Ответ: 10 бананов стало.

7*8 5*4 3*2

9*10 2*5 6*5