Урок по математике для 1 класса по теме «Отрезок».

Учебник «Математика»,

авторы И.И. Аргинская, Е.П. Бененсон.

Что делает краб? Что девочка?

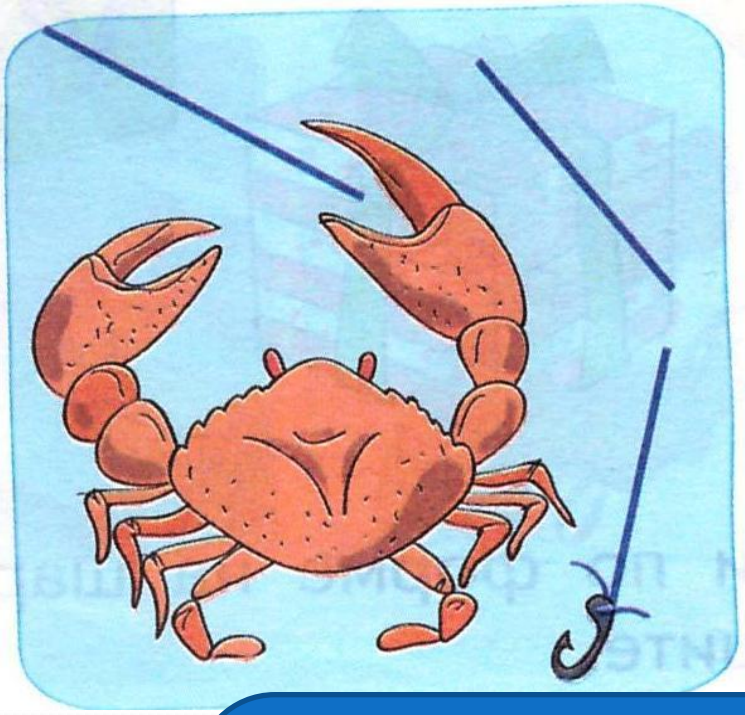

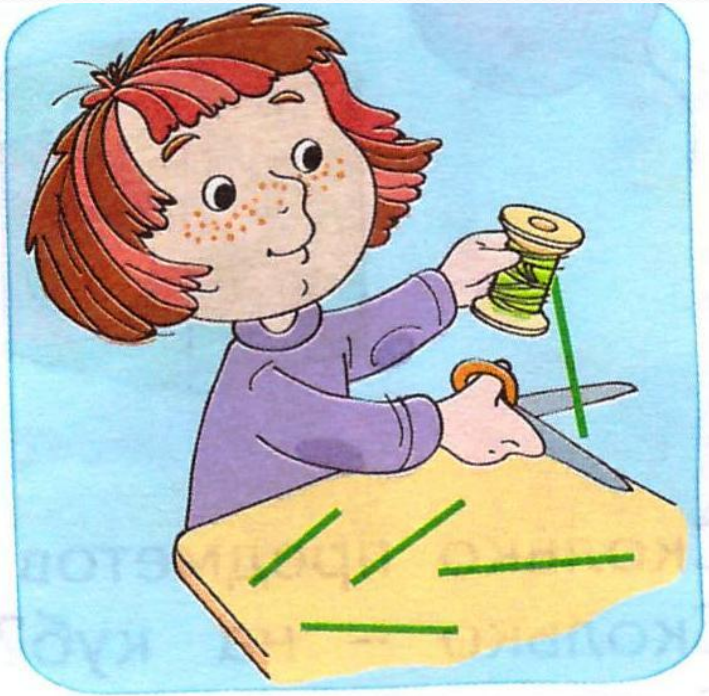

Сн
Сн
За

ПРОВЕРЬ СЕБЯ

4>3

3<4

Катя поставила две точки. Провела через них прямую. Часть прямой между точками она выделила красным цветом.

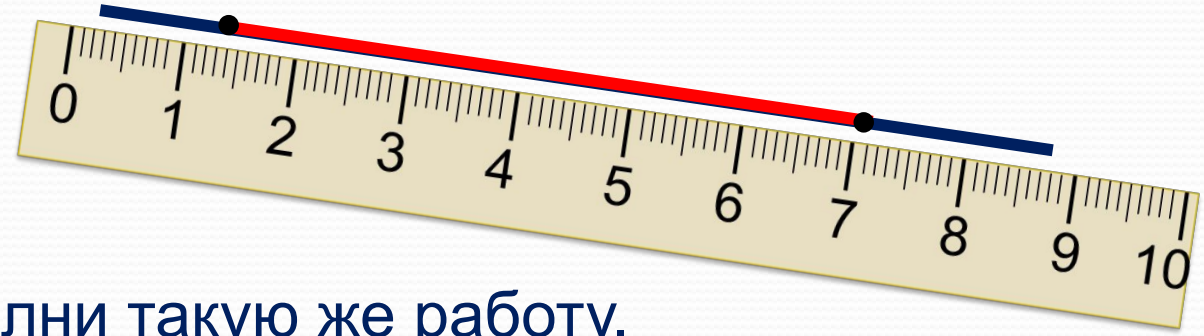

- Выполни такую же работу.

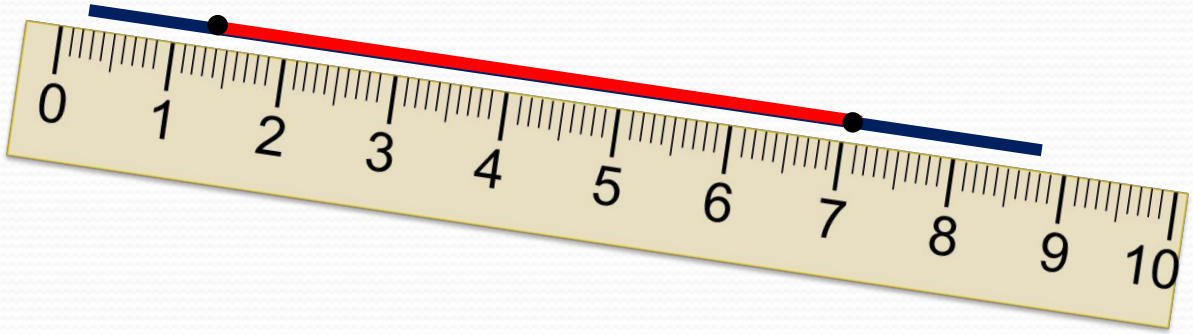

? Как можно назвать фигуру, которая у вас получилась?

А

Б

! **Эта фигура – отрезок. Точки- концы отрезка. Их можно обозначить буквами.**

Катя начертила красный отрезок, Петя- синий, Вова – зелёный.

Как они назвали свои отрезки?

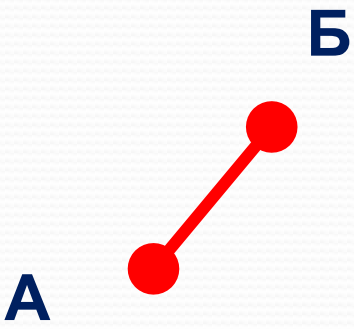

АБ или **БА**

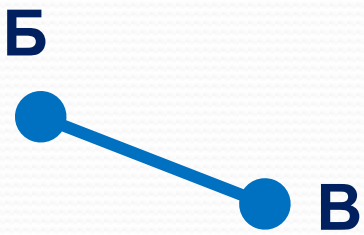

БВ или **ВБ**

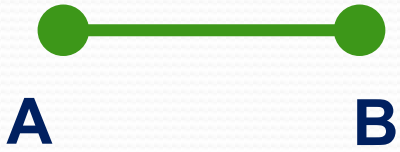

АВ или **ВА**

Запиши в строчку номера отрезков, под ними - номера прямых.

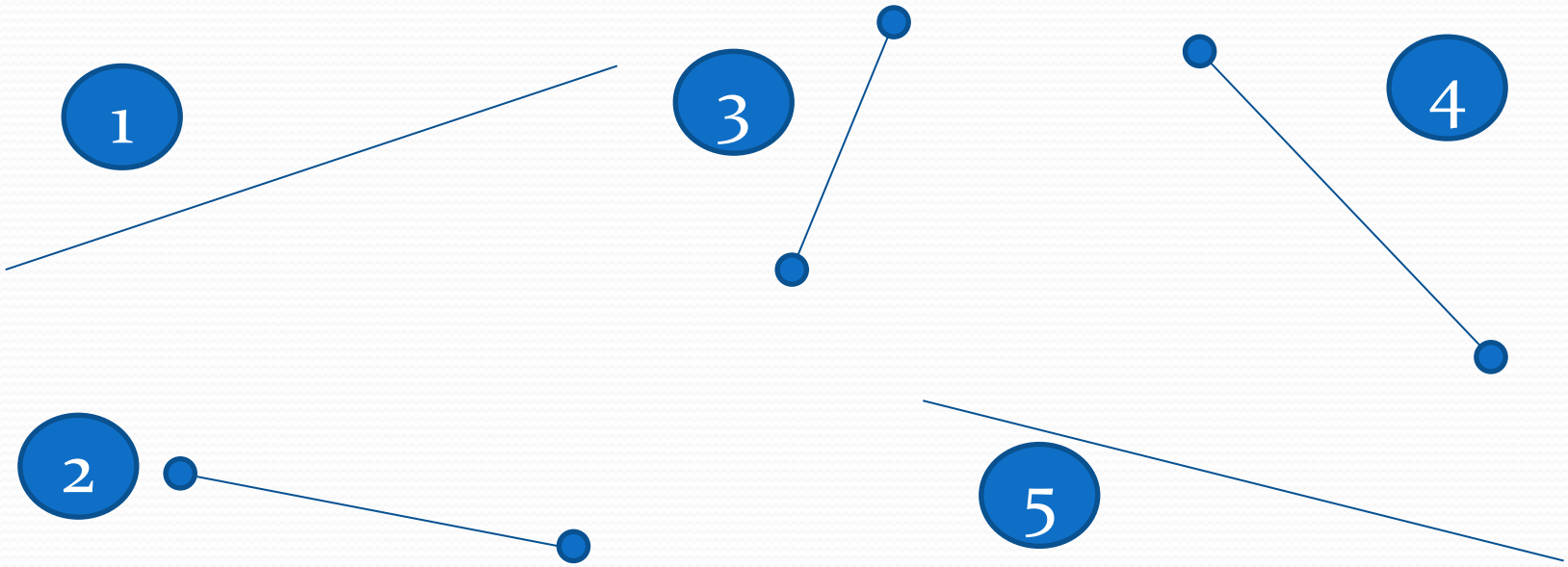

ПРОВЕРЬ СЕБЯ

2 3 4

1 5

Перерисуй узор и продолжи его.

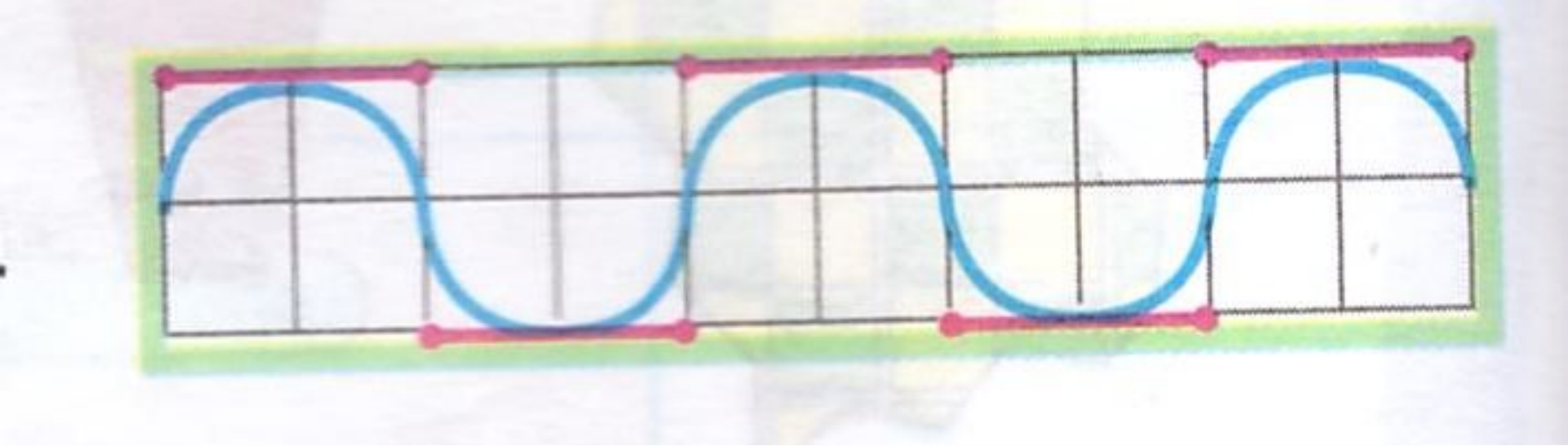

Чем различаются узоры?

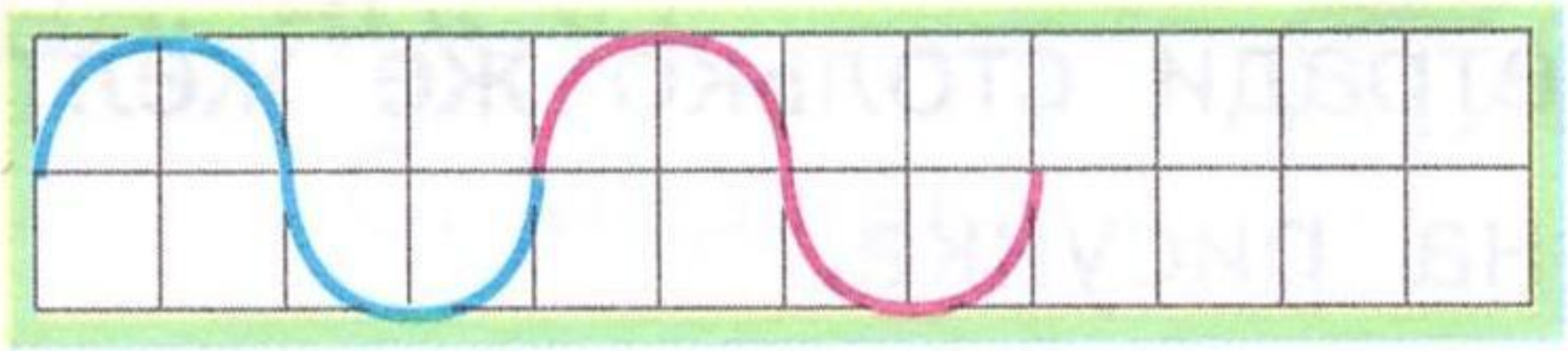

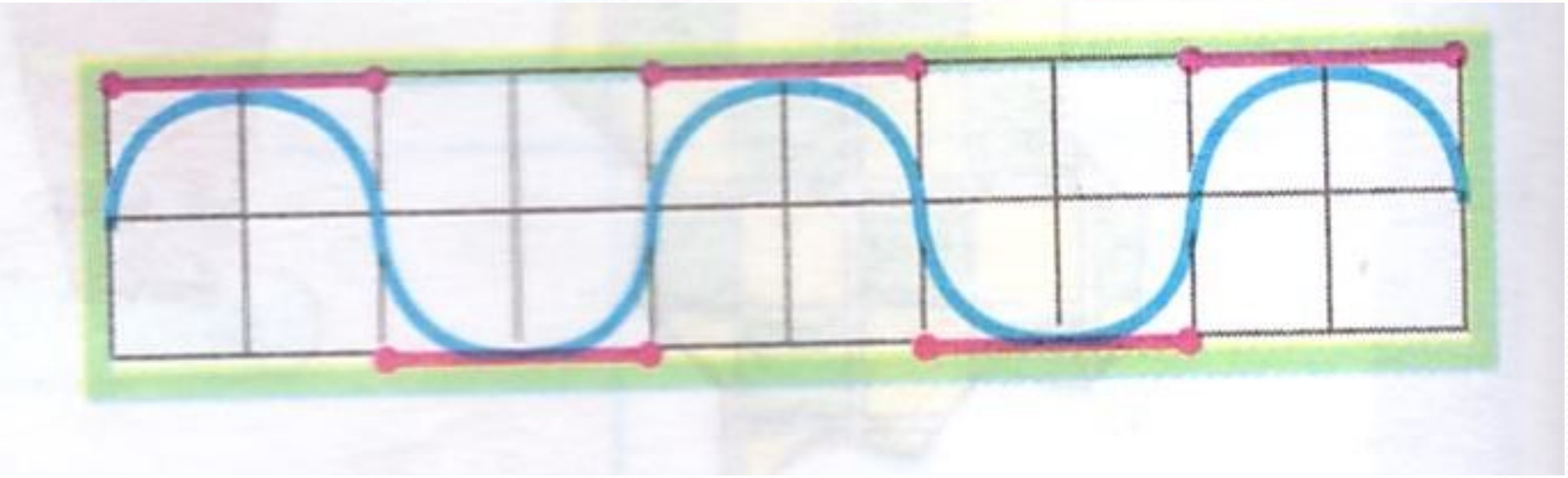

Сравни количество отрезков вверху и внизу узоров.

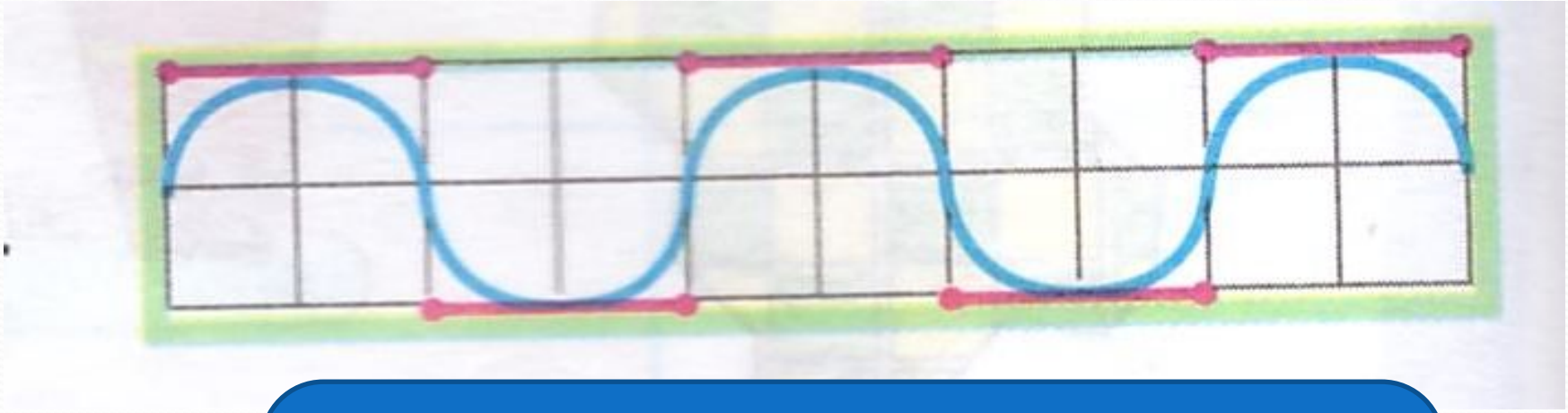

ПРОВЕРЬ СЕБЯ

3 > 2

Сколько в коробке карандашей каждого цвета?

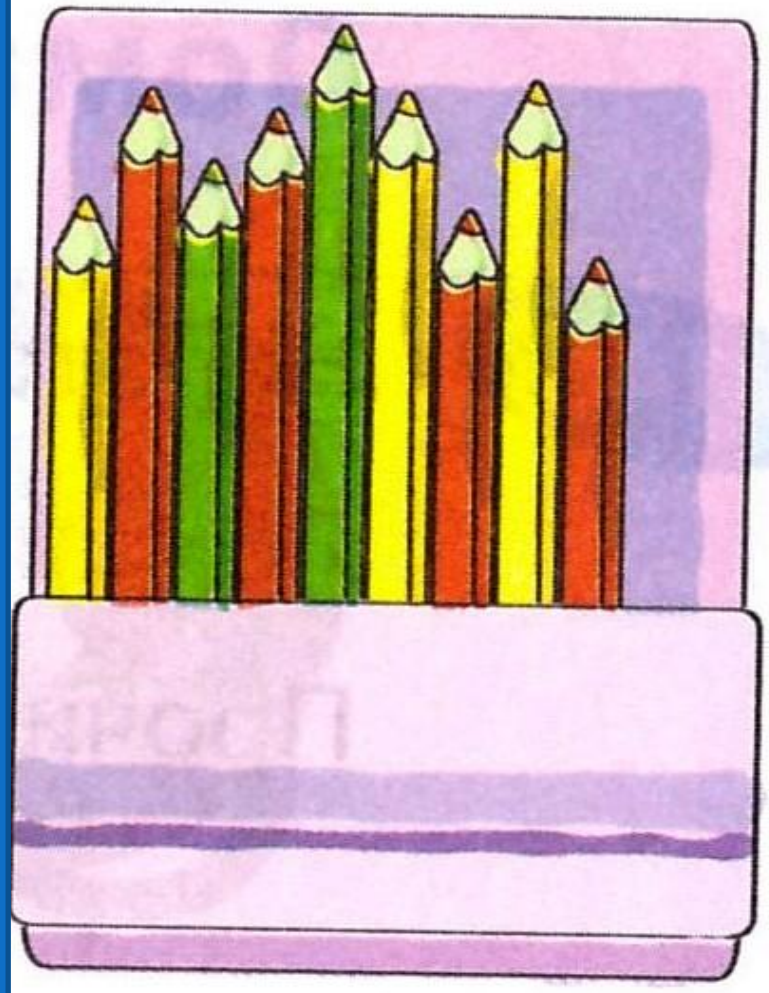

Проверь правильность таблицы.

Цвет	Количество
Зеленый	2
Желтый	3
Красный	4

Сколько синих карандашей можно положить в коробку при условии, что их меньше, чем красных? Запиши все возможные варианты ответа

ПРОВЕРЬ СЕБЯ!

3

2

1

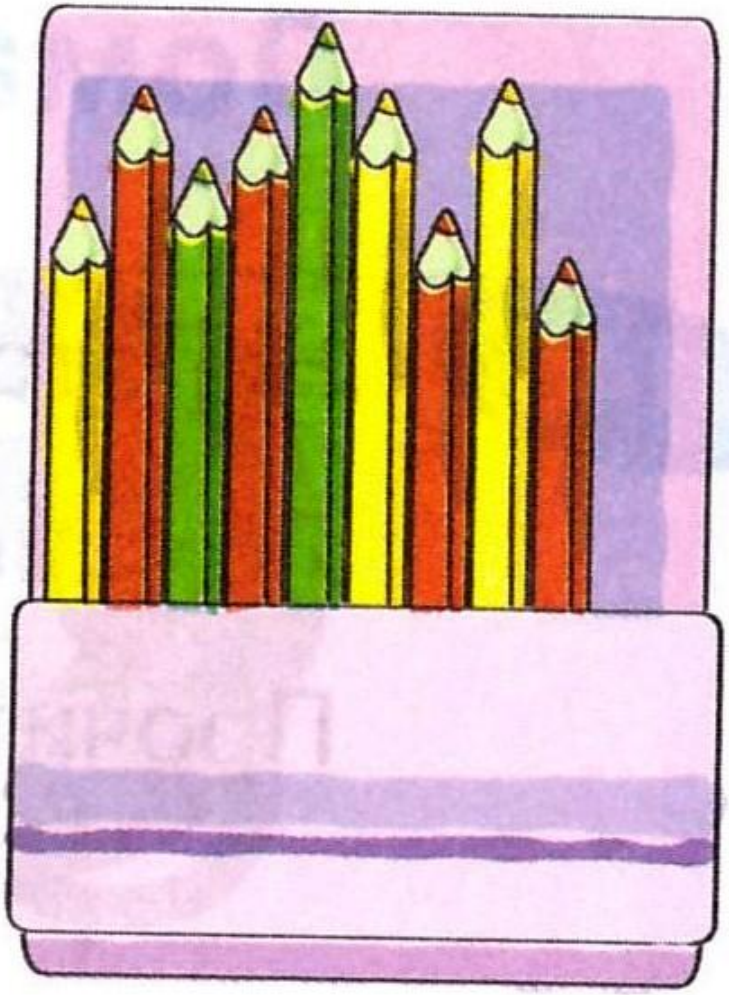

Какой по счету карандаш самый короткий? Какого он цвета? Какого цвета самый длинный карандаш? Какой он по счету?

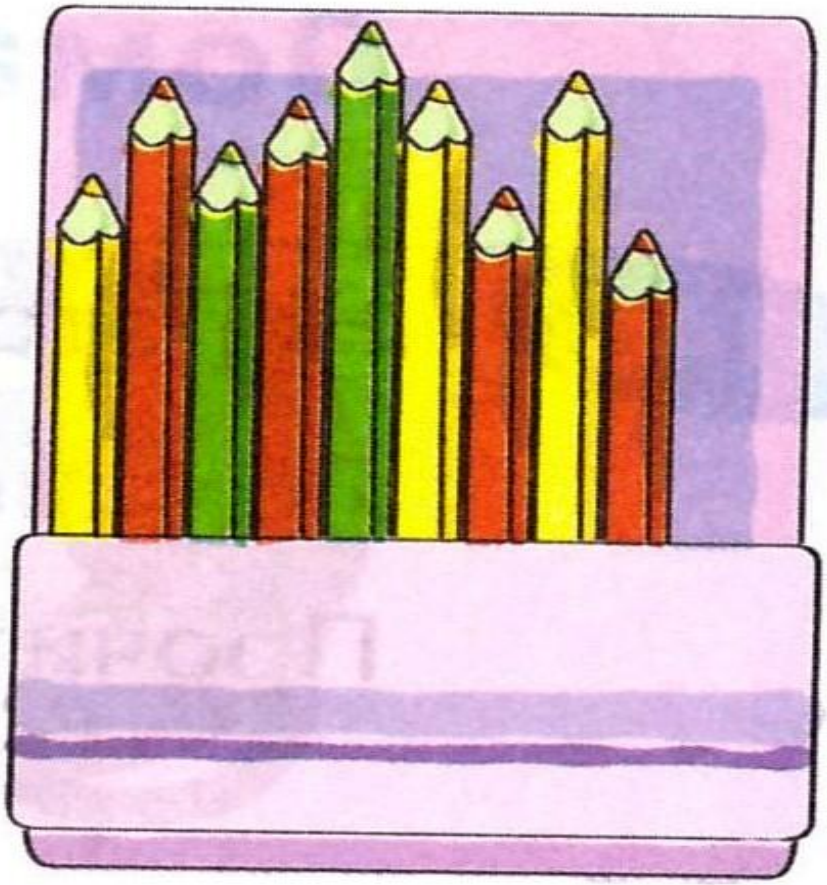

ПРОВЕРЬ СЕБЯ

Самый короткий - девятый – он красного цвета.

Самый длинный - пятый, он зеленого цвета.

Раздели линии на группы. Дай названия линиям.

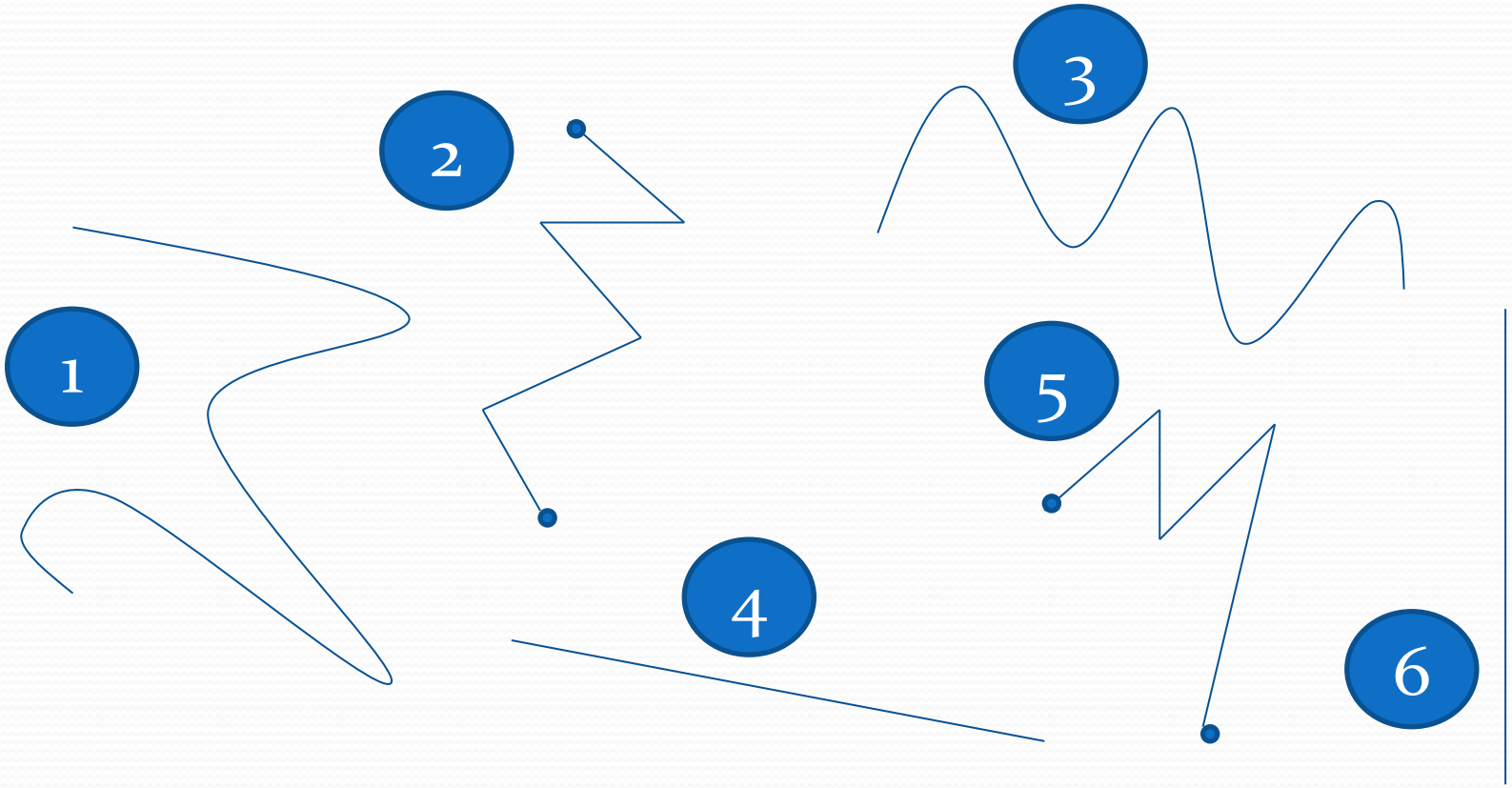

ПРОВЕРЬ СЕБЯ

КРИВЫЕ ЛИНИИ	ПРЯМЫЕ ЛИНИИ	ЛОМАНЫЕ ЛИНИИ
1 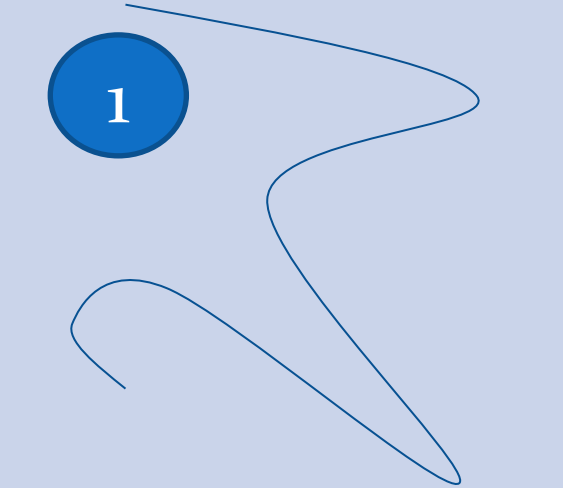	4 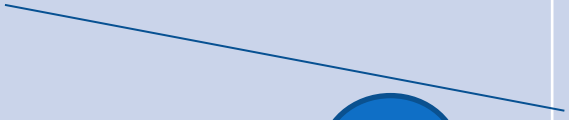	2 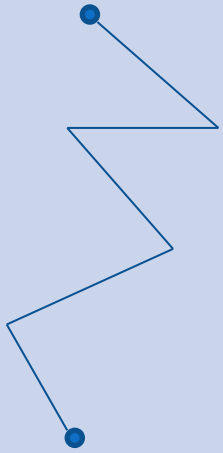
3 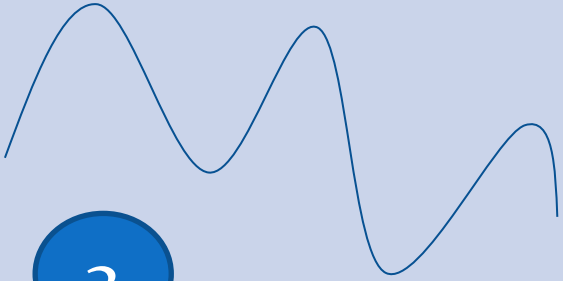	6	5 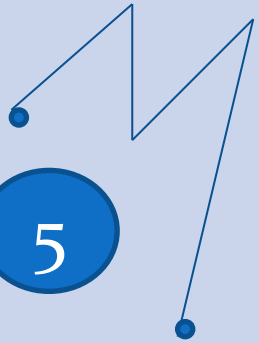

Начерти еще по одной линии для каждой группы.

Угадай, какие цифры тебе нужно написать?

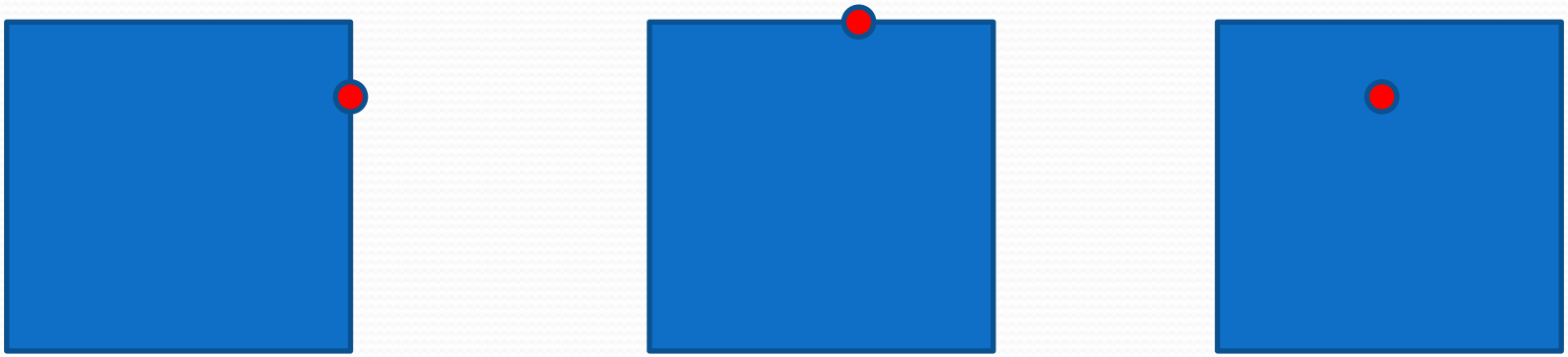